Урок математики в 6 классе по теме: « Действия с рациональными числами»

Выполнила учитель математики МС(к)ОУ «С(к) ОШ №24»
Е. Л. Беляева

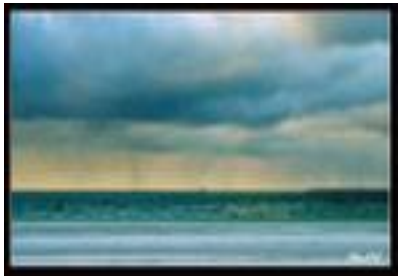

Цели урока:

- повторение в занимательной форме действий с рациональными числами;
- развитие объема памяти, концентрации внимания, грамотной математической речи;
- воспитание объективности оценки своих знаний, стремления к успеху.

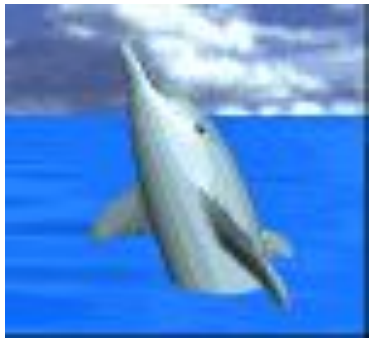

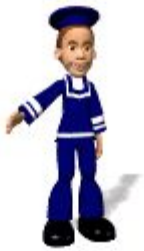

План урока

- Организационный момент.
- Инструктаж по ходу урока.
- Повторение правил действий с рациональными числами.
- Игровые действия.
- Тест.
- Итог игры, урока. Рефлексия.
- Домашнее задание.

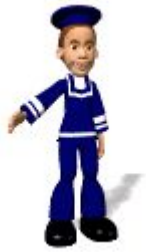

Правила действий с рациональными числами

(−) + (−) = (−)

(+) + (−) = (+−)

(−) · (−) = (+)

(−) · (+) = (−)

(−) : (−) = (+)

(−) : (+) = (−)

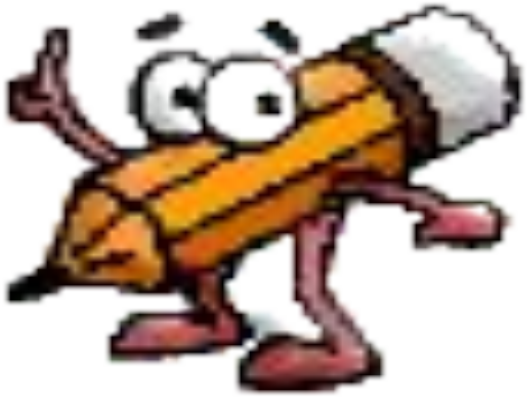

Какие фигуры нужно вставить в пустые клетки?

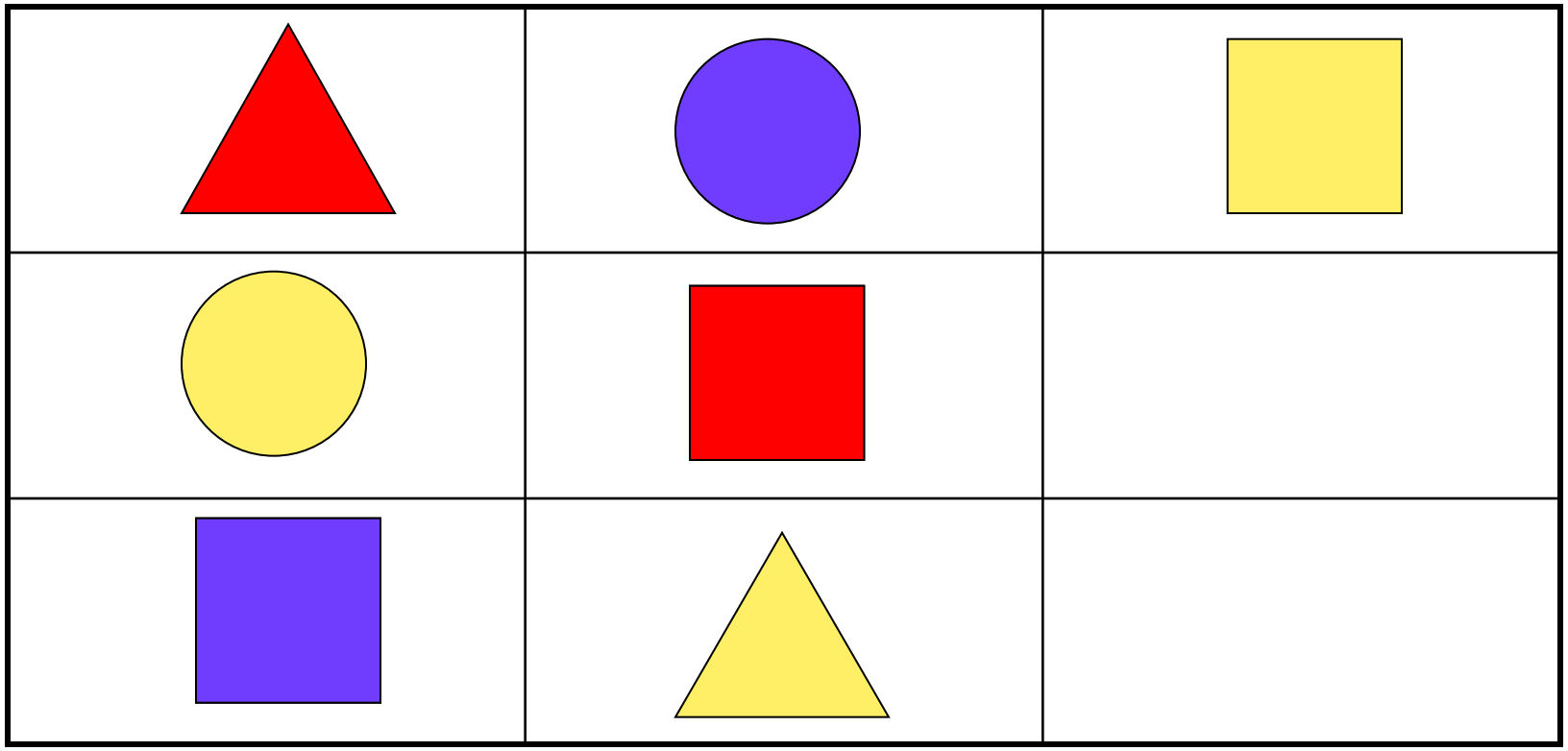

Обитатели морского дна

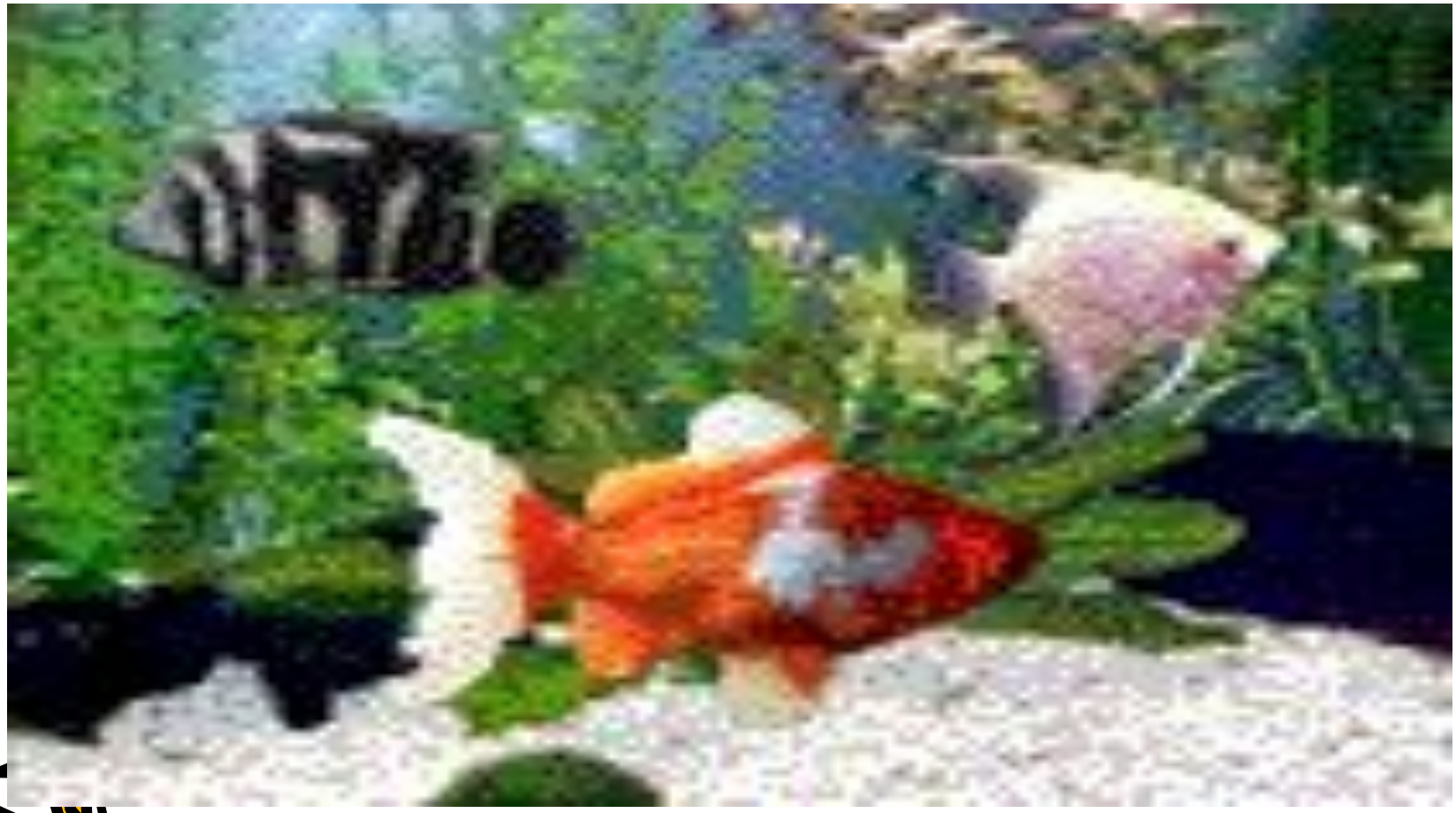

Офтальмопауза:

- Переведите взгляд с красного круга на синий, с синего
- на зеленый, с зеленого на желтый. А теперь повторите
- все в обратном порядке.

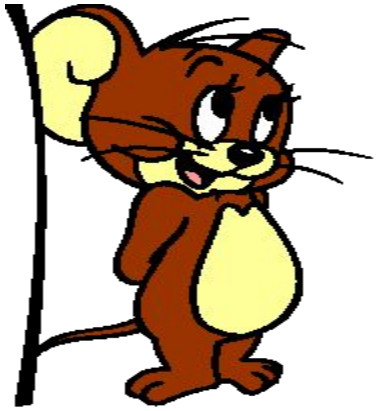

Вместо квадратов запишите такие числа, чтобы получились верные равенства.

□ + (-10) = -8

-2 + □ = 3

-9 - 12 = □

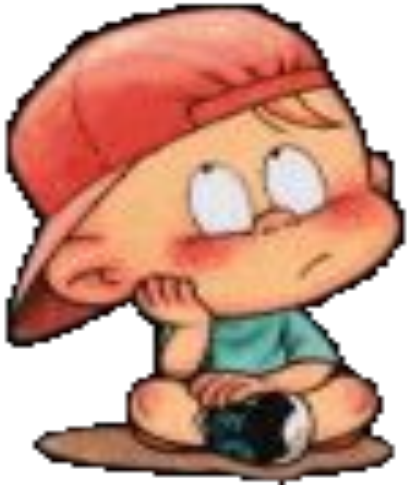

Вычислите координаты подводной лодки

- -20+33-20+33-33+20 =
- -2,5*0,3*(-4)*(-10) =
- 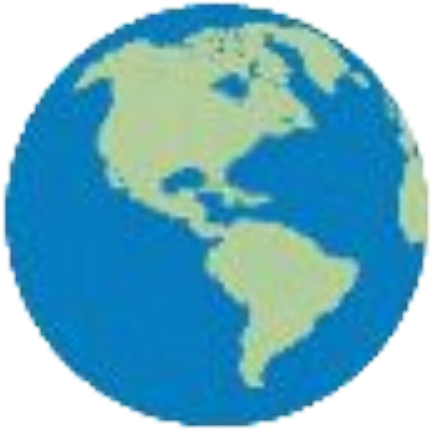
- Ответ:(13; -30)

Физминутка

- Полетайте

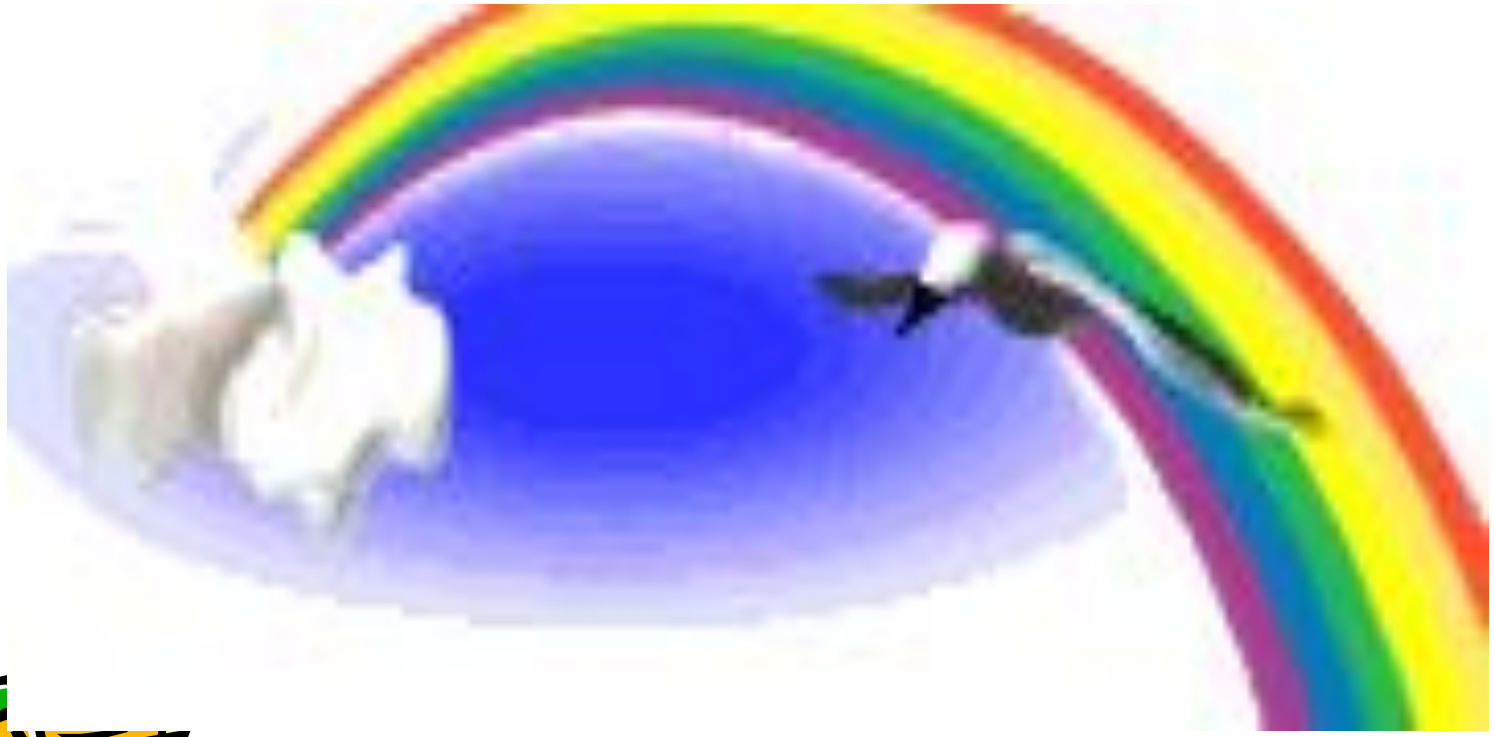

- Потопайте

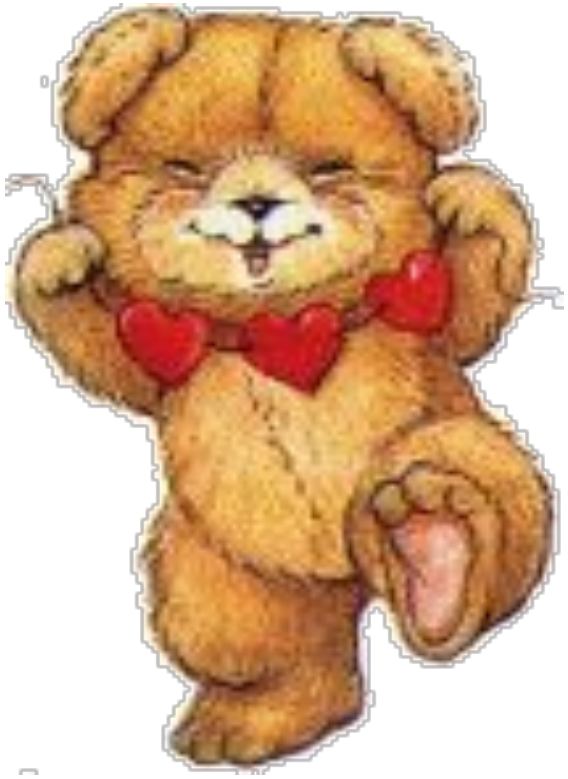

- Попрыгайте

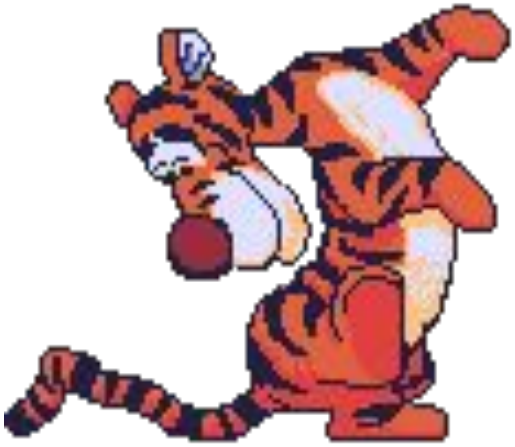

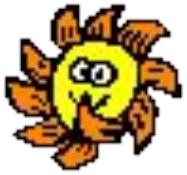

В клетки квадрата впишите числа, чтобы сумма их по вертикали и горизонтали равнялась нулю

1,-1,-2,3,-3, -4,5,-6,7

-3	5	-2
7	-6	-1
-4	1	3

Выбери правильный ответ:

- 12+(-3) а)10; б)9; в)-9.
- -205+(-170) а)-375; б)375; в)35.
- -44-(-16) а)60; б)28; в)-28.
- 25*(-4) а)-100; б)100; в)10.
- -84:(-21) а)0,4; б)4; в)-4.
- -13*(-3) а)39; б)-39; в)10.

Ответы

- б)9;
- а)-370;
- в)-28;
- а)-100;
- б)4;
- а)39.

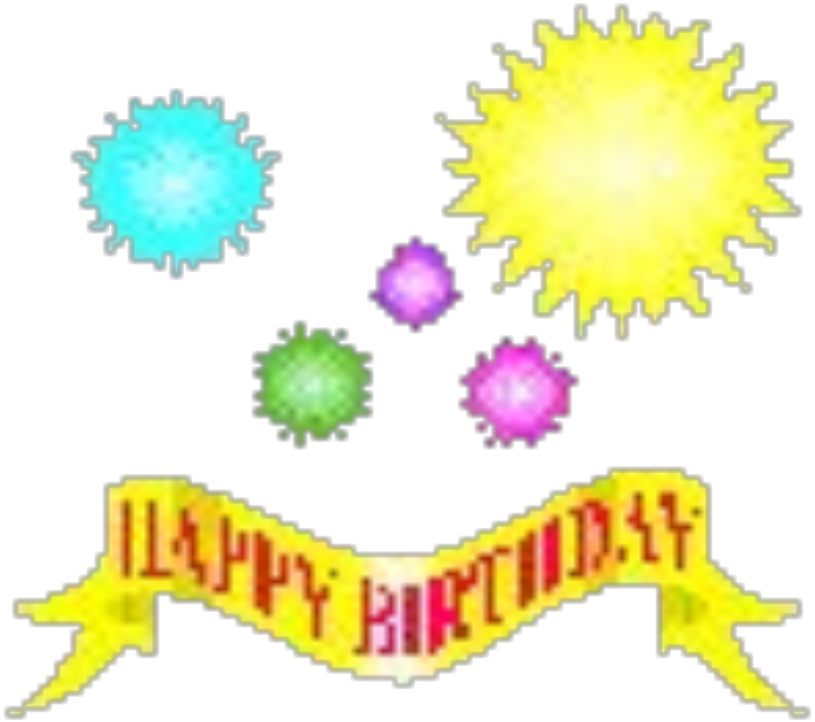

Карта самооценки

ЗУН	Оценка
Правила действий	
Сложение и вычитание	
Умножение и деление	
Тест	
Итог:	

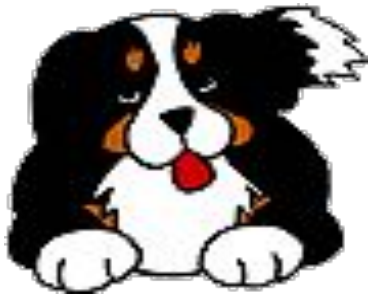

Рефлексия

- Каждый ученик на полях тетради ставит один из знаков:

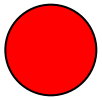

«Все понял»

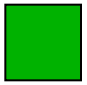

«Понял, но не все»

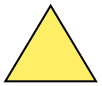

«Не понял»

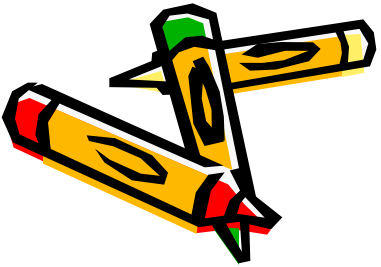

Спасибо ,ребята , за активную работу!

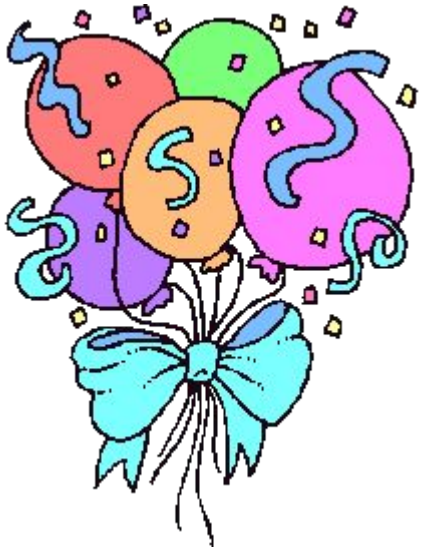

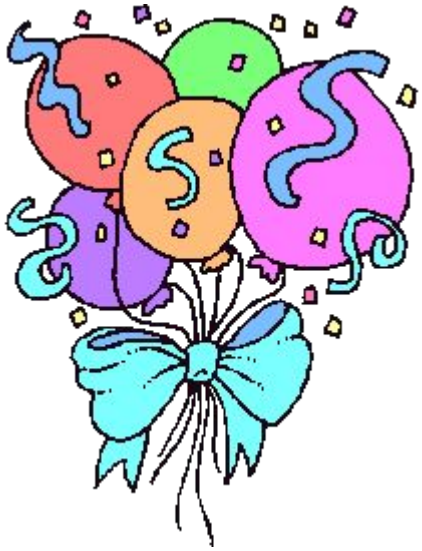

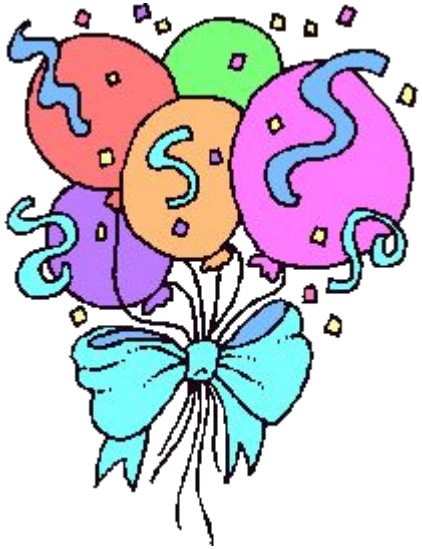