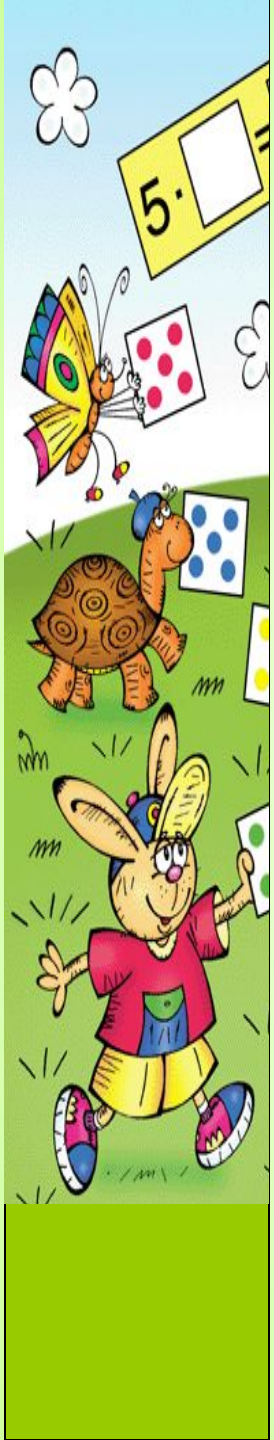

Математика Л.Г. Петерсон, 2 класс

Метр

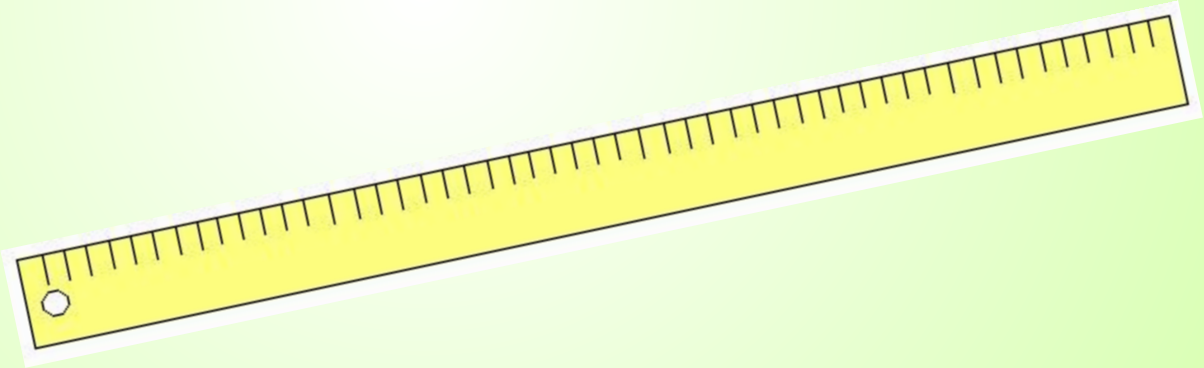

Автор: Никульникова Л.В., учитель начальных классов
МОУ г. Ливны ОО школа №9, Орловская область

Молодцы

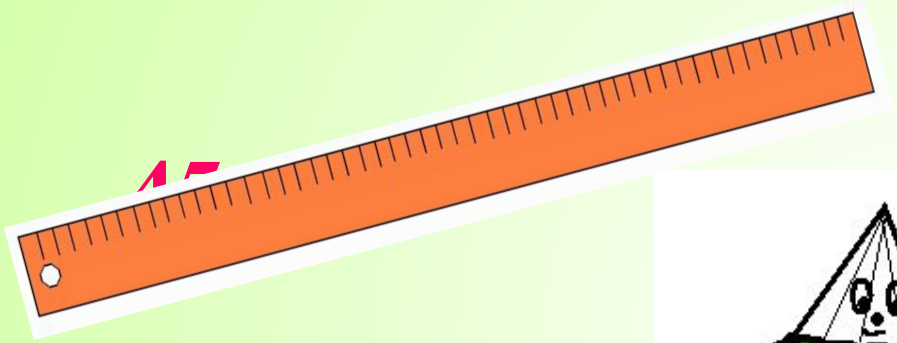

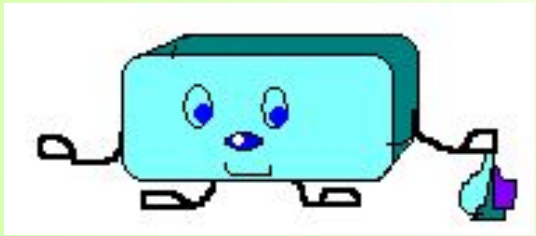

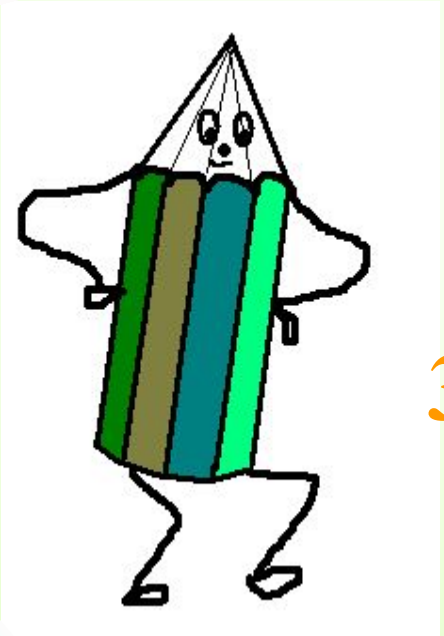

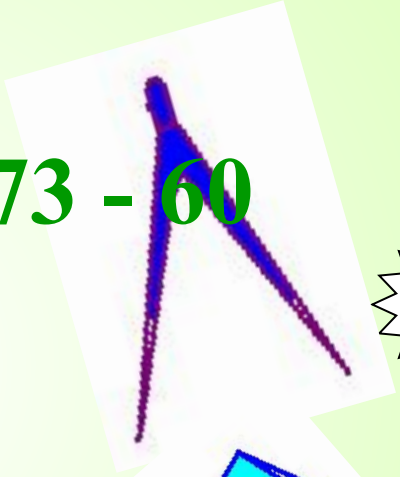

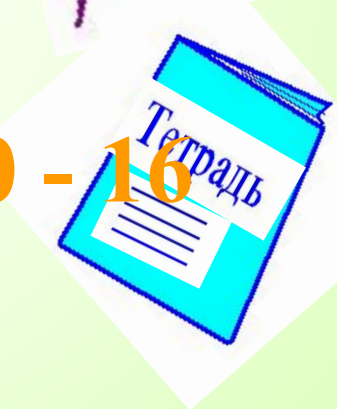

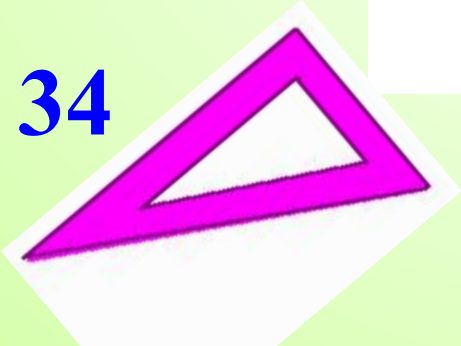

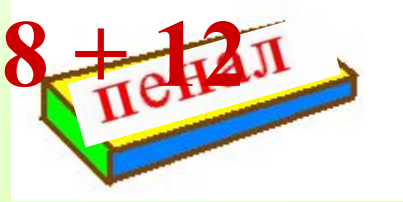

73 - 60

30 - 16

60 - 34

38 + 12

22

57

26

13

14

50

10

A

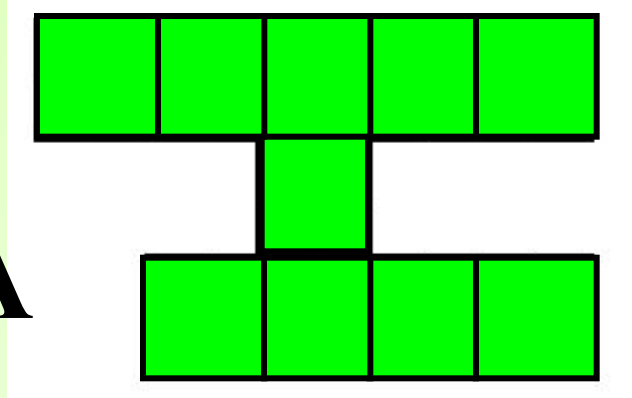

11

B

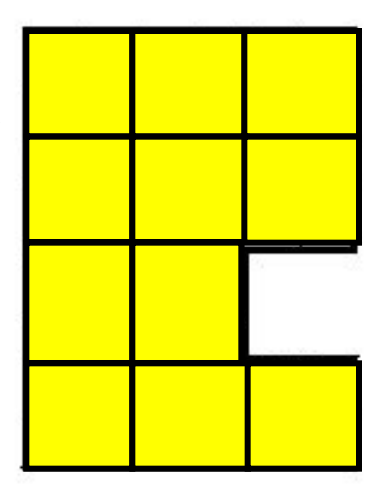

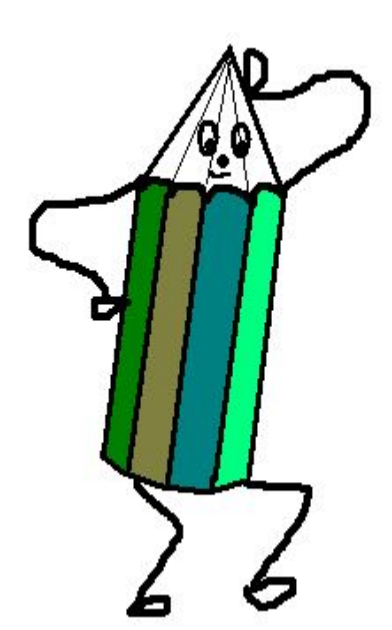

10

C

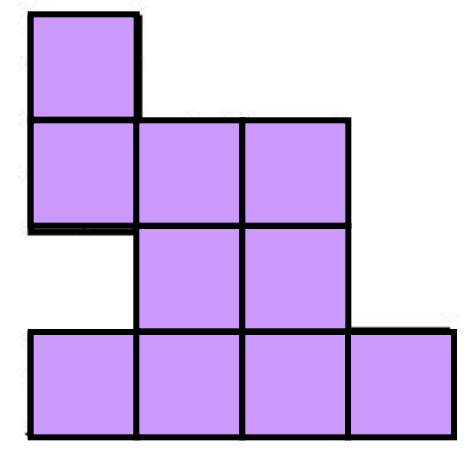

Найдите периметр прямоугольника

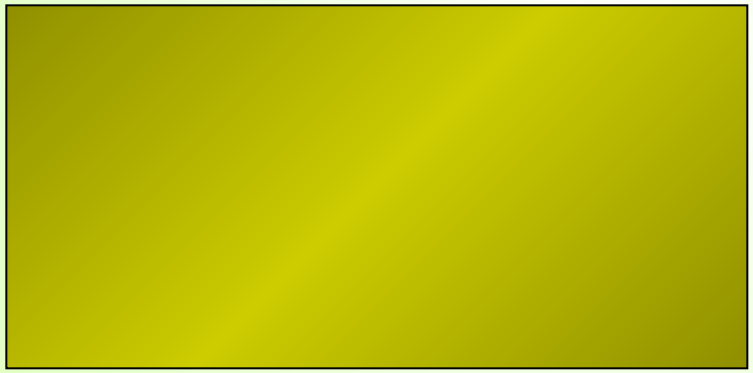

8 дм

?

на 3 дм меньше

$P = 8 + 8 + 5 + 5 = 26$ (дм)

1

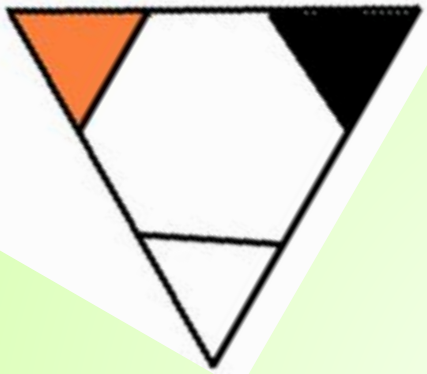

2

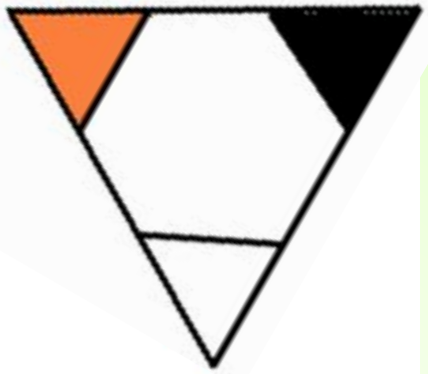

3

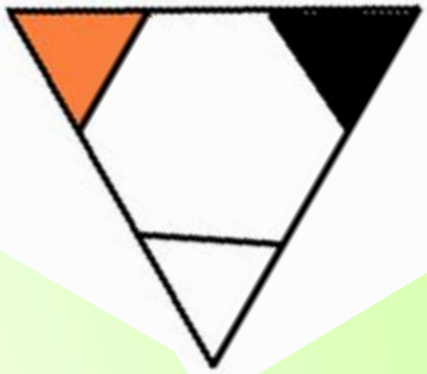

4

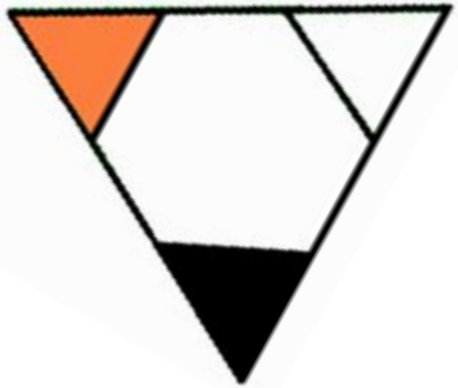

5

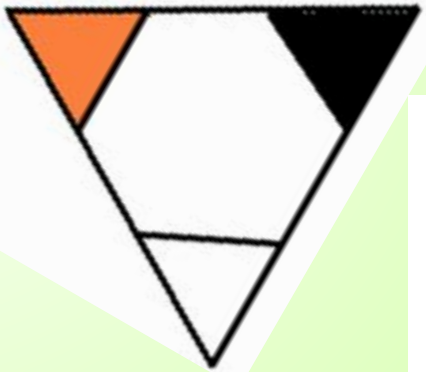

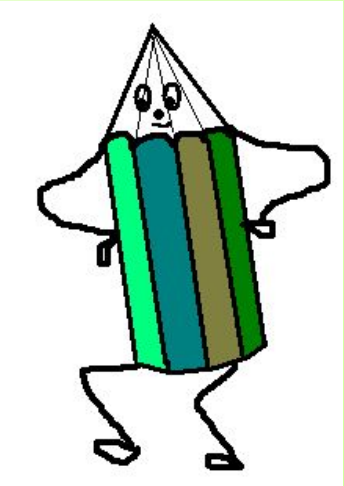

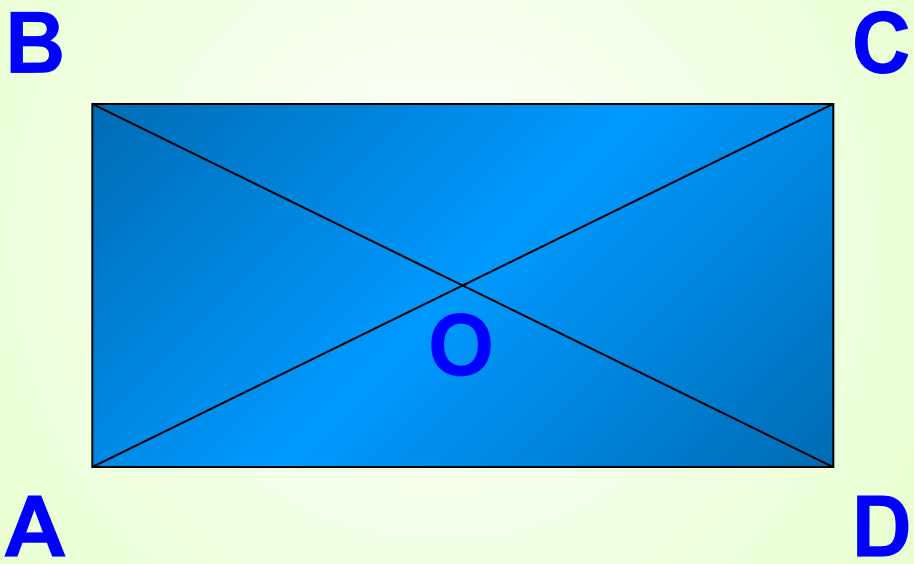
B
C
O
A
D

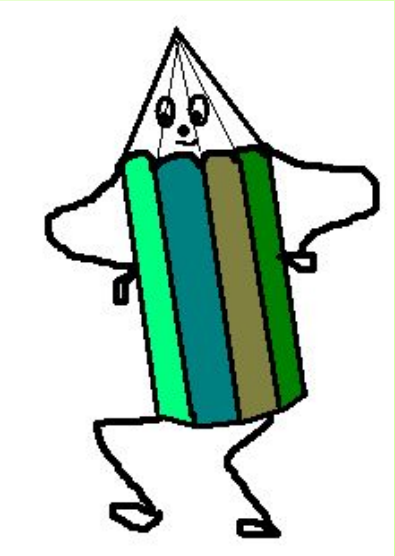

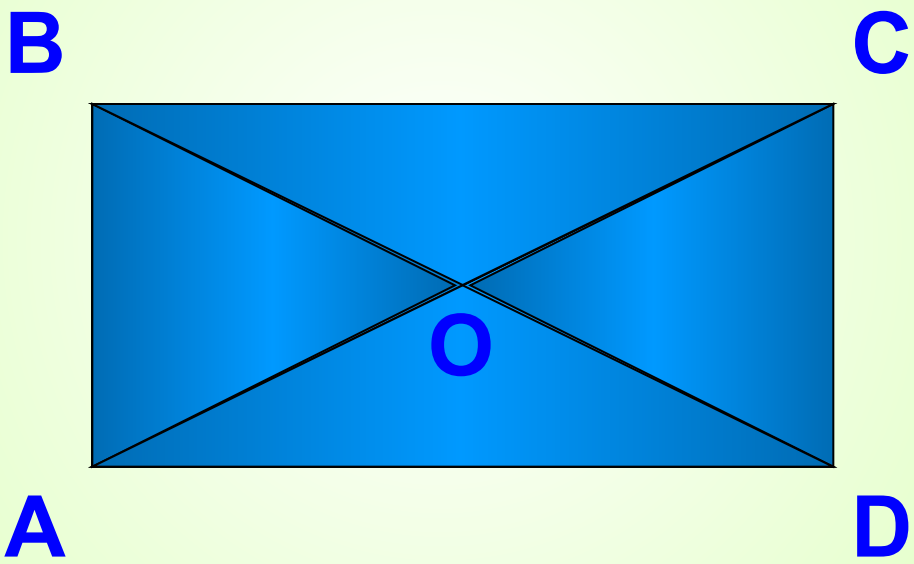
B
C
O
A
D

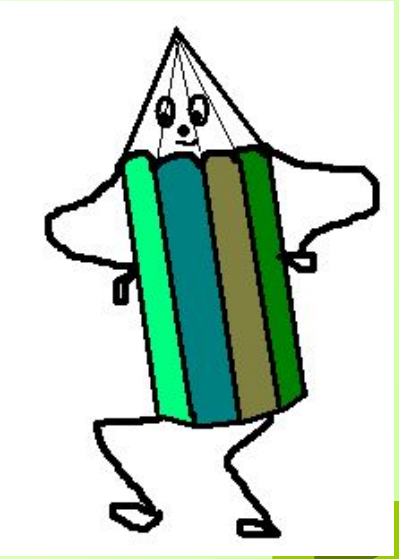

Теперь можно переходить к следующему заданию!

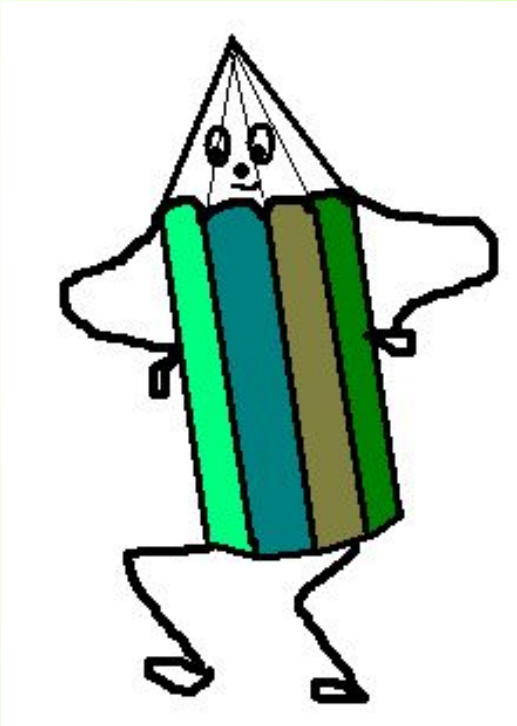

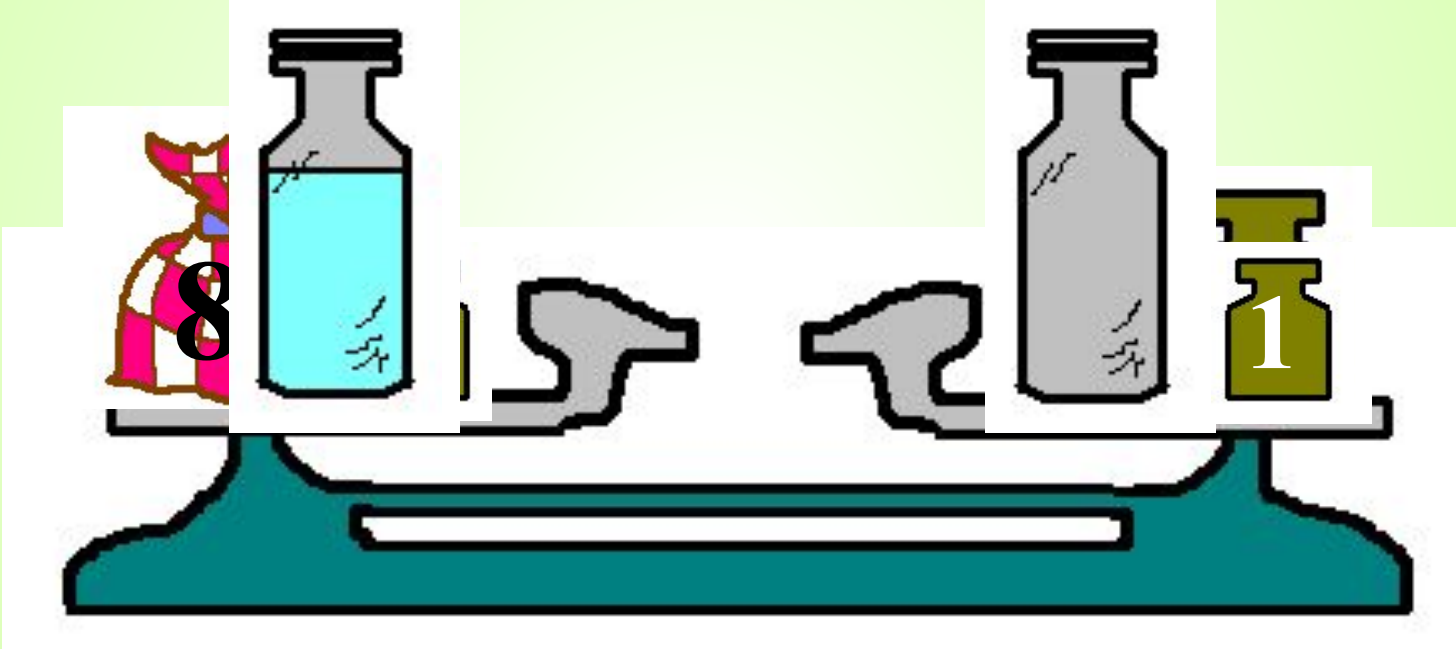
8
1

Пришло время отдохнуть!

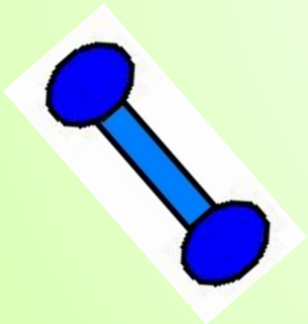

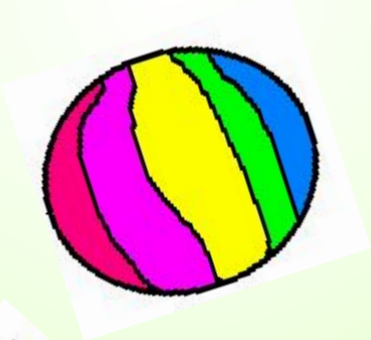

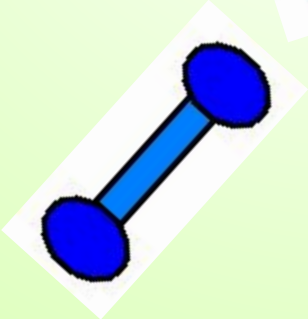

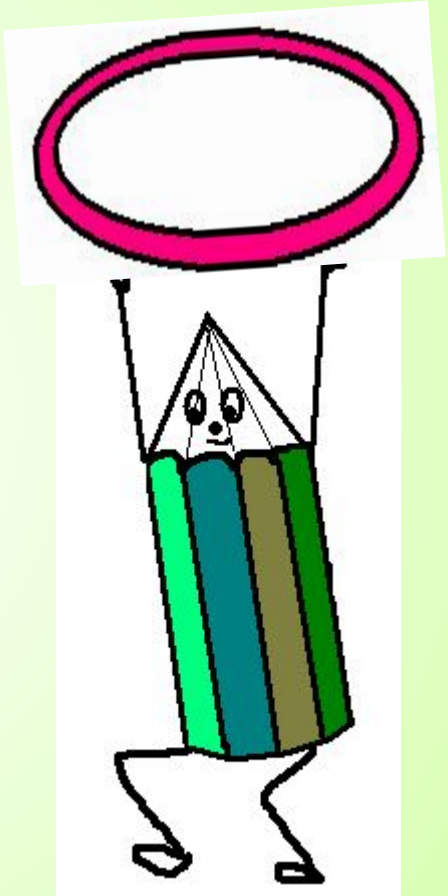

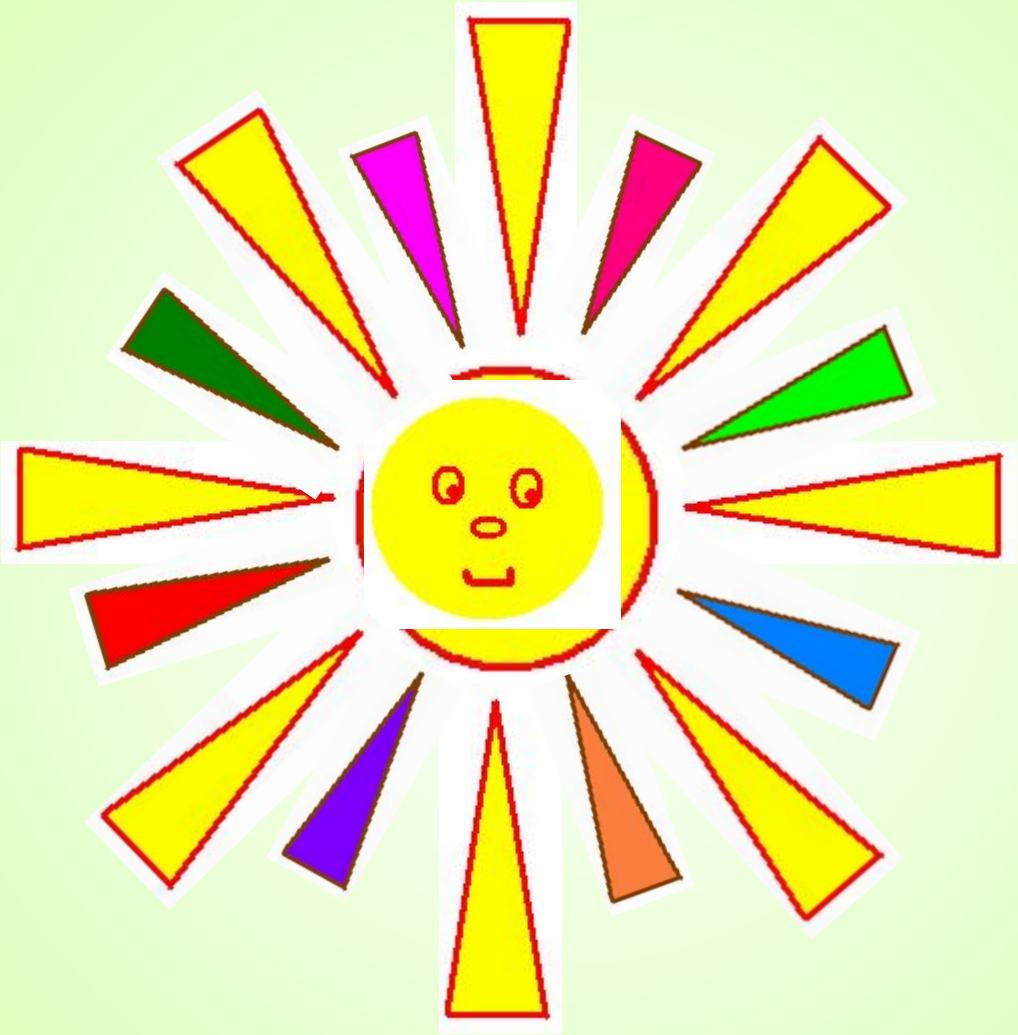

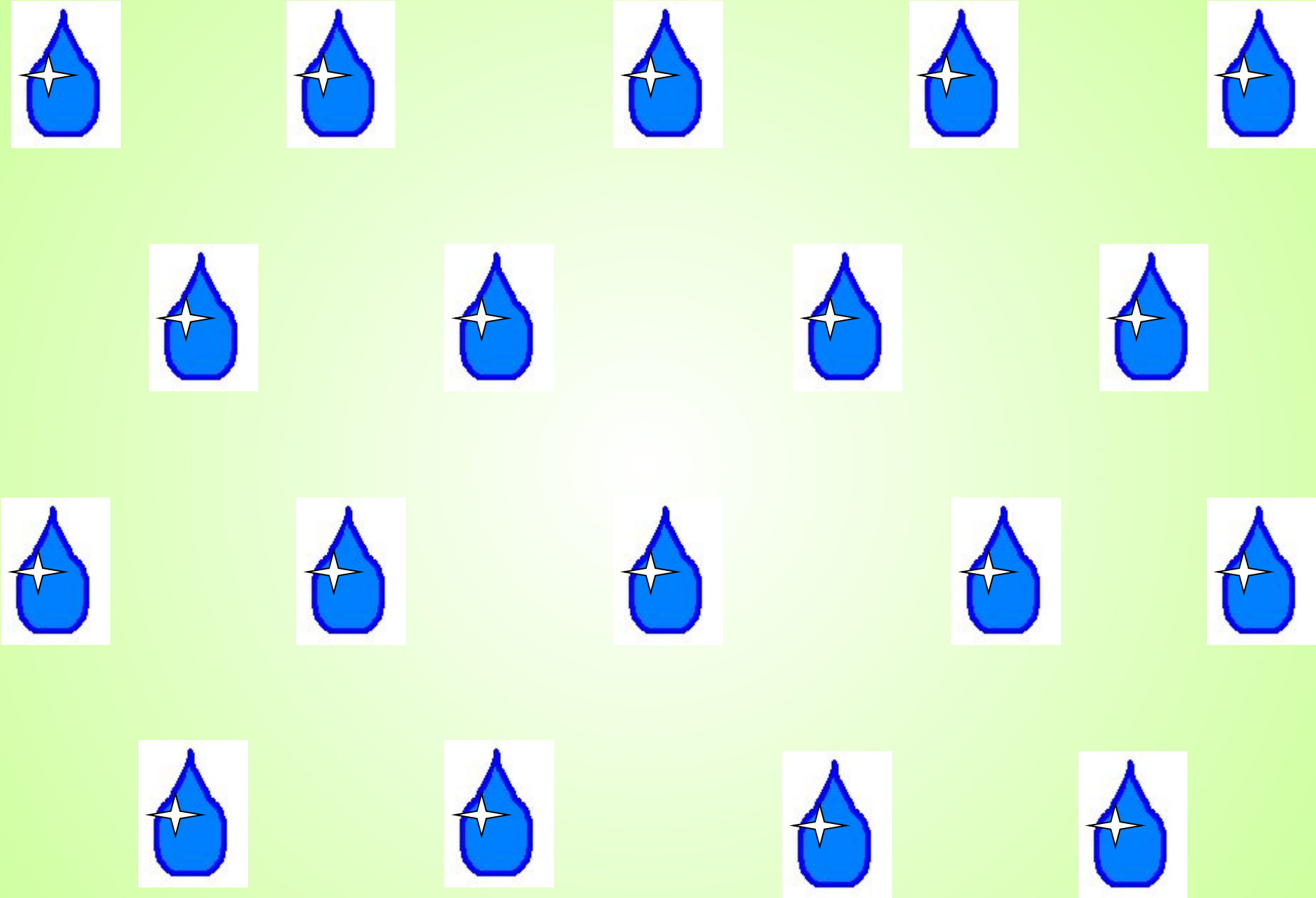

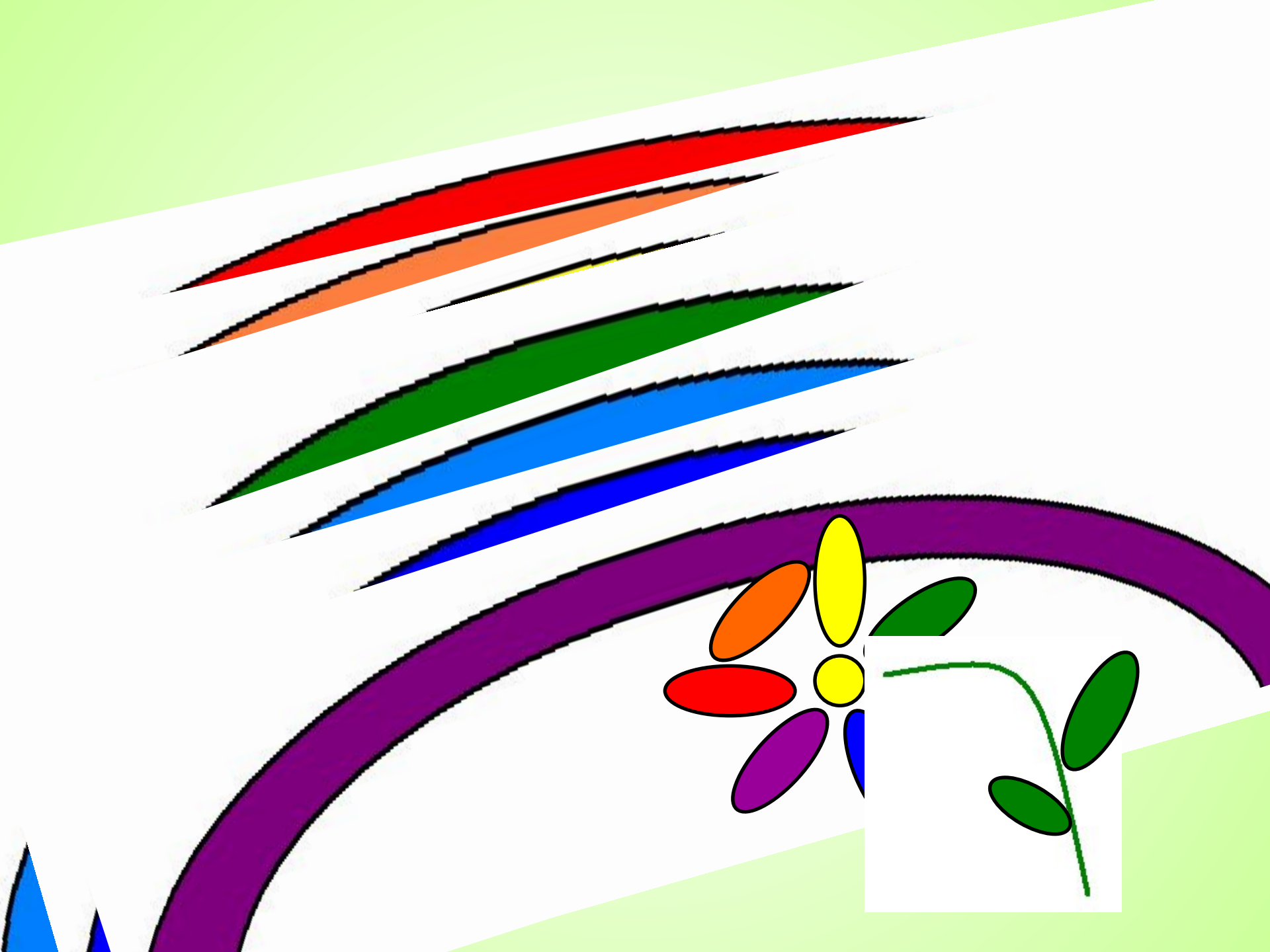

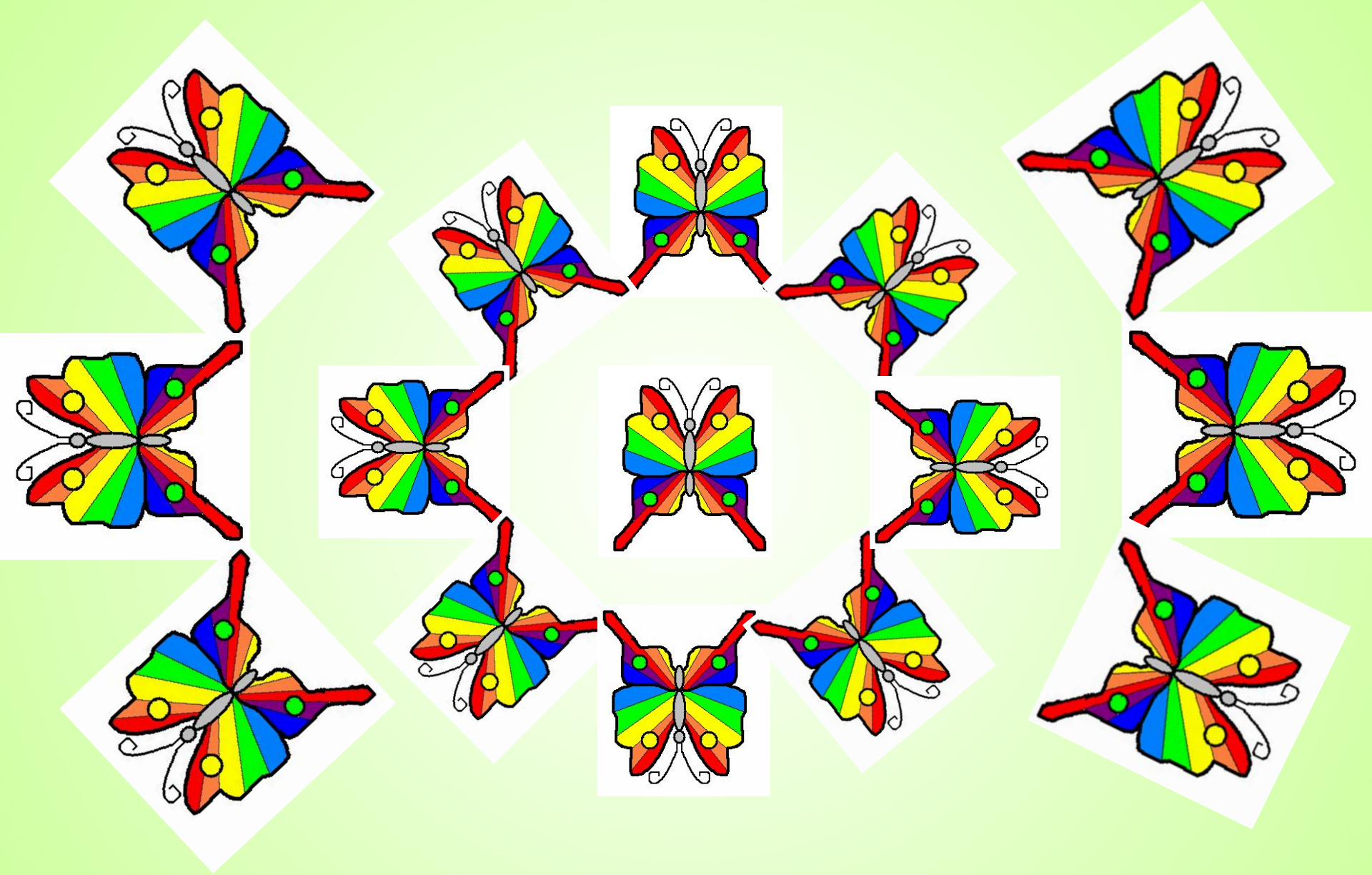

Бег игр
зрение

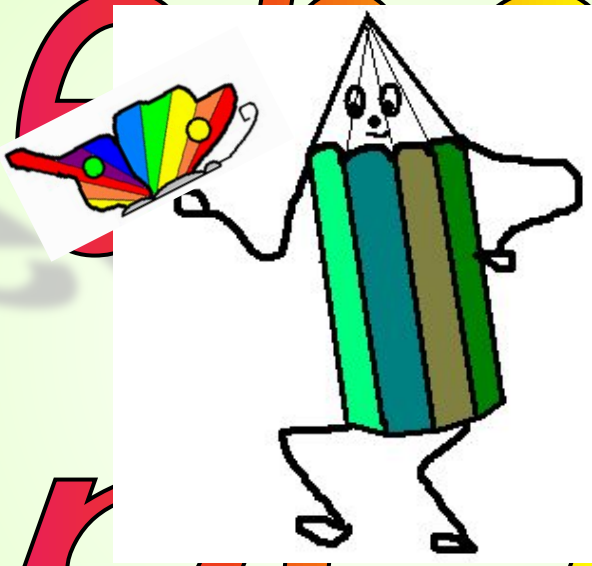

Тема урока:

Метр

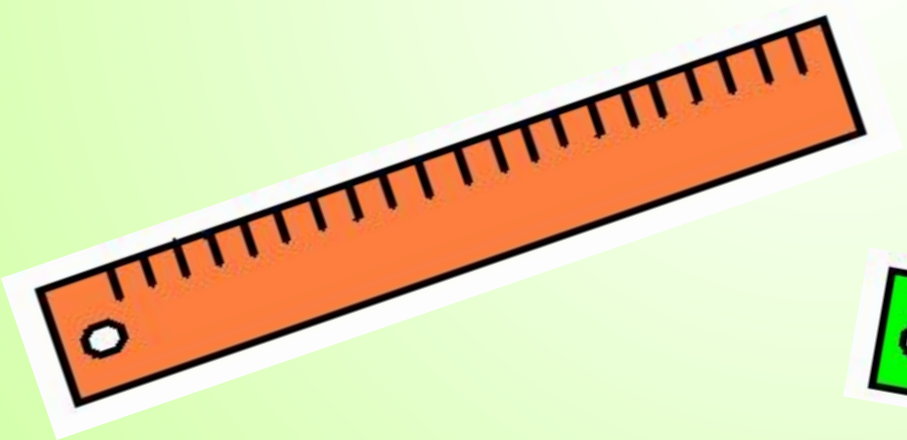

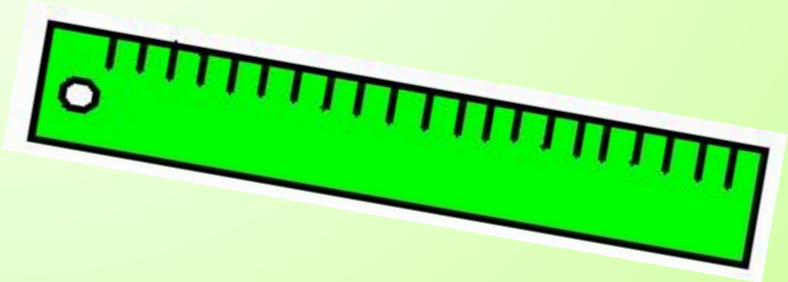

Древние единицы измерения:

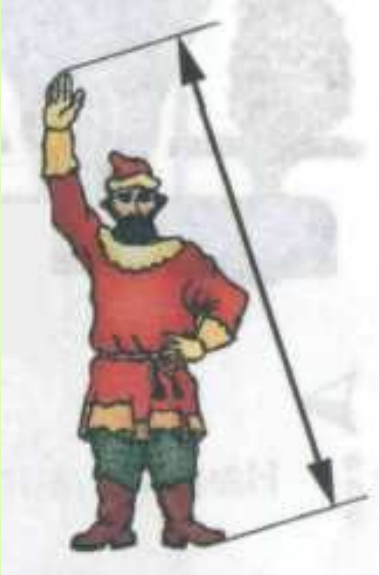

Косая сажень

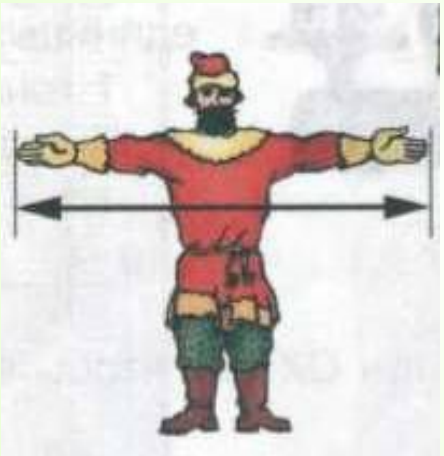

Маховая сажень

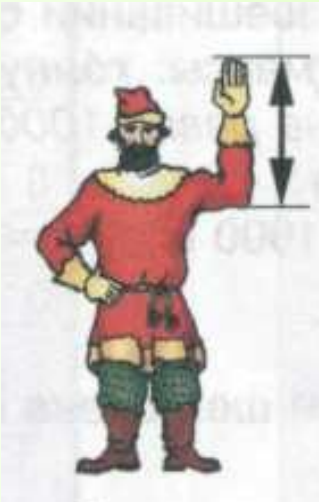

Локоть

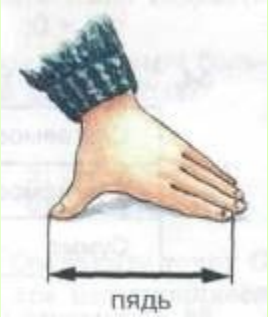

Пядь

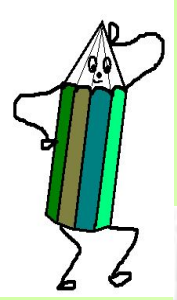

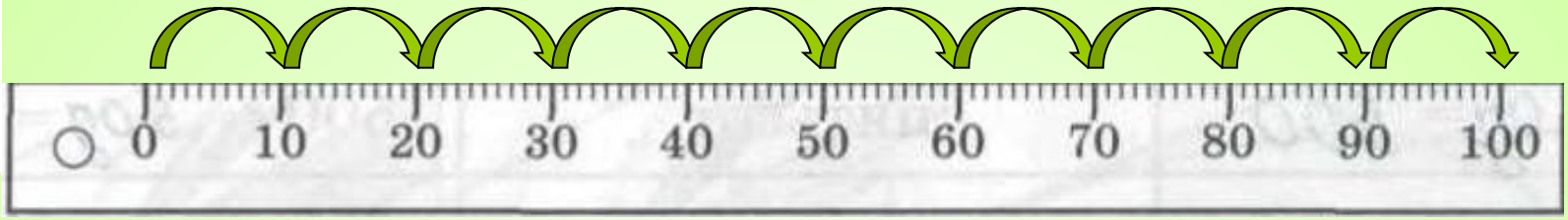

1М = 10 дм

= 100 см

дециме́тр

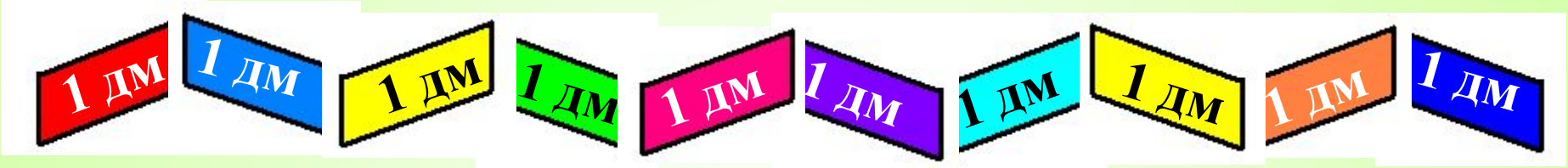

сантиме́тр

1 дм
1 дм
1 дм
1 дм
1 дм
1 дм
1 дм
1 дм
1 дм
1 дм

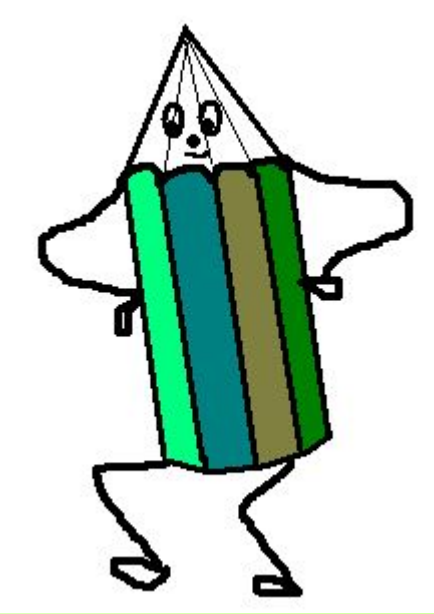

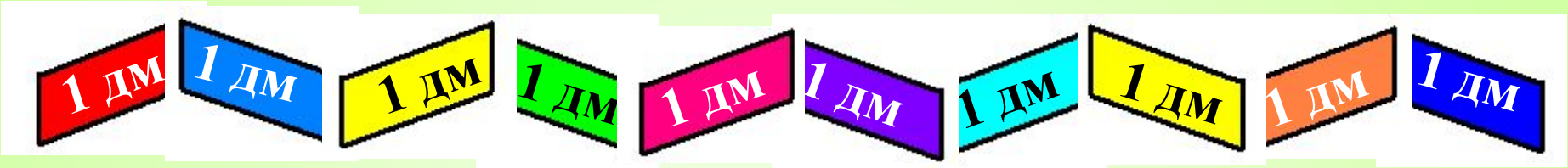
1 дм
1 дм
1 дм
1 дм
1 дм
1 дм
1 дм
1 дм
1 дм
1 дм

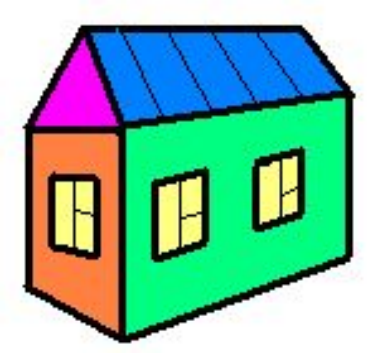

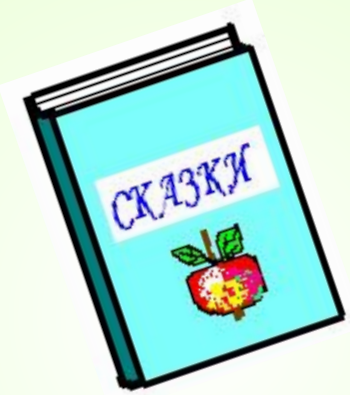
СКАЗКИ

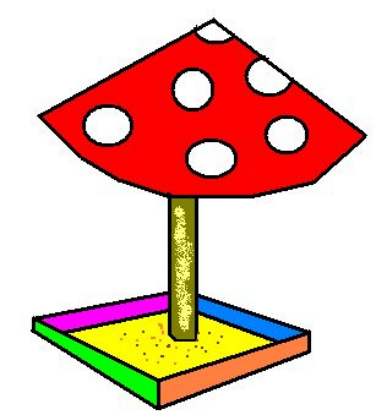

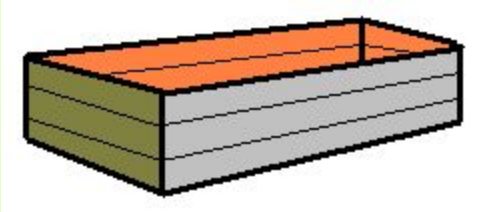

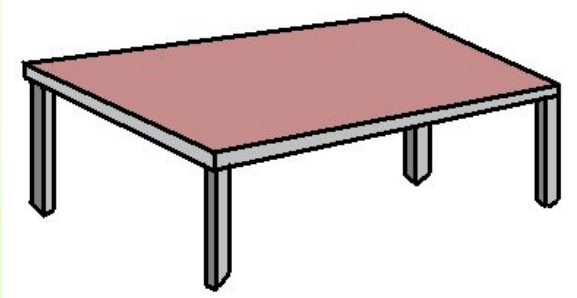

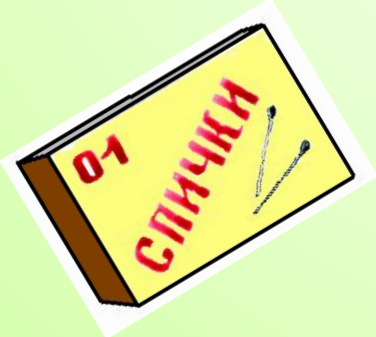
01
СПИЧКИ

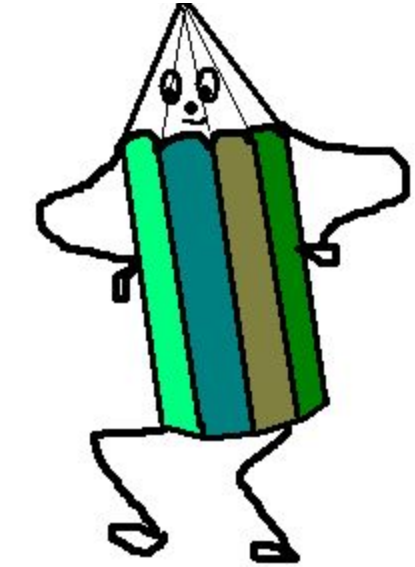

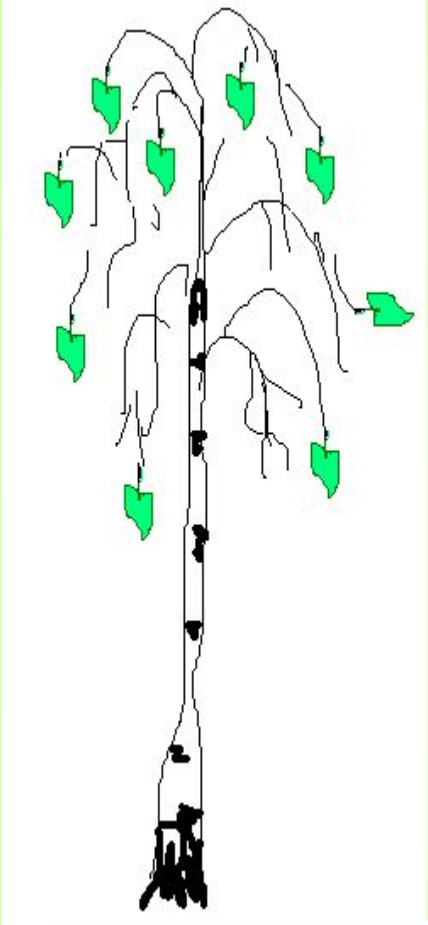

12 м

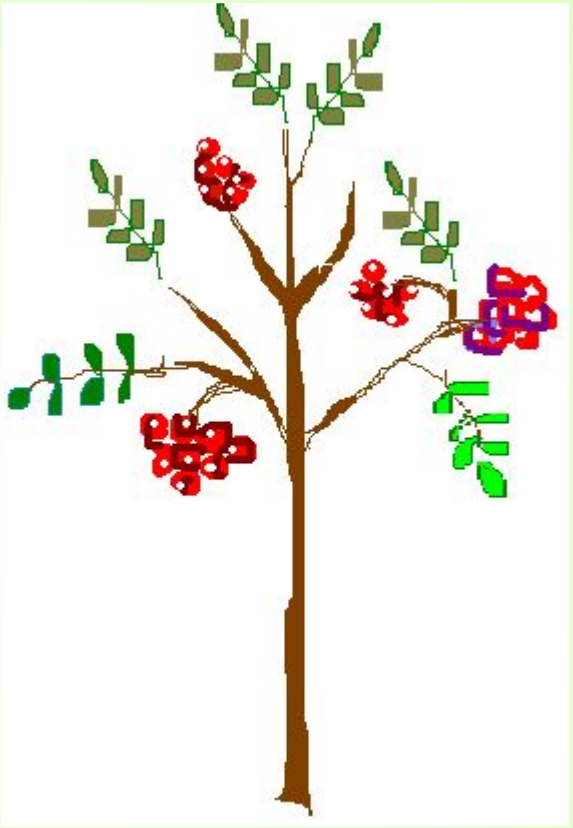

8 м

На ? м выше

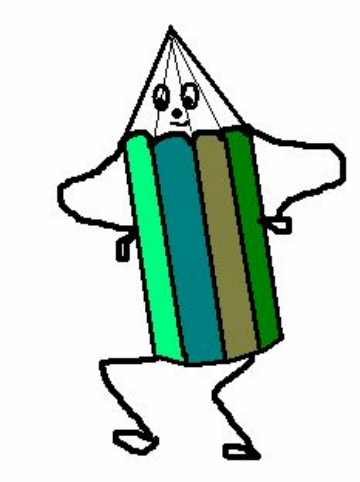

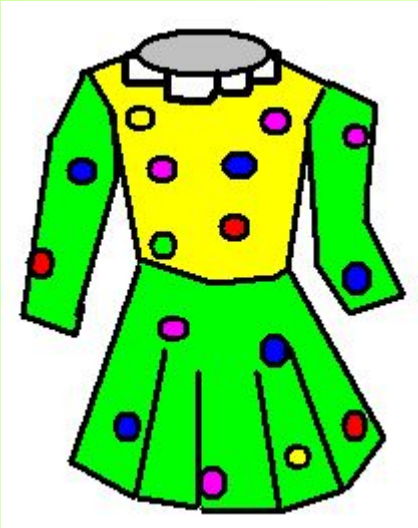

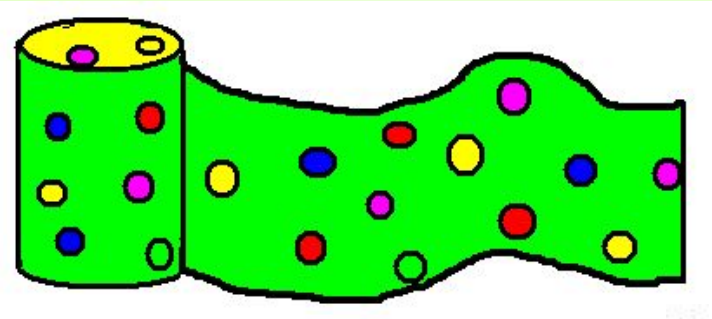

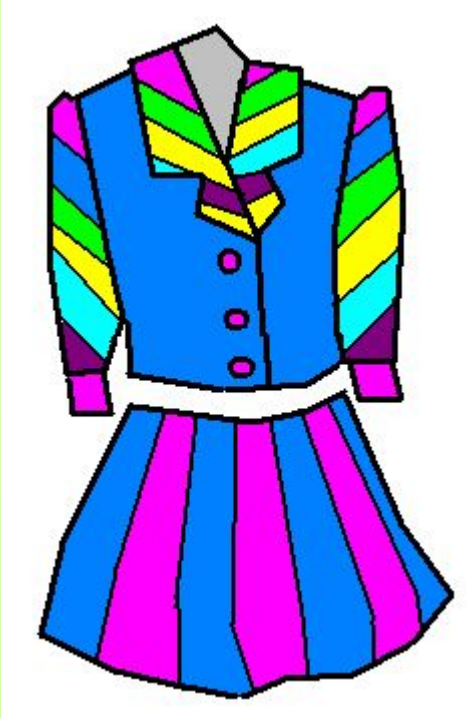

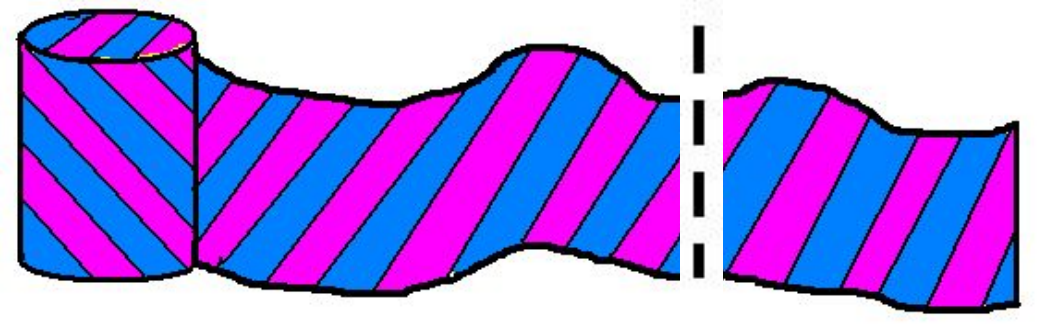

5 м

3 м

? м

Вырази в дециметрах:

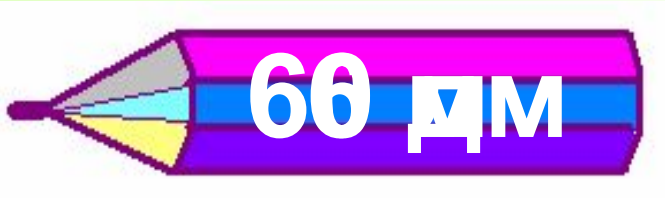

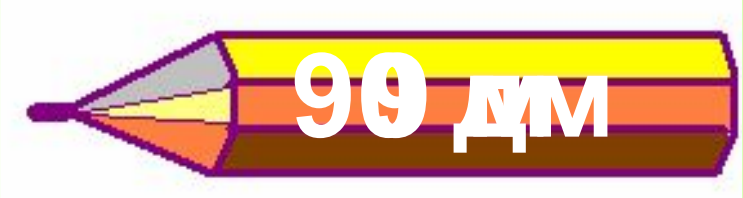

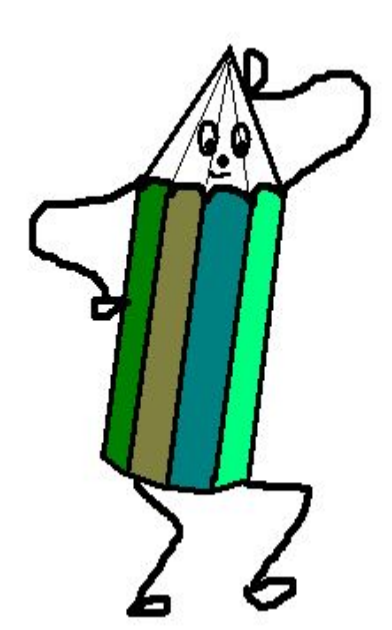

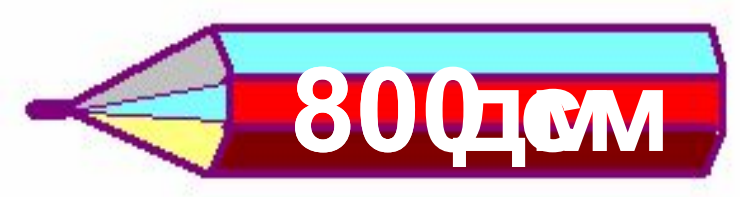

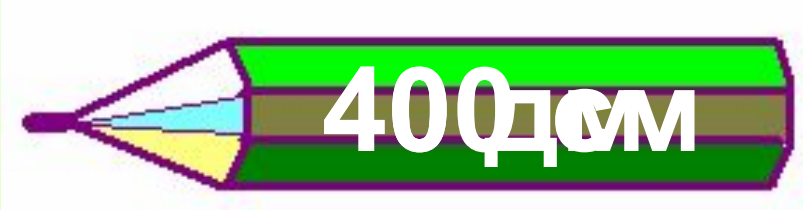

Вырази в метрах:

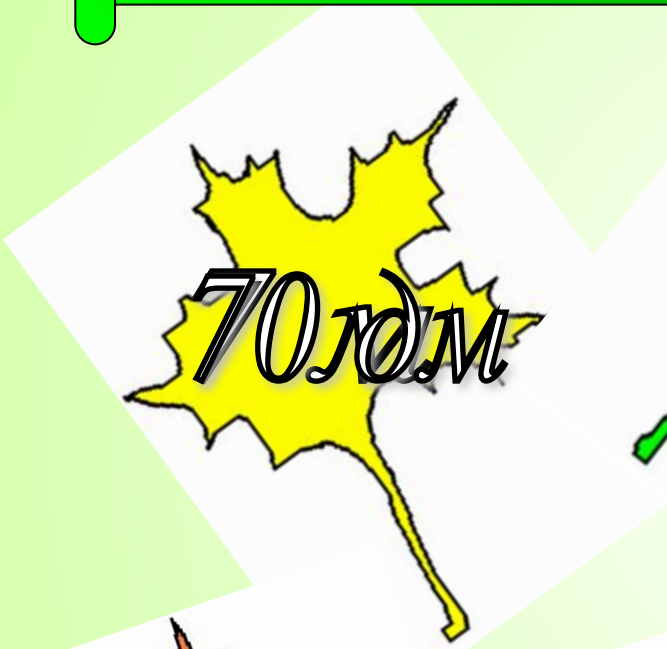

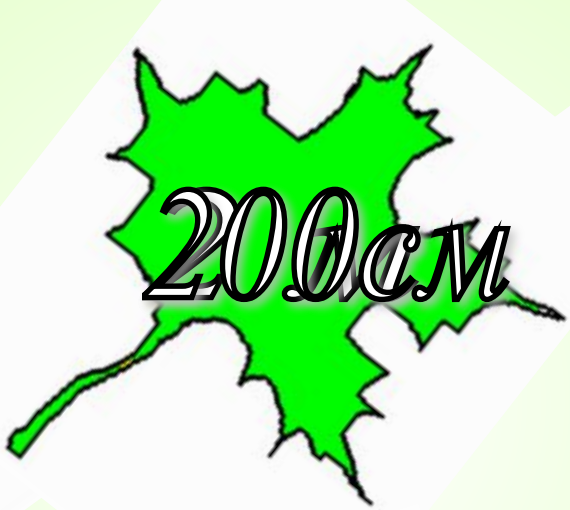

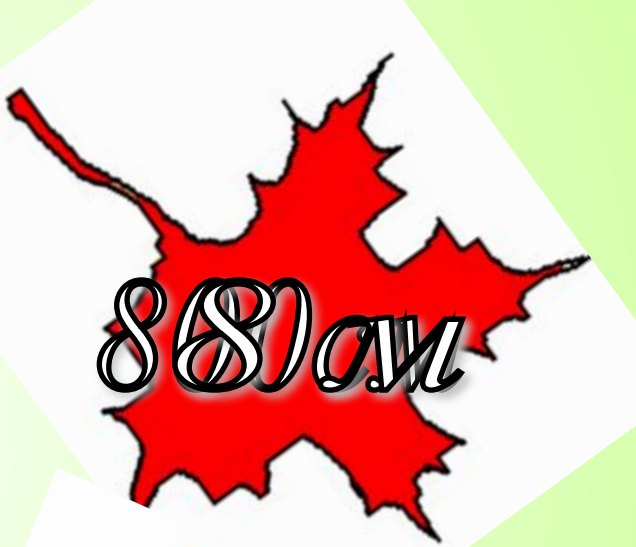

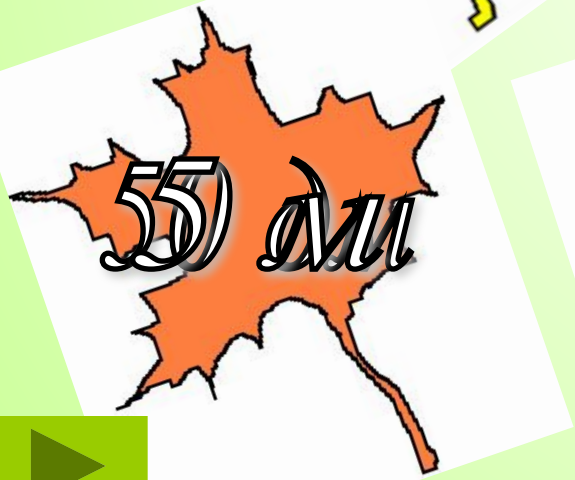

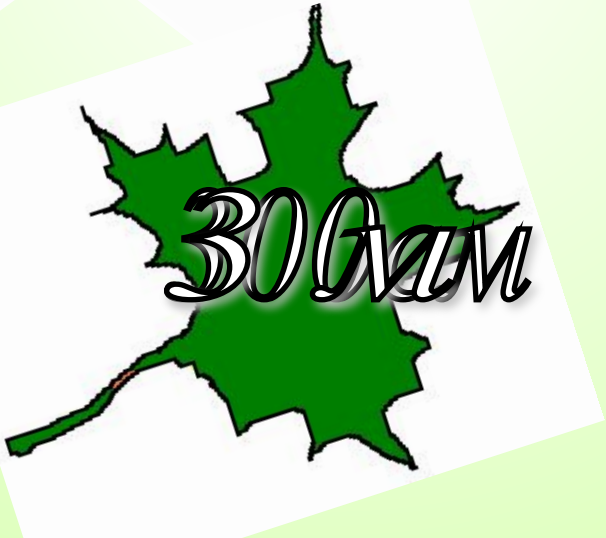

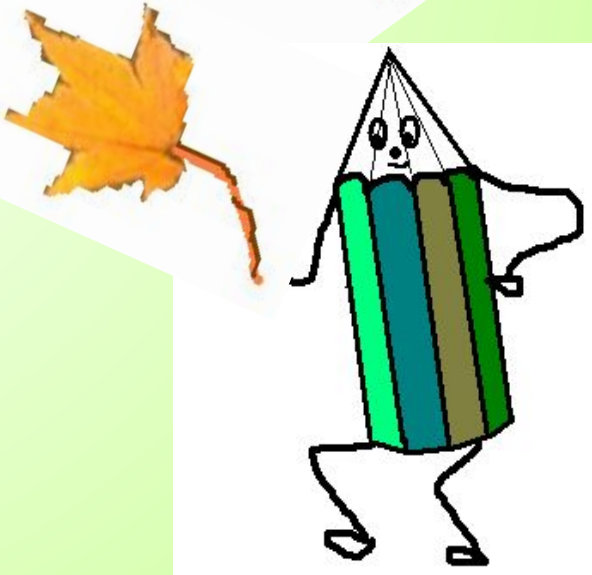

Спасибо!

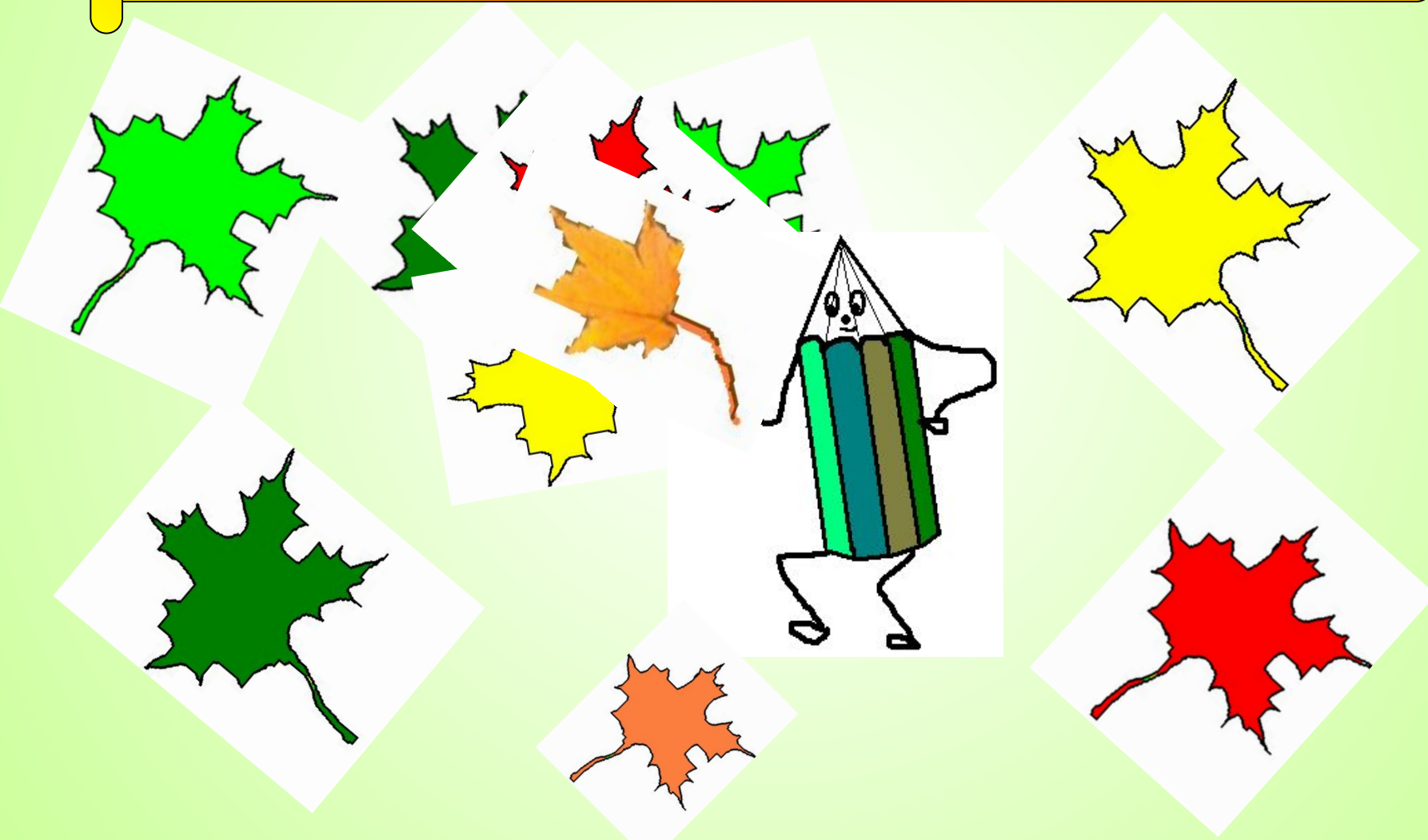

Заполни таблицу:

2 м = 20 дм = 200 см	6 м = 60дм = 600см
3 м = 30дм = 300см	7 м = 70дм = 700см
4 м = 40дм = 400см	8 м = 80дм = 800см
5 м = 50дм = 500см	9 м = 90дм = 900см

м * 80 м

7 см *

4 дм < 60 см

80 м > 80 см

90 см < 80 м

4 дм > 5 см

7 см < 3 дм

7 м > 70 см

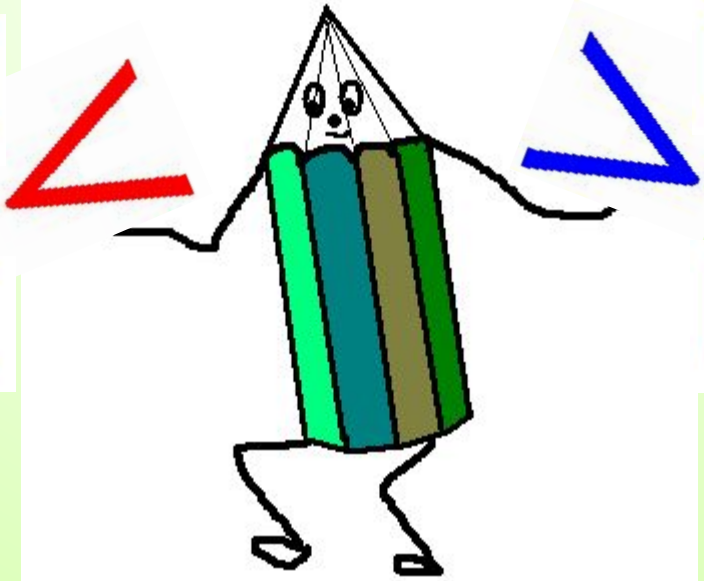

90 см < 9 м

3 м > 3 см

Домашнее задание:

Стр. 36-37,
правило, №8.

Нарисовать рисунок
или начертить схему
для составления задачи

Молодцы

Список использованных ресурсов:

1. Карпенко М.Т. Сборник загадок. Пособие для учителя. – М.: Просвещение, 1988.

2. Петерсон Л.Г. Математика. 2 класс. Методические рекомендации для учителей. – М.: Ювента, 2006.

3. Виленкин Н.Я. Математика. 5 класс. – М.: Мнемозина, 2006.

4. Кордюкова С. Единицы нужны всем. – М.: Детская литература, 1972.

5. http://repey.by.ru/image_page_48.htm – рисунок на титульном слайде.

6. Диск MP3. 100 лучших детских песенок. Выпуск 2. Компания Рекорд.

032. Дорогою добра.