Устный счет

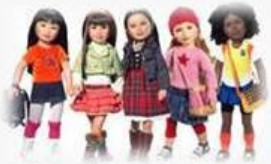

http://aida.ucoz.ru

Чем похожи и чем отличаются фигуры?

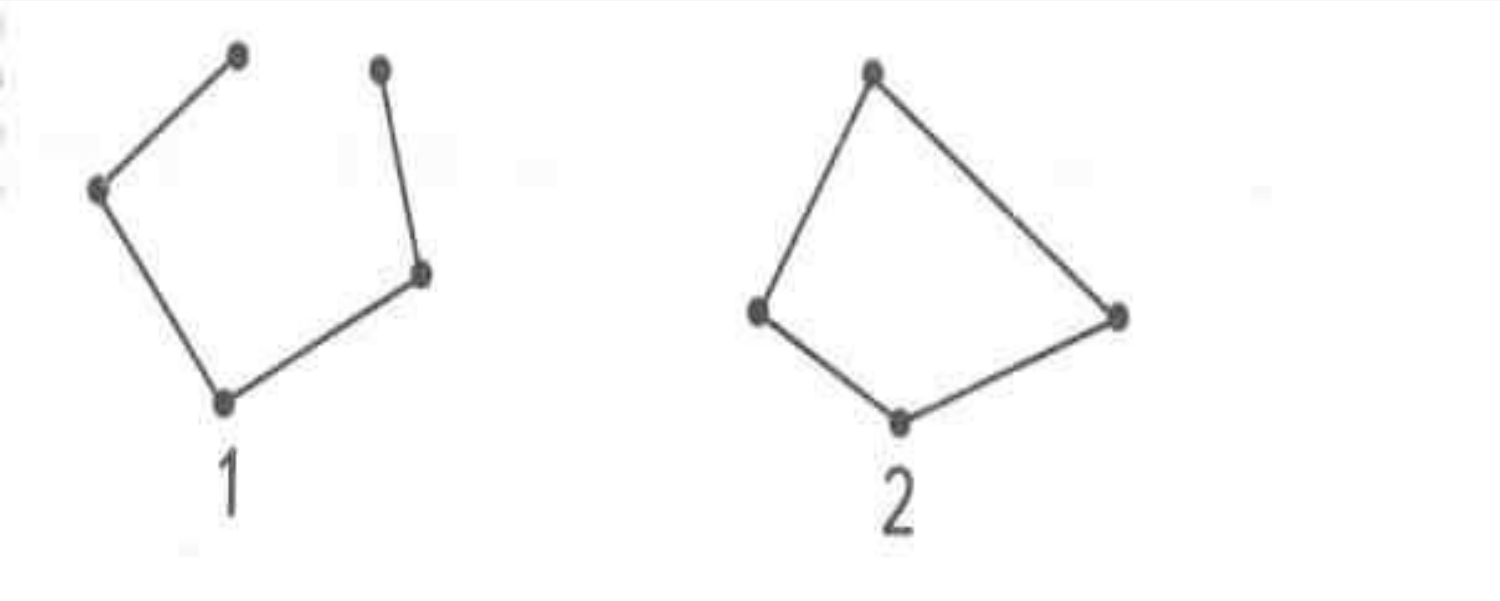

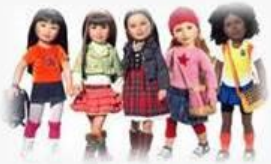

http://aida.ucoz.ru

На уроке математики ученики получили задание начертить замкнутую ломаную, состоящую из пяти звеньев. Ваня, Юра, Оля и Таня выполнили задание так.

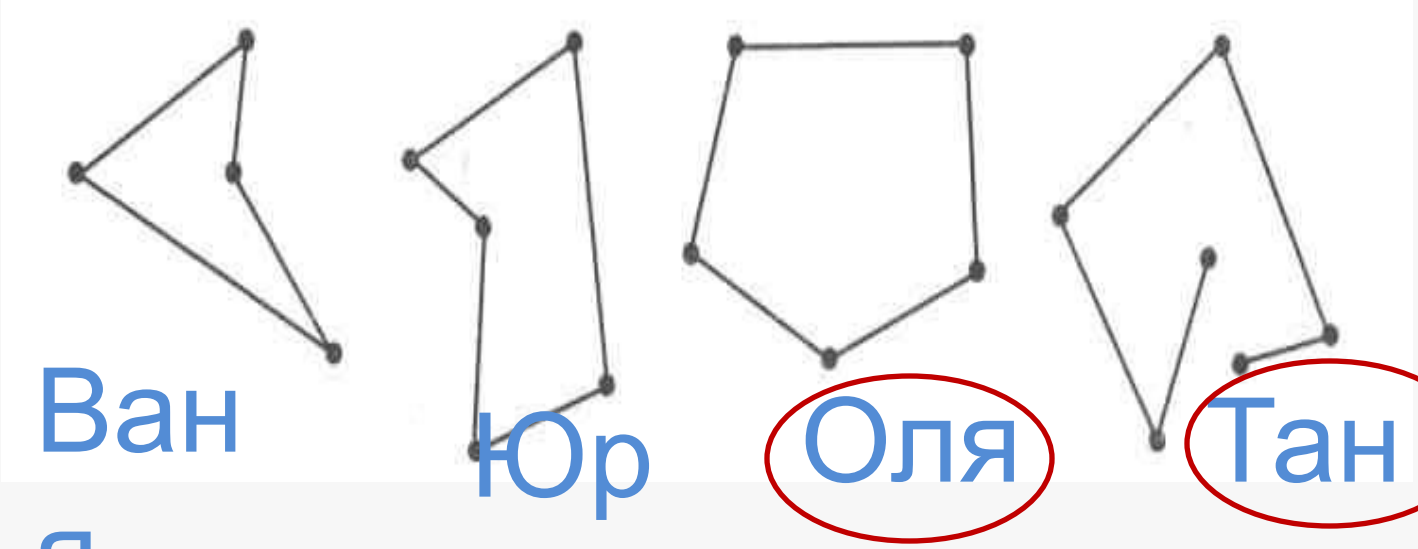

Кто из учеников справился с заданием? Объясни ошибки остальных.

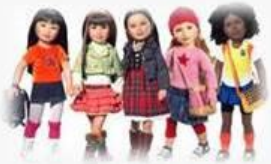

http://aida.ucoz.ru

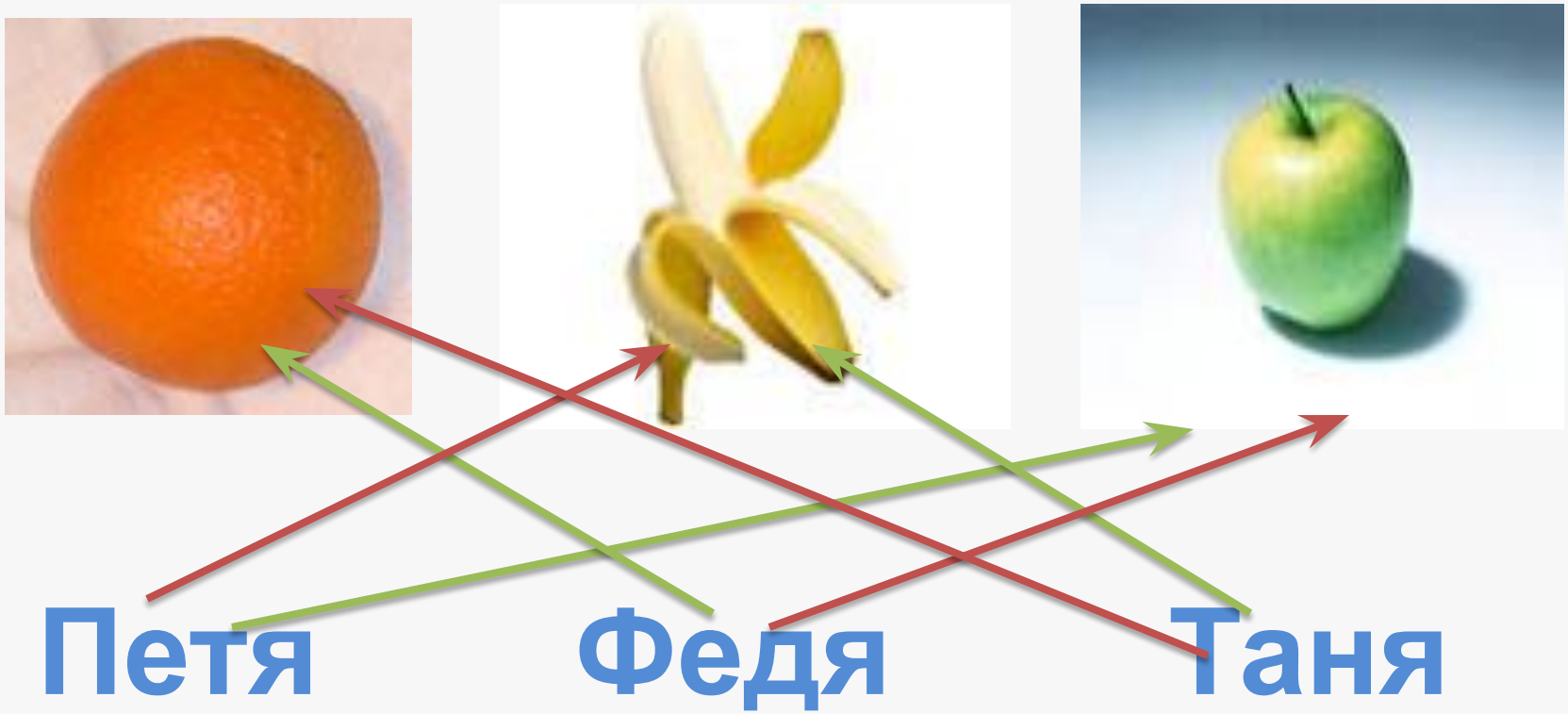

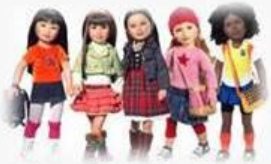

Один из мальчиков взял яблоко, Петя взял не апельсин, а банан взял не Федя.

Кто какой фрукт взял?

http://aida.ucoz.ru

Определи массу одного пакета?

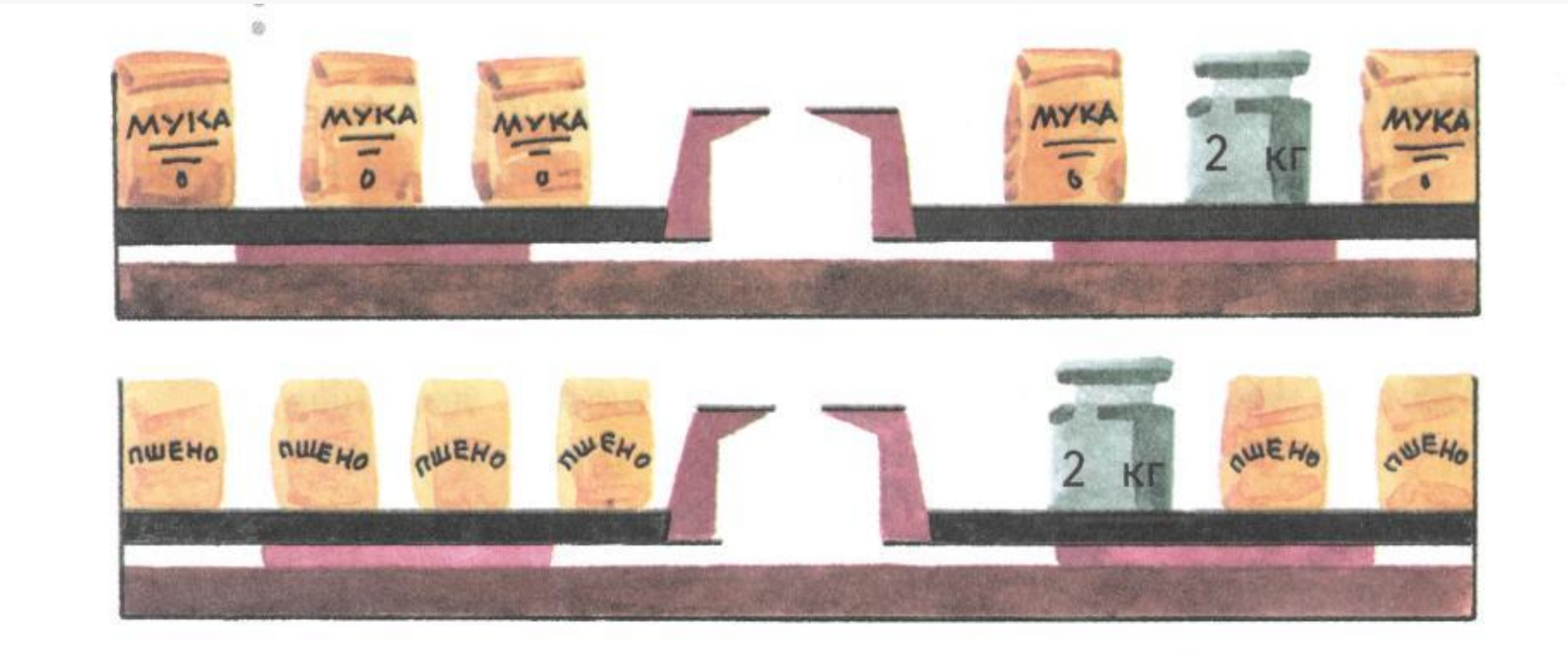

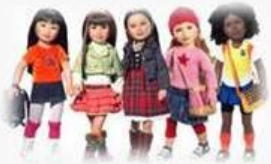

http://aida.ucoz.ru

Сколько банок консервов ещё можно уместить в ящике?

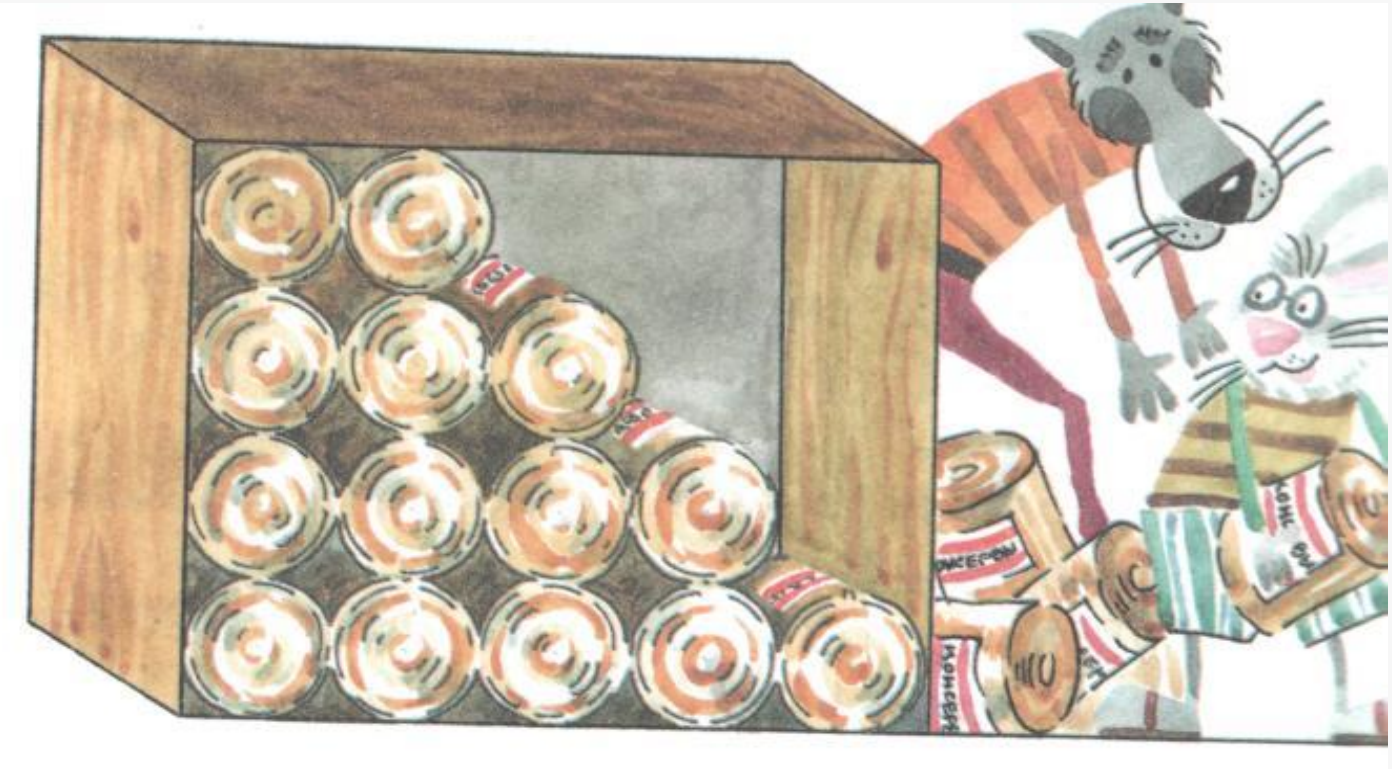

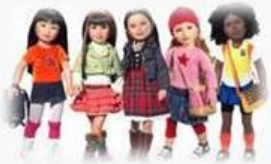

http://aida.ucoz.ru

Сколько сдачи получил покупатель, если он дал кассиру 300р. 80 к.?

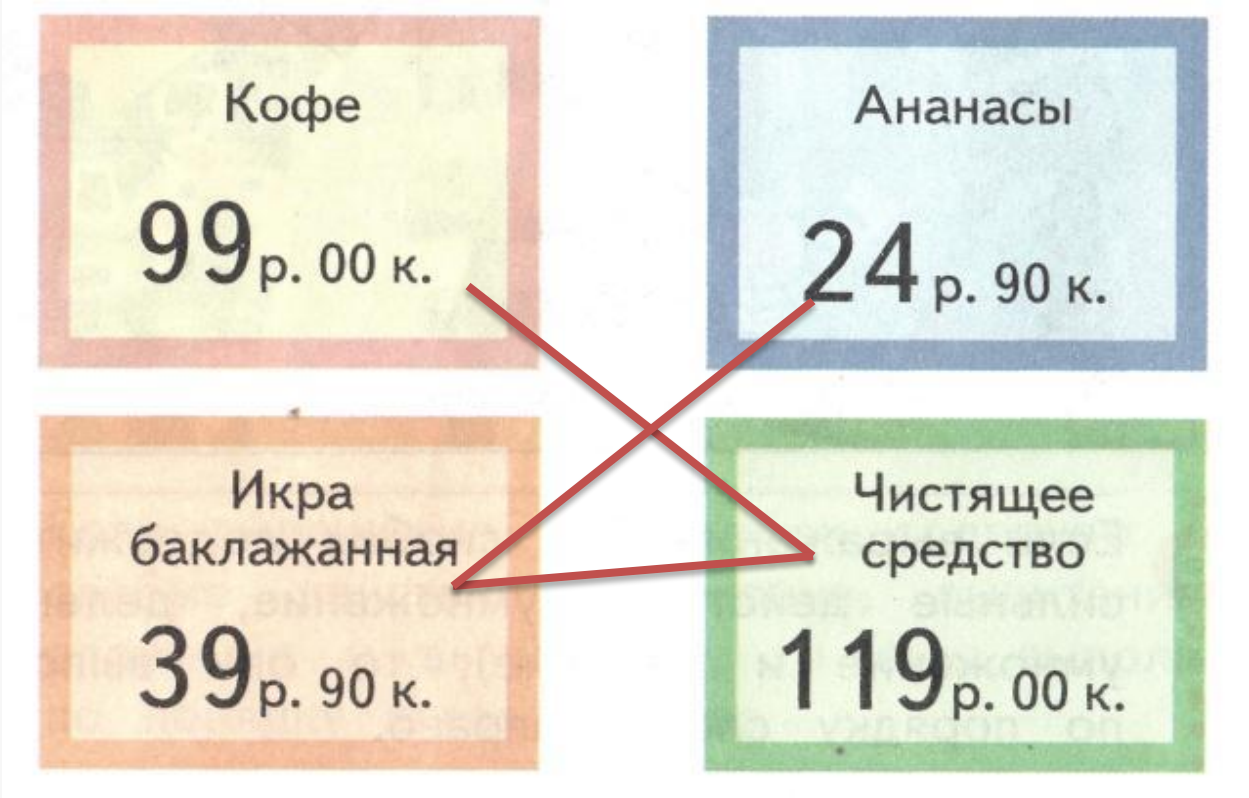

257 р. 90 к.

282 р. 80 к.

218 р.

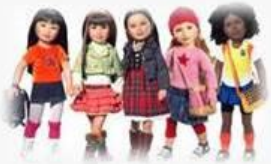

http://aida.ucoz.ru

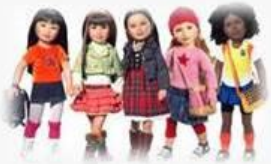

http://aida.ucoz.ru

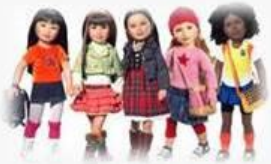

http://aida.ucoz.ru

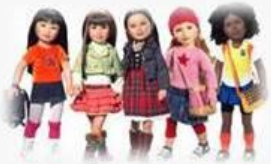

http://aida.ucoz.ru