Математика.

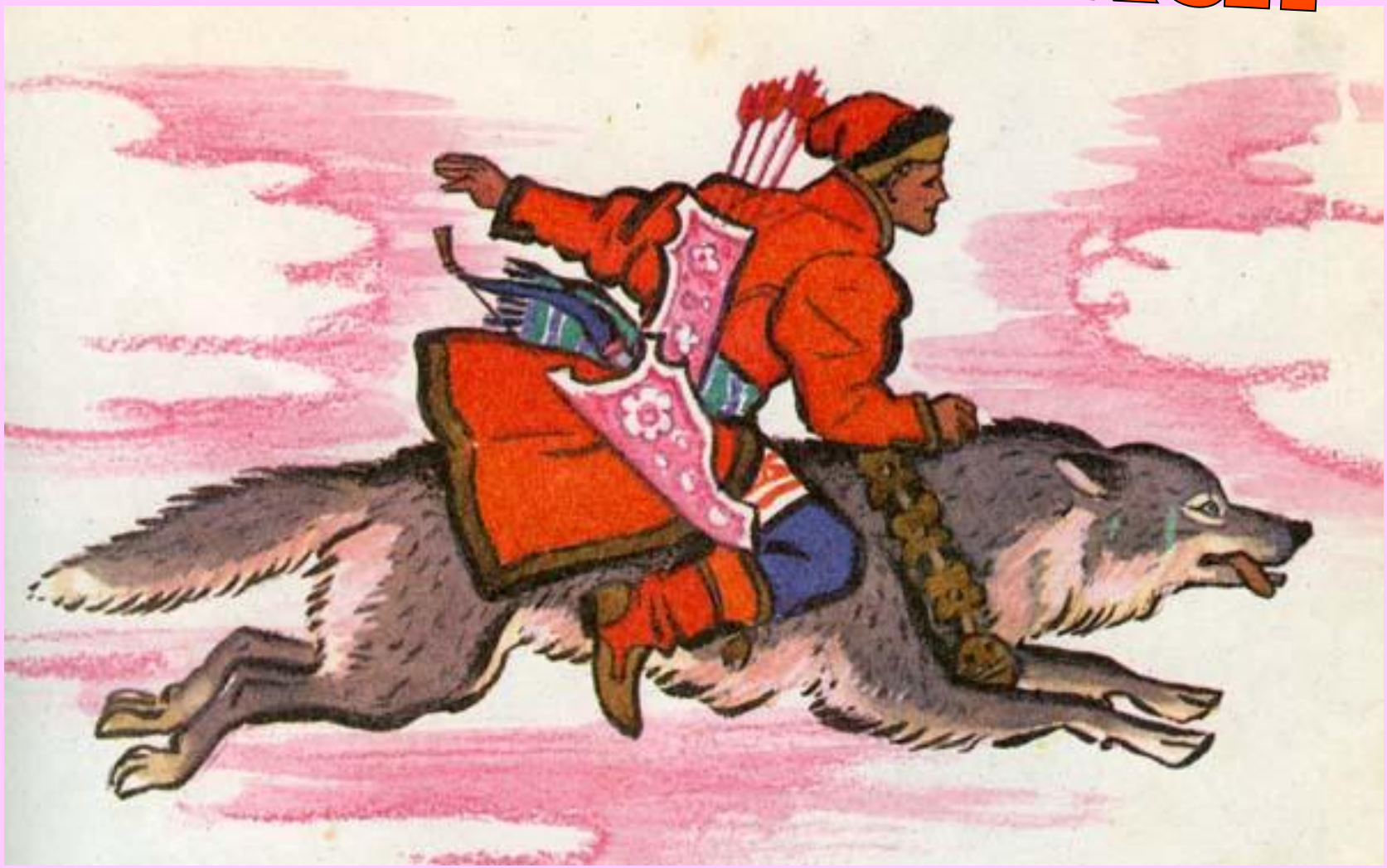

А теперь поиграем!
Вперёд за волшебным клубочком.

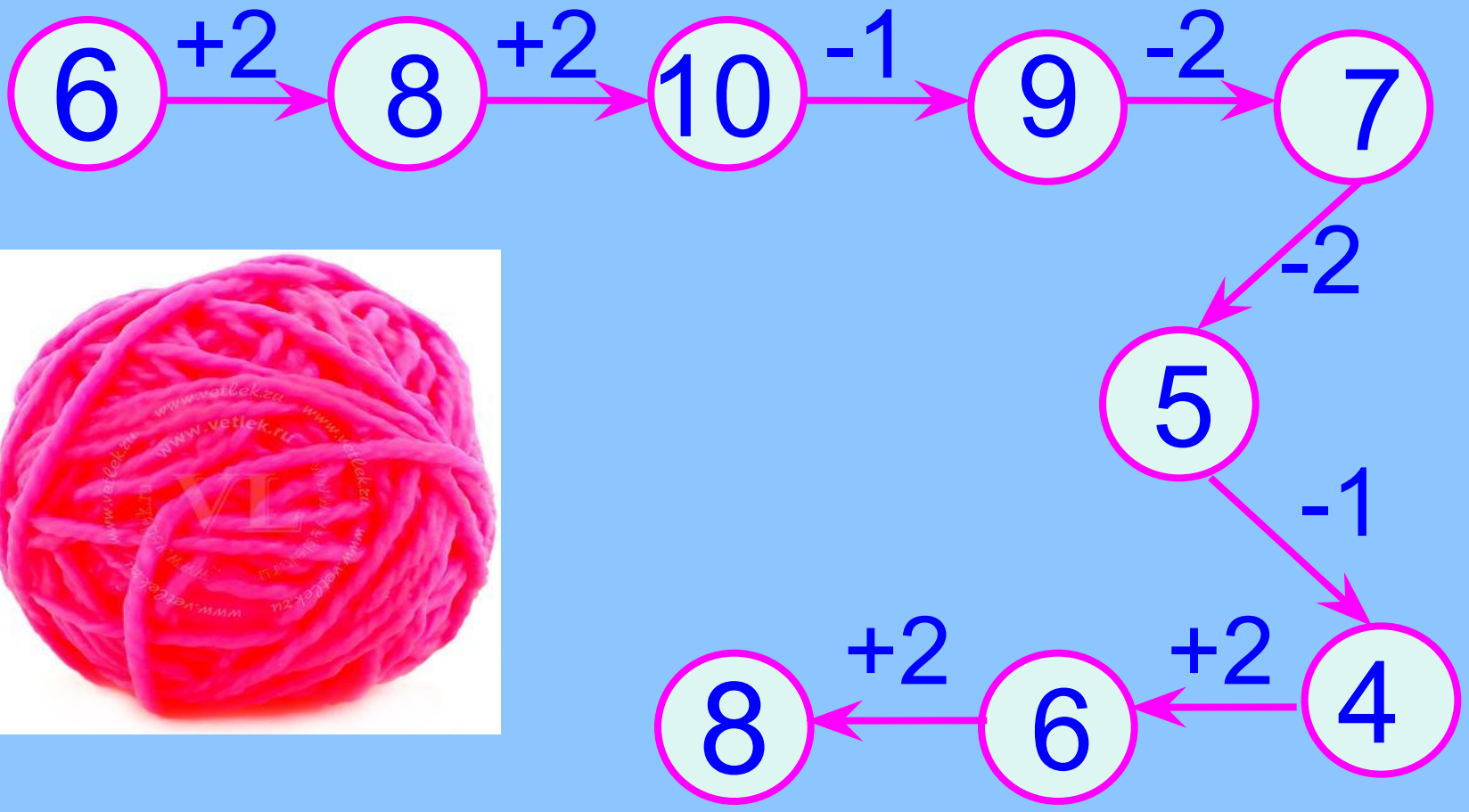

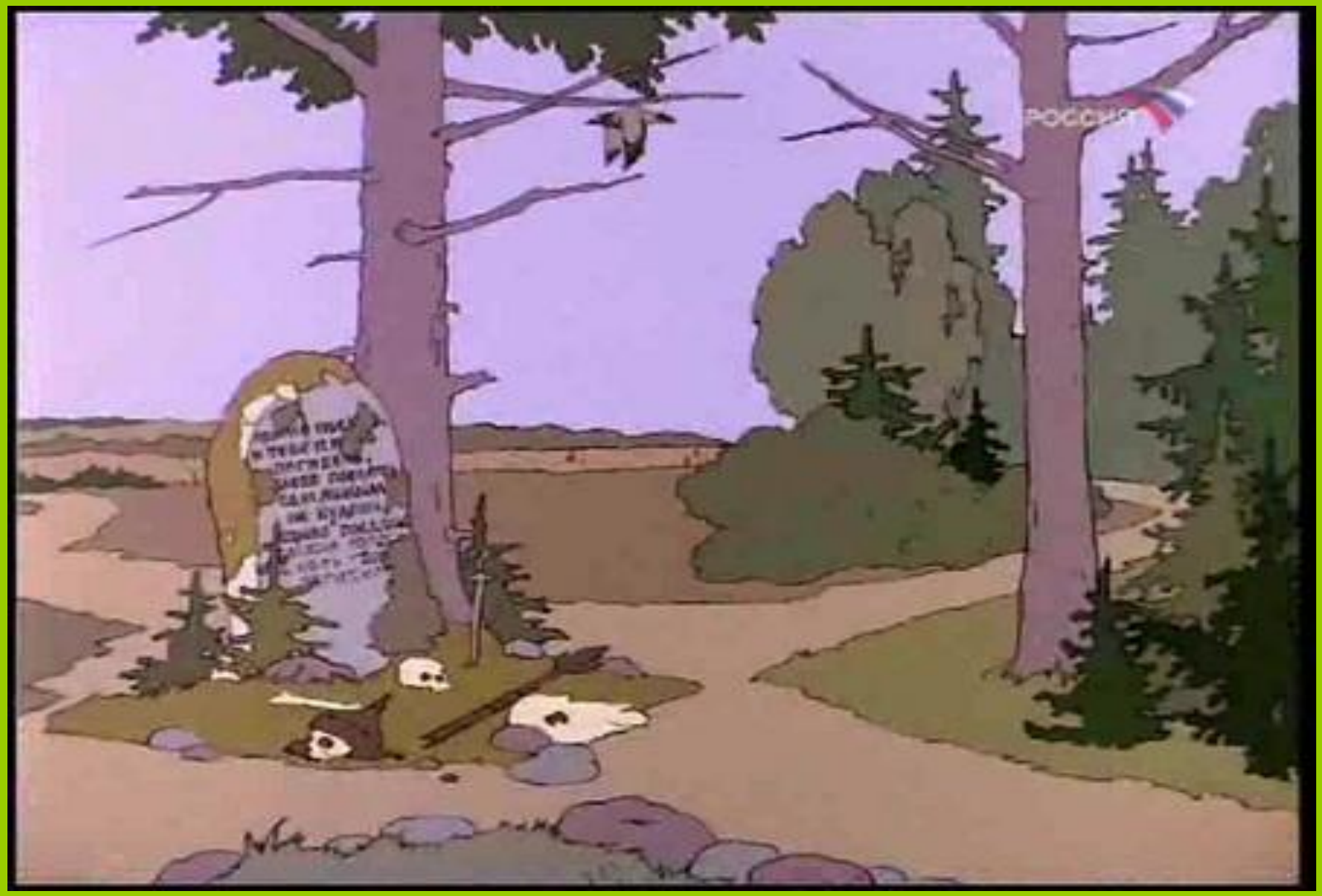

Три дороги пройдёшь,
путь к Кощею найдёшь.

Проверка.

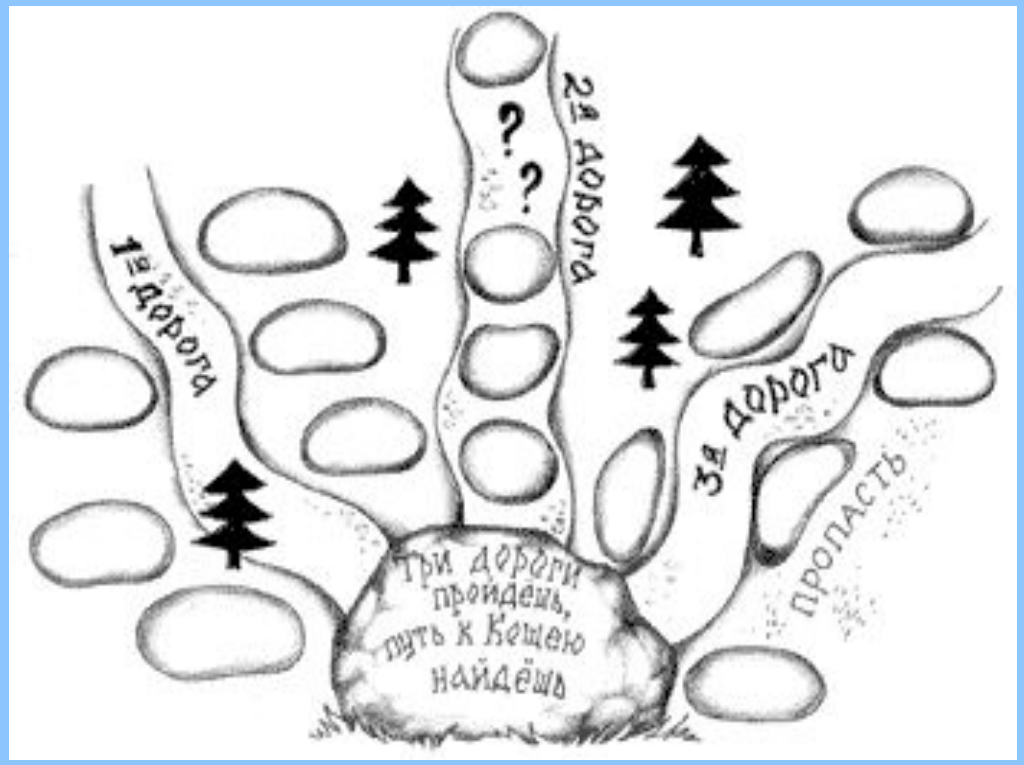

1 дорога.

1, 2, 3, 4, 5, 6, 7, 8, 9, 10.

2 дорога.

2, 4, 6, 8, 10.

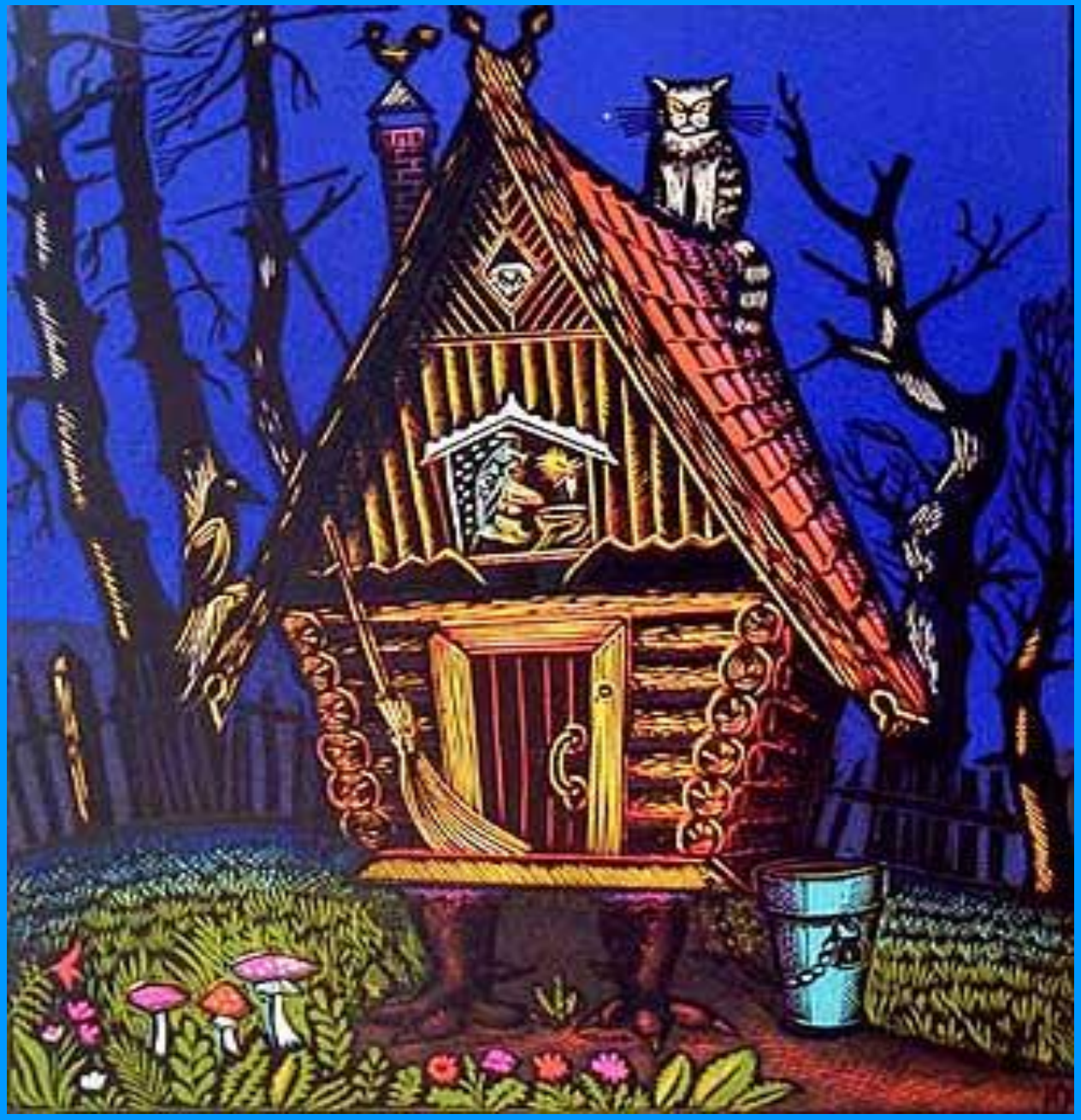

3 дорога.

10, 8, 6, 4, 2.

Задача

- Пять ворон на крышу сели,
- Две ещё к ним прилетели,
- Отвечайте быстро, смело:
- Сколько всех их прилетело?

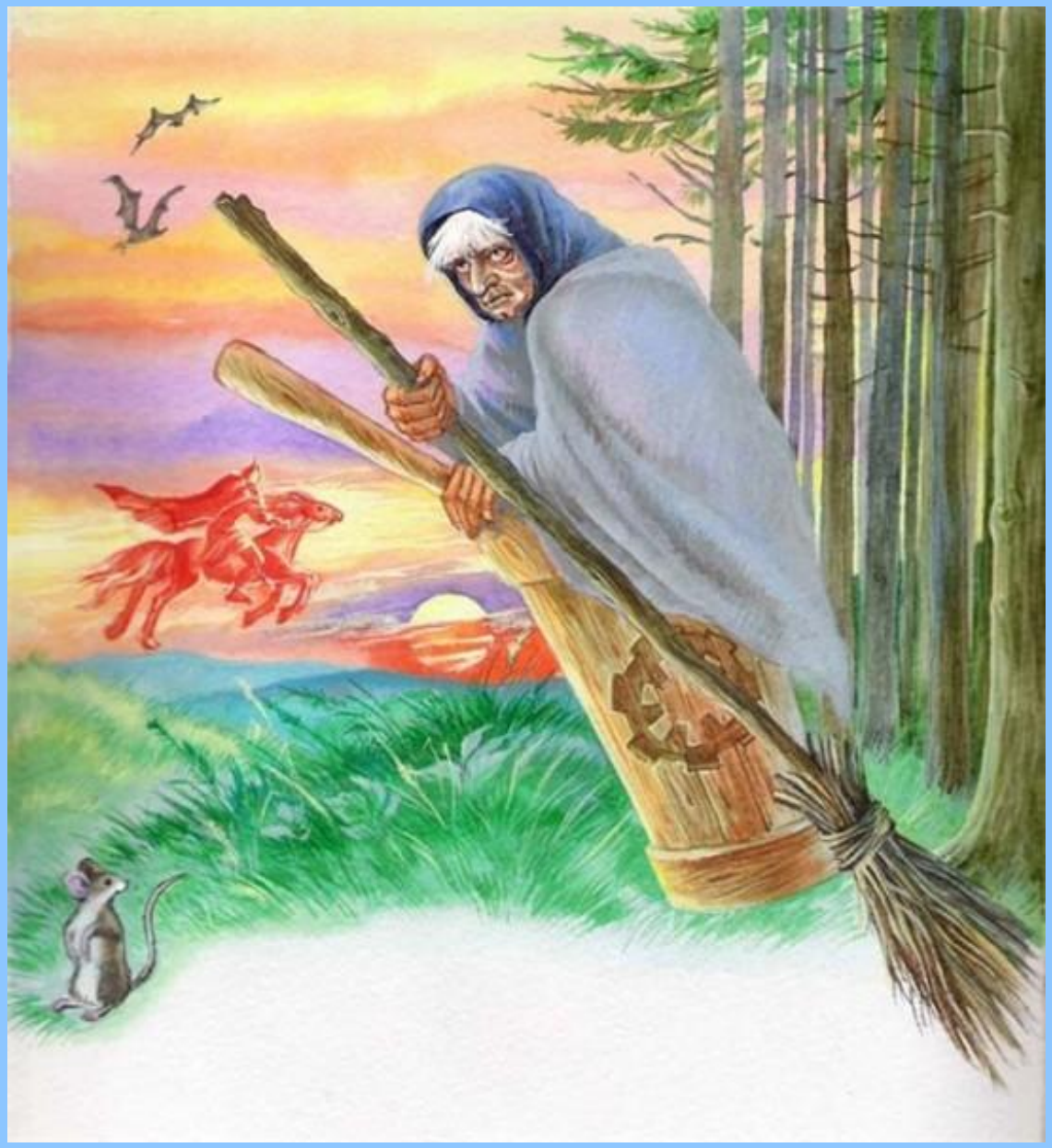

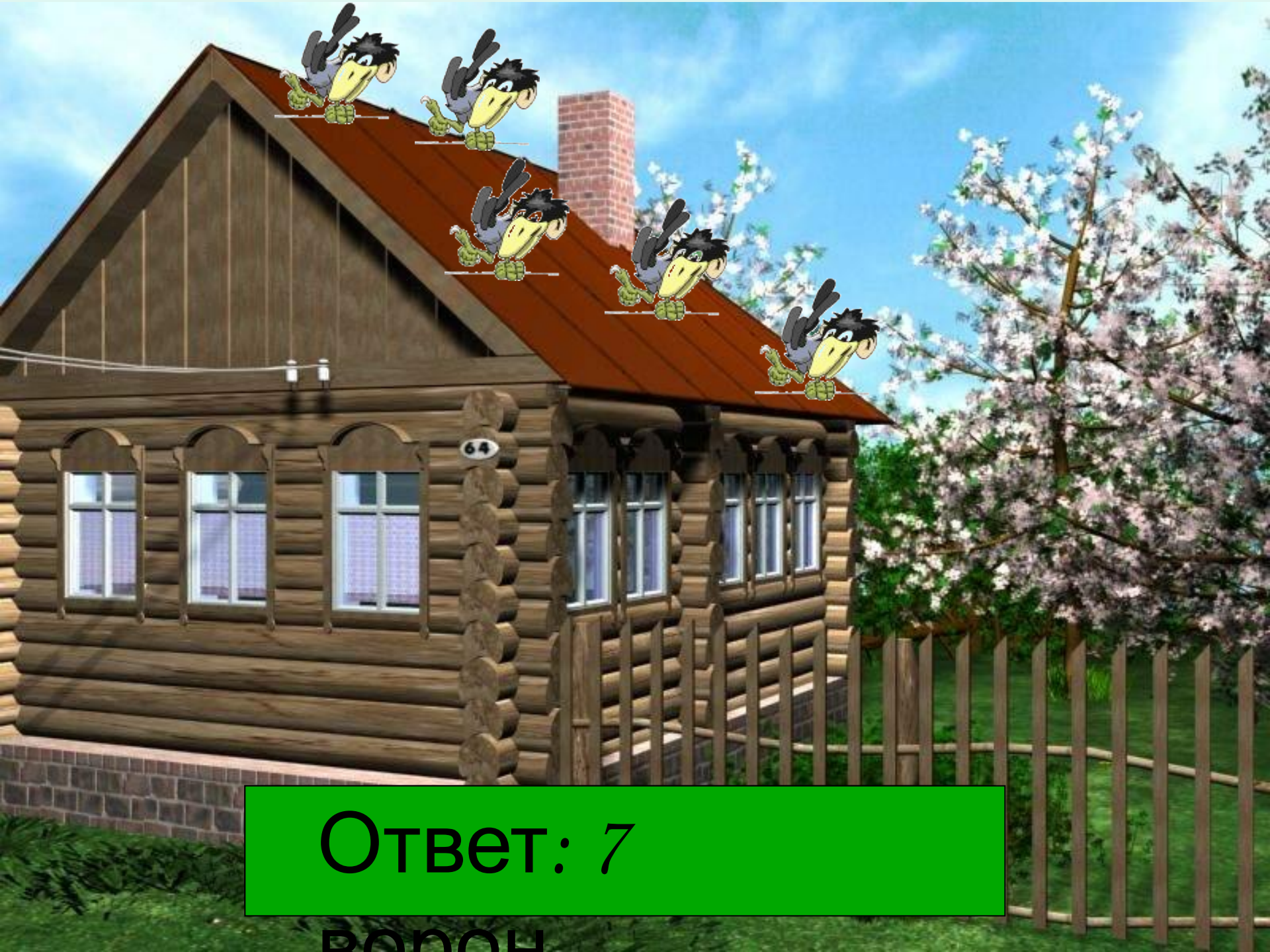

Ответ: *7* ворон

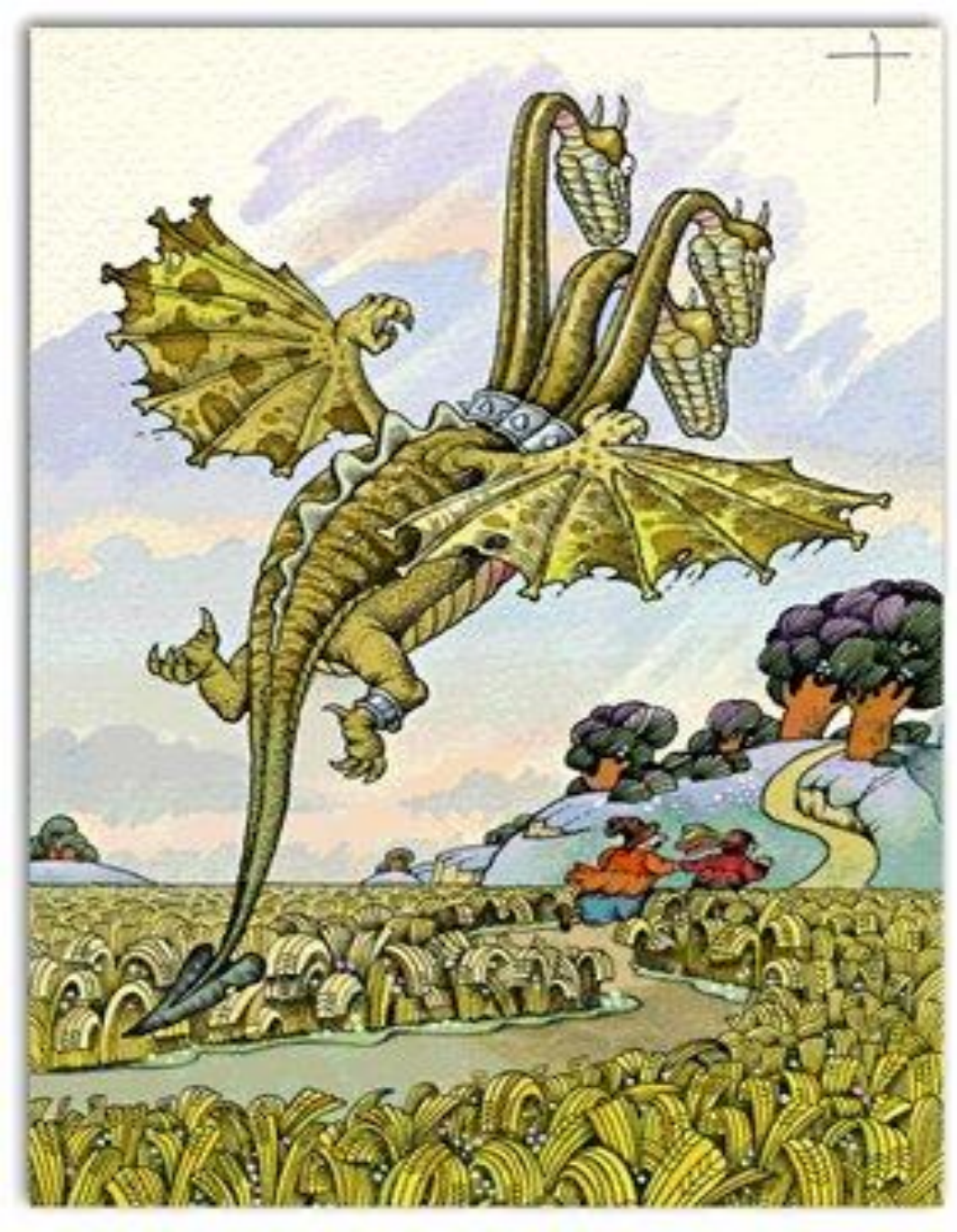

У Змея Горыныча **3 головы,** а у его старшего брата **на 4 головы больше**. Сколько голов у старшего брата?

Составь фигуру.

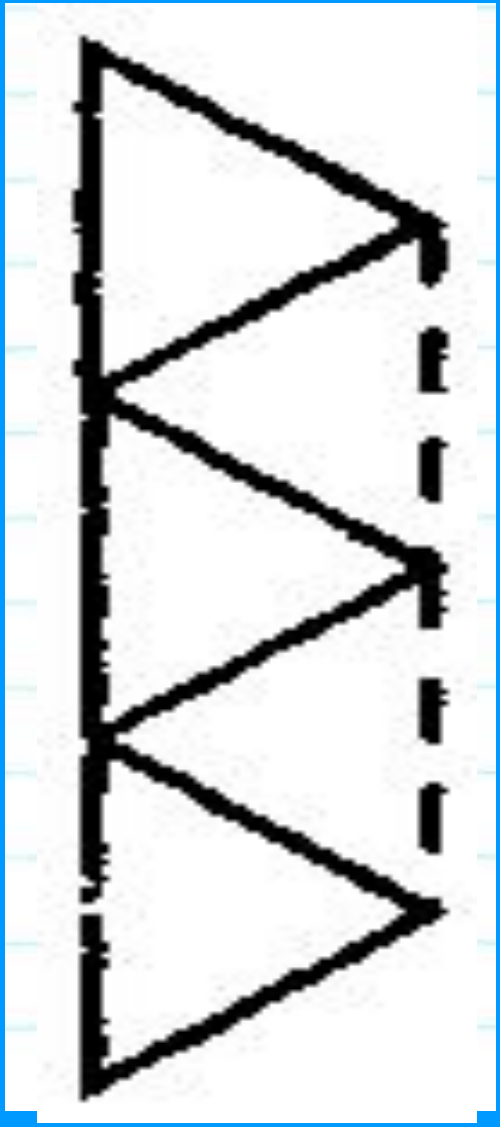

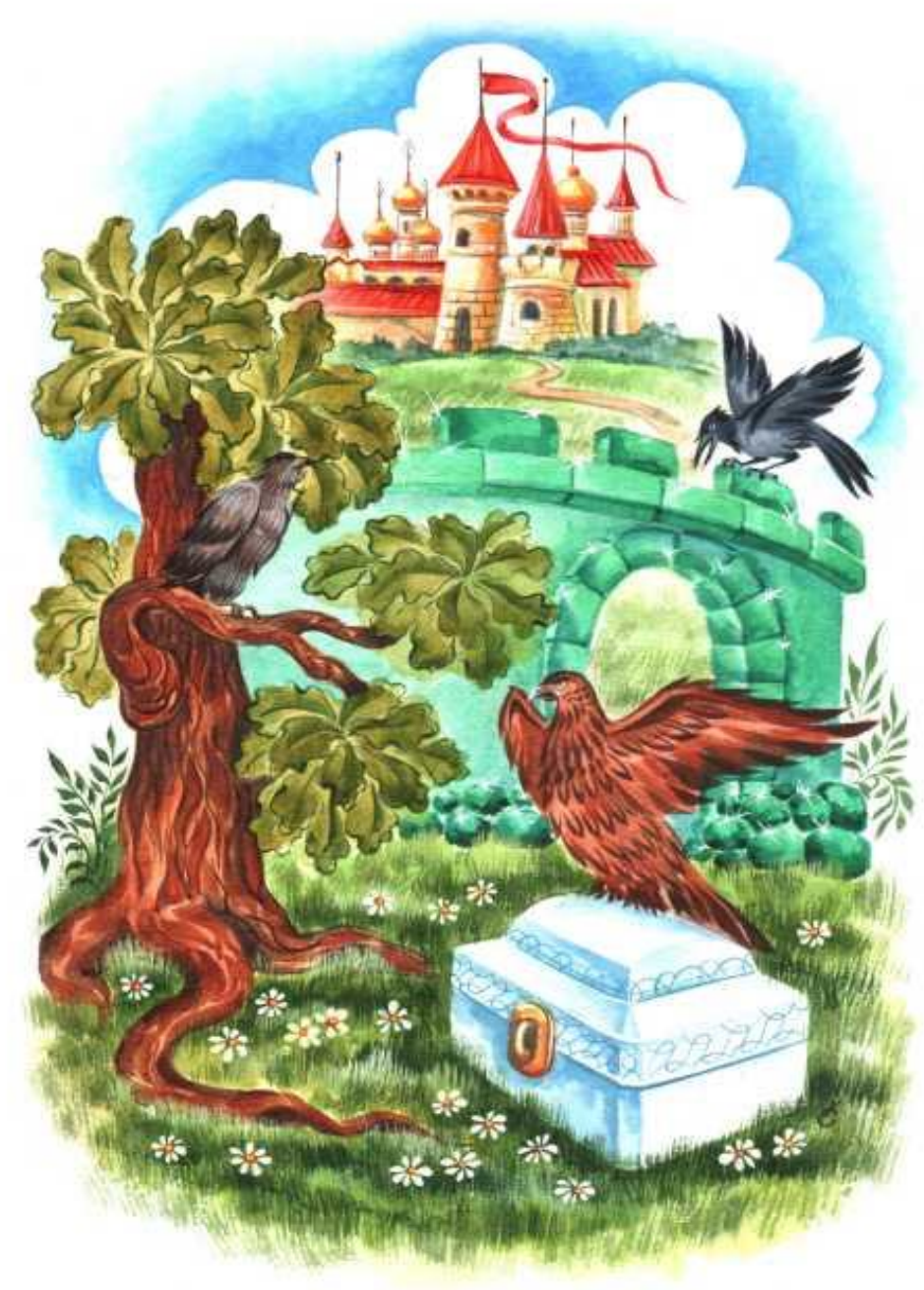

Самостоятельная работа.

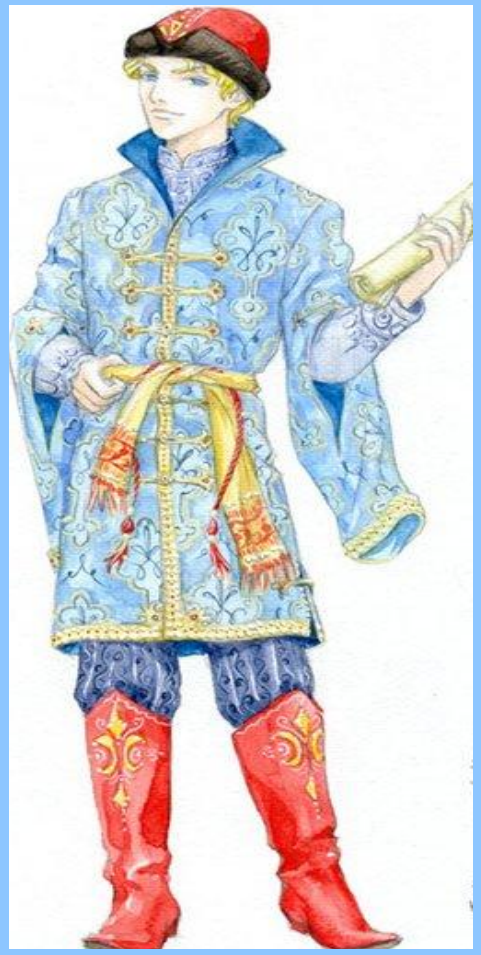

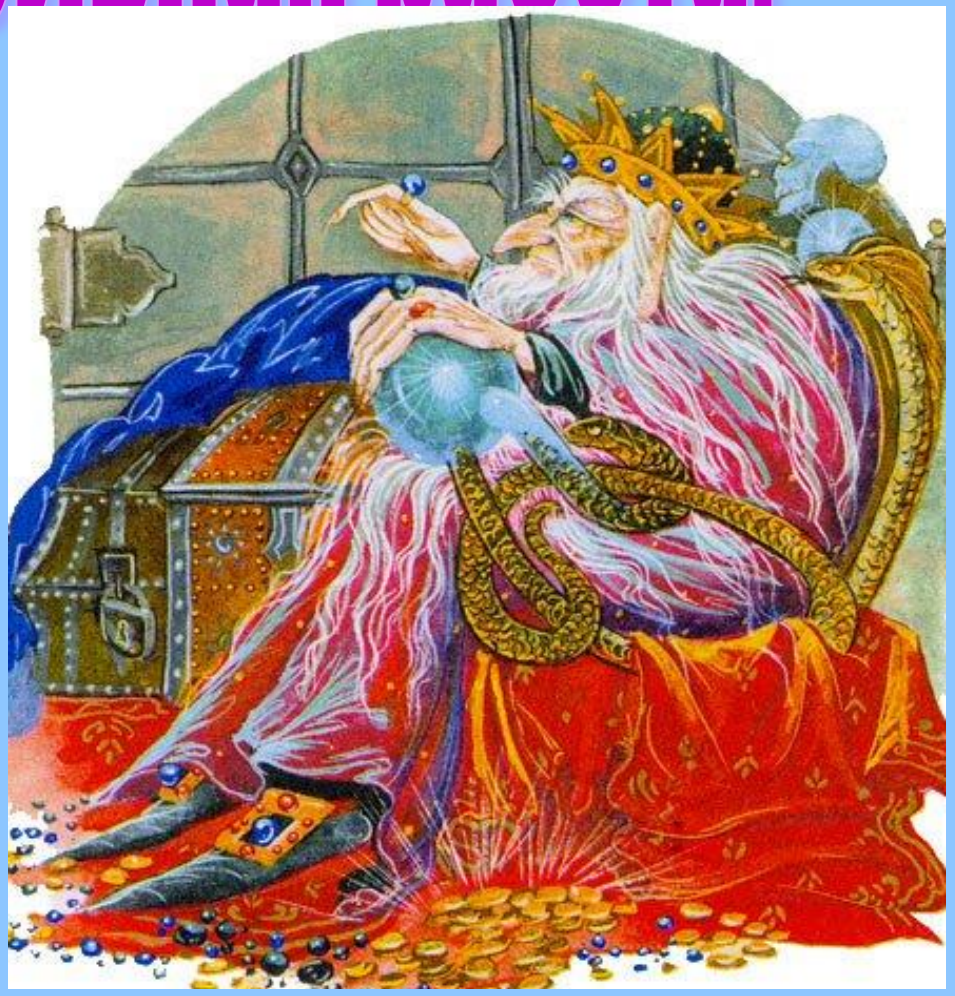

Выбери башню.

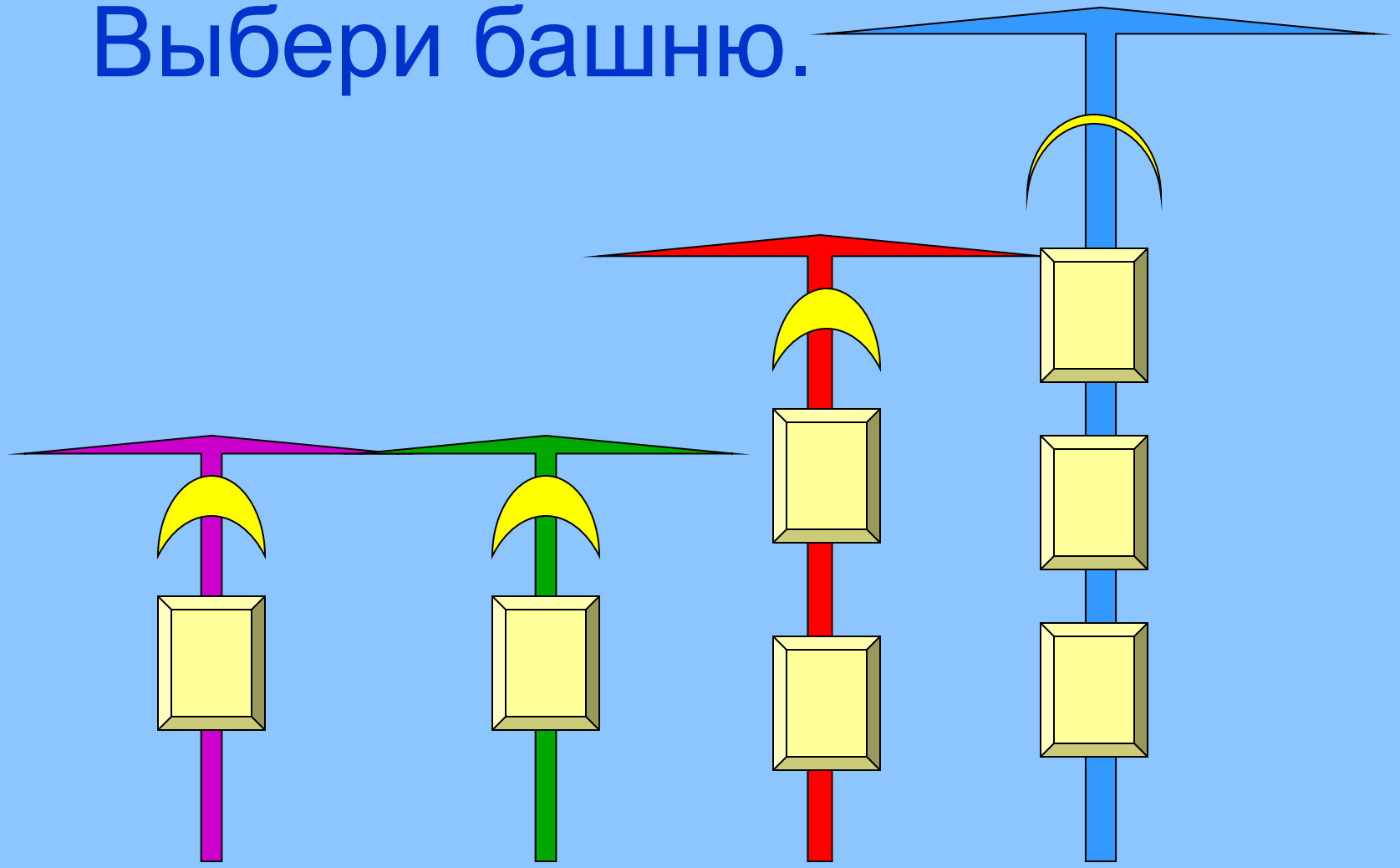