19 октября.
Классная работа.

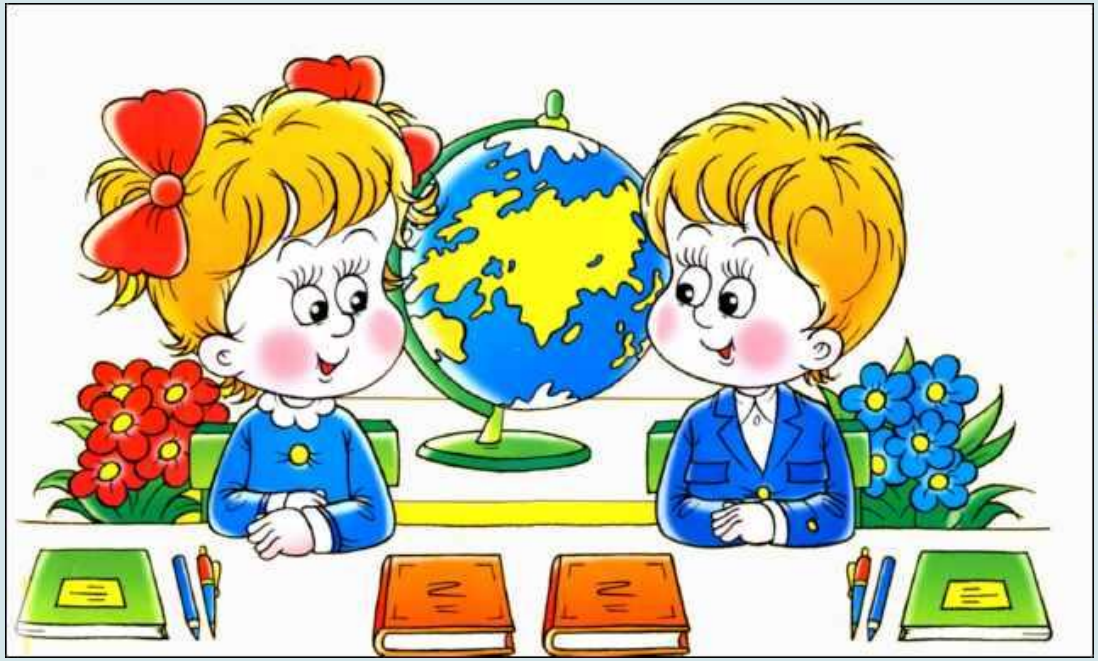

Устный счёт

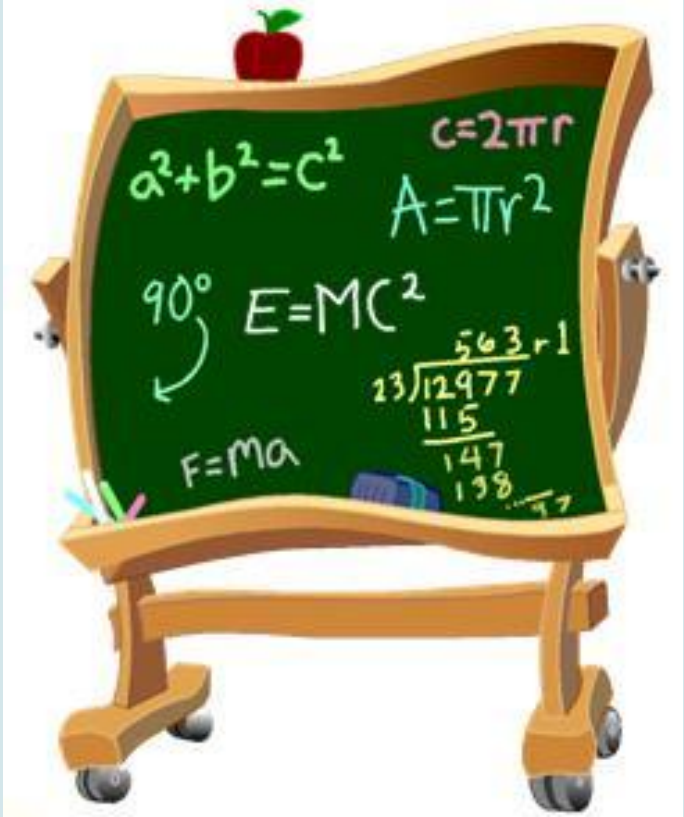

Запишите числа, в которых:

9 сот. 5 дес. 7ед.

6 ед. 5 дес. 3сот.

6 сот. 7 ед.

4 сот. 8 дес.

70 дес.

957, 356, 607, 480, 700

Молодцы!

Догадайтесь, какие числа здесь записаны:

- 4000 + 3 x 100 + 5 x 10 + 2 =
- 5 x 100 + 1 x 10 + 4 =
- 2 x 100 + 2 =
- 5000 + 0 x 100 + 2 x 10 + 1=

Проверьте себя.

- 4352
- 514
- 202
- 5021

Решите задачу.

- Ребята посадили 400 семян гороха. Из каждой сотни не взошло 2 семени. Сколько семян взошло?

Проверьте ответ.

- 400= 4 x 100
- 100 – 2 = 98
- 98 x 4 = 392
- 2 способ
- 400 – (2 x 4) = 392

Вычислите длину забора

- У дедушки Макара есть сад. Длина сада 62 метра, ширина 38 метров. Посчитайте разными способами и скажите периметр сада.

Проверьте.

- Р = (длина + ширина) х 2
- 1 способ:
- (62 + 38) х 2= 200 (м)
- 2 способ:
- 62 +62 + 38 + 38 = 200 (м)
- 3 способ
- (62 х 2) + (38 х 2) = 200 (м)

С какими величинами мы знакомы?

длина

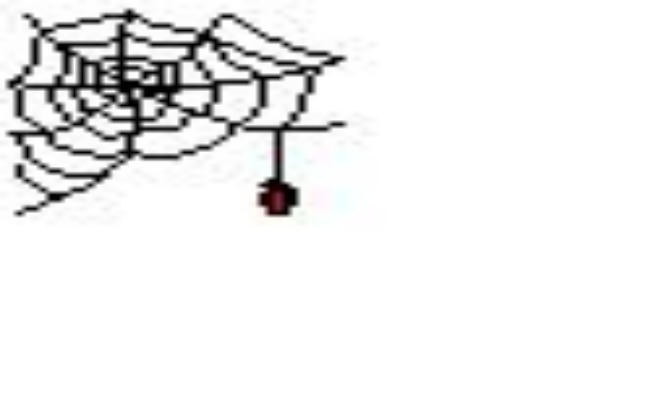

Цели урока.

- 1. что мы будем делать?
- 2. какими единицами будем работать?
- 3. чему мы научимся?

Решаем задачи.

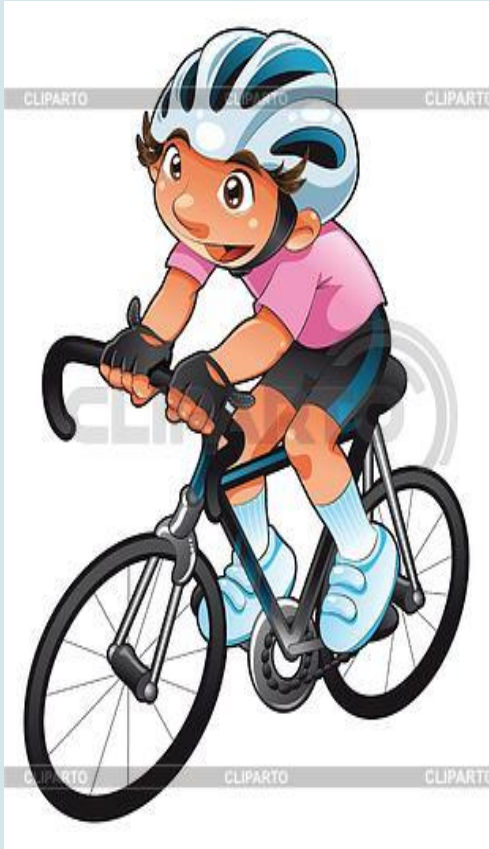

- Стр. 52, № 1.

Зарядка для глаз

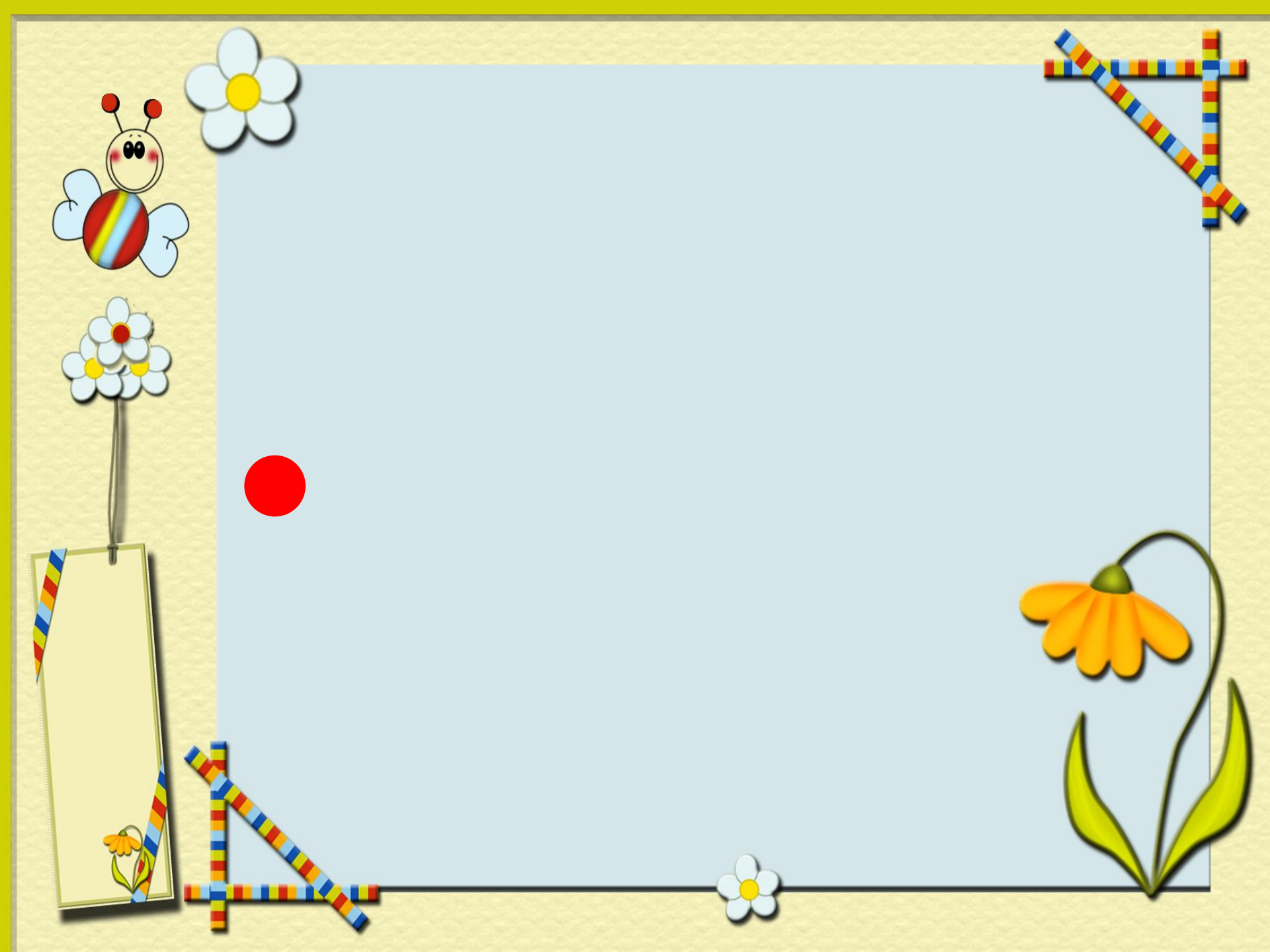

Работаем в парах
стр. 52 № 2

Ключ:

3200

35000

63000

4400

80000

720

8600

75000
00

Стр. 52 № 3

- Путь = скорость х время
- S = v * t
- Путь Андрея ?
- Путь Бориса ?
- Путь Вити ?

Стр. 52 № 4

- Решаем двумя способами. Проверяем друг друга.

Итог урока

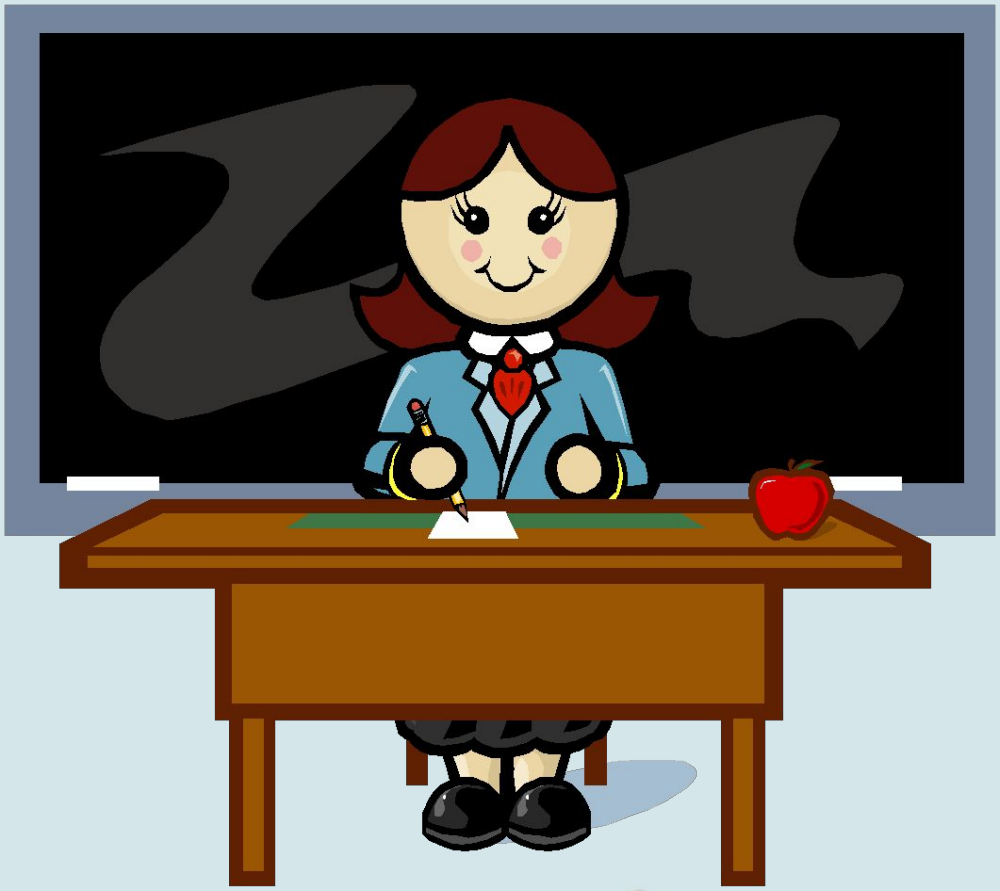

1. С какой величиной работали?

масса длина время

2что мы искали во время урока?

скорость путь время

3. В какой единице удобнее измерять

длину дороги ?

в дециметрах в сантиметрах в метрах

Спасибо за работу!

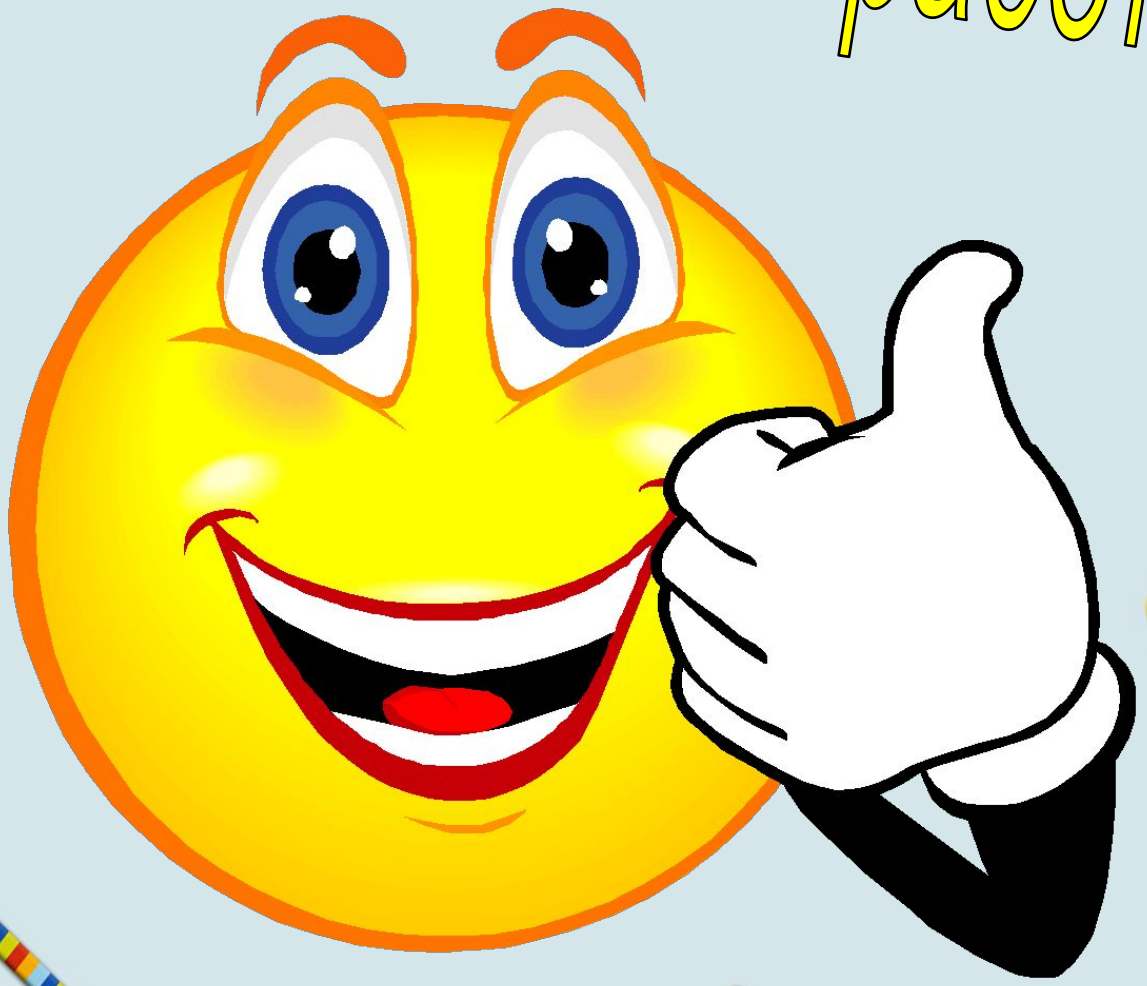