Современный Учительский портал

"Летний марафон интерактивных презентаций"

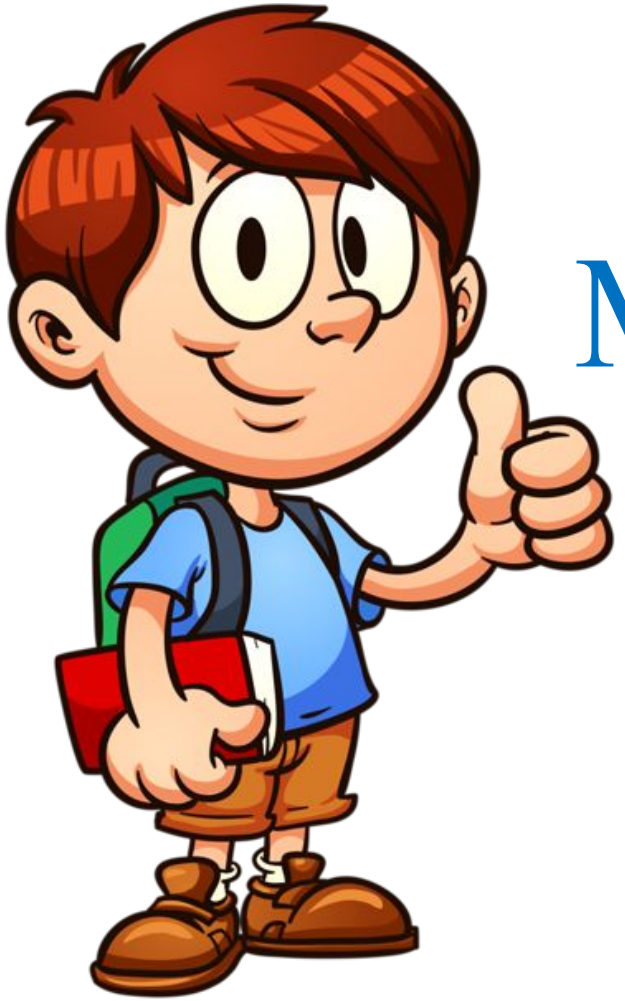

«ЗНАТОКИ МАТЕМАТИКИ»

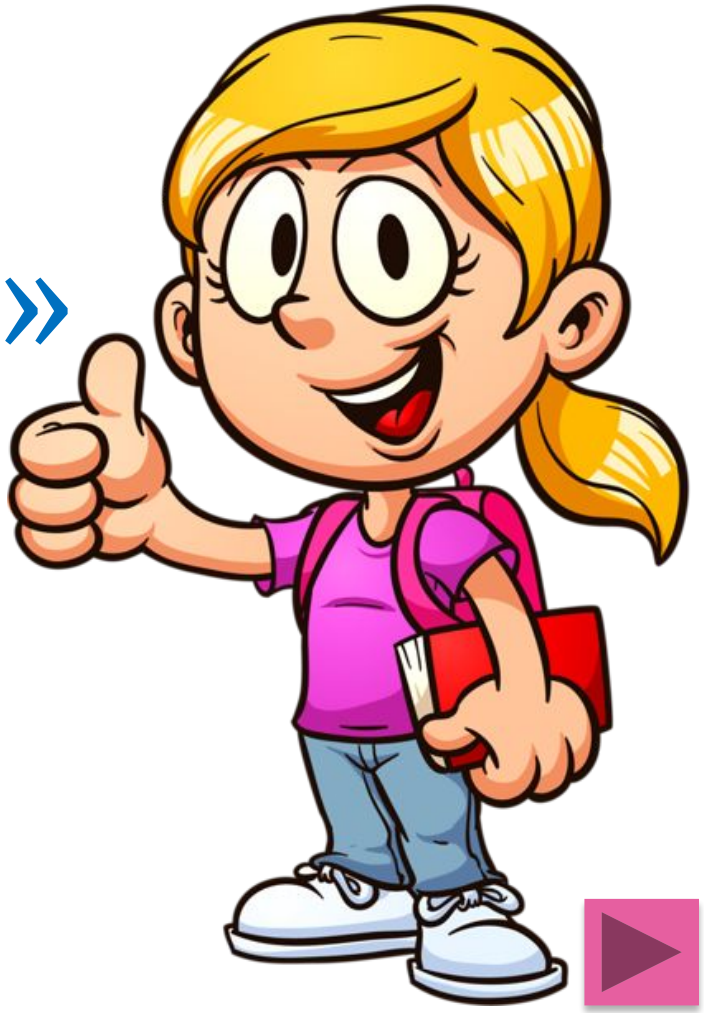

Подготовила:

заместитель директора по ВР

МКОУ «Хотьковская СОШ»

Думиничского района Калужской области

Наталья Николаевна Коломина

Разминка «Логические концовки»

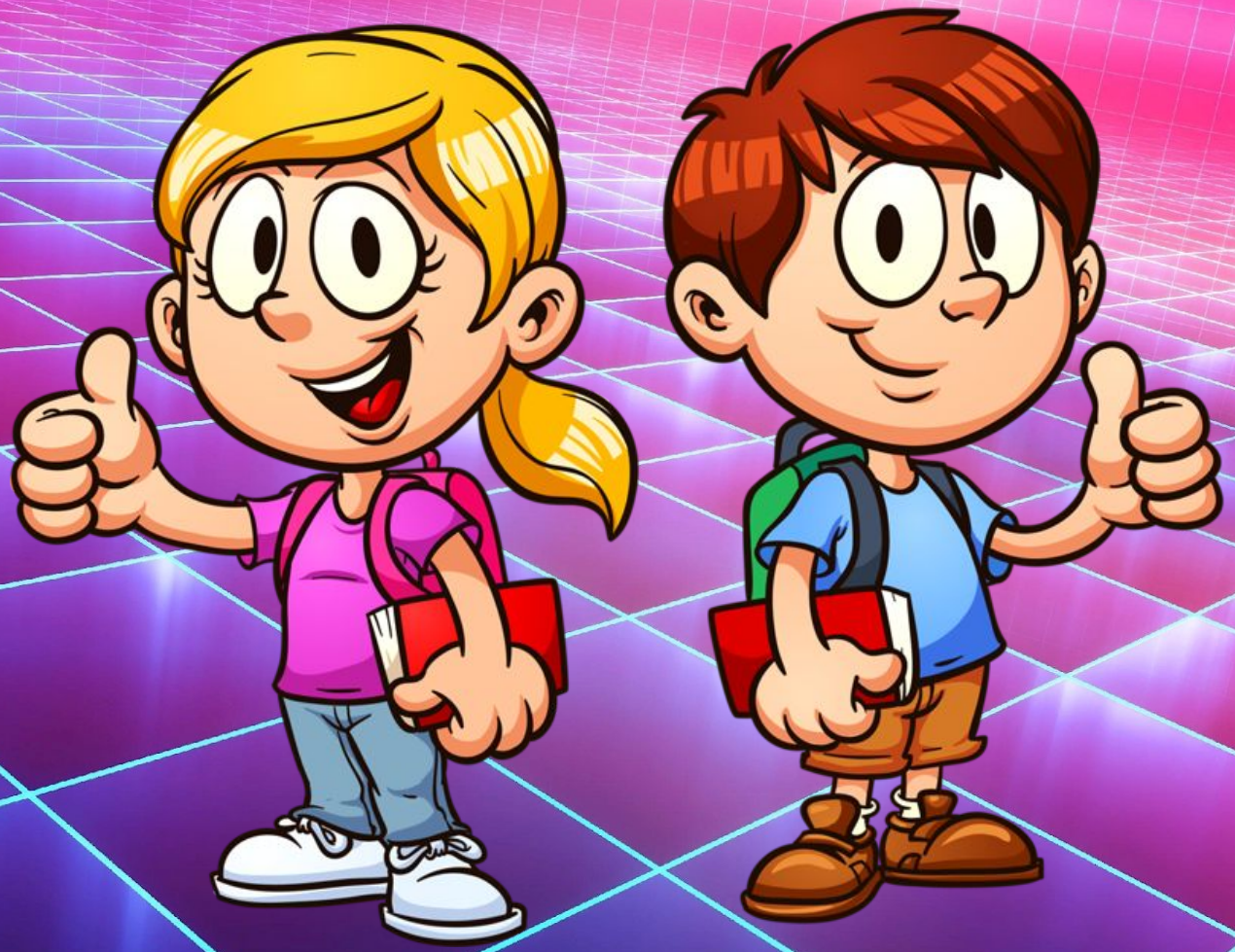

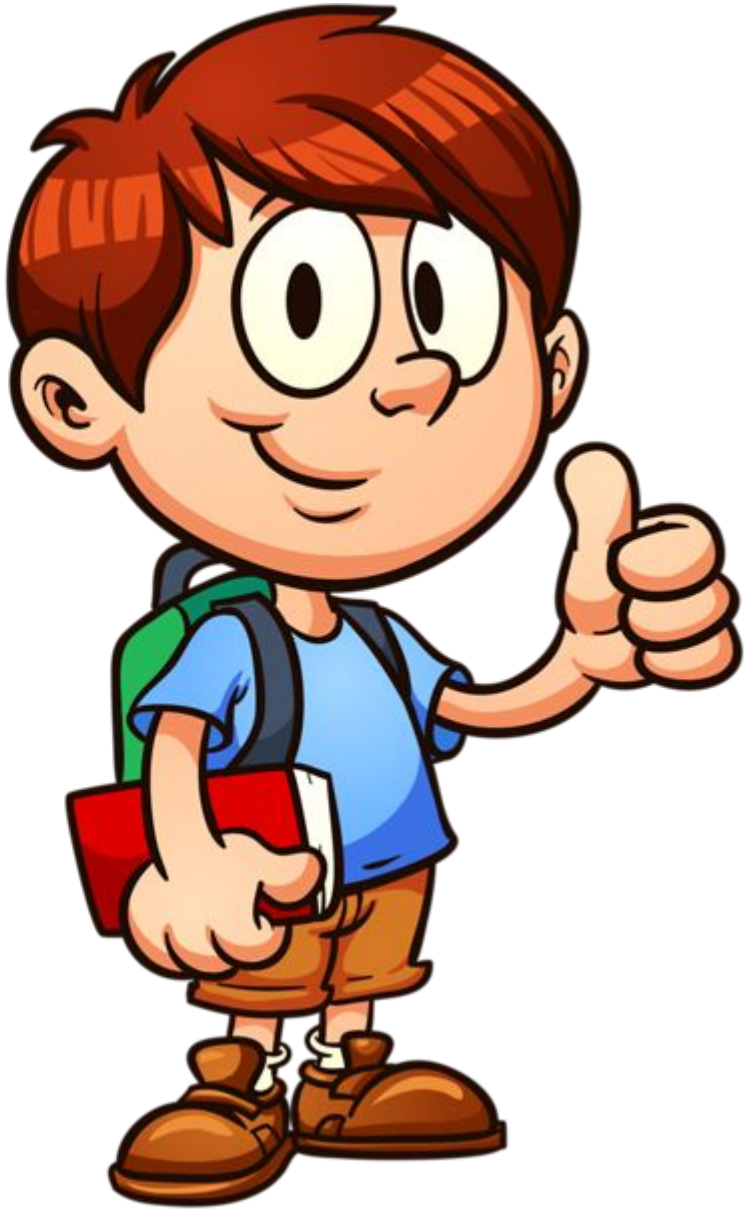

Если стол выше стула, то стул ниже стола

Ответ

Если 2 больше одного, то один меньше двух

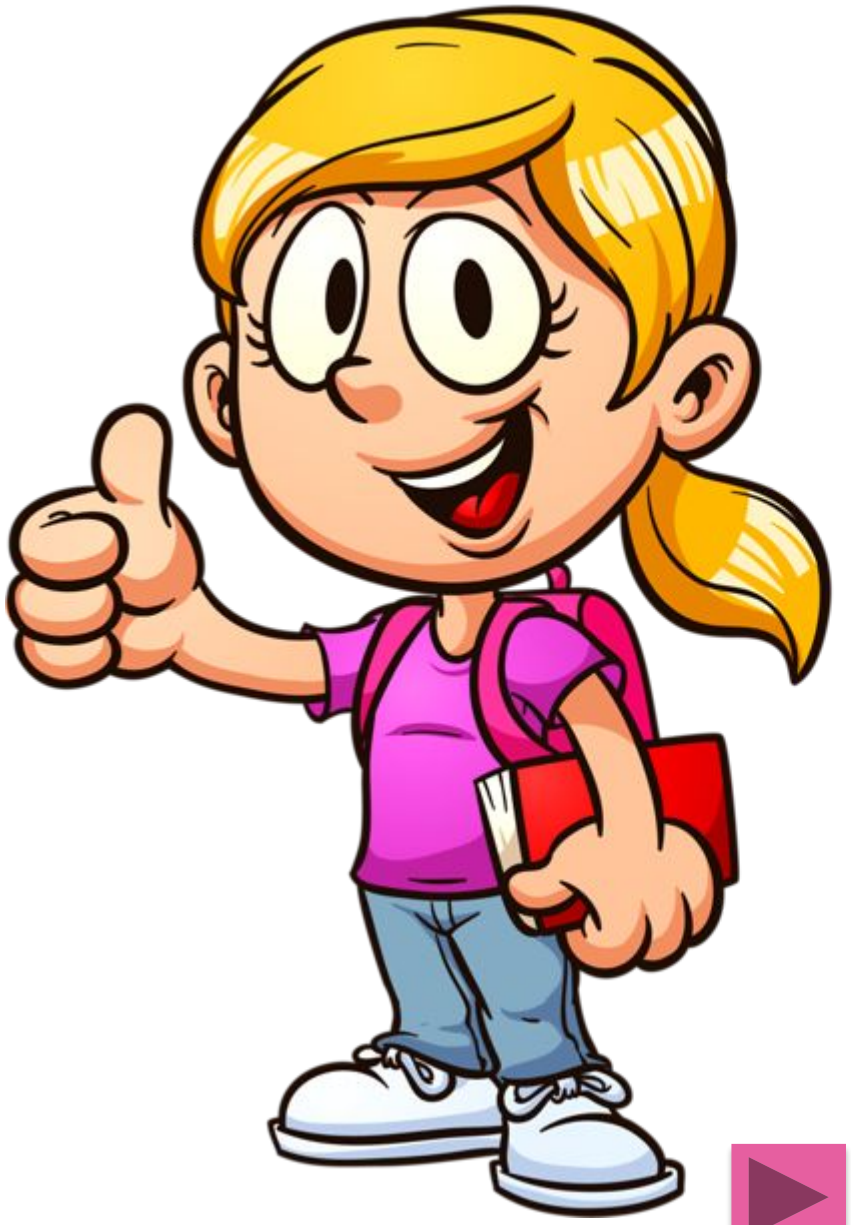

Ответ

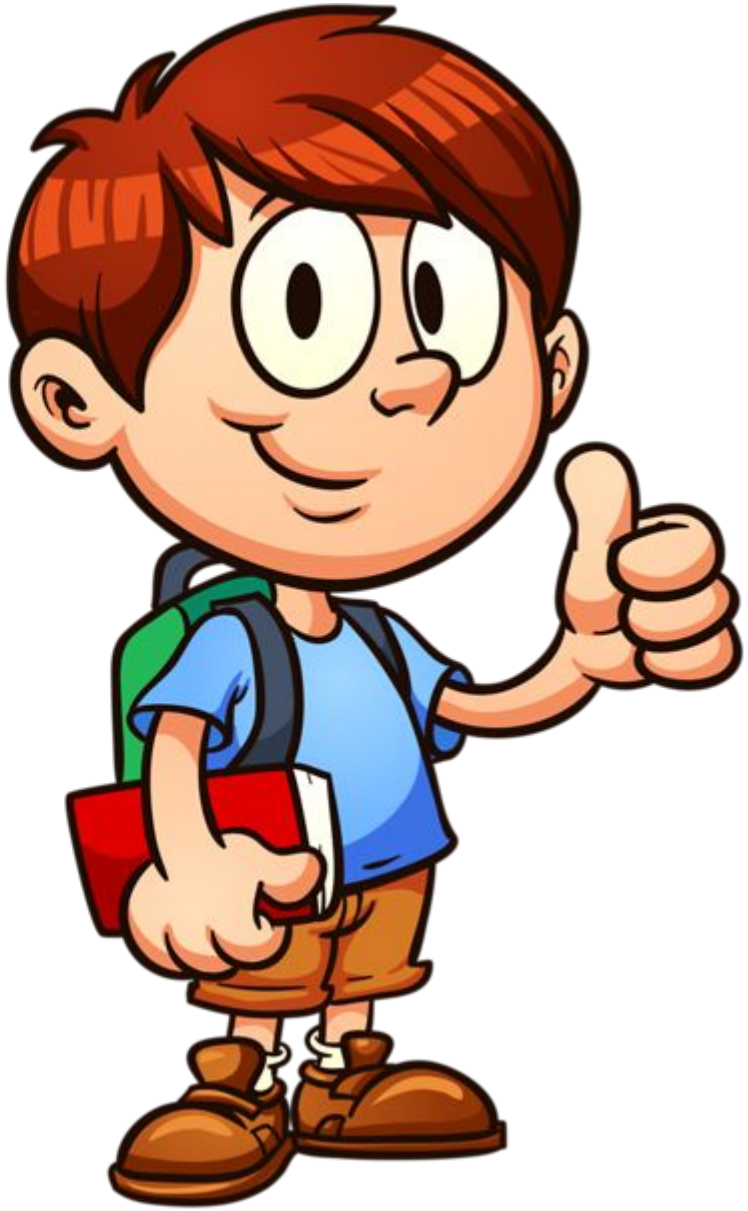

Если сестра старше брата, то брат

младше сестры

Ответ

Если правая рука справа, то левая ...

слева

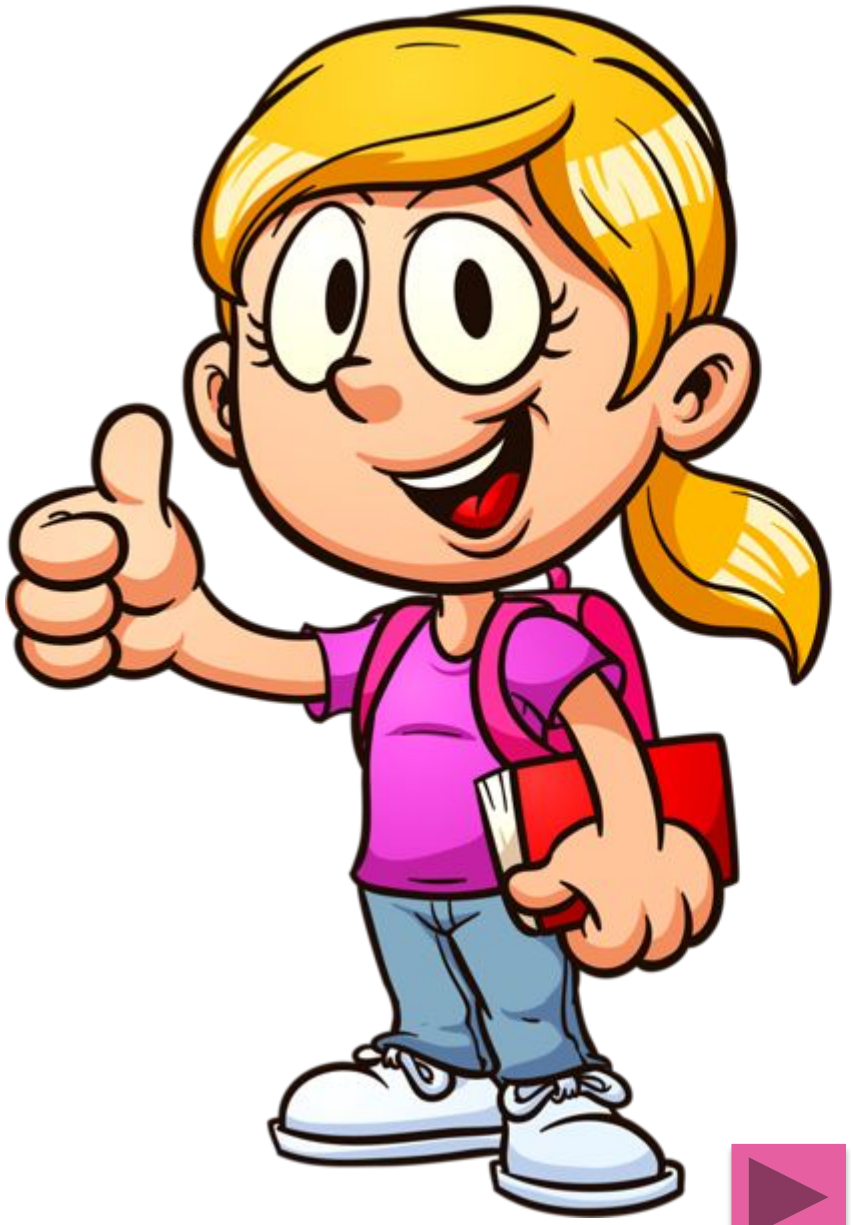

Ответ

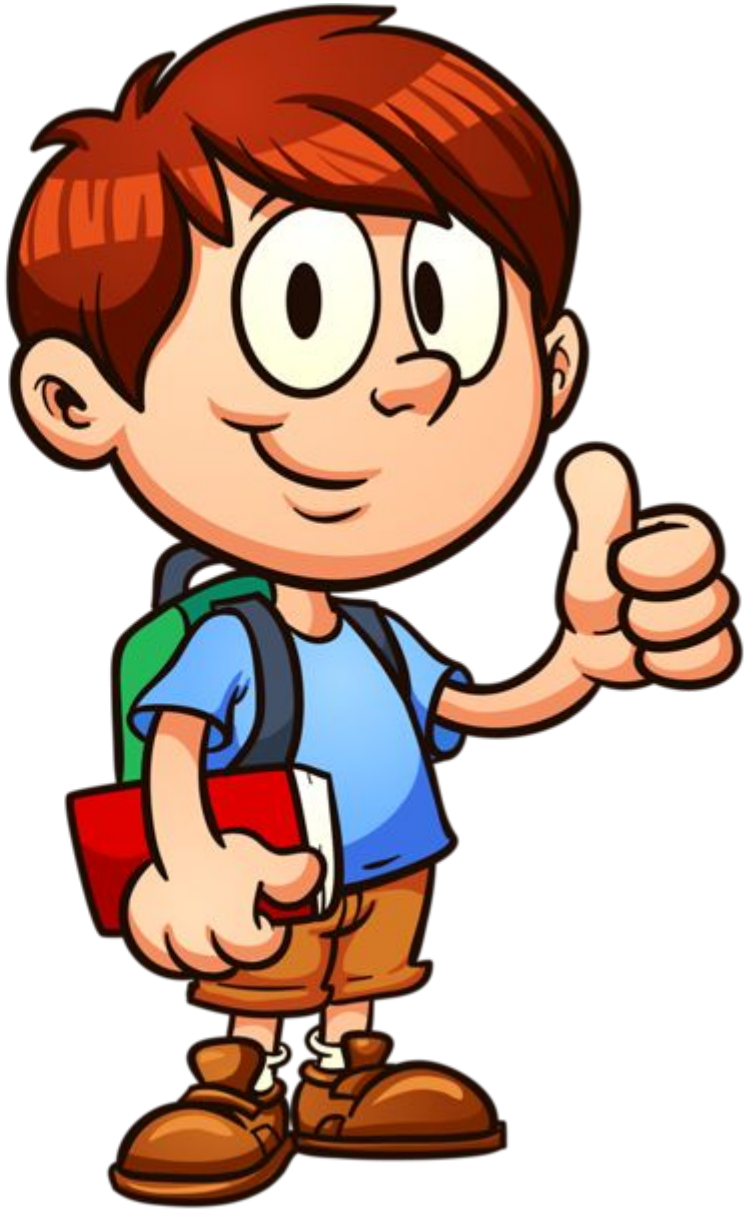

Если река глубже ручейка, то ручеек ...

мельче реки

Ответ

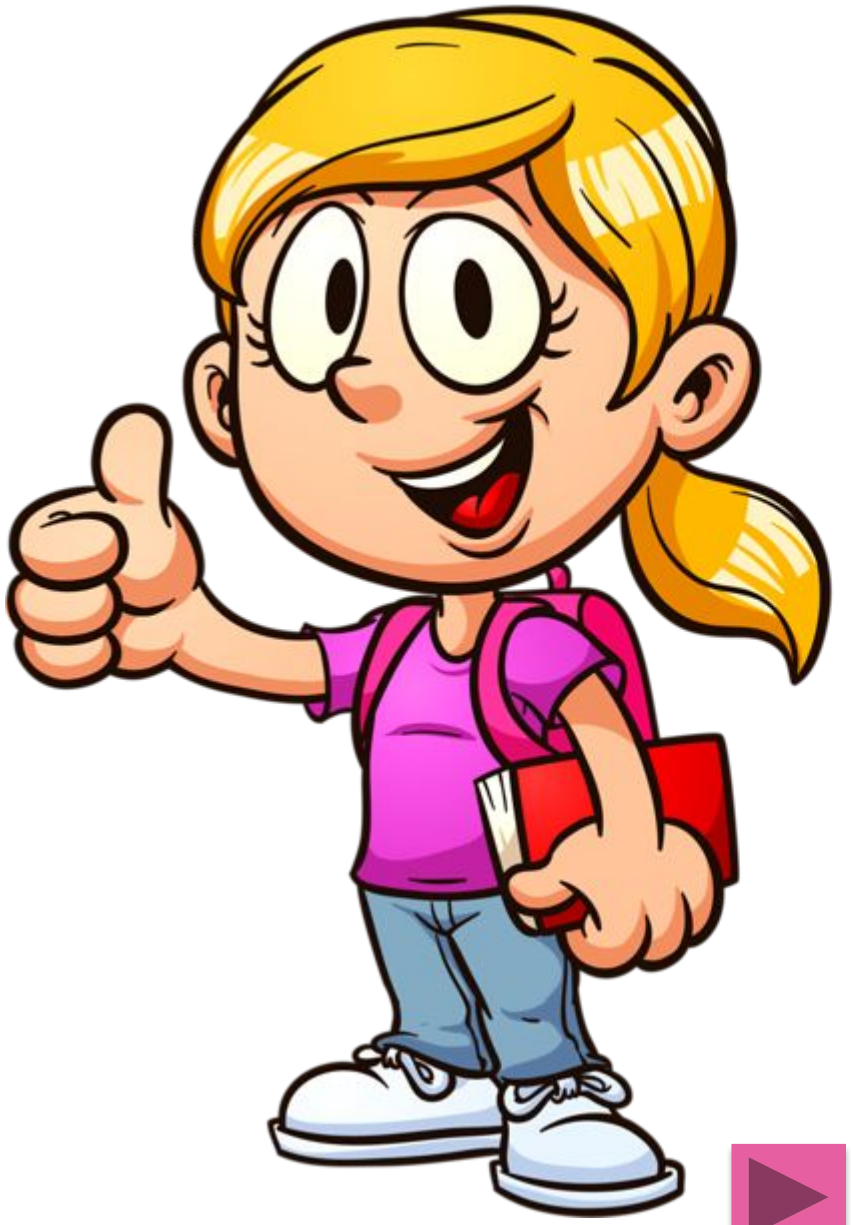

Если из ведра льется вода, то ведро

...

дырявое

Ответ

« Цепочка логических мини – задач »

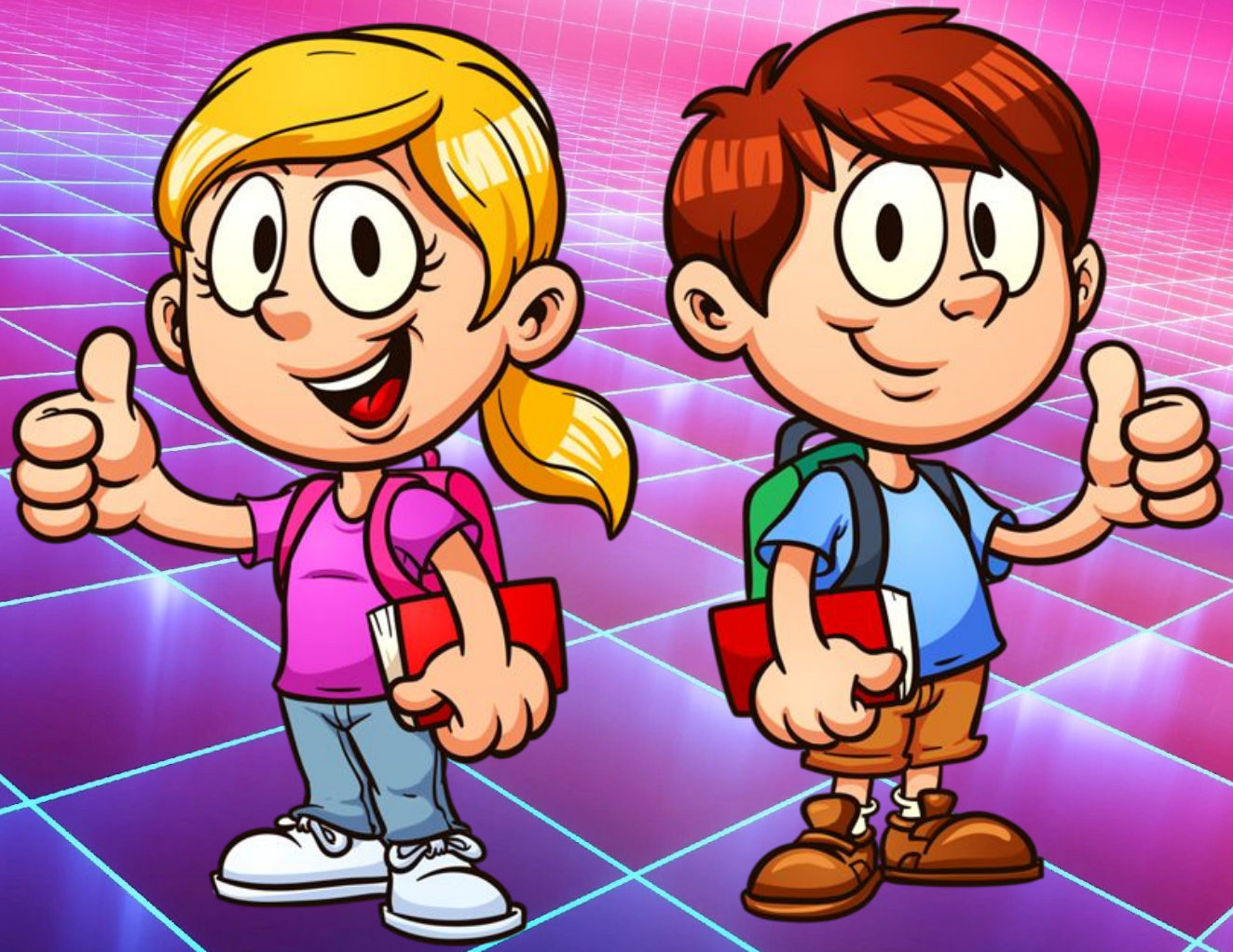

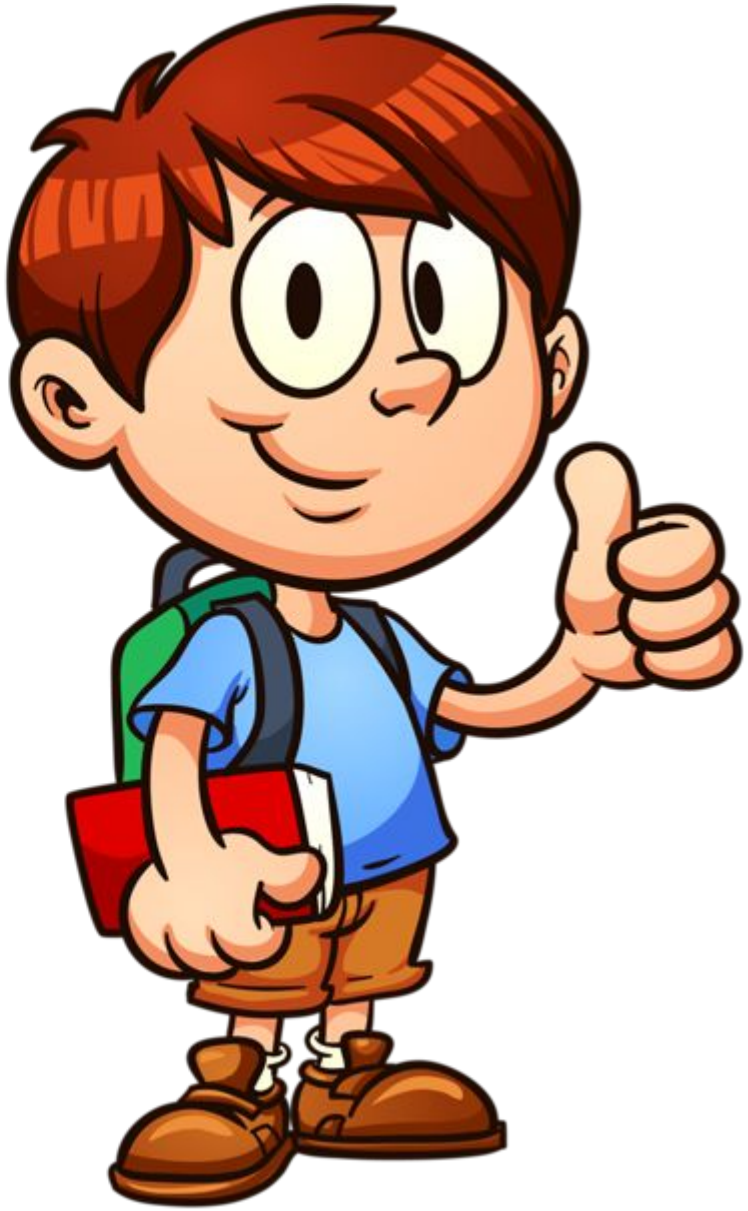

Над рекой летели птицы: голубь, щука, 2 синицы, 2 стрижа и 5 угрей. Сколько птиц? Ответь скорей!

5 птиц

Ответ

Мельник пришел на мельницу. В каждом углу он увидел по 3 мешка, на каждом мешке сидело по 3 кошки, каждая кошка имела 3 котят. Сколько ног было на мельнице?

Две ноги.
У кошек — лапы

Ответ

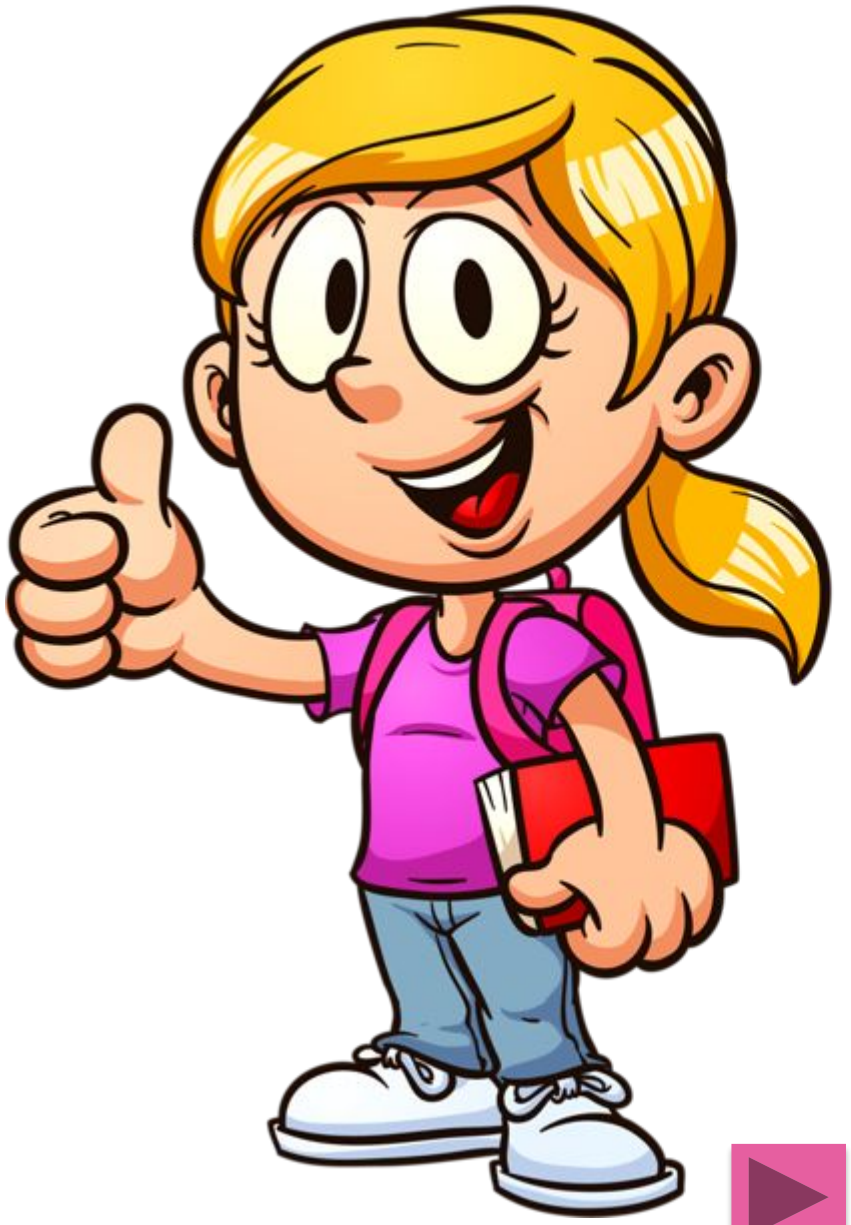

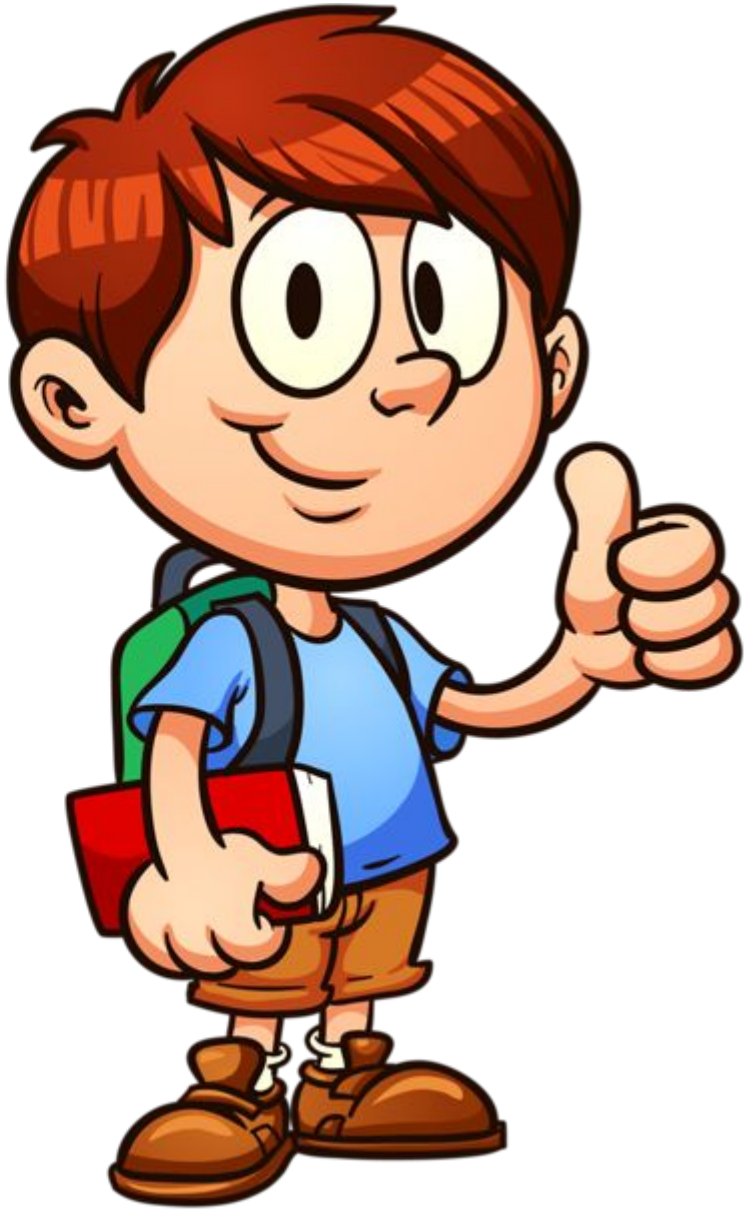

3 брата по одной дорожке бегут.
1 впереди, а 2 позади:
эти 2 бегут, но никак переднего догнать не могут.

Колеса детского велосипеда

Ответ

Как далеко в лес может забежать заяц?

До середины леса, дальше он уже выбегает из леса

Ответ

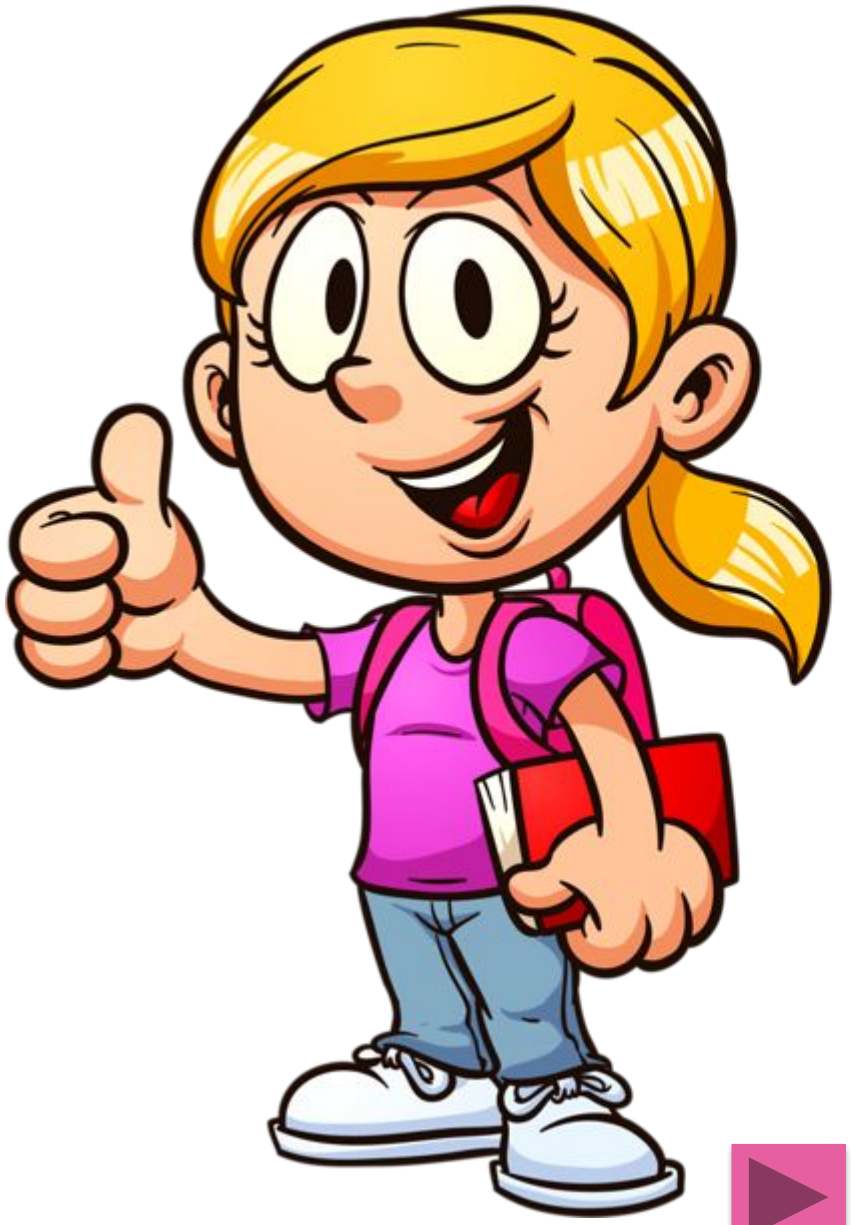

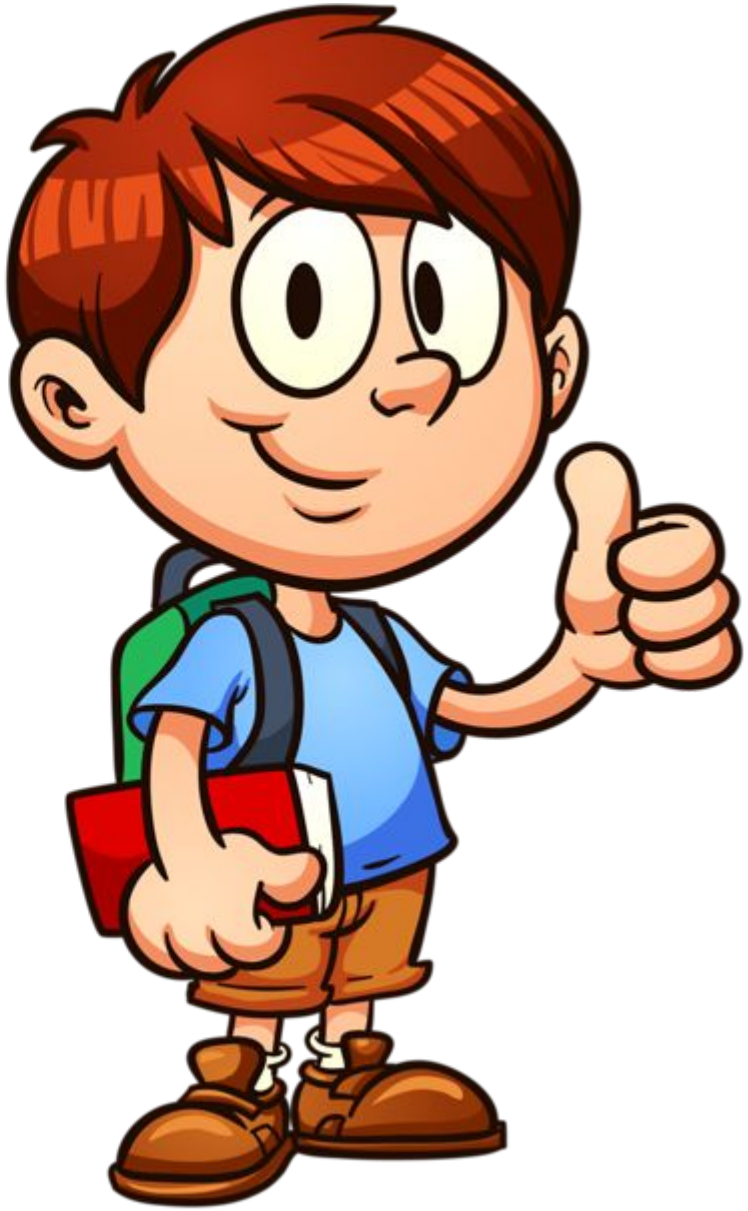

У семерых братьев по сестре. Сколько всего сестер?

Одна

Ответ

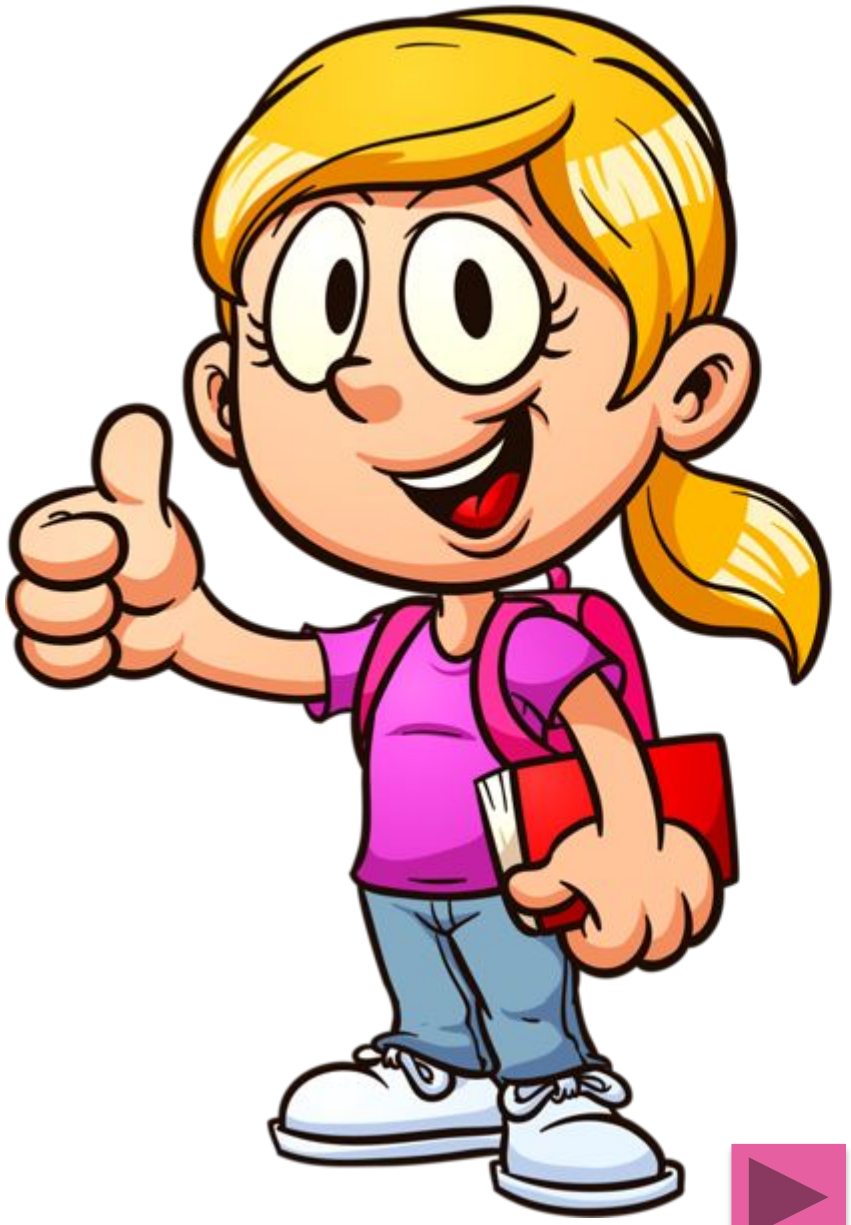

Полтора судака стоят полтора рубля. Сколько стоят 13 судаков?

13 рублей

Ответ

« Загадки»

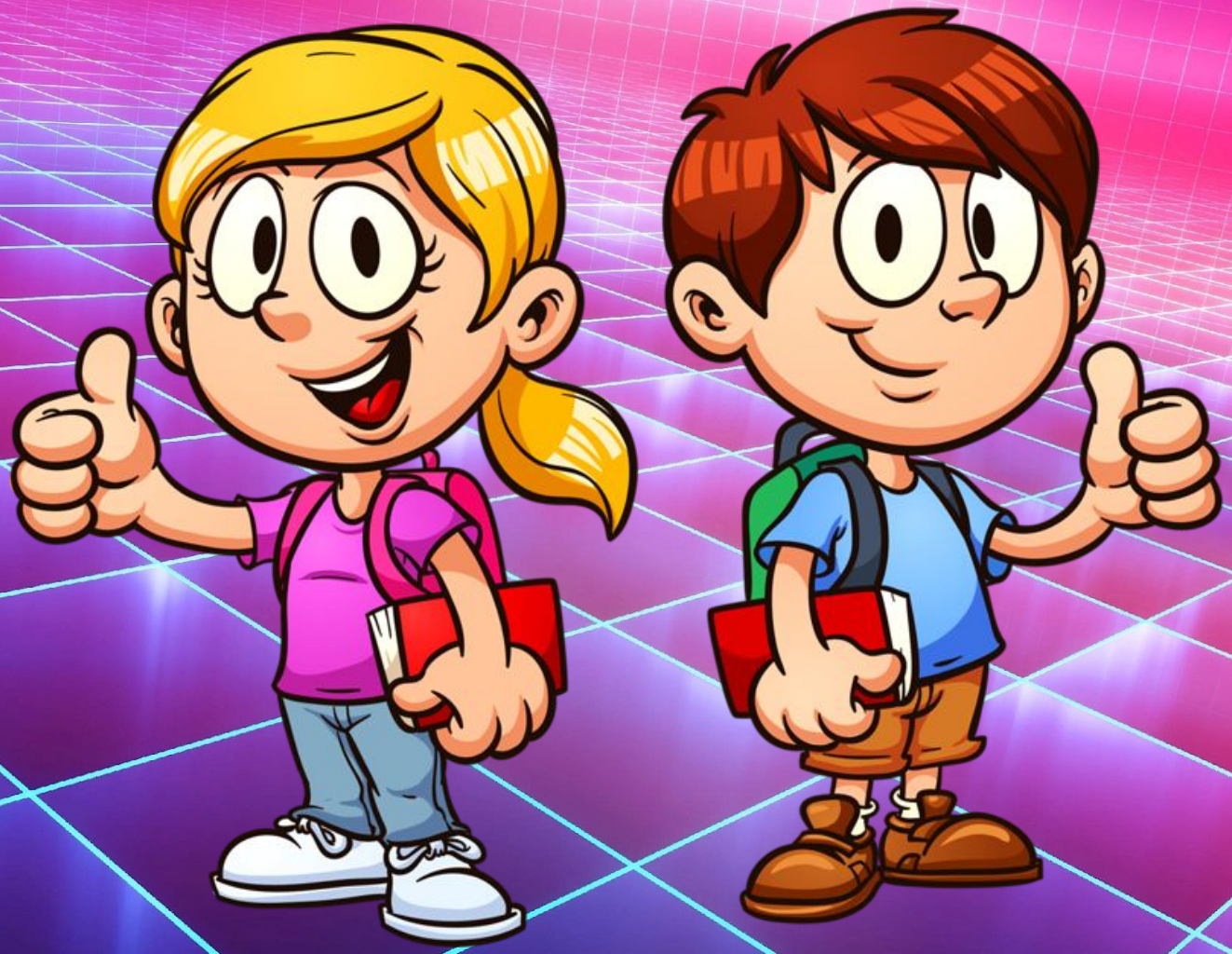

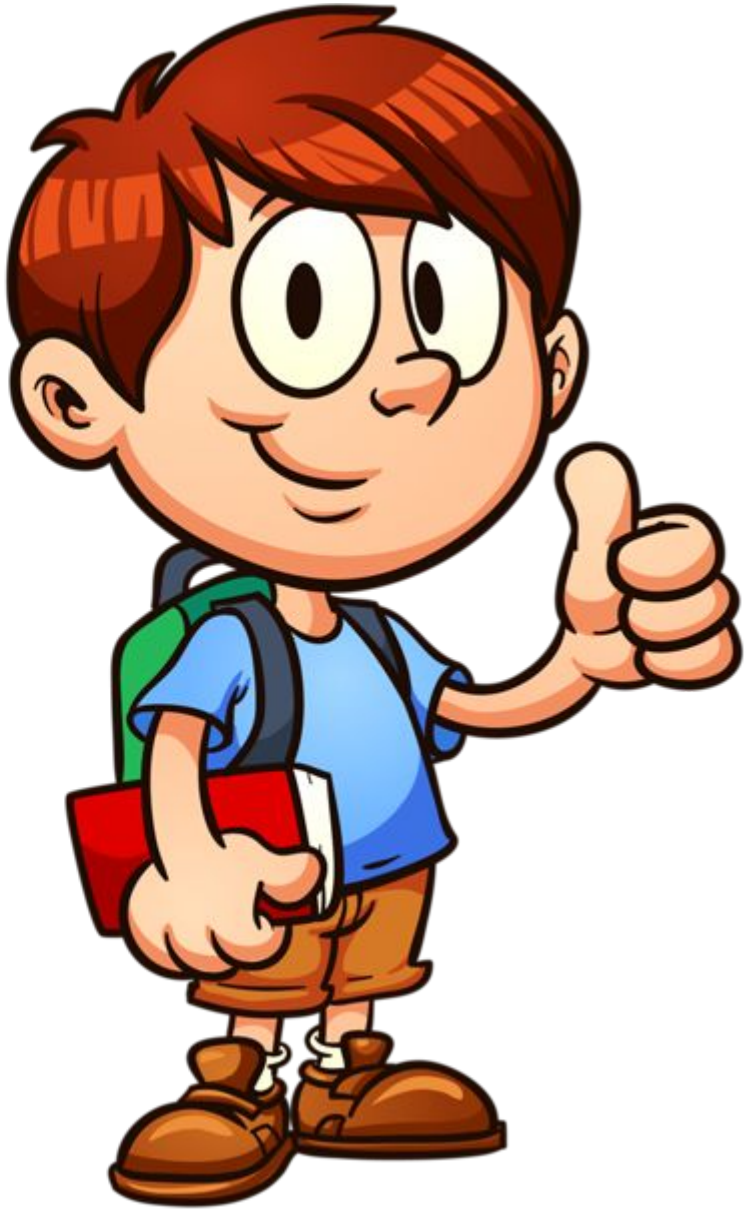

Ты на меня, ты на него –
На всех на нас смотри.
У нас всего, у нас всего,
У нас всего – по три.

Треугольник

Ответ

Он давно знакомый мой:
Каждый угол в нём прямой,
Все четыре стороны
Одинаковой длины.
Вам его представить рад,
А зовут его…

Квадрат

Ответ

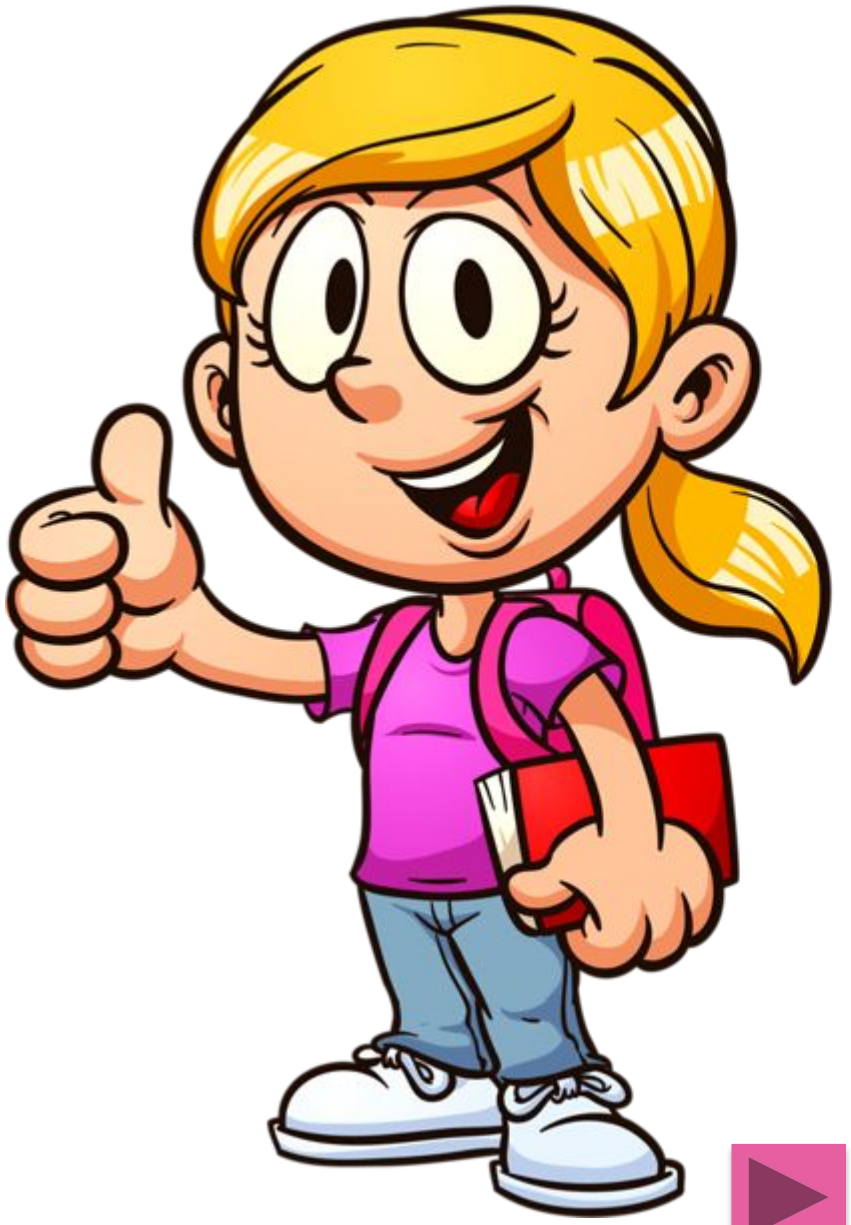

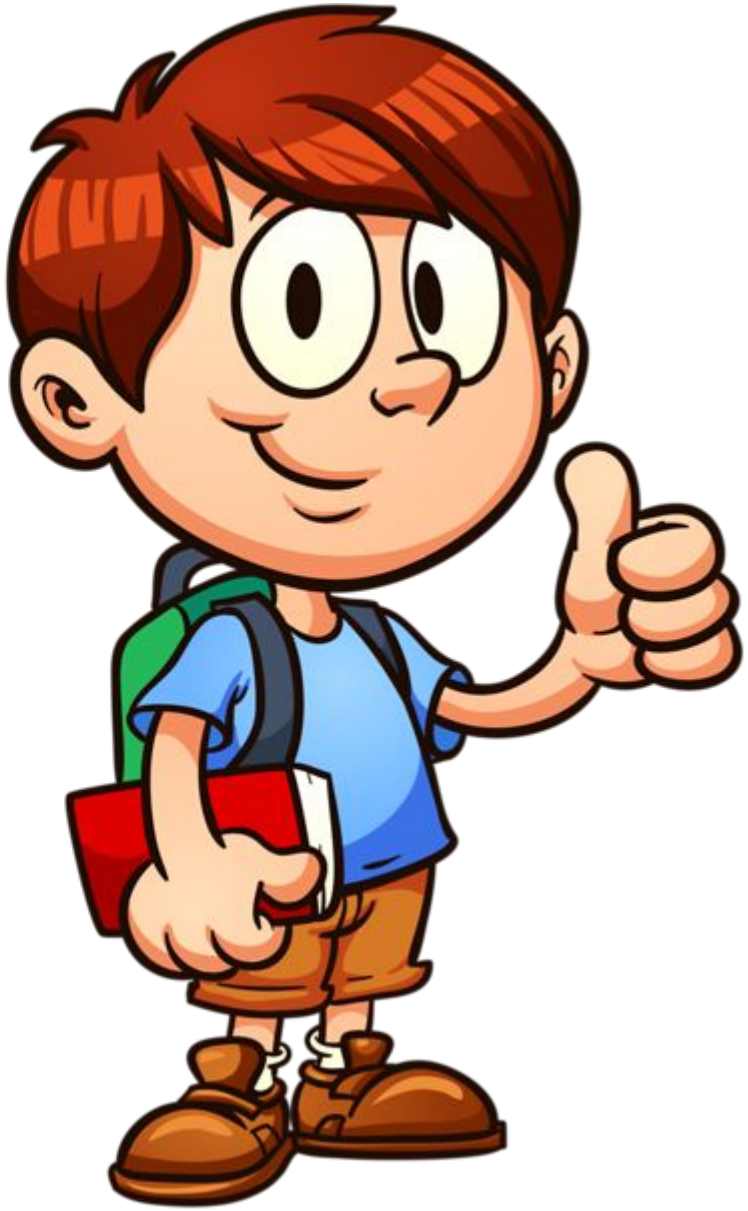

Четыре вершины, четыре угла,
У каждого есть своя сторона.
Противоположные стороны
Быть могут равны,
А могут быть – и разной длины.

Четырёхугольник

Ответ

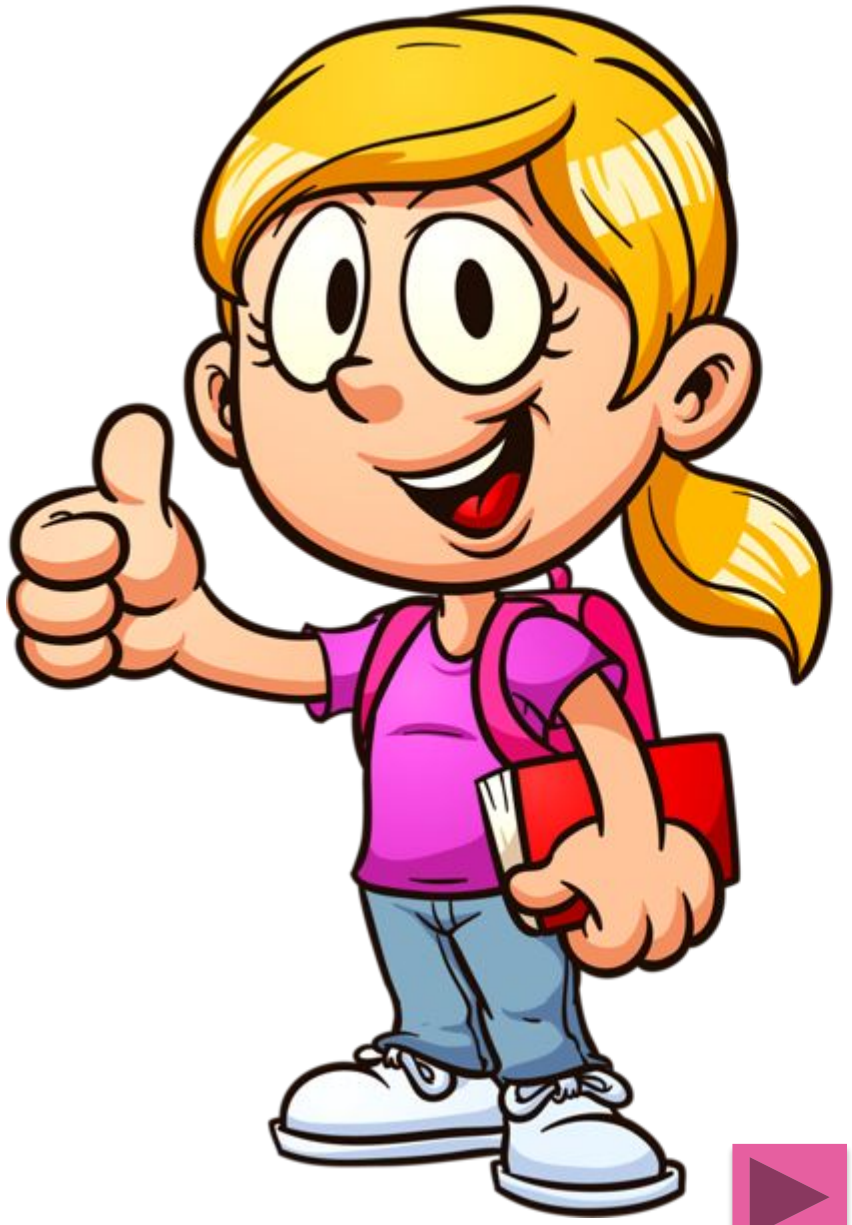

На меня ты посмотри
И меня ты назови.
Что за линия я –
Без начала и конца?

Прямая

Ответ

«Переложи спичку»

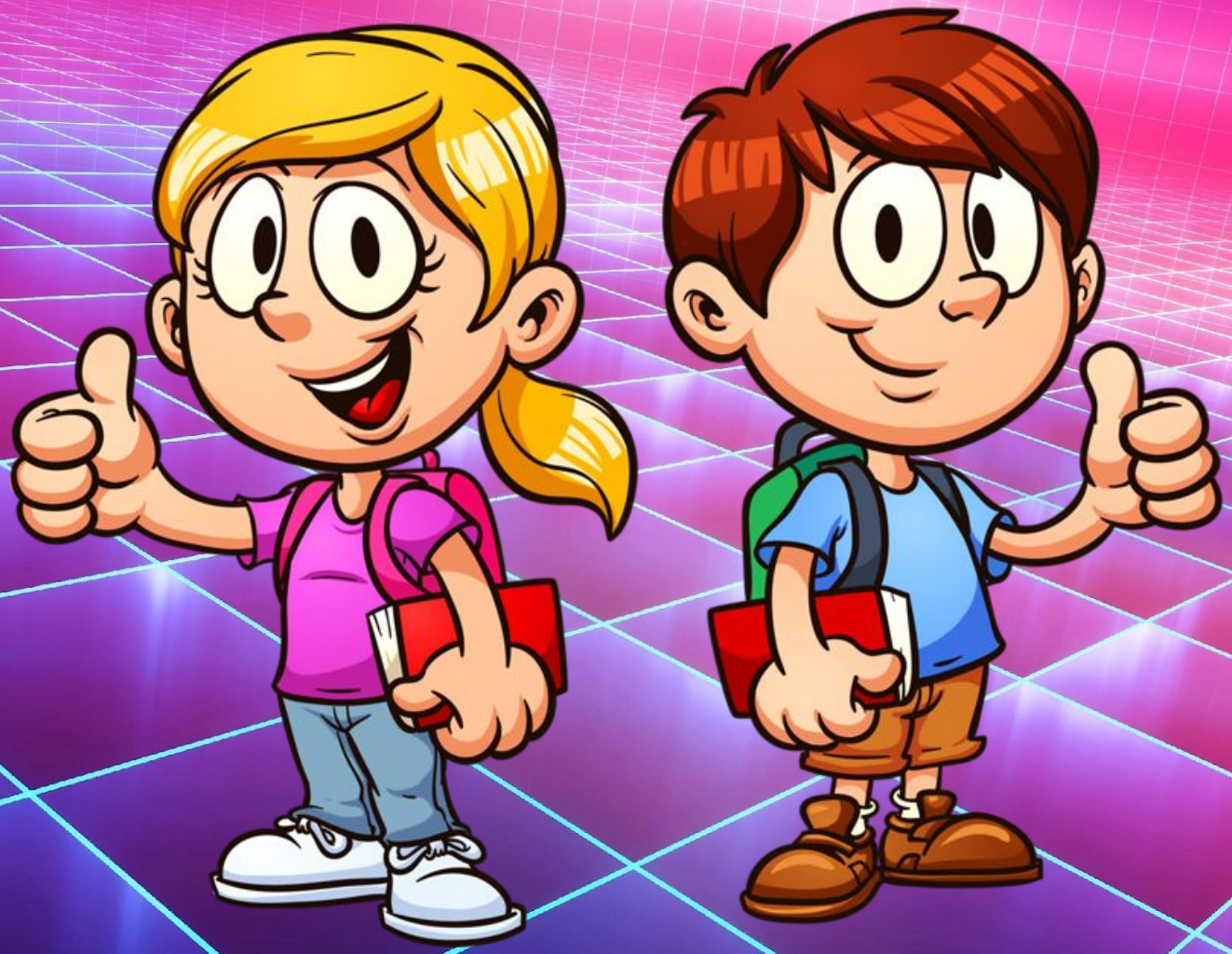

Переложите одну палочку так, чтобы получилось верное равенство

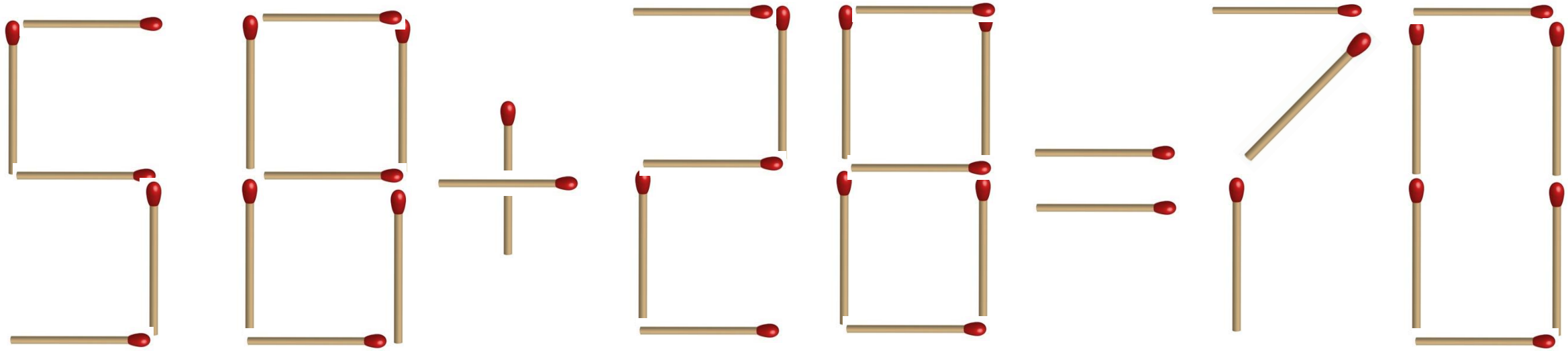

Посмотреть ответ

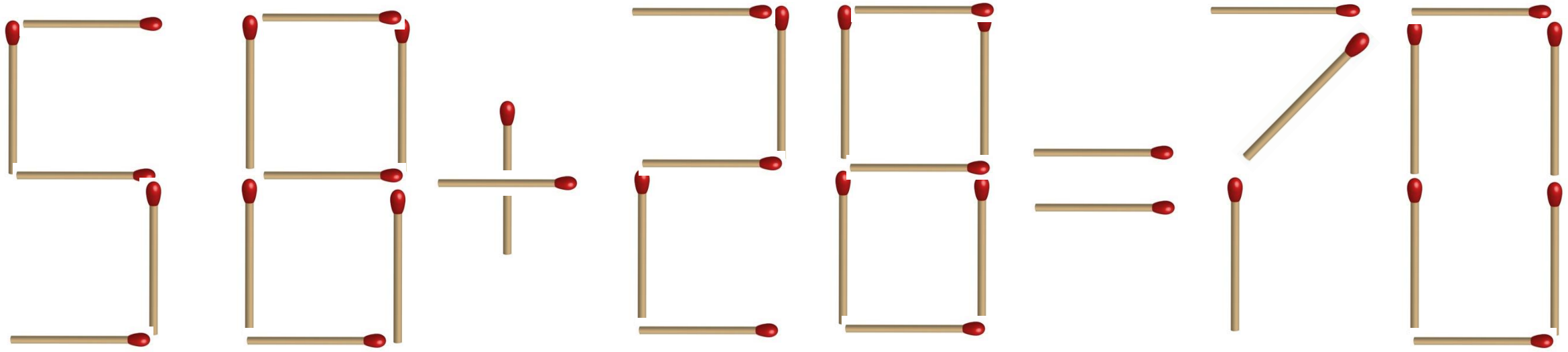

Всё очень просто!

«Циферблат»

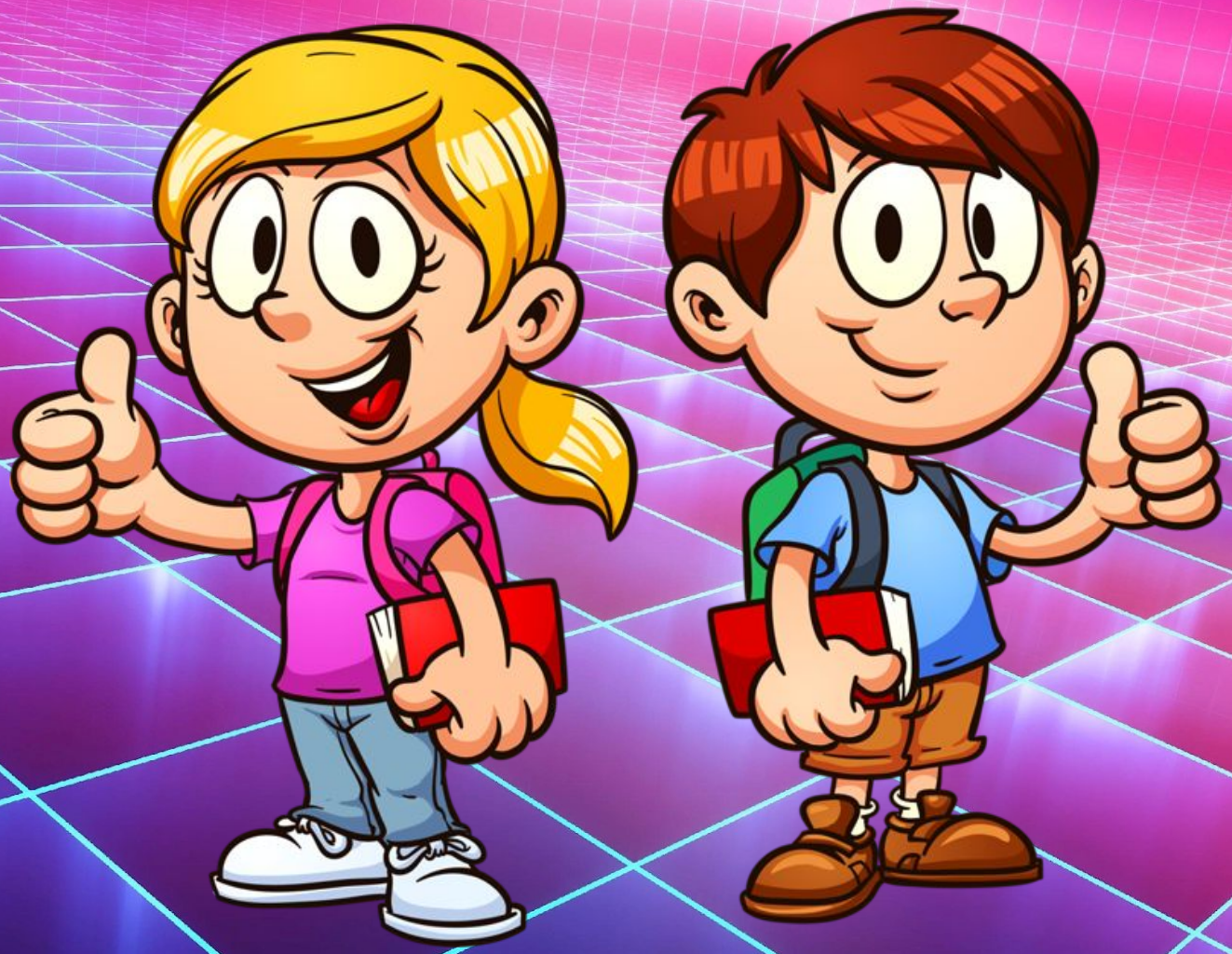

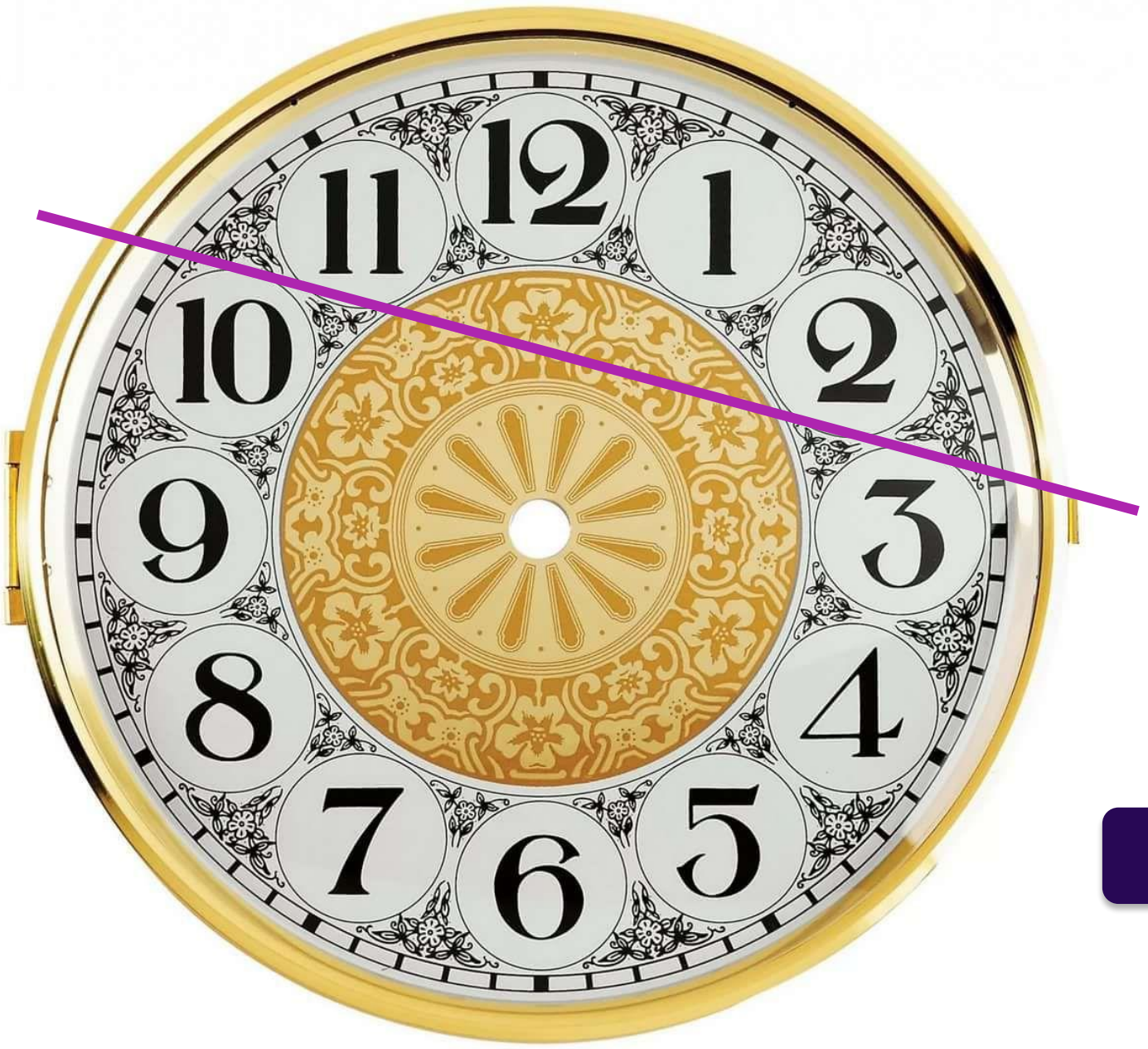

Одной линией разделите циферблат на две части так, чтобы в каждой части числа при сложении давали бы равную сумму.

Посмотреть ответ

«Раздели арбуз»

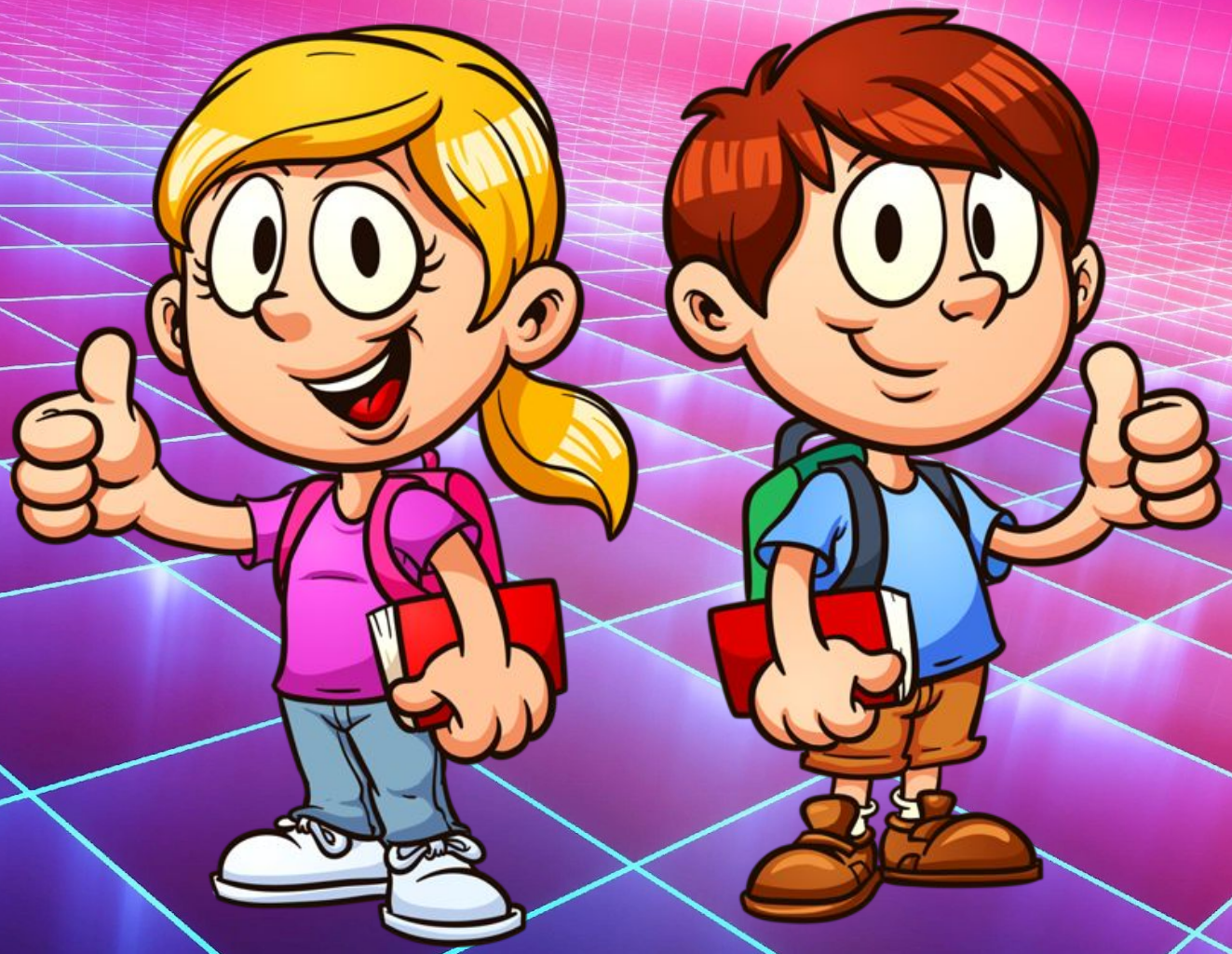

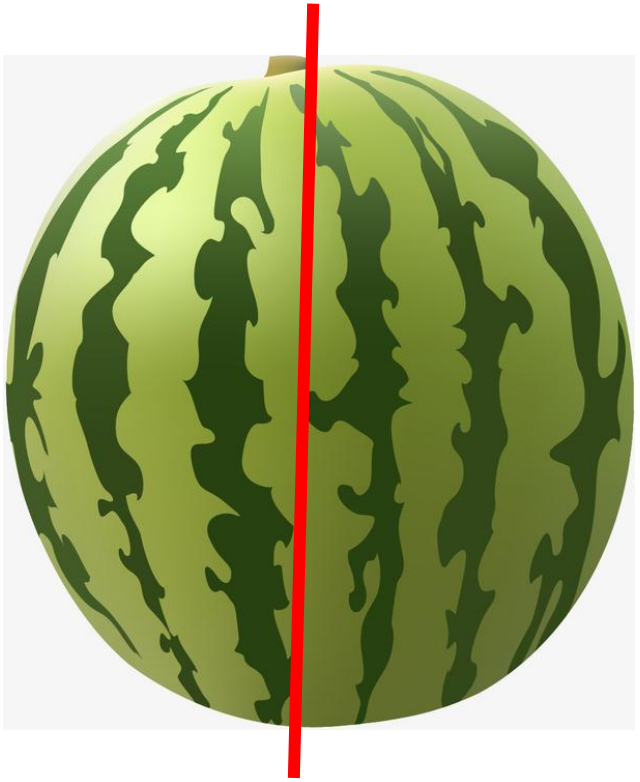

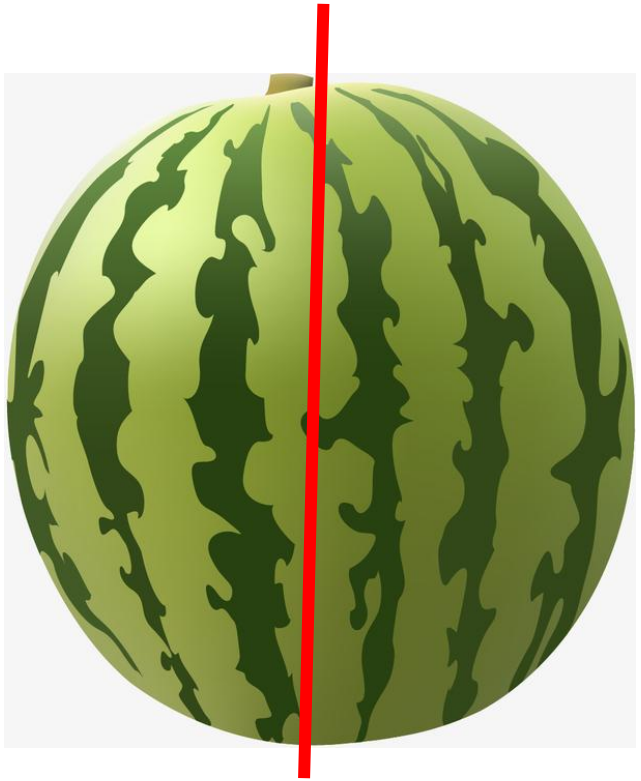

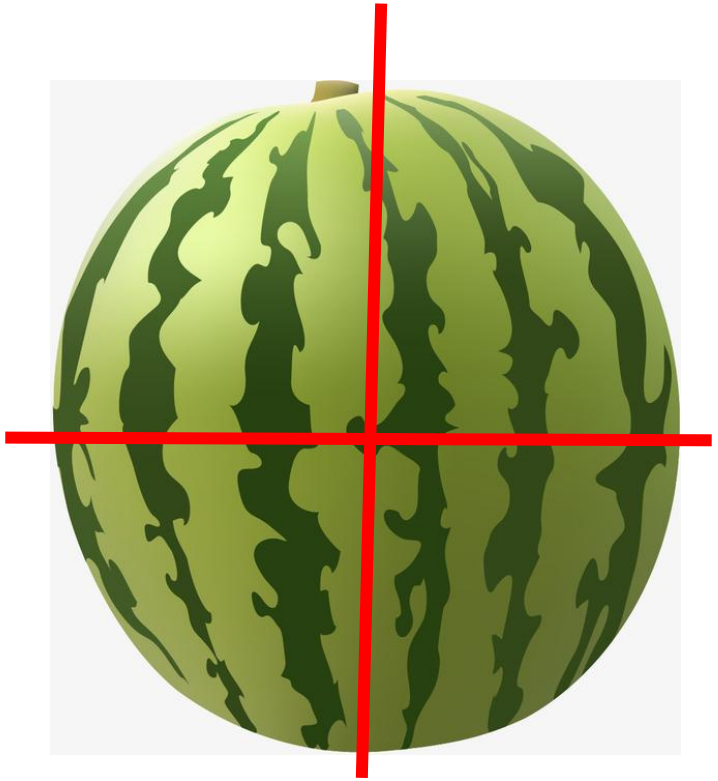

Надо разделить поровну 3 одинаковых арбуза между 4 детьми. Как это сделать, выполнив наименьшее число разрезов.

4 разреза

Посмотреть ответ

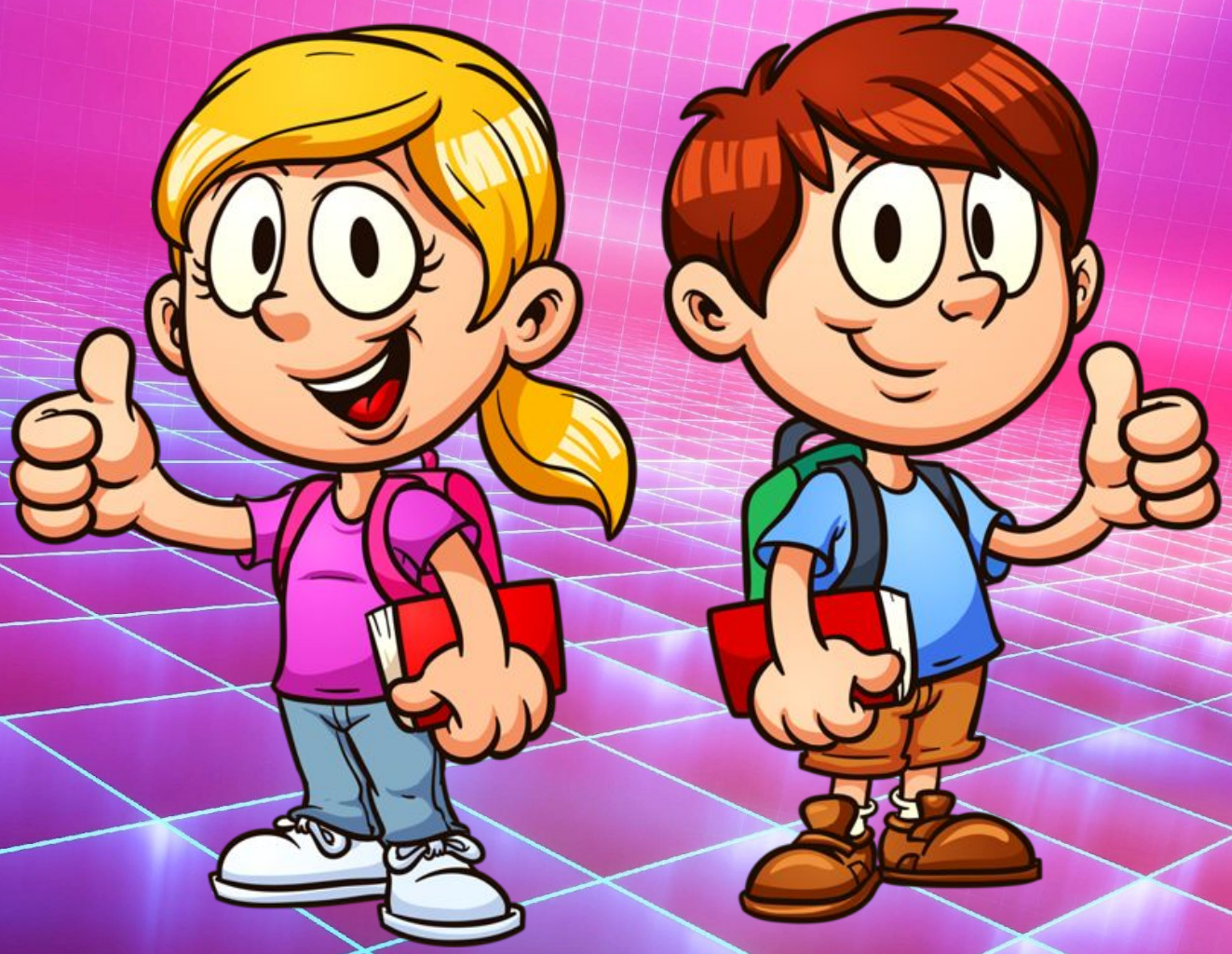

Молодцы!

Фон
Дети
Спичка
Циферблат
Арбуз

https://nsportal.ru/nachalnaya-shkola/matematika/2019/10/20/intellektualnaya-igra-znatoki-matematiki
https://urok.1sept.ru/articles/624660