# СТРАНА МАТЕМАТИКИ

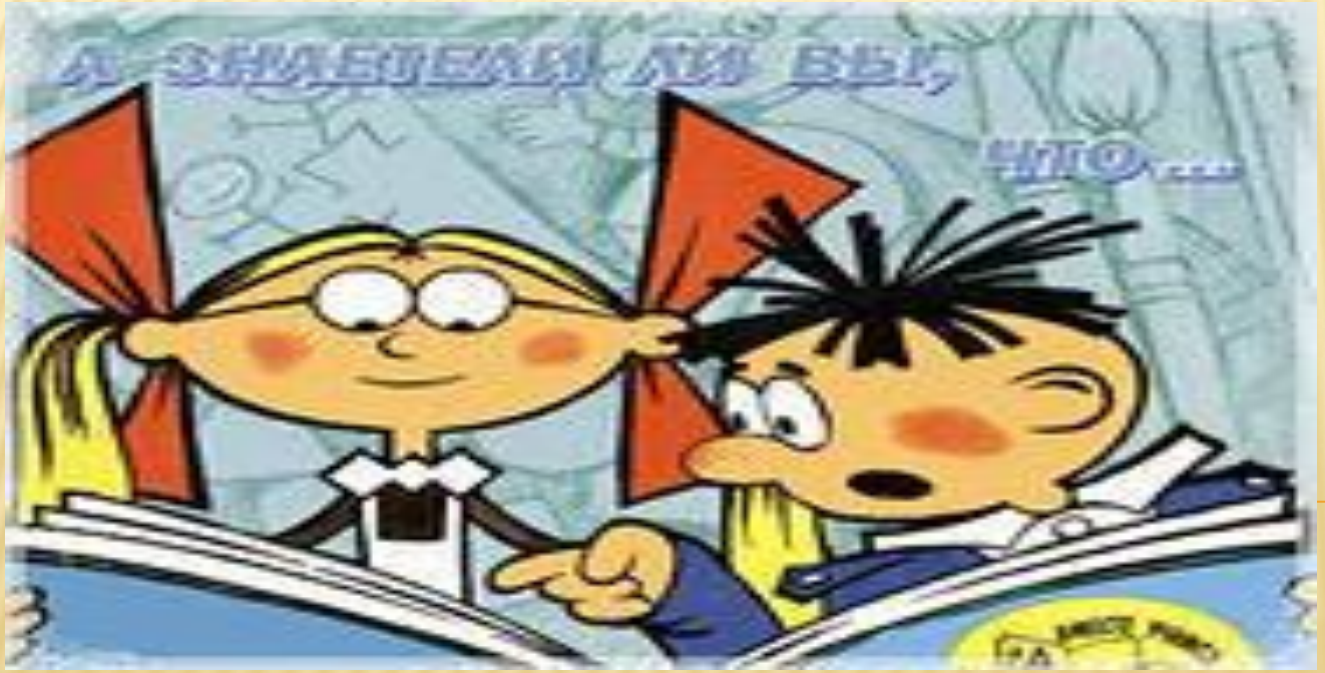

# Цифры и числа

1

1 3 9 5 10

# Цифры и числа

2, 4, 6 . .

1, 3, 5 . .

# Цифры и числа

2, 4, 6, 8, 10

1, 3, 5, 7, 9

# РИСУЕМ ПО КЛЕТОЧКАМ

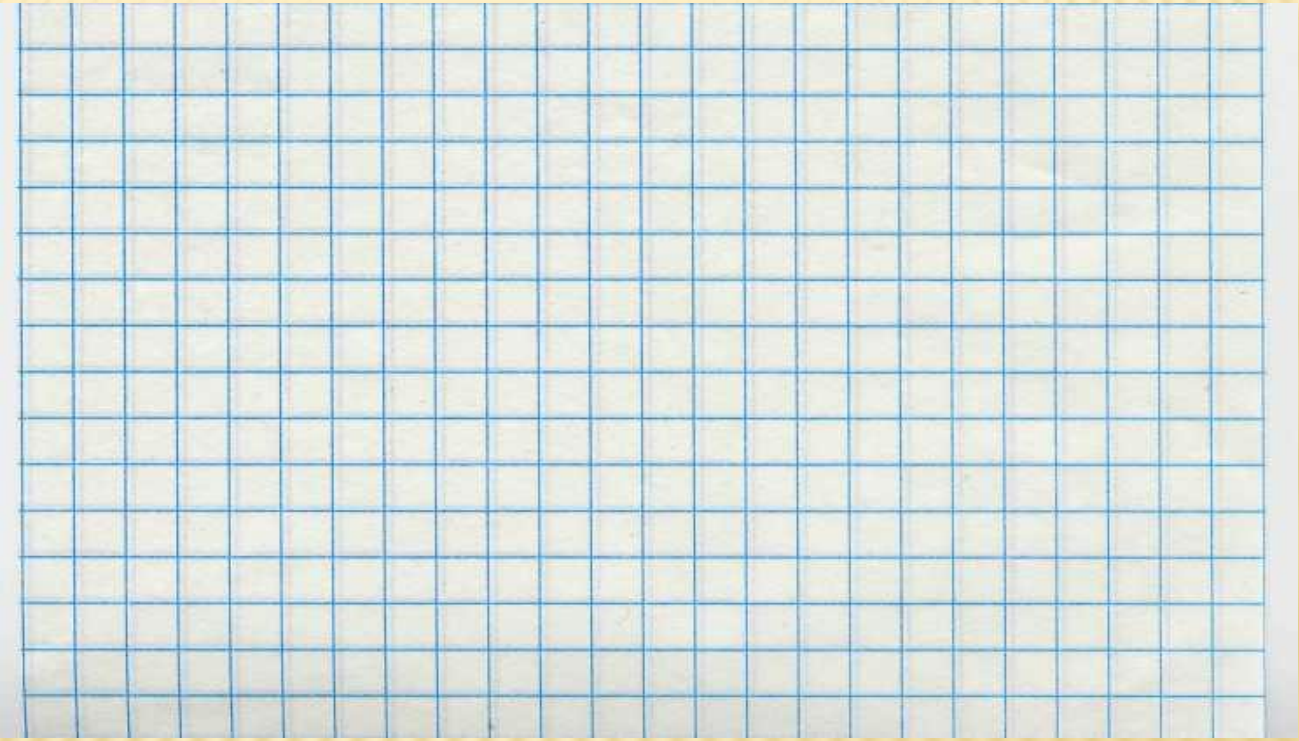

# Рисуем по клеточкам

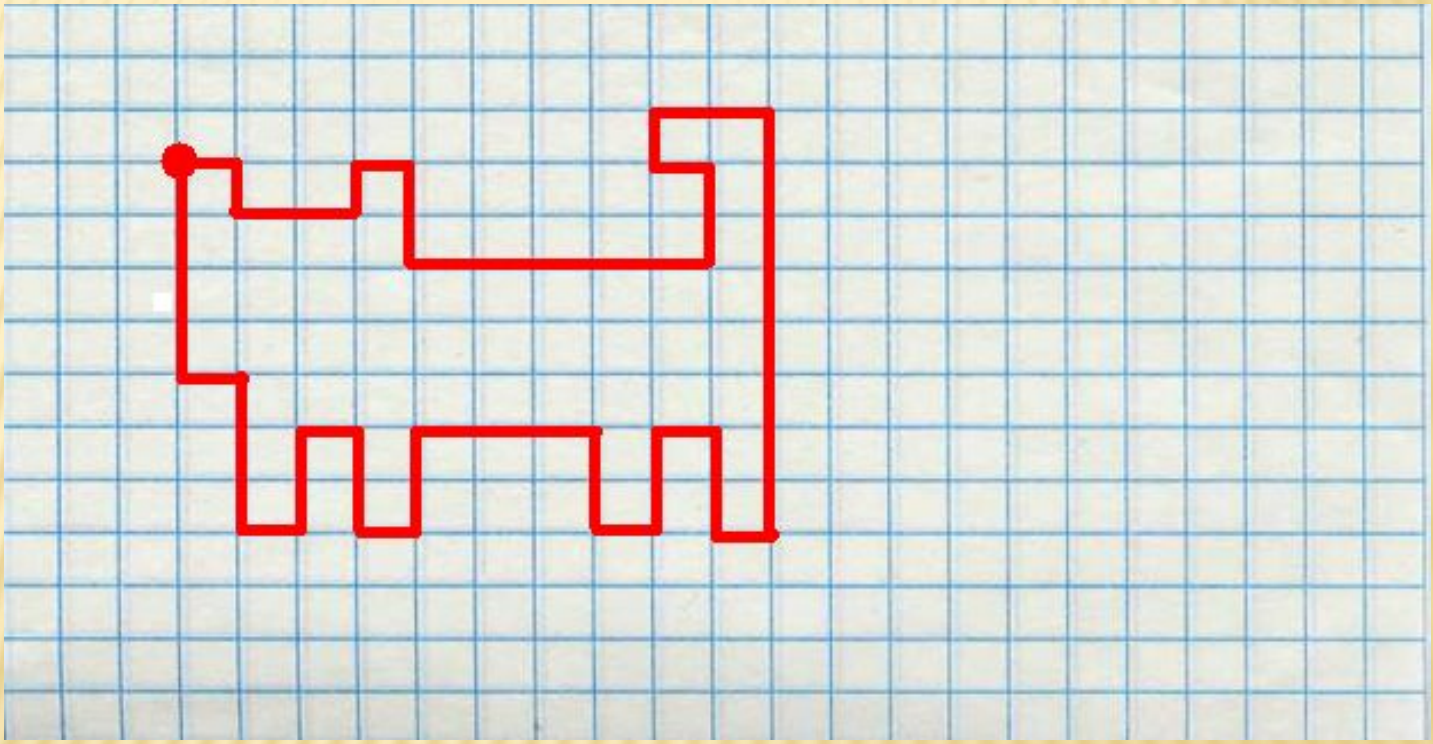

# Рисуем по клеточкам

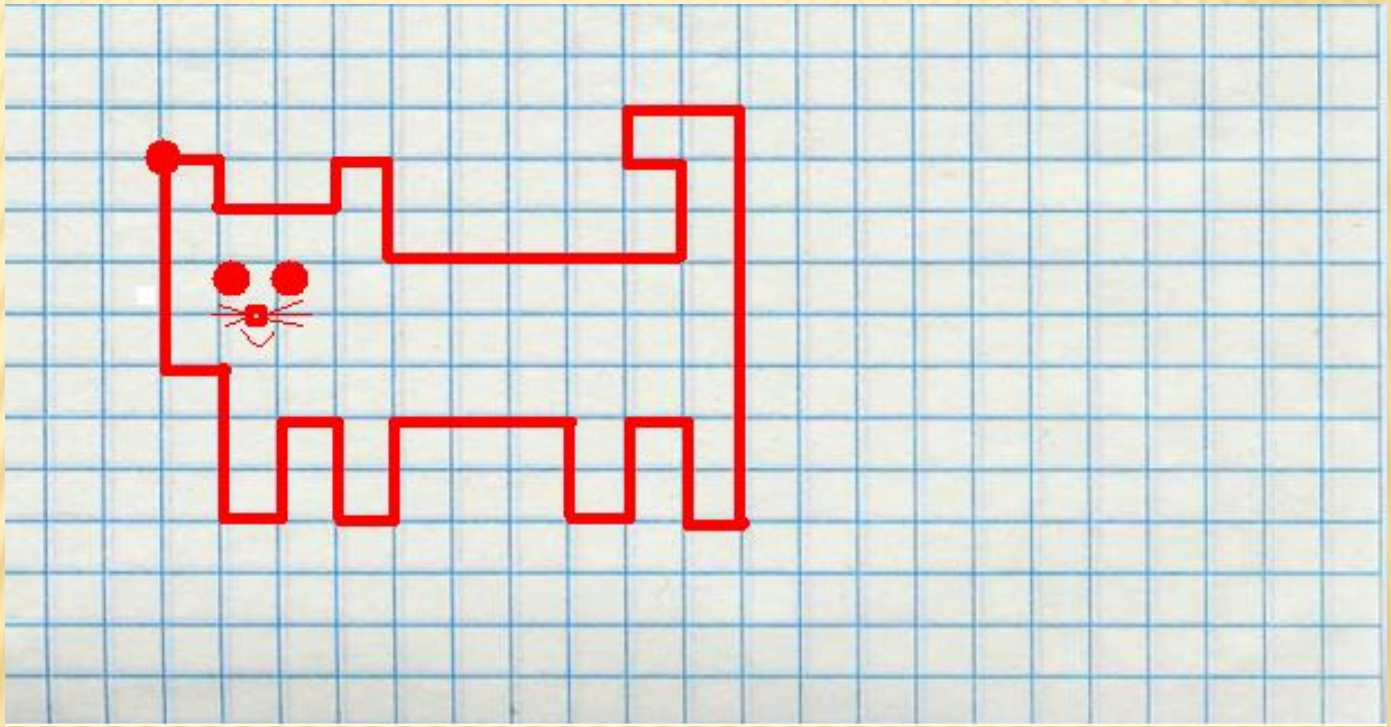

# Логические концовки.

1. Если стол выше стула, то стул …

2. Если двое больше одного, то один ...

3. Если Саша вышел из дома раньше Сережи, то Сережа...

4. Если река глубже ручейка, то ручеек ...

5. Если сестра младше брата, то брат ...

# ДЕЛЕНИЕ НА ГРУППЫ

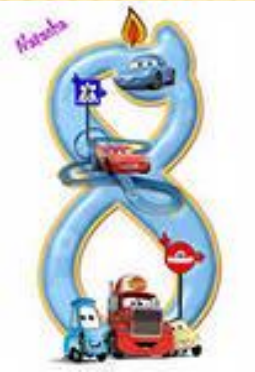
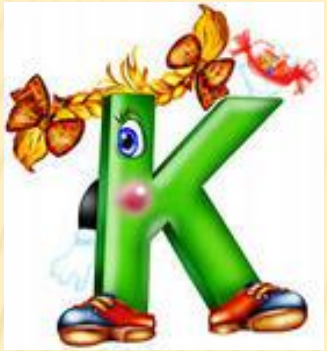
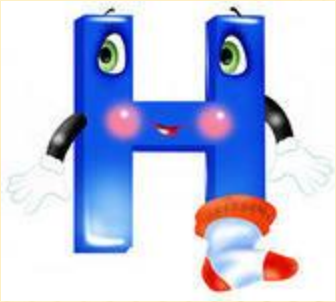
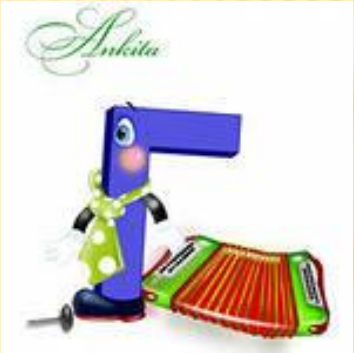

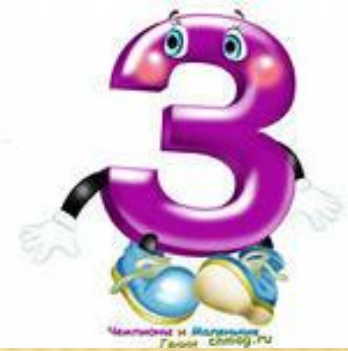
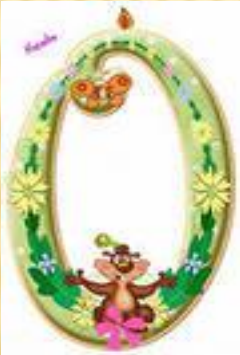
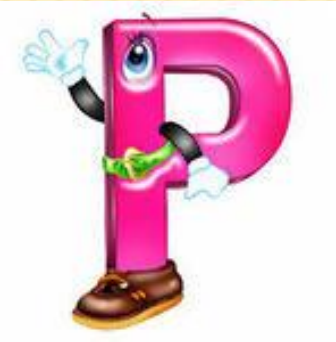
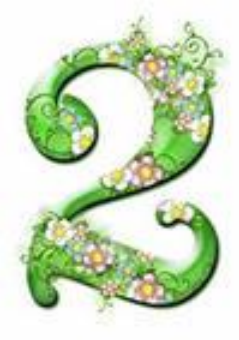
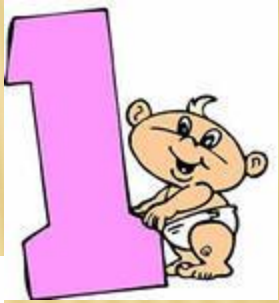
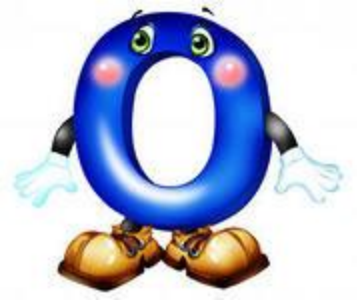
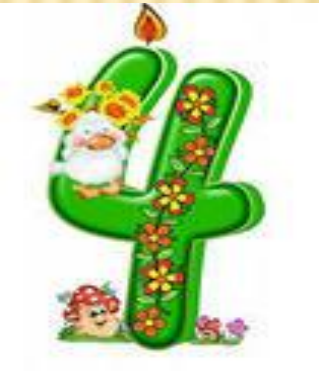
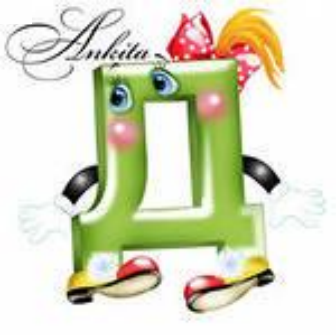

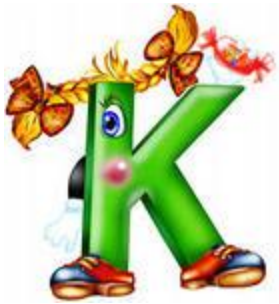
К

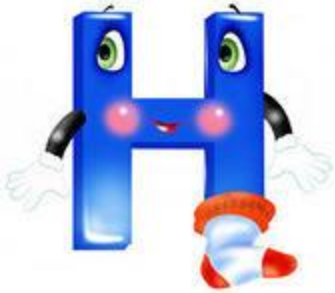
Н

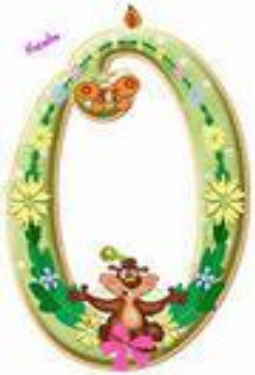
0

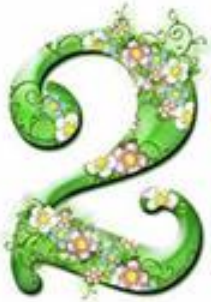
2

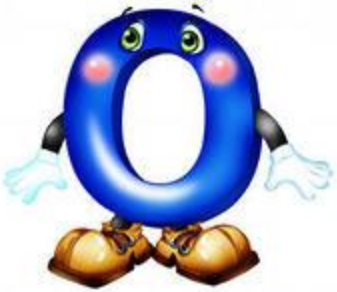
О

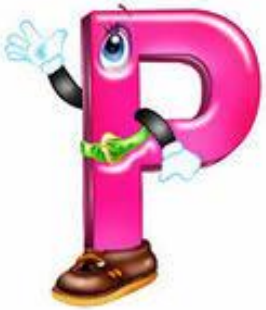
Р

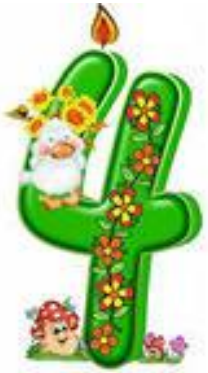
4

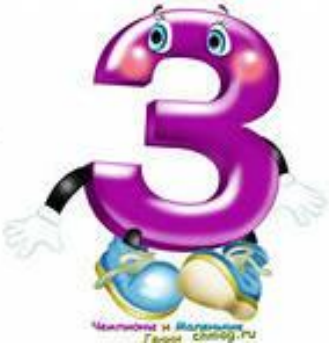
3

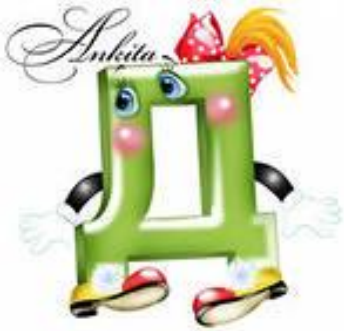
Ankita
Д

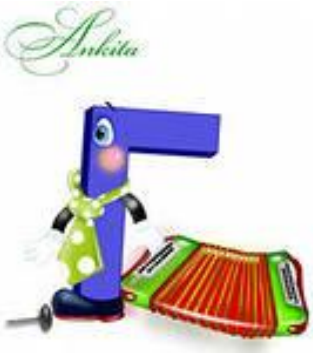
Ankita
Б

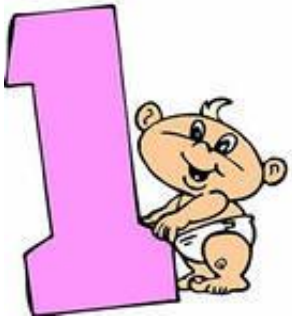
1

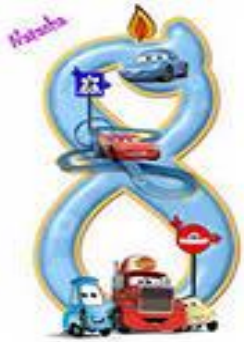
8

# Деление на группы

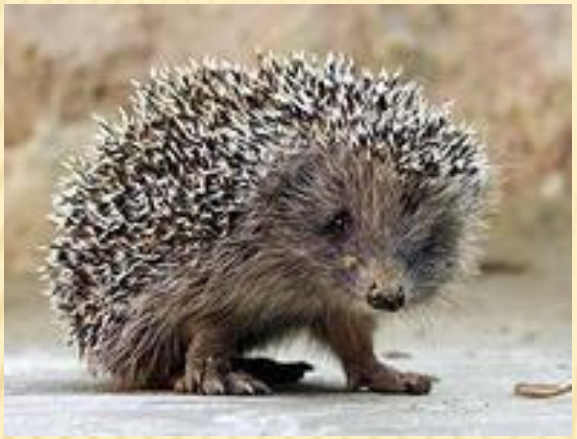

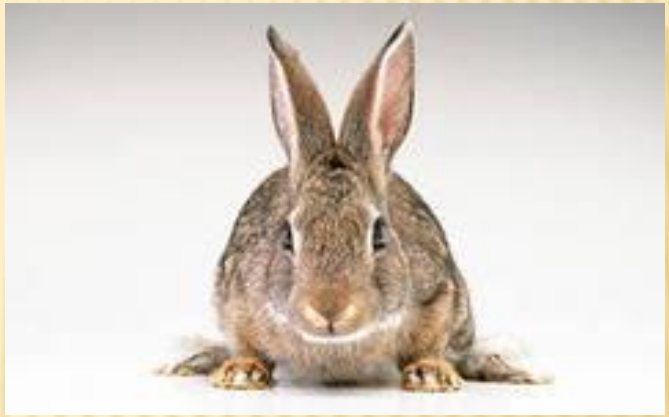

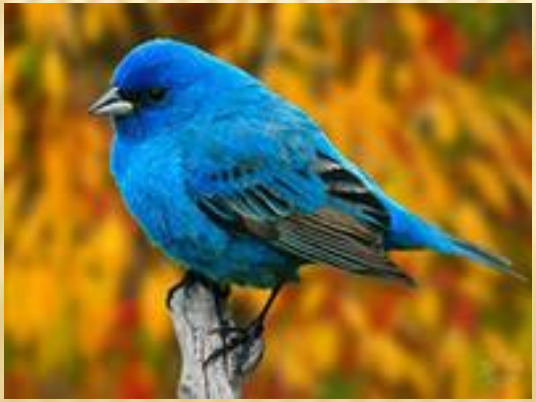

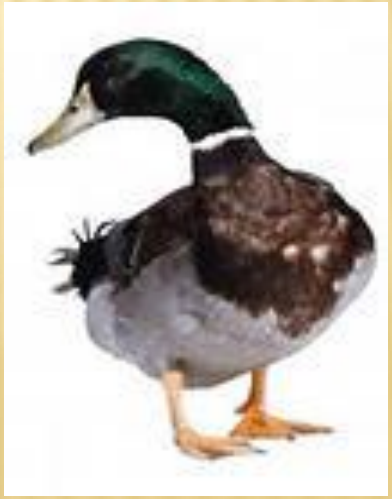

# Геометрические фигуры

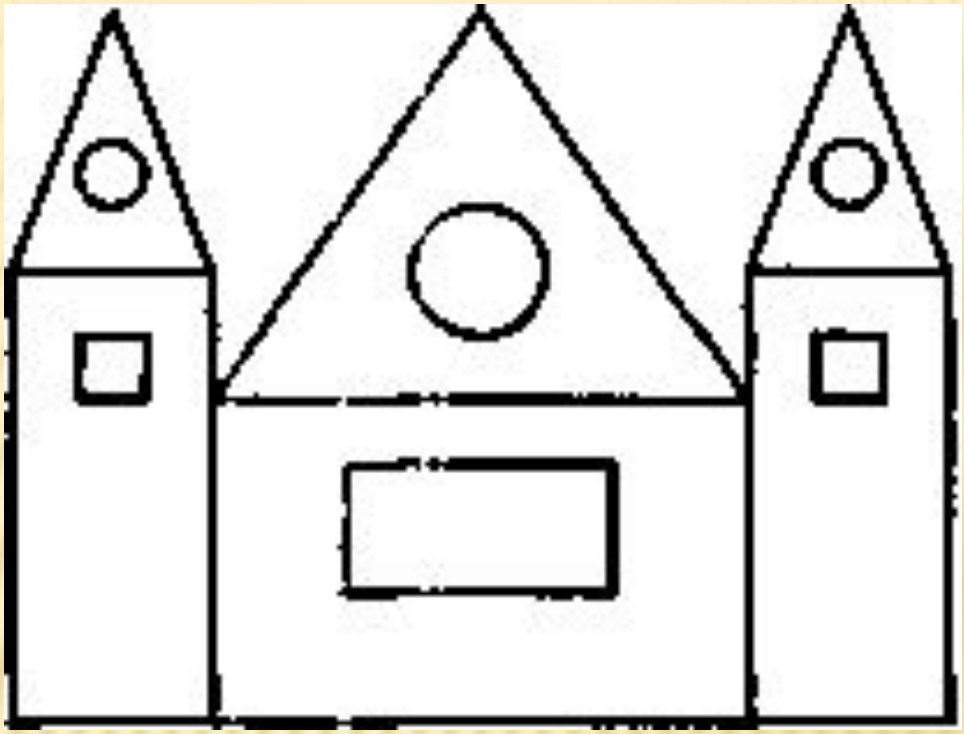

**КРУГОВ –**
**ЧЕТЫРЁХУГОЛЬНИКОВ –**
**ТРЕУГОЛЬНИКОВ -**

# Геометрические фигуры

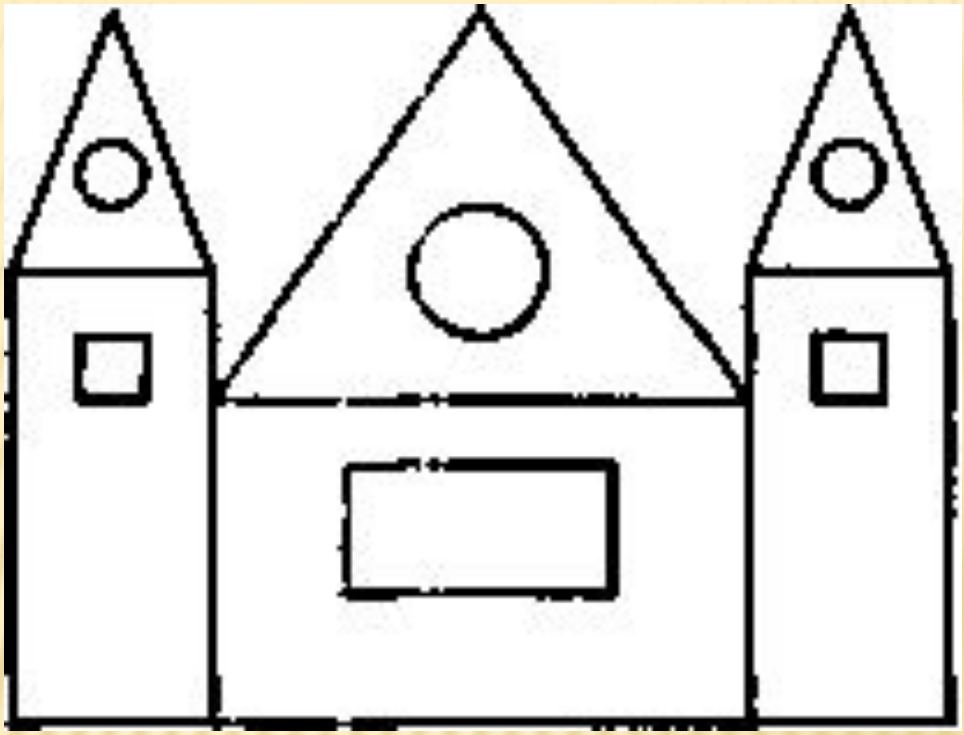

**КРУГОВ – 3**
**ЧЕТЫРЁХУГОЛЬНИКОВ – 6**
**ТРЕУГОЛЬНИКОВ - 3**

# Будь внимателен!

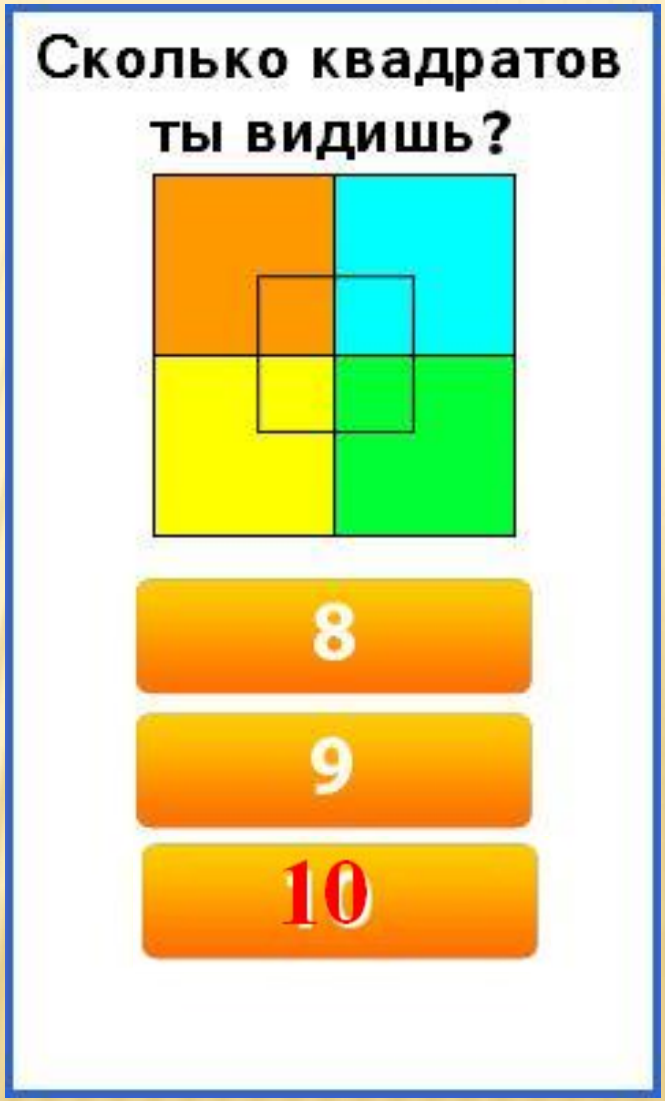

# ПРОДОЛЖИ РЯД.

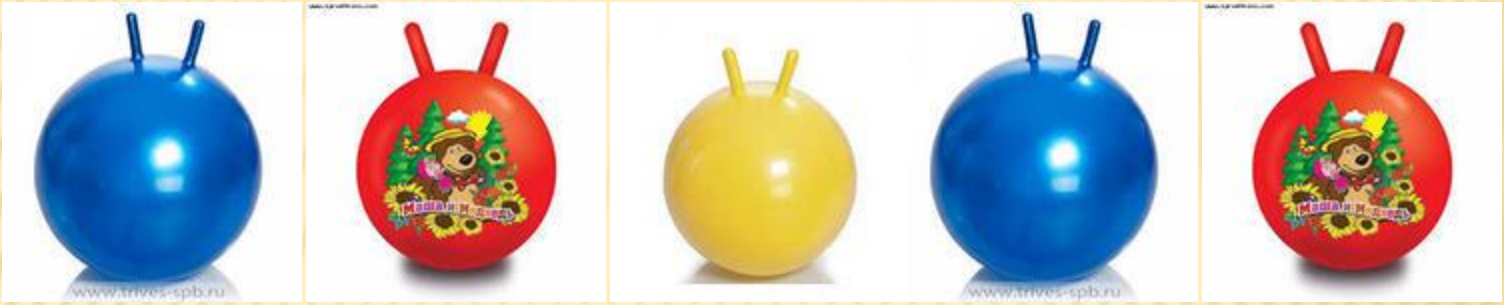

?

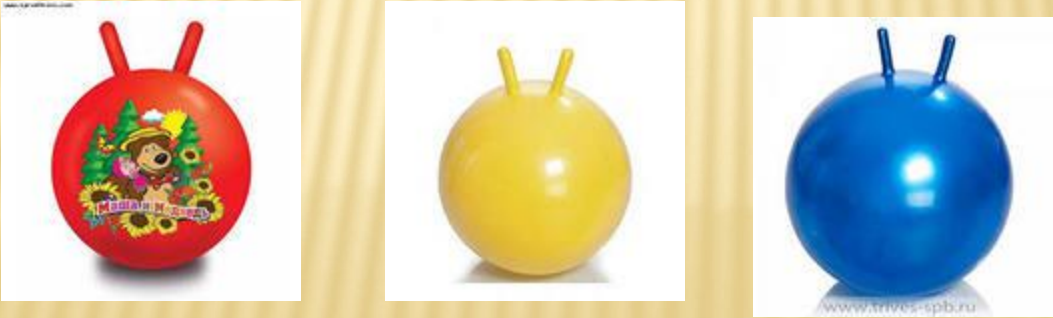

# ВСТАВЬ КАРТИНКИ.

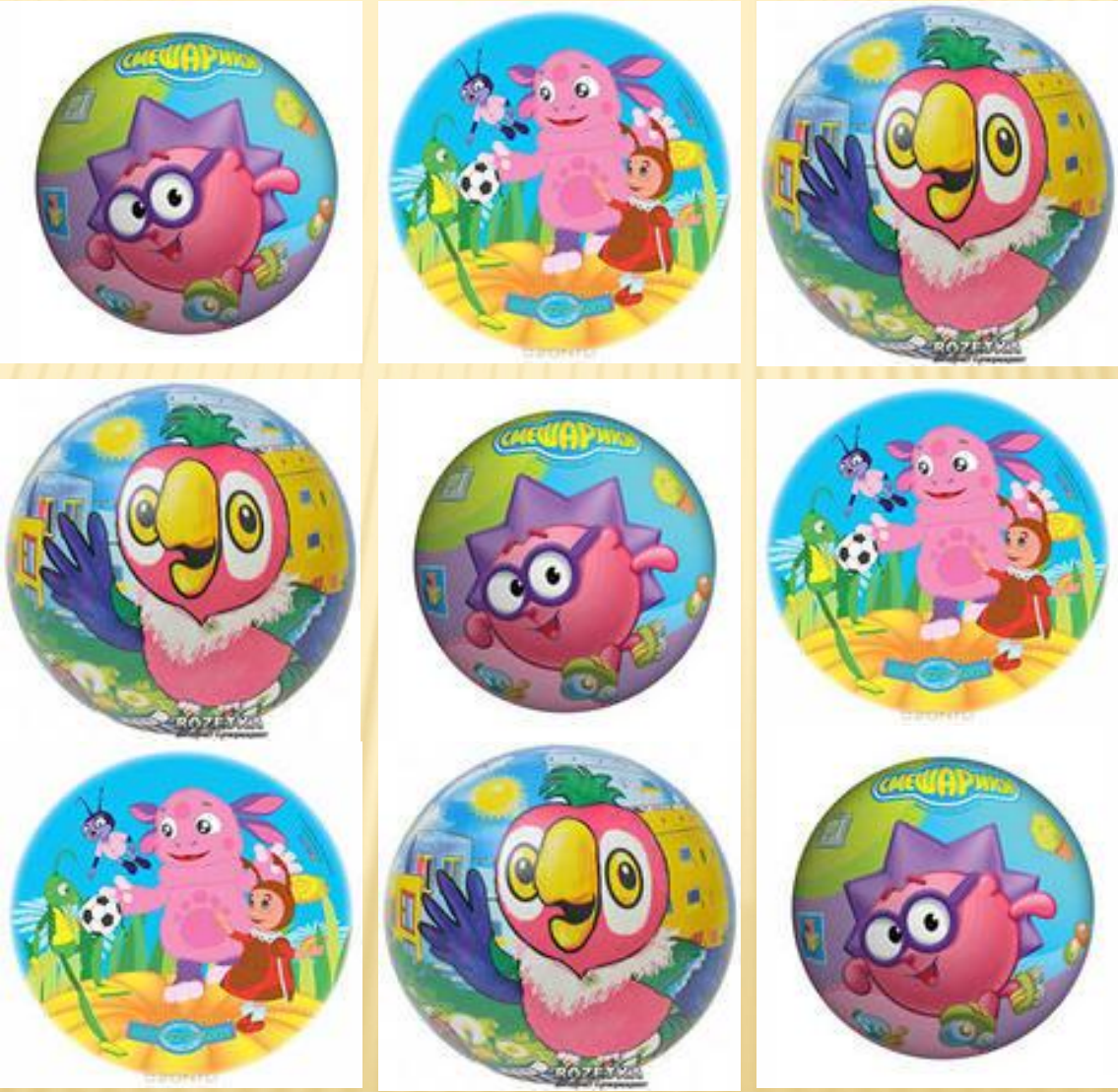

# ЛОГИЧЕСКАЯ ЗАДАЧА

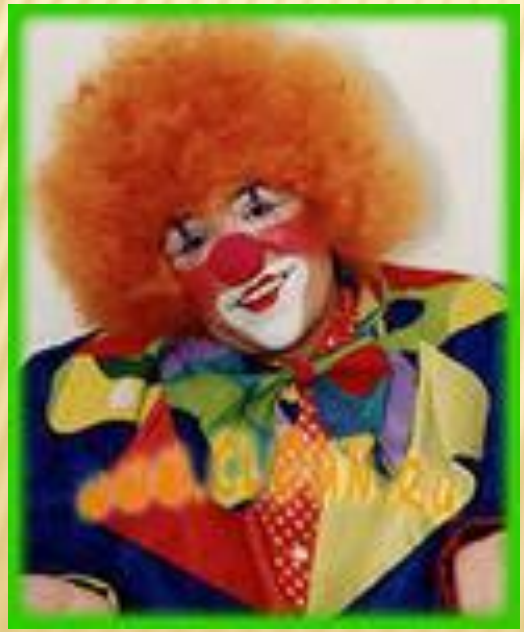

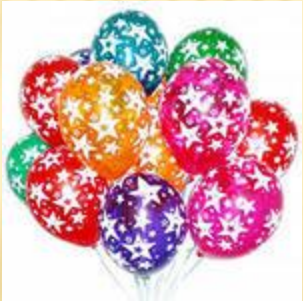

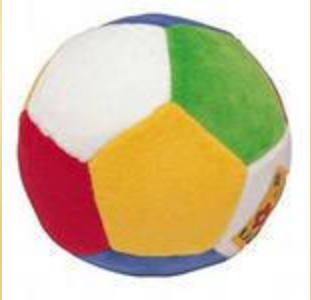

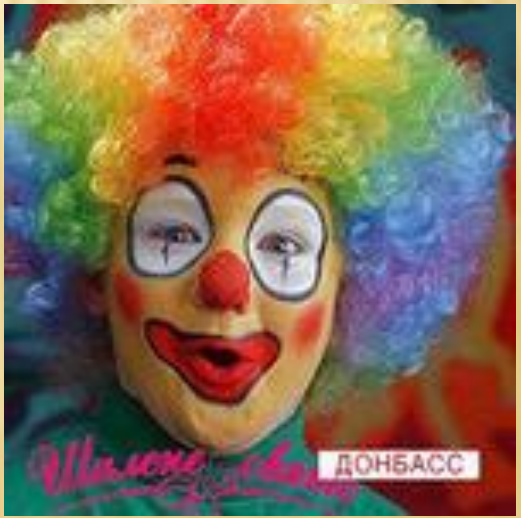

***Рыжий и Пёстрый клоуны выступали с мячом и шарами.***
***Рыжий клоун выступал не с мячиком,***
***А пёстрый клоун выступал не с шарами.***
***С какими предметами выступали Рыжий и Пёстрый клоуны?***

# РЕШИ ЗАДАЧУ.

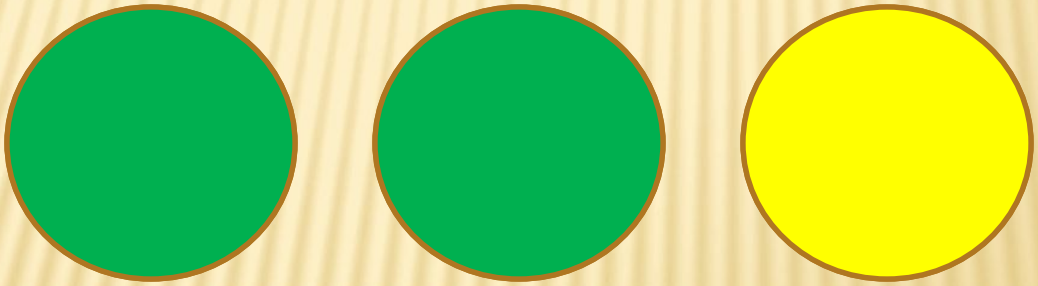

Папа купил 3 мяча зелёного и жёлтого цвета. Зелёных мячей было больше, чем жёлтых. Сколько мячей каждого цвета купил папа?

**Ответ: зелёных – 2 мяча, жёлтых 1 мяч.**