Вписанные в окружность и описанные около окружности четырехугольники.

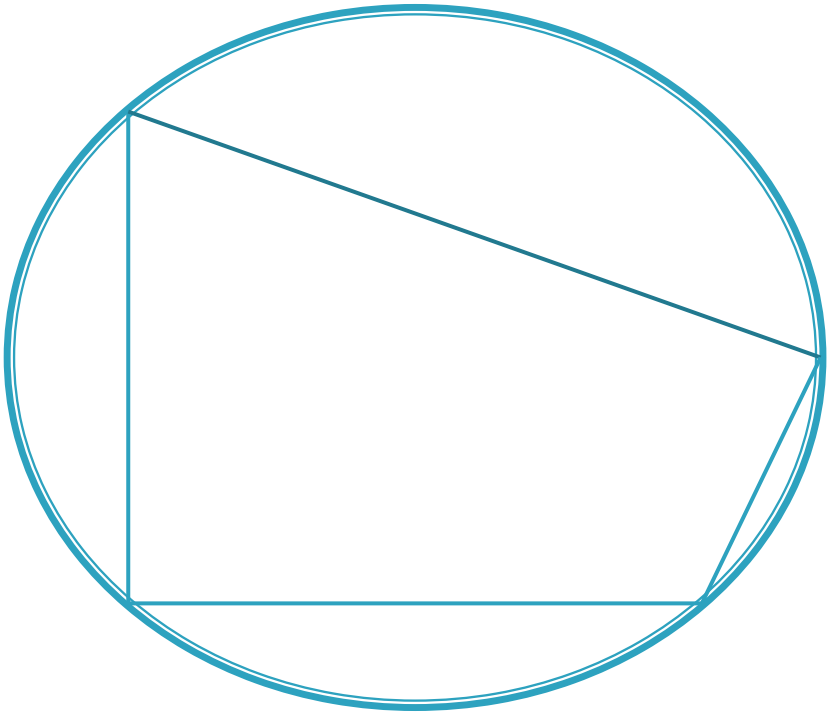

Четырехугольник, все вершины которого лежат на окружности, называется *вписанным* в эту окружность, а окружность называется описанной около четырехугольника.

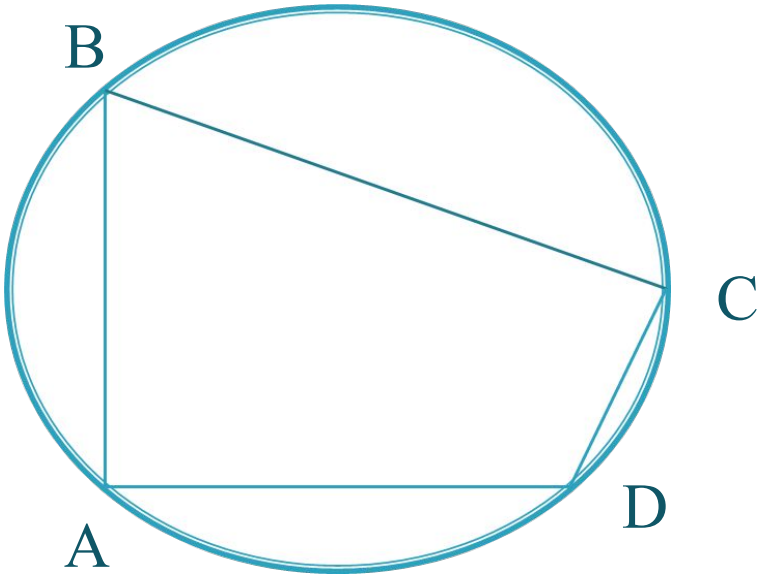

Теорема 1. ***Сумма противоположных углов вписанного четырехугольника равна 180^0.***

Теорема обратная теореме 1. ***Если сумма противоположных углов четырехугольника равна 180°, то около него можно описать окружность.***

Следствие. ***Не во всякий четырёхугольник можно вписать окружность.***

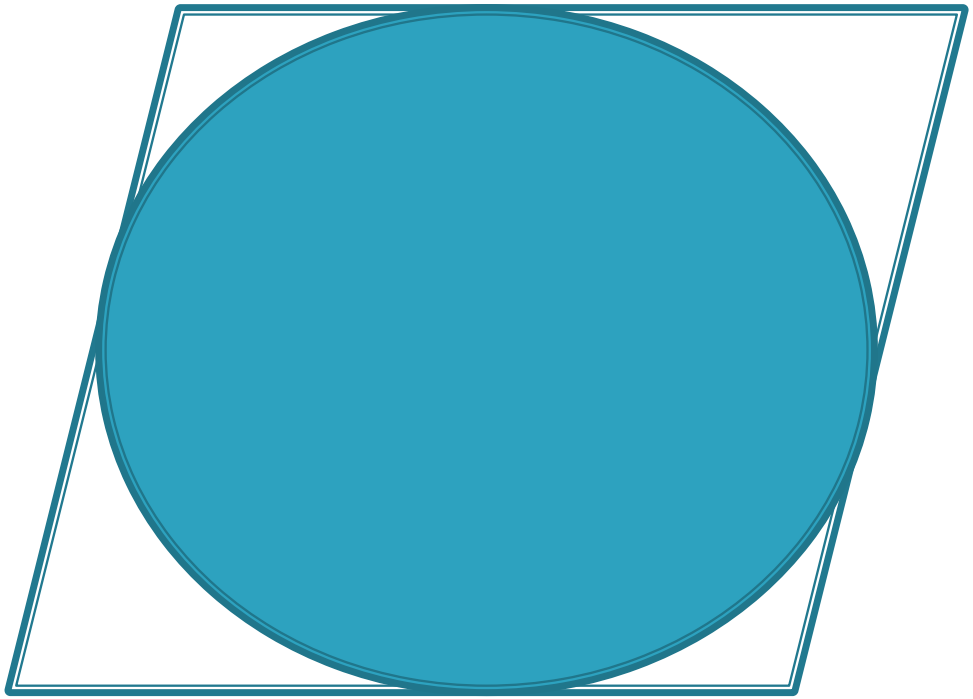

Если все стороны четырехугольника касаются окружности, то он называется четырёхугольником, описанным около этой окружности, а окружность - вписанной в четырёхугольник.

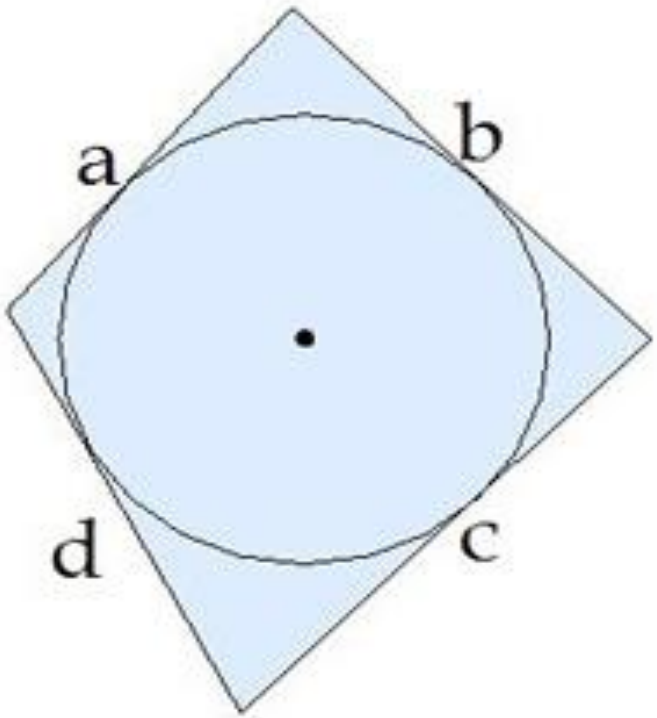

Теорема 2. ***Суммы противоположных сторон описанного четырёхугольника равны.***

$$a + c = b + d$$

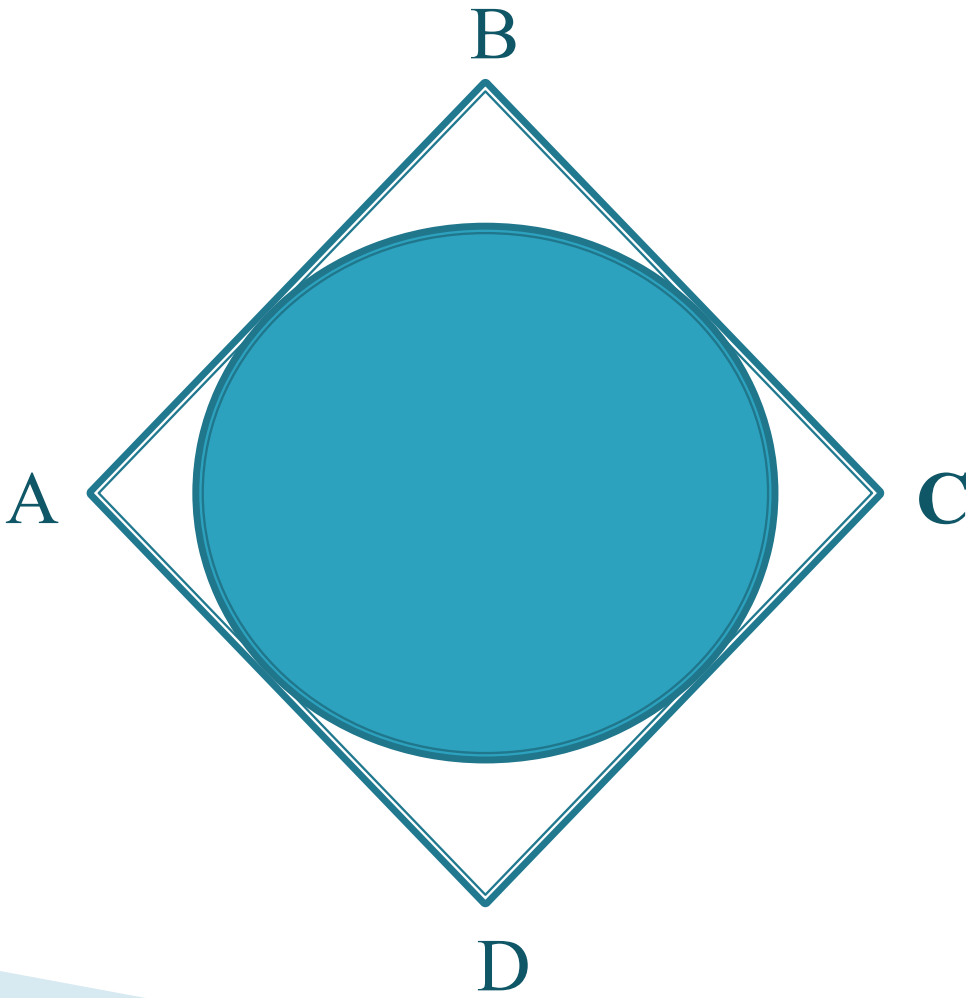

Теорема обратная теореме 1. ***Если суммы противоположных сторон четырёхугольника равны, то в него можно вписать окружность.***

$$AB + CD = BC + AD$$

1.

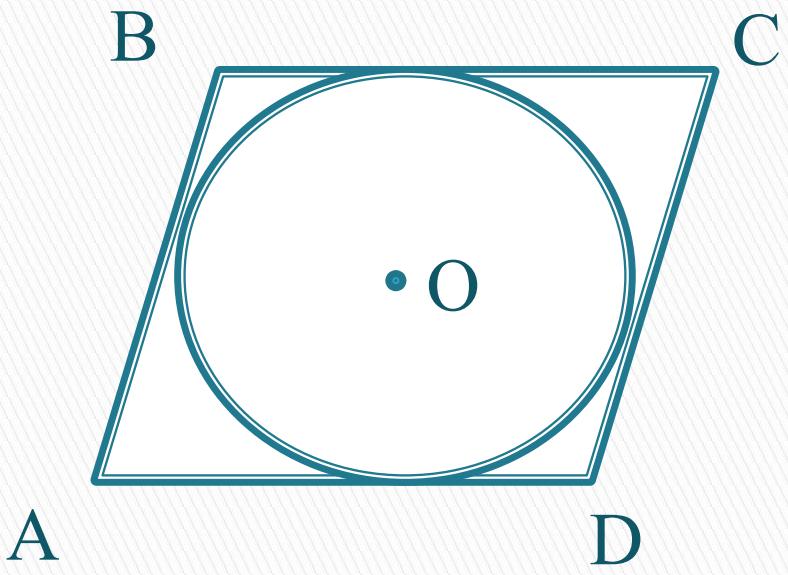

Четырёхугольник ABCD описан около окружности с центром O. Найдите сумму углов AOB и COD.

2.

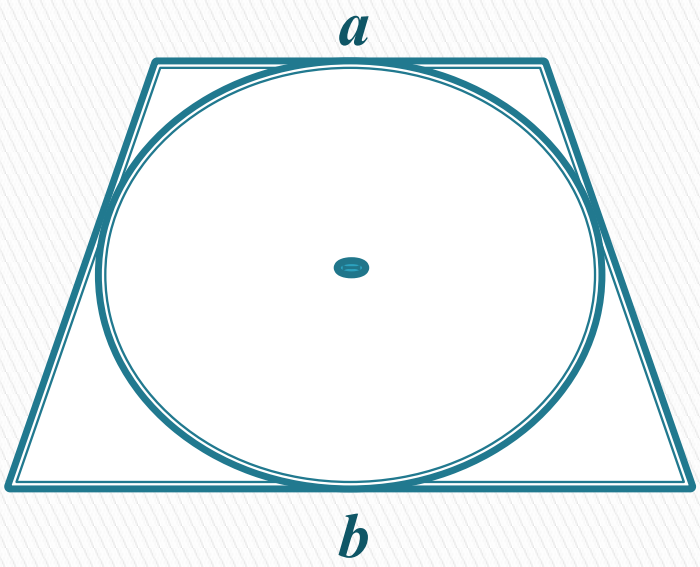

Определите площадь круга, вписанного в прямоугольную трапецию с основаниями *a* и *b*.