Вспоминаем, повторяем

Урок математики в 1 классе
по программе «Планета Знаний»

Цели урока:

- Повторение и обобщение изученного по материалам разделов «Считаем предметы», «Сравниваем числа», «Рисуем и измеряем»

Какие числа пропущены в каждом ряду?

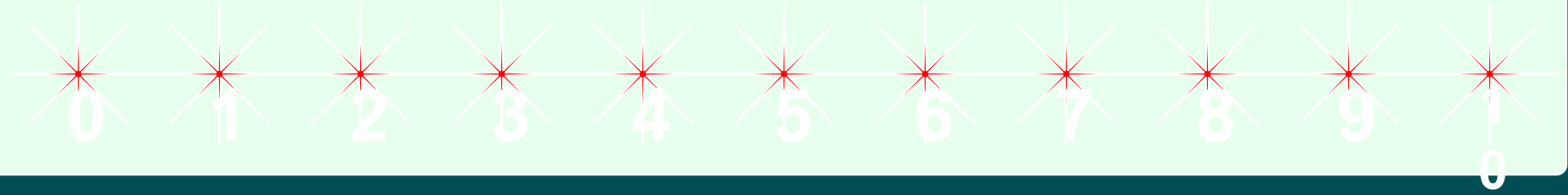

0	1		3	4		6			9	

Какие числа пропущены в каждом ряду?

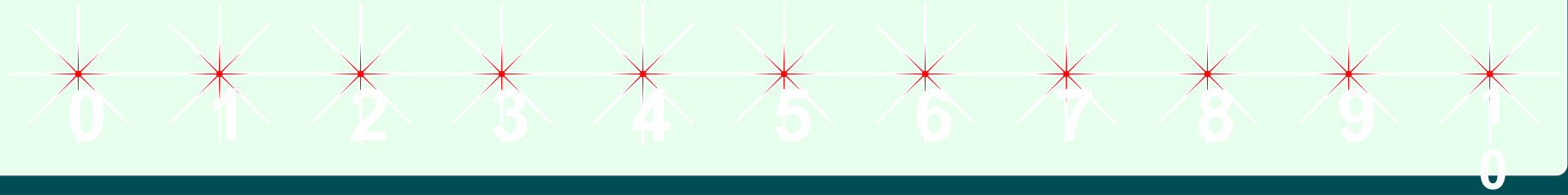

	1		3	4			7			10

Какие числа пропущены в каждом ряду?

10		8		6	5	4			1	

0 1 2 3 4 5 6 7 8 9 10

Сколько предметов на рисунке?

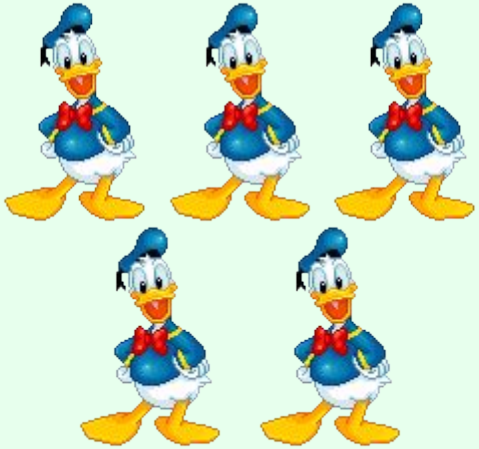

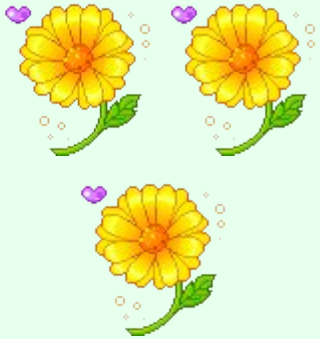

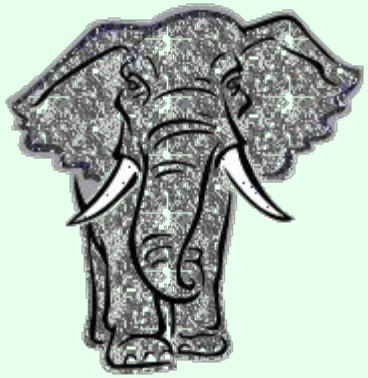

1 2 3 4 5 6 7 8 9 10

Сколько предметов на рисунке?

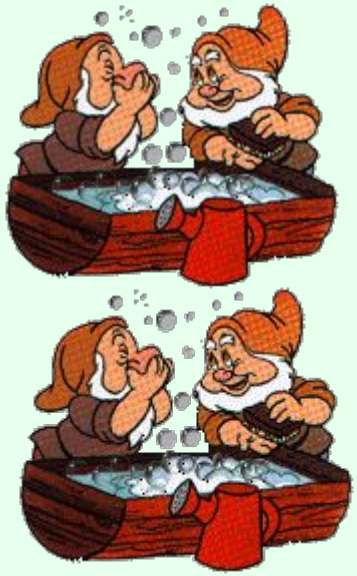

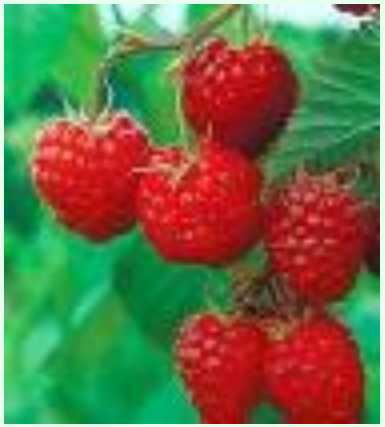

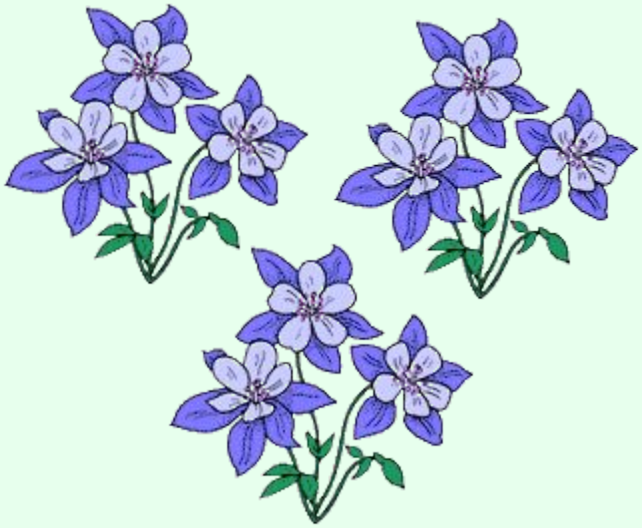

1 2 3 4 5 6 7 8 9 10

Запиши предыдущие и последующие числа ("соседей") для данных чисел:

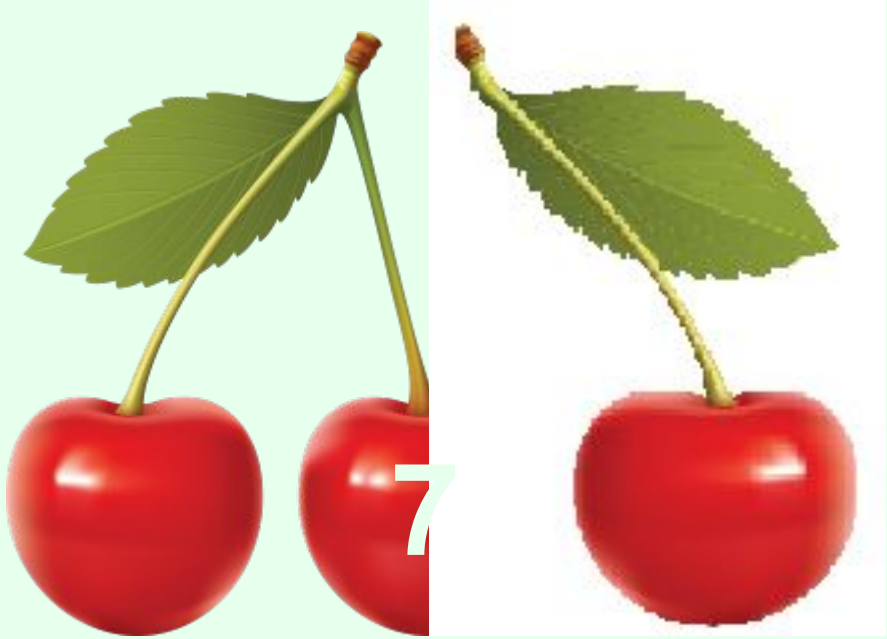

1 2 3 4 5 6 7 8 9 10

Запиши предыдущие и последующие числа ("соседей") для данных чисел

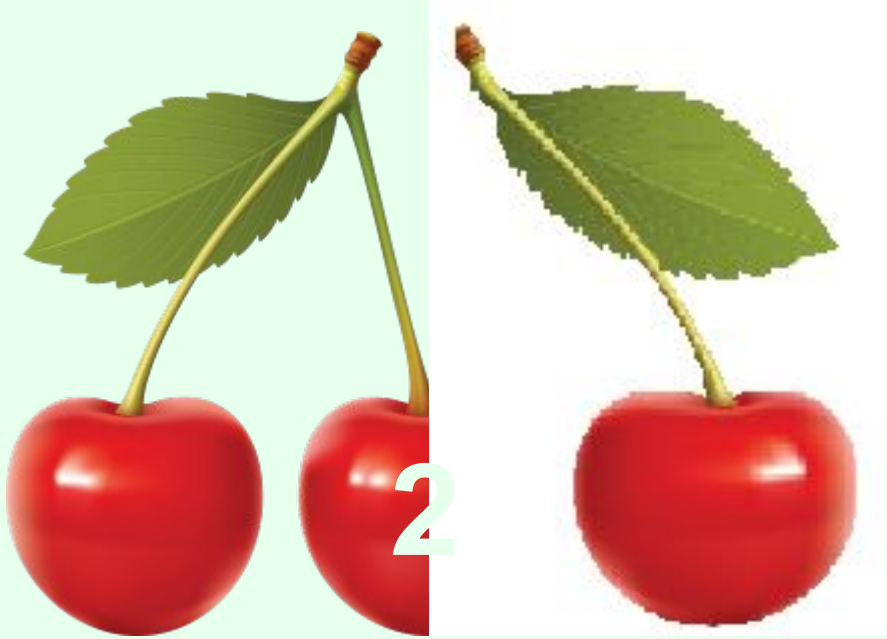

1 2 3 4 5 6 7 8 9 10

Запиши предыдущие и последующие числа ("соседей") для данных чисел

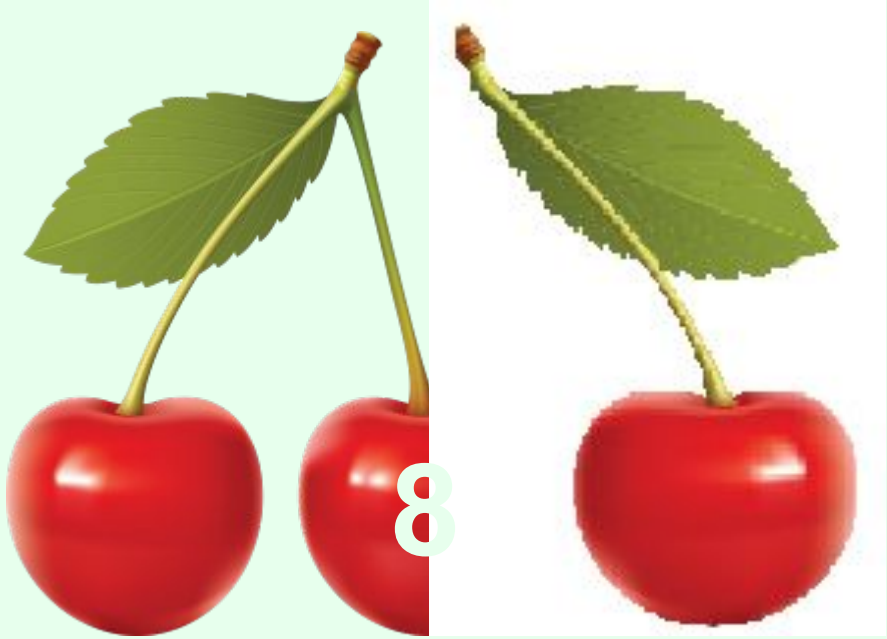

1 2 3 4 5 6 7 8 9 10

Найди на рисунке ломаные линии; кривые линии

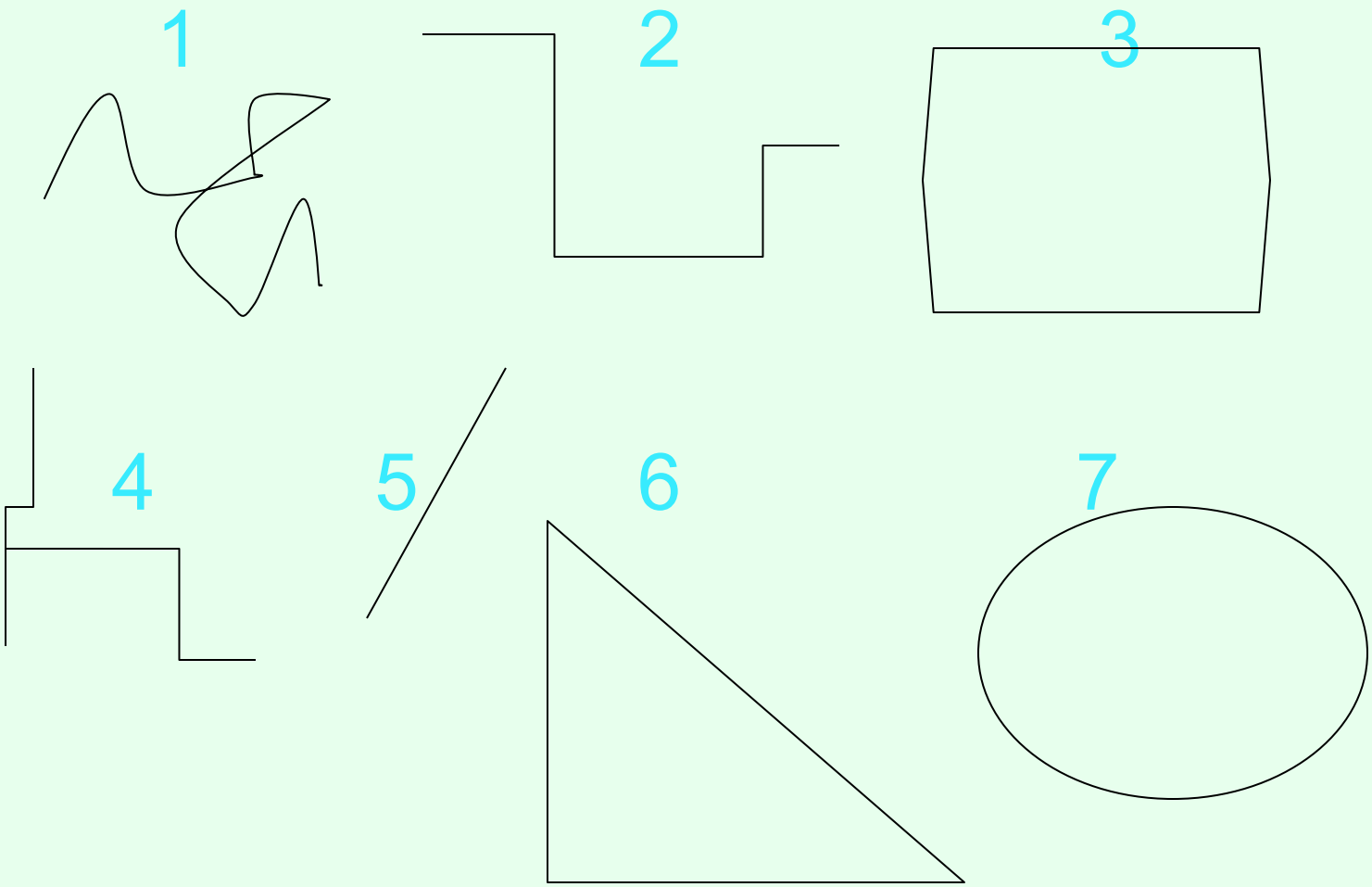

У какой фигуры три стороны и три угла?

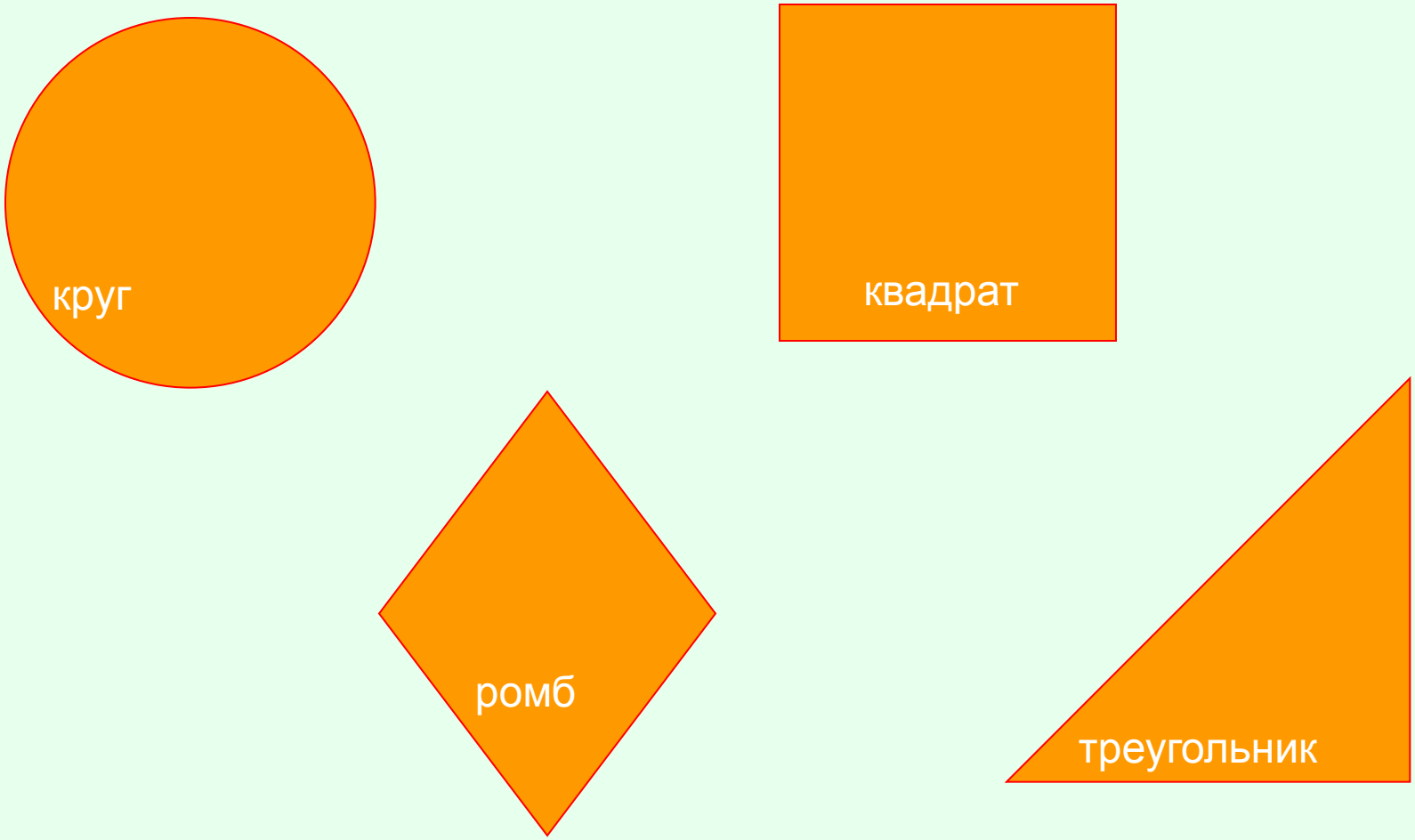

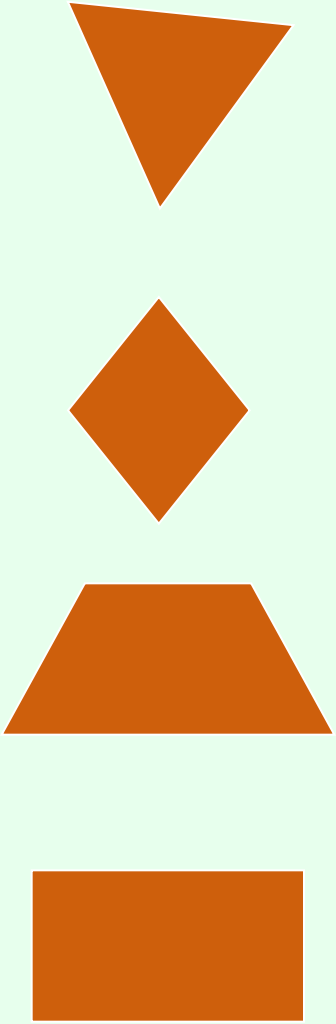

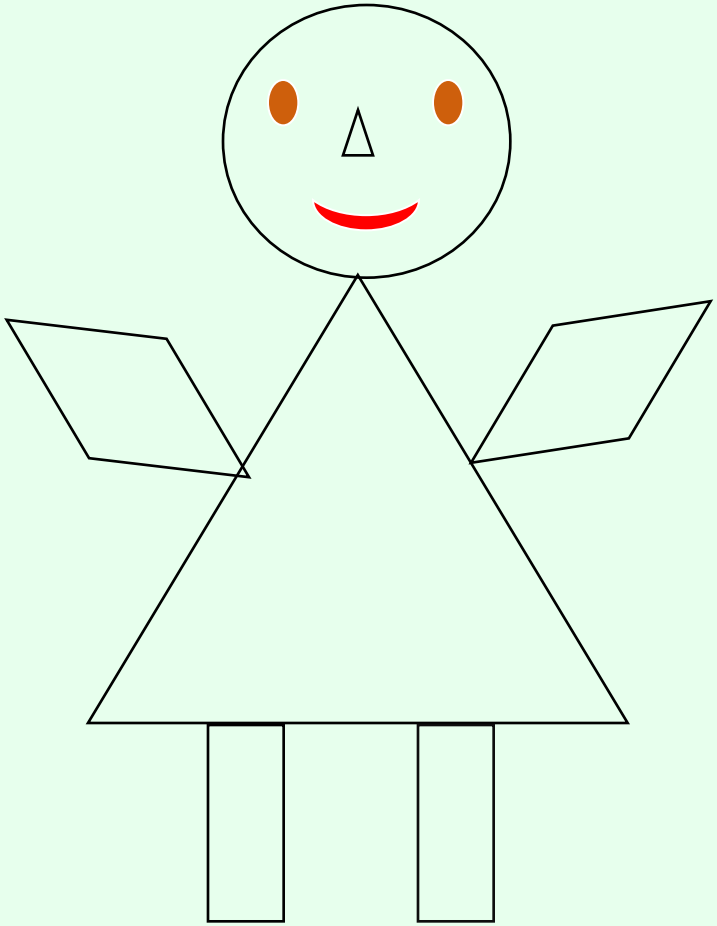

Лиза нарисовала человечка из геометрических фигур. Какую фигуру она нарисовать забыла?

Соедини числа в порядке возрастания и у тебя получится рисунок.

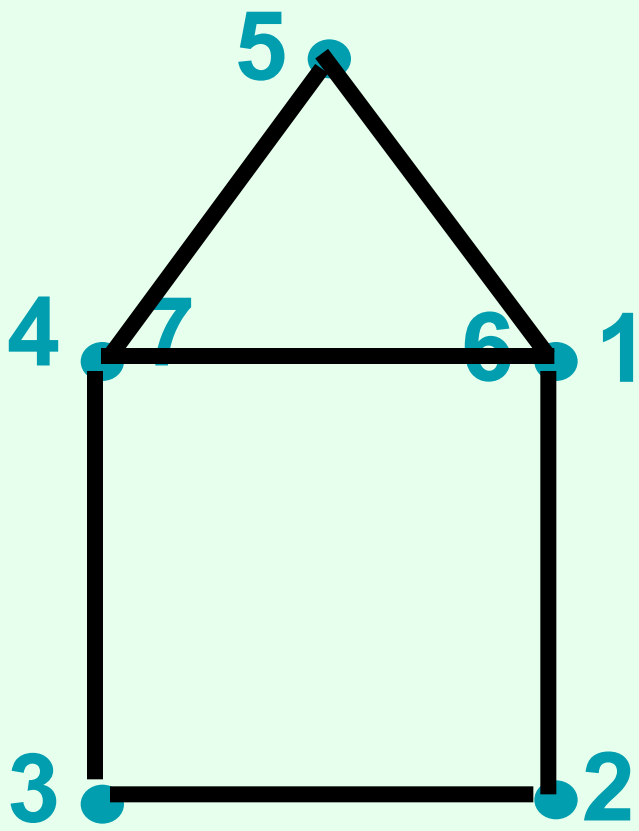

Сравни числа

5…8	9…10	6…5
7…9	2…2	4…1
0…6	8…10	2…8
5…4	7…7	1…1

= < >

Какие числа отмечены штрихами?

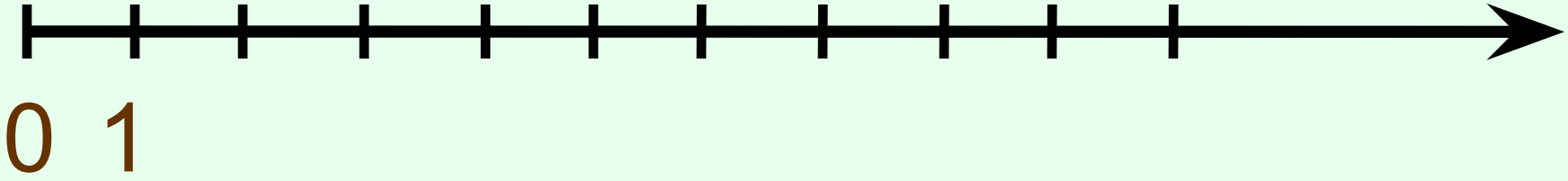

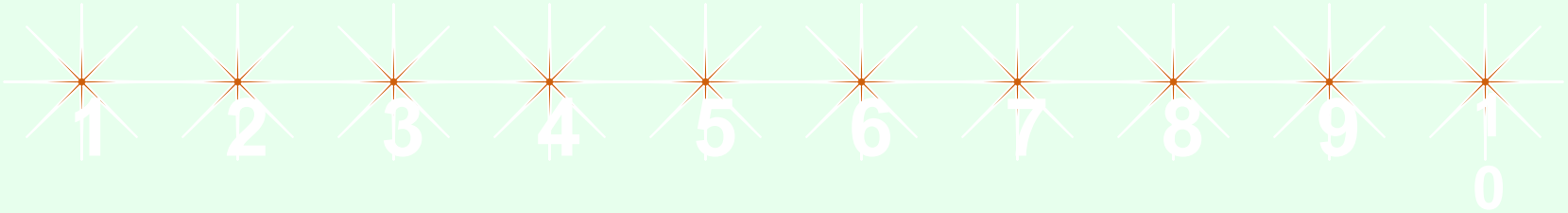

Какое число отмечено зеленой точкой? Какое коричневой?

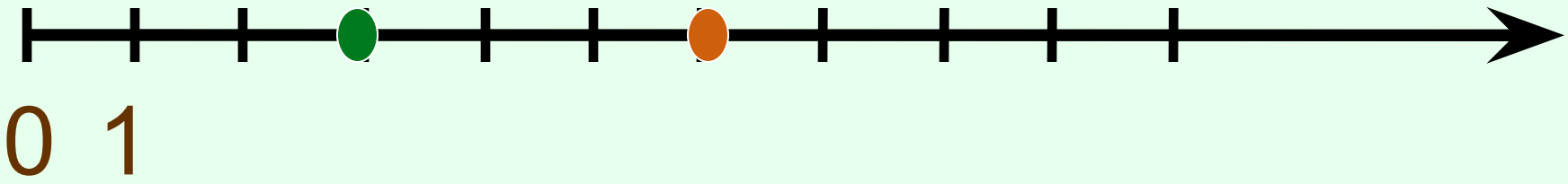

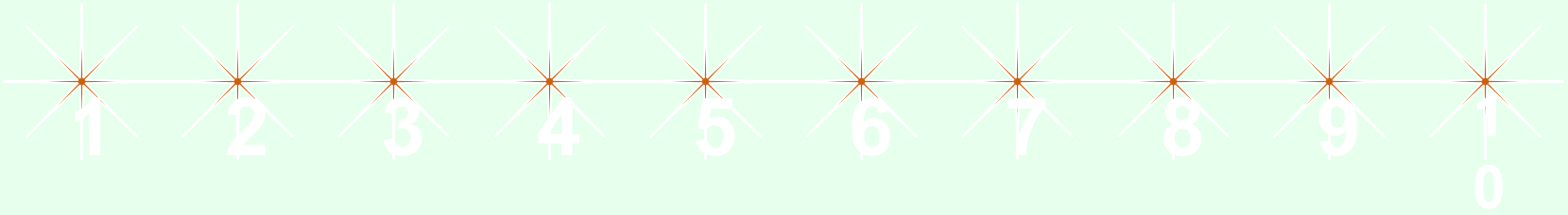

Какое число отмечено зеленой точкой? Какое коричневой?

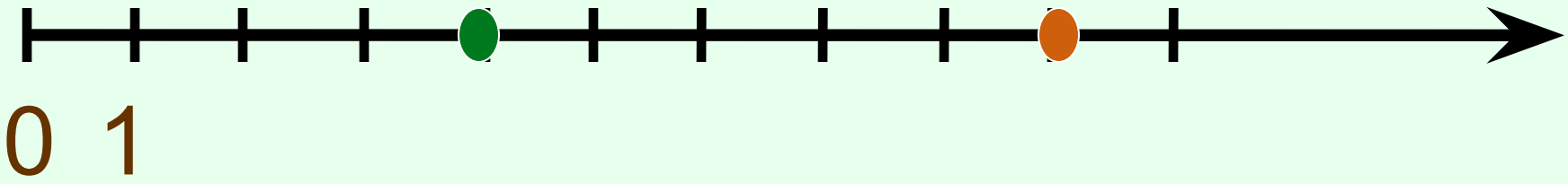

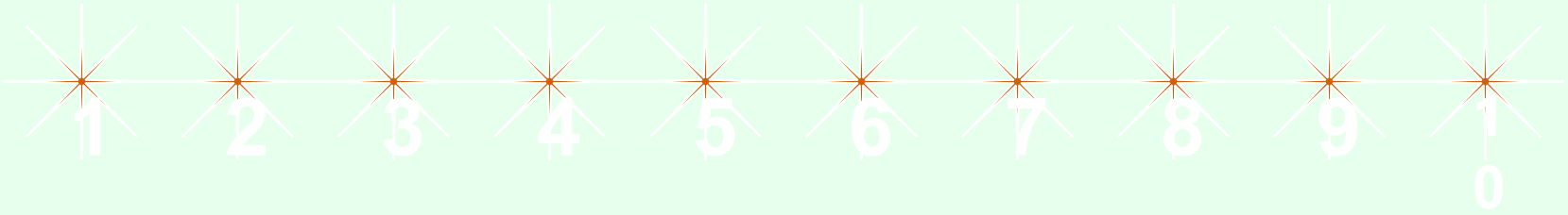

Отметь на числовом луче точками числа 4 и 8.

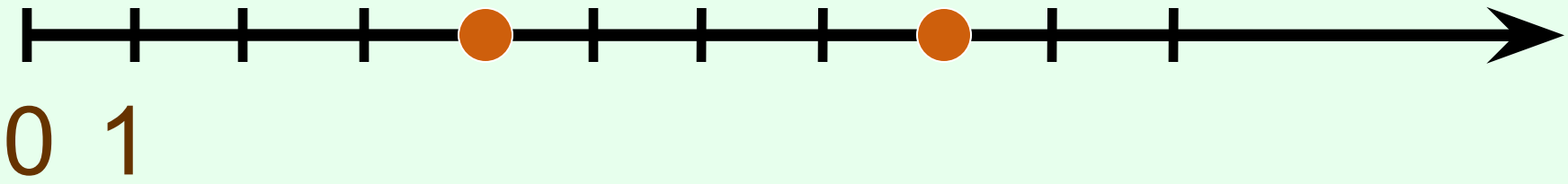

Отметь на числовом луче точками числа 5 и 10.

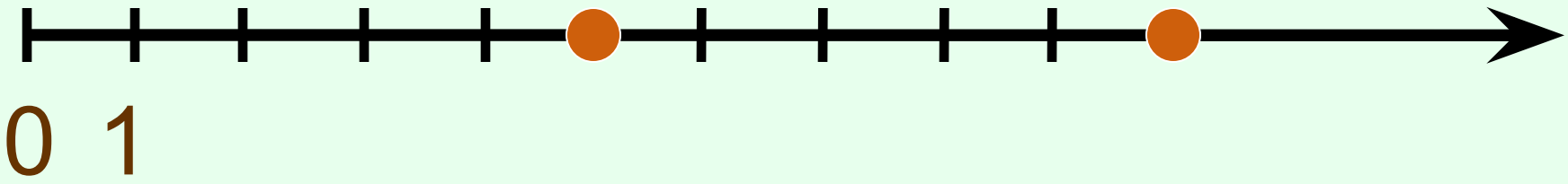

Отметь на числовом луче точками числа 2 и 7.

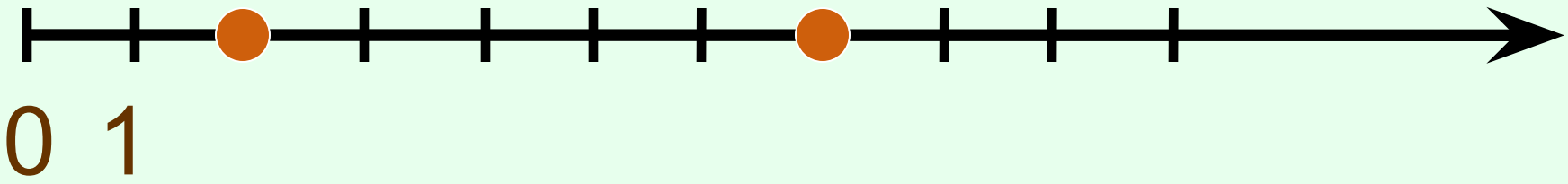

Какое число обозначает зеленая дуга? Фиолетовая дуга?

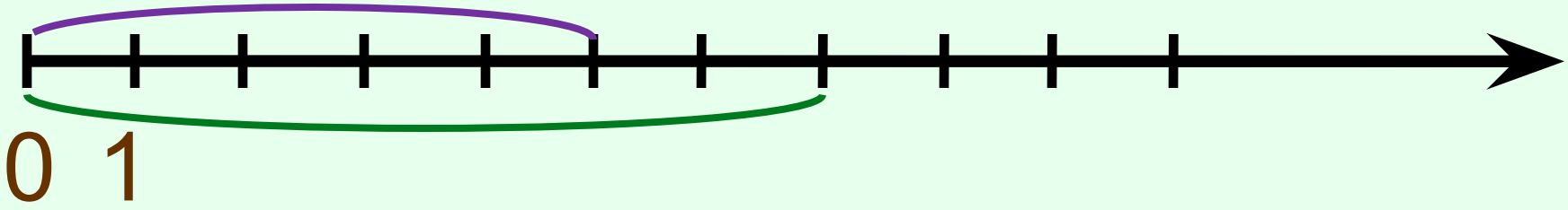

Какое число обозначает красная дуга? синяя дуга?

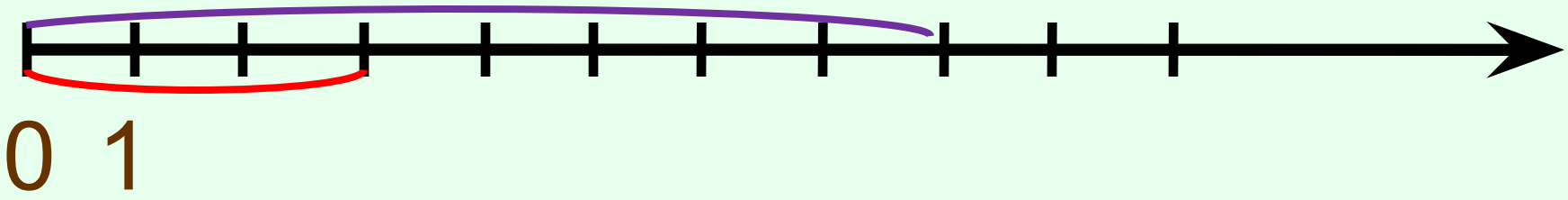

Увеличивали или уменьшали числа на этом рисунке?

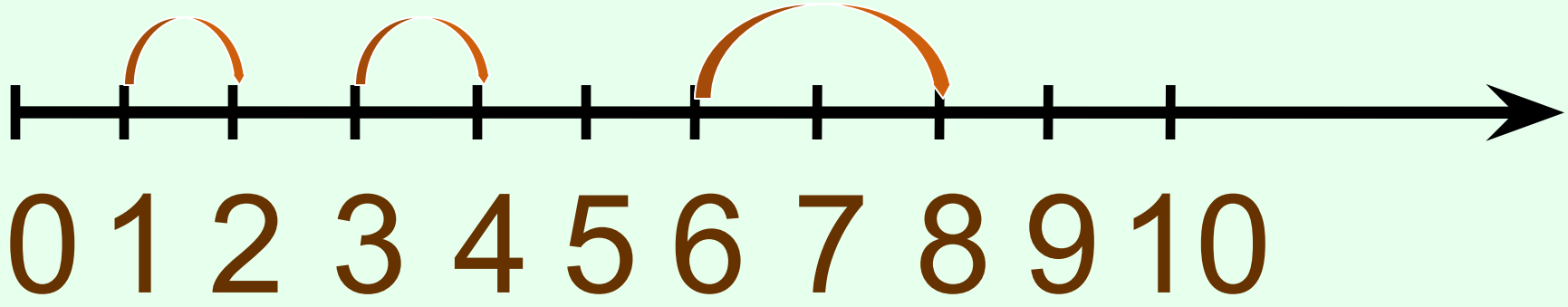

На сколько увеличили числа 1, 3, 6?

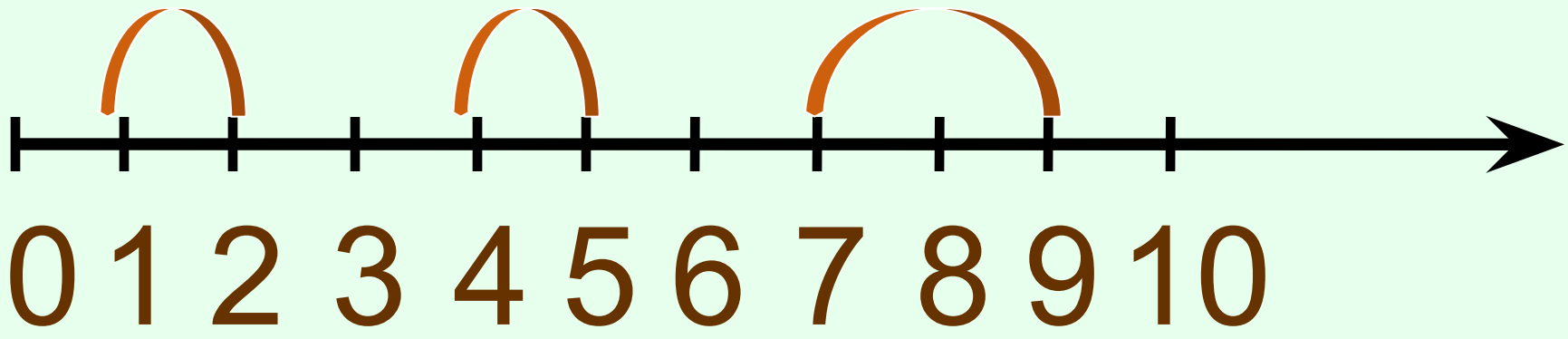

Увеличивали или уменьшали числа на этом рисунке?

На сколько уменьшили числа 2, 5, 9?