Второй и третий признаки равенства треугольников.

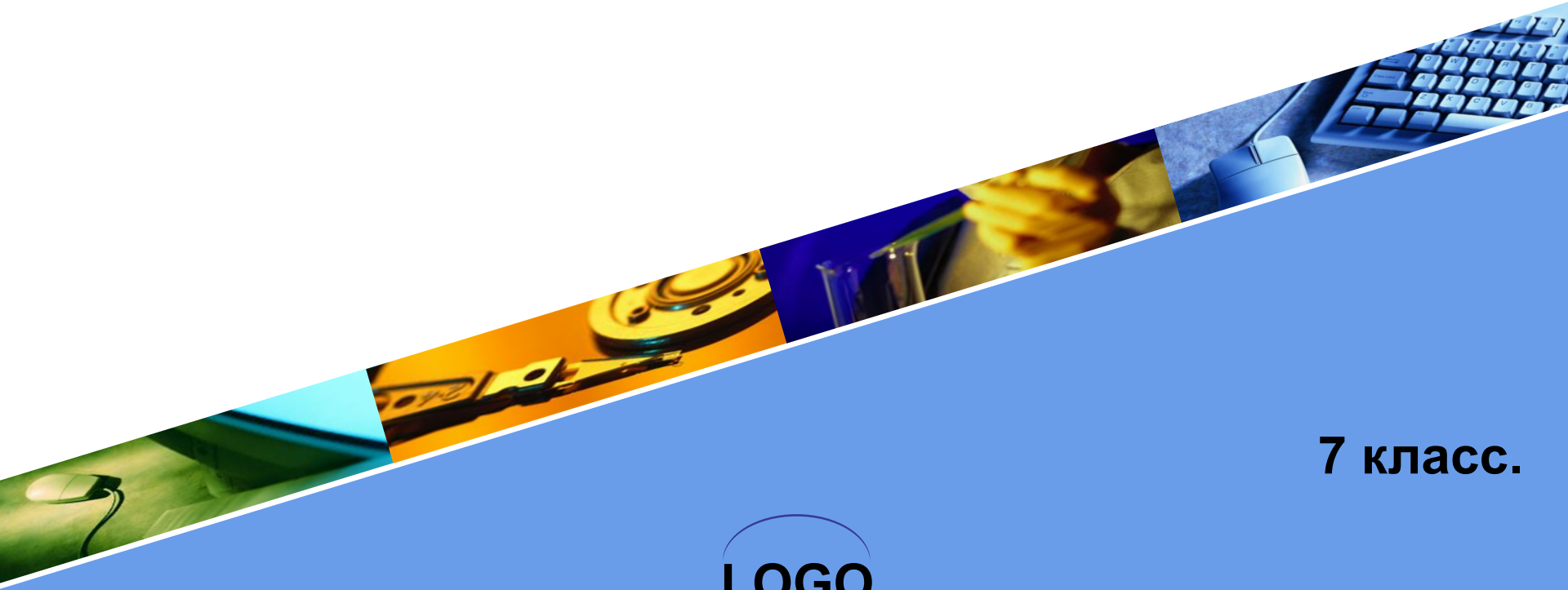

7 класс.

LOGO

5klass.net

План урока.

1. Проверка домашнего задания.
2. Математический диктант
3. Объяснение нового материала.
4. Решение задач.

Проверка домашнего задания.

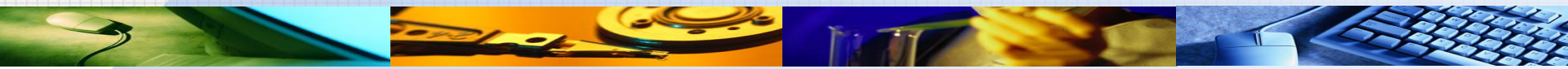

№ 108.

Периметр равнобедренного треугольника ABC с основанием BC равен 40 см, а периметр равностороннего треугольника BCD равен 45 см.

Найдите стороны AB и BC.

Дано:

$\triangle ABC;$

$AB = AC; \quad P(ABC) = 40см;$

$\triangle BCD; \quad BC = CD = BD;$

$P(BCD) = 45см.$

Найти:

$AB, BC.$

Проверка домашнего задания.

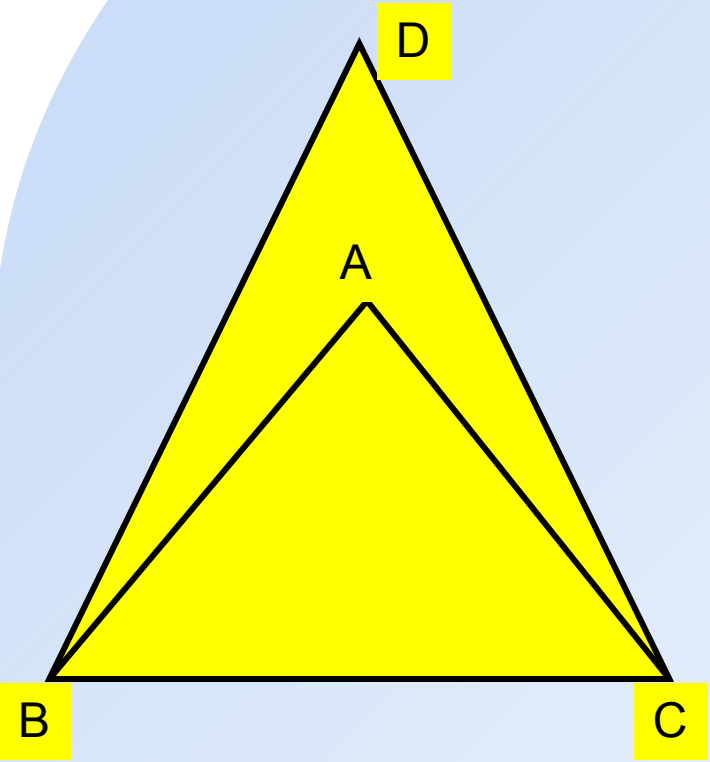

Решение:

1. Т.к. $BC = CD = 15$, то $BC=15$

2. Т.к. AB=AC, P(ABC)=40 см и BC=15 см,

то $AB=AC=\frac{40-15}{2}=\frac{25}{2}=12,5(см)$.

$Ответ: BC = 15см; AB = 12,5см.$

Тест «Свойства равнобедренного треугольника»

1. Медиана в равнобедренном треугольнике является его биссектрисой и высотой. Это утверждение:

а) всегда верно;

б) может быть верно;

в) всегда неверно.

2. Если треугольник равнобедренный, то

а) он равносторонний;

б) все углы равны;

в) два угла равны.

3. В каком треугольнике только одна его высота делит треугольник на два равных треугольника

а) в любом;

б) в равнобедренном;

в) в равностороннем.

4. Биссектриса в равностороннем треугольнике является медианой и высотой. Это утверждение:

а) всегда верно;

б) может быть верно;

в) всегда неверно.

5. Если треугольник равнобедренный, то

а) он равносторонний;

б) любая его медиана является его биссектрисой и высотой;

в) ответы а) и б) неверные.

6. В каком треугольнике любая его высота делит треугольник на два равных треугольника?

а) в любом;

б) в равнобедренном;

в) в равностороннем

Тест «Свойства равнобедренного треугольника». Проверка.

1. Медиана в равнобедренном треугольнике является его биссектрисой и высотой. Это утверждение:

а) всегда верно;

б**)** может быть верно**;**

в) всегда неверно.

2. Если треугольник равнобедренный, то

а) он равносторонний;

б) все углы равны;

в) два угла равны.

3. В каком треугольнике только одна его высота делит треугольник на два равных треугольника

а) в любом;

б) в равнобедренном;

в) в равностороннем.

4. Биссектриса в равностороннем треугольнике является медианой и высотой. Это утверждение:

а) всегда верно**;**

б) может быть верно;

в) всегда неверно.

5. Если треугольник равнобедренный, то

а) он равносторонний;

б) любая его медиана является его биссектрисой и высотой;

в) ответы а**)** и б**)** неверные**.**

6. В каком треугольнике любая его высота делит треугольник на два равных треугольника?

а) в любом;

б) в равнобедренном;

в) в равностороннем

Задача № 1.

Периметр равнобедренного треугольника равен 70 см. Найдите стороны этого треугольника, если его боковая сторона относится к основанию как 5:4.

LOGO

Задача № 2.

Периметр равнобедренного треугольника равен 48 см. Найдите стороны этого треугольника, если его основание составляет 0,4 боковой стороны.

Задача № 3.

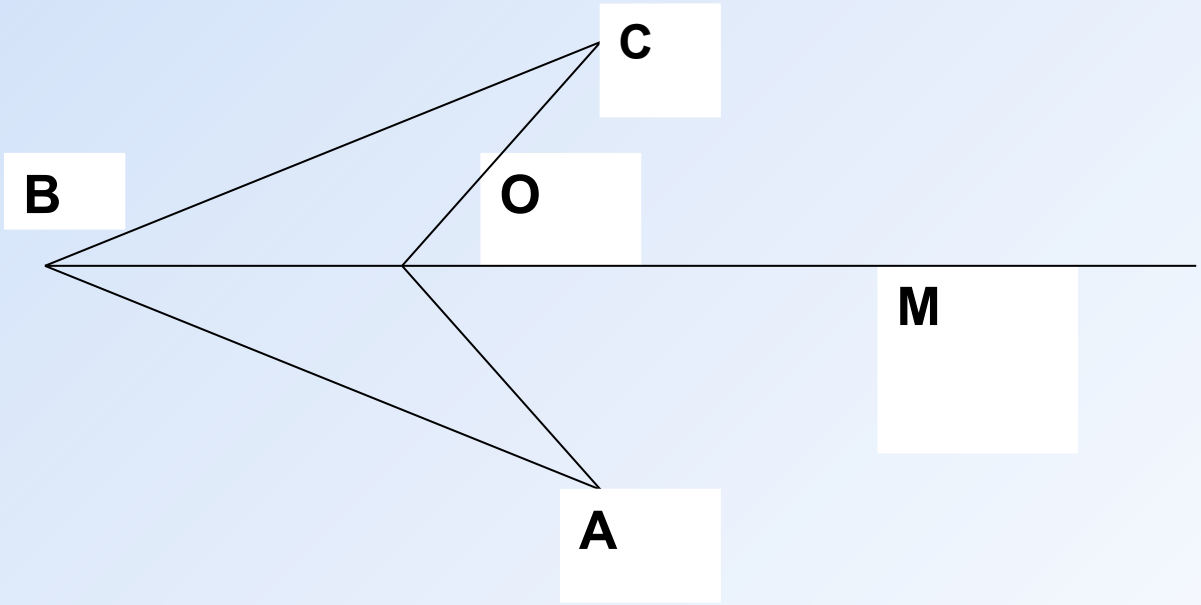

Дано:

∠AOM=∠COM, AO=CO.

Доказать: AB=CB.

Задача № 4.

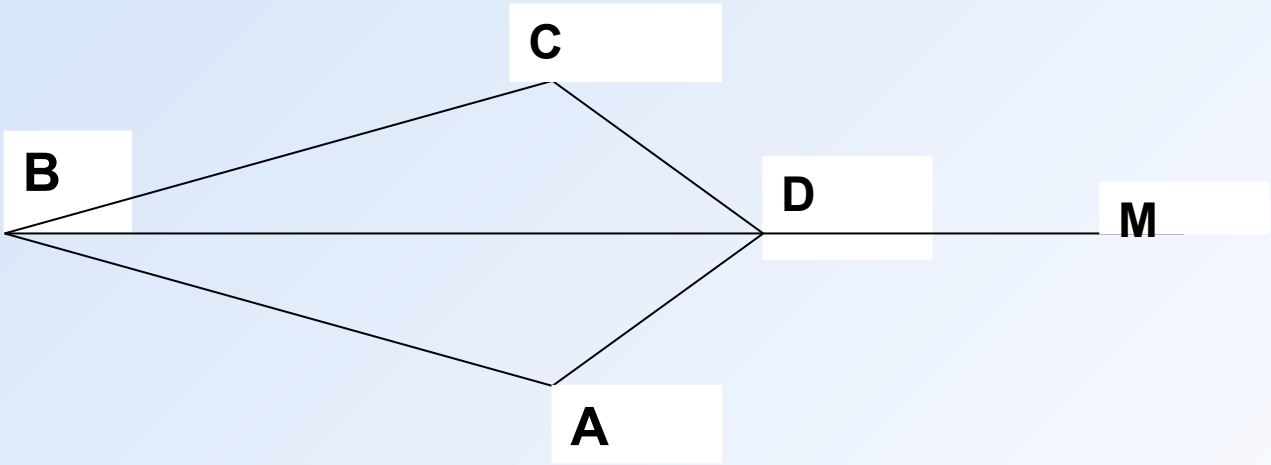

Дано:

CD=AD, ∠CDM=∠ADM.

Доказать:

∠C=∠A.

Решение задач

Задача № 5.

В треугольнике АВС проведена медиана ВЕ. Найдите длину АЕ, если АВ=6 см, периметр треугольника АВС равен 18 см., а ВС на 2 см больше АВ.

Задача № 6.

Периметр треугольника равен 40 см. Медиана делит данный треугольник на два треугольника, периметры которых равны 28 см и 24 см. Найдите длину медианы.

Второй признак равенства треугольников

Если сторона и прилежащие к ней углы одного треугольника соответственно равны стороне и прилежащим к ней углам другого треугольника, то такие треугольники равны.

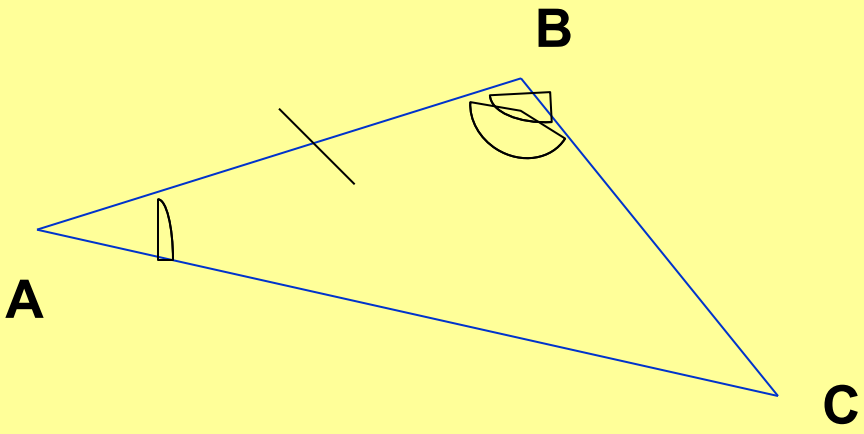

Дано: $\triangle ABC;\ \triangle A_1B_1C_1;\ AB = A_1B_1;$

$\angle A = \angle A_1;\ \angle B = \angle B_1.$

Доказать:

$$\triangle ABC = \triangle A_1B_1C_1$$

B
A
C

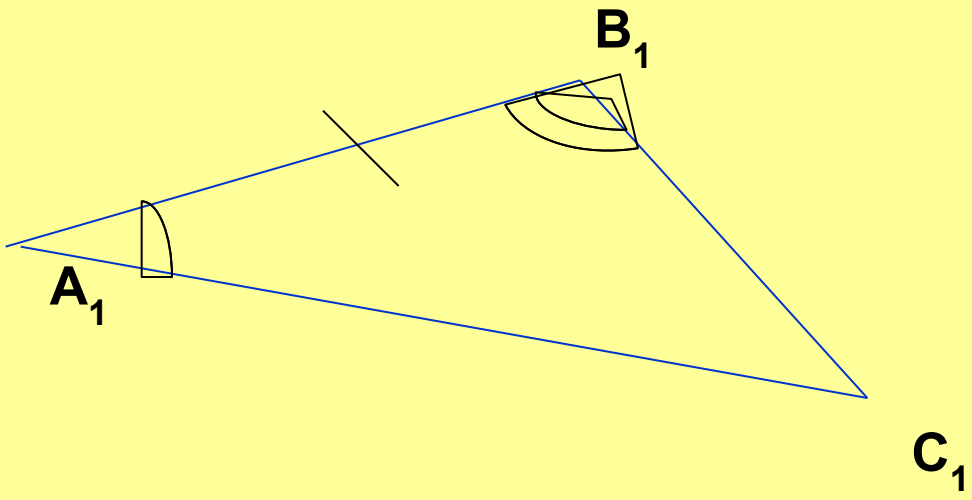
B_1
A_1
C_1

Третий признак равенства треугольников

Если три стороны одного треугольника соответственно равны трем сторонам другого треугольника, то такие треугольники равны.

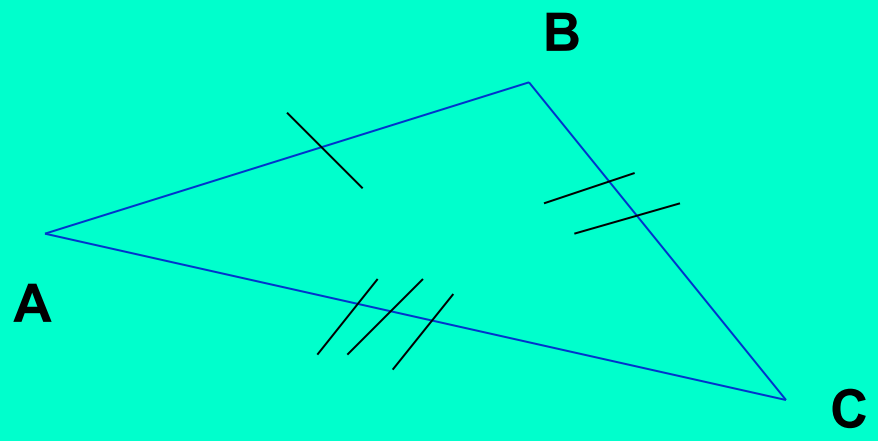

Дано:

ΔABC; $\Delta A_1B_1C_1$; $AB=A_1B_1$; $AC=A_1C_1$; $BC=B_1C_1$.

Доказать: $\Delta ABC=\Delta A_1B_1C_1$

B
A
C

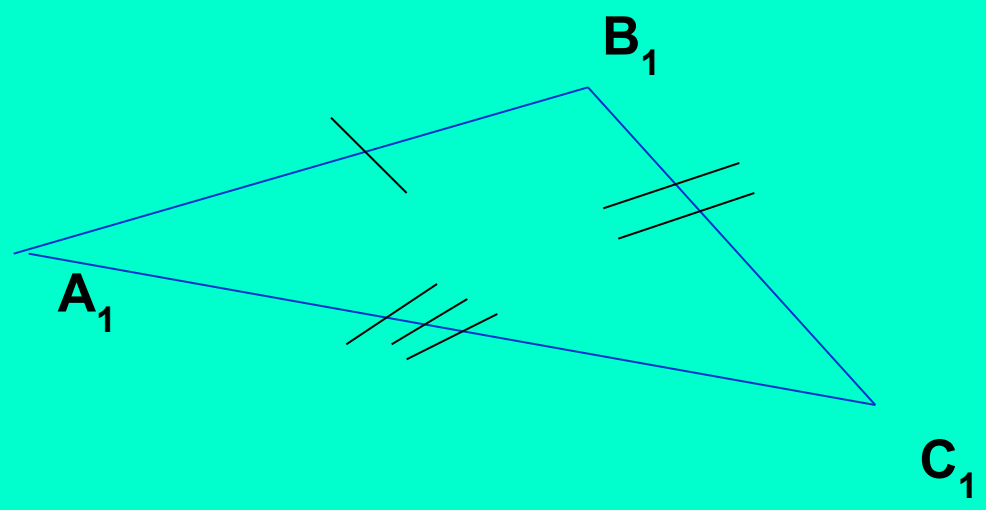
B_1
A_1
C_1

Признаки равенства треугольников

I признак

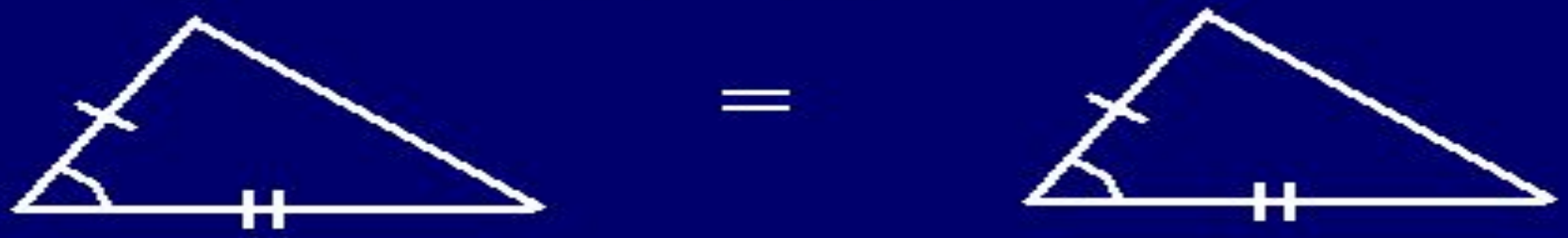

II признак

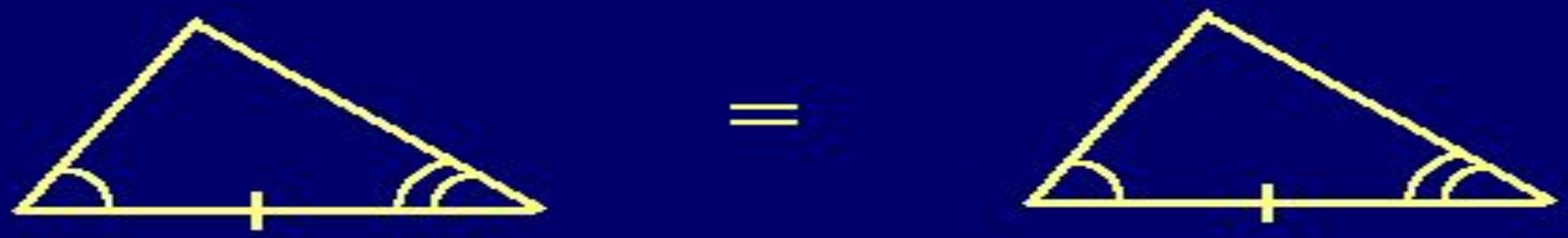

III признак

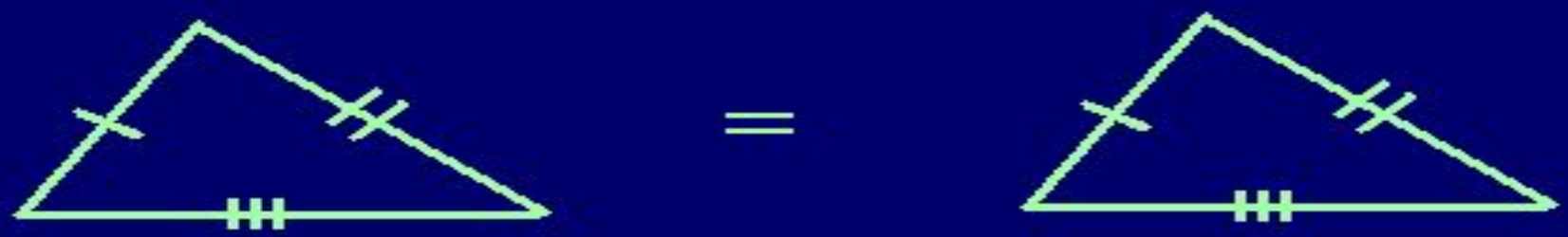

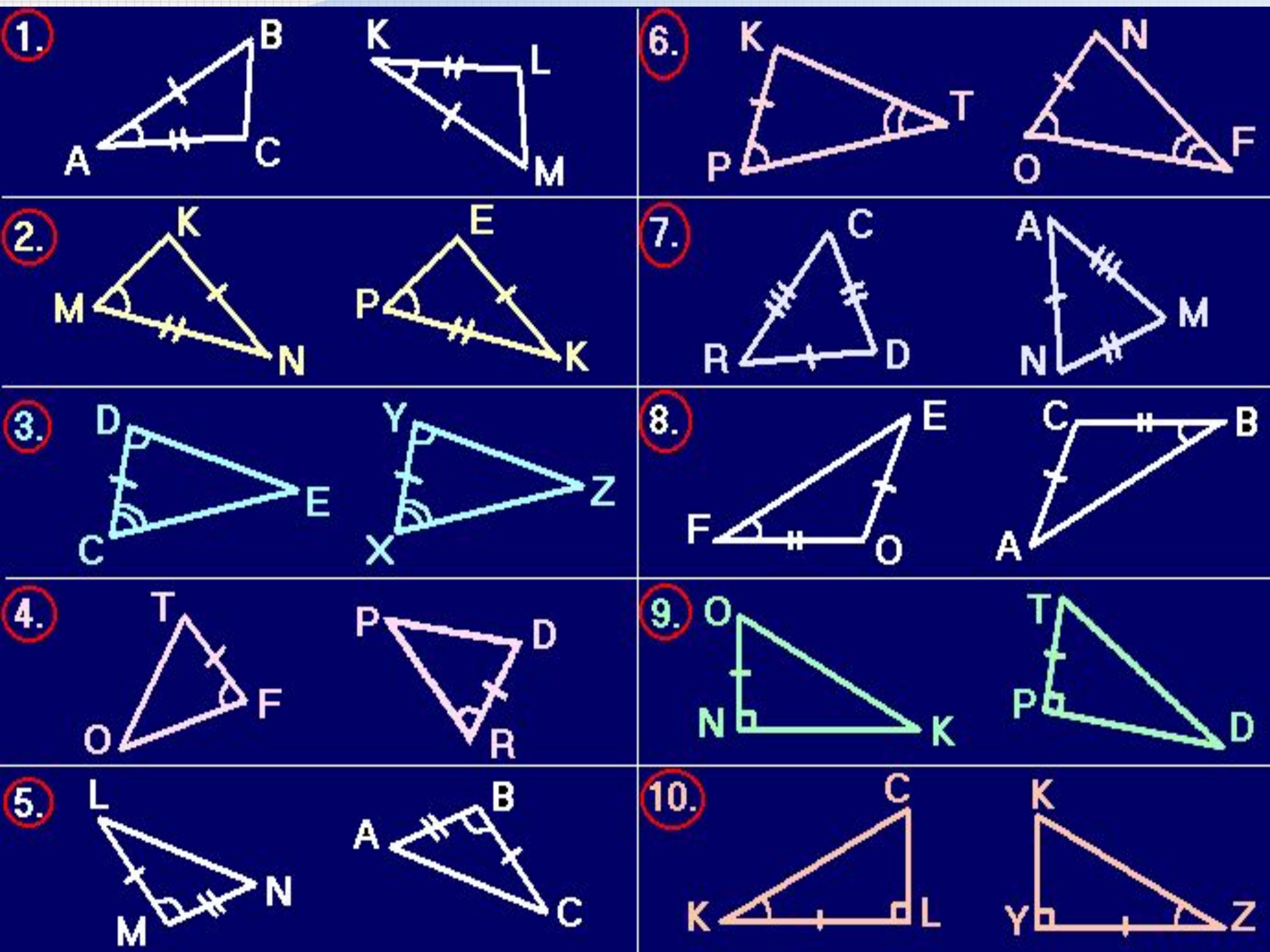
1.
A B C
K L M
2.
M K N
P E K
3.
C D E
X Y Z
4.
O T F
P D R
5.
M L N
A B C
6.
P K T
O N F
7.
R C D
N A M
8.
F E O
A C B
9.
N O K
P T D
10.
K C L
Y K Z

1	
2	
3	
4	
5	
6	
7	
8	
9	
10	

1	I
2	
3	II
4	
5	I
6	
7	III
8	
9	
10	II

Домашнее задание

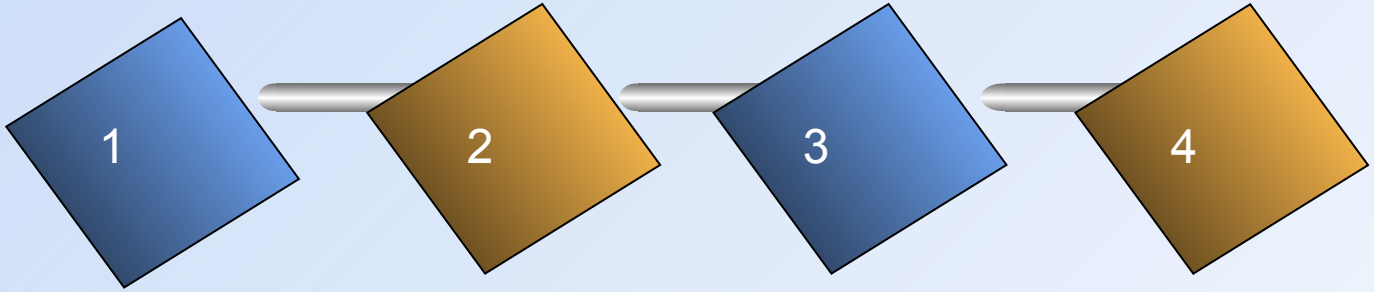

Пункт 19.	**Пункт 20.**	**№ 122.**	**№ 124.**

Thank You !

www.themegallery.com

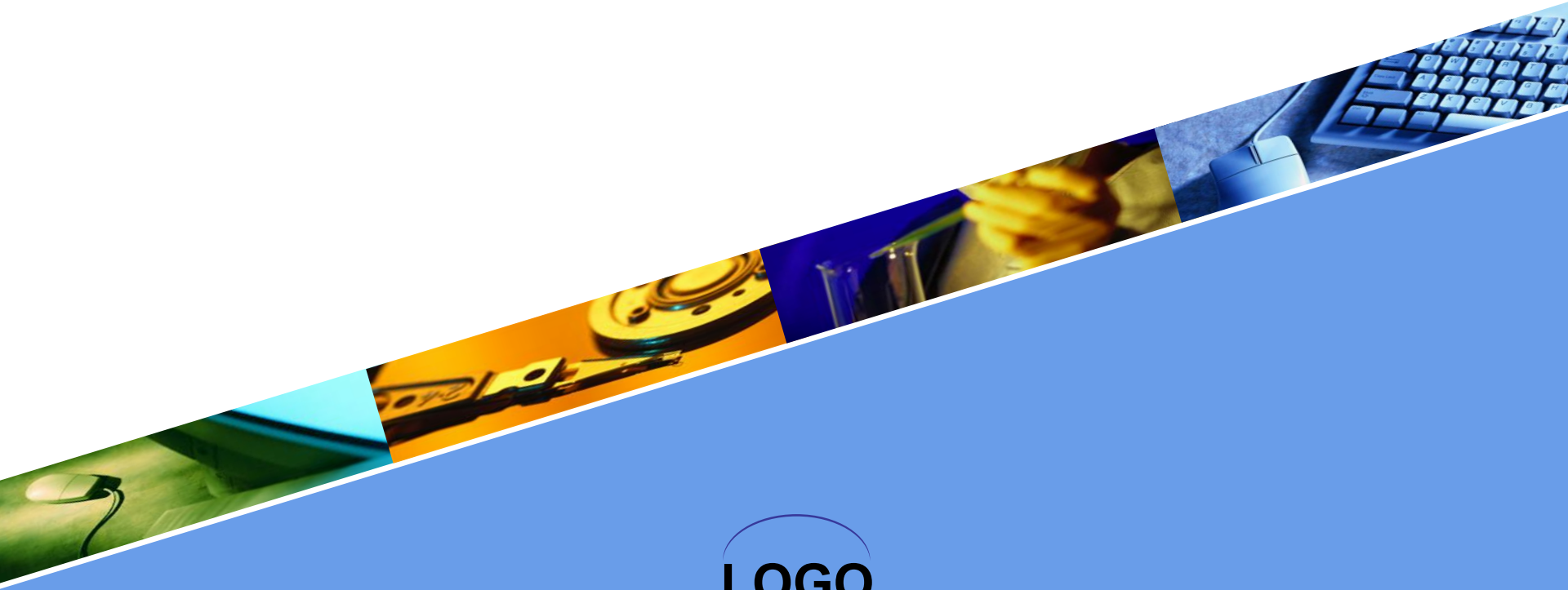

LOGO