Второй признак равенства треугольников

Демонстрационный материал

7 класс

Теорема

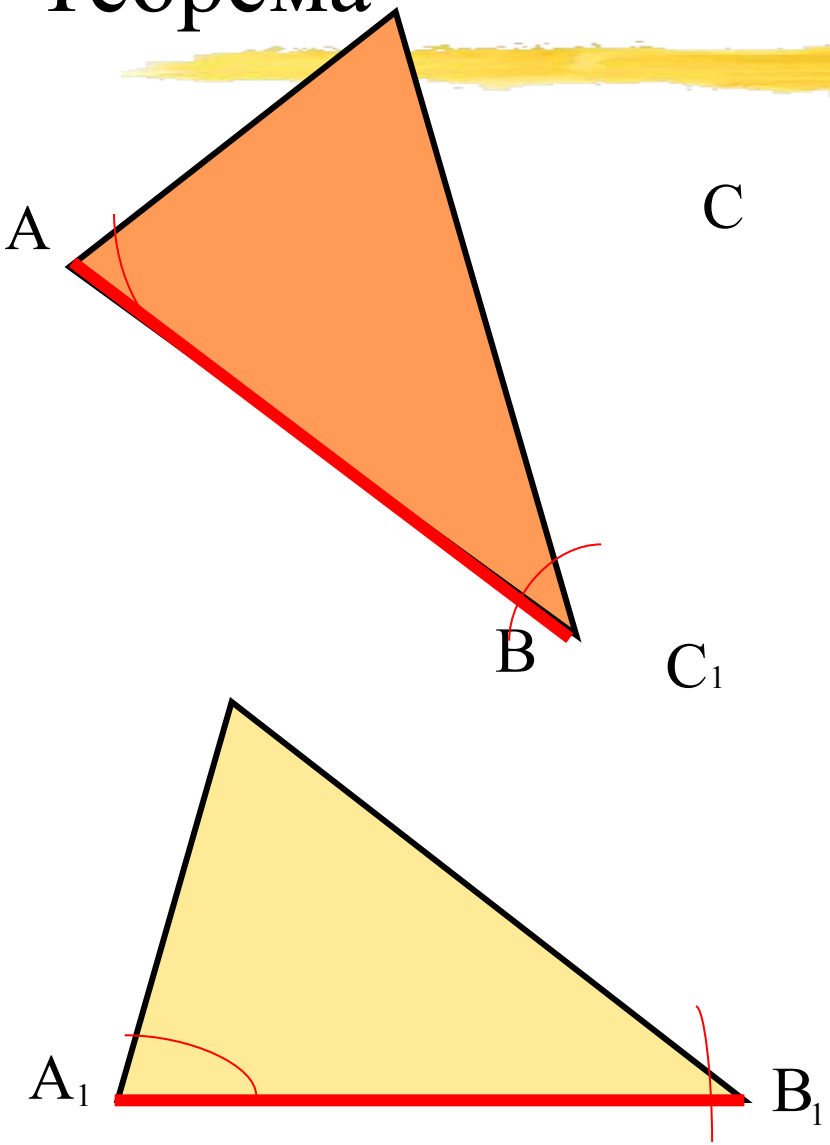

Если сторона и два прилежащих к ней угла одного треугольника соответственно равны стороне и двум прилежащим к ней углам другого треугольника,
то такие треугольники равны.

Теорема

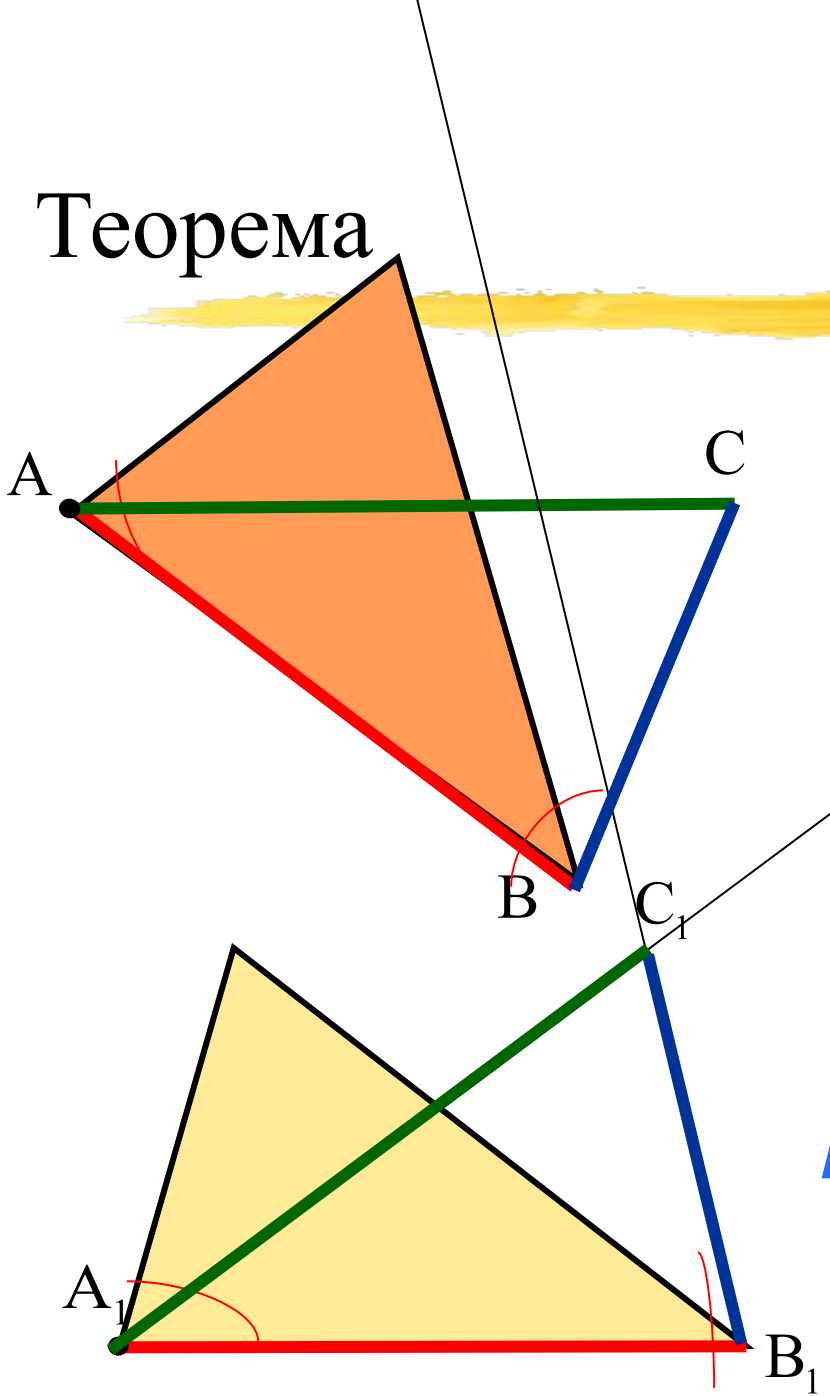

Дано: ΔABC и $\Delta A_1B_1C_1$

$AB = A_1B_1$, $\angle A = \angle A_1$, $\angle B = \angle B_1$.

Доказать: $\Delta ABC = \Delta A_1B_1C_1$

Доказательство

Наложим треугольник ABC на треугольник $A_1B_1C_1$, так, чтобы:

вершина A совместилась с вершиной A_1;

сторона AB совместилась со стороной A_1B_1:

вершины C и C_1 оказались по одну сторону от прямой A_1B_1.

$\angle A = \angle A_1$

сторона AC наложится на луч A_1C_1

$\angle B = \angle B_1$

сторона BC наложится на луч B_1C_1

$$\Delta ABC = \Delta A_1B_1C_1$$

Задача

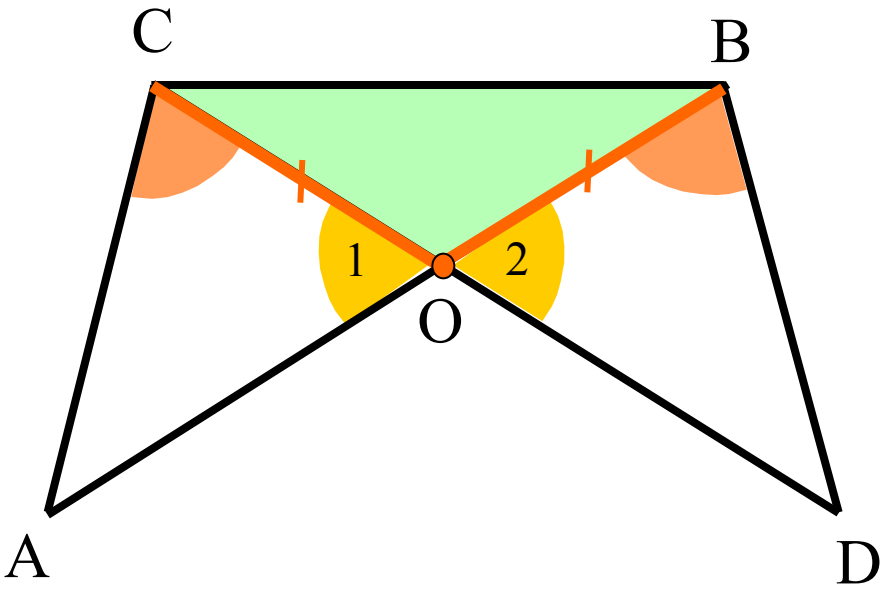

Треугольник ВОС на рисунке равнобедренный, а угол АСО равен углу ***DBO.*** *Докажите, что треугольники АОС и* ***BOD*** *равны.*

CO = OB ?

∠ACO = ∠DBO ?

∠1 = ∠2 ?

Следовательно:

$\triangle AMC \overset{?}{=} \triangle BMD$