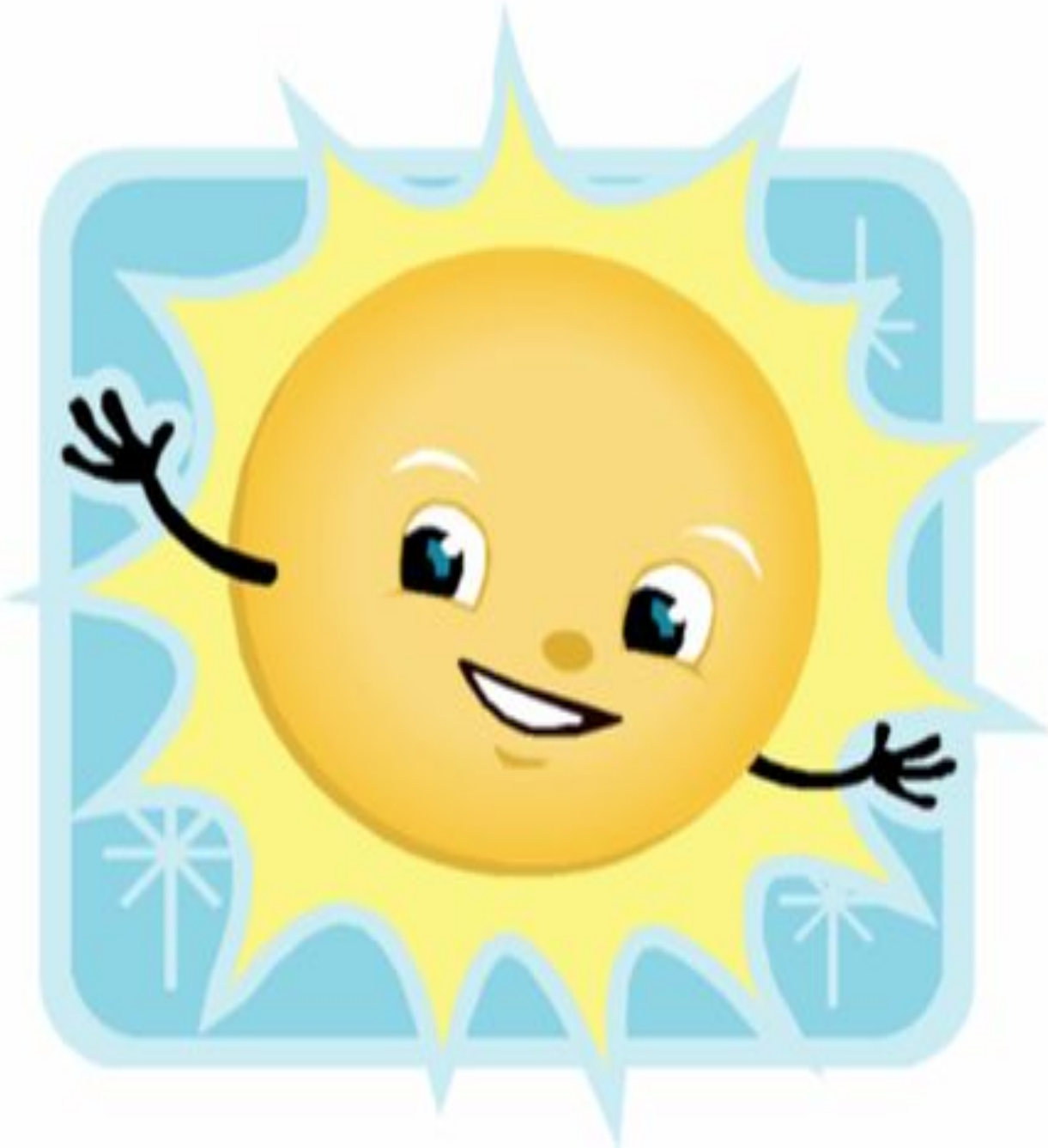

свет

доброта

тепло

Отгадайте ребус и узнайте тему урока

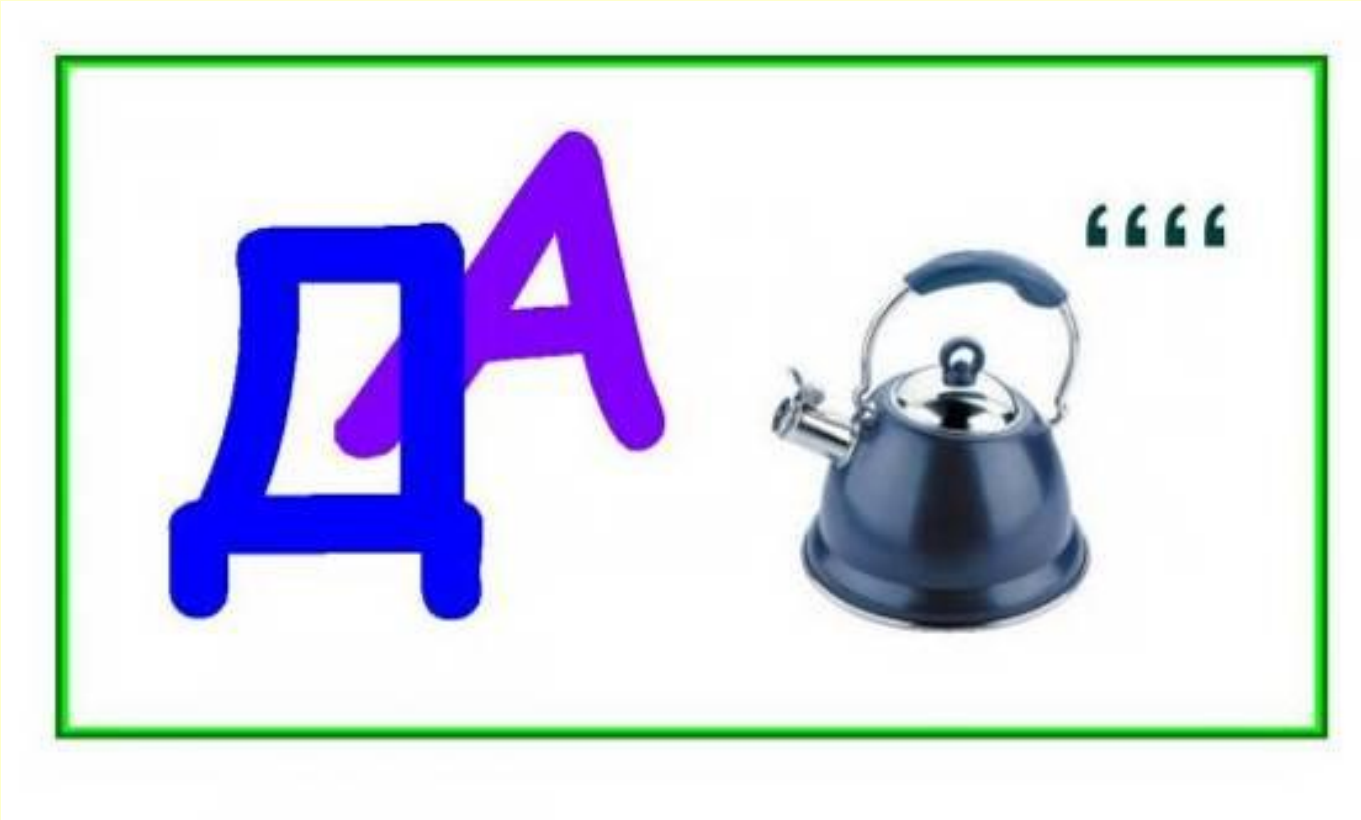

З А Д А Ч А

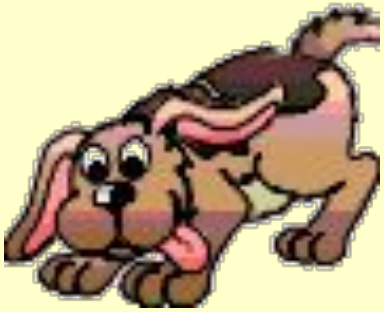

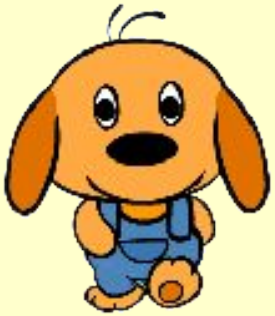

4

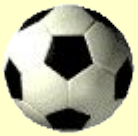

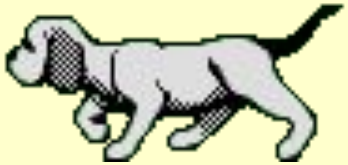

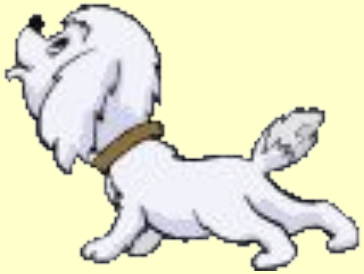

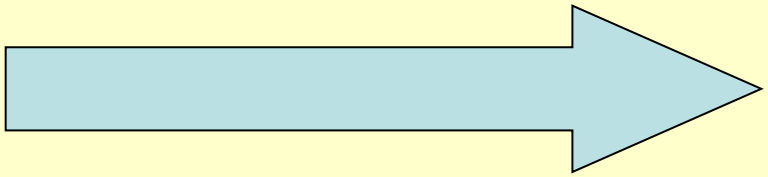

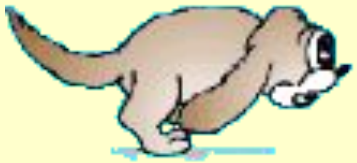

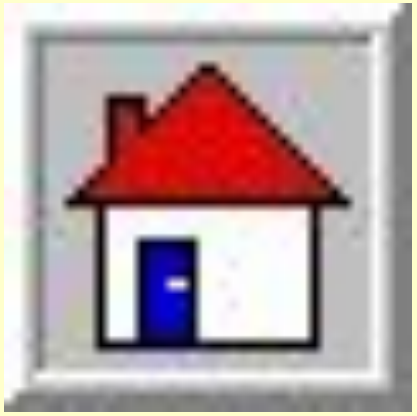

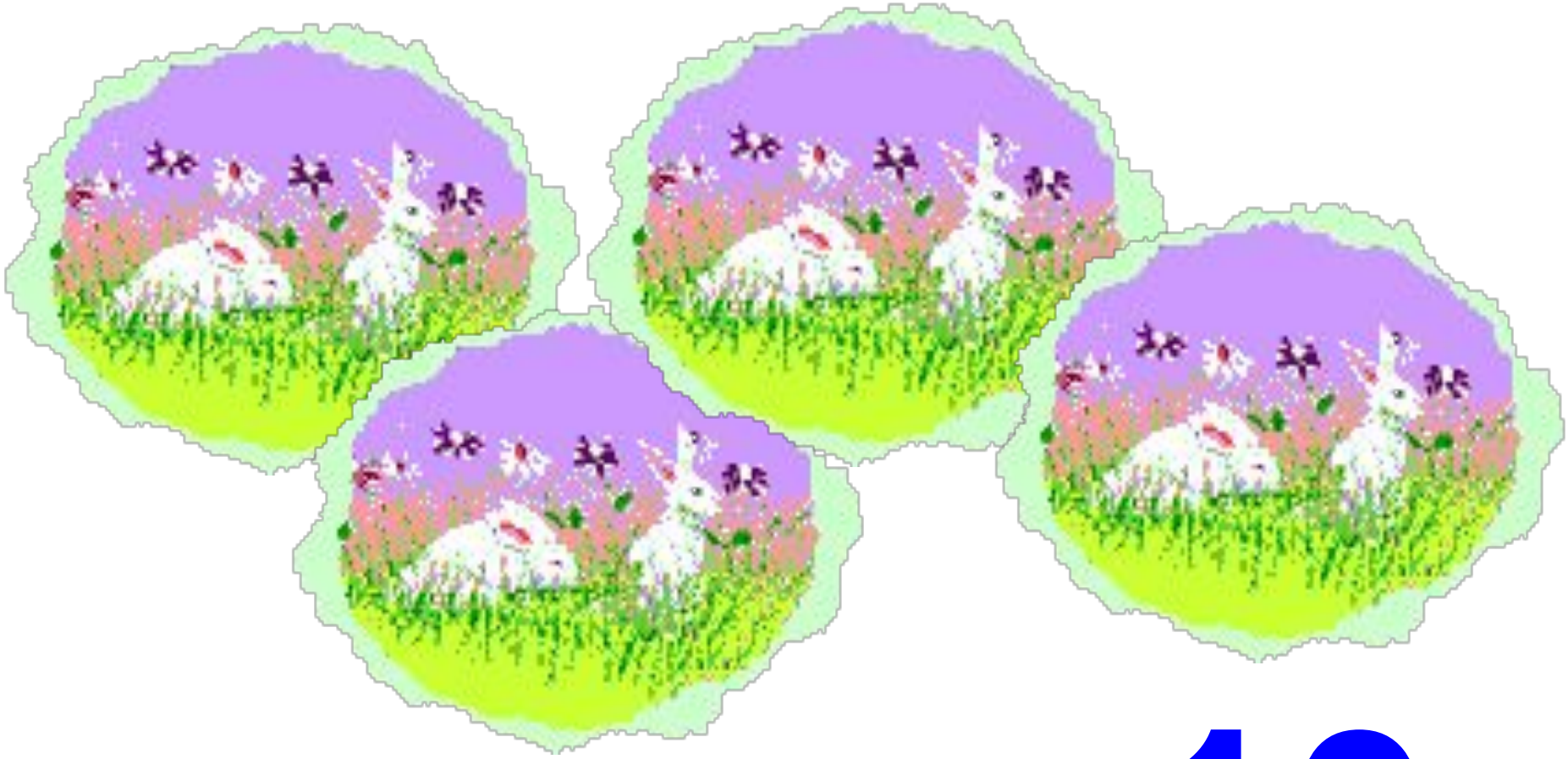

10

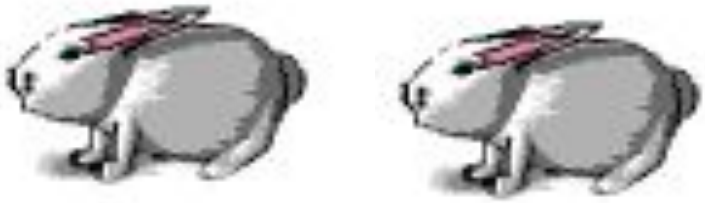

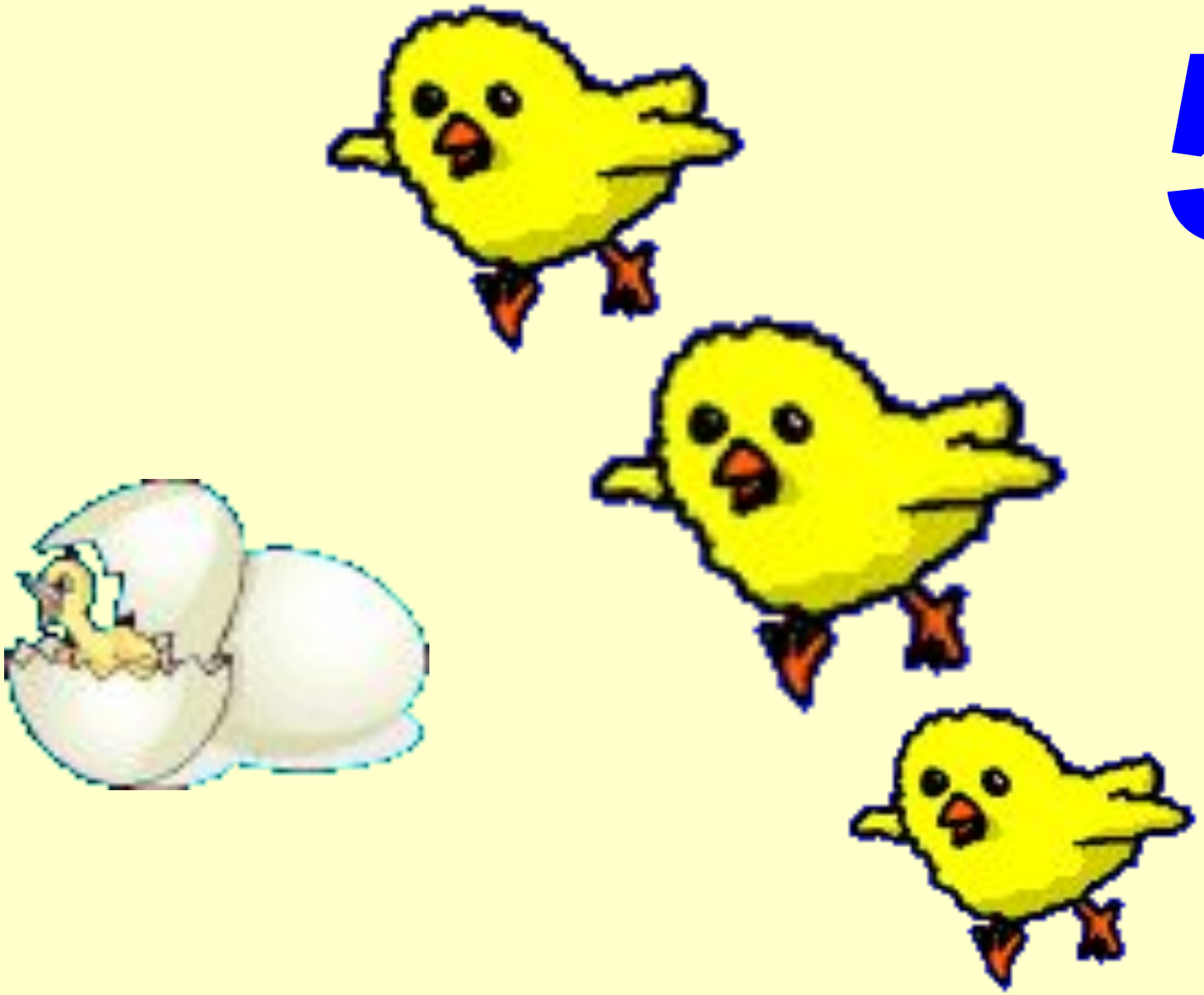

5

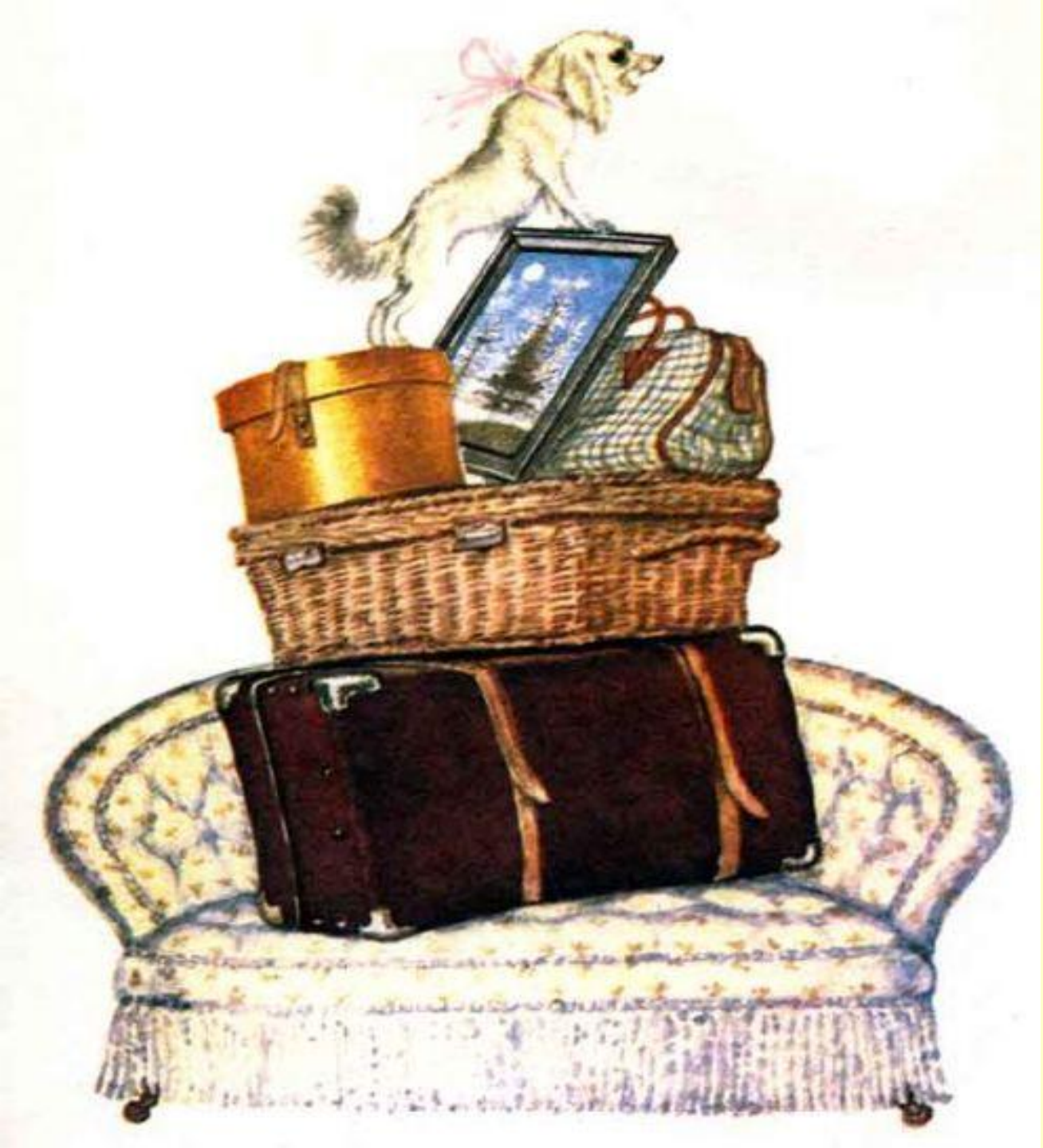

6

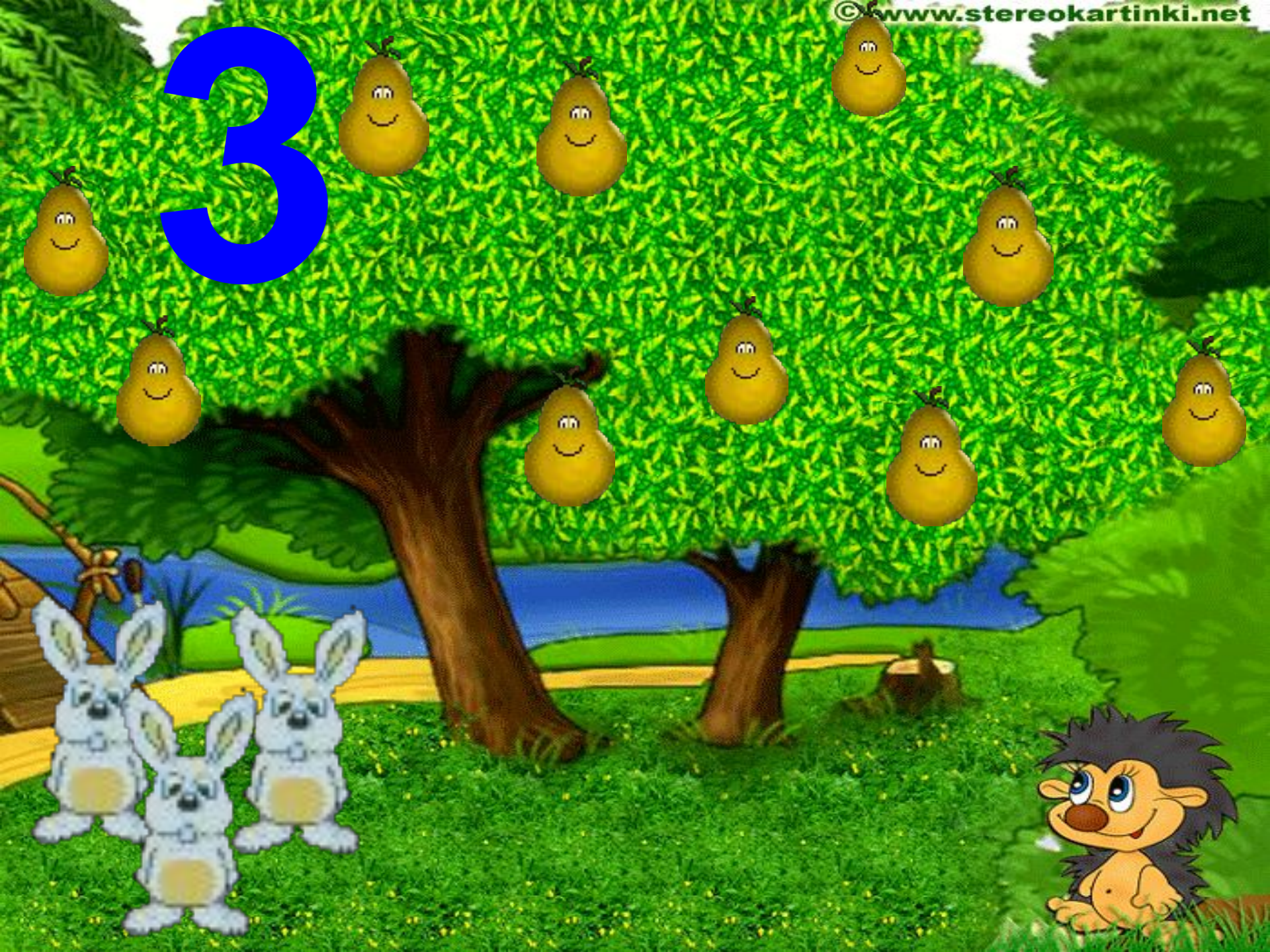
3
©www.stereokartinki.net

Проверьте!

- **4 10 5 6 3**

- **3 4 5 6 10**

Что отсутствует у нашего солнышка, а в математике учит считать?

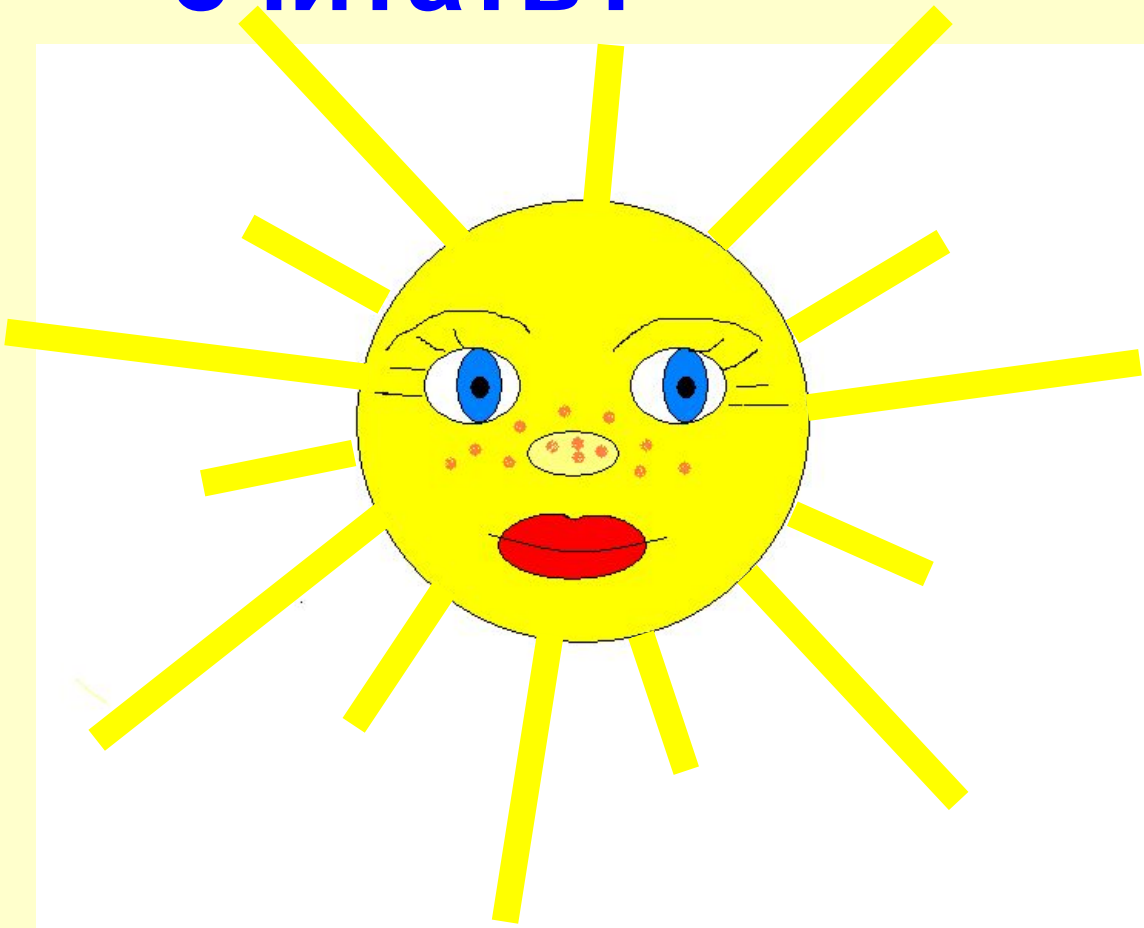

Учит луч!

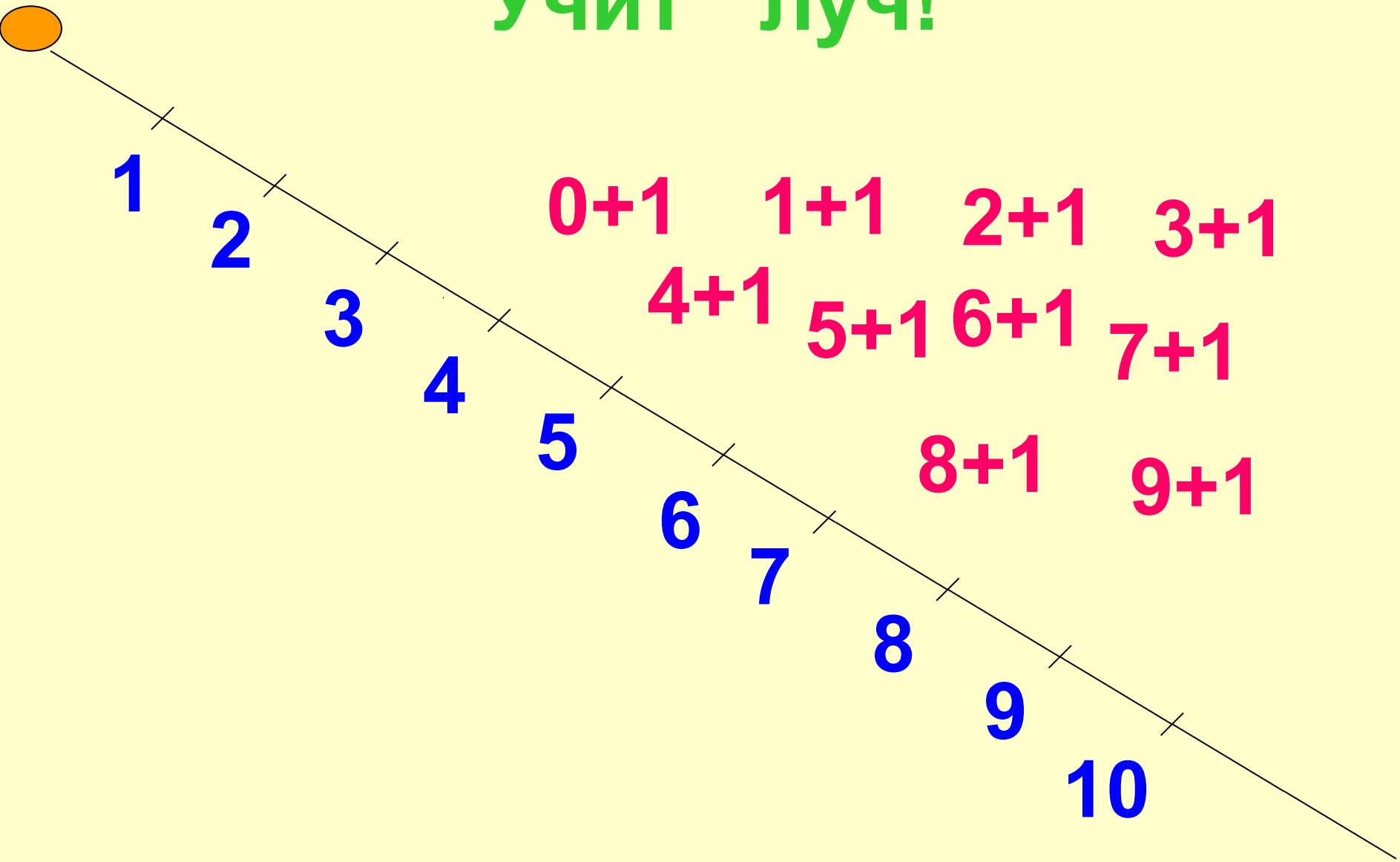

Луч проверяет!

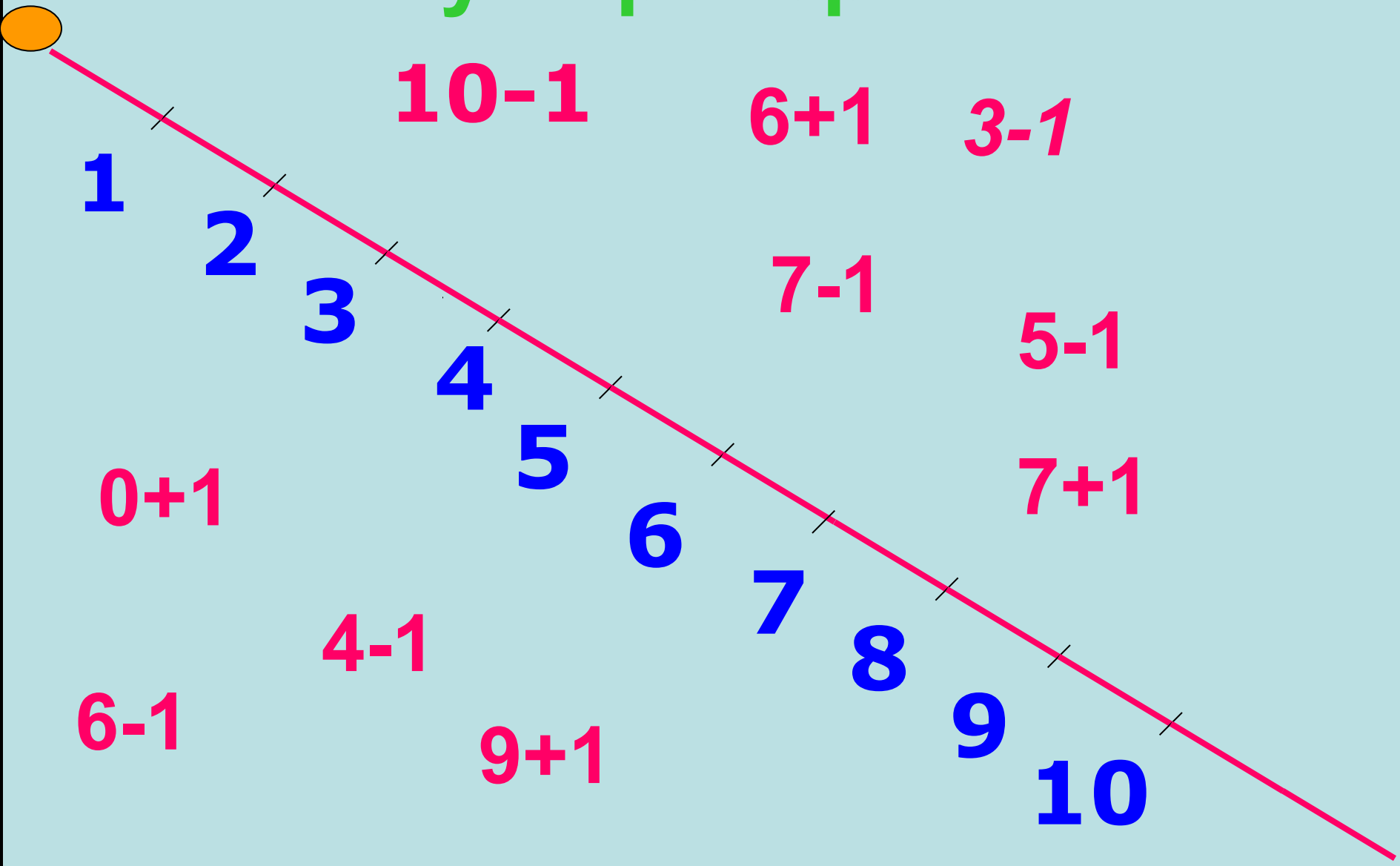

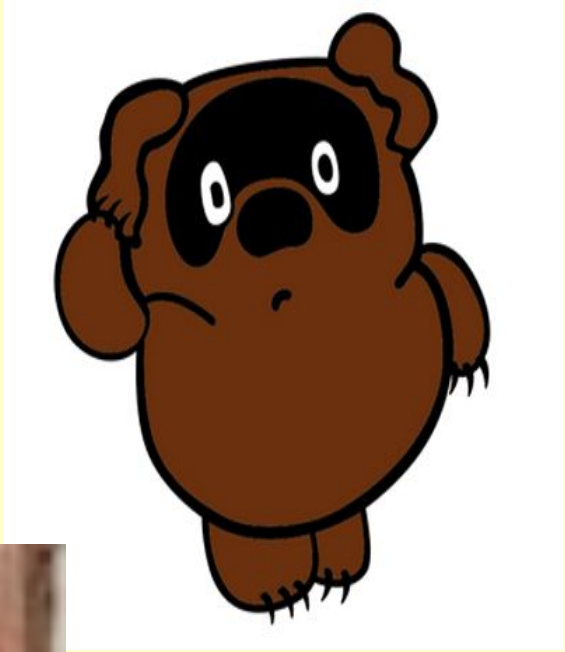

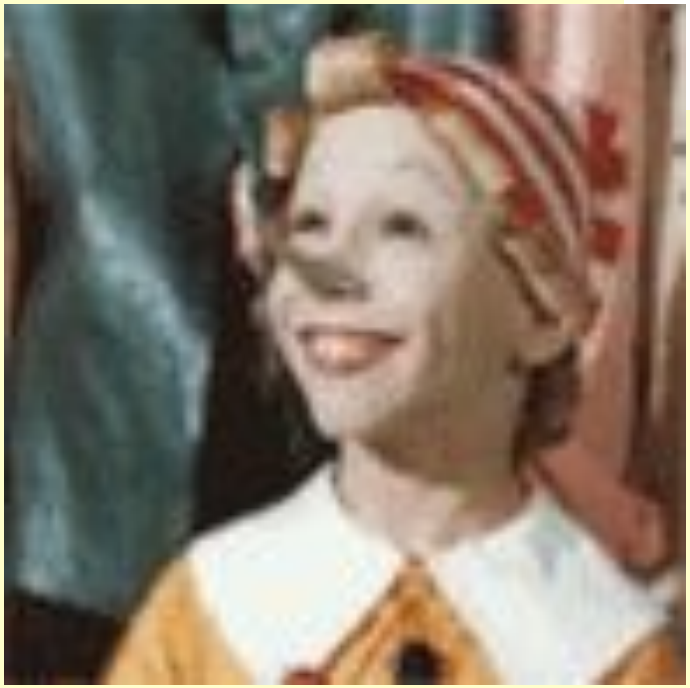

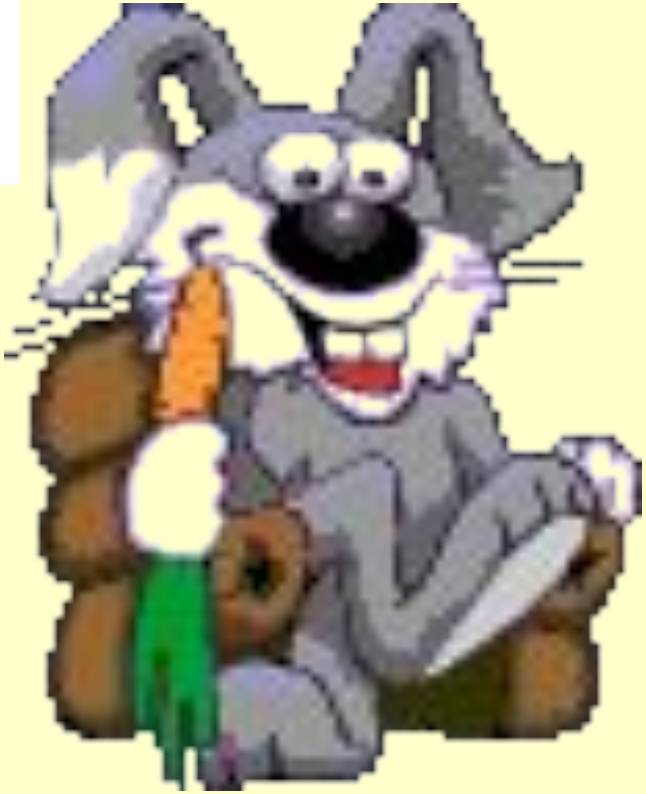

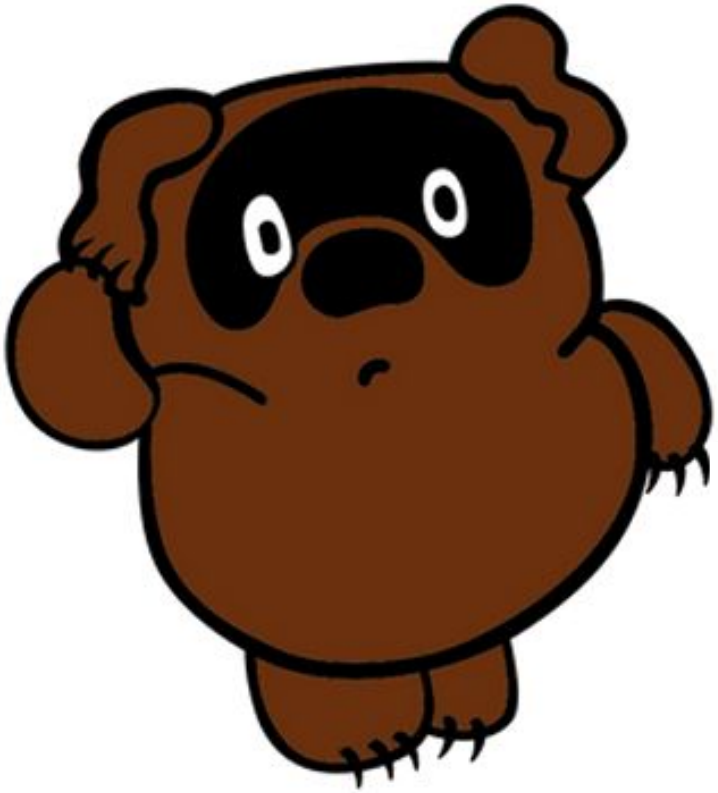

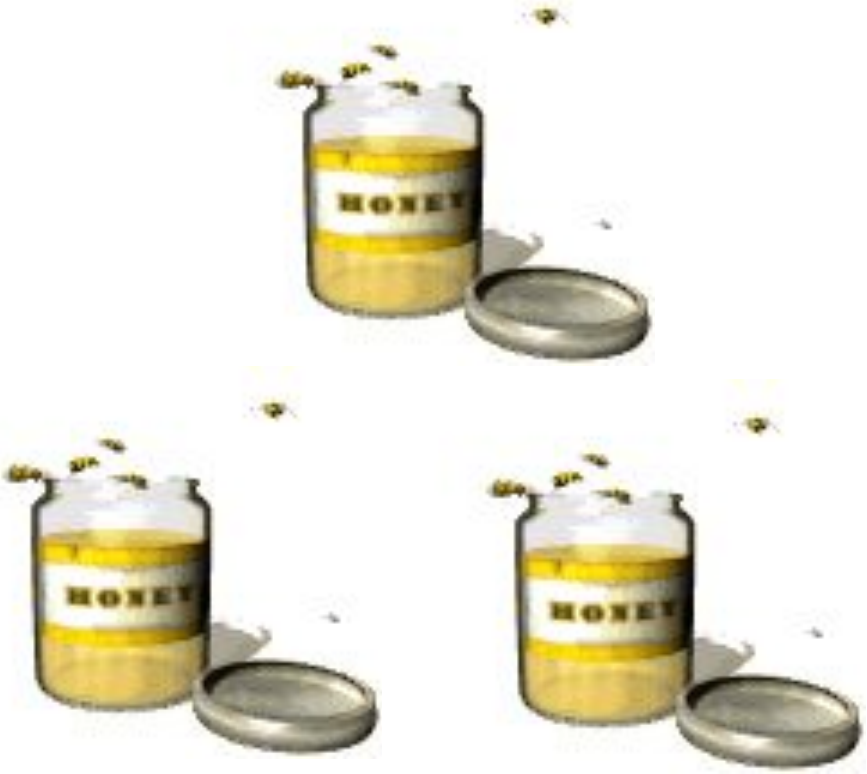

Вечером было 3 горшочка с медом,

а утром – ни одного.
Где бы подкрепиться?

Кто в теремочке живет?

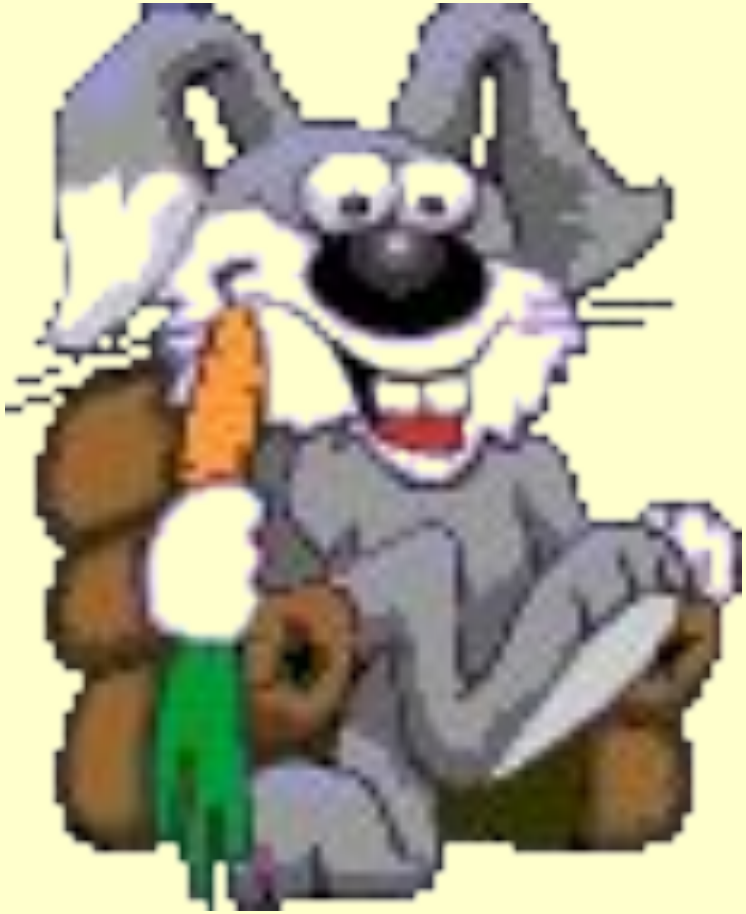

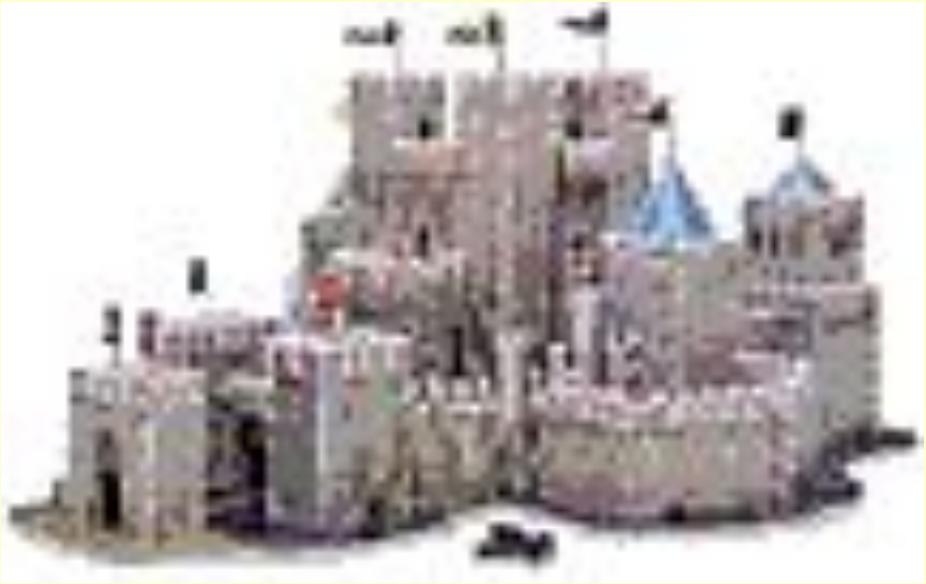

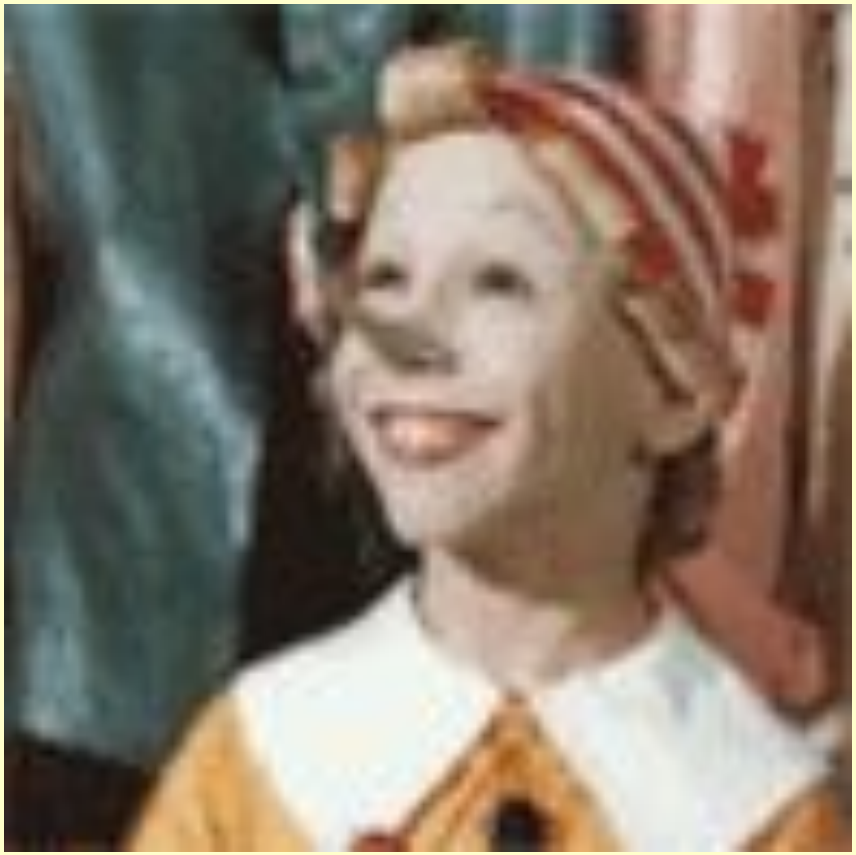

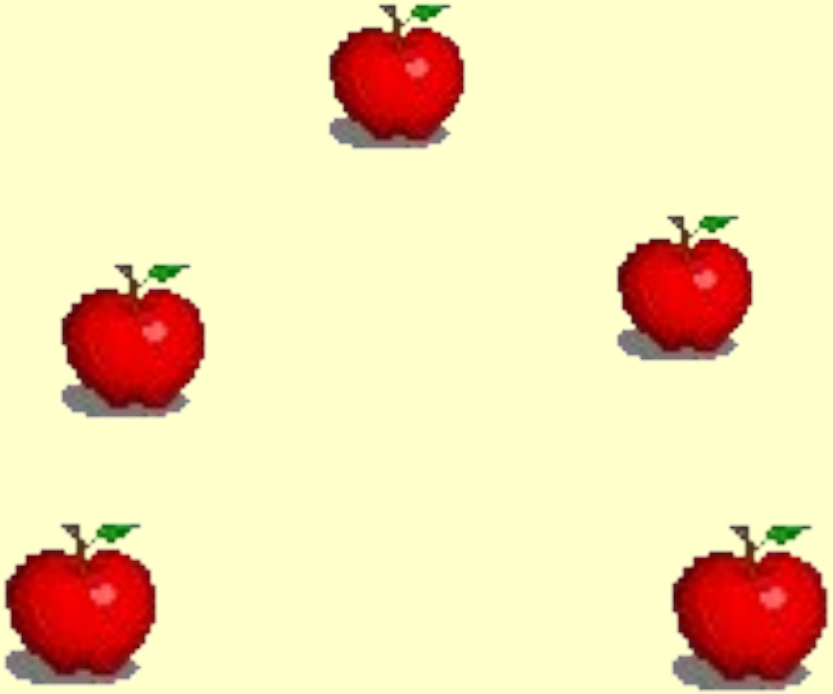

У меня 5 яблок.
Я дал Пьеро 2 яблока.
Сколько яблок у меня осталось?

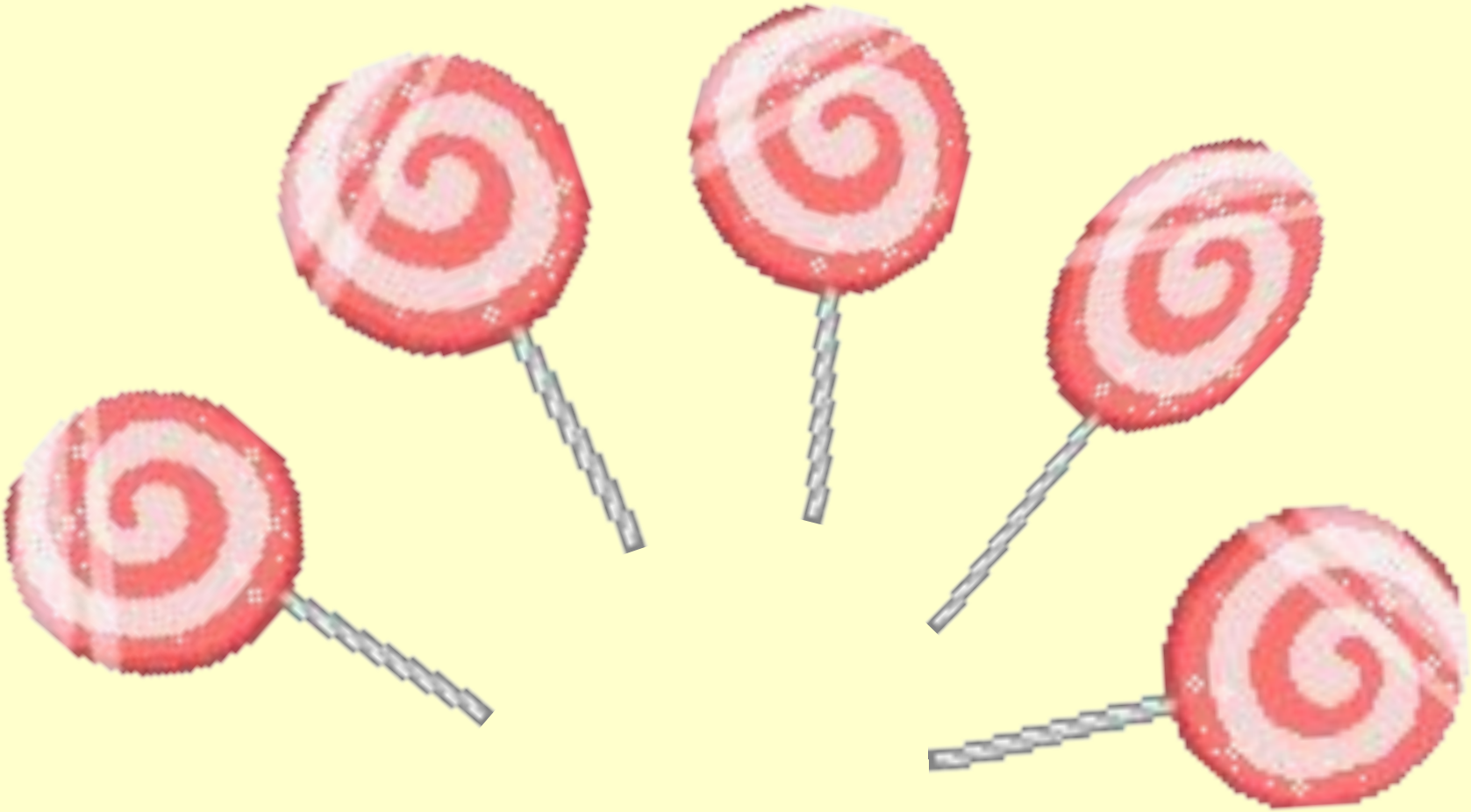

Мама принесла 5 конфет.

2 конфеты отдала детям.

На тарелке лежало 6 пирожков.

2 пирожка съели.

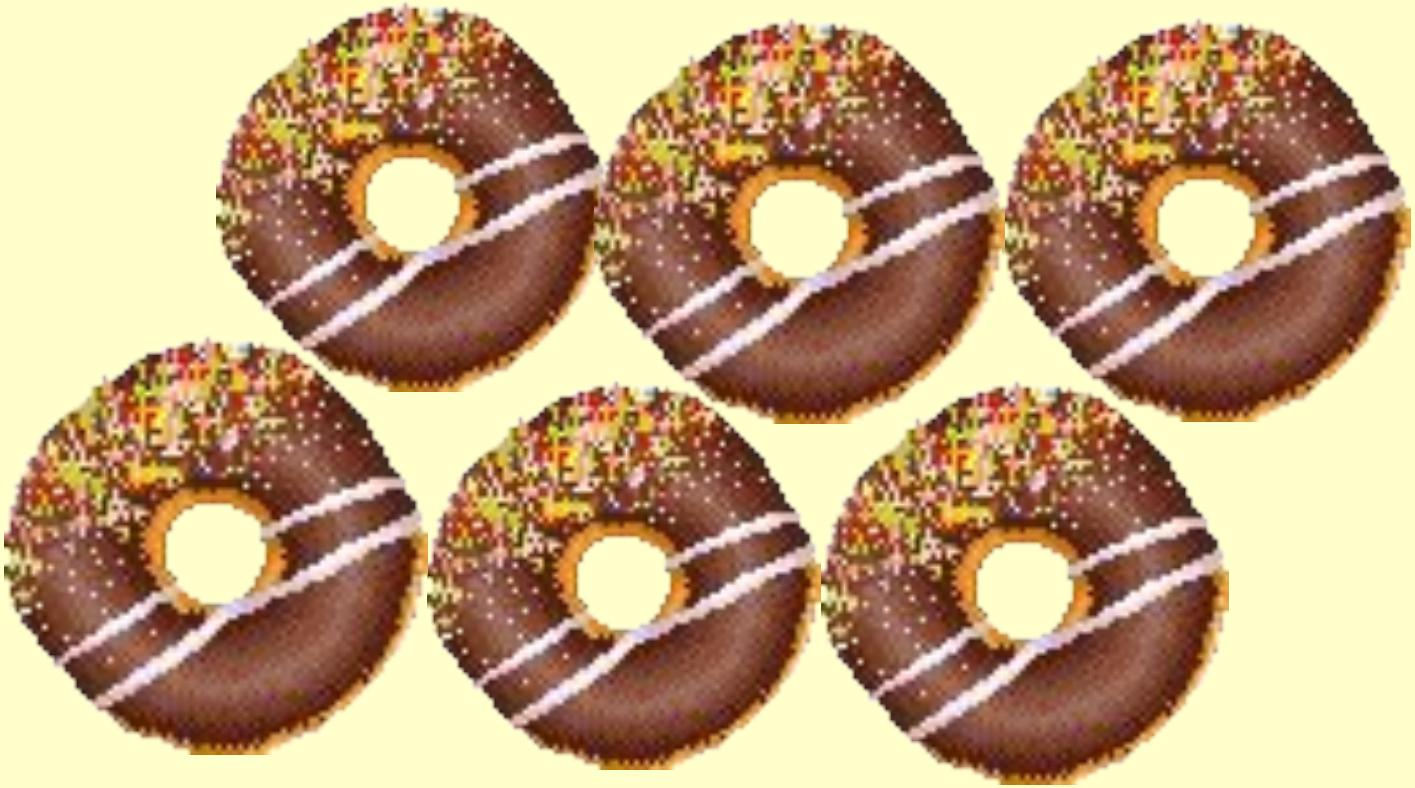

Сколько пирожков осталось?

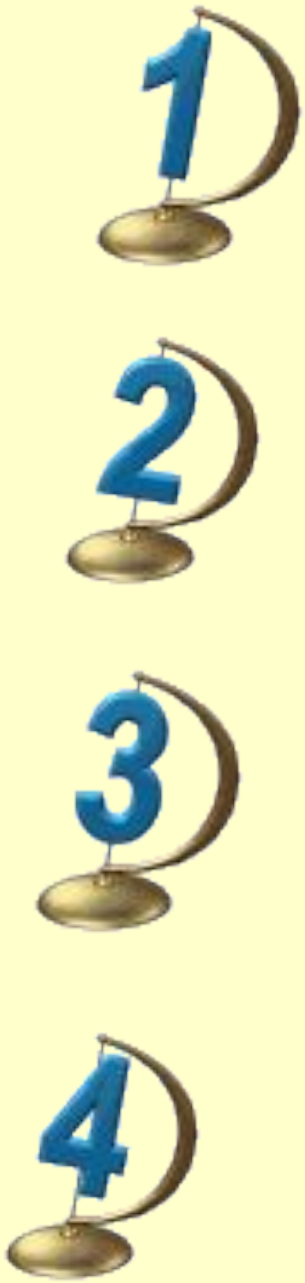

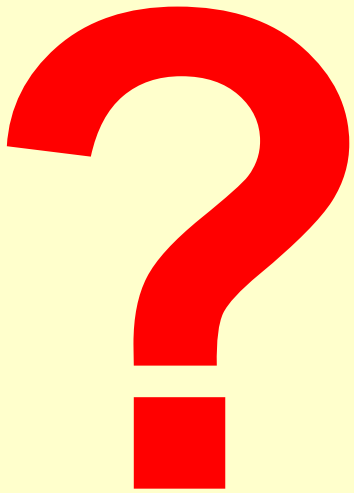

Вопрос

Решение

Ответ

Условие

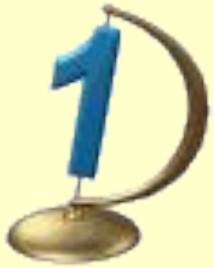

Условие

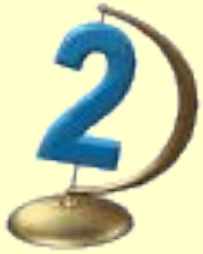

Вопрос

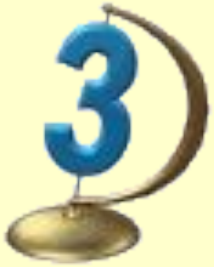

Решение

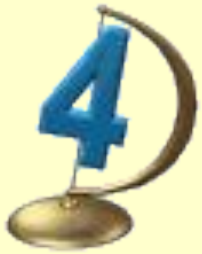

Ответ

Самостоятельная работа

ВАРИАНТ 1.

- 3+1= 9+1=
- 6-1= 7-1=
- 5+1= 1+0=
- 8-1= 1-1=

ВАРИАНТ 2.

2-1= 8+1=

4+1= 5-1=

9-1= 6+1=

0+1= 3-3=

САМОПРОВЕРКА самостоятельной работы.

- ***ВАРИАНТ 1.***

- *3+1=4*
- *6-1=5*
- *5+1=6*
- *8-1=7*

9+1=10

7-1=6

1+0=1

1-1=0

САМОПРОВЕРКА самостоятельной работы

- ***Вариант 2.***

- *2-1=1* *8+1=9*
- *4+1=5* *5-1=4*
- *9-1=8* *6+1=7*
- *0+1=1* *3-3=0*

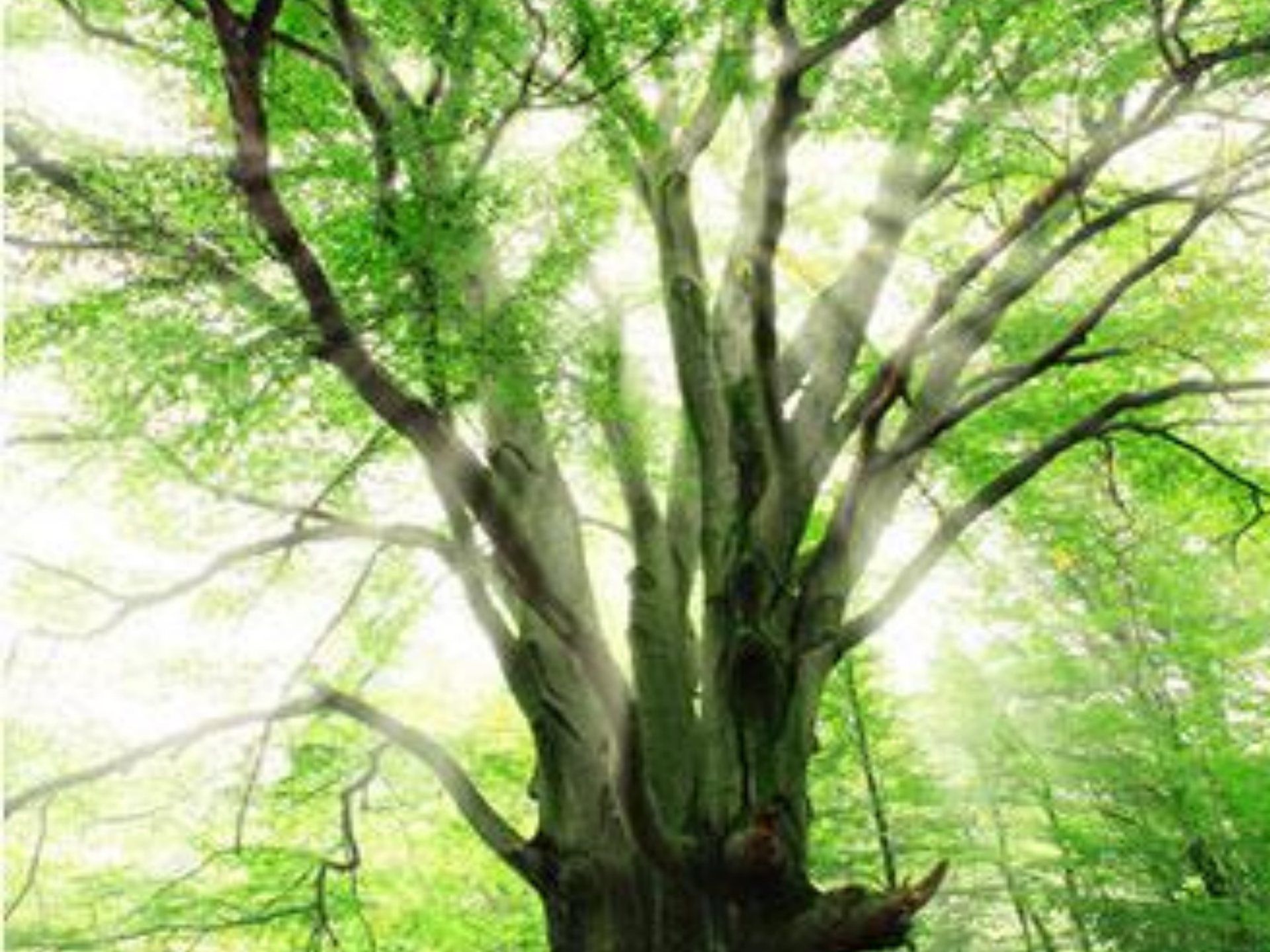