Урок математики

Тема урока?

Учитель: Сысоева Л.В.

Найди «лишние» фигуры и обоснуй ответ.

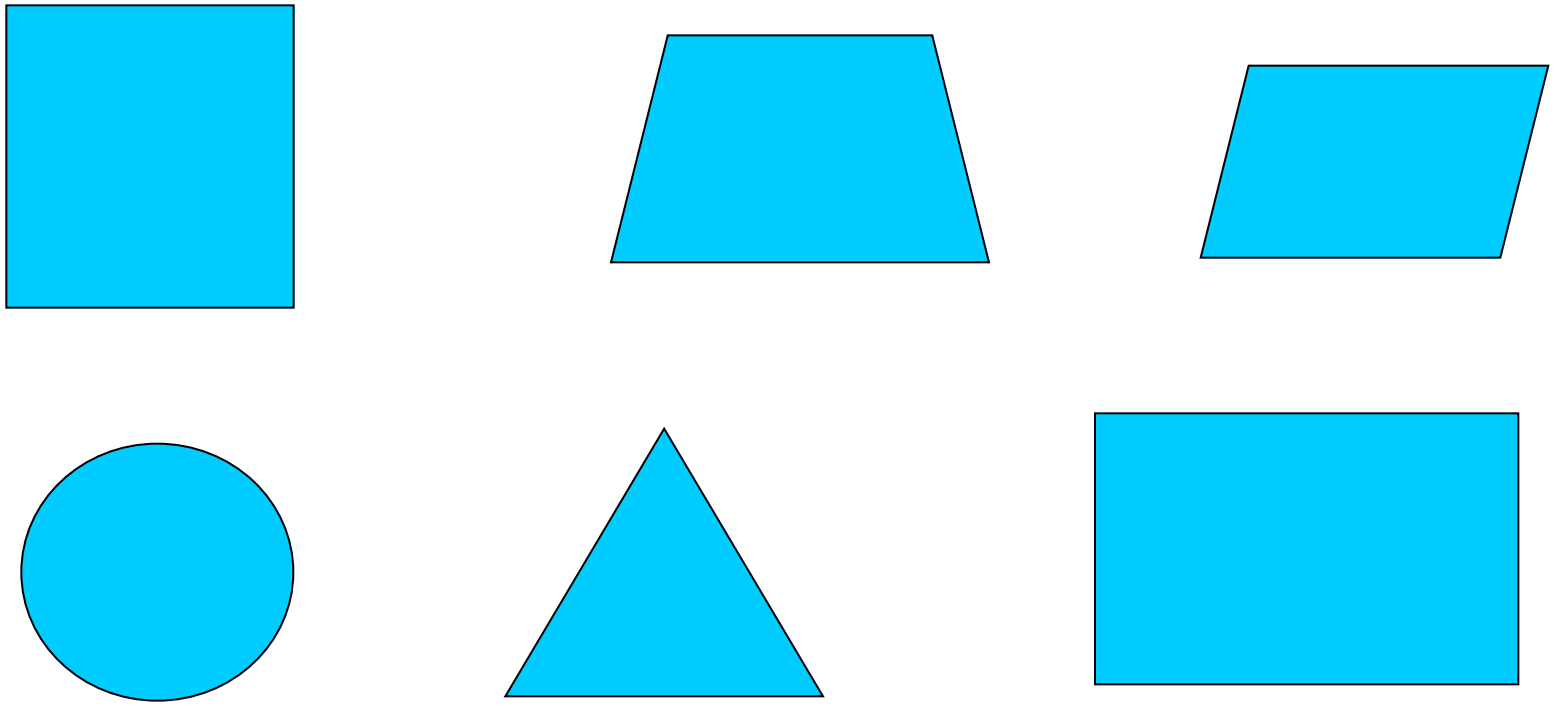

Как найти площадь этих фигур?

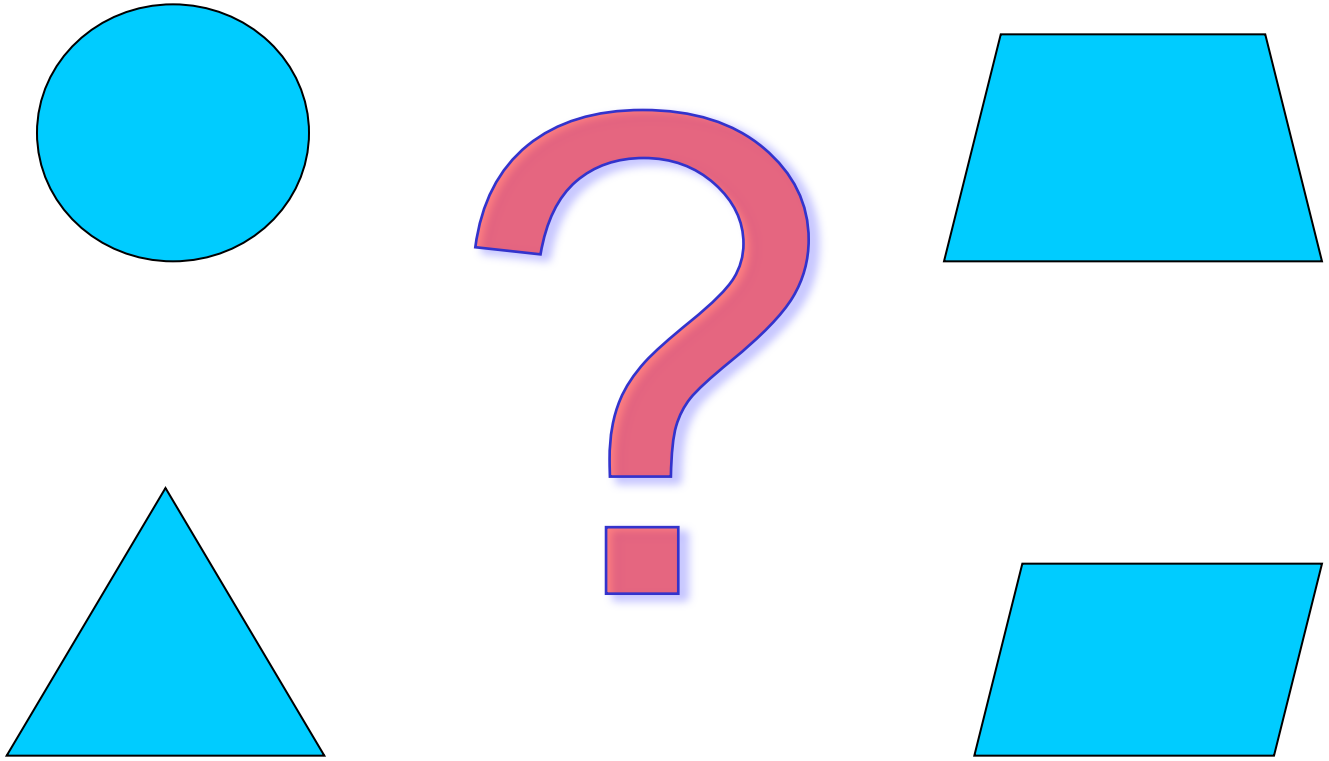

АЛГОРИТМ.

- Наложить палетку на фигуру
- Сосчитать число целых клеток
- Сосчитать число неполных клеток и разделить их на 2
- S = полные клетки + неполные : 2

Что это?

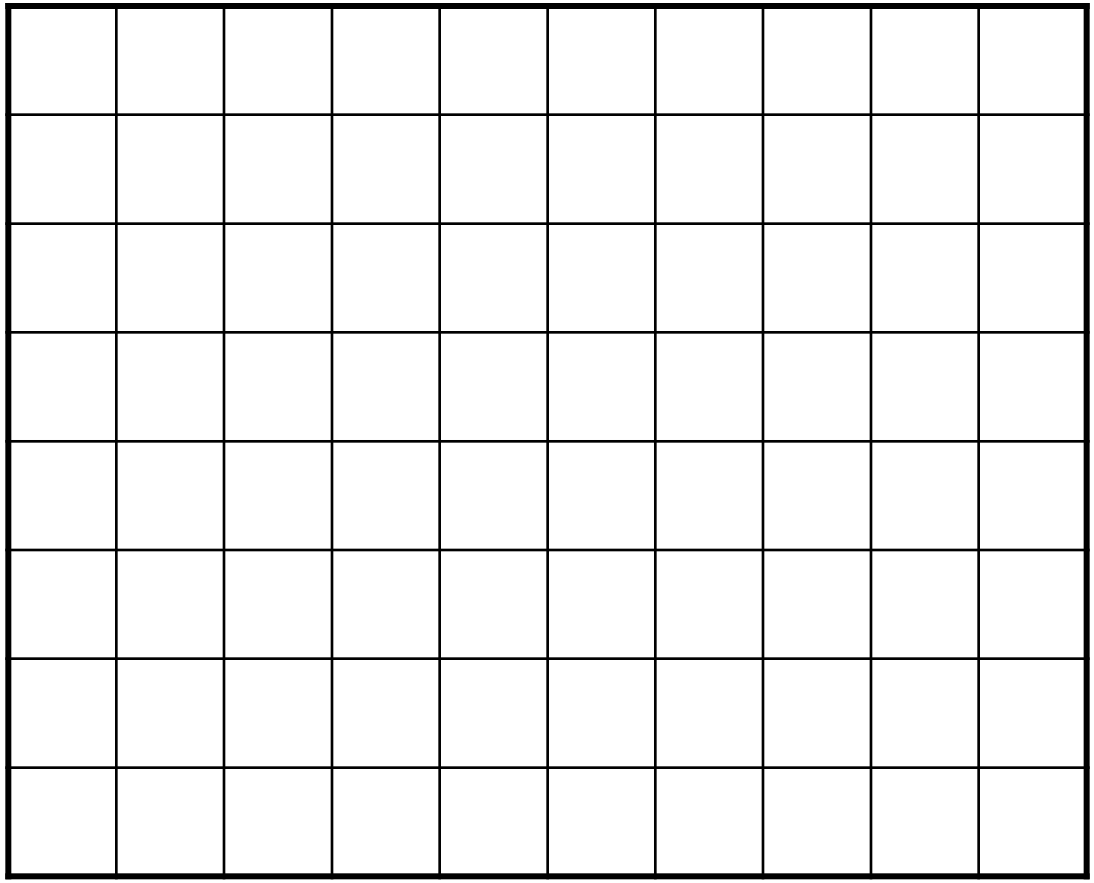

Палетка.

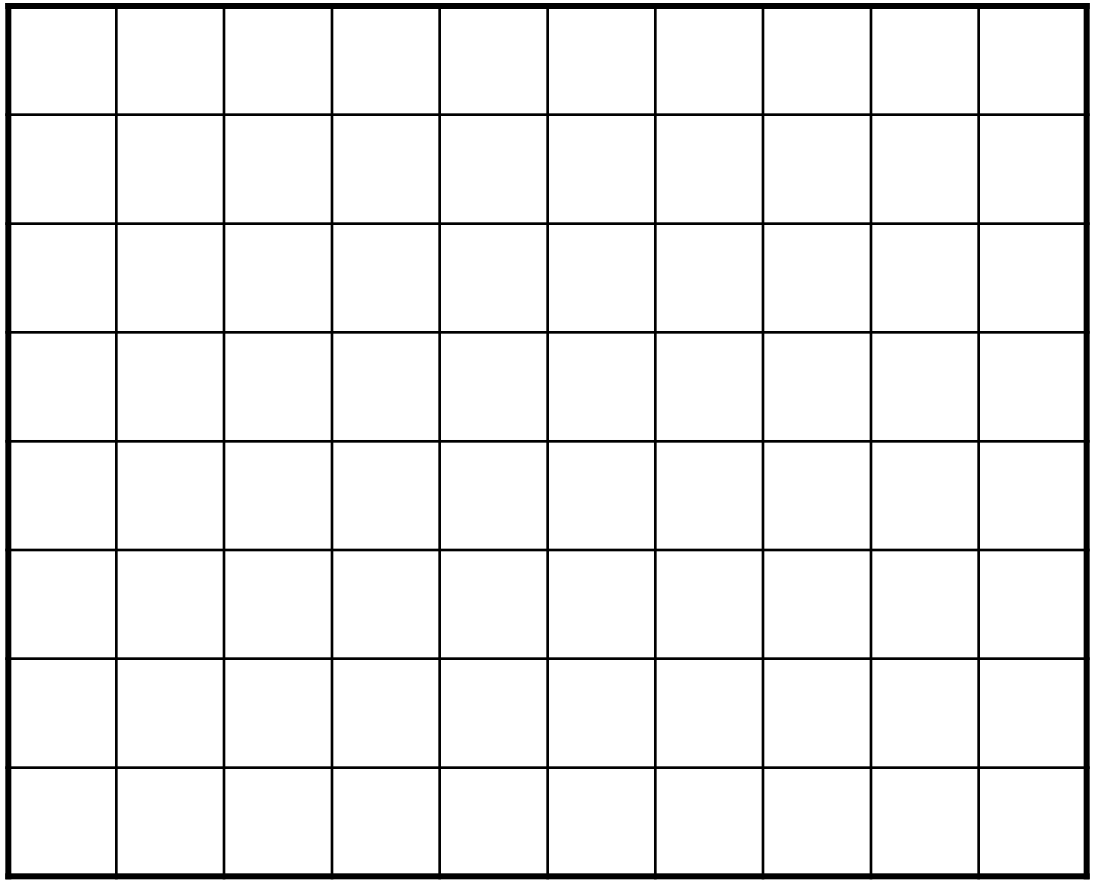

Спасибо за внимание!