Тема урока

Взаимное расположение графиков линейных функций

Устный опрос

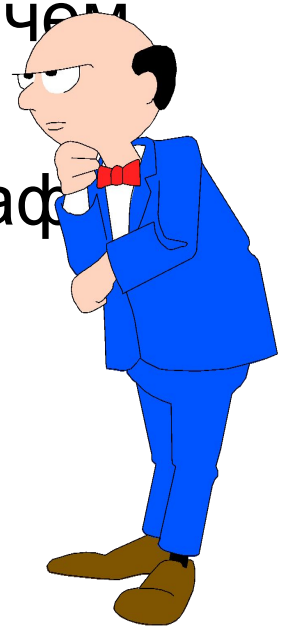

- Какие функции вам известны?
- Какой формулой задается каждая из этих функций?
- Как называется переменная x и y в формуле, задающий функцию?
- Что является графиком этих функций? В чем их сходство и различие?
- Каким образом мы сможем построить графики этих функций?

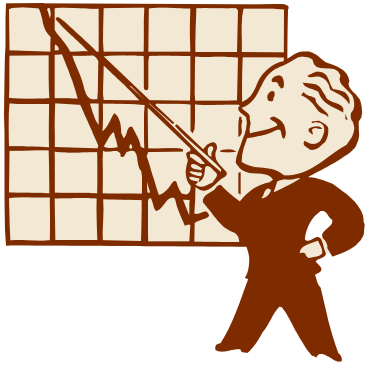

Среди данных функций выберите те, которые задают линейную функцию, прямую пропорциональность

- $y=5x-7$
- $y=-2x$
- $y=2/x$
- $y=5x+2$
- $y=-2x+7$
- $y=-3$
- $y=x/2$
- $y=3,6x$
- $y=x-4$
- $y= (5x-1) + (8x+9)$

Найдите значение функции или аргумента

- Функция задана формулой y=2x+5. Найдите значение функции, соответствующее значению аргумента, равному -3;0;5
- Функция задана формулой y=4x-9. Найдите значение аргумента, при котором функция принимает значение -1;0;3

Проверьте принадлежность точки графику функции y=-2x

- A(4;-8),
- B(-10,20),
- C(0,5; -2),
- T (-¼;½)

Практическая работа

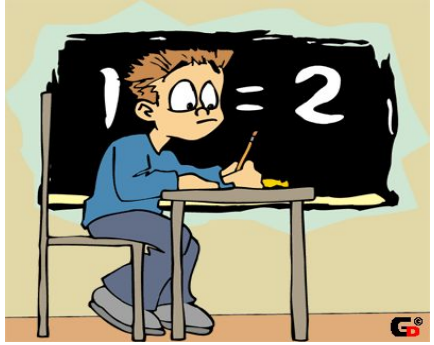

- Задание №1
- В одной системе координат постройте графики функций: $y=2x-3$; $y=2x+4$; $y=2x-7$
- Задание №2
- В одной системе координат постройте графики функций: $y=2x-3$; $y=-x+4$; $y=5x+1$
- Задание №3
- В одной системе координат постройте графики функций: $y=2x-3$ $y=-x-3$ $y=5x-3$

Обсуждение итогов практической работы

- Посмотрите на формулы, задающие графики в задании №1, что Вы можете сказать про коэффициенты?
- Обратите внимание на то, как расположены графики функций в задании №1 ?
- Посмотрите на формулы, задающие графики в задании №2, что Вы можете сказать про коэффициенты?
- Обратите внимание на то, как расположены графики функций в задании №2? Посмотрите на формулы, задающие графики в задании №3, что Вы можете сказать про коэффициенты?
- Обратите внимание на то, как расположены графики функций в задании №3?
- Какой вывод можно сделать, сопоставив аналитическое задание функций и взаимное расположение их графиков?

Задание№1

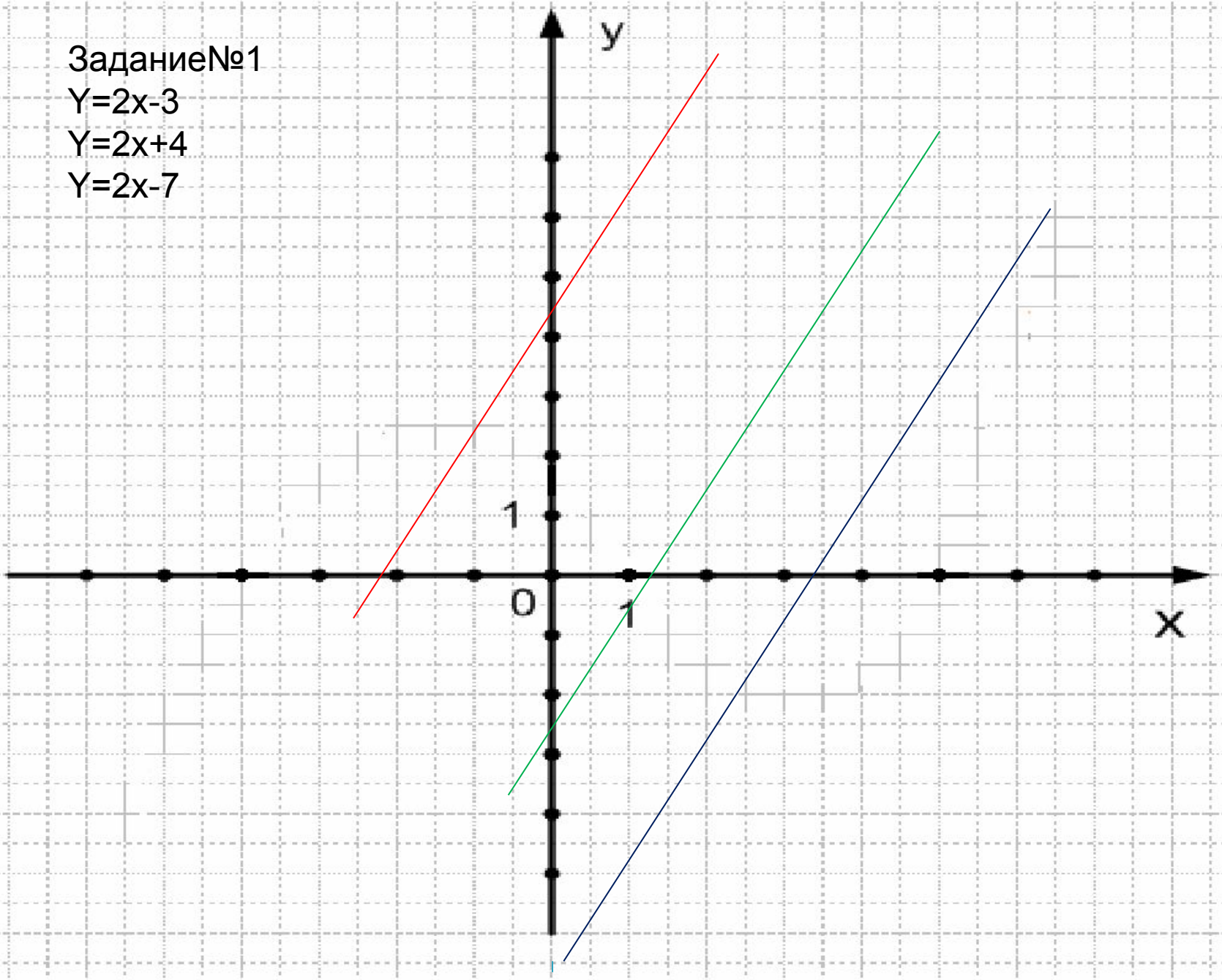

Y=2x-3

Y=2x+4

Y=2x-7

Задание №2

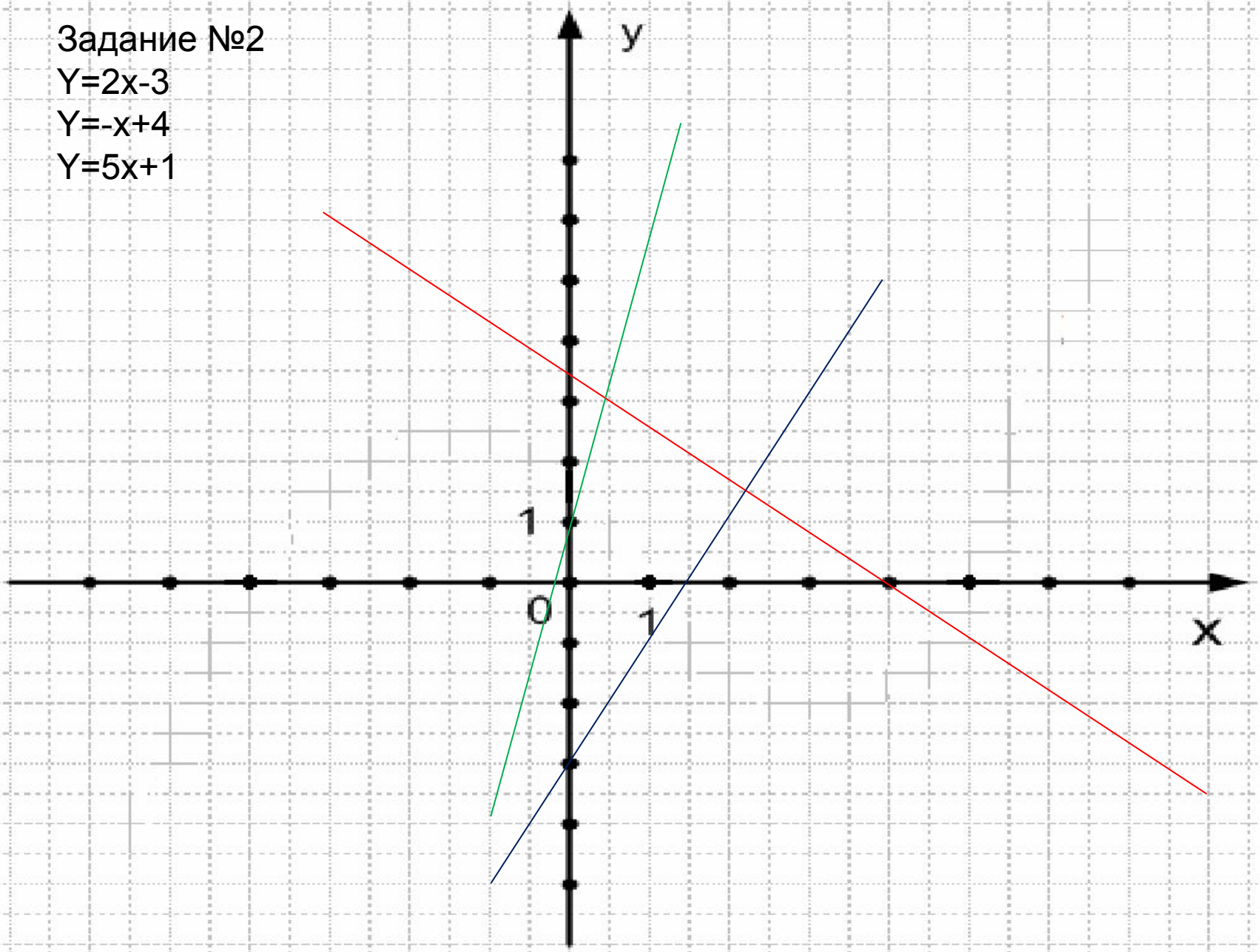

Y=2x-3

Y=-x+4

Y=5x+1

Задание №3

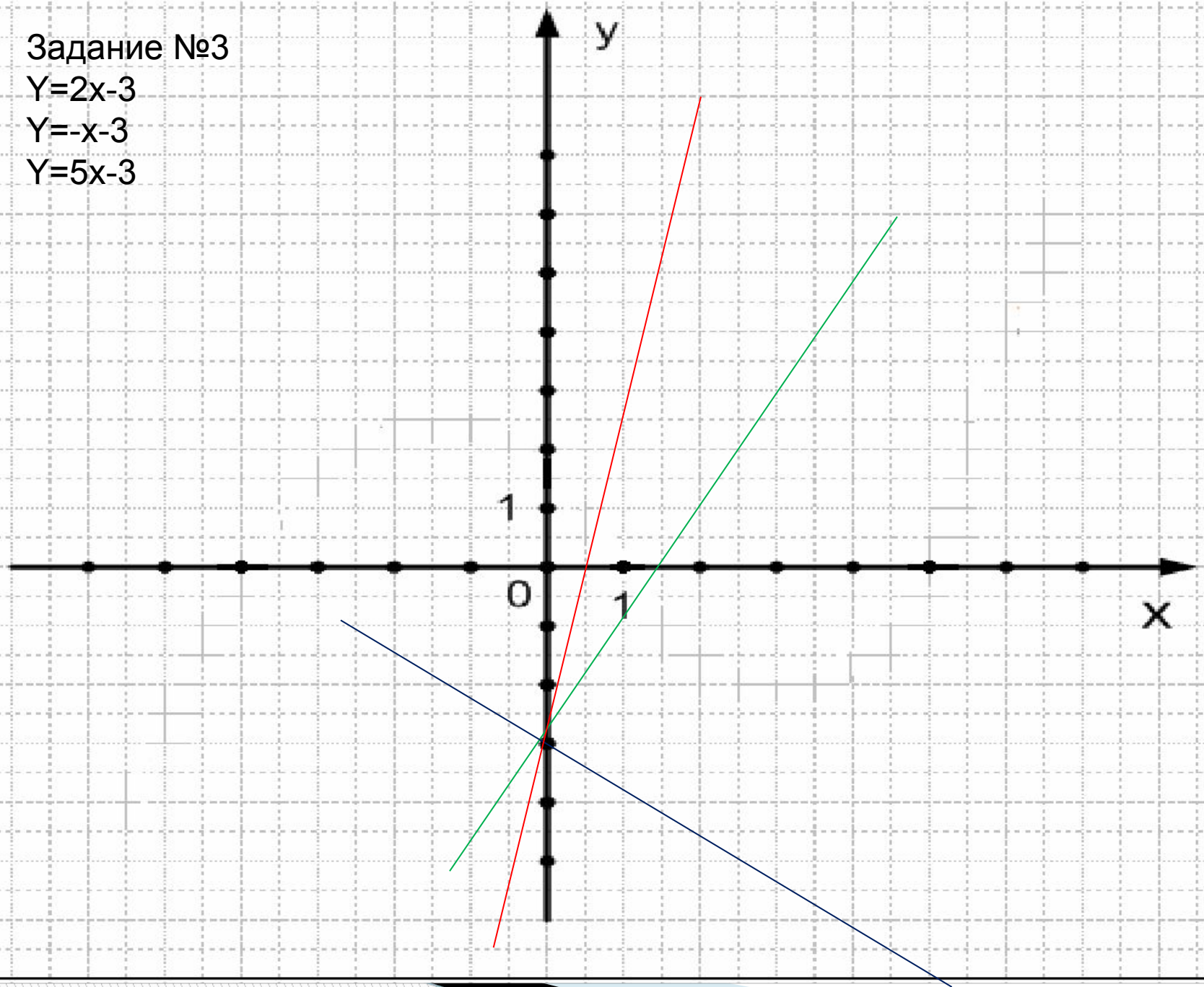

Y=2x-3

Y=-x-3

Y=5x-3

Вывод:

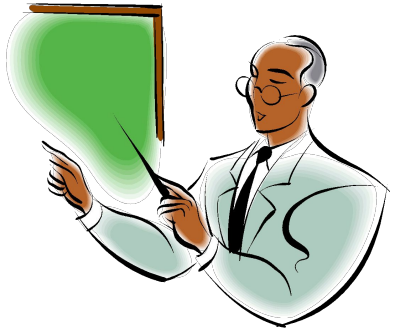

- когда коэффициенты k одинаковы, а b различны, то прямые параллельны;
- когда коэффициенты k различны, и b различны, то прямые пересекаются;
- когда коэффициенты k различны, а b одинаковы, то прямые пересекаются в точке с координатой (0;b).

Задание №4

- Среди функций, заданных формулами $y=x+0,5$; $y=-0,5x+4$; $y=5x-1$; $y=1+0,5x$; $y=-3+0,5x$ выделите те, графики которых параллельны графику функции $y=0,5x+4$

Задание №5

- Пересекаются ли графики функций:
- $y=2-7x$ и $y=-7x-3$;
- $y=2x+5$ и $y=3-4x$;
- $y=3x$ и $y=-5+3x$.

Задание №6

- Приведите примеры трех функций y=5x+2, графики которых параллельны графику функции и примеры трех функций, графики которых пересекаются с графиком функции y=5x+2

Домашнее задание

- Задайте формулой линейную функцию, если известно, что k=-3 и график проходит через точку A(-2;3). Приведите примеры трех функций, графики которых параллельны данной, а также примеры трех функций, графики которых пересекают данный график.

Анкета- рефлексия «Как прошел урок?»

- Доволен ли ты тем, как прошел урок?
- Было ли тебе интересно на уроке?
- Сумел ли ты получить новые знания?
- Ты был активен на уроке?
- Ты сумел показать свои знания?
- Учитель был внимателен к тебе?
- Ты с удовольствием будешь выполнять домашнее задание?

Спасибо за урок!

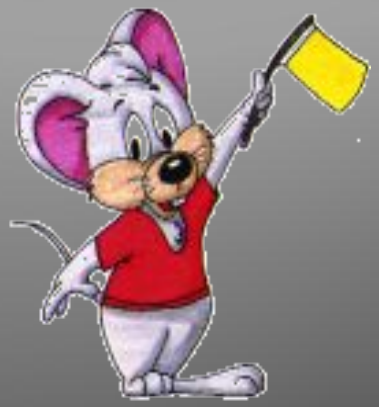