ДВИЖЕНИЕ

Объект	Скорость	Время	Расстояние
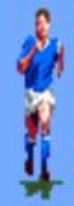	30 км/ч	12 ч	
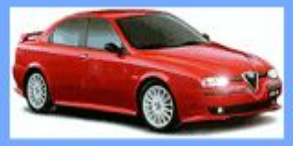	60 км/ч		240 км
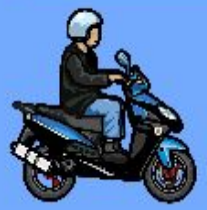		7 ч	560 км
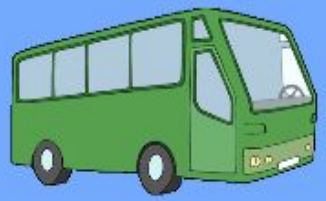	90 км/ч		450 км
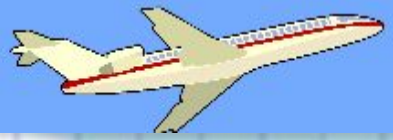	800 км/ч	8 ч	6400 км

ДВИЖЕНИЕ

Задача 1.

Мотоциклист и велосипедист выехали одновременно из одного посёлка в другой. Мотоциклист ехал со скоростью 60 км/ч и добрался до пункта назначения за 30 минут. Сколько времени потребуется велосипедисту, если его скорость всего 15 км/ч?

Задача 2.

Велосипедист и пешеход одновременно отправились из одного посёлка в другой. Велосипедист ехал со скоростью 15 км/ч и первым добрался до пункта назначения за 1 час. Через сколько времени в посёлок придёт пешеход?

ДВИЖЕНИЕ

Задача 3.

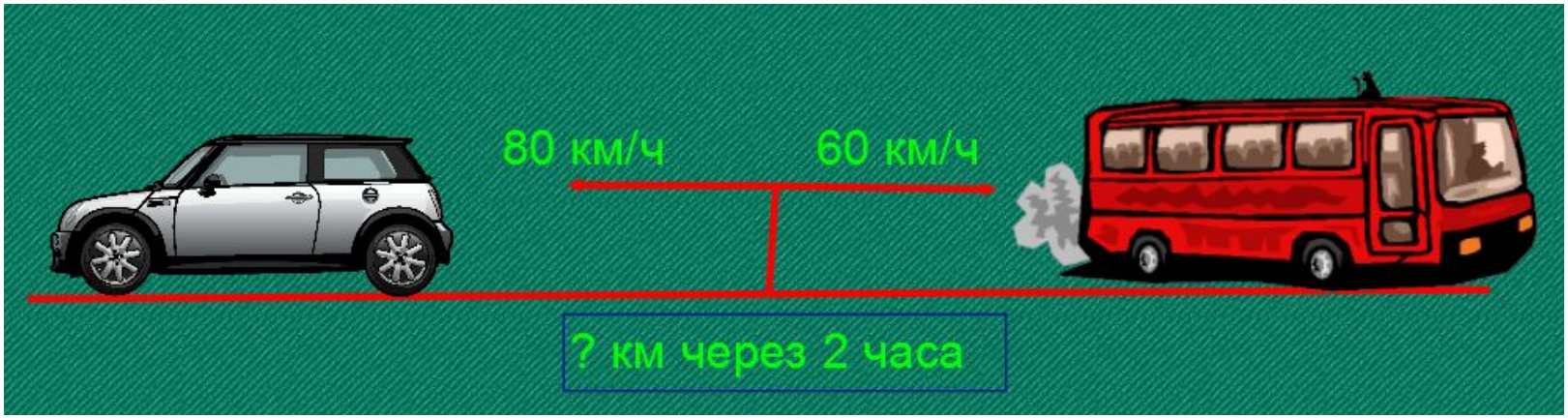

ДВИЖЕНИЕ

Проверь своё решение!

Первый способ

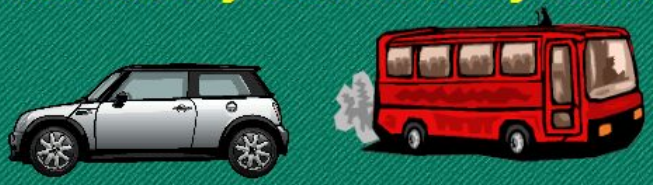

- скорость удаления автомобиля и автобуса.

- такое расстояние будет между ними через два часа.

Второй способ

– проехал автобус за три часа .

– проехал автомобиль за три часа.

- такое расстояние будет между ними через три часа.

Ответ:

ДВИЖЕНИЕ

Задача 4.

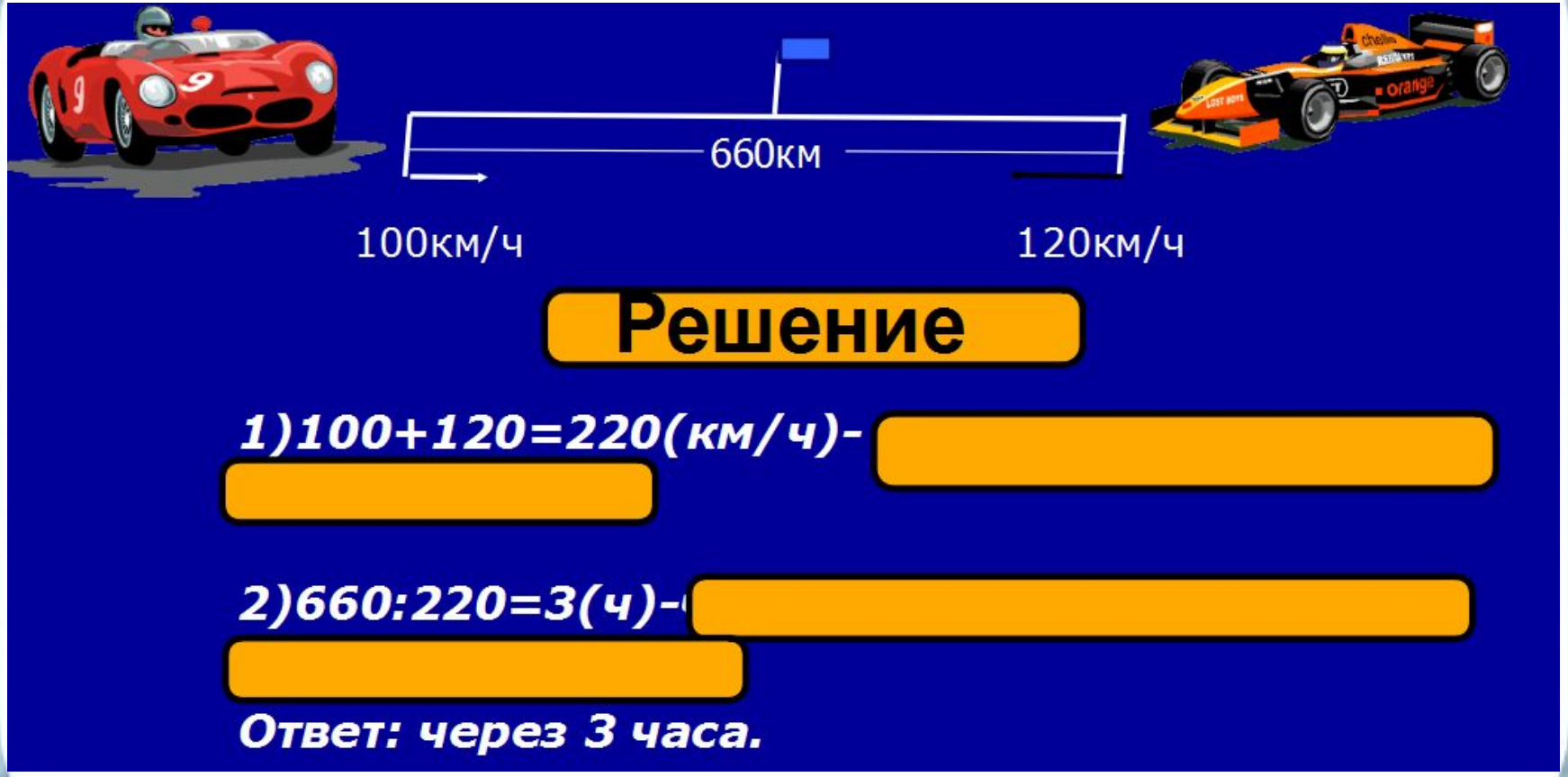

ДВИЖЕНИЕ

Задача 5.

Узнайте, нарушены ли правила водителем?

На участке дороги длиной 280км стоит знак ограничения скорости до 60 км/ч. Нарушил ли его водитель, если это расстояние он преодолел за 4 часа?

ДВИЖЕНИЕ

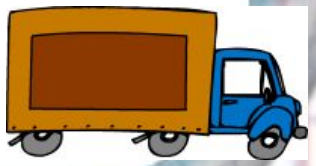

едешь,

дальше

будешь.

Тише

ДВИЖЕНИЕ

Хочу знать больше

Всё понятно на уроке, затруднений нет

Решаю задачи и могу помочь другим

Интернет-ресурсы

http://fotoshops.org/uploads/taginator/Dec-2012/kalendar-fon-dlya-prezentacij.jpg - тетрадный лист в клетку

Девочка и мальчик в верхней части слайда – взяты из векторного клипакта, как его получить, можно узнать тут «**Small children in the vector**»

http://ec.l.thumbs.canstockphoto.com/canstock16404819.jpg - девочка для гиперссылки

http://us.cdn4.123rf.com/168nwm/yayayoy/yayayoy1207/yayayoy120700014/14596006-%D0%A1%D1%87%D0%B0%D1%81%D1%82%D0%BB%D0%B8%D0%B2%D1%8B%D0%B5-%D0%BF%D0%B8%D1%81%D1%8C%D0%BC%D0%B5%D0%BD%D0%BD%D0%BE%D0%B9-%D0%BC%D0%B0%D0%BB%D1%8C%D1%87%D0%B8%D0%BA%D0%B0-%D0%B2-%D1%88%D0%BA%D0%BE%D0%BB%D1%8C%D0%BD%D0%BE%D0%B9-%D1%82%D0%B5%D1%82%D1%80%D0%B0%D0%B4%D0%B8.jpg – мальчик для гиперссылки

http://easyen.ru/index/poisk/0-9?searchid=2165504&text=%D0%97%D0%B0%D0%B4%D0%B0%D1%87%D0%B8%20%D0%BD%D0%B0%20%D0%B4%D0%B2%D0%B8%D0%B6%D0%B5%D0%BD%D0%B8%D0%B5&web=0#