Задачи на сравнение.

Основная цель:

1. Учиться решать задачи на нахождение большего числа по известному меньшему числу и разности .
2. Учиться решать задачи на нахождение меньшего числа по известному большему числу и разности.
3. Закрепить навыки счёта в пределах 9

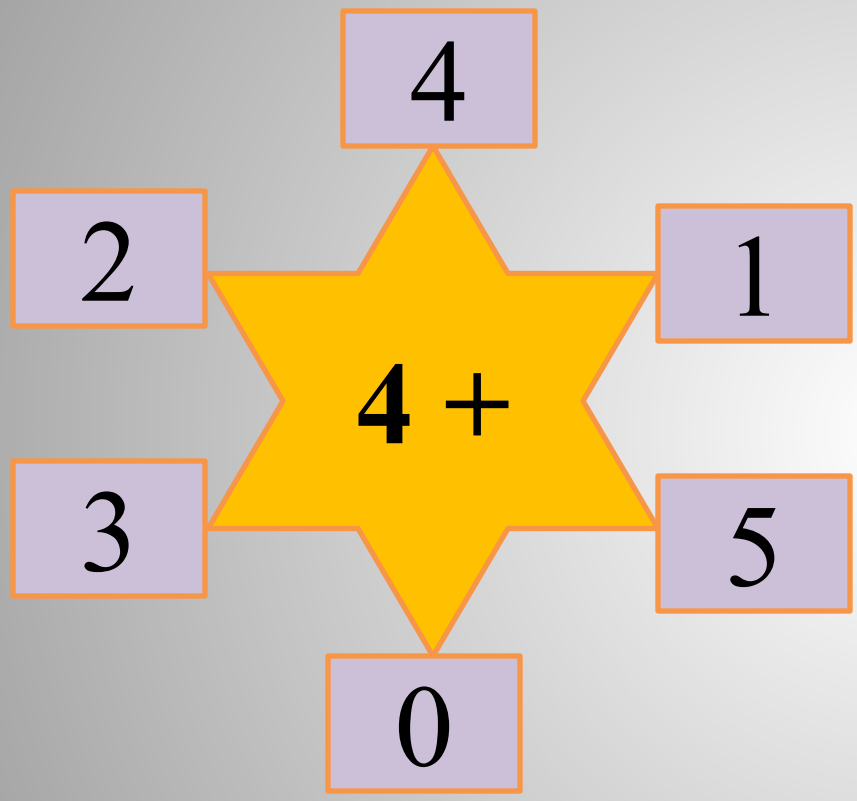
4
2
1
4 +
3
5
0

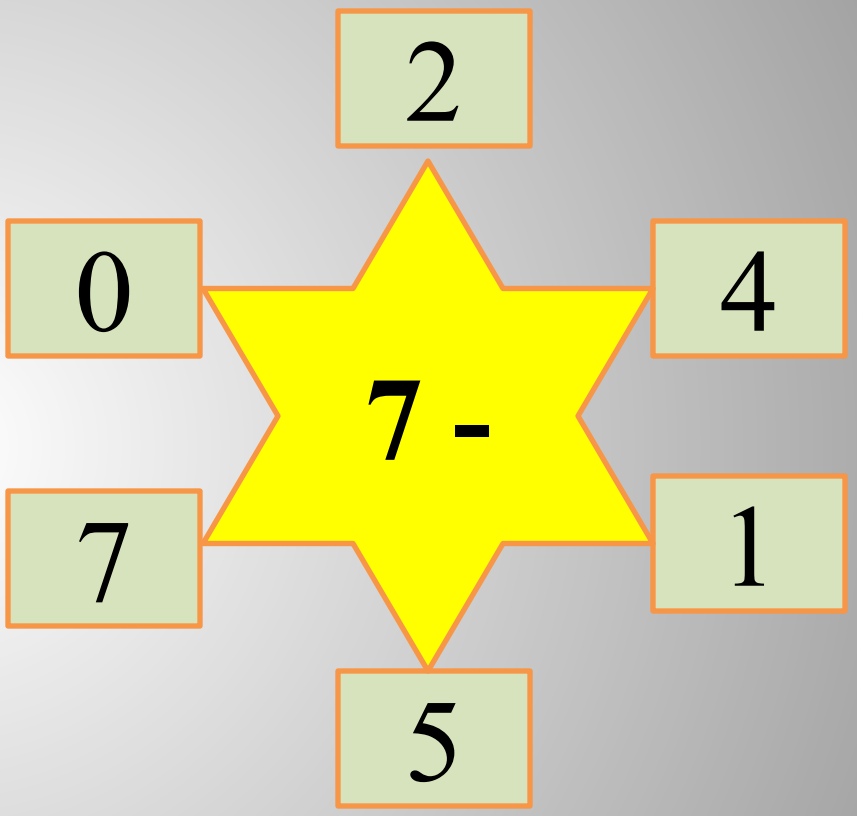
2
0
4
7 -
7
1
5

Сравните выражения.

а * а - 2

с + 3 * 7 + с

к – 2 * к – 7

9 – б * 4 - б

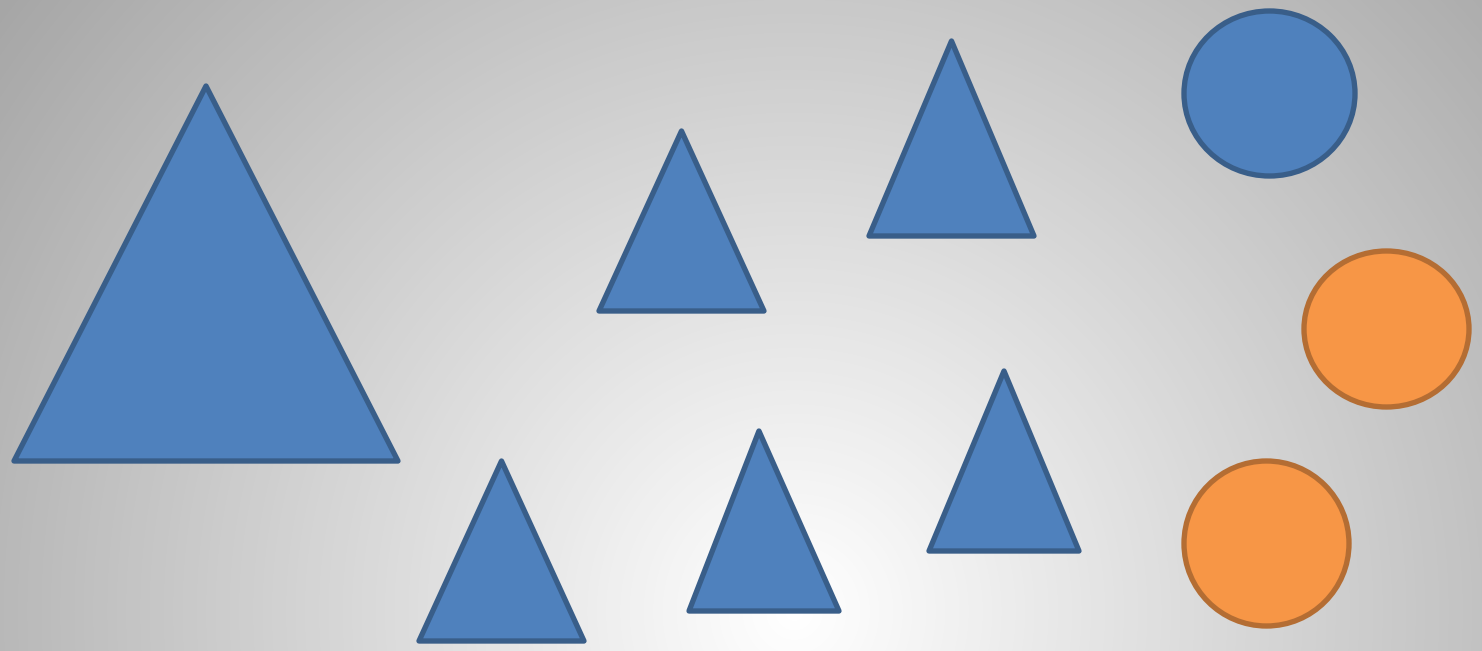

$$7 + 2 = 9$$

$$6 + 3 = 9$$

$$1 + 8 = 9$$

1. Почтальон Печкин принёс 4 письма и 5 писем Матроскину.

2. Шарик снял с одной грядки 3 огурца, а с другой – на 2 огурца больше.

3. Матроскин сделал 2 скворечника. Это на 2 скворечника меньше, чем сделал Шарик.

4. Под ёлкой росли 2 белых гриба. На сколько их было меньше, чем лисичек?

Найди схему к задаче

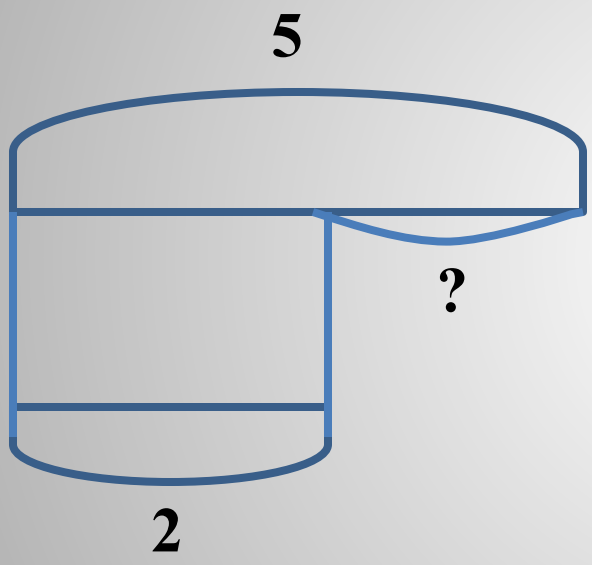

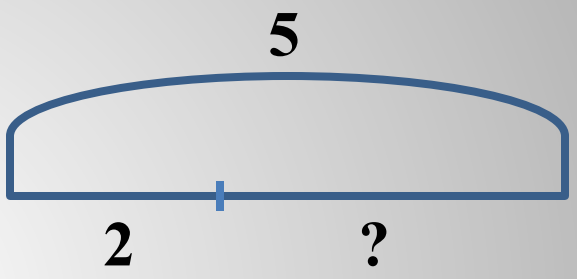

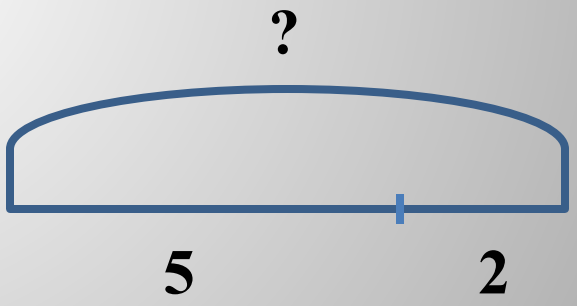