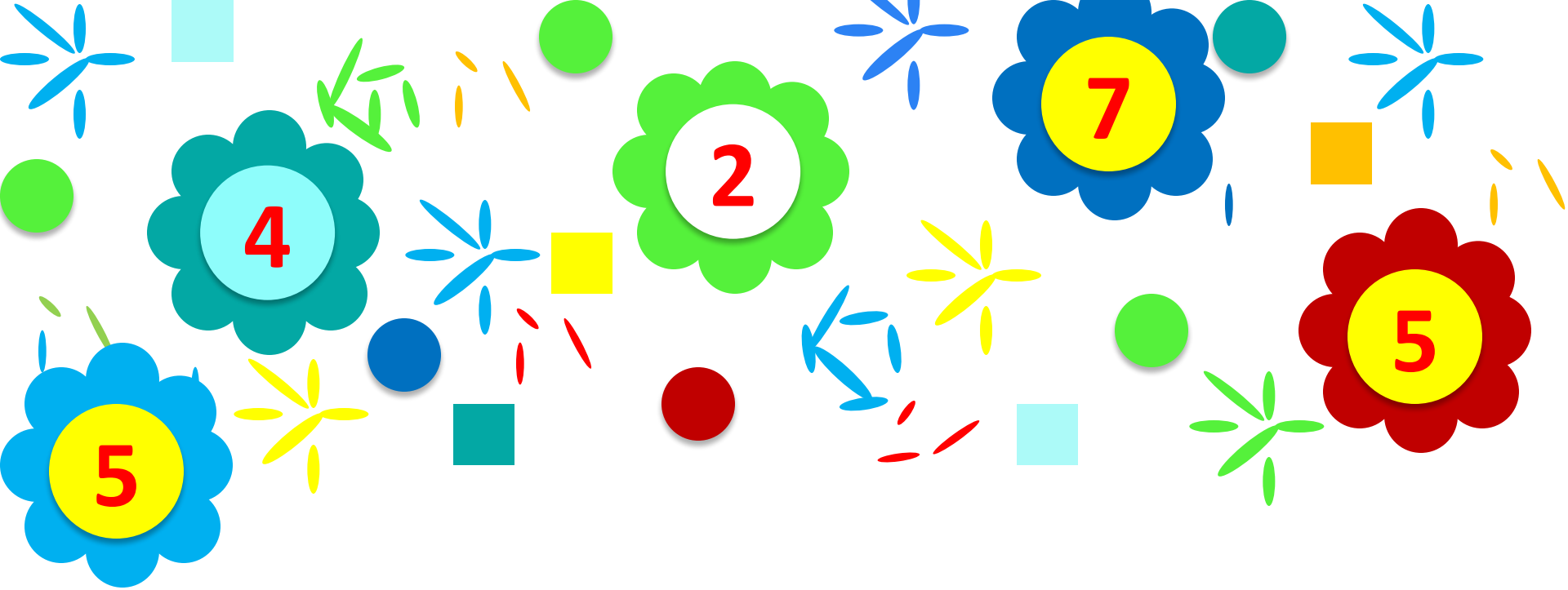

Урок математики
1 класс

Вот звонок нам дал сигнал:

Поработать час настал.

Так что время не теряем

И работать начинаем

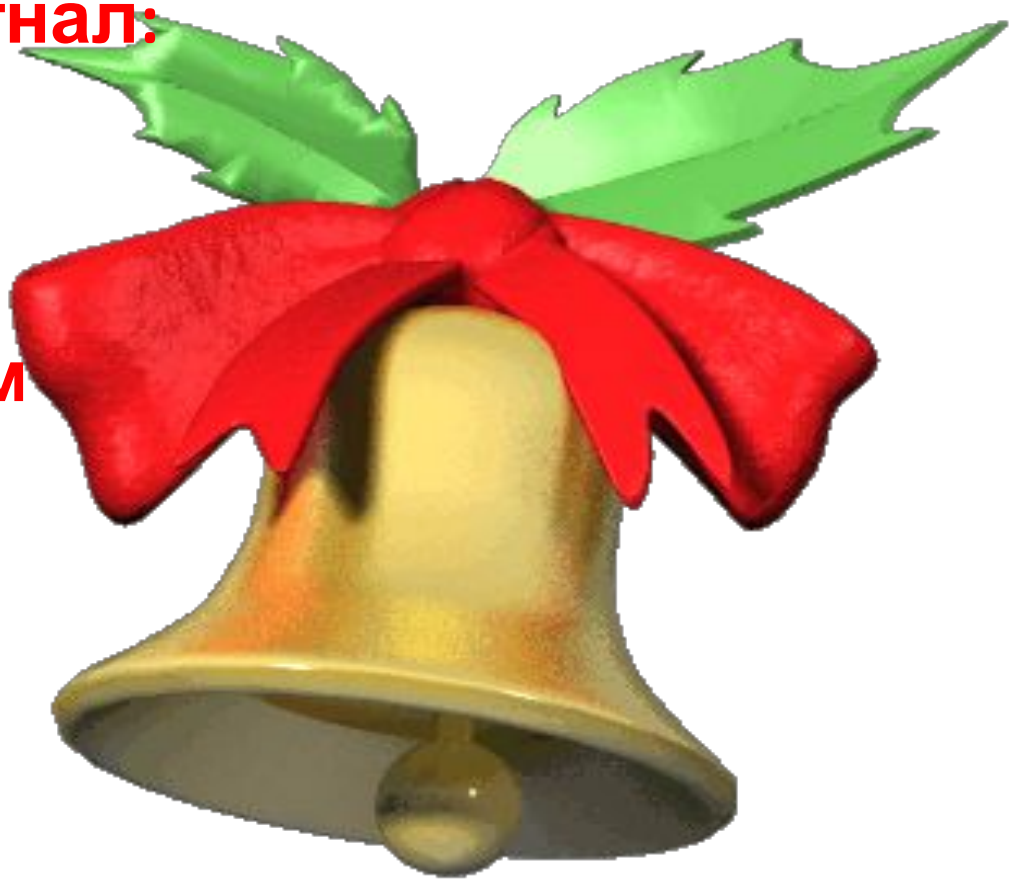

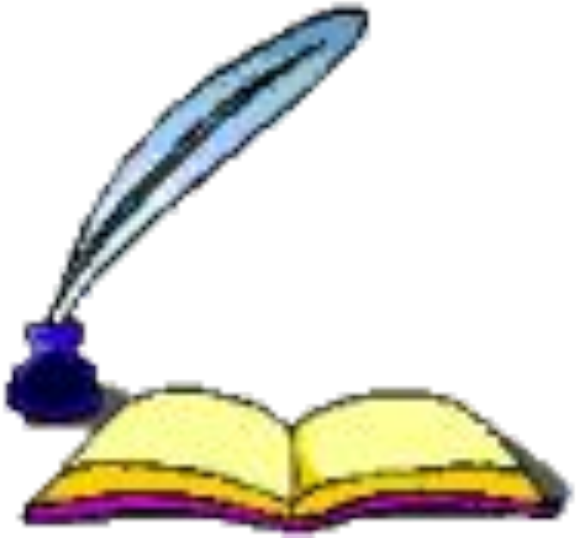

внимательным
и

старательным
и

активным
и

Из каких геометрических фигур состоит ракета?

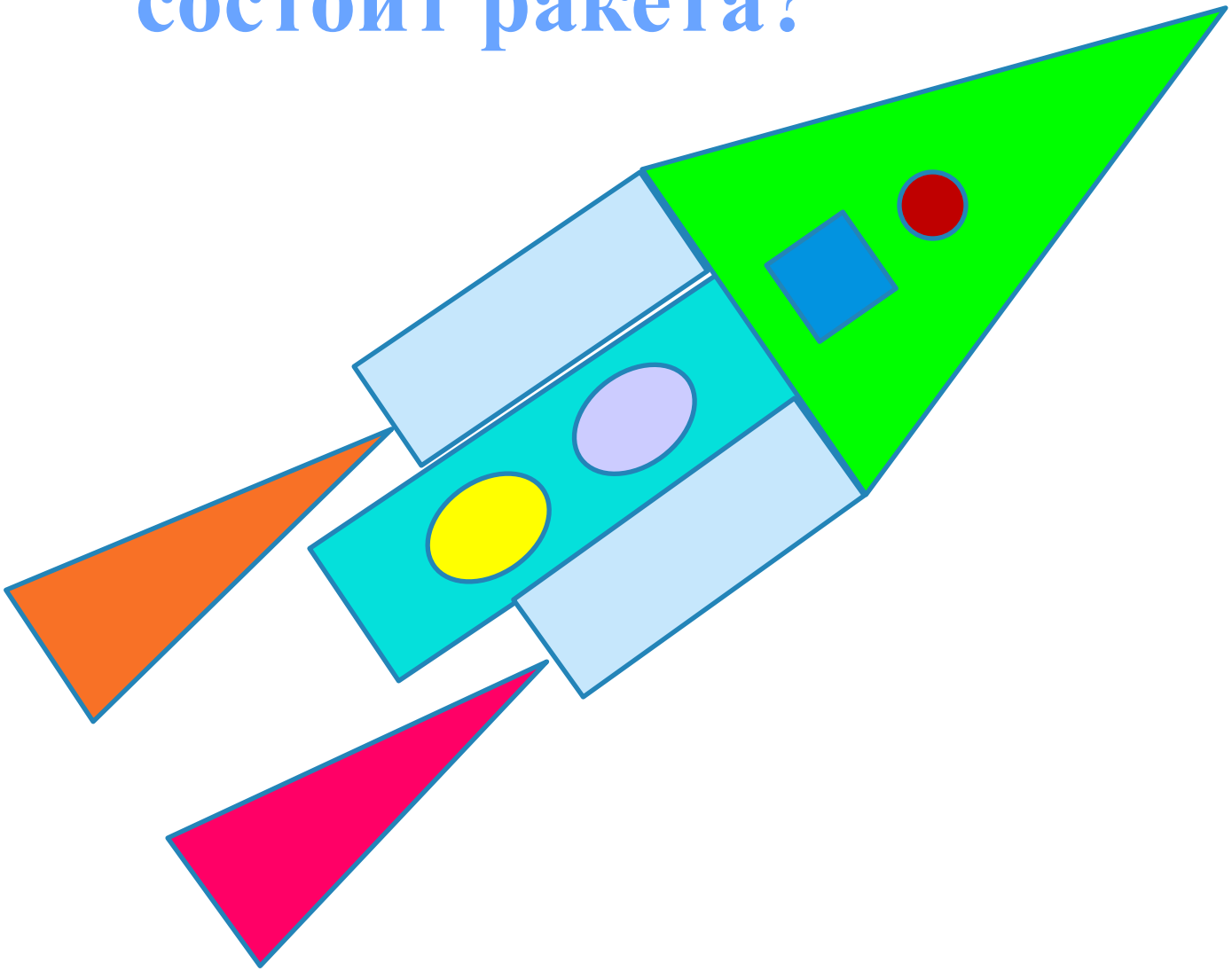

А теперь посчитаем!

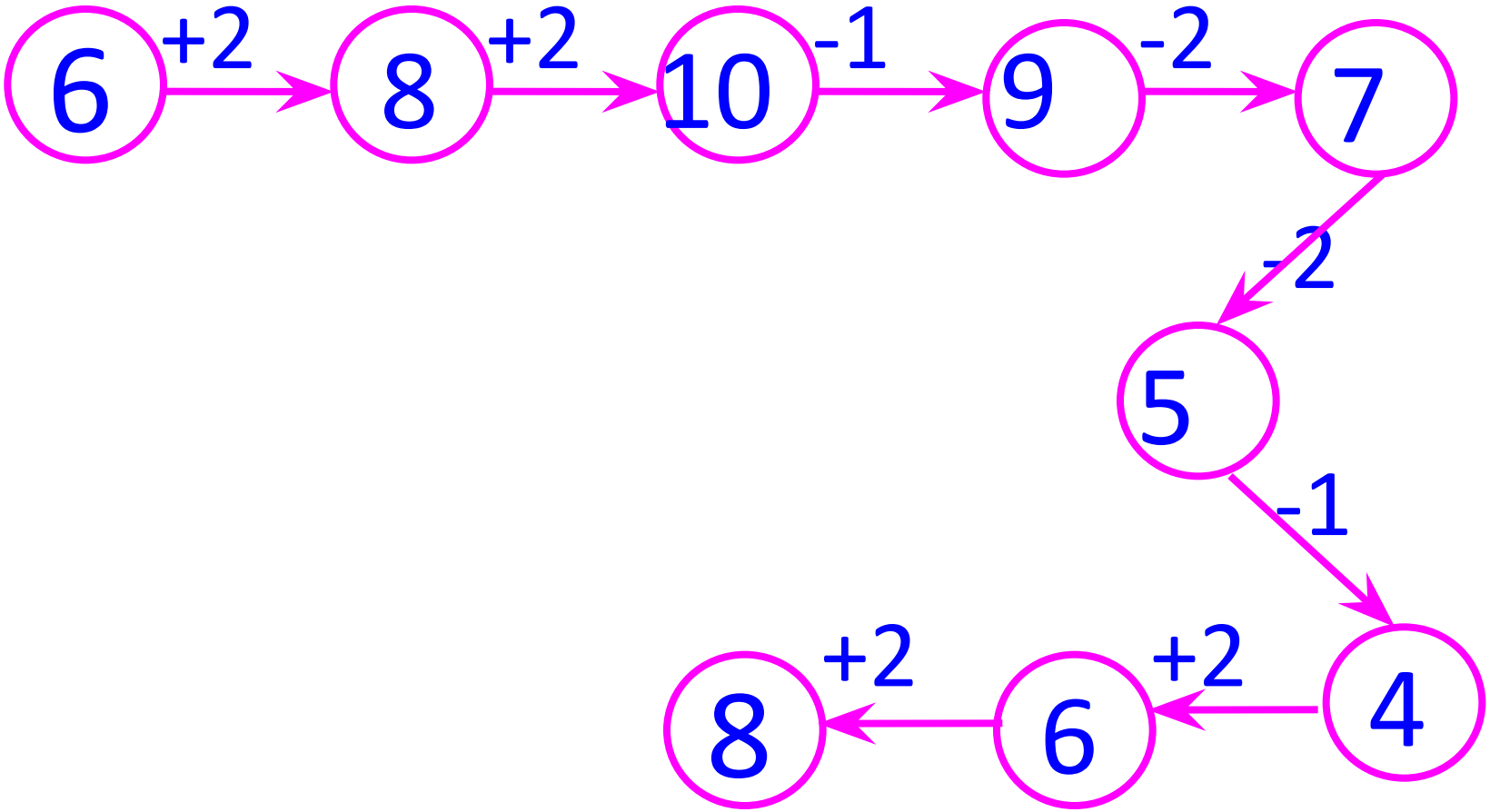

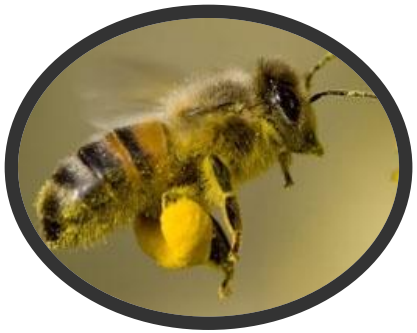

10,6,9,4,5,8,7,

3,2

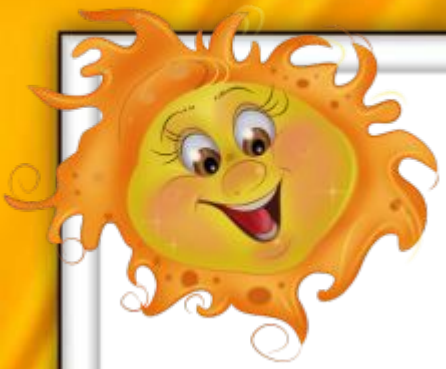

Муха летит выше,
чем оса, но ниже,
чем пчела.
Кто летит выше всех?

Раз, два, три, четыре, пять….
Вышли зайцы погулять.
Двое зайцев потерялись.
Сколько до дому добрались?

3

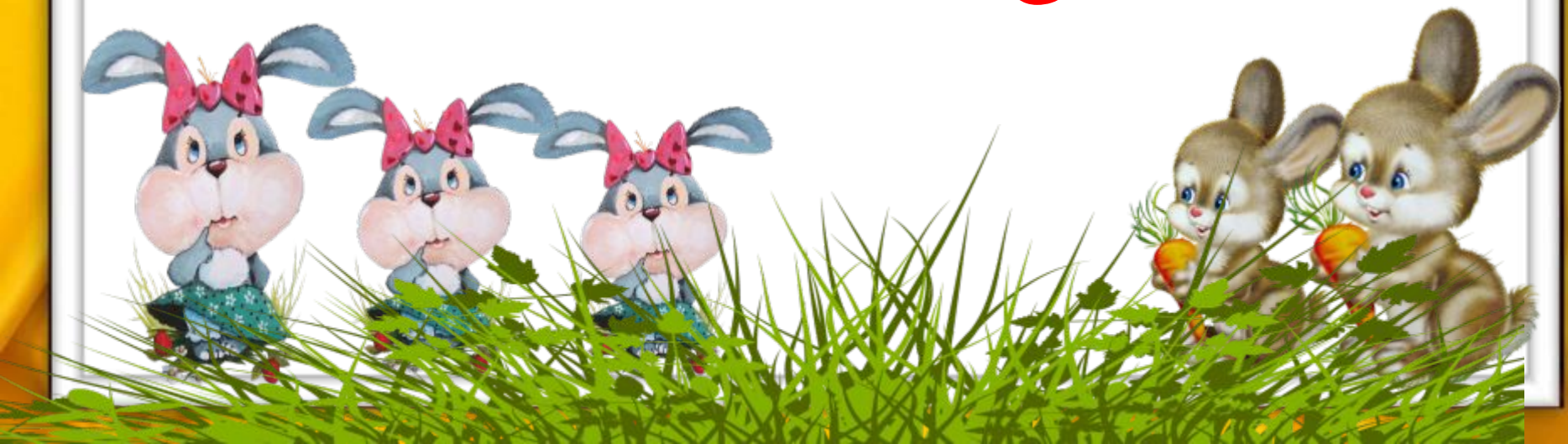

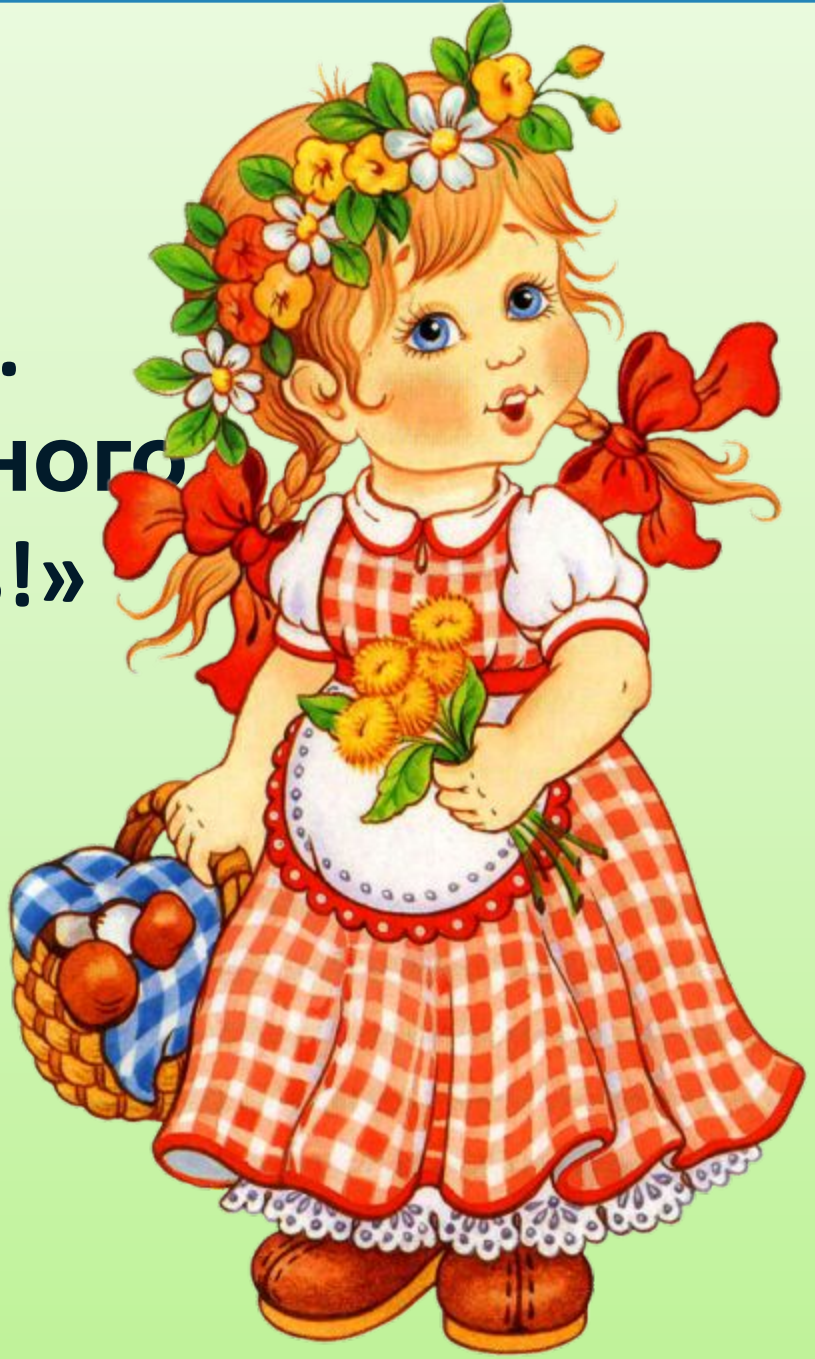

«Четыре сыроежки,
два рыжика
и груздь.
Собрала грибов я много,
А подсчитать боюсь!»

7

4	6	2	8	7	5
а	а	з	а	ч	д

задача

увеличение

уменьшение

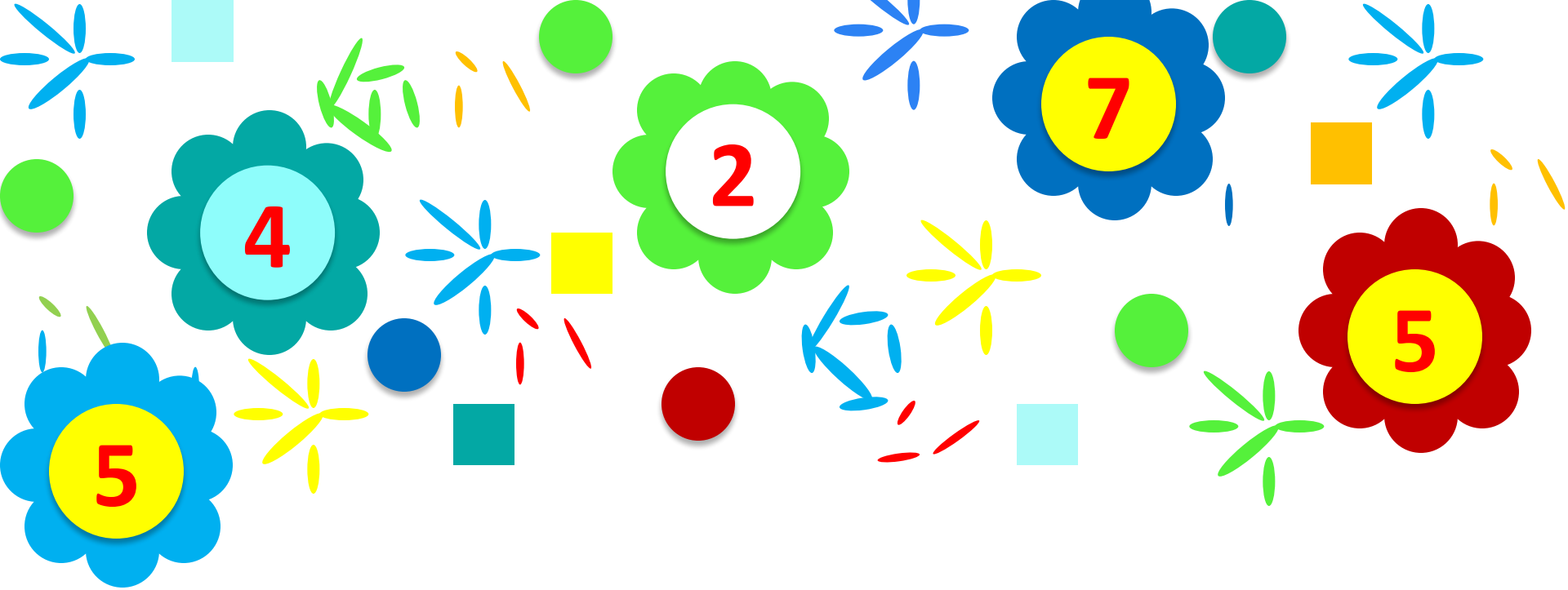

Задачи на увеличение (уменьшение) на несколько единиц

УСЛОВИЕ	ВОПРОС
РЕШЕНИЕ	ОТВЕТ

В коробке было 7 мелков. Из коробки взяли 3 мелка. В коробке осталось 4 мелка.

В коробке были мелки. Из коробки взяли 3 мелка. Сколько мелков осталось в коробке?

В коробке было 7 мелков. Из коробки взяли 2 мелка. Сколько мелков осталось в

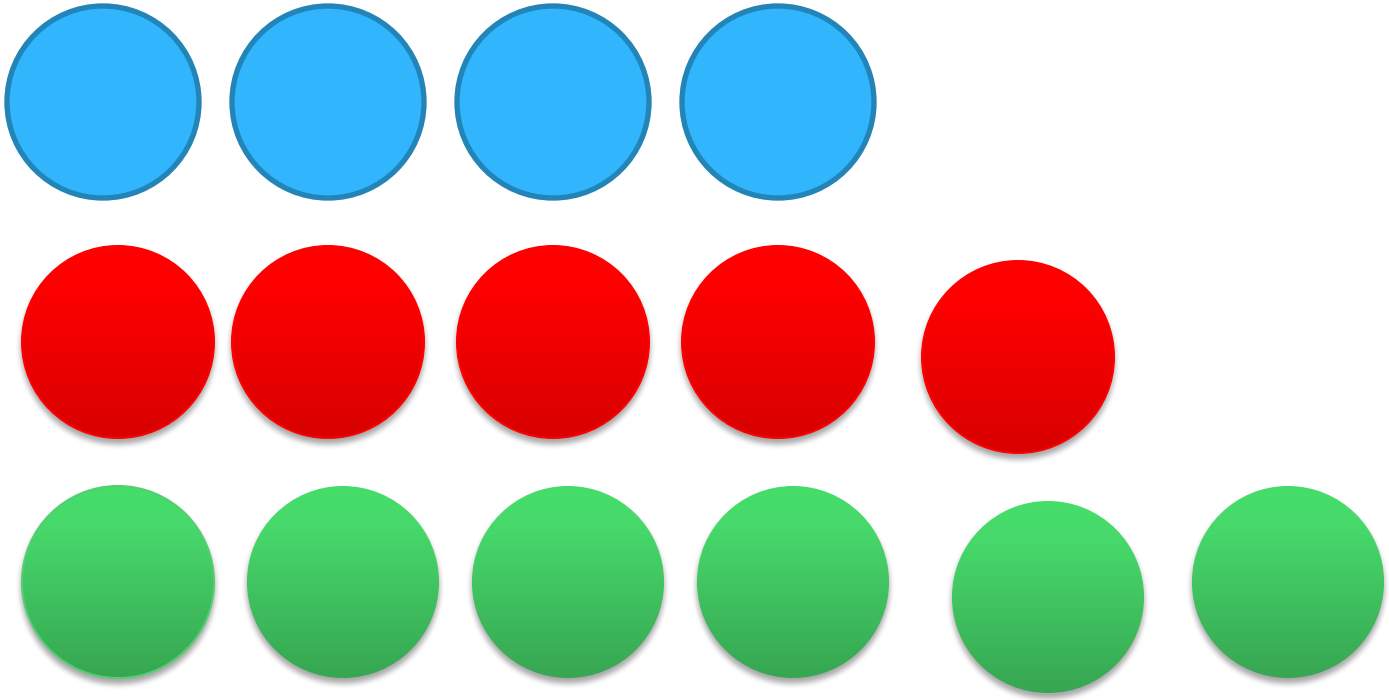

1 в.

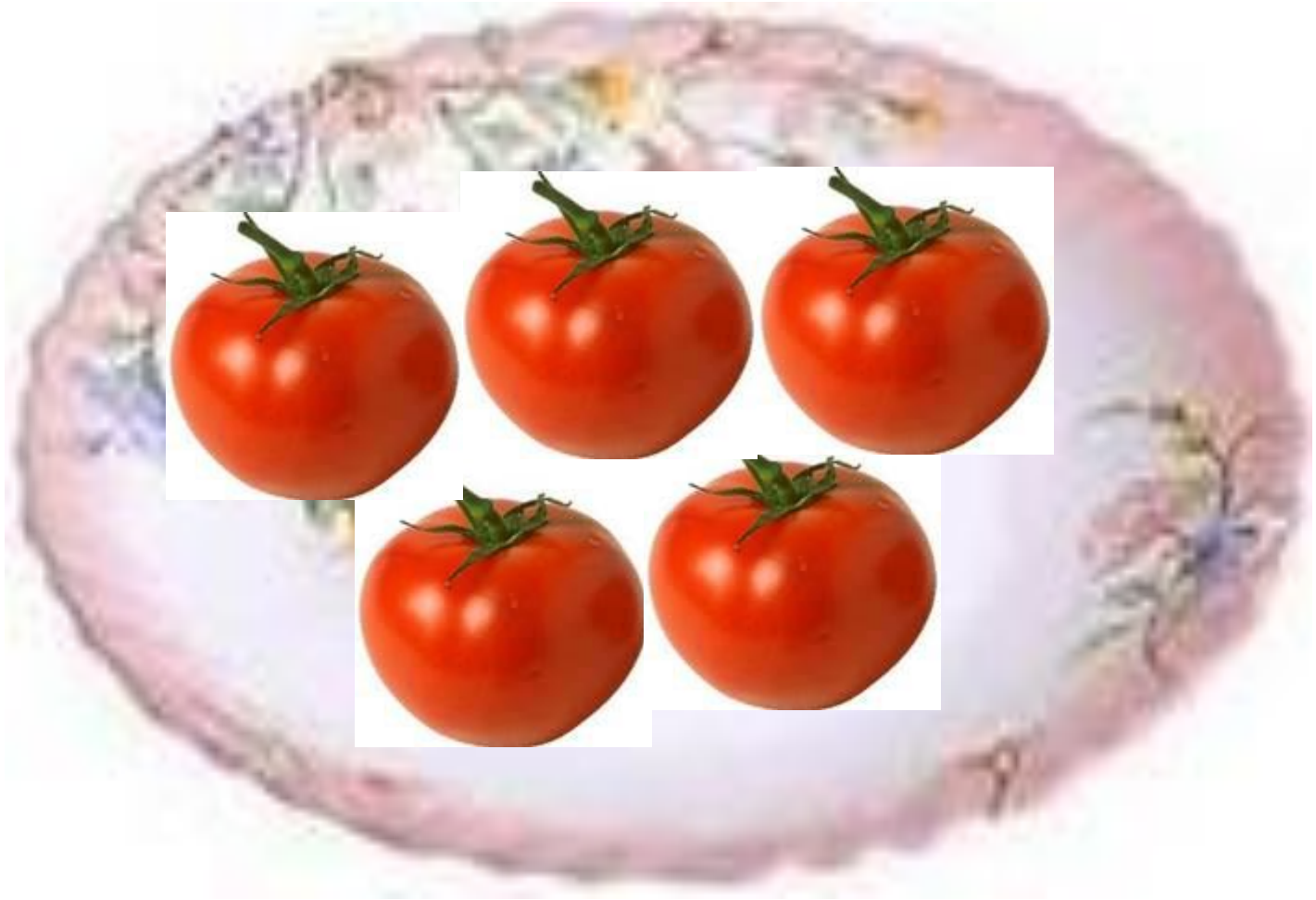

4 + 1 = 5

2 в.

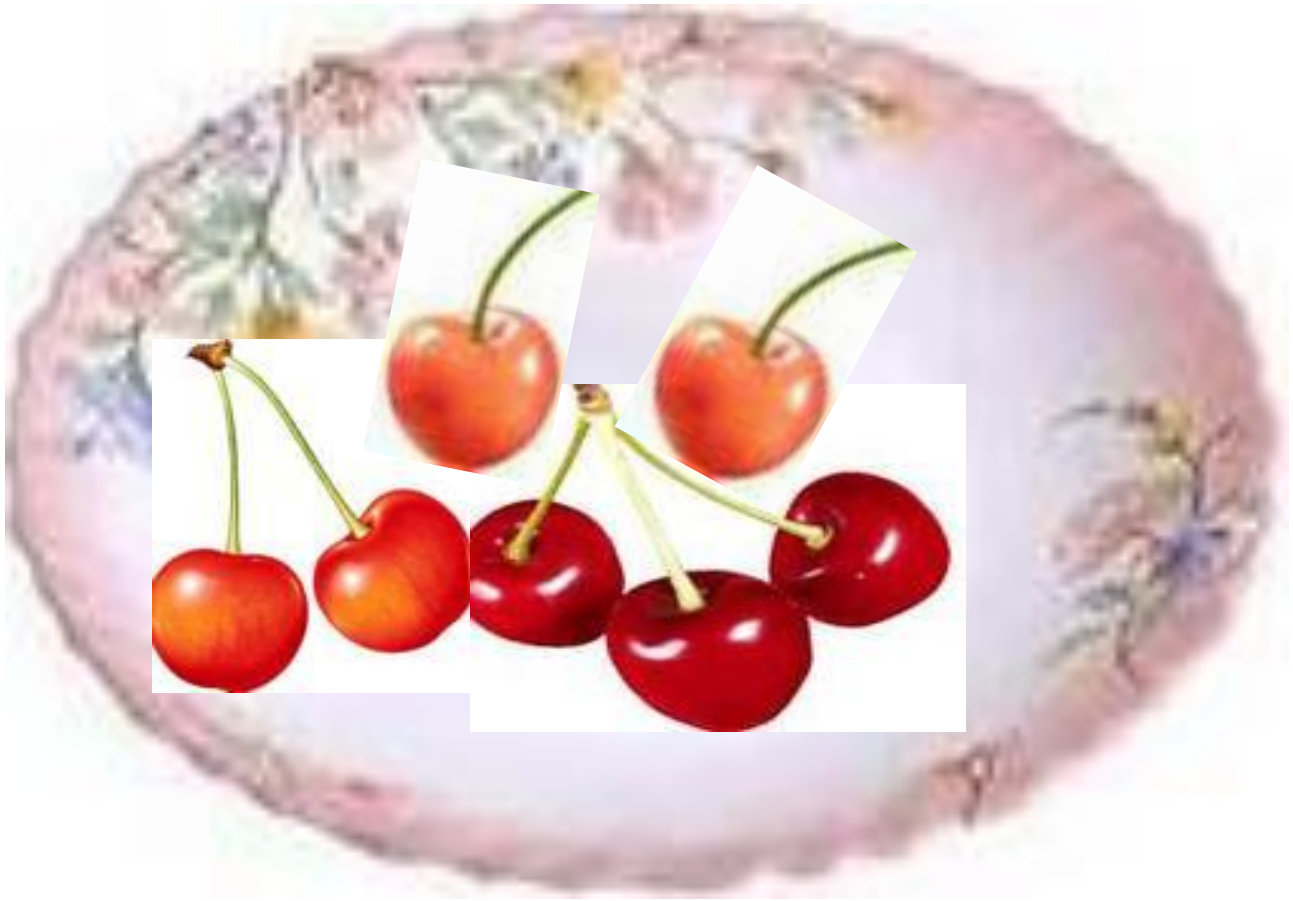

7 – 1 = 6

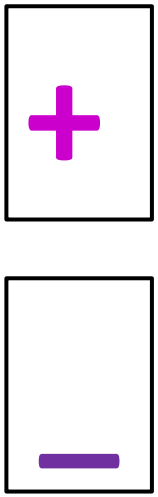

Что значит увеличить на…?

Что значит уменьшить на …?

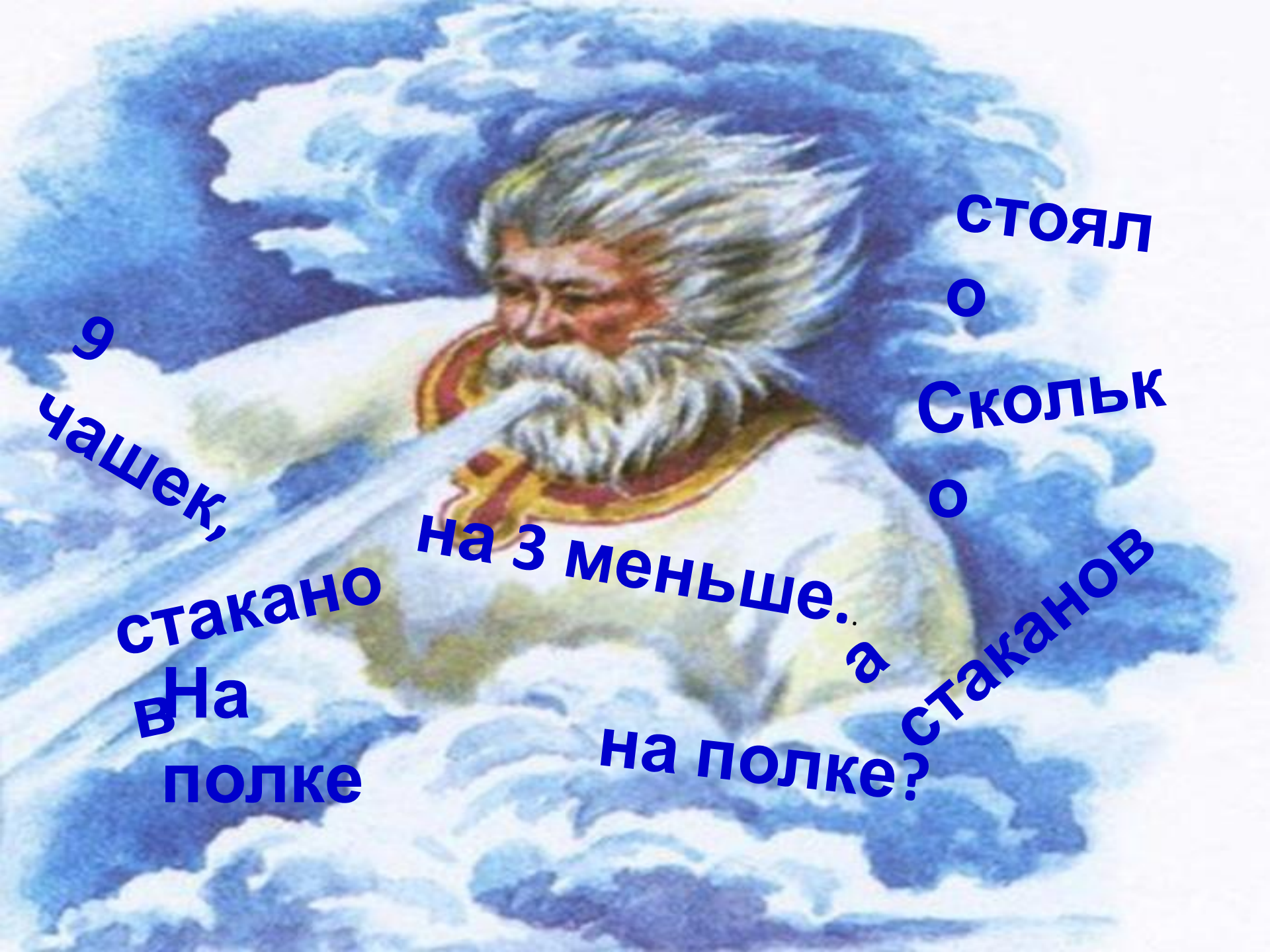
9 чашек,
стакано
в
На
полке
на 3 меньше.
а
стаканов
на полке?
Сколько
стоялло

На полке стояло 9 чашек,
а стаканов на 3 меньше.
Сколько стаканов на полке?

9 – 3 = 6

В классе 4 мальчика, а девочек на 2
больше. Сколько девочек в классе?

На катке катались 4 мальчика,
а девочек на 2 меньше.
Сколько девочек на катке?

На горке катались 4 мальчика.
К ним пришли ещё 2 девочки.
Сколько детей на горке?

4+2=6

4-2=2

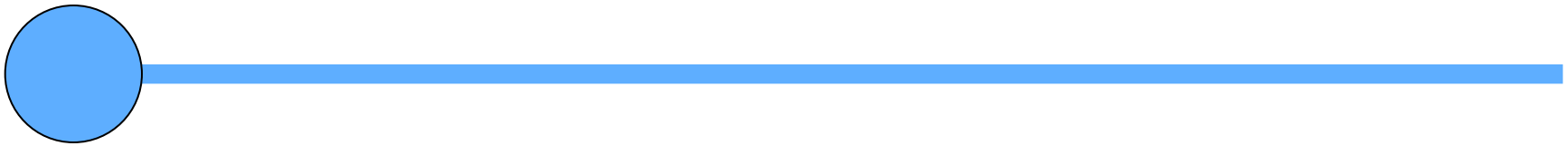

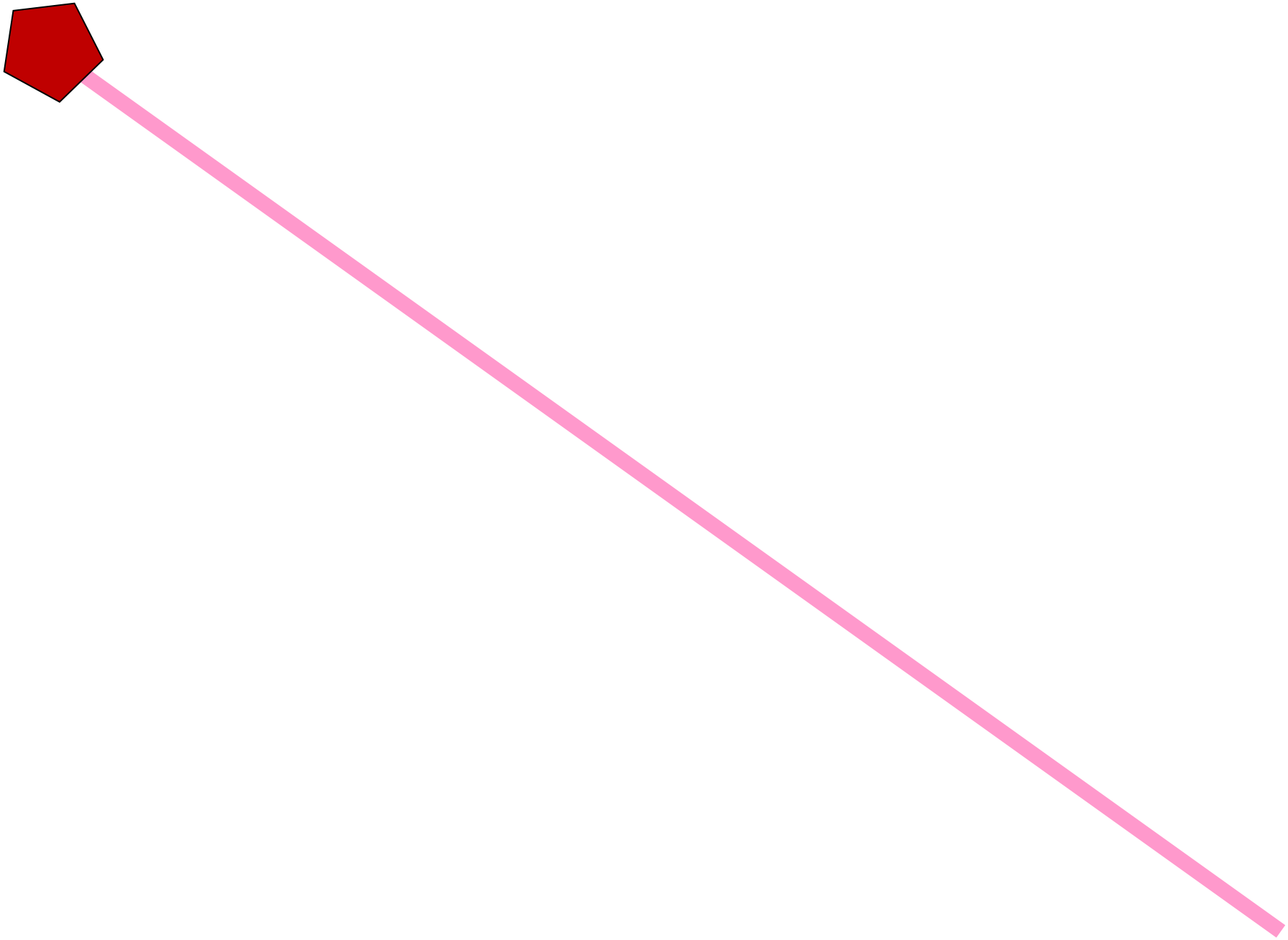

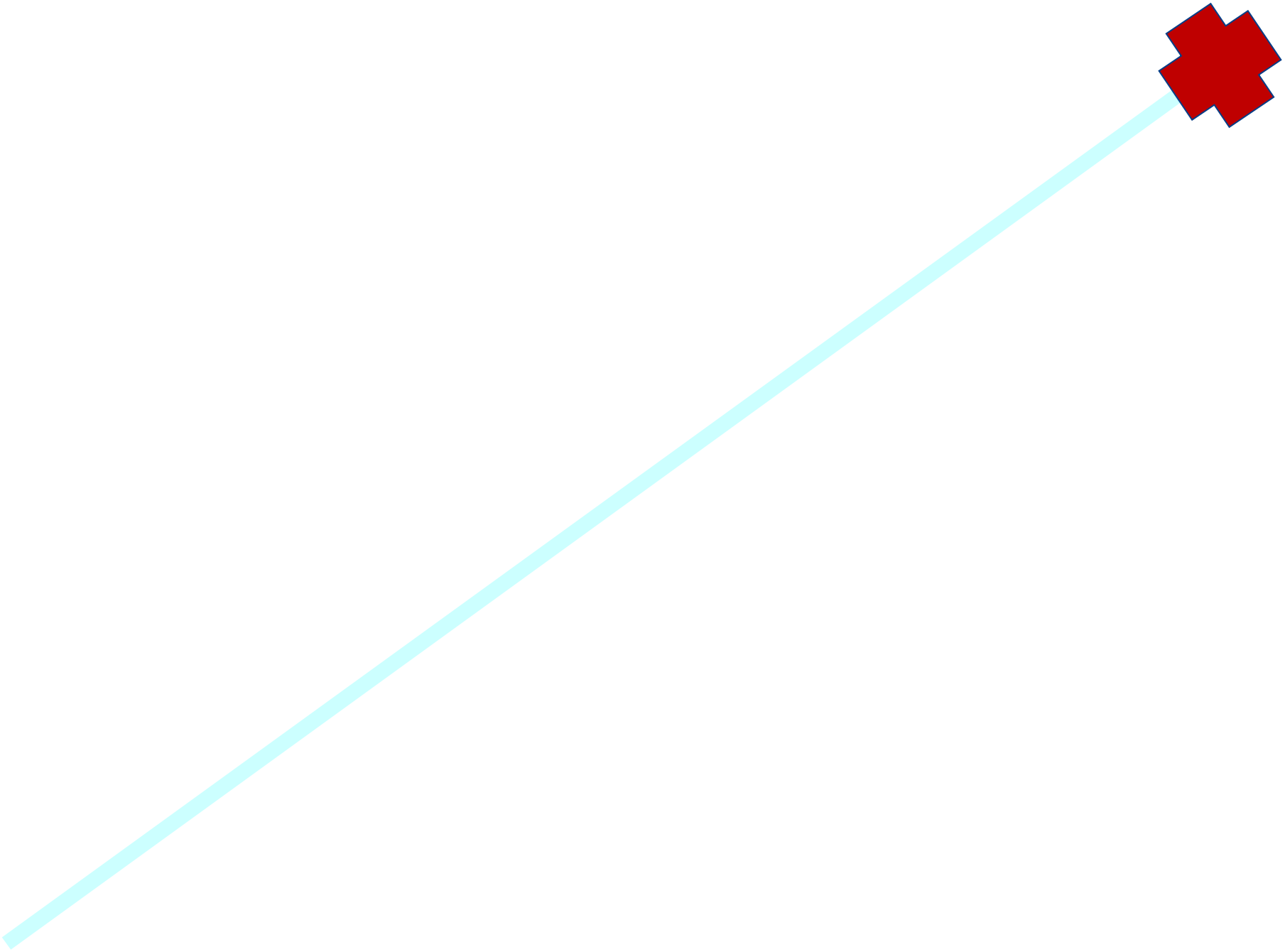

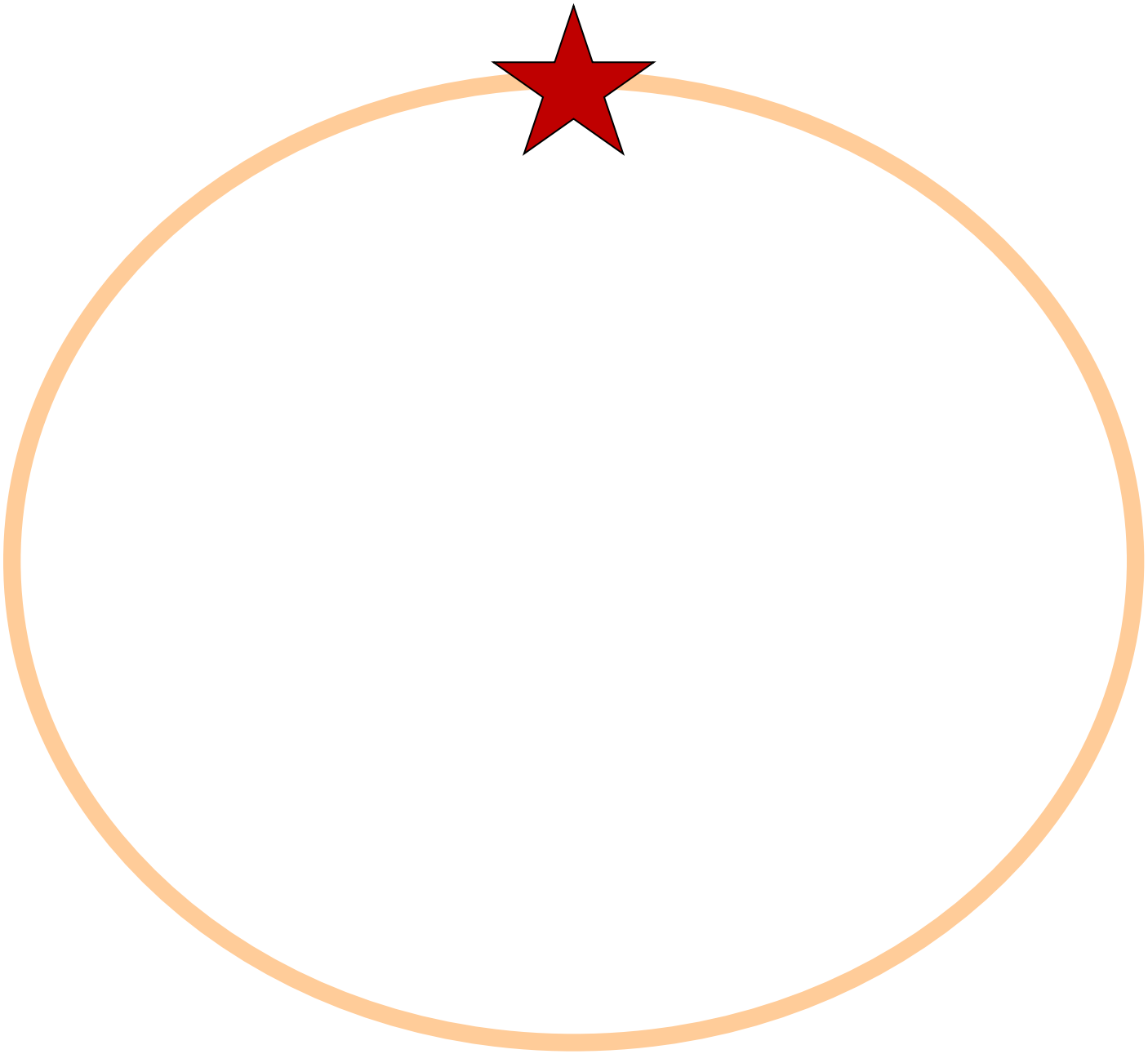

Назовите геометрические фигуры

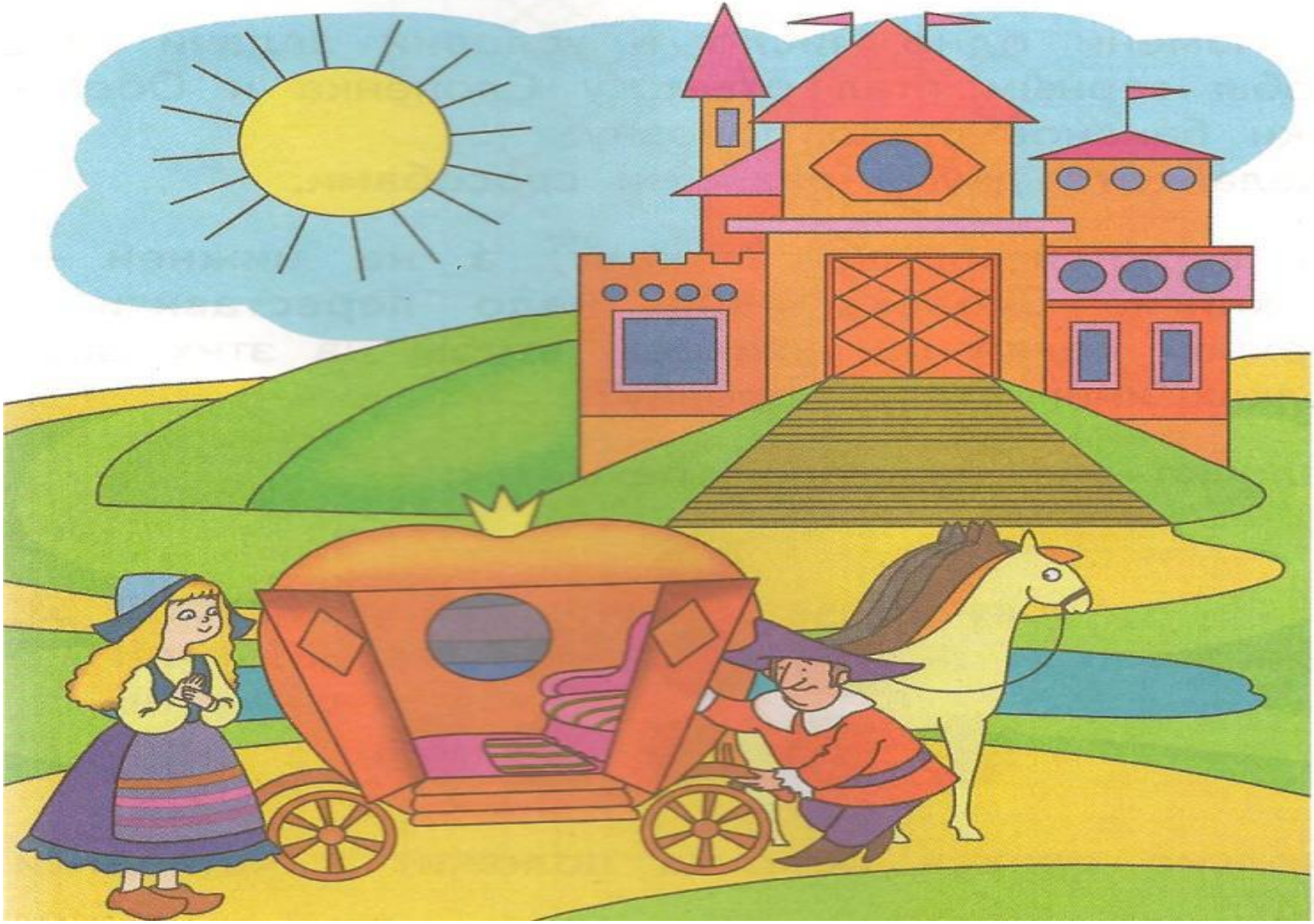

$5+\boxed{1}=6$	$7+\boxed{1}=8$	$6+\boxed{2}=8$
$7+\boxed{2}=9$	$8-\boxed{1}=7$	$6+\boxed{1}=7$
$6-\boxed{1}=5$	$5+\boxed{2}=7$	$7-\boxed{1}=6$

Королёв Сергей Павлович

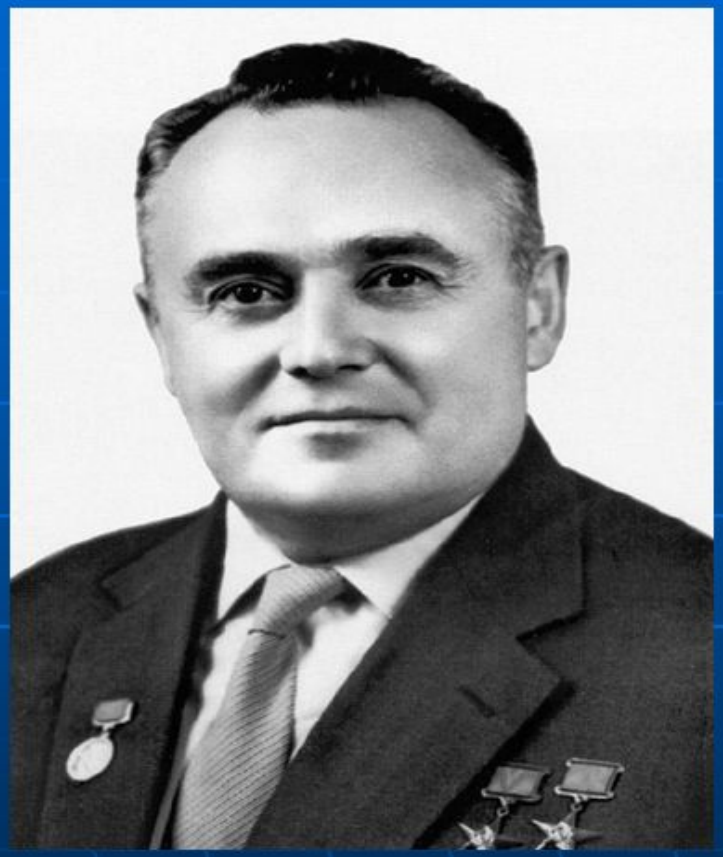

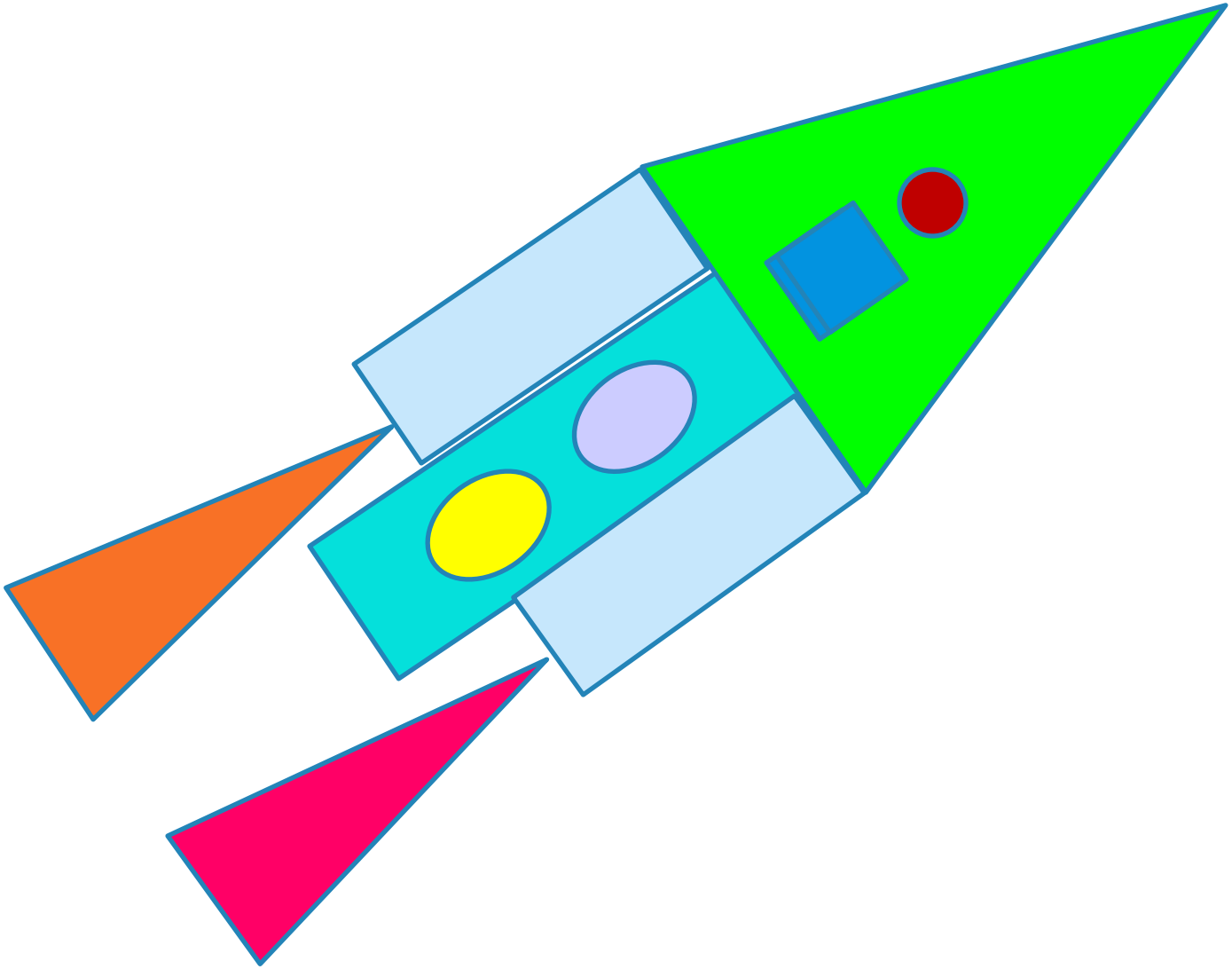

Ключворд:

5	6	3	9	4	8
Д	М	Ы	Л	Ц	О

7 – 1= 6

6 + 2=8 7 + 2=9 9 – 1=8

3 + 2=5 5 – 1=4 1 + 2=3

М О Л О Д Ц Ы

Я сегодня

узнал(а)…

запомнил(а)…

повторил(а)…

Мне понравилось на уроке…