# Решение В8

Выполнила Петренко Наталья Викторовна,
Учитель математики МОУ СОШ №7,
Ст.Воронежской, Усть - Лабинского района,
Краснодарского края

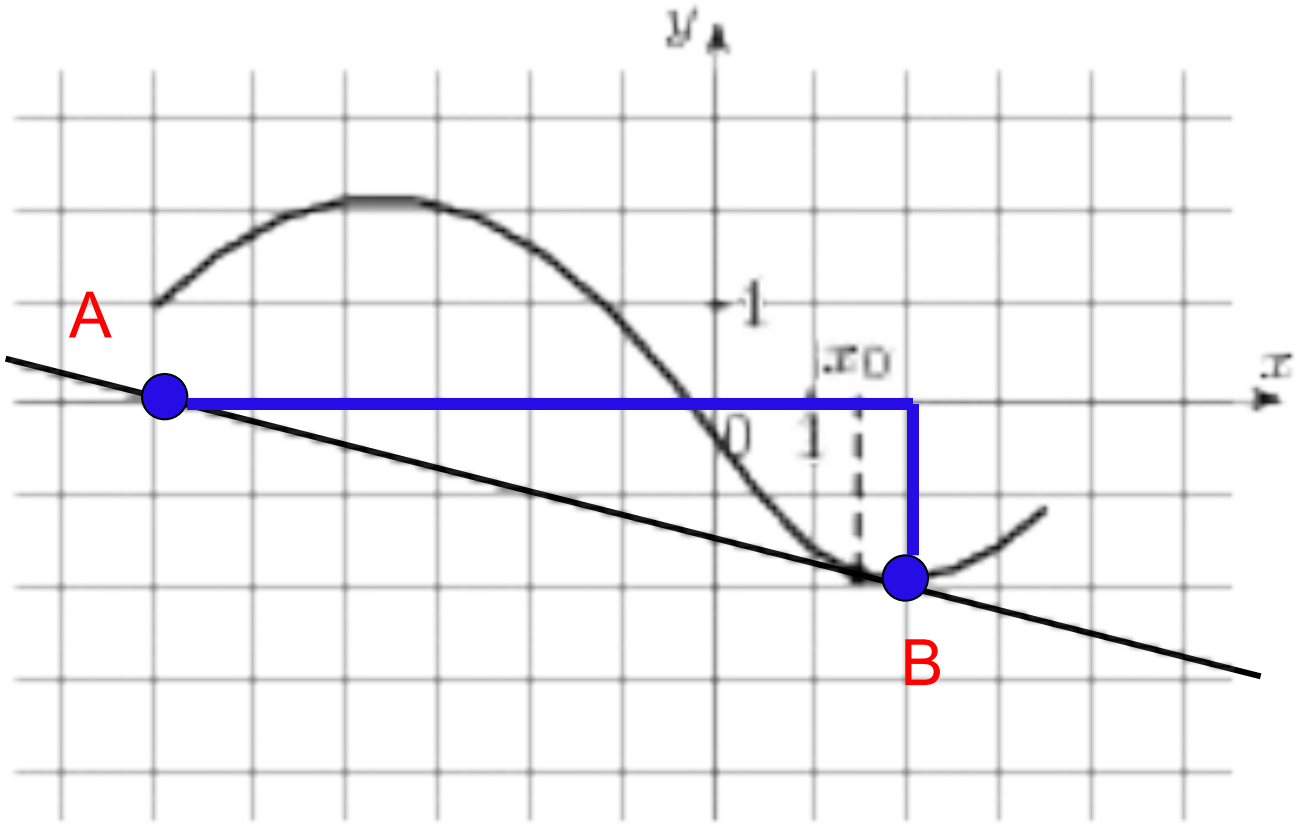

На рисунке изображён график функции $y = f(x)$ и касательная к нему в точке с абсциссой $x_0$. Найдите значение производной функции $f(x)$ в точке $x_0$.

$$-\frac{\text{вертикаль}}{\text{горизонталь}} = \frac{2}{8} = -0{,}25$$

Если А выше В ставим знак «-»

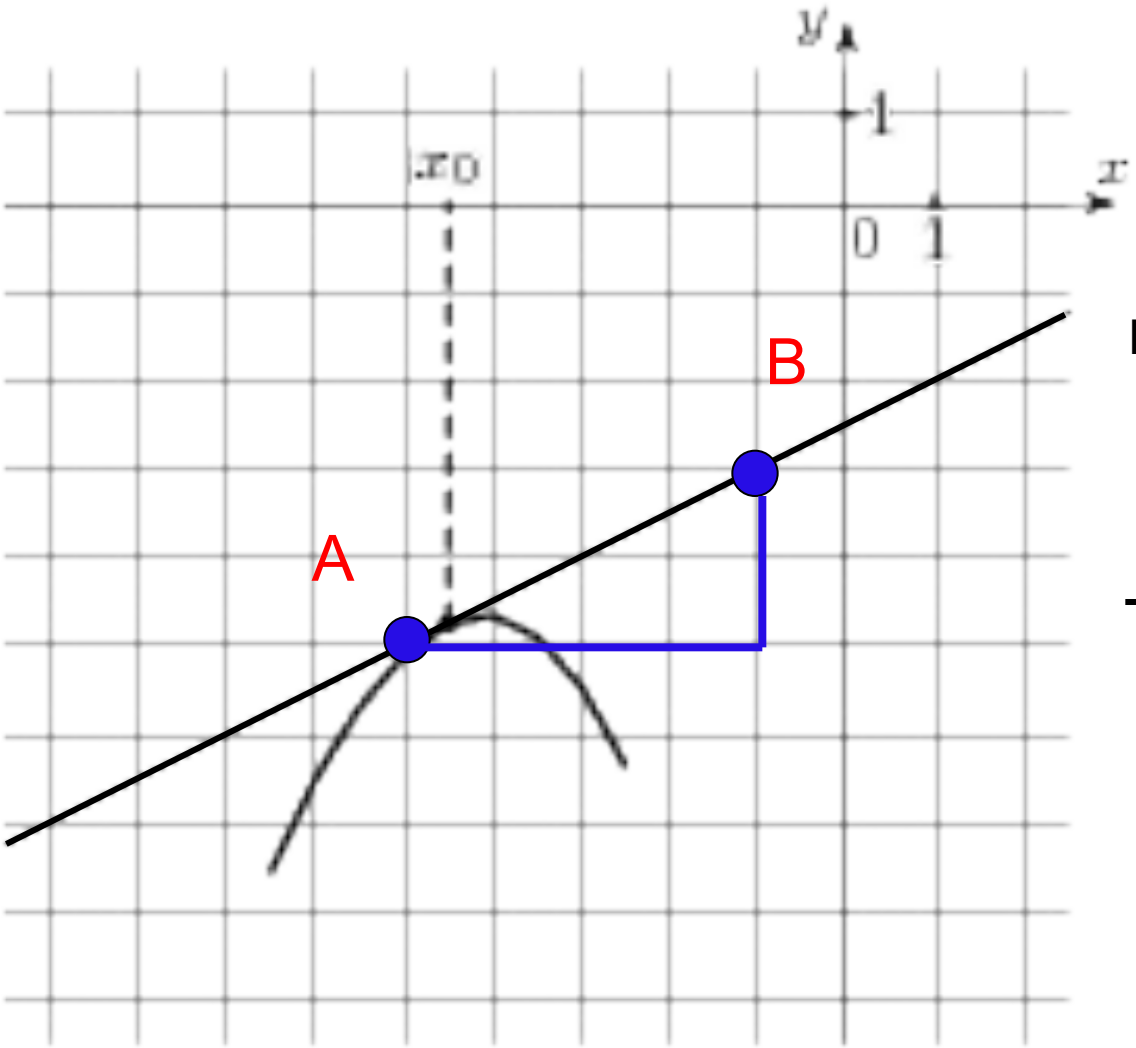

На рисунке изображён график функции $y = f(x)$ и касательная к нему в точке с абсциссой $x_0$.
Найдите значение производной функции $f(x)$ в точке $x_0$.

Если А ниже В
знак «+»

$$\frac{2}{4} = 0{,}5$$