Математика, 3 класс

Учитель Сергеева Н.И.

Задачки на смекалку

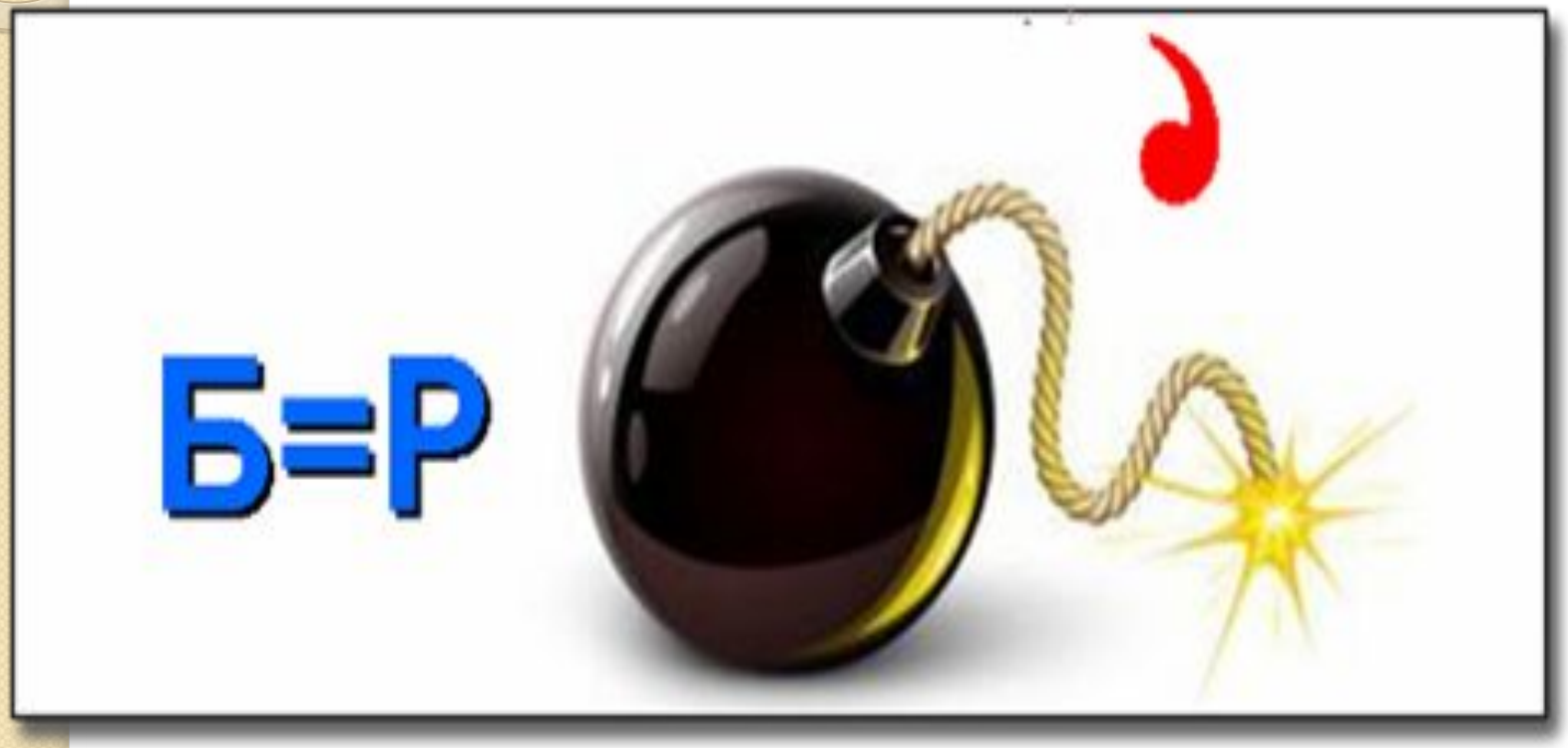

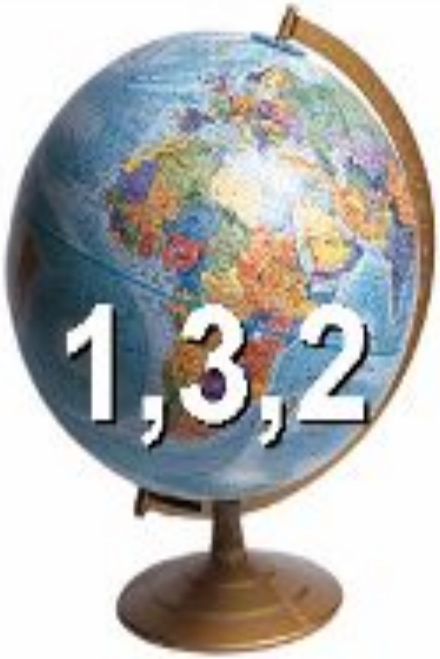

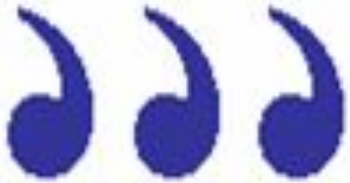

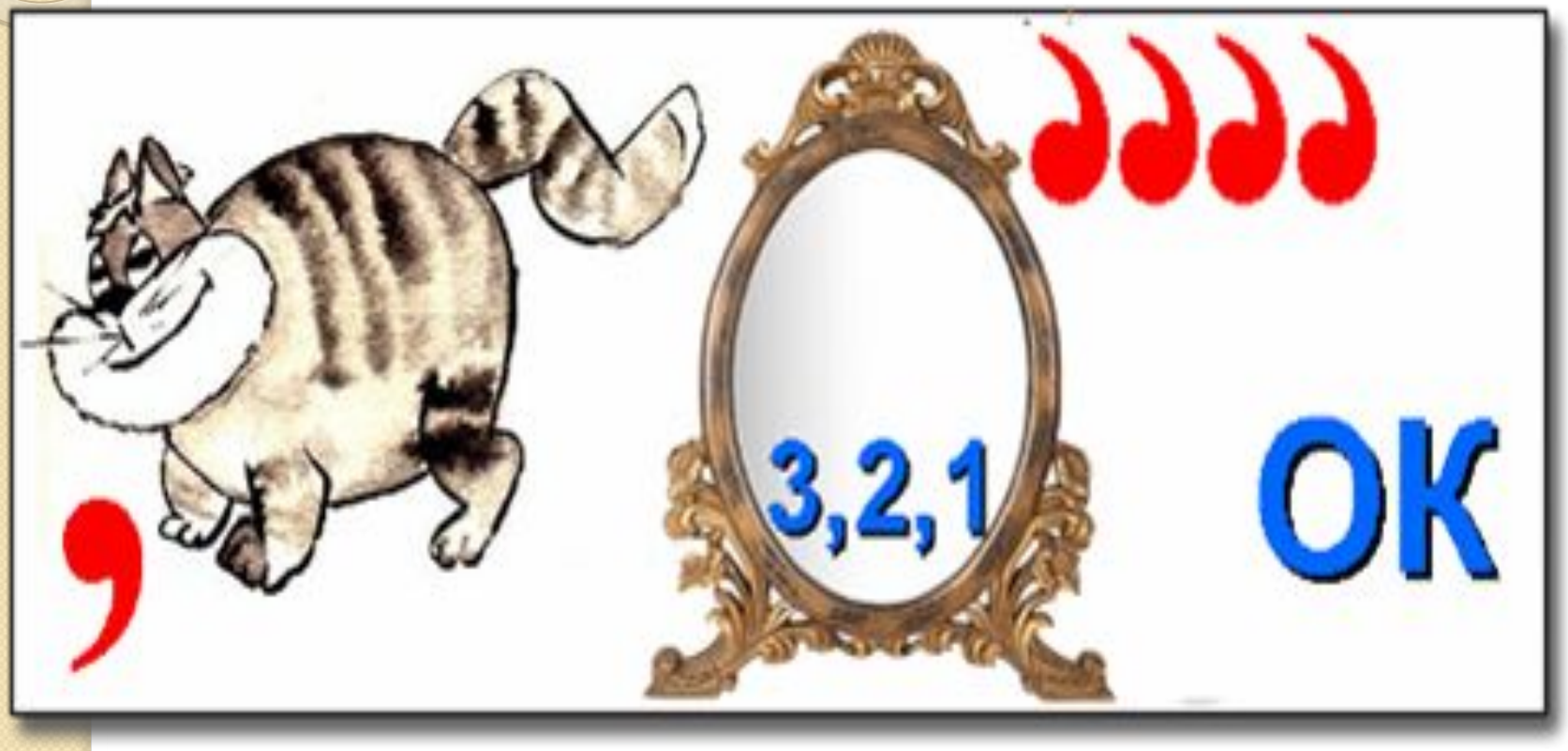

Б=Р

y

3,2,1
OK

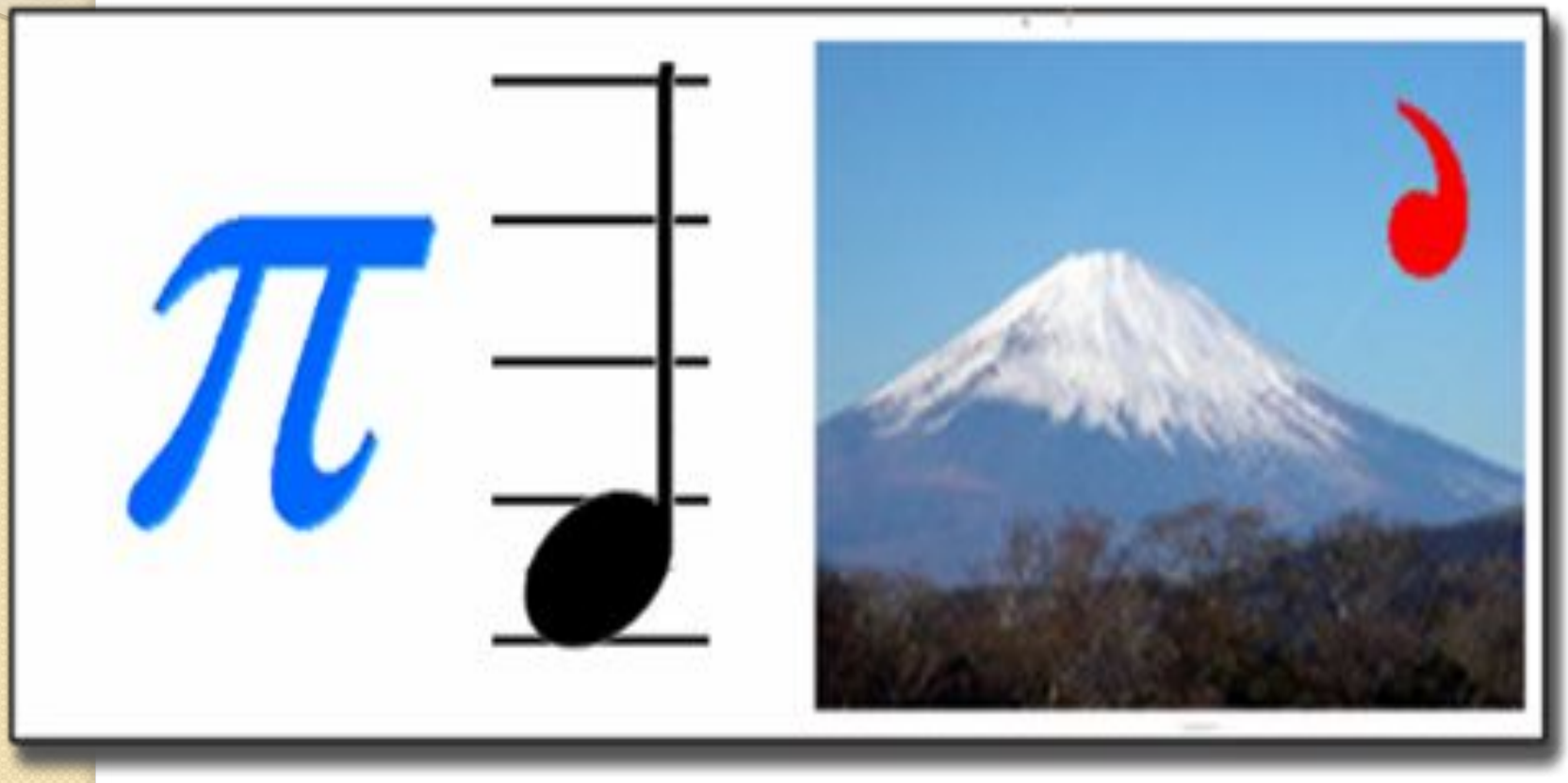

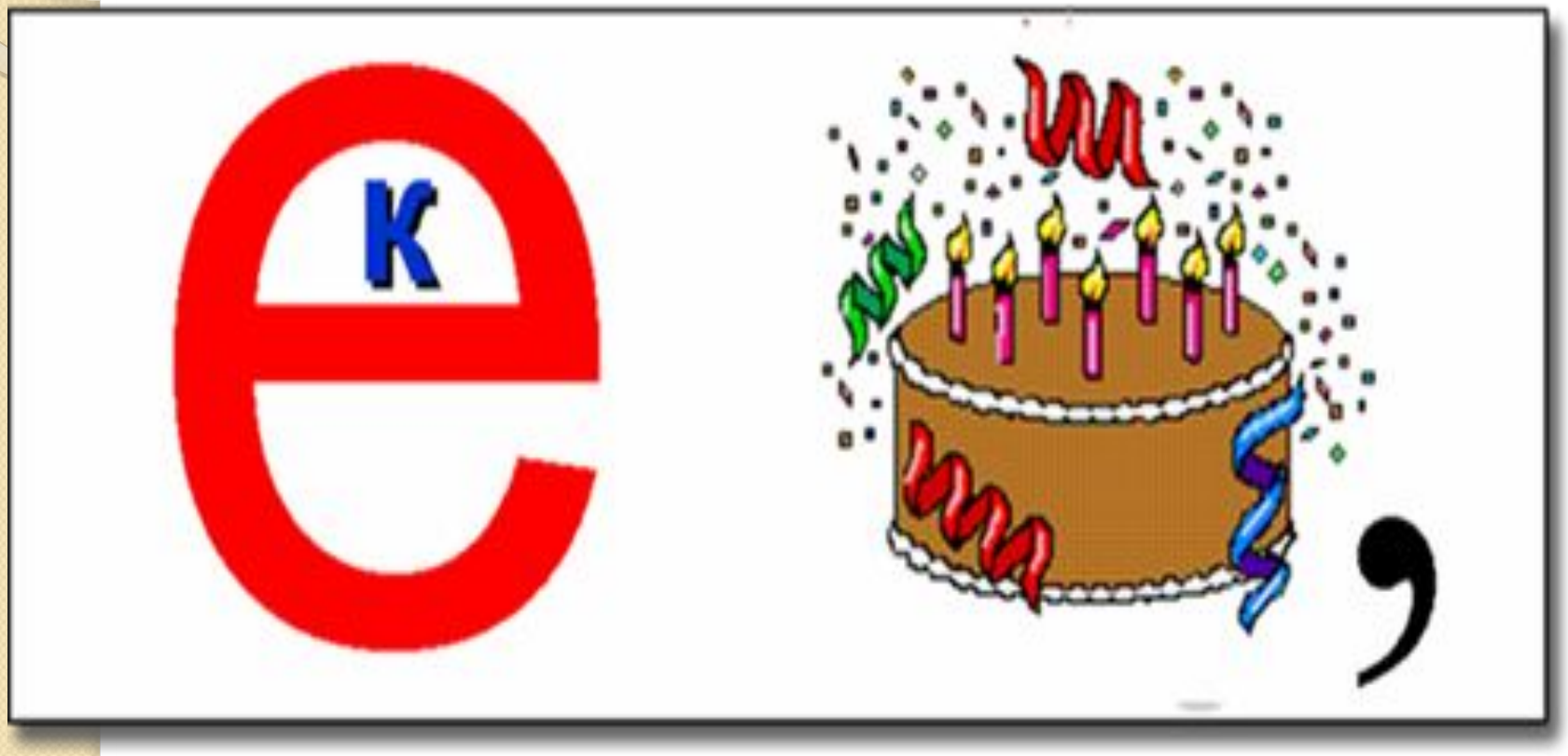
K

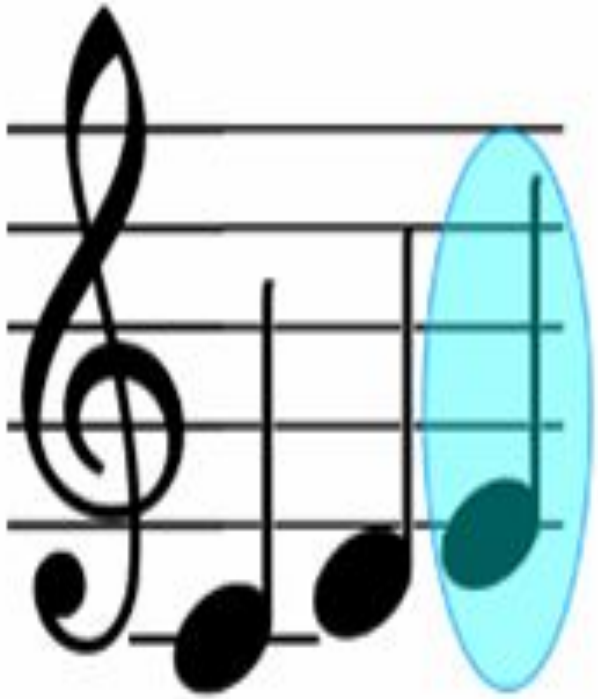

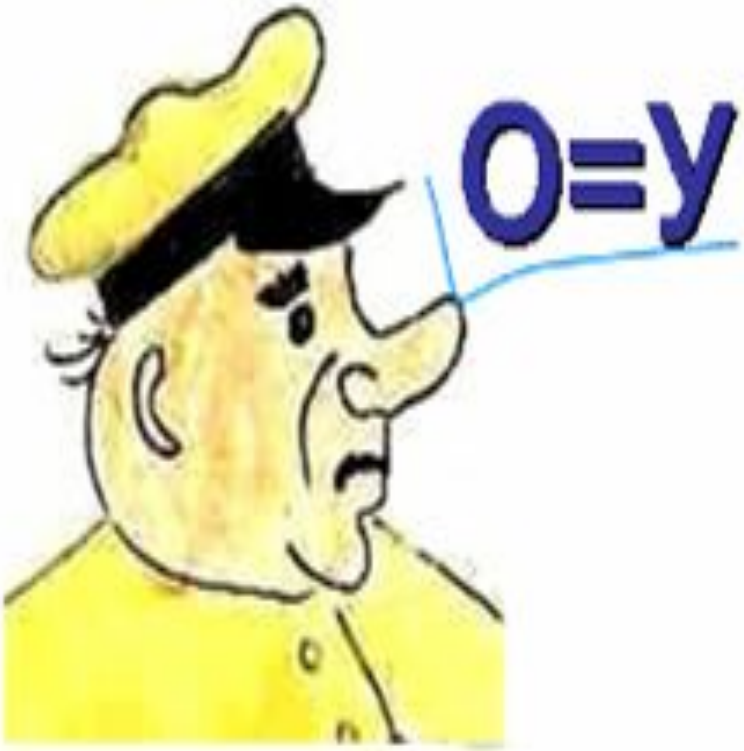
O=y

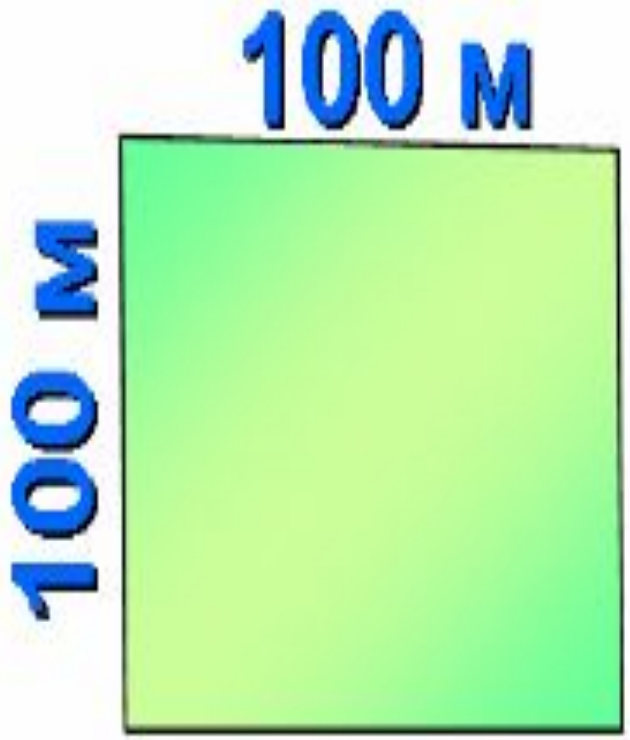
100 м
100 м

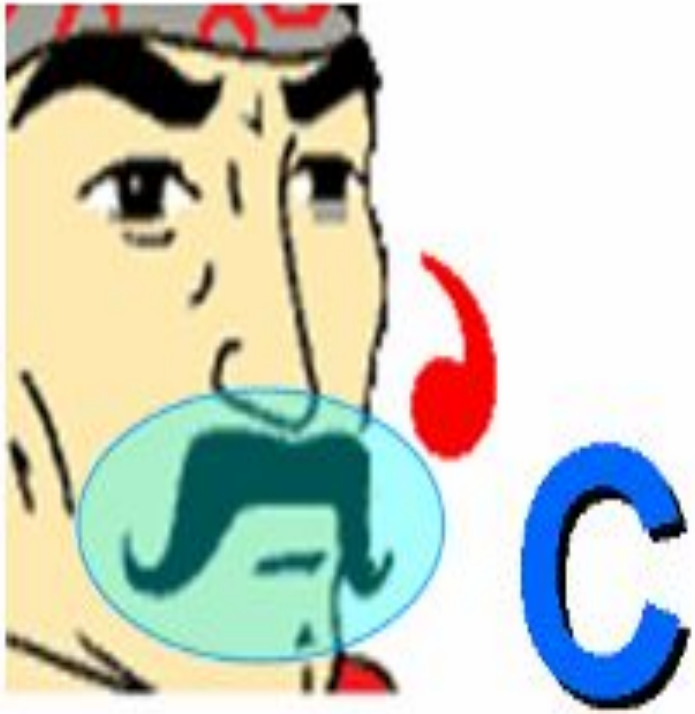
С

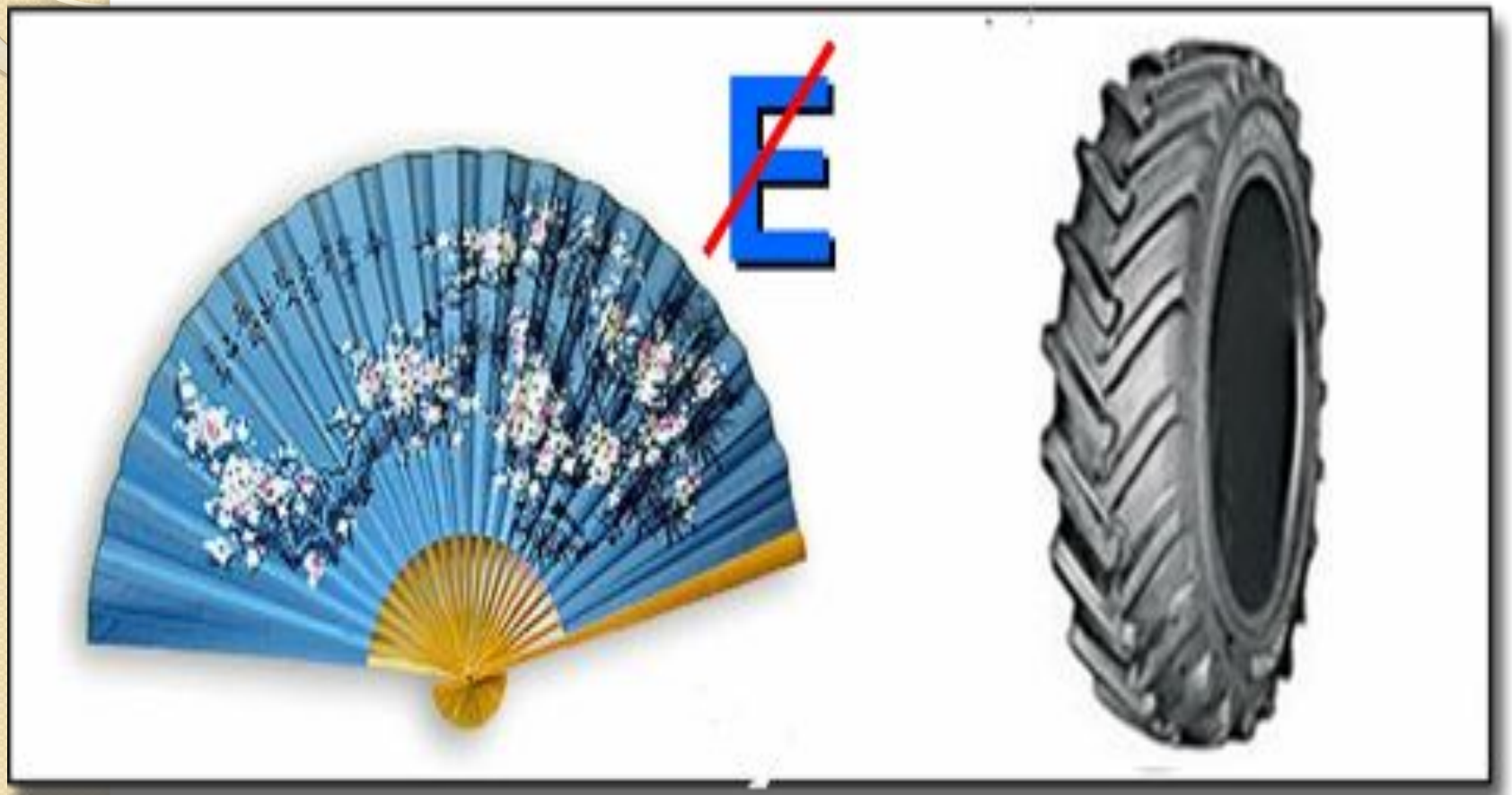
E

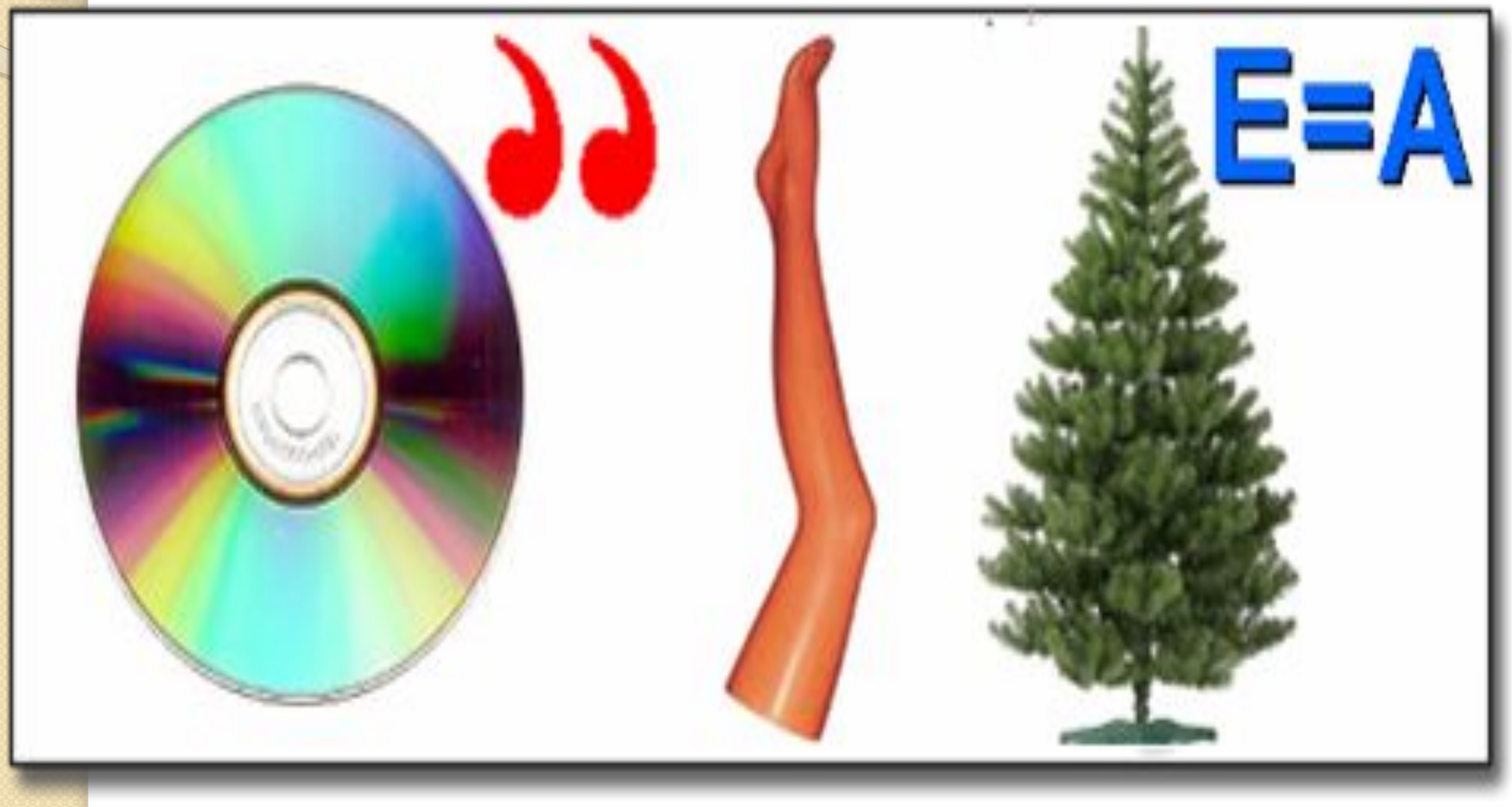
E=A

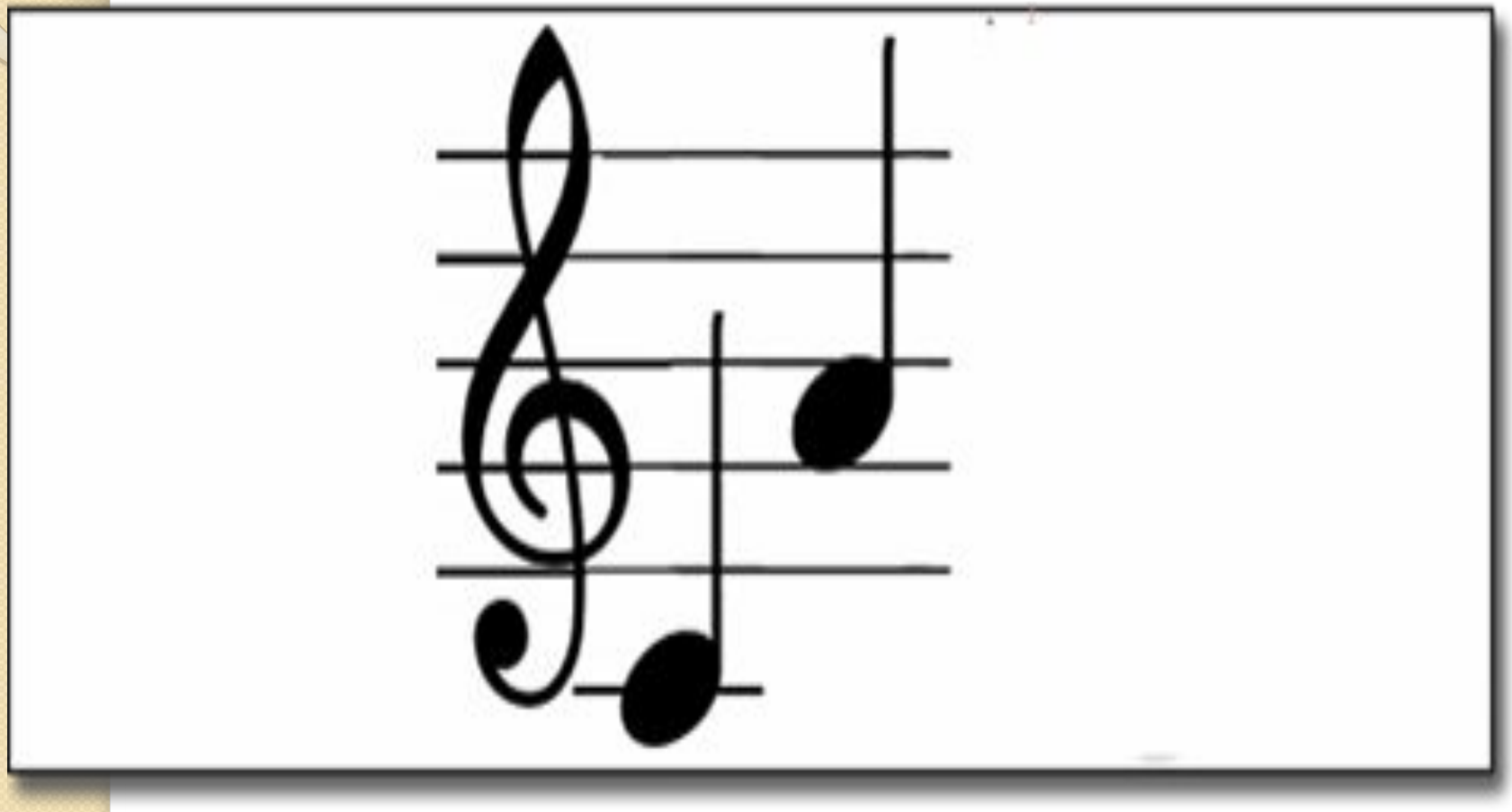

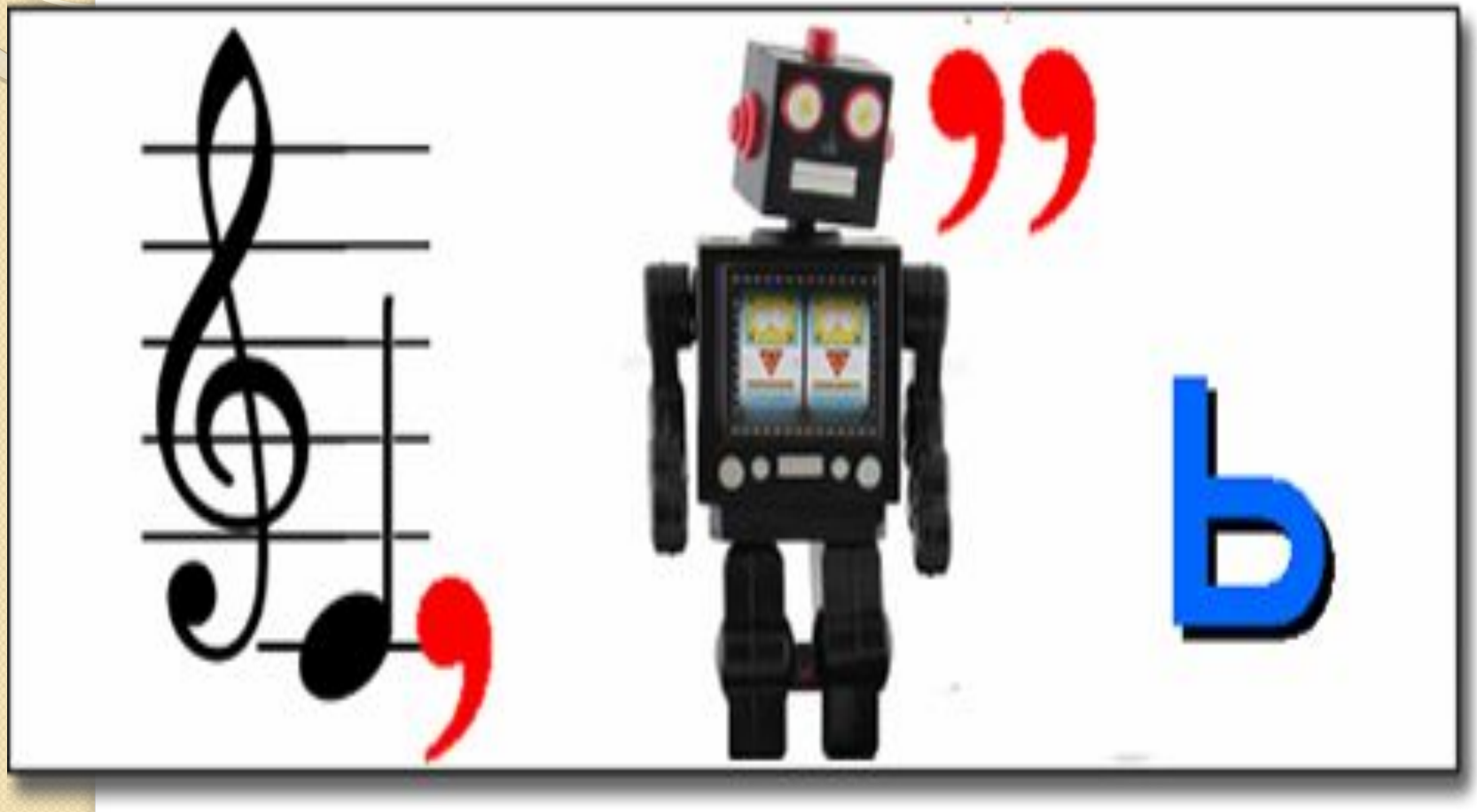
b

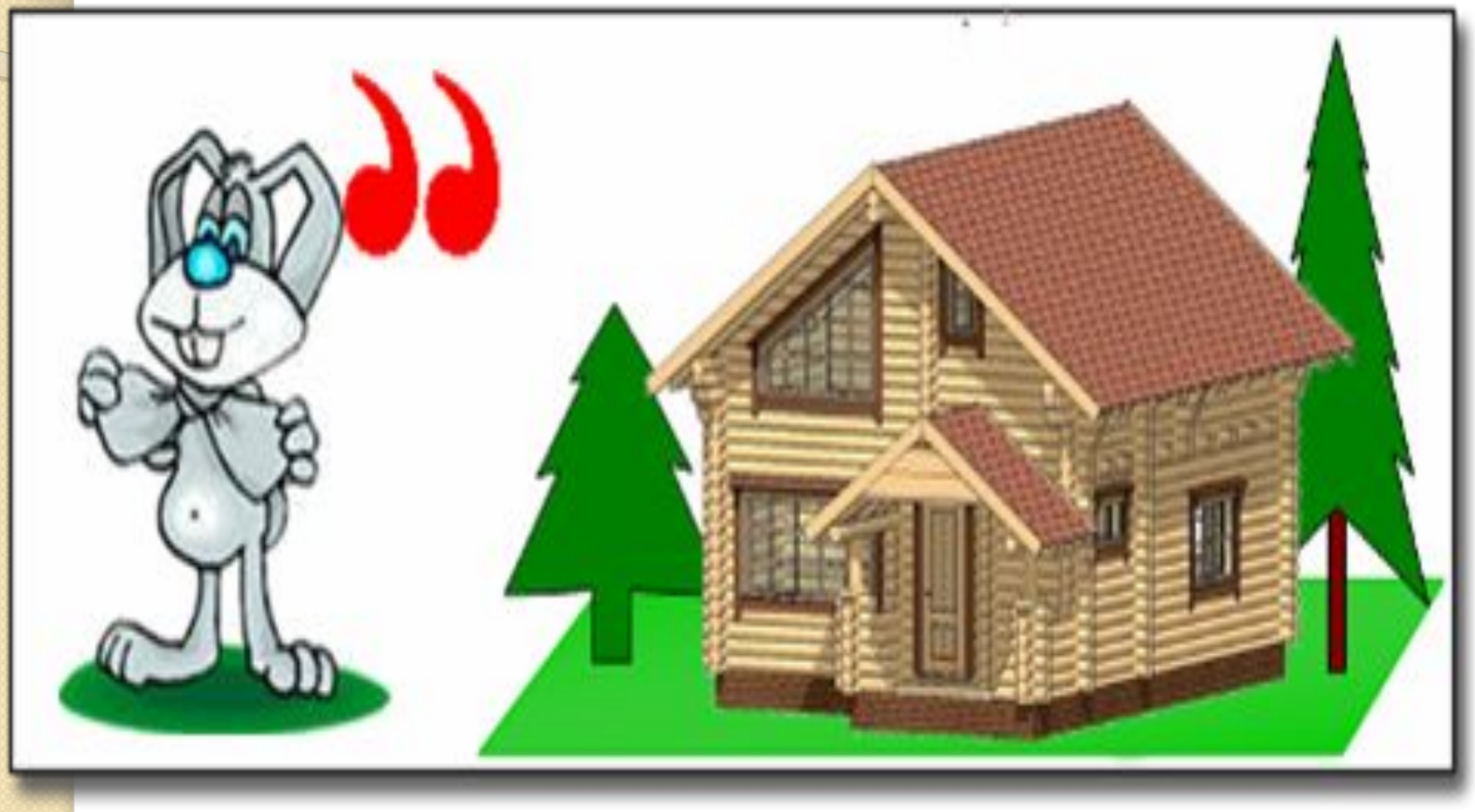

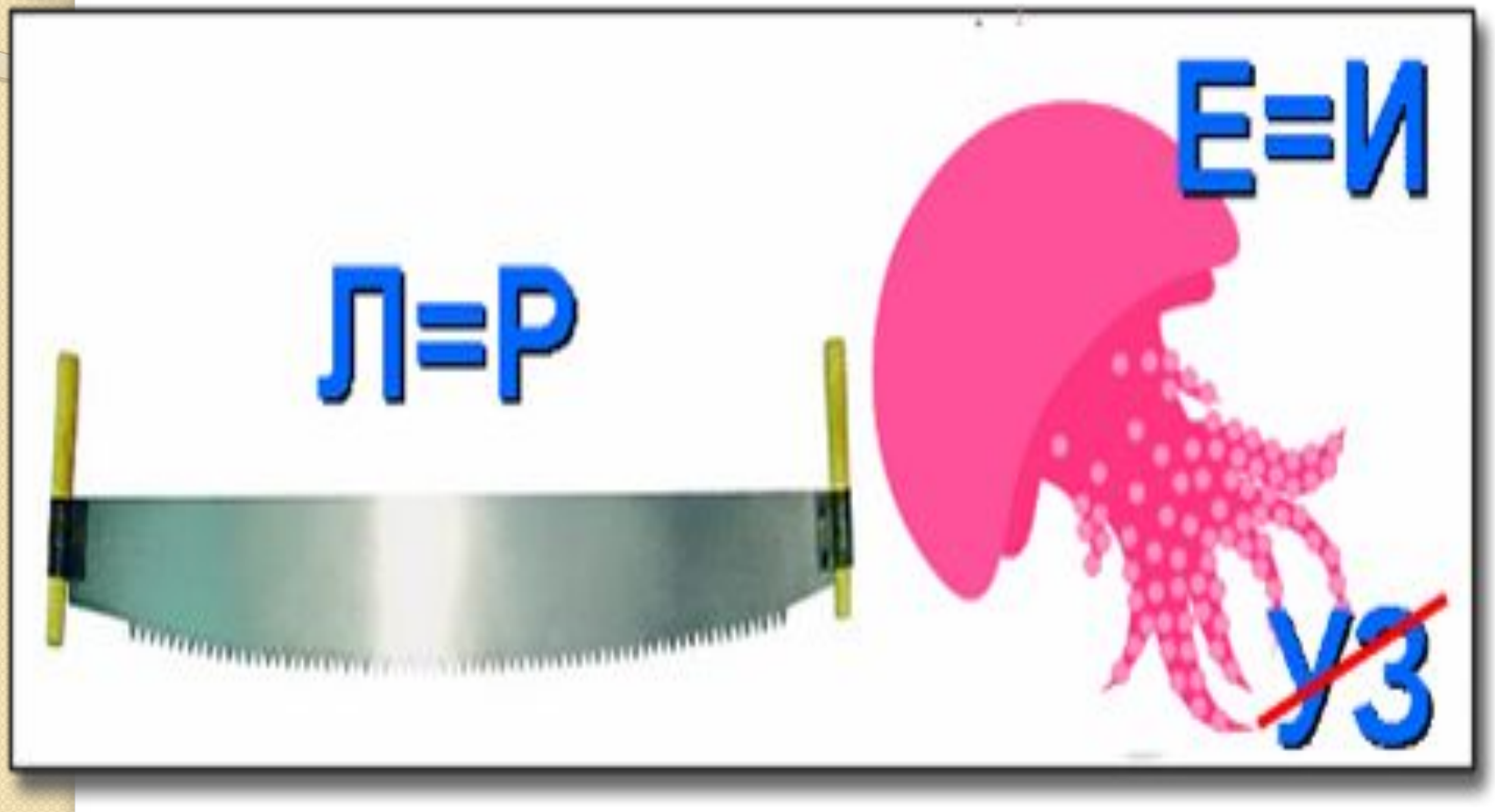
Л=Р
Е=И

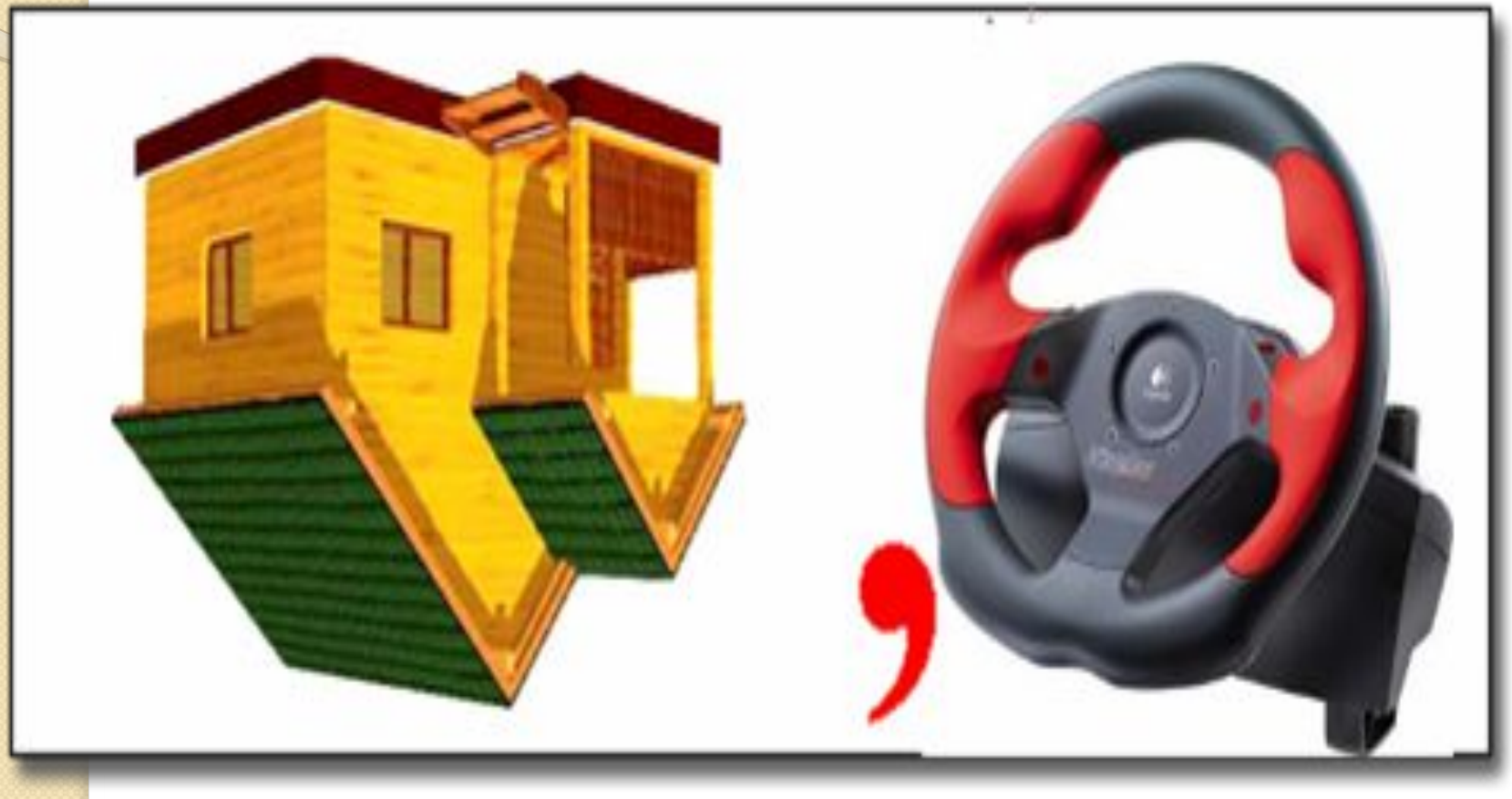

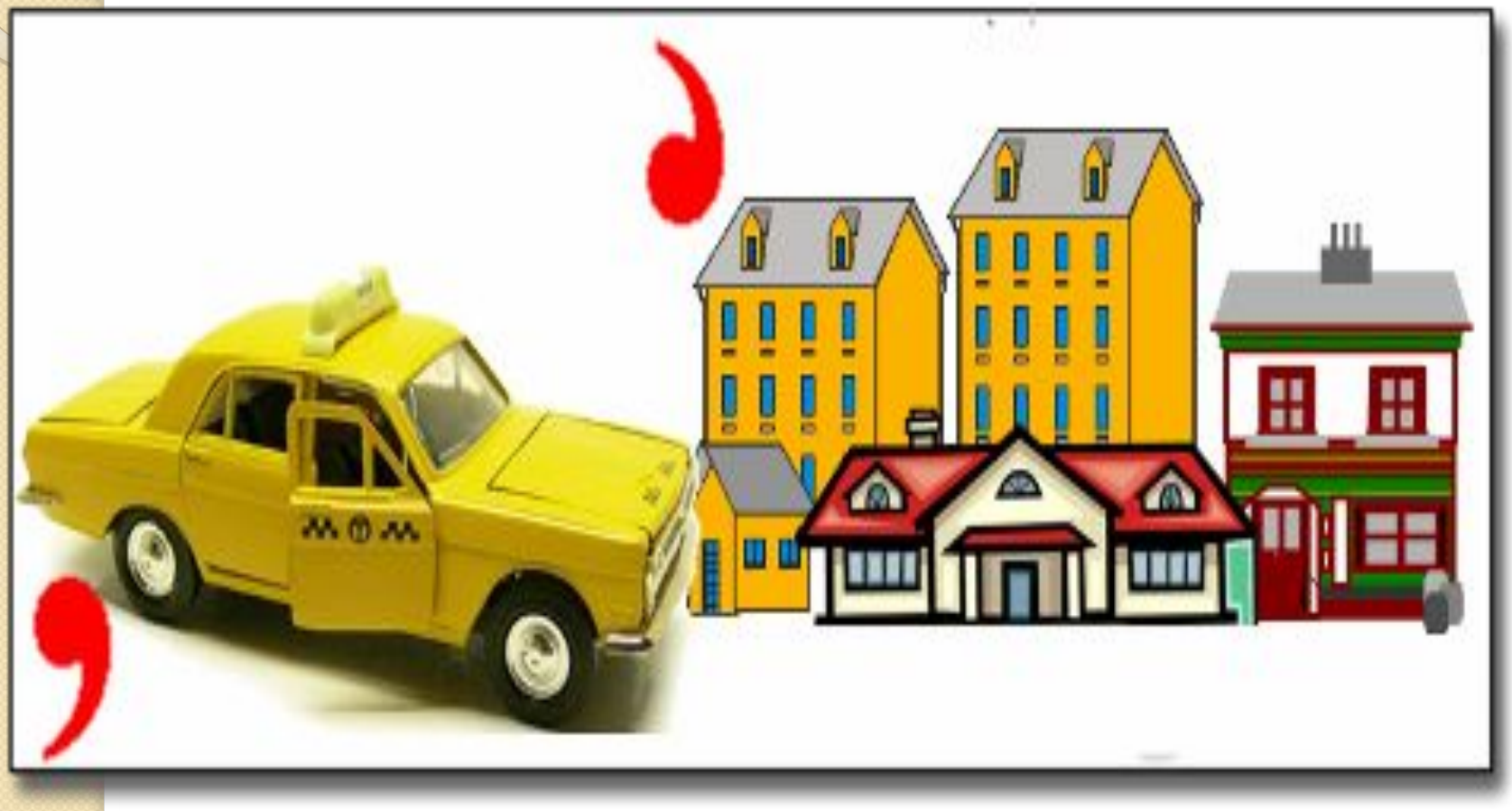

УЗ

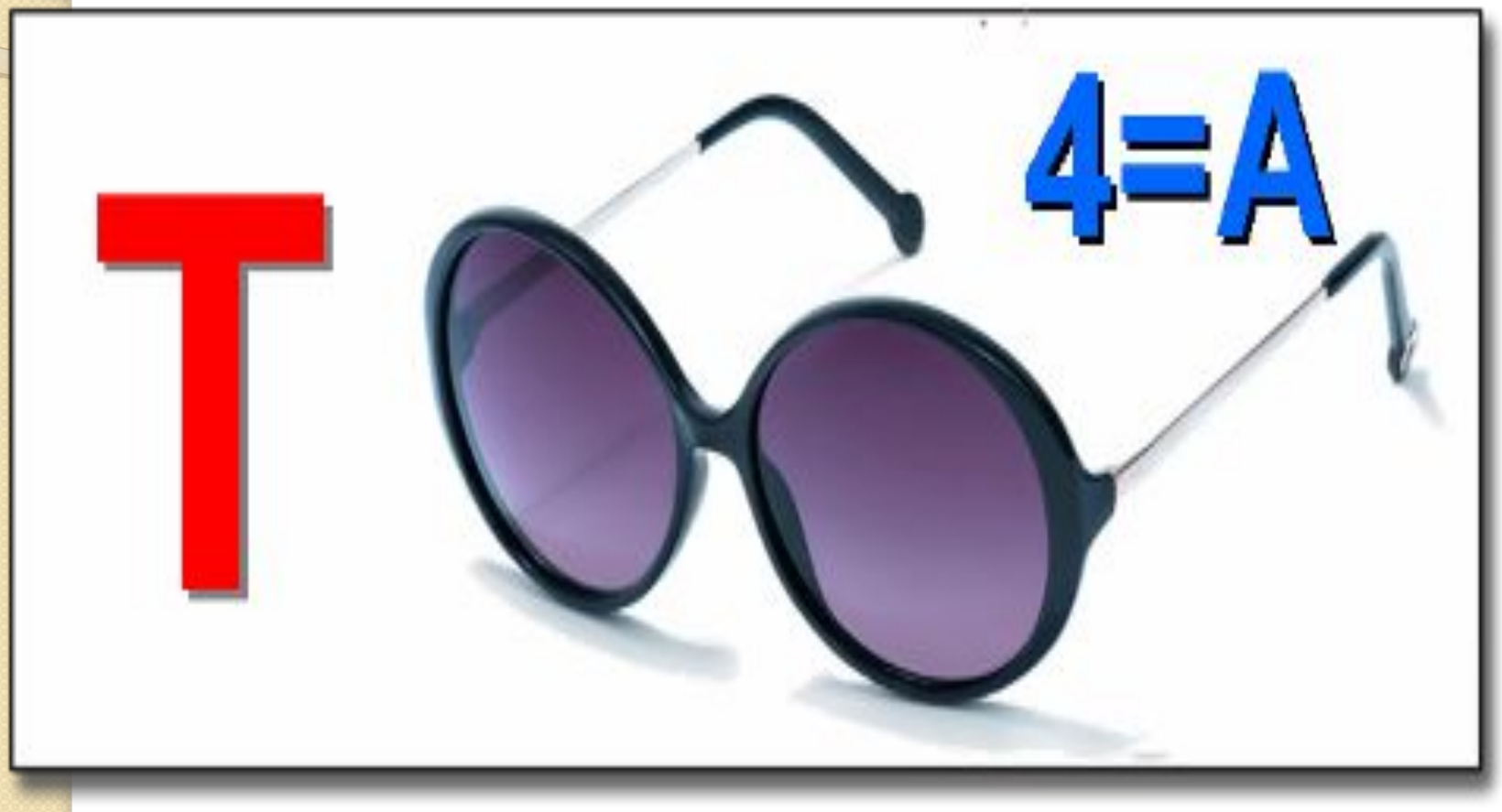
T

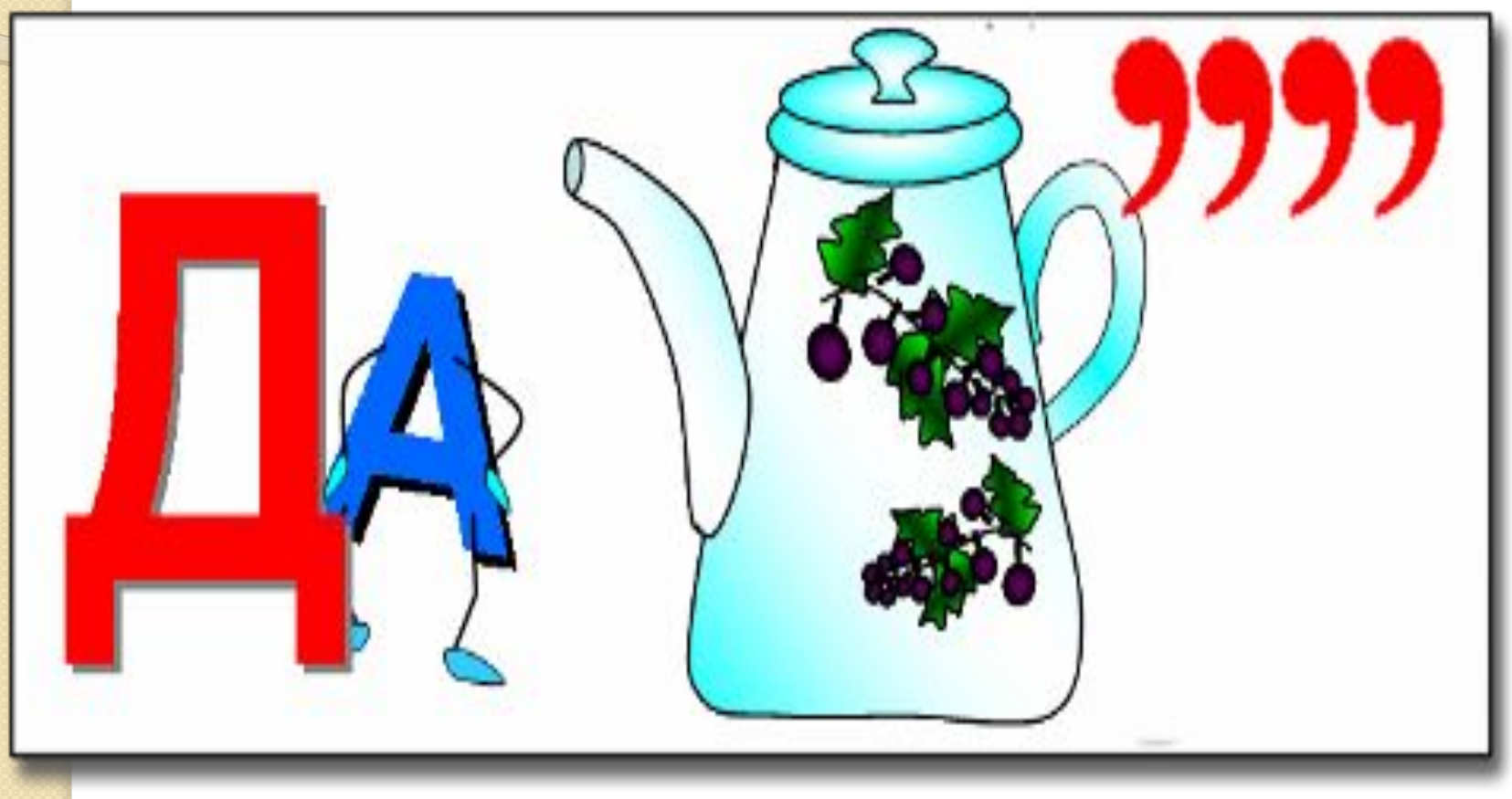

4=A

ДА

Задания на смекалку

Масса петуха, стоящего на двух ногах, 4 кг. Какова будет масса петуха, если он встанет на одну ногу?

Два мальчика играли в шашки 2 ч. Сколько часов играл каждый мальчик?

Пара лошадей пробежала 40км. Сколько километров пробежала каждая лошадь?

У семи братьев по одной сестрице. Сколько всего детей в семье?

Масса дрессированной собачки, когда она стоит на задних лапах, 3кг. Какова будет ее масса, если она встанет на 4 ноги?

Марина и Оля сестры. Марина сказала, что у неё 2 брата, и Оля сказала, что у неё тоже 2 брата. Сколько детей в семье?

Геологи нашли 7 камней. Масса каждого камня: 1кг, 2кг, 3кг,4кг, 5кг, 6кг, 7кг. Эти камни разложили в 4 рюкзака так, что в каждом рюкзаке масса камней оказалась одинаковой. Как это сделать?

У Васи несколько орехов, а у Вити их на 2 больше. Всего орехов у них 6. Сколько орехов у каждого мальчика?

У брата и сестры было вместе 8 конфет. Когда сестра отдала брату 3 конфеты, у них стало поровну. По сколько конфет у них было сначала?

Брат и сестра увидели в вазе орехи и стали думать, как их разделить. Брат сказал: « Если мы возьмем по 3 ореха, то одного нам не хватит». Сколько орехов в вазе?