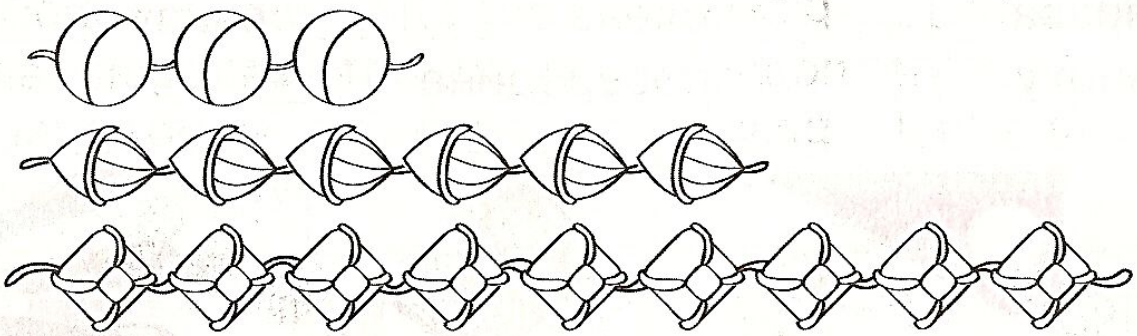

9 Запиши число бусин на нити.

В каком порядке записаны числа? Подчеркни.

В ПОРЯДКЕ УВЕЛИЧЕНИЯ

В ПОРЯДКЕ УМЕНЬШЕНИЯ

Запиши с этими числами 3 неравенства со знаком «меньше».

На сколько бусин на второй нити больше, чем на первой?

На сколько бусин на третьей нити больше, чем на второй?

На сколько бусин на первой нити меньше, чем на третьей?

На средней нити раскрась вторую (слева) и предпоследнюю бусины. На верхней и нижней нитях раскрась средние бусины.

10

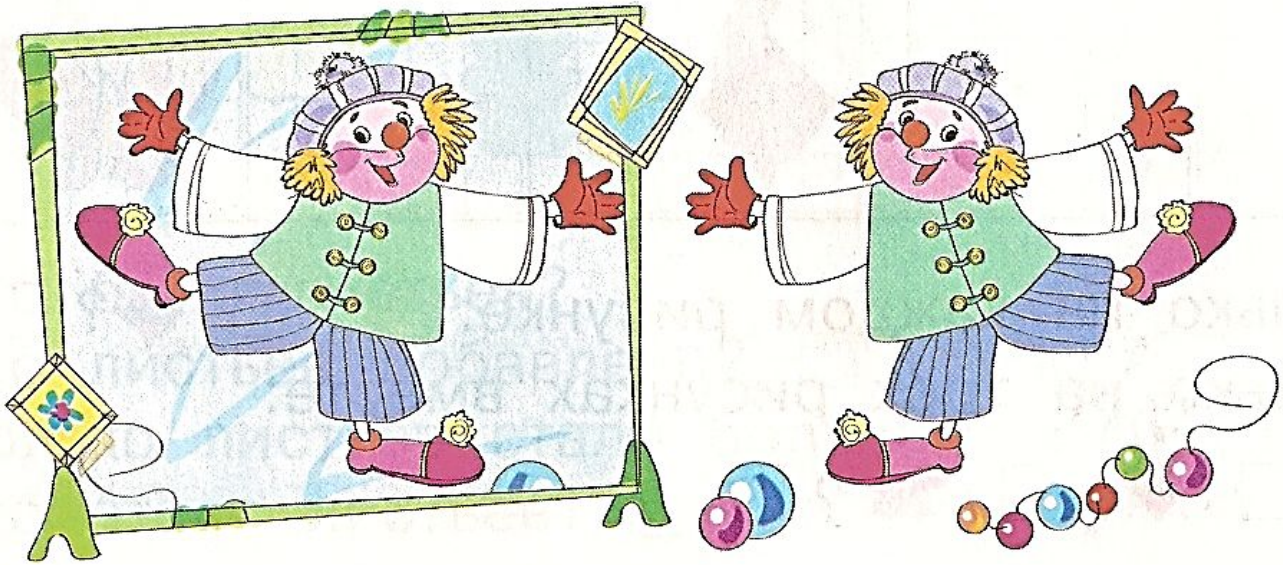

Раскрась левый рукав куртки клоуна и его отражение в зеркале , а правый – .