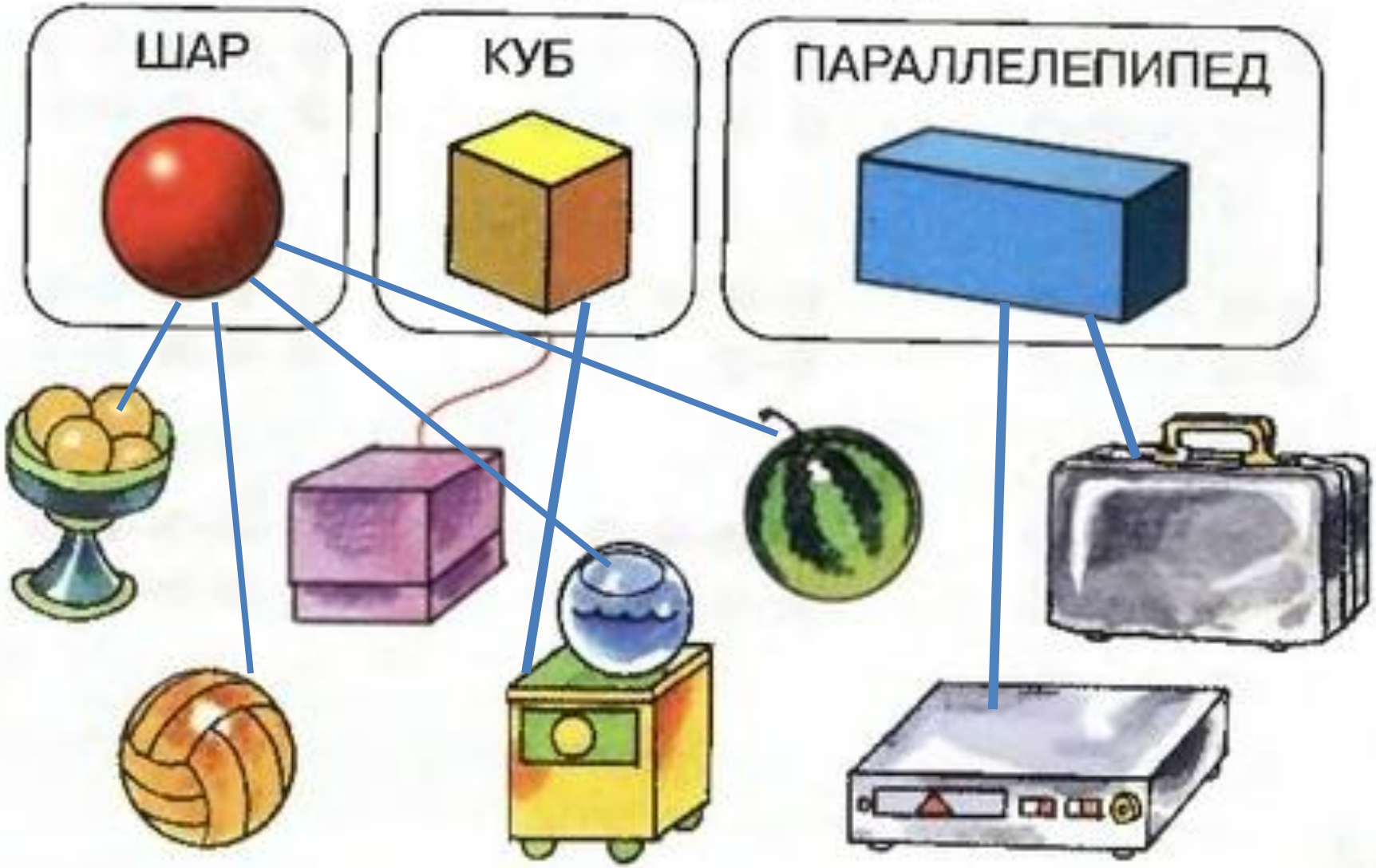

1 Найди предметы, напоминающие по форме шар, куб, параллелепипед, и проведи линии.

2

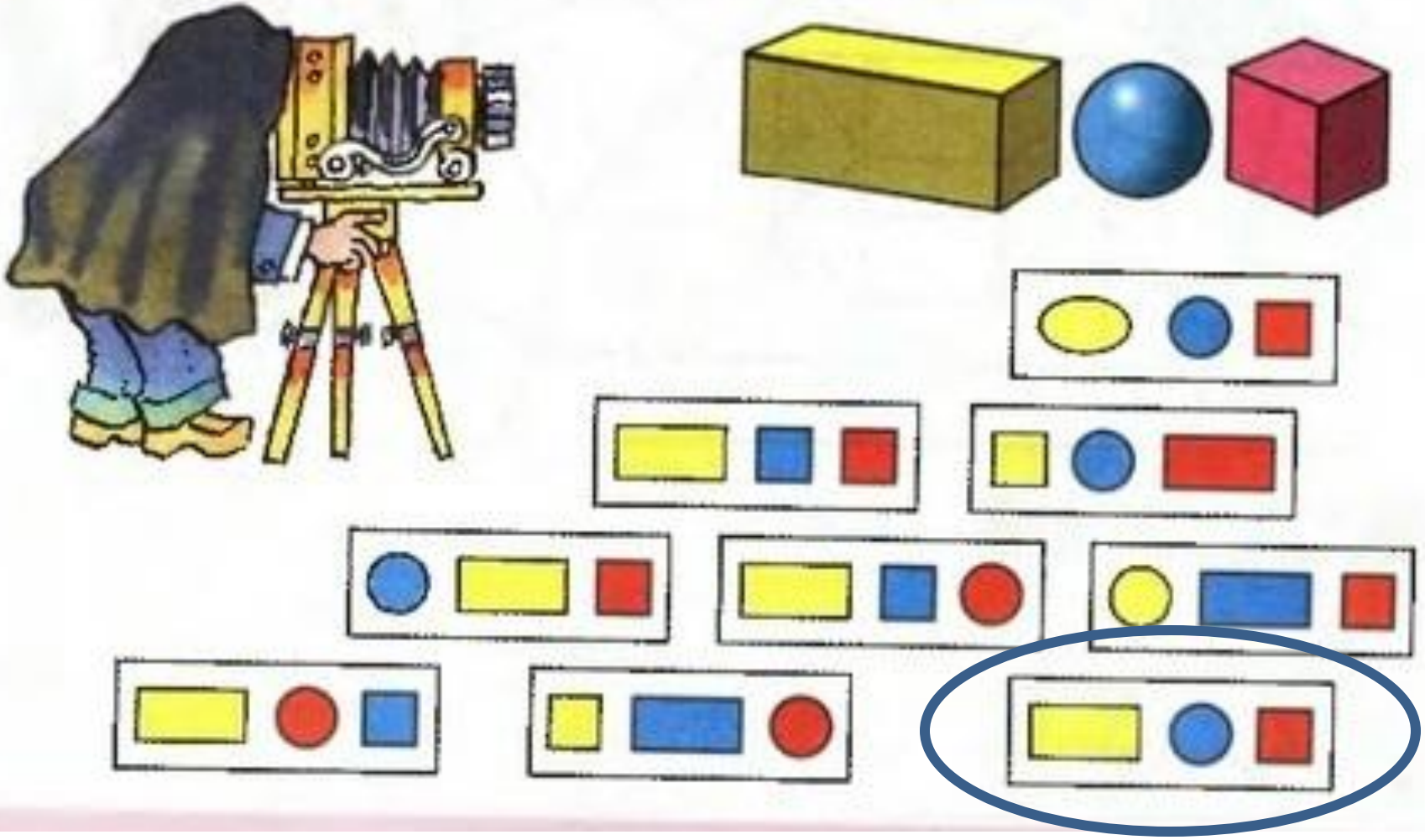

Шар, куб и параллелепипед сфотографировались. Найди правильную фотографию.

3

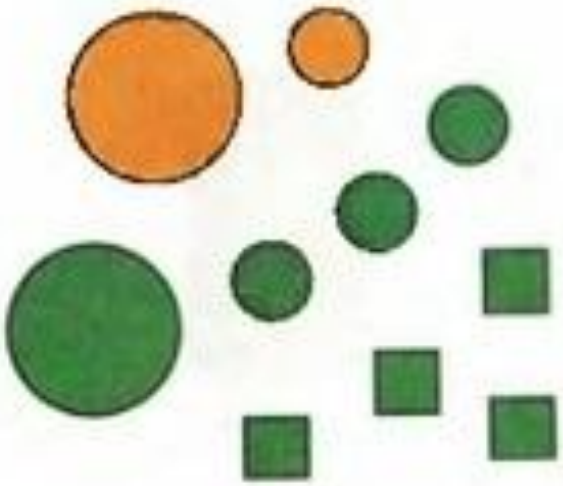

На какие группы можно разбить эти фигуры? Разбей на группы по цвету и запиши все возможные равенства.

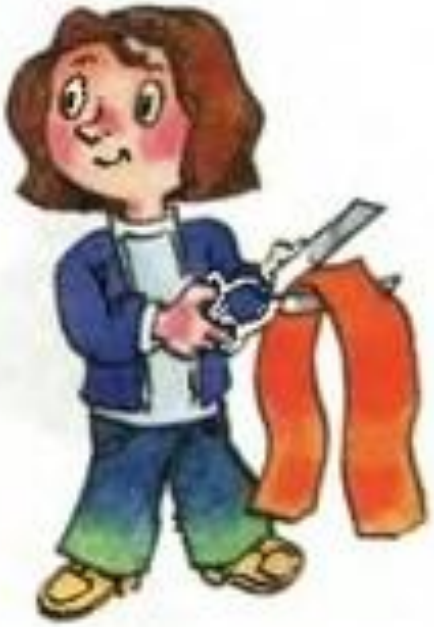

$2 + 8 = \boxed{10}$

$\boxed{8} + \boxed{2} = \boxed{10}$

$10 - 2 = \boxed{8}$

$\boxed{10} - \boxed{8} = \boxed{2}$

4

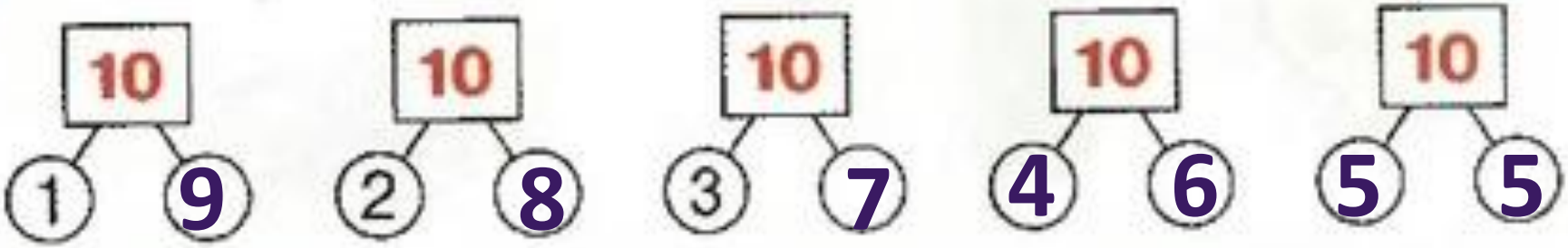

Разбей число 10 на части разными способами.

5

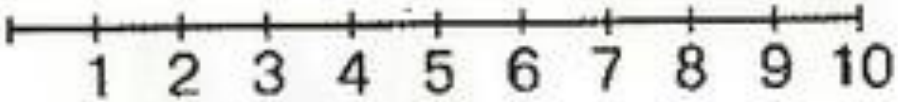

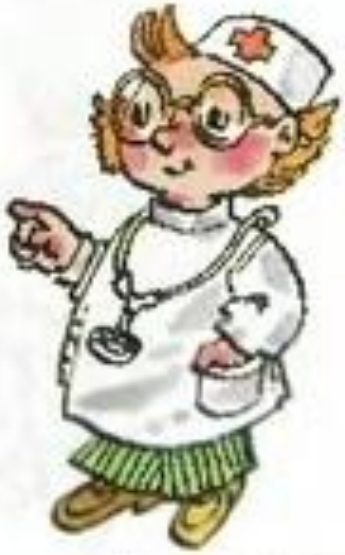

* Запиши ответ и проверь с помощью числового отрезка.

10 – 3 = 7

9 + 1 – 2 = 8

6 + 4 = 10

10 – 5 + 3 = 8

1

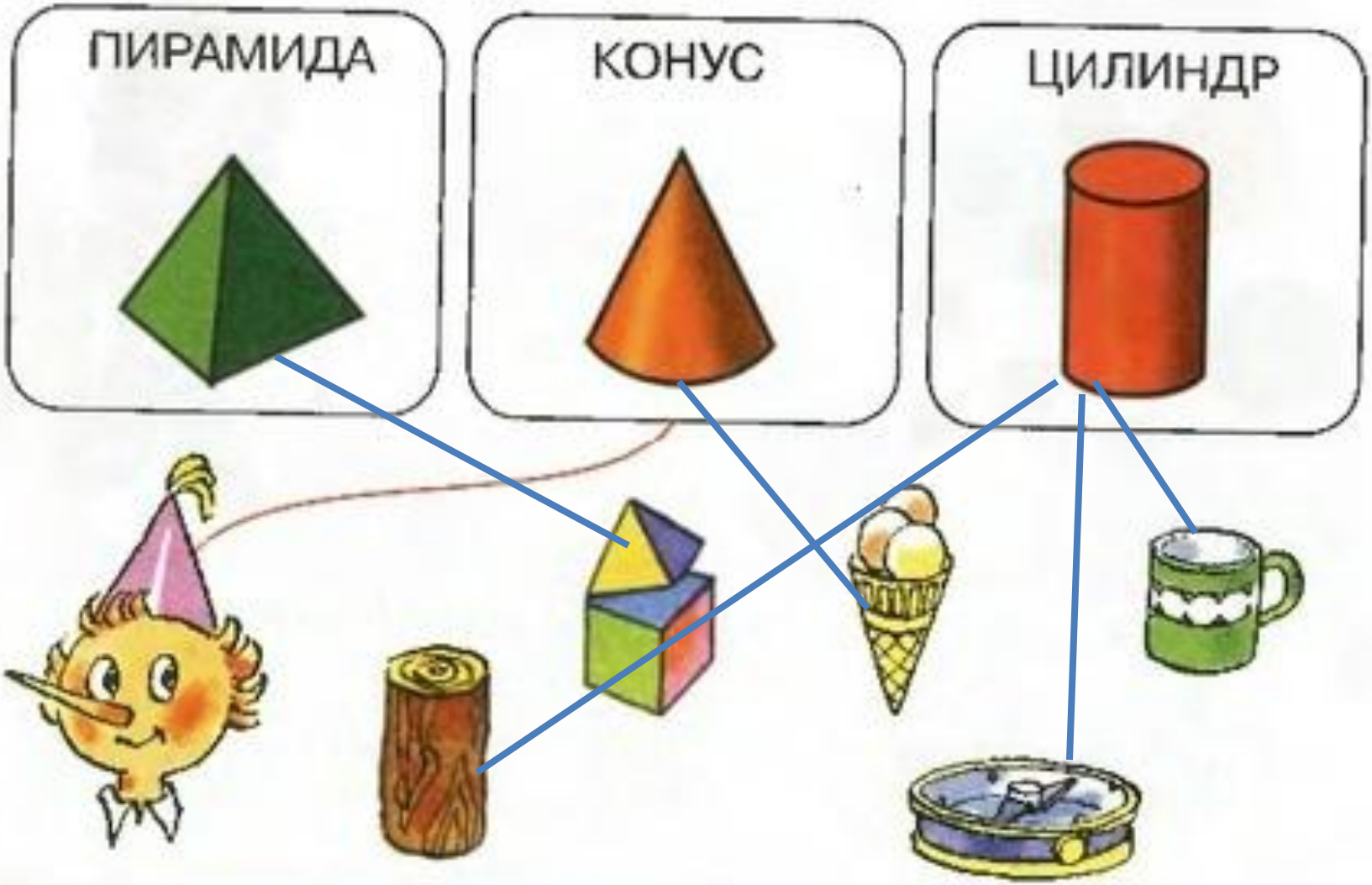

Найди предметы, напоминающие по форме пирамиду, конус, цилиндр, и проведи линии.

2 Найди правильную фотографию цилиндра, конуса и пирамиды.

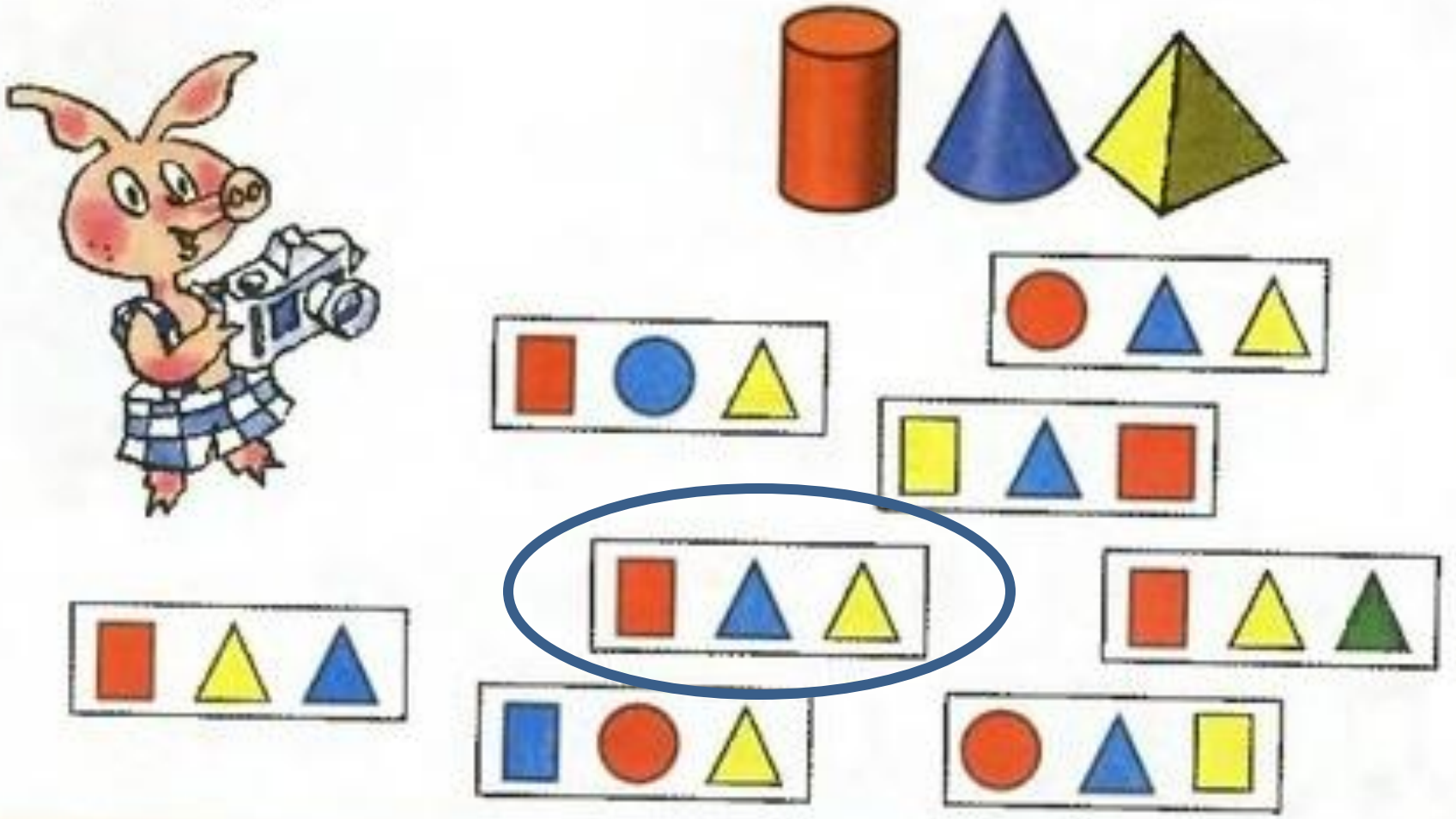

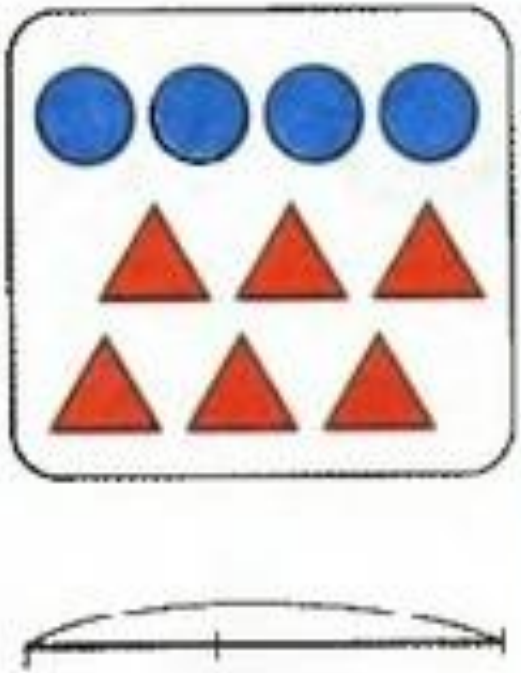

4 + 6 = 10

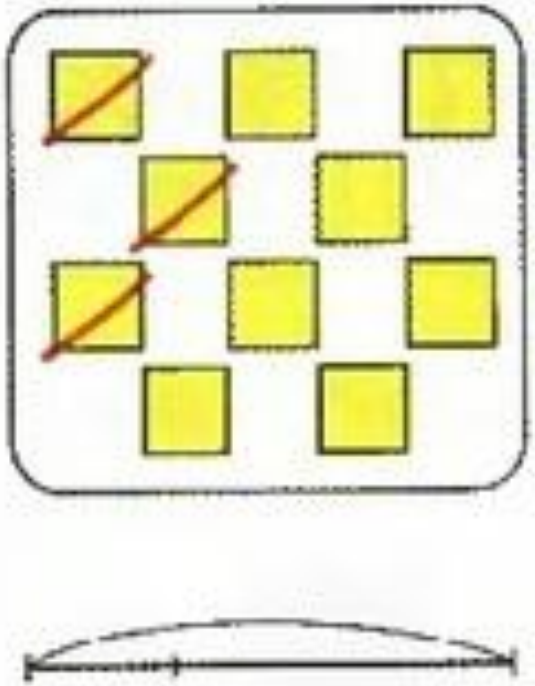

10 − 3 = 7

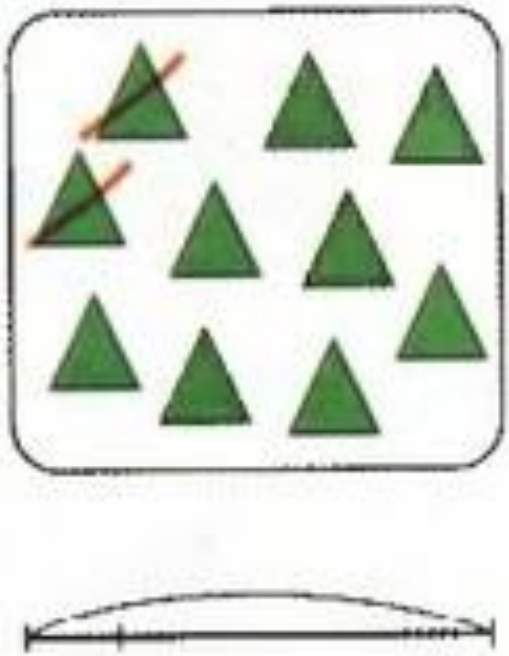

10 − 2 = 8

4 * Что неизвестно в каждом равенстве – часть или целое? Вставь пропущенные числа и проверь по числовому отрезку.

$9 + \boxed{1} = 10$

$10 - \boxed{3} = 7$

$\boxed{5} + 5 = 10$

$\boxed{10} - 8 = 2$

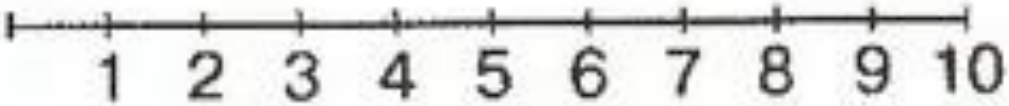

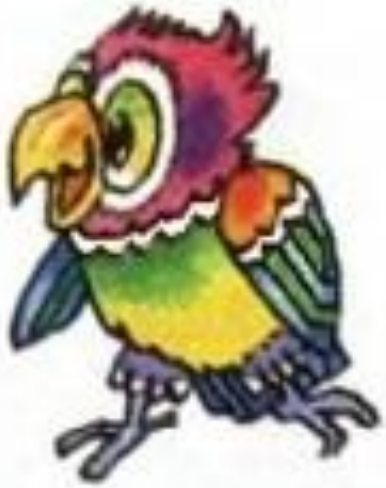

5

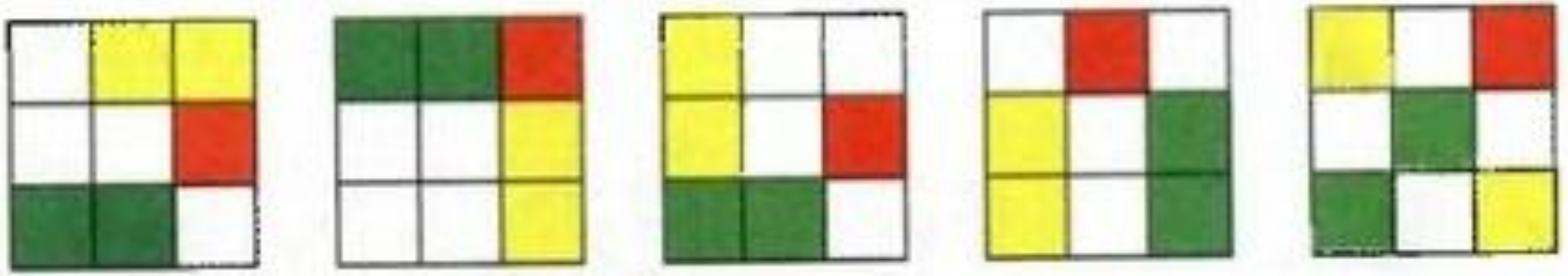

Есть ли здесь одинаковые коврики? Что в них похожего? Чем они отличаются? Нарисуй на клетчатой бумаге такие же коврики.