ЗАДАНИЯ ПО МАТЕМАТИКЕ ДЛЯ 1 КЛАССА С ИСПОЛЬЗОВАНИЕМ ПРИЕМОВ СРАВНЕНИЯ И КЛАССИФИКАЦИИ

ЗАДАНИЕ:1

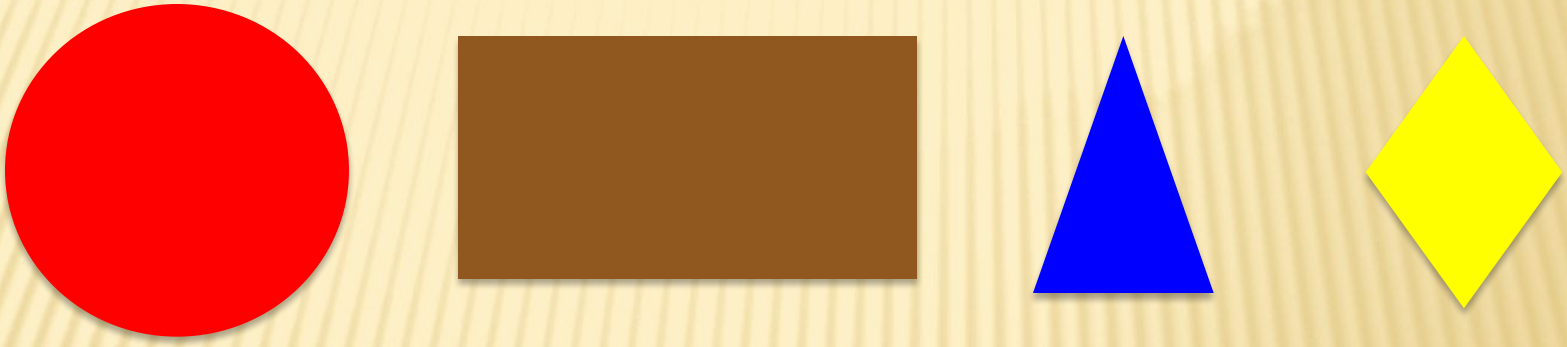

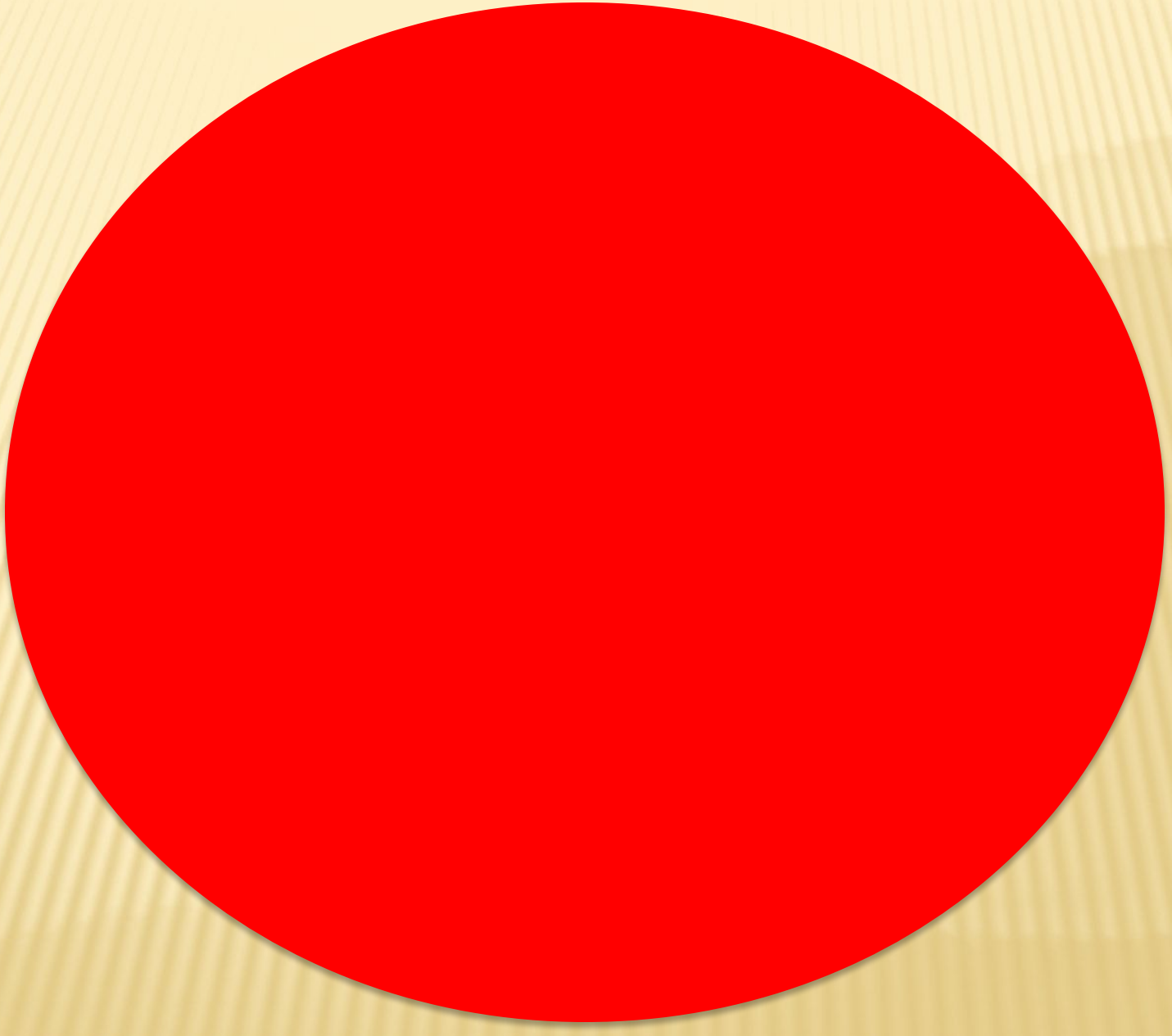

- *В этом задании необходимо посмотреть на геометрические фигуры и найти лишнюю.*

ЗАДАНИЕ:2

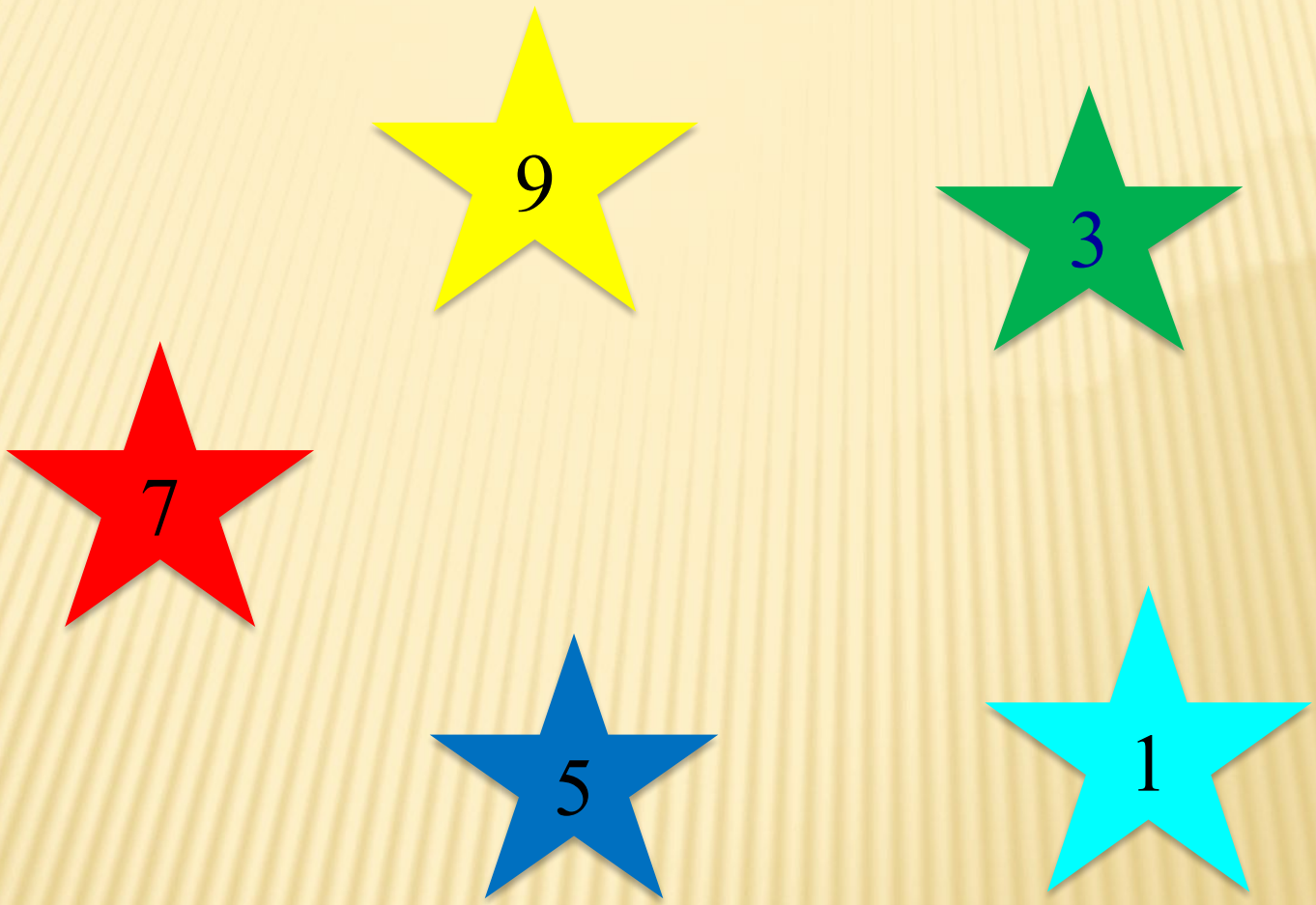

- *Расставь звездочки так, чтобы находящиеся в них цифры располагались в порядке возрастания.*

9
3
7
5
1

1 3 5 7 9

ЗАДАНИЕ:3

- *Правильно расставь кружки с ответами*

ПОСТАВЬ ЗНАКИ :

=

7 4

>

2 8

<

4 4

ПОСТАВЬ ЗНАКИ :

7 > 4

2 < 8

4 = 4

ЗАДАНИЕ:4

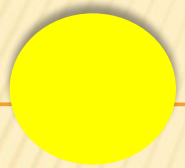

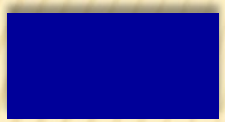

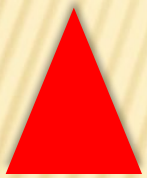

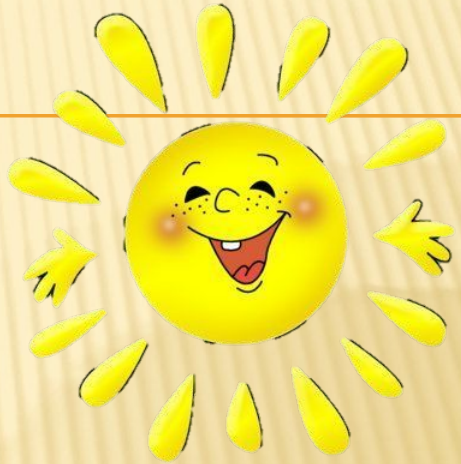

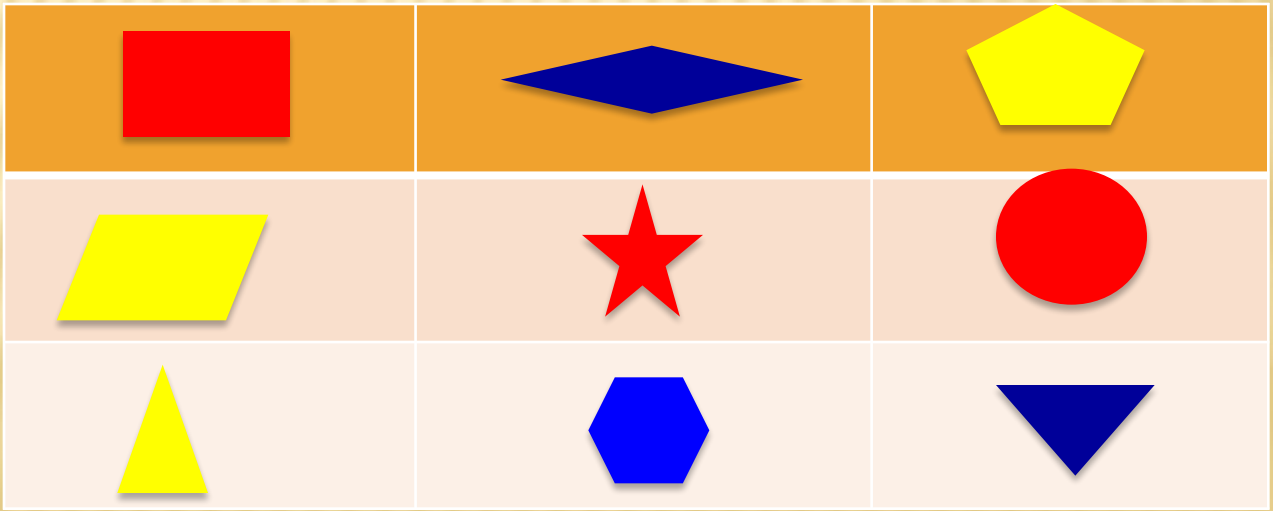

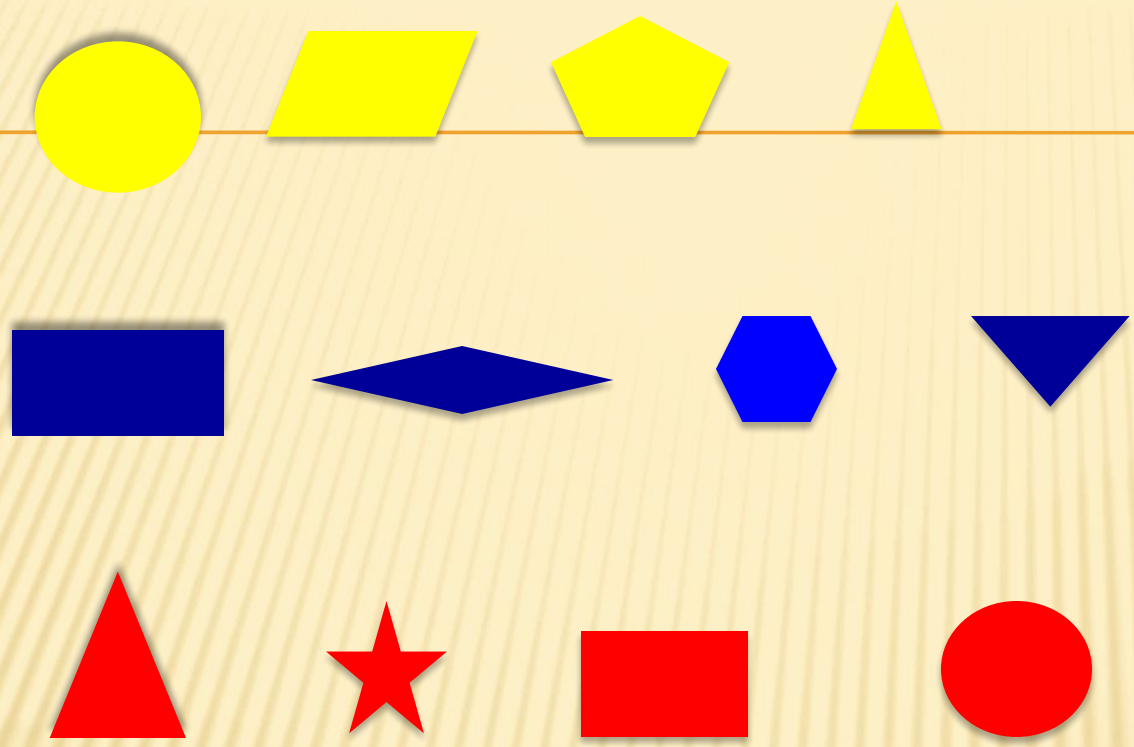

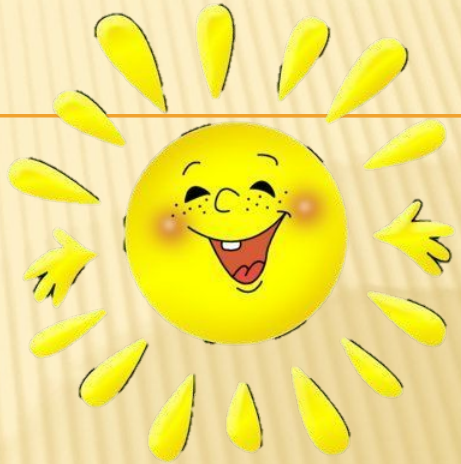

- *Продолжи ряды одинаковыми по цвету фигурами*

ЗАДАНИЕ: 5

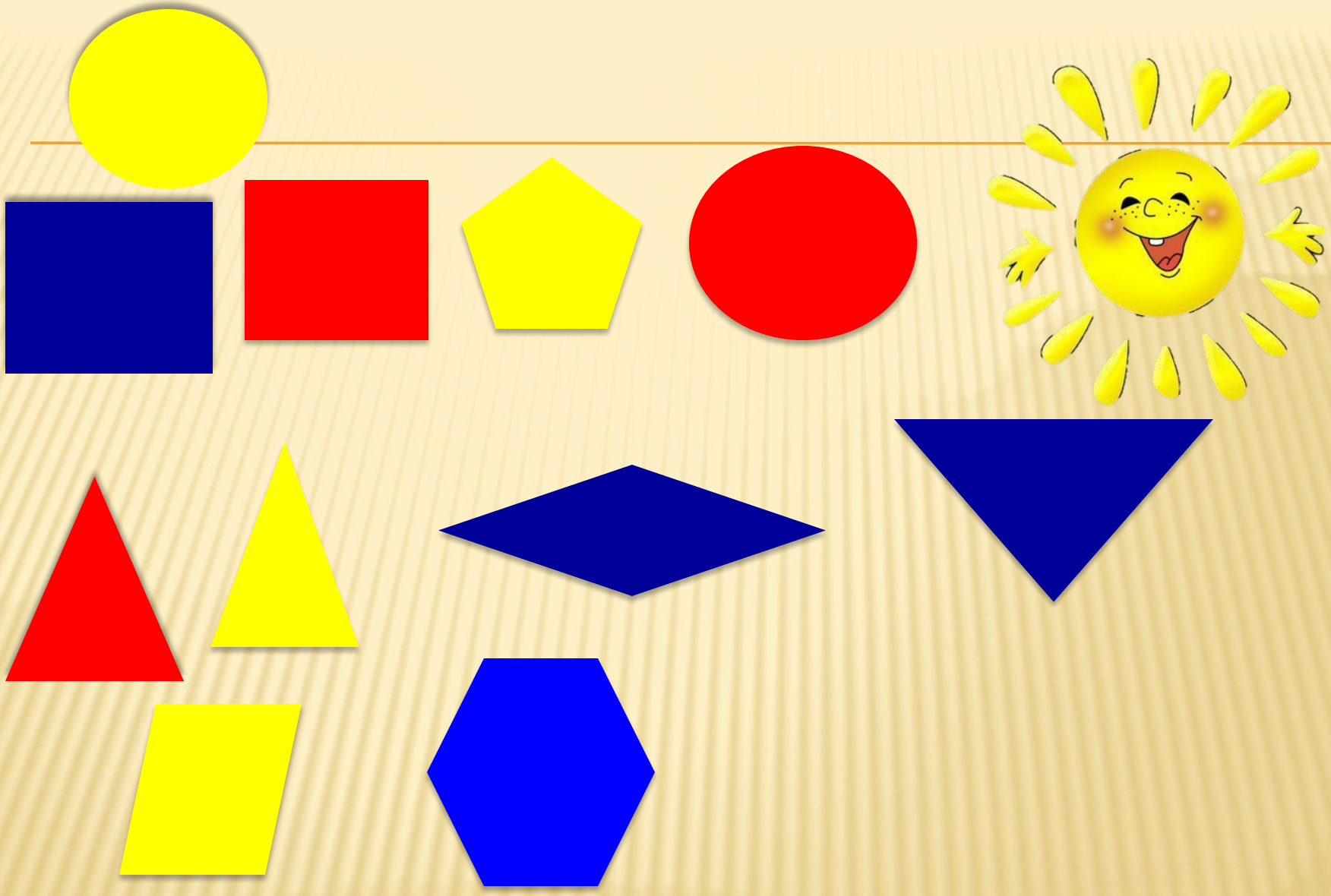

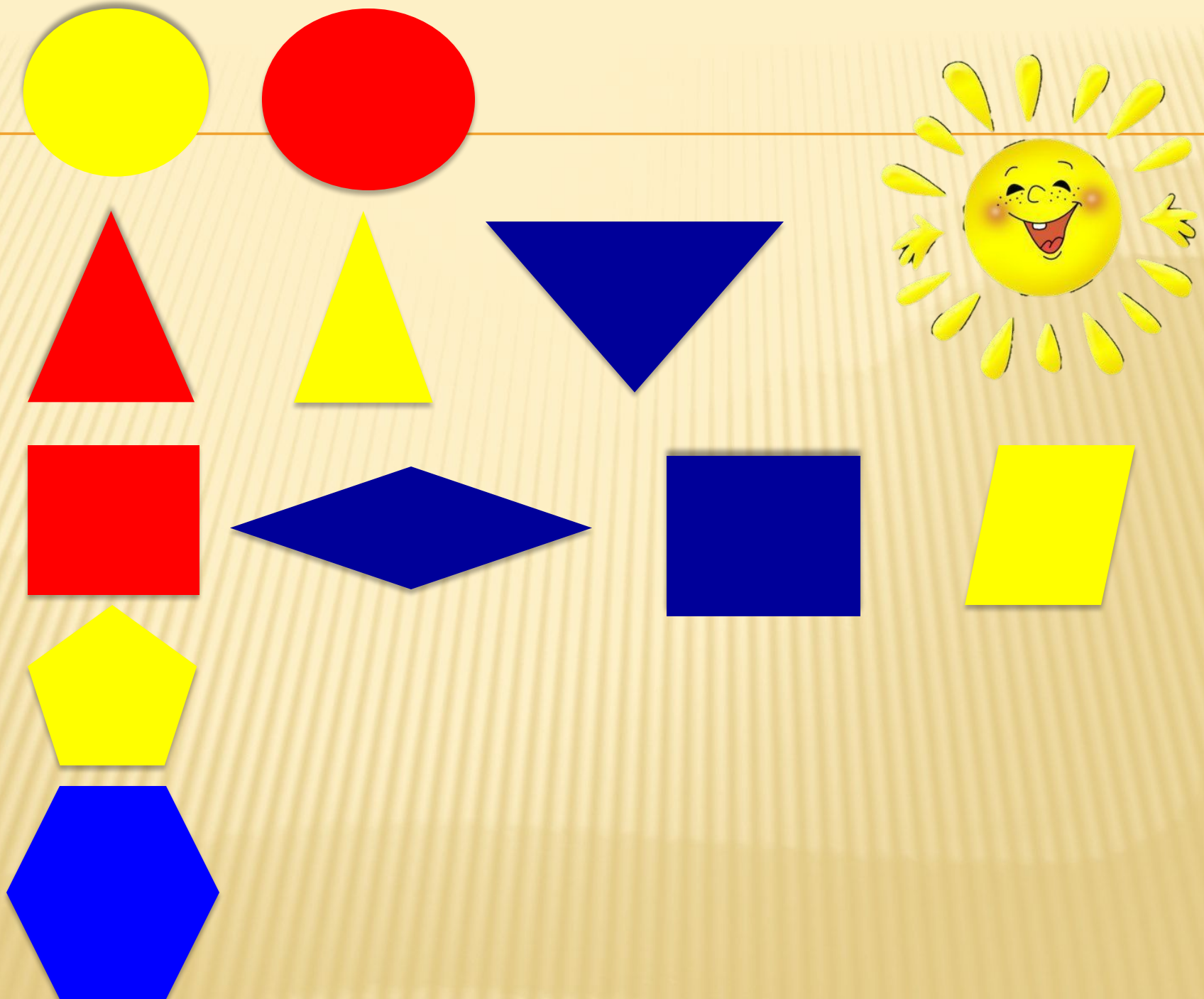

- Сгруппируйте фигуры по количесву углов.