1 Который час?

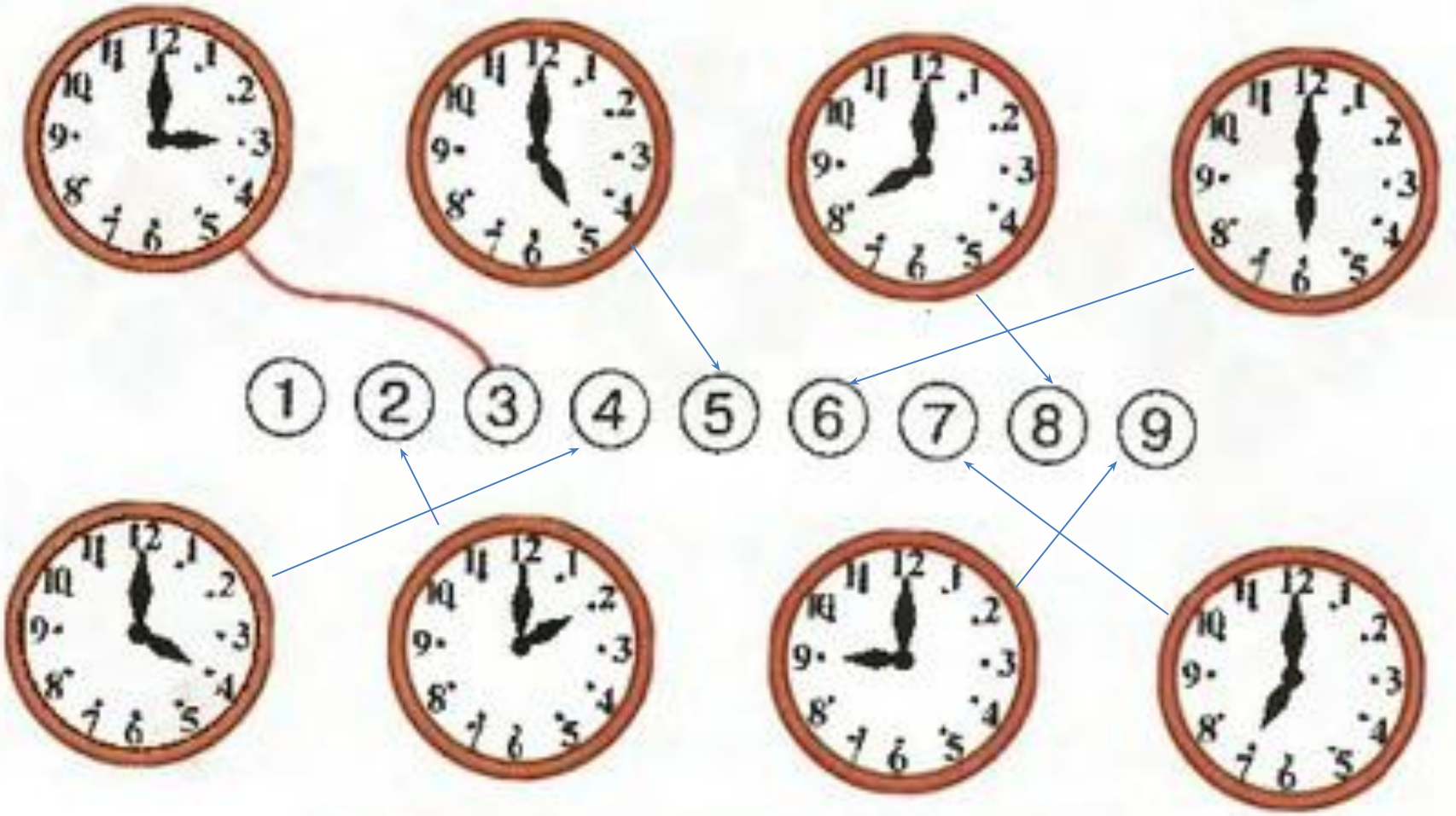

2 Игра «Цепочки».

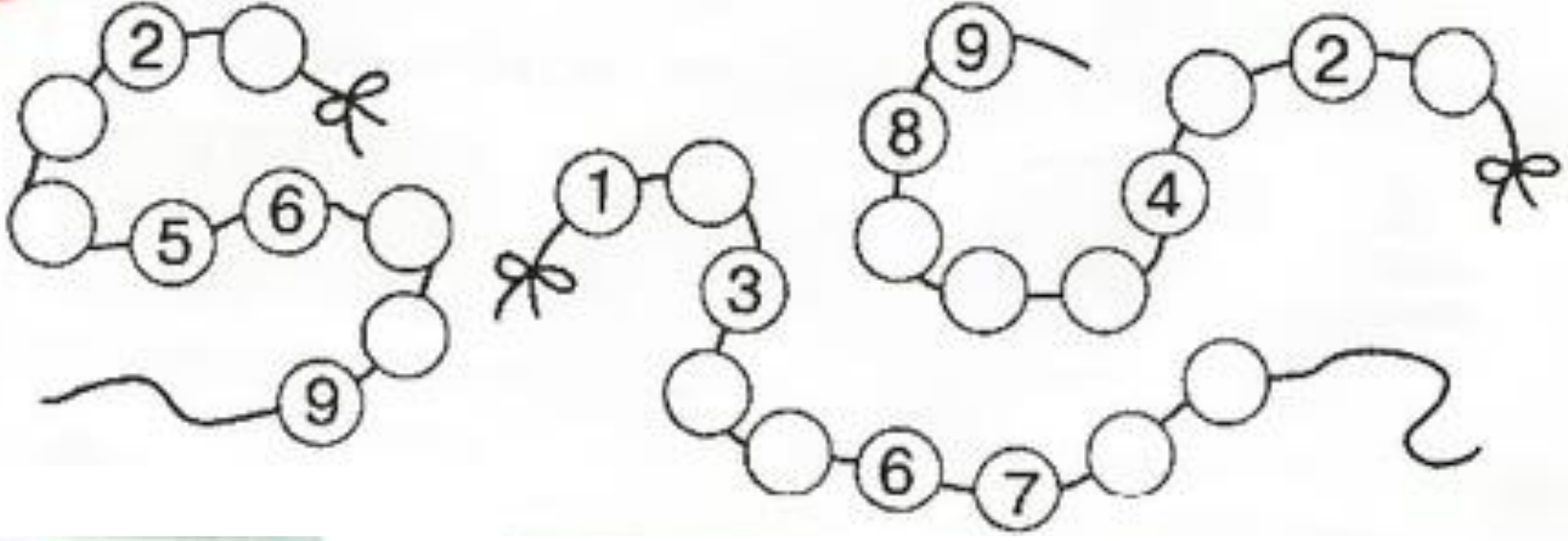

3 Разбей на части разными способами.

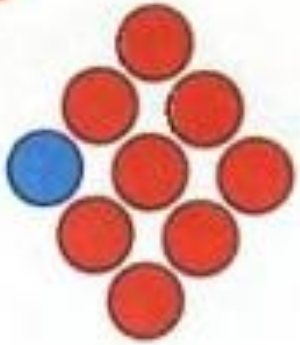

1 + □

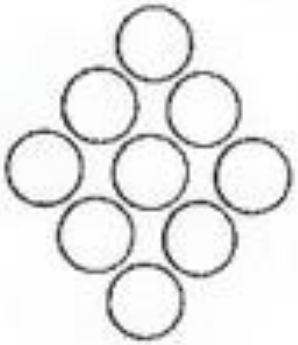

2 + □

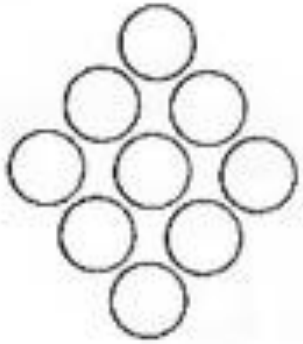

3 + □

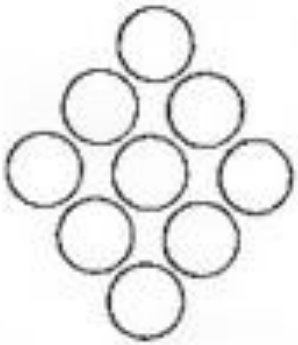

4 + □

4

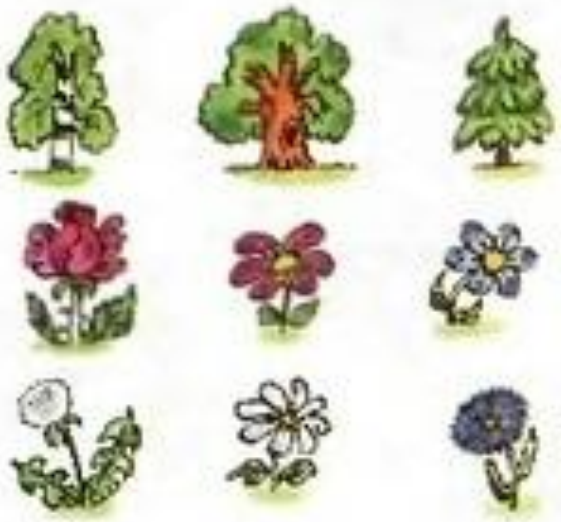

Как одним словом назвать все предметы на рисунке? Разбей их на группы и составь все возможные равенства. Назови части и целое.

6 + 3 = □

□ + □ = □

□ − □ = □

□ − □ = □

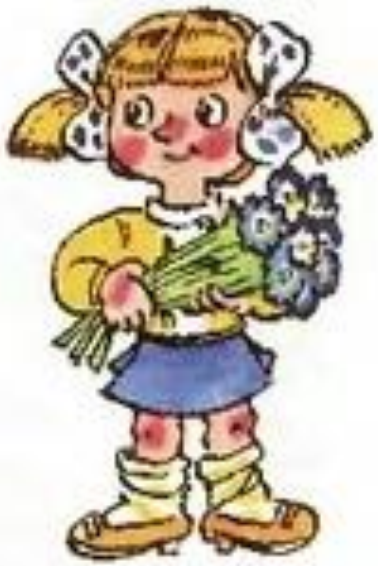

5

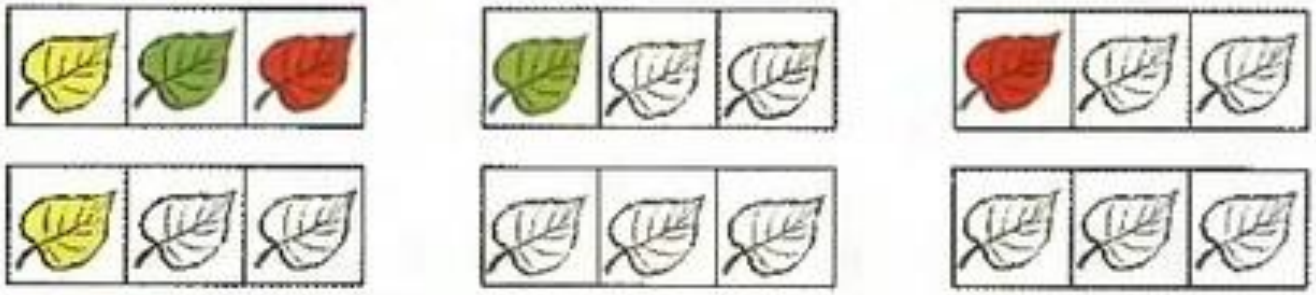

* Раскрась разными способами.

6

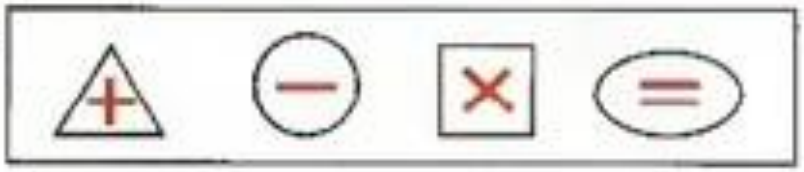

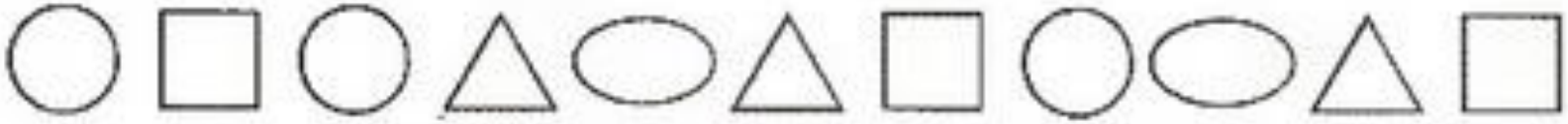

Поставь знаки по образцу:

1

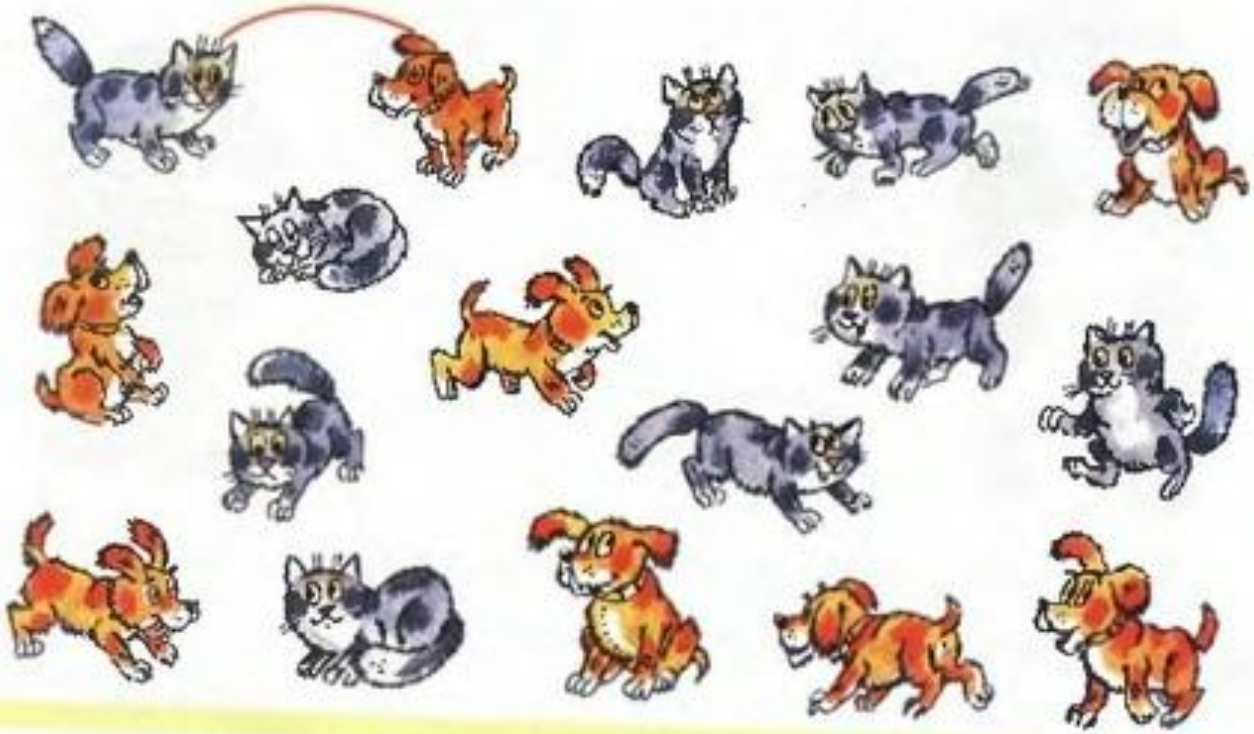

Составь пары и определи, кого больше и на сколько? Кого меньше и на сколько?

2

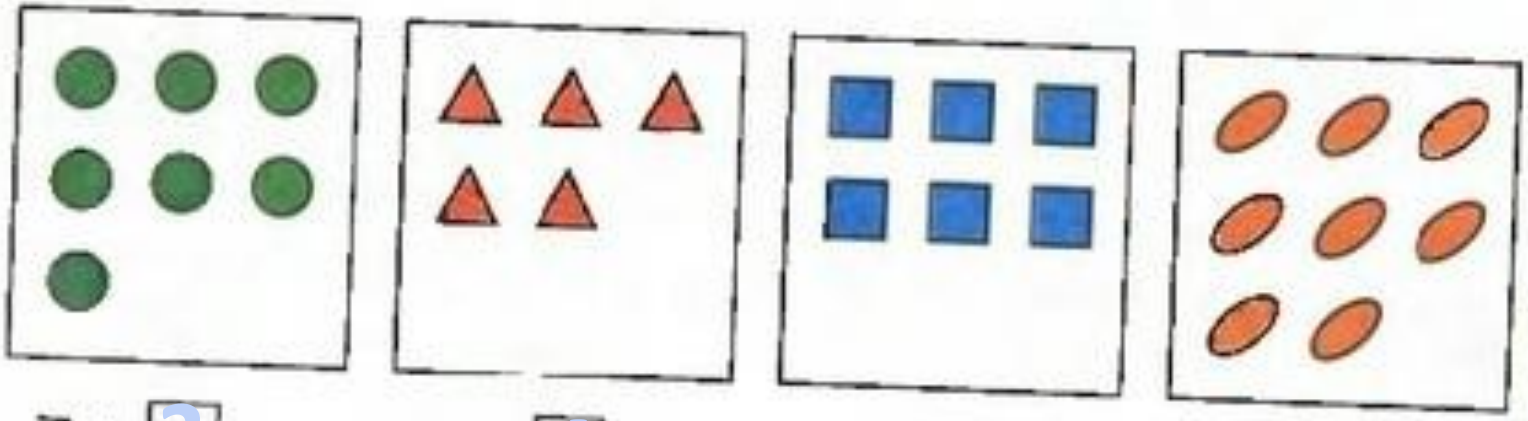

Дополни до девяти:

7 + 2 5 + 4 6 + 3 8 + 1

3

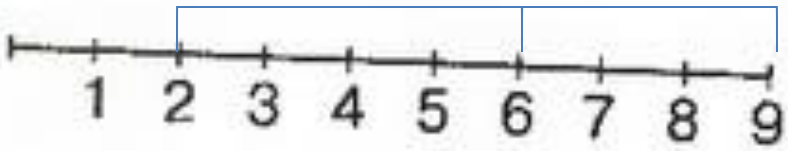

* Проведи стрелки и запиши ответ:

9 – 3 – 4 = □

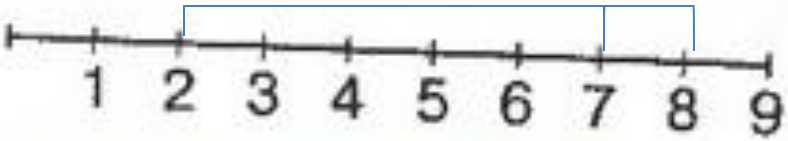

2 + 5 + 1 = □

4

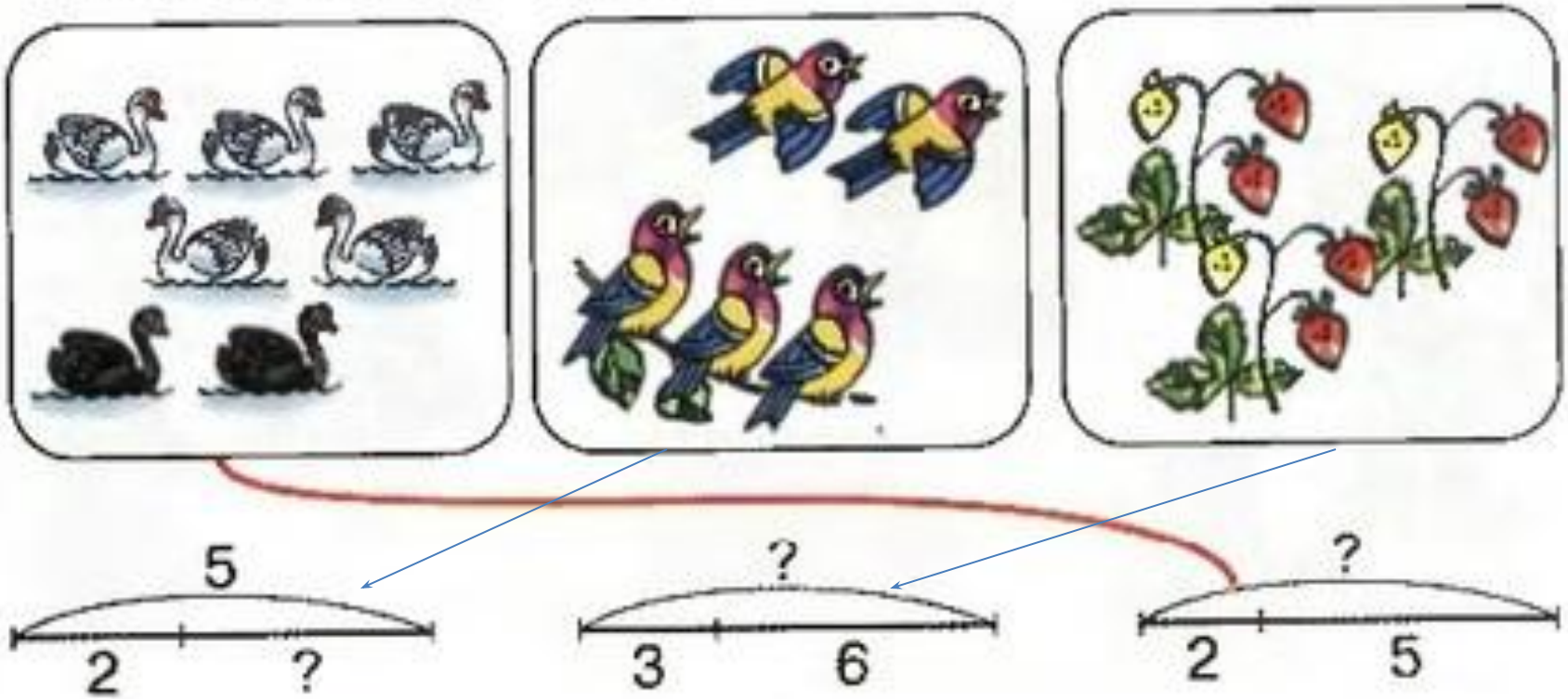

Подбери к картинкам схемы и запиши решение.
Назови целое и части.

5 – 2 = □ 3 + 6 = □ 2 + 5 = □

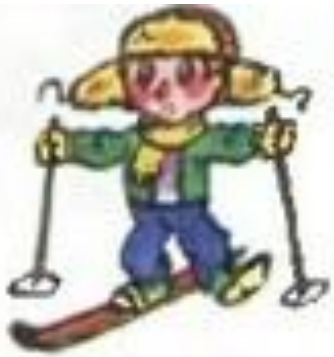

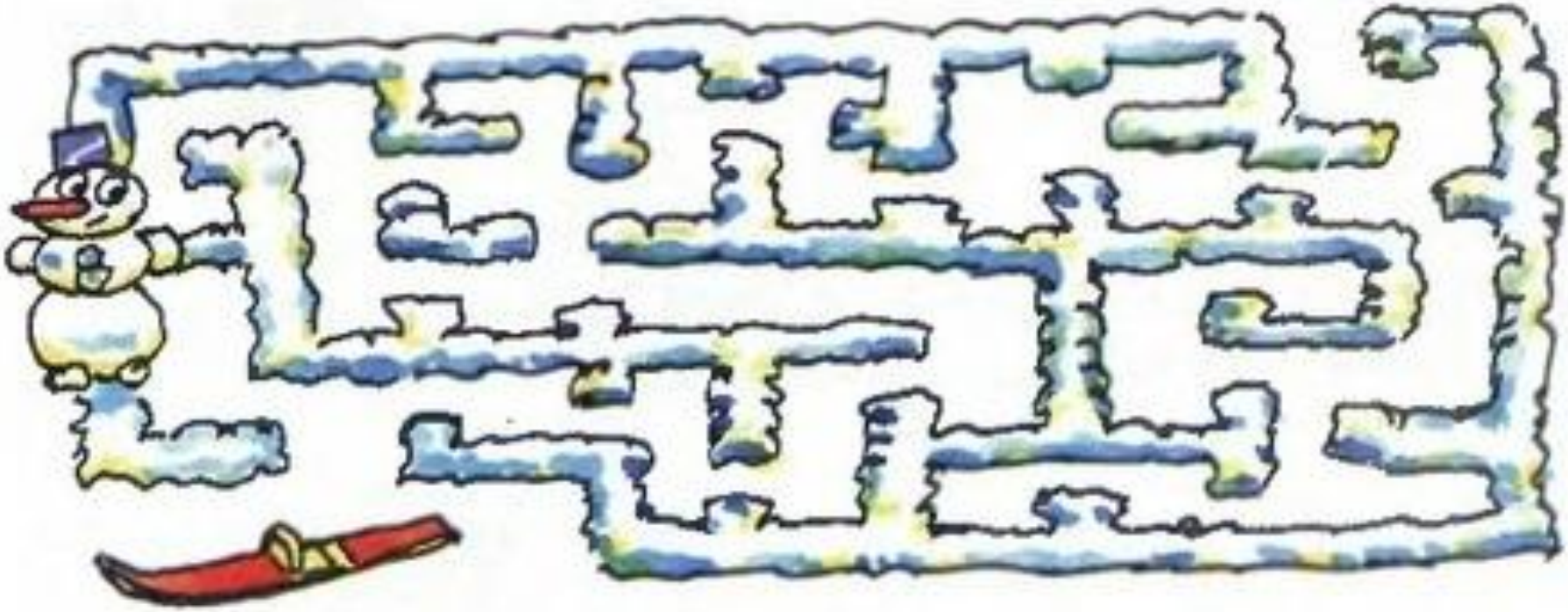

5

Посмотрите! От Егорки
Убежала лыжа с горки!
Помогите кто-нибудь!
Отыщите верный путь!

1

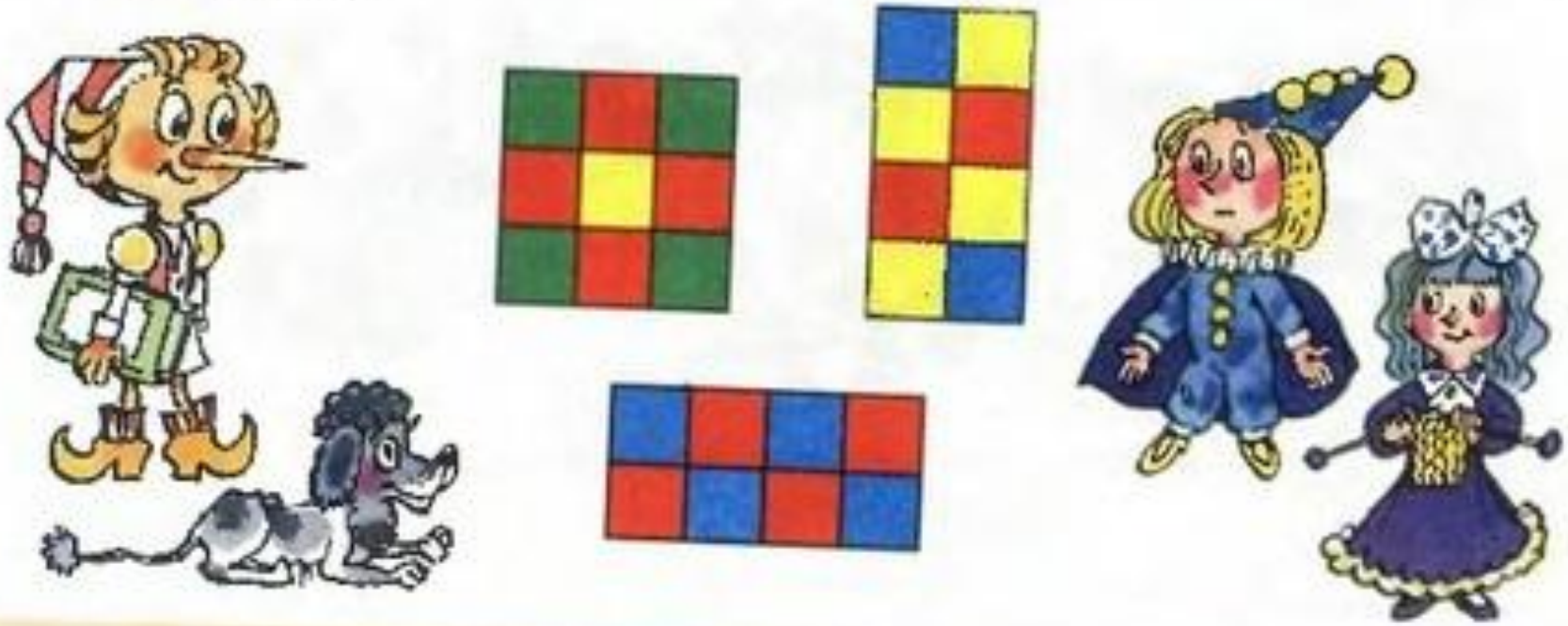

Мальвина связала коврики для Буратино, Артемона и Пьеро. Чей коврик занимает больше места (бóльшую площадь)?

2

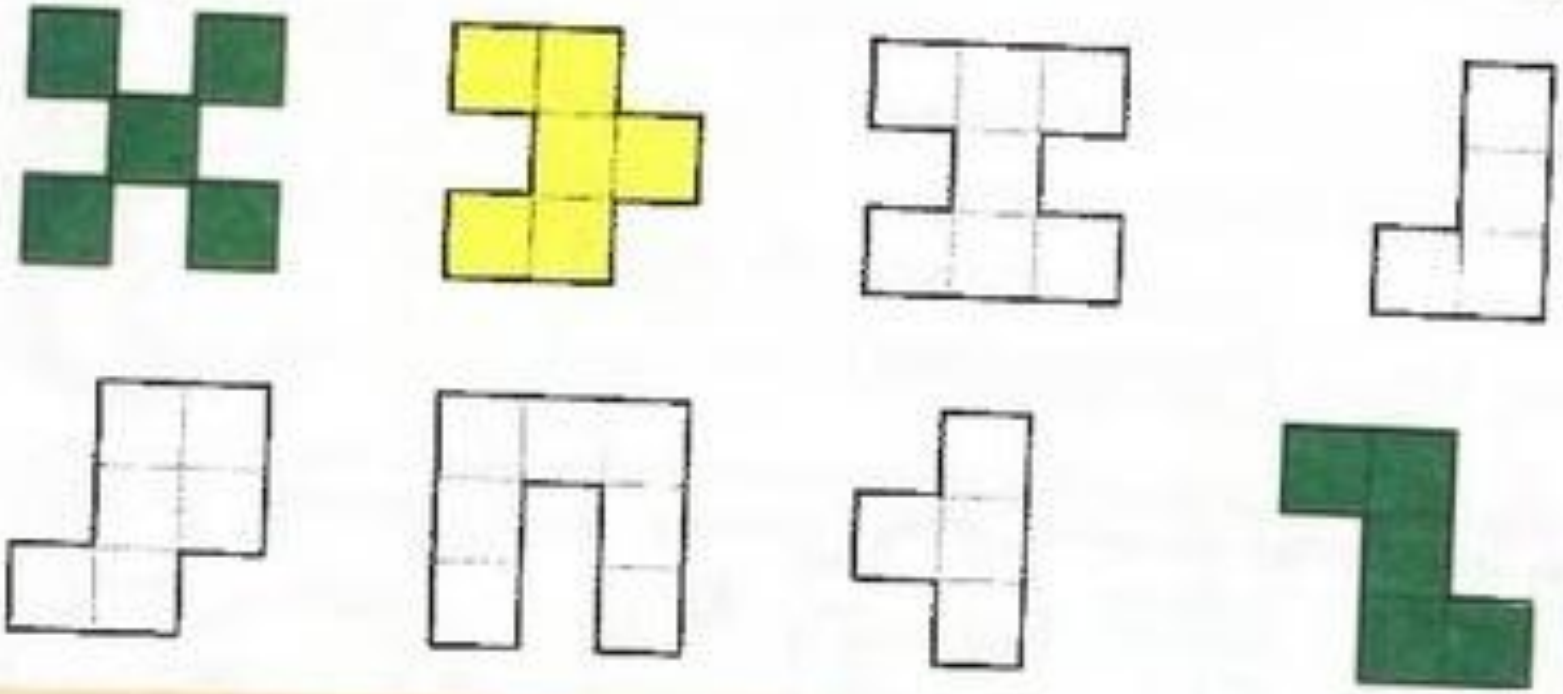

Закрась одним цветом фигуры, равные по площади.

3

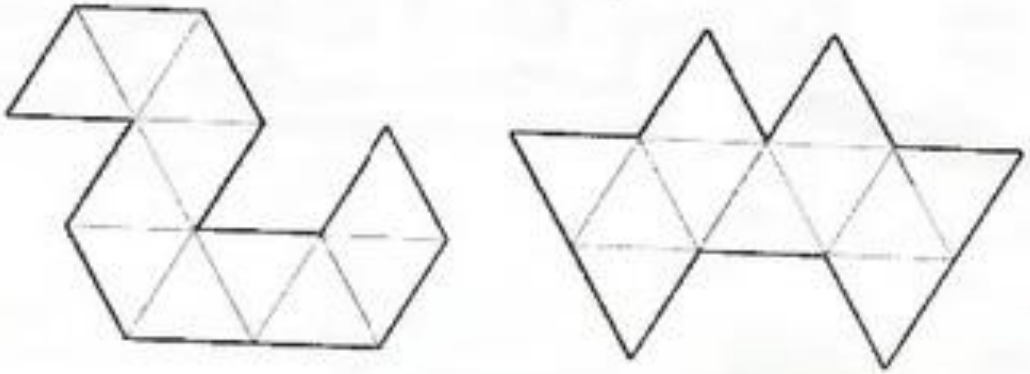

Как ты думаешь, какая фигура больше по площади? Сравни, пересчитав число мерок.

4

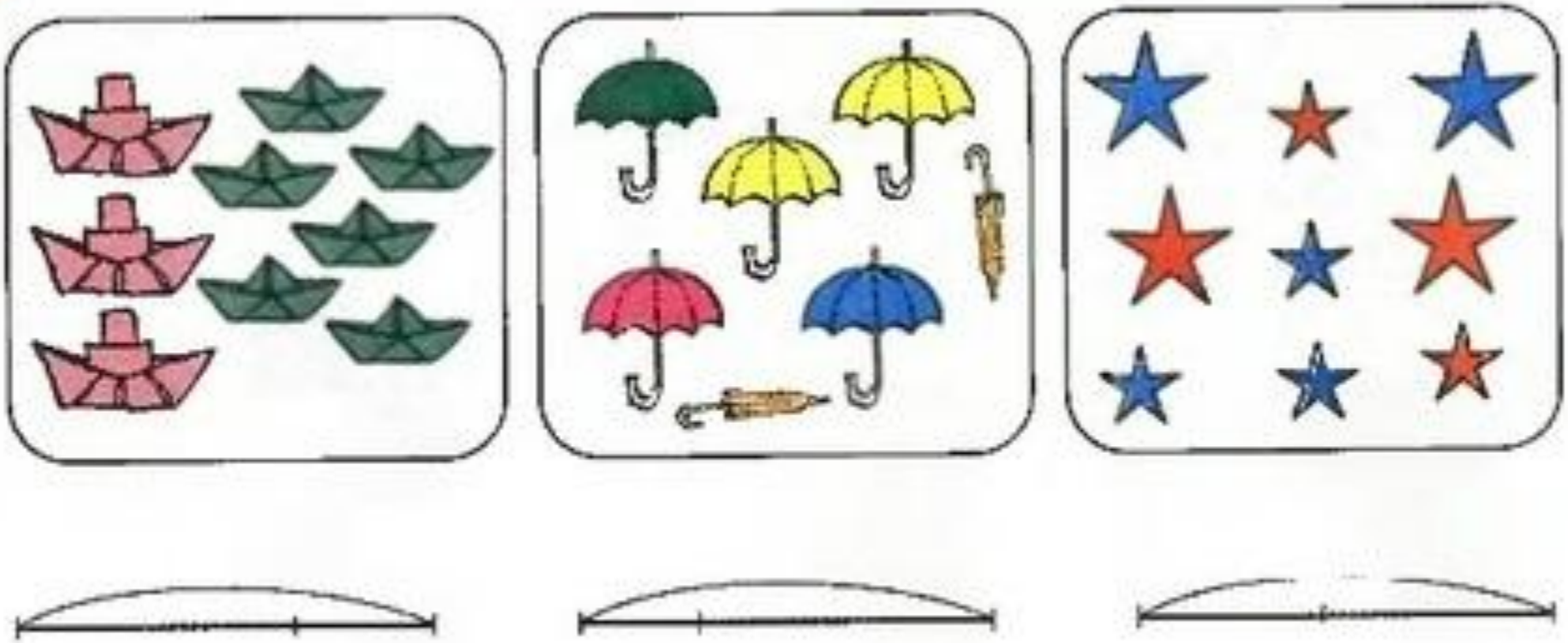

Отметь на схеме части и целое. Допиши равенства.

6 + 3 = 9

7 – 2 = 5

4 + 5 = 9

5

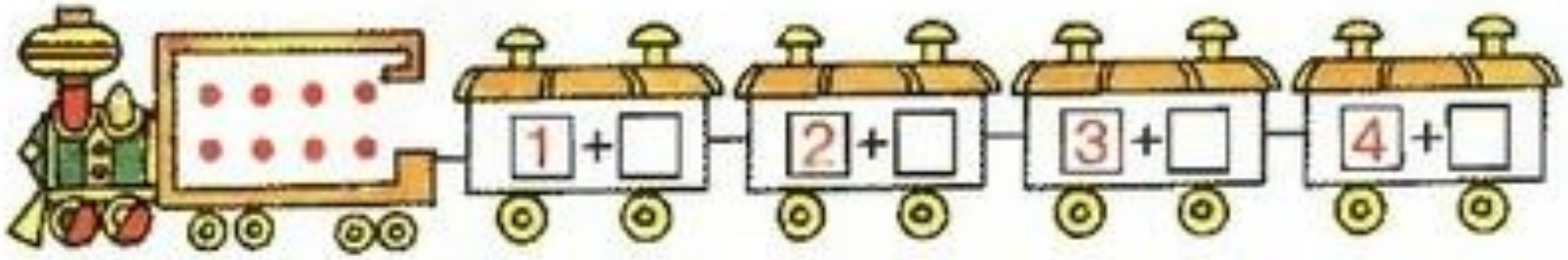

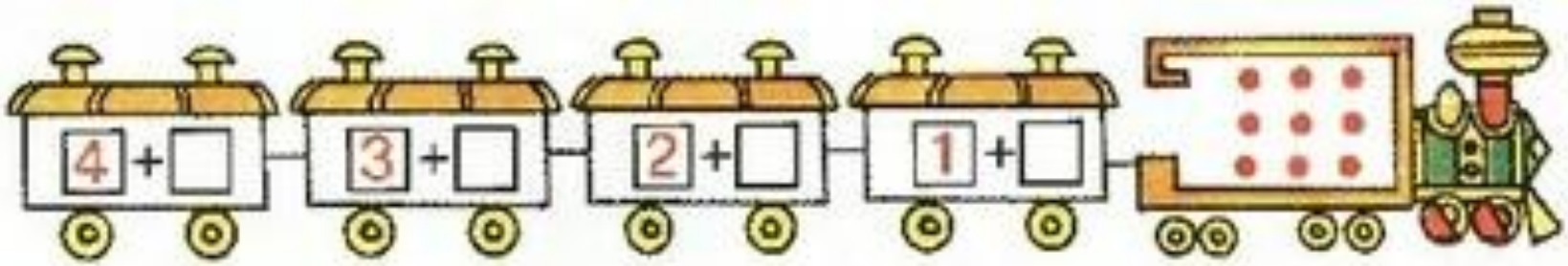

Определи номер поезда по точкам на паровозике. Допиши недостающую часть этого числа в пустых окошках вагонов.

1 – **квадрат-мерка** (квадратный сантиметр).

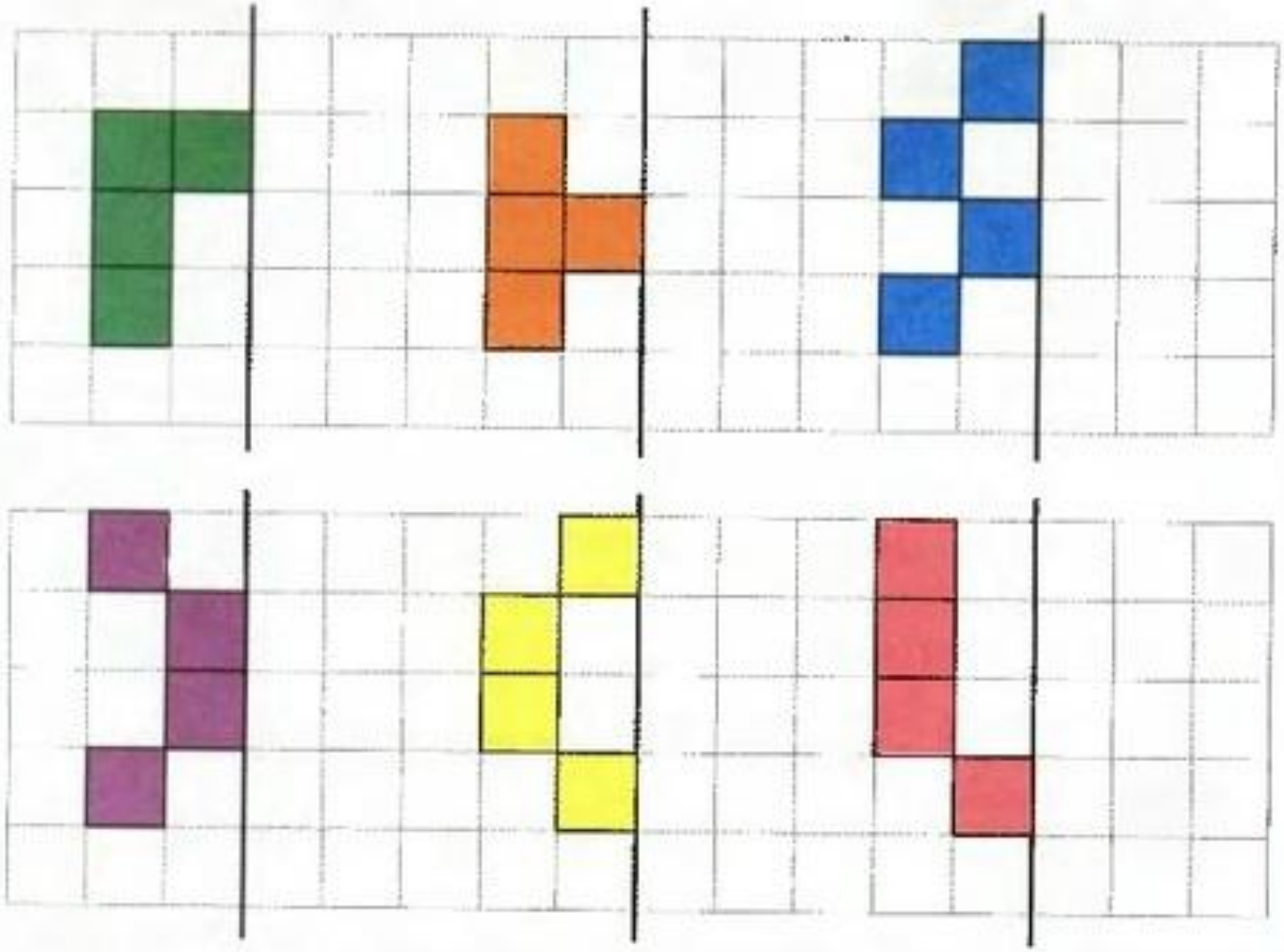

Игра «Зеркало». Дорисуй фигуры и сосчитай, сколько квадратов-мерок в каждой из них. Что общего во всех этих фигурах?

2

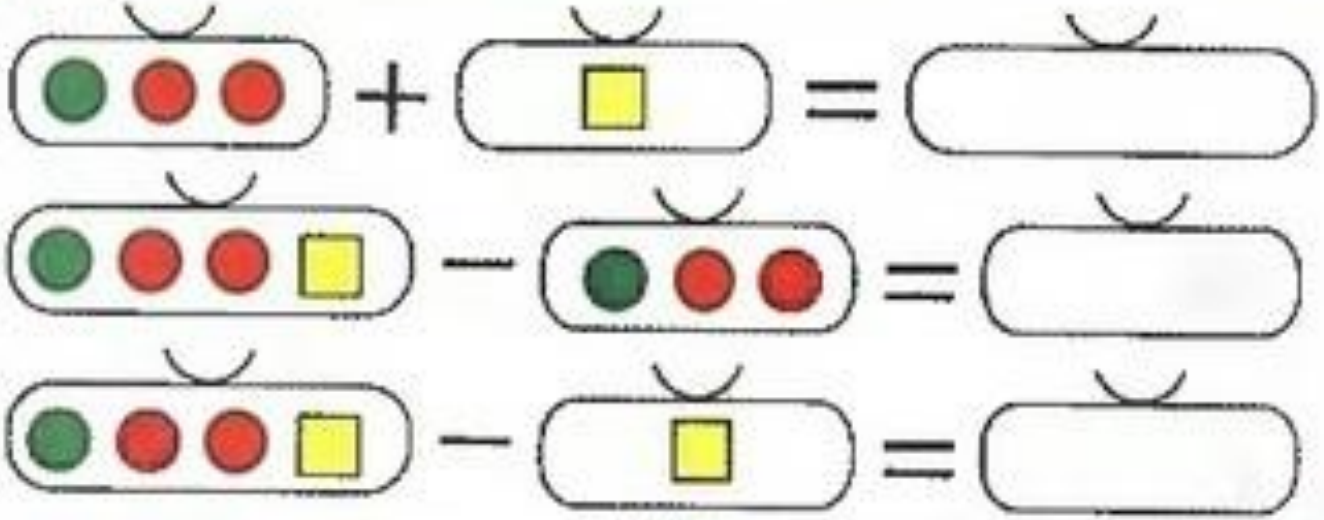

Допиши равенства. Что ты замечаешь?

3 + 1 = □

4 – 3 = □

4 – 1 = □

3

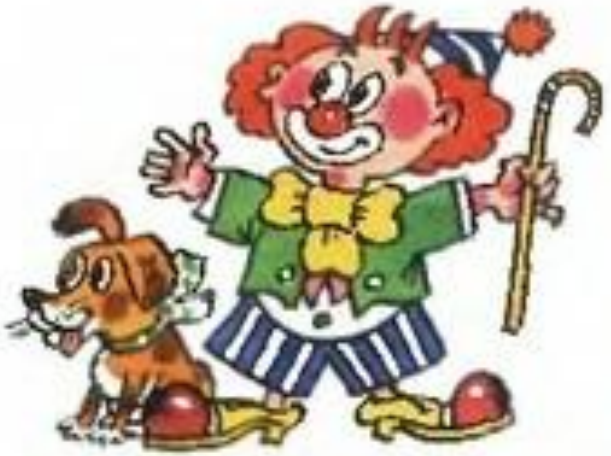

Вставь пропущенные числа. Раскрась одинаковые полоски одним цветом.

	2	3				7		
		7	6				2	
1				5	6			
	8	7			4			

4

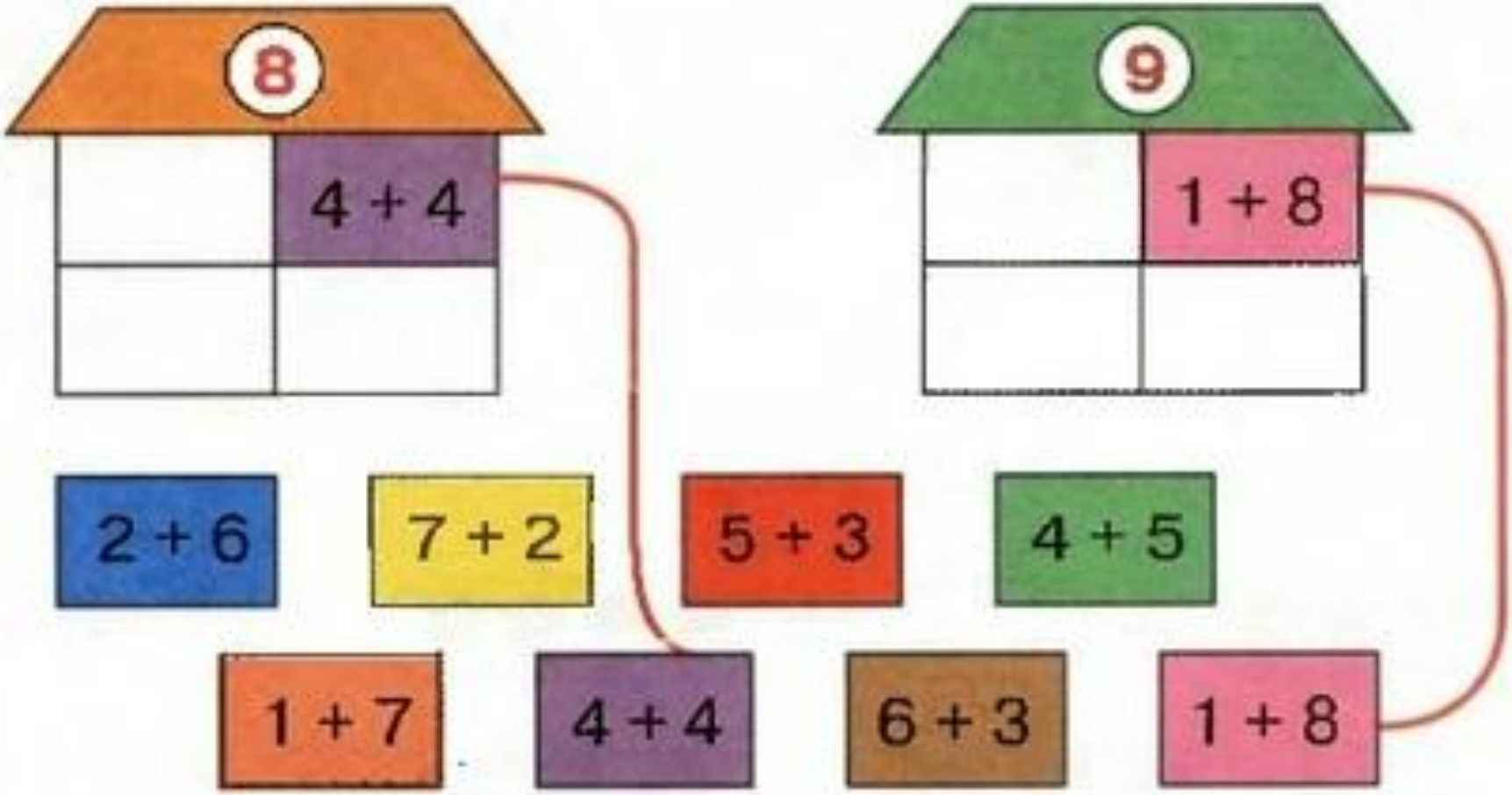

* **Игра «Строим домики».**

Построй домики по образцу.