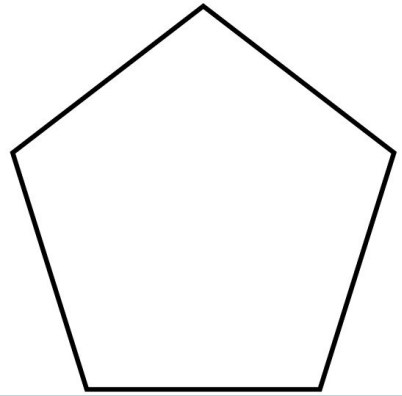

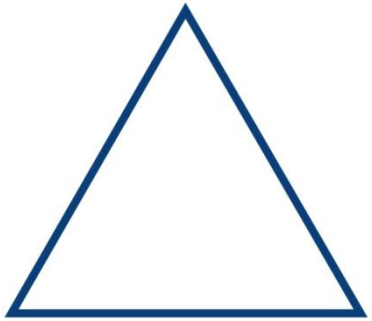

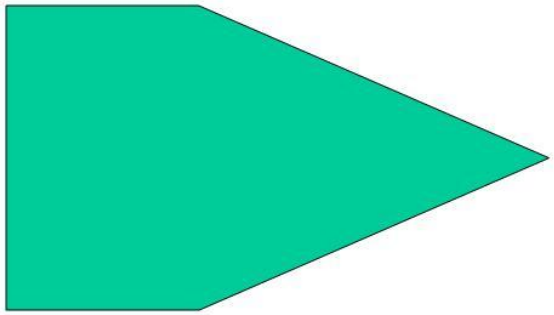

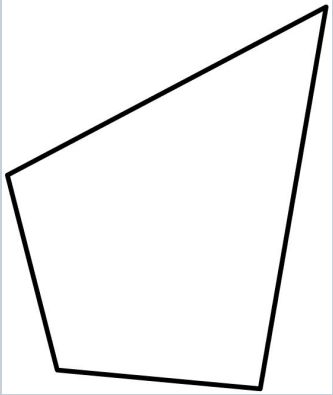

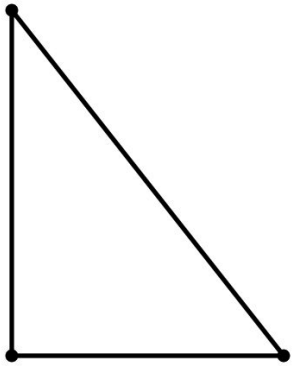

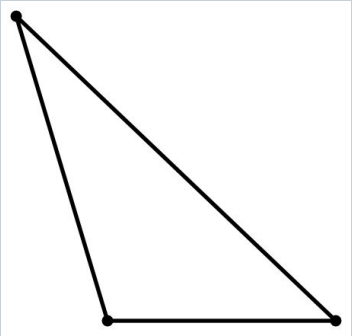

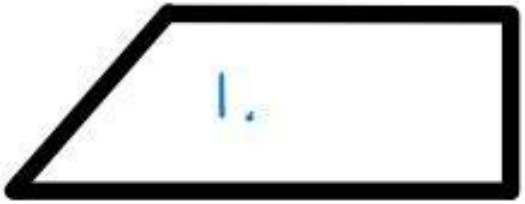

100, 42, 54,37,5,70,39,60

1.

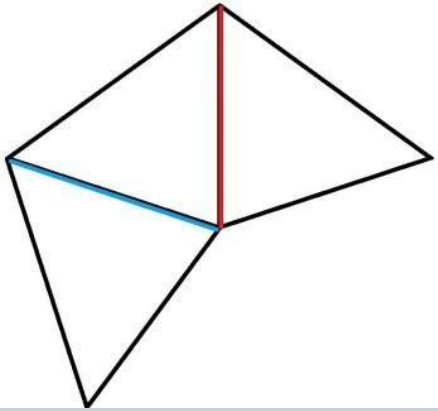

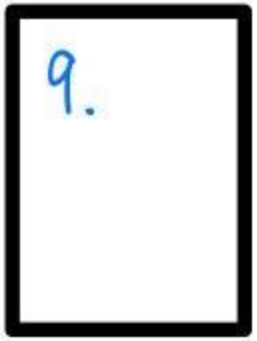
9.

Прямоугольник-это четырёхугольник, у которого все углы прямые…

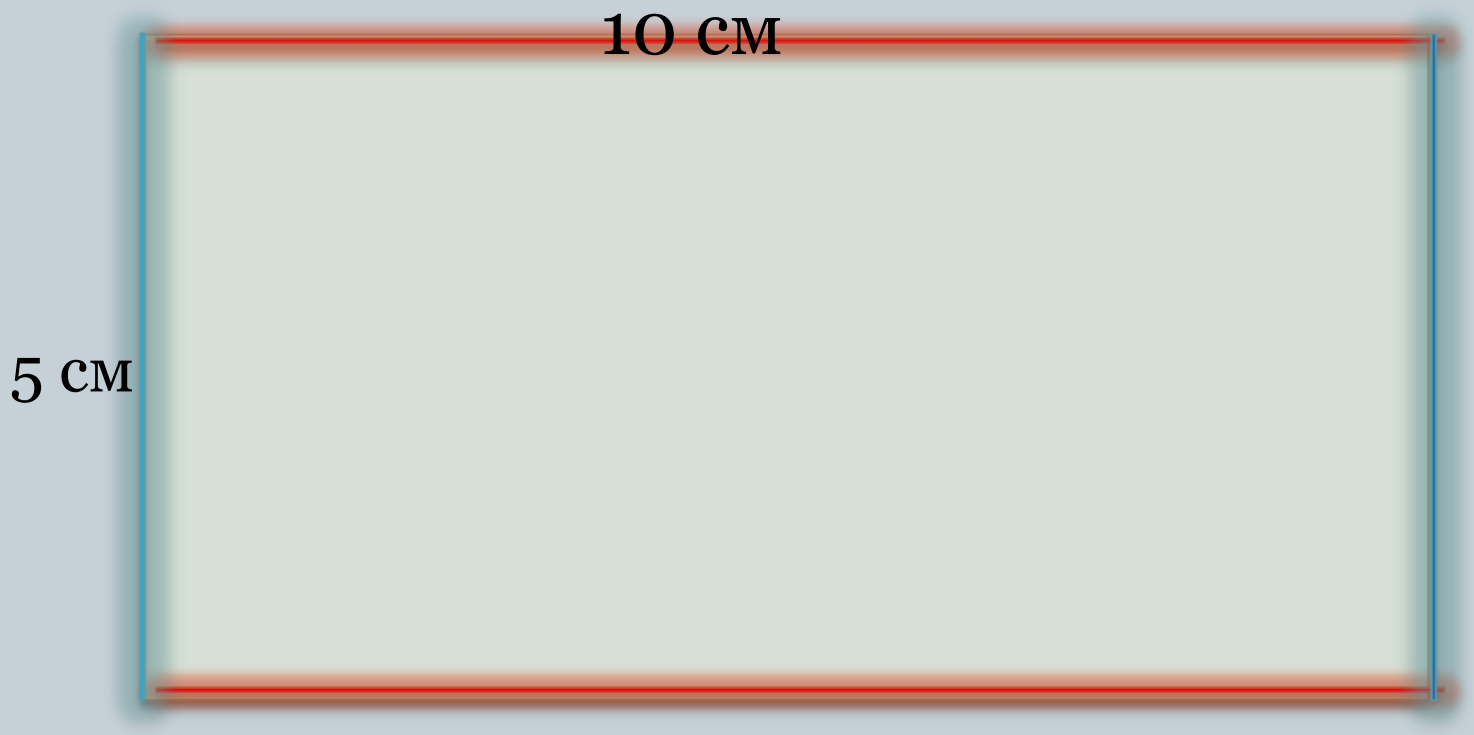
10 см
5 см

Прямоугольник-это четырёхугольник, у которого все углы прямые и противоположные стороны равны.

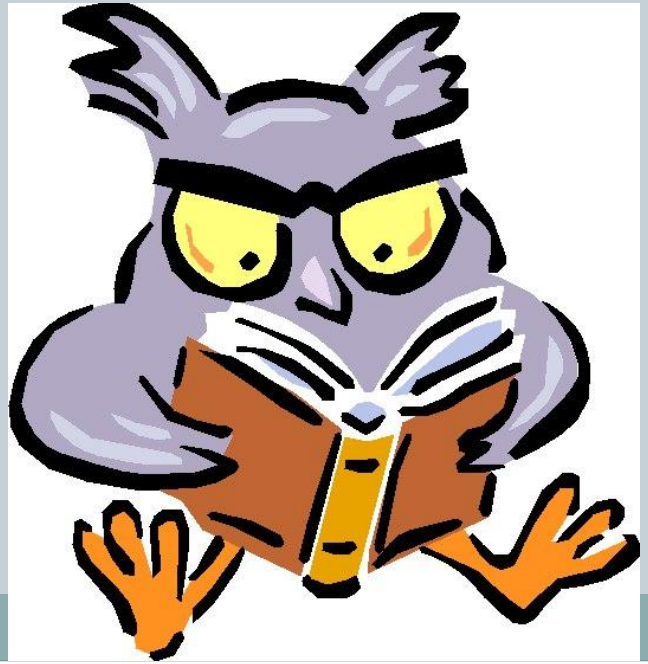

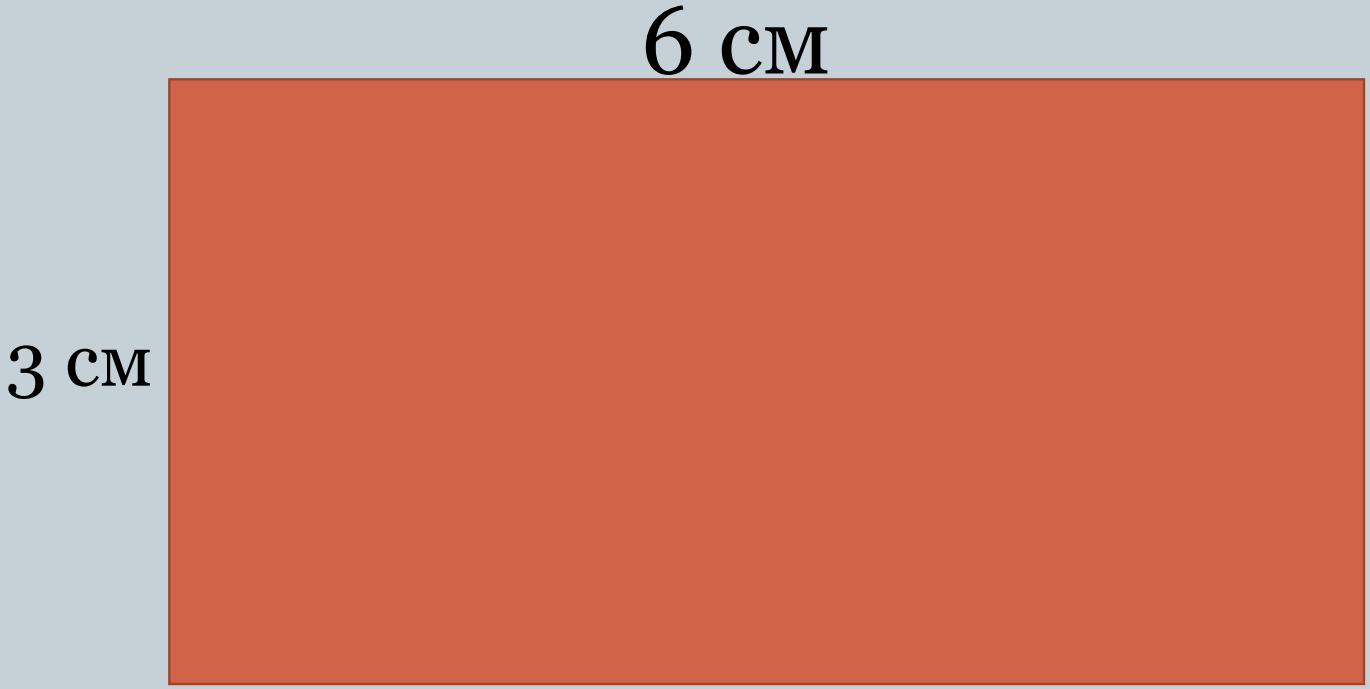
6 см
3 см

Найди периметр прямоугольника, если с ширина меньше длины на 4 см.

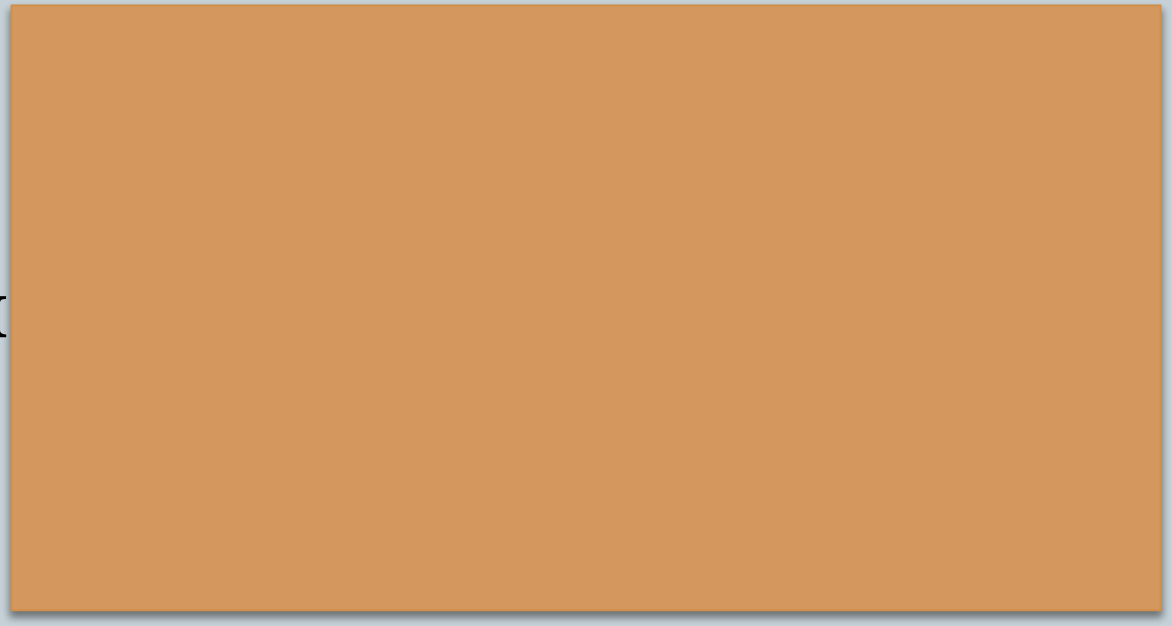

8 см

? см

Найди периметр прямоугольника если длина больше ширины на 5 см.

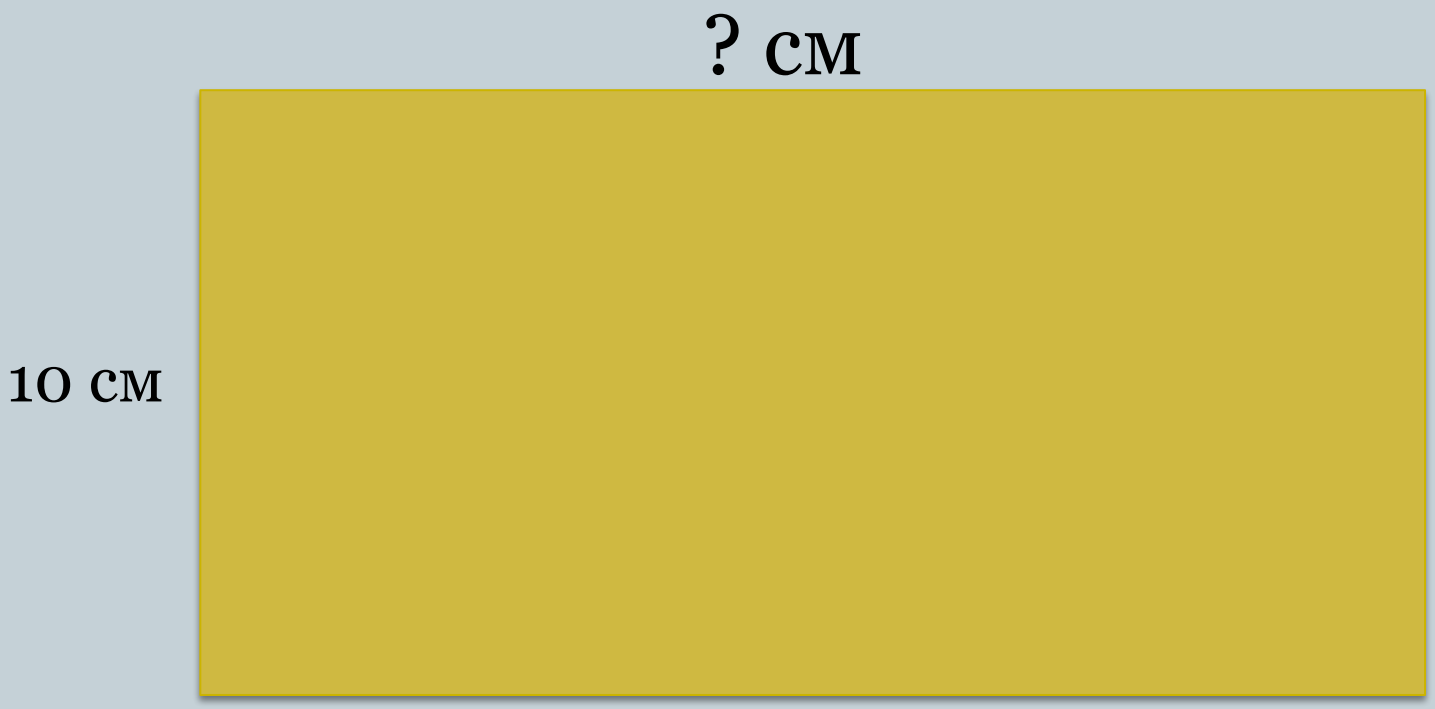

В первую овощную палатку привезли 50 кг огурцов, во вторую на 20 кг меньше, в а магазин- столько, сколько в первую и вторую палатку вместе.

Сколько кг огурцов привезли в магазин и палатки вместе?