Счёт предметов

Замкнутая линия и многоугольник

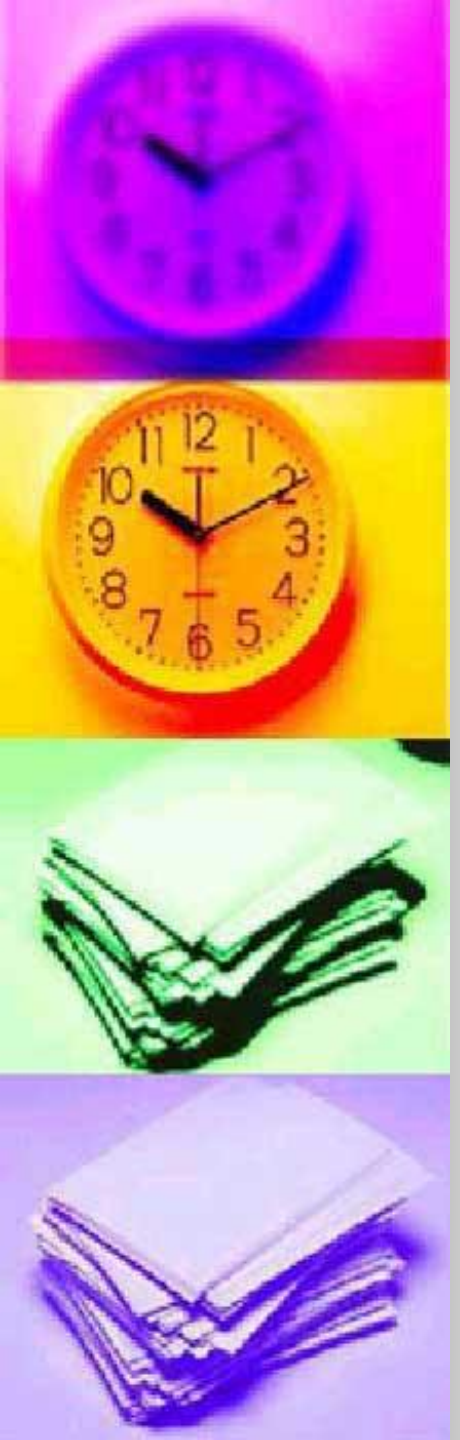

Читай, думай, смекай!

1.Из города в посёлок шла старушка, а навстречу ей шли 3 ученика. Сколько человек шло в посёлок?

2. В одной семье 2 отца и 2 сына. Сколько это человек?

Найди закономерность!

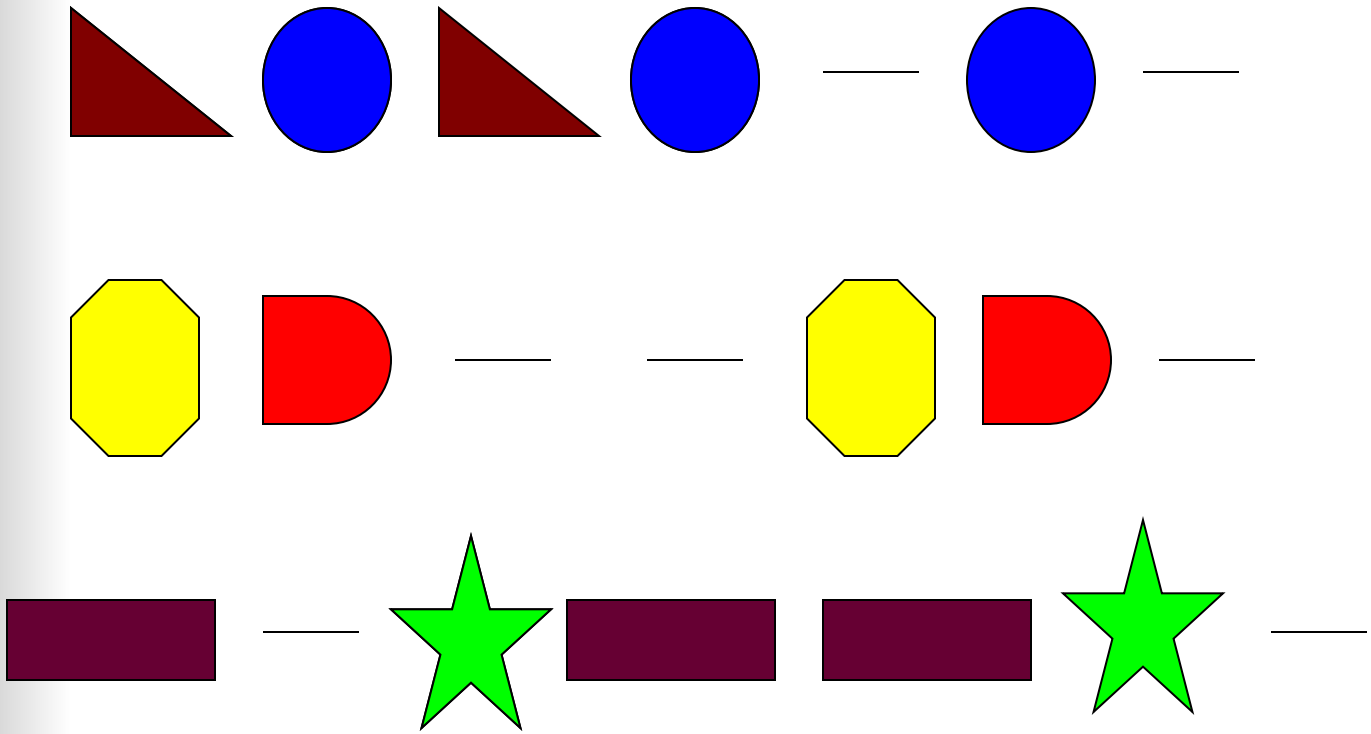

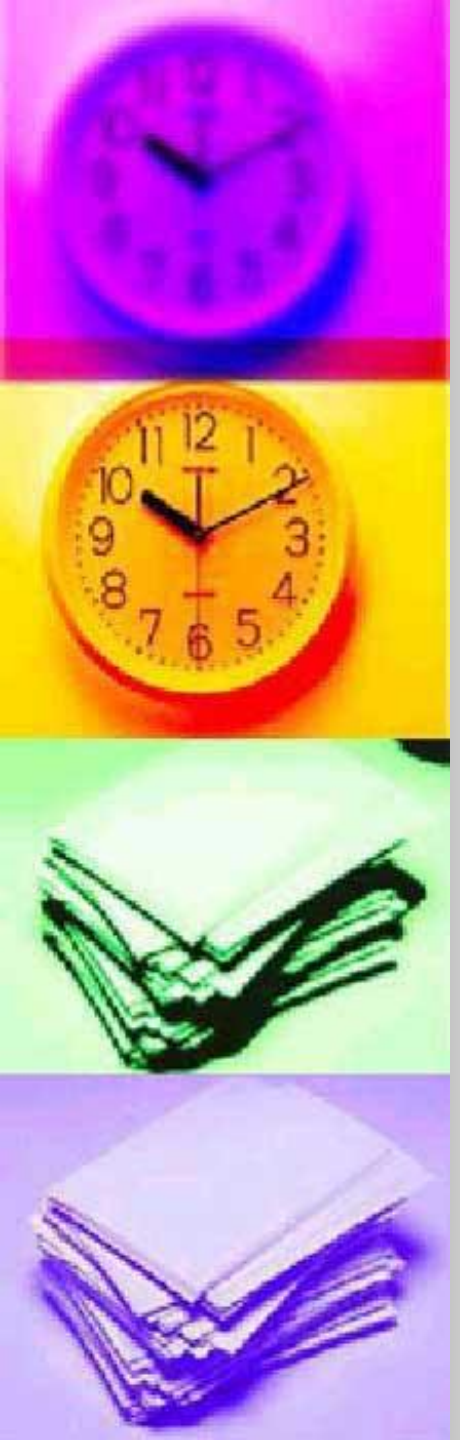

Проверь себя!

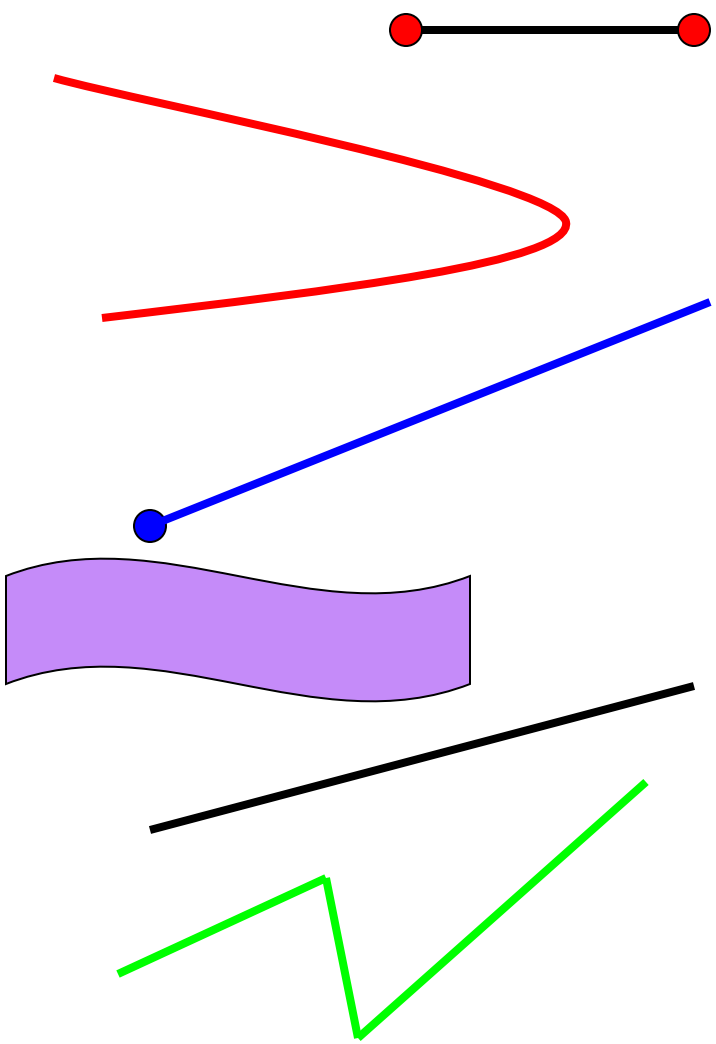

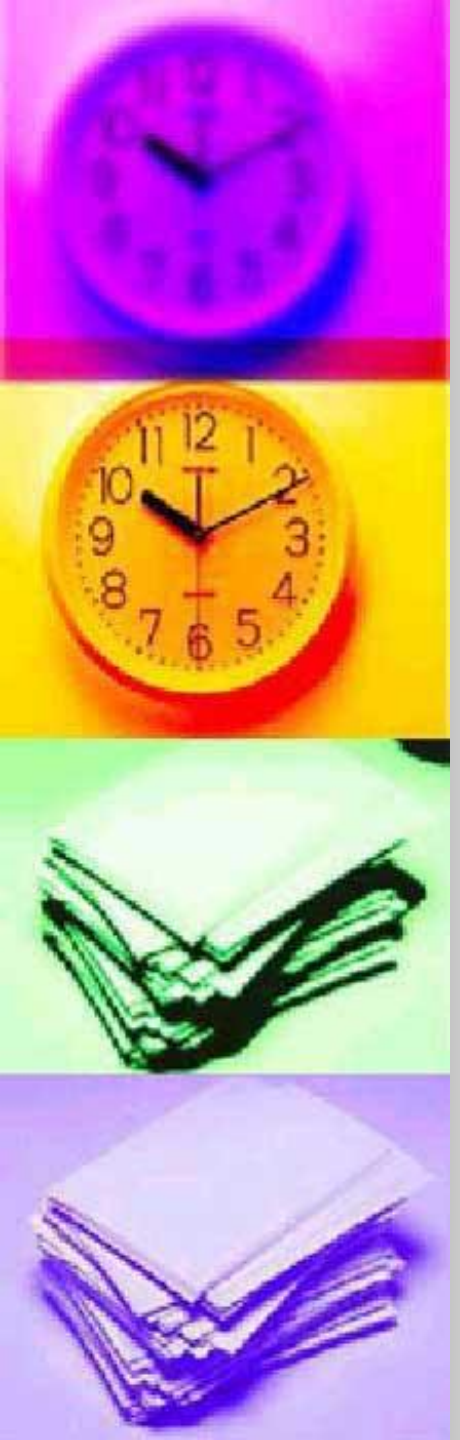

Прямая

Кривая

Отрезок

Луч

Ломаная

Замкнутая

Замкнутая и многоугольник!

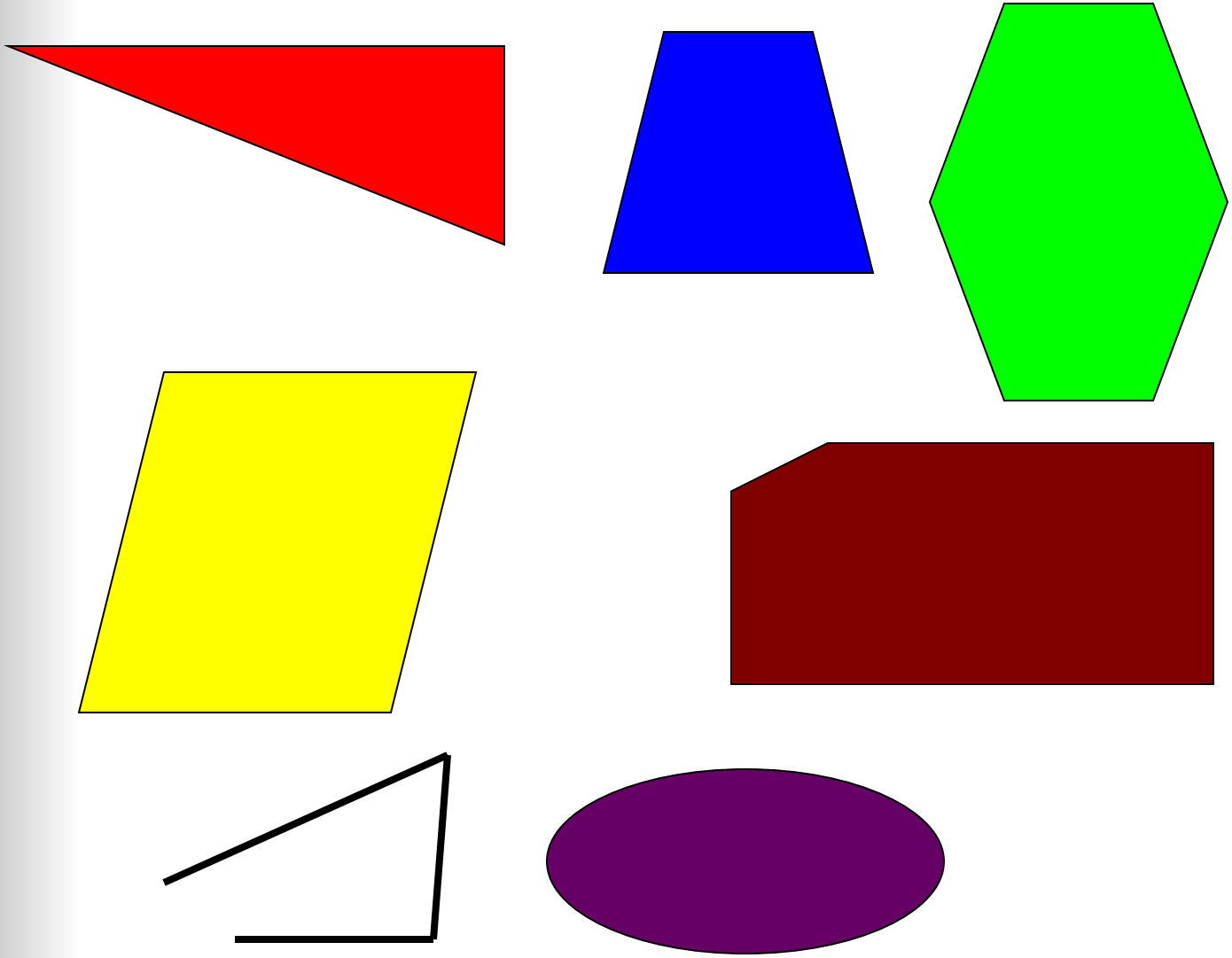

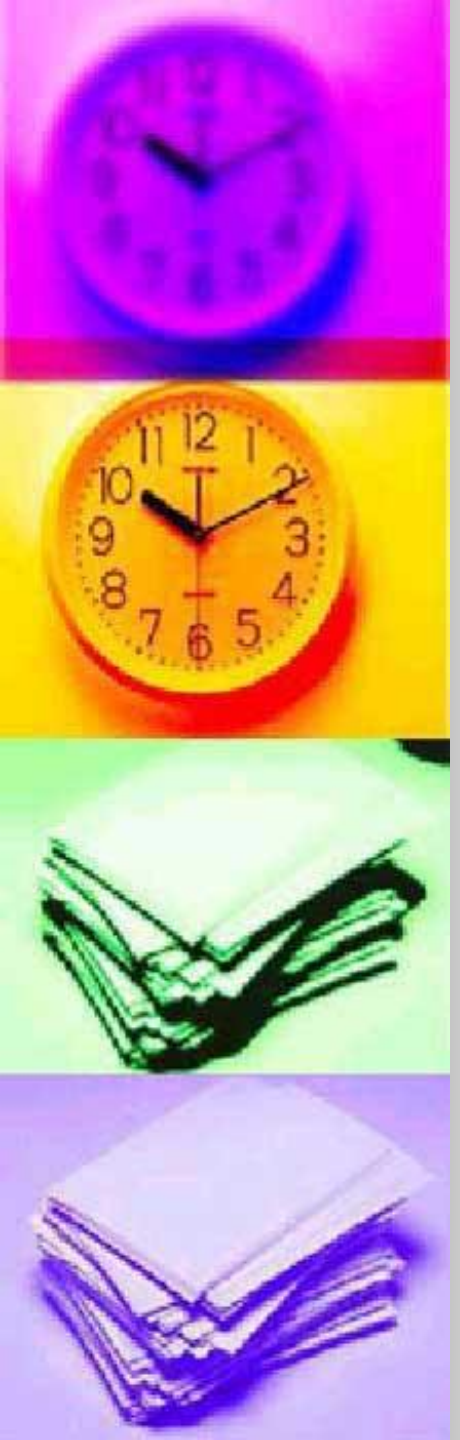

Поработай в паре!

1.Найди замкнутые ломаные.

2.Найди вершины ломаной.

3.Найди и покажи звенья.

4.Сравни число вершин и сторон.

5. Построй в тетради любой многоугольник.

6.Поставь точки на вершинах и сторонах фигуры.

7. Расскажи, что узнал о многоугольнике.