Занимательная МАТЕМАТИКА

1 класс

Автор-составитель
Ждырёва Л.А.
ГБОУ ООШ № 15
Г. Новокуйбышевск
Самарская область

Выход

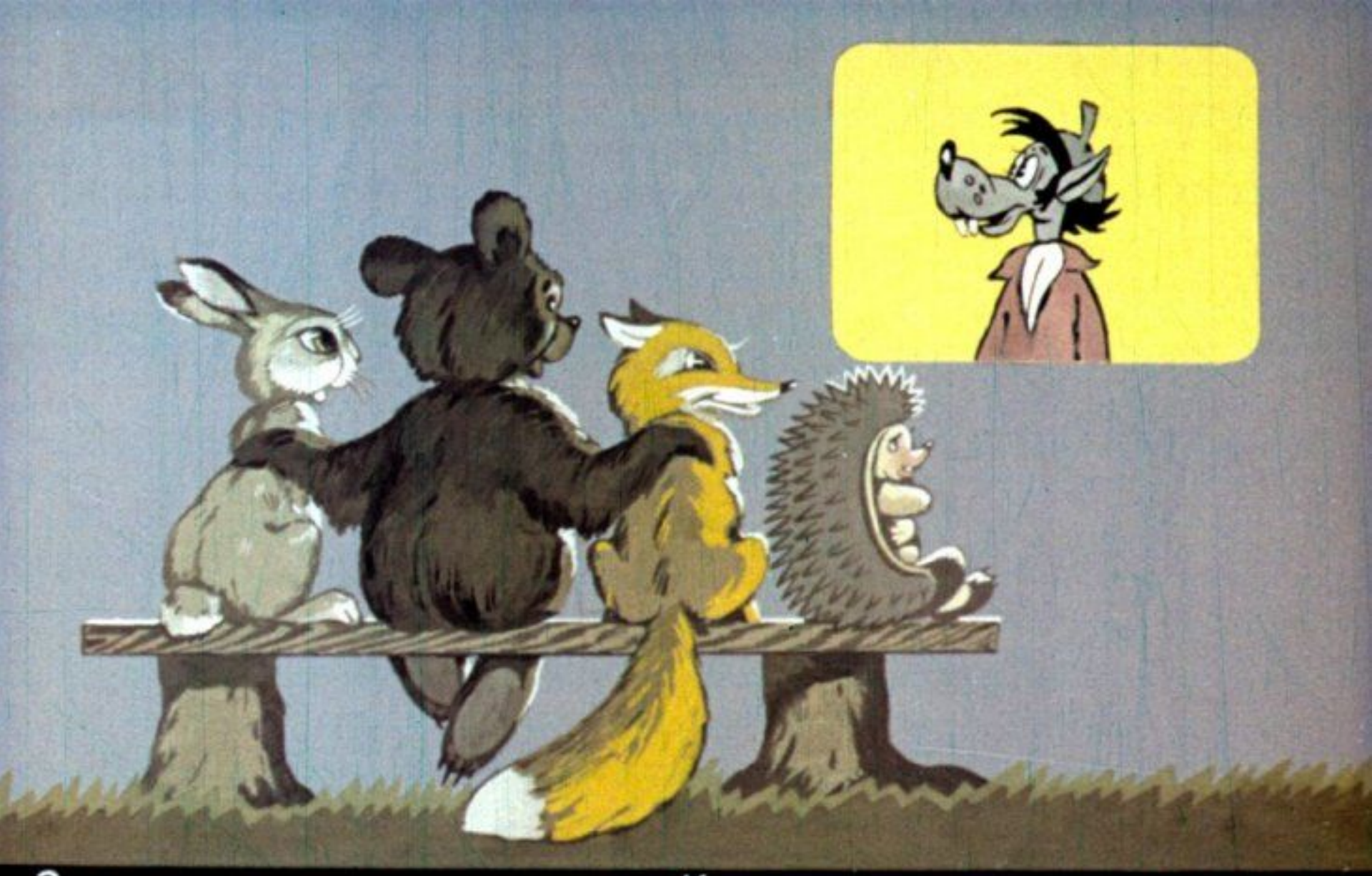

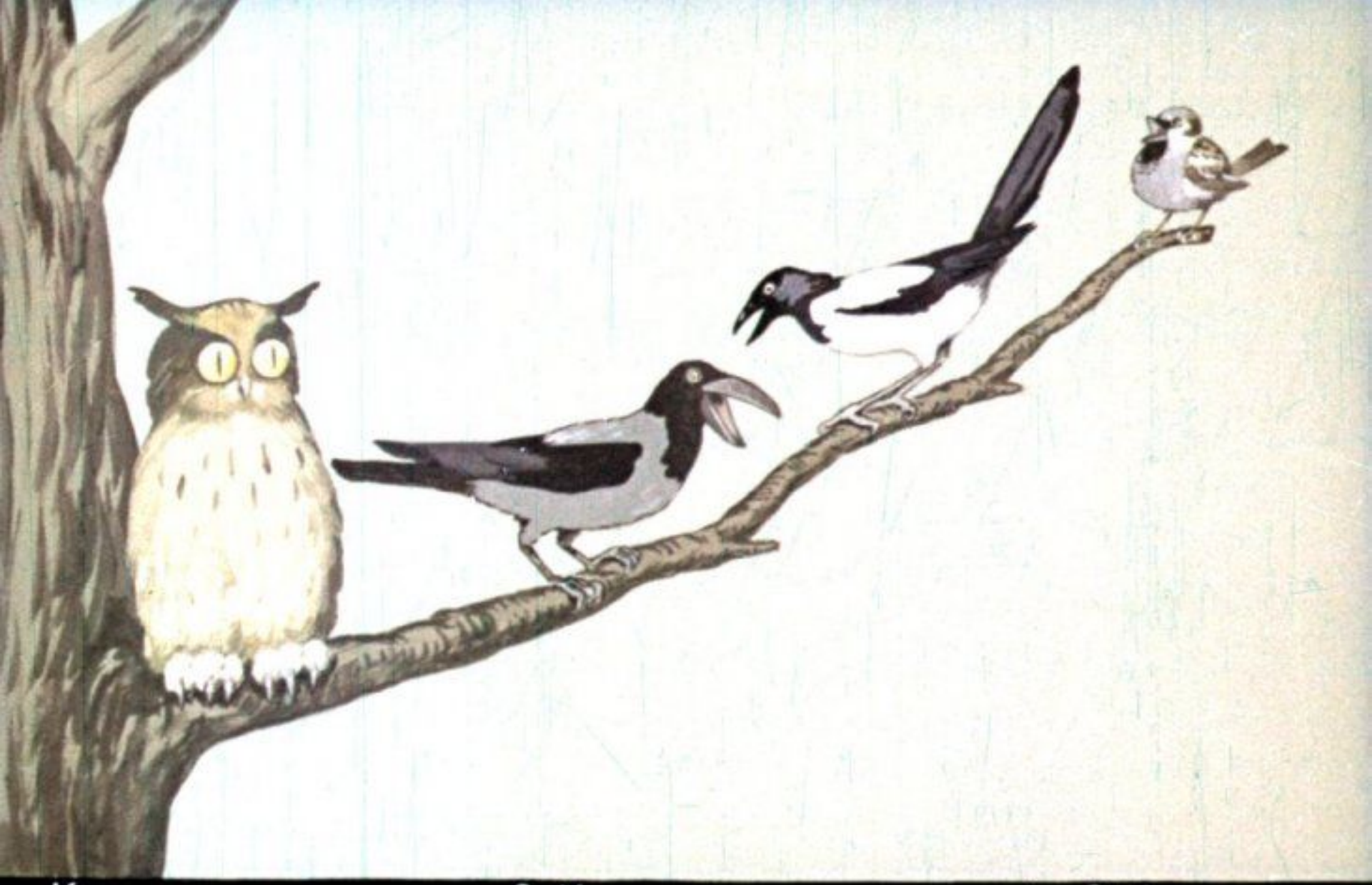

Заяц сидит слева от медведя. Кто сидит: справа от медведя; слева от зайца; слева от лисицы; справа от лисицы; между зайцем и лисицей; между ёжиком и зайцем?

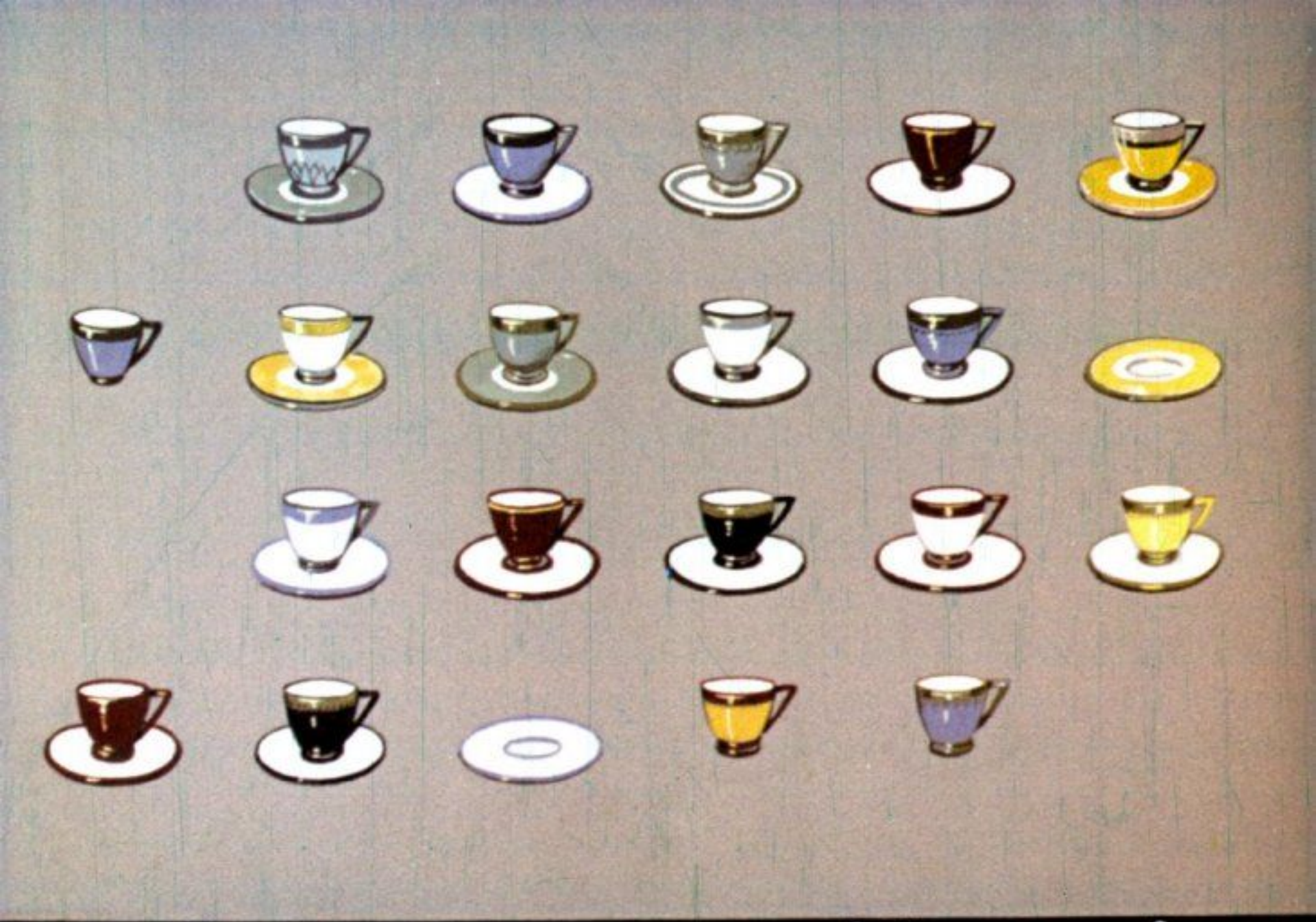

Кто сидит выше совы? Кто сидит ниже воробья? Кто сидит между сорокой и совой? Кто сидит между воробьём и совой? Кто сидит выше воробья?

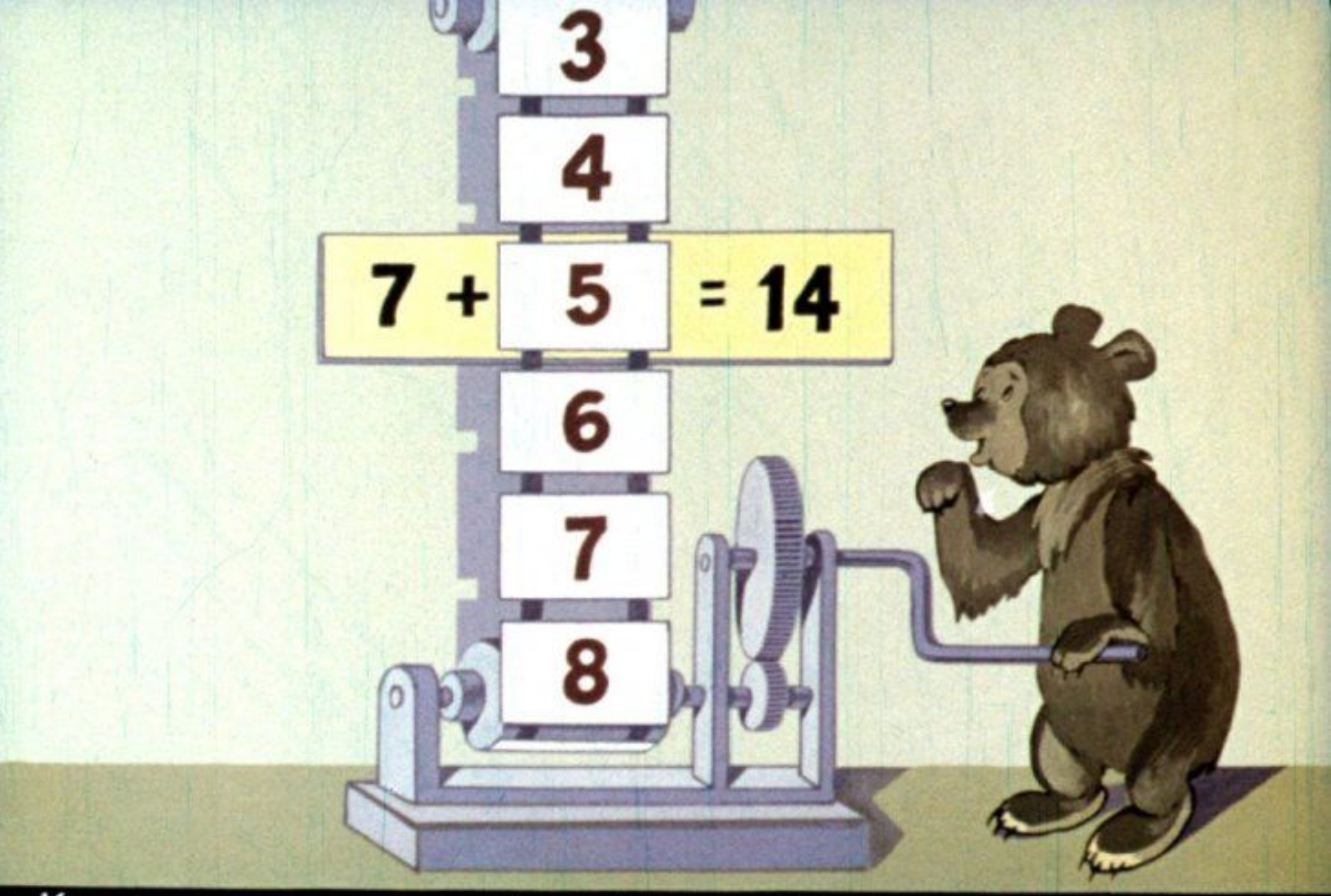

Чего больше: блюдец или чашек? Чего меньше?

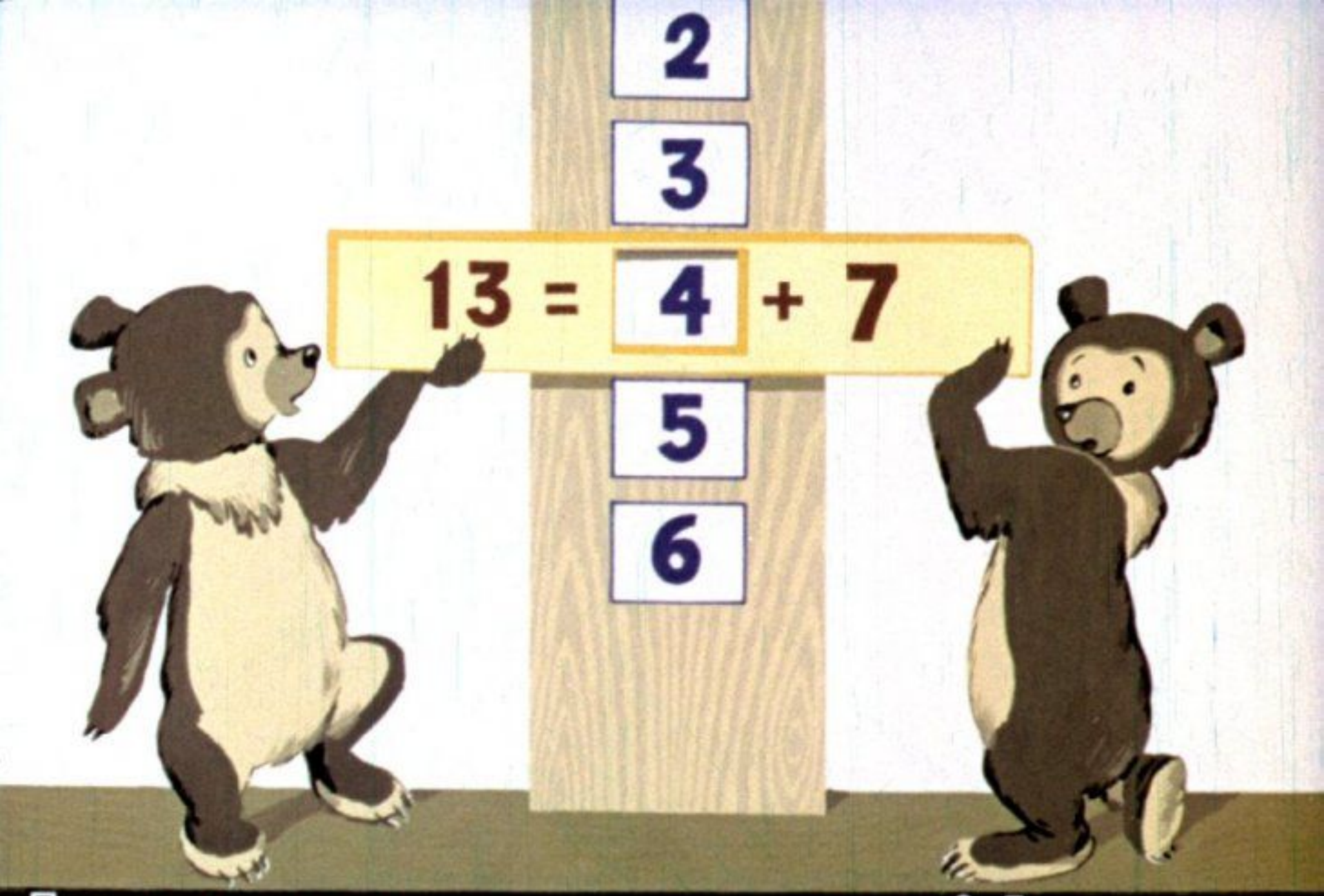

Как нужно передвинуть ленту—вверх или вниз, чтобы исправить ошибку?

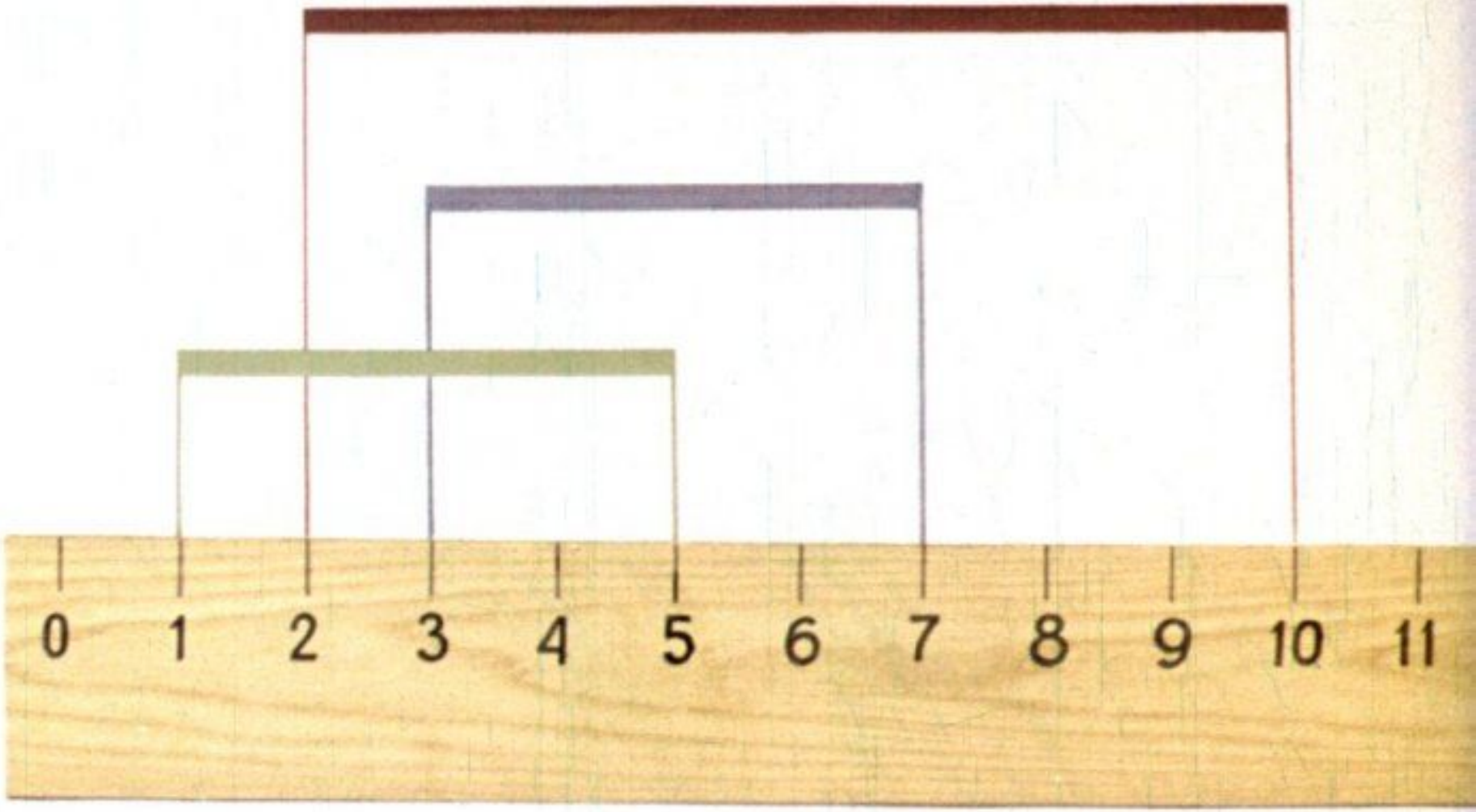

Правильно ли медвежата установили рамку? Будет ли запись верной, если опустить рамку в самый низ?

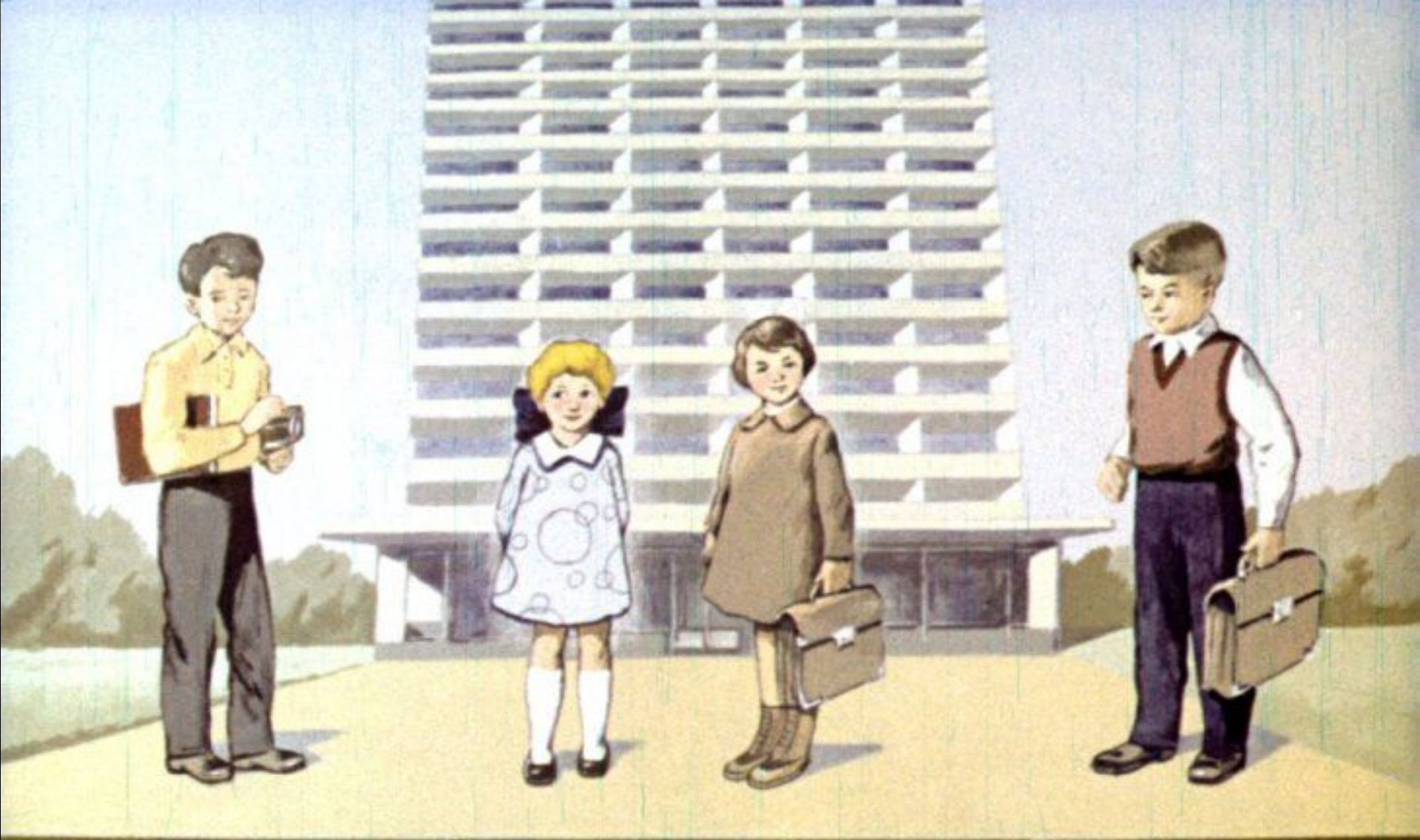

Назовите длину красного отрезка; синего; зелёного. Какой из отрезков самый длинный; самый короткий?

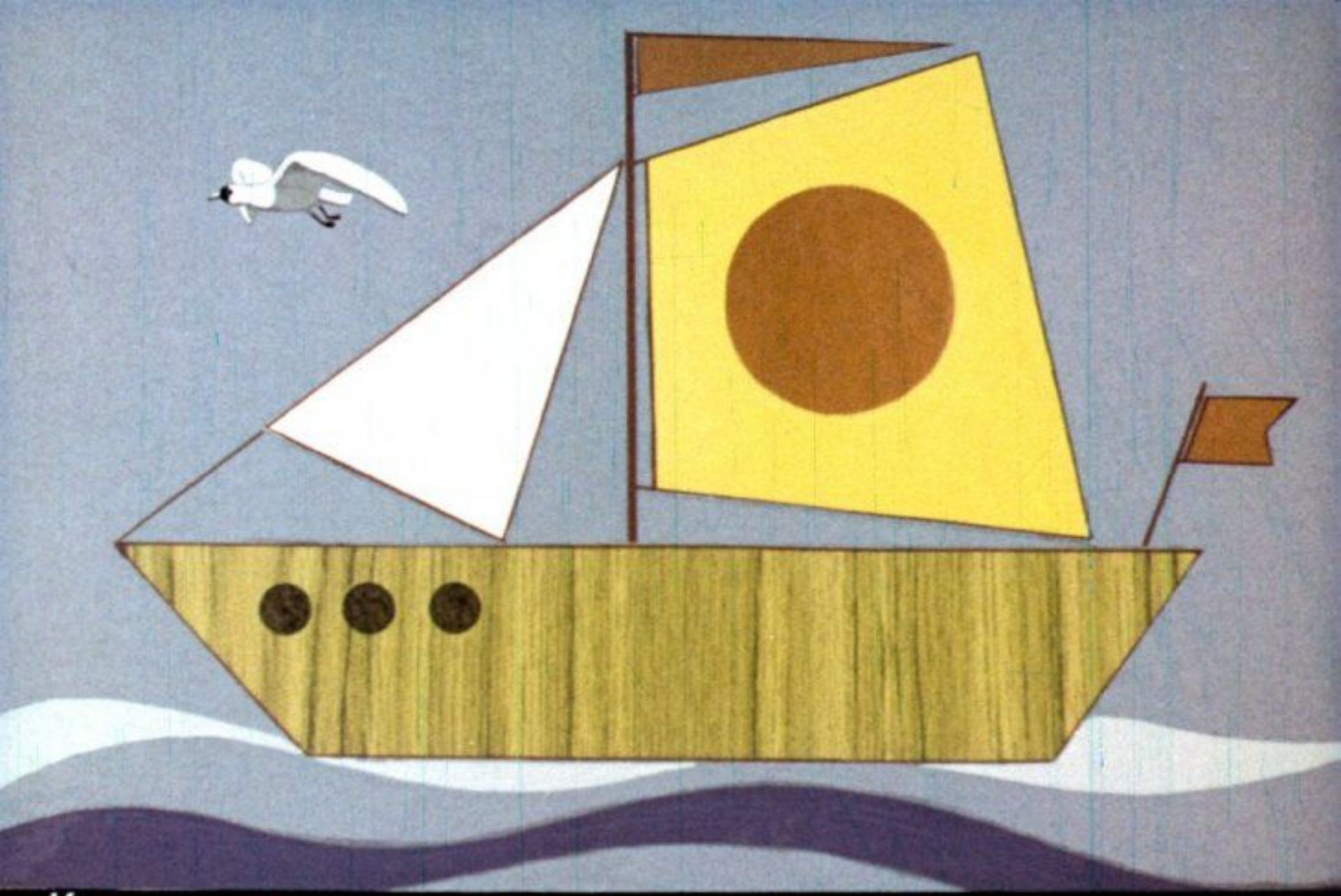

Витя Катя Вера Костя

Витя живёт на 18 этаже, а Костя—на 15-м. Катя и Вера живут выше Кости, но ниже Вити. Катя живёт выше Веры. На каких этажах живут девочки?

Какие знакомые геометрические фигуры вы видите на этом рисунке? Кто назовёт больше геометрических фигур?

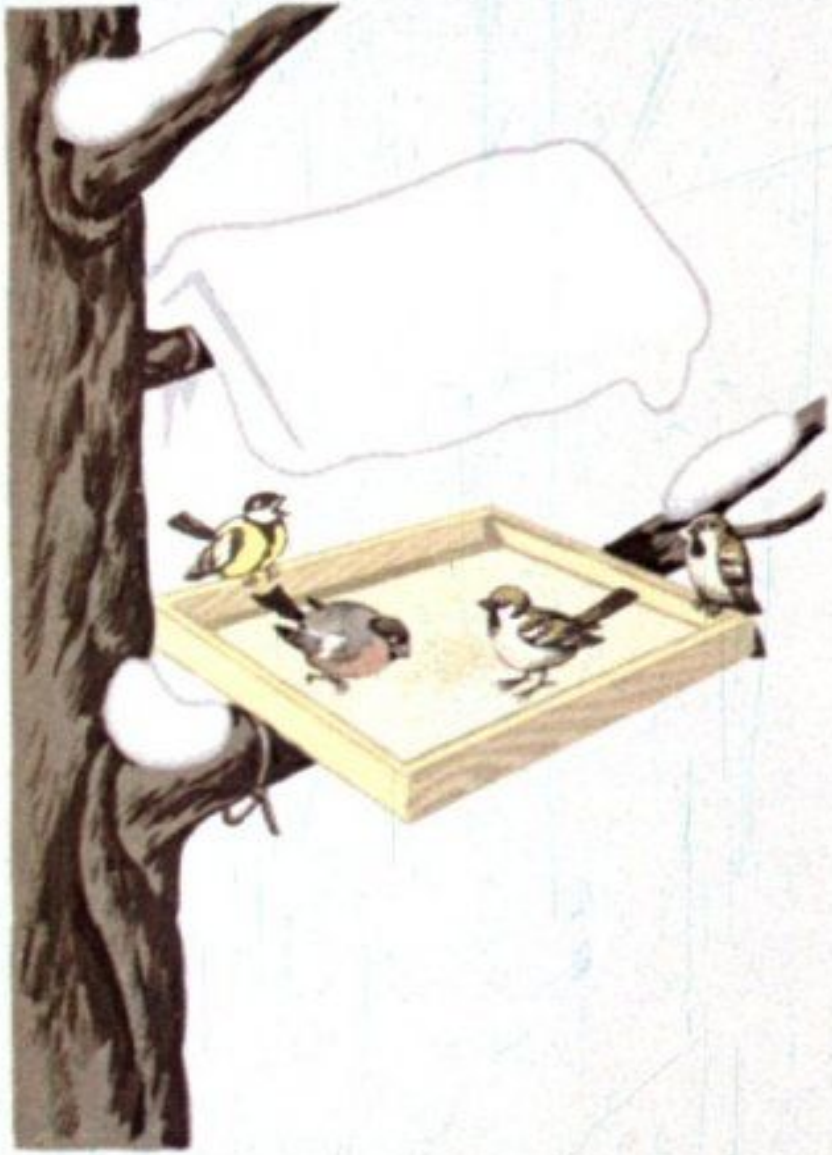

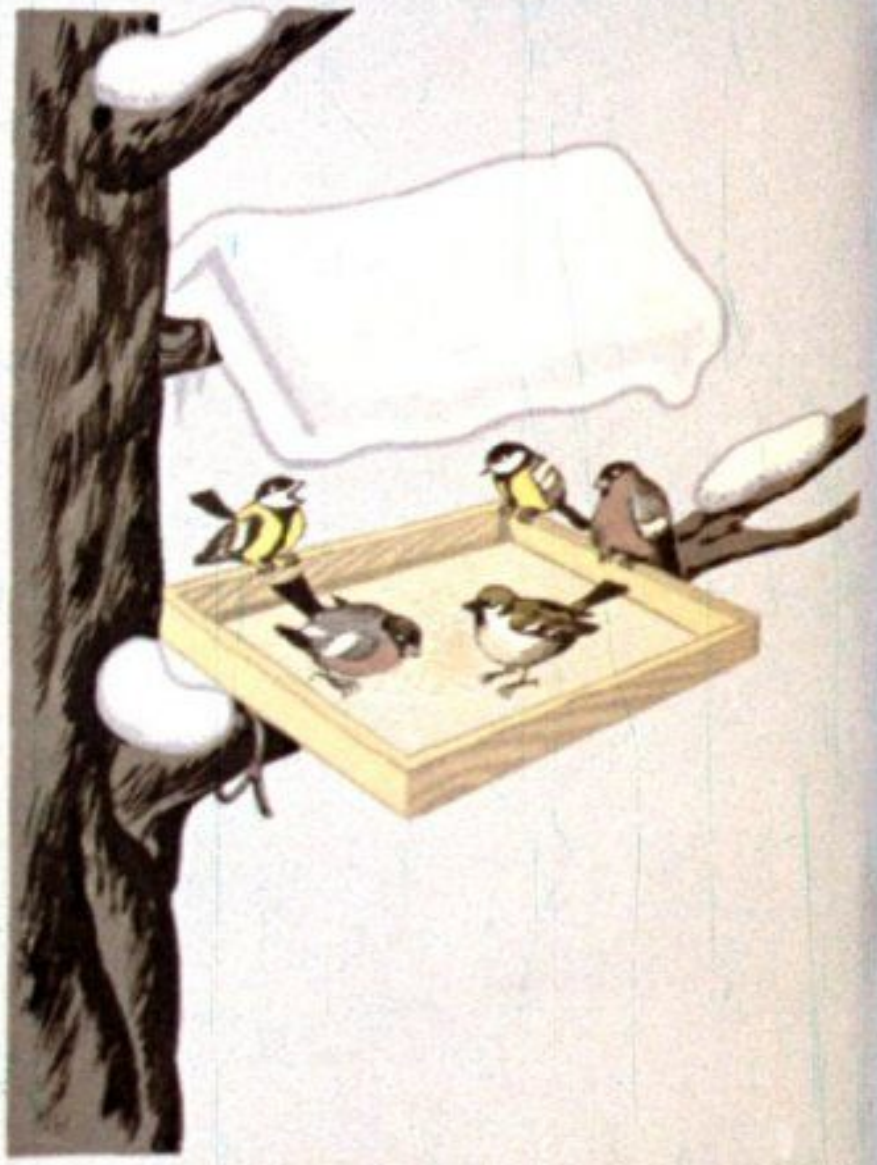

У кормушки собираются птицы. Придумайте и решите задачу.

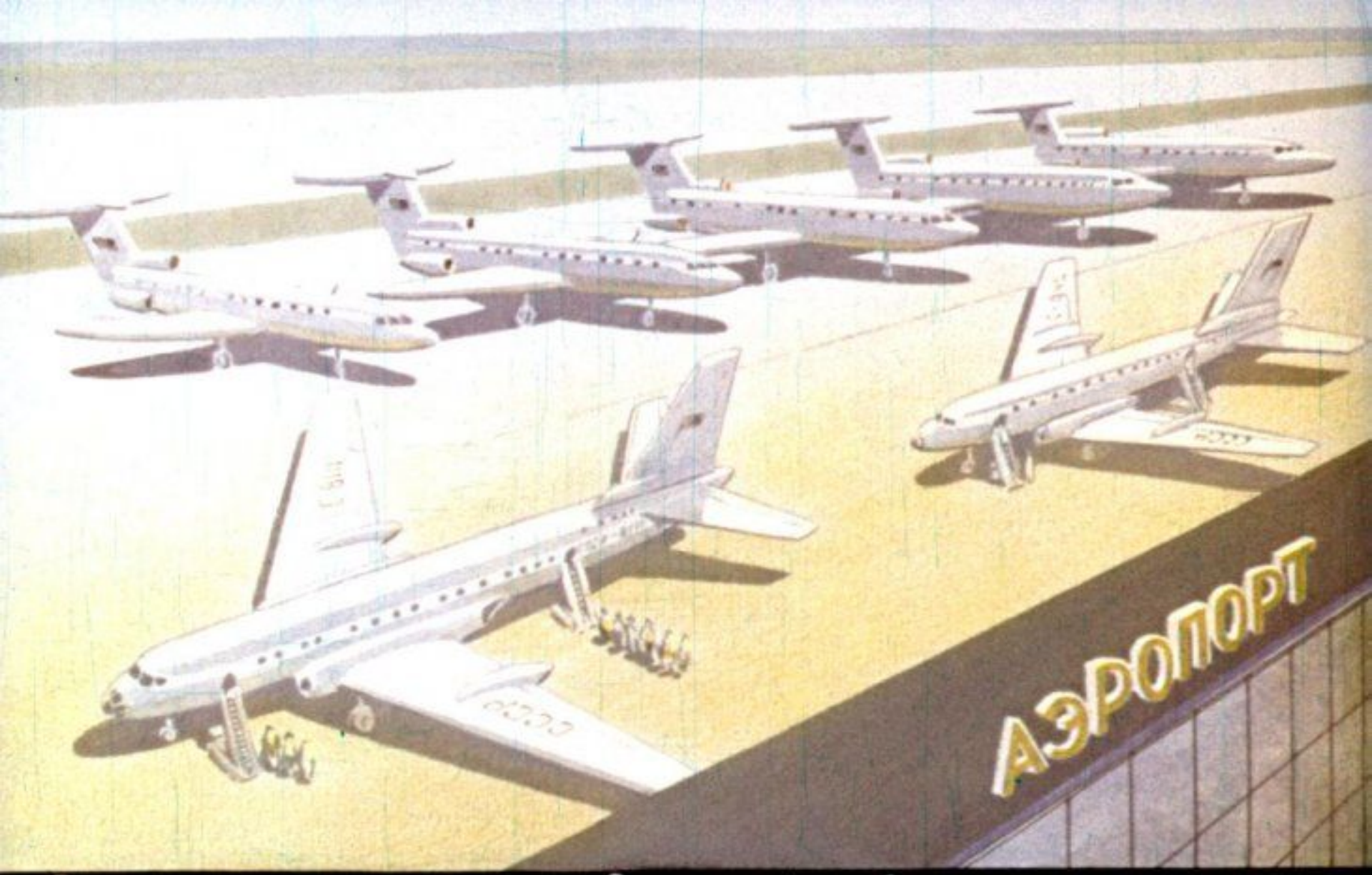

В аэропорту осталось на 2 самолёта больше, чем улетело. Сколько самолётов улетело? Сколько самолётов было в аэропорту первоначально?

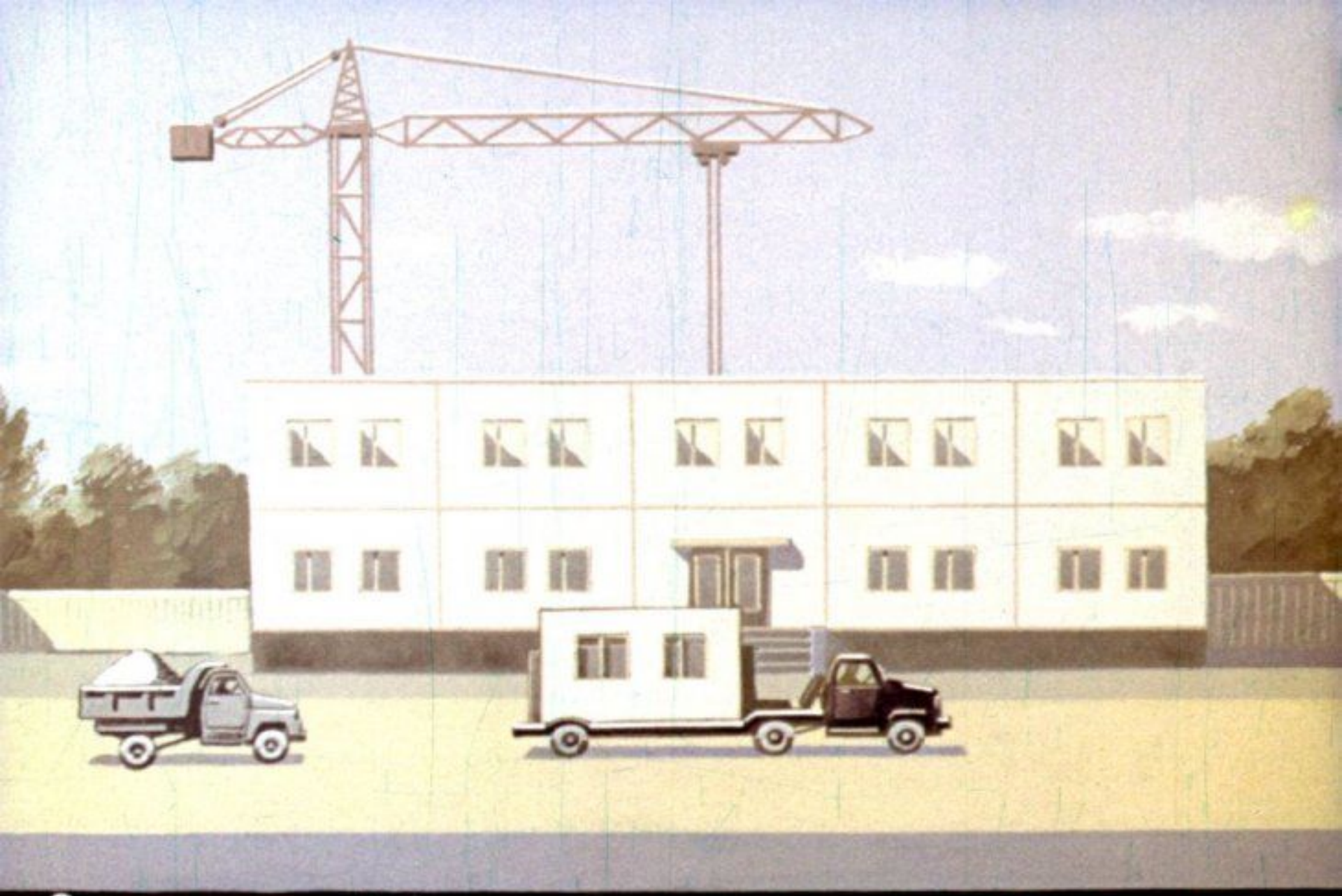

Сколько этажей будет в доме, если число построенных этажей на 5 меньше числа непостроенных?

Диафильм по математике для классной и внеклассной работы сделан по заказу Министерства просвещения РСФСР

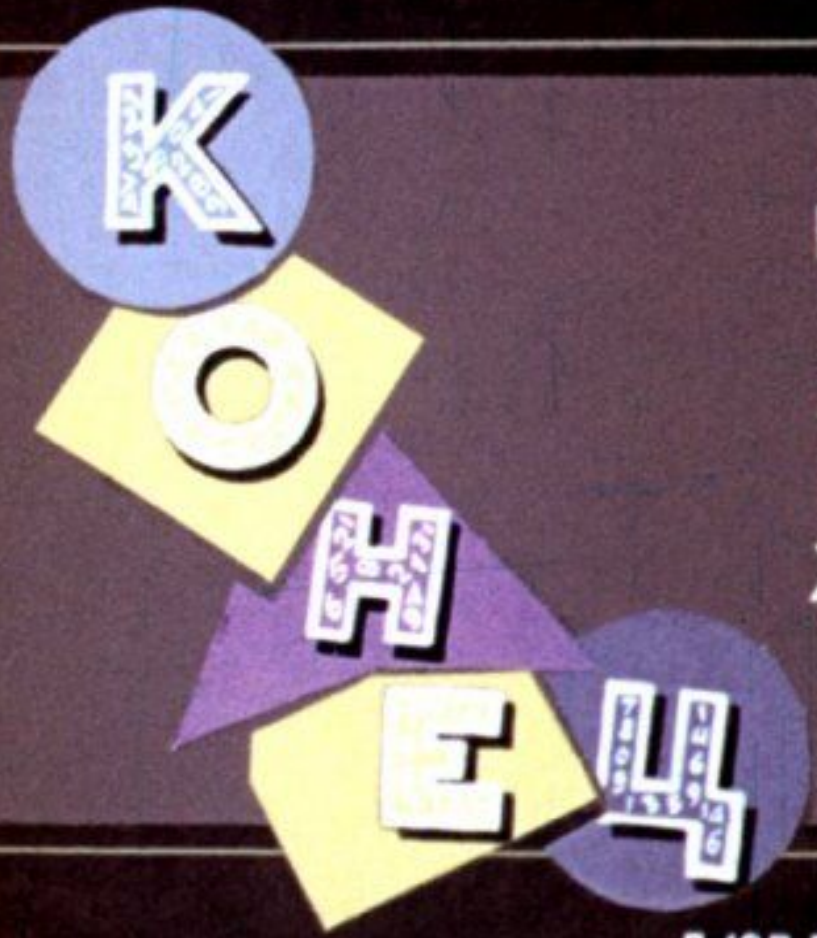

Автор Н. Янковская
Консультант кандидат педагогических наук М. Моро
Художник С. Волков
Редактор Л. Книжникова
Художественный редактор А. Морозов

Д-197-74
Студия «Диафильм» Госкино СССР, 1974 г.
101000, Москва, Центр, Старосадский пер., д. № 7
Цветной 0-30
38

- ***Используемые источники***
- ***Диафильм***
- ***http://diafilmy.su/2589-pro-obezyanku.html***