Точка. Линия. Прямая и кривая линии Занятие 11

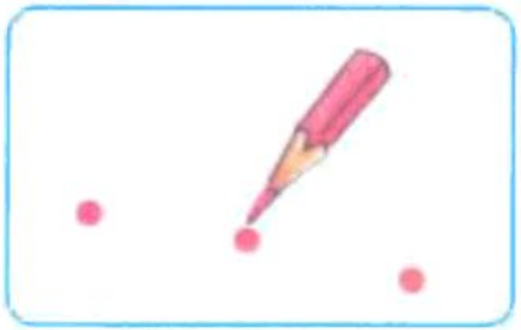

Точка

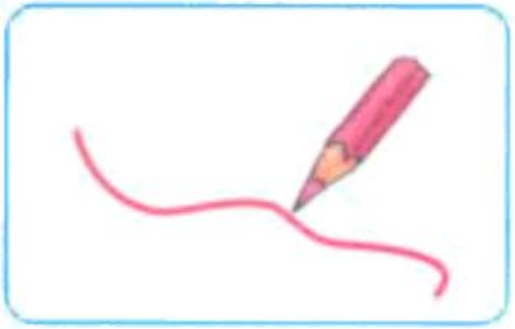

Кривая

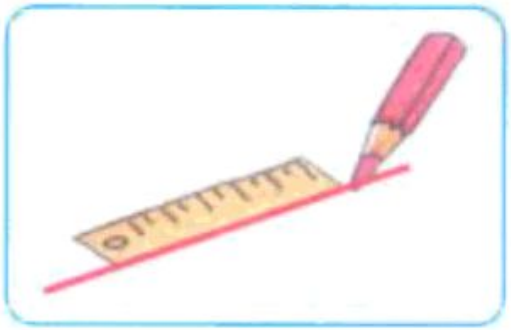

Прямая

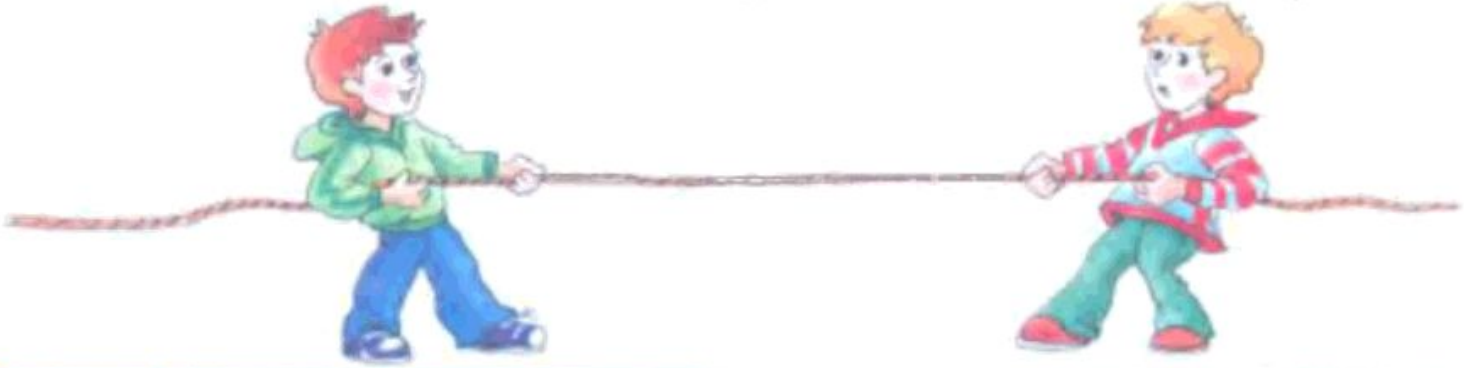

1

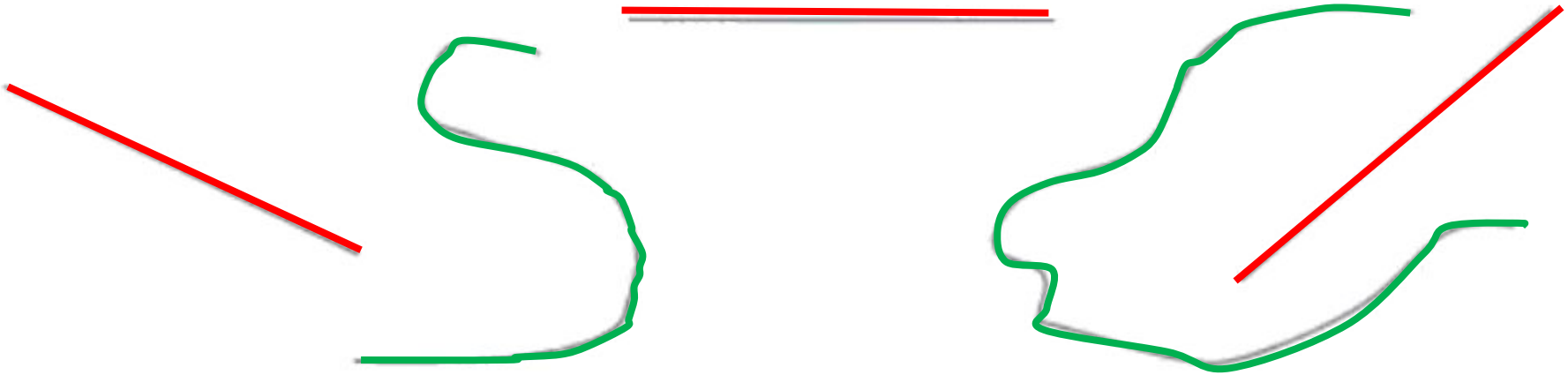

Обведи прямые линии красным карандашом, а кривые — зелёным. Каких линий на рисунке больше? На сколько?

2

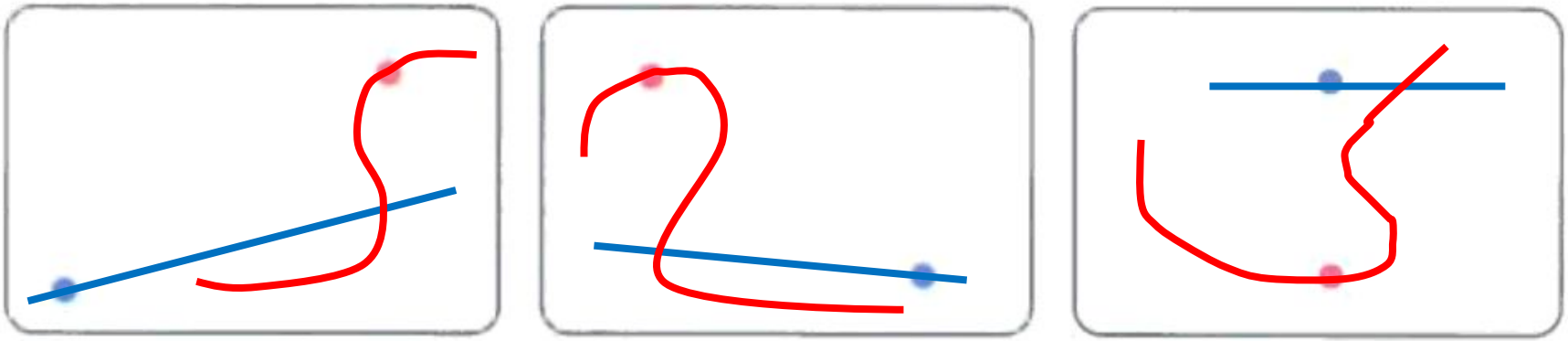

На каждом рисунке проведи через синюю точку прямую линию. Через красную точку проведи кривую линию так, чтобы она пересекала прямую.

3

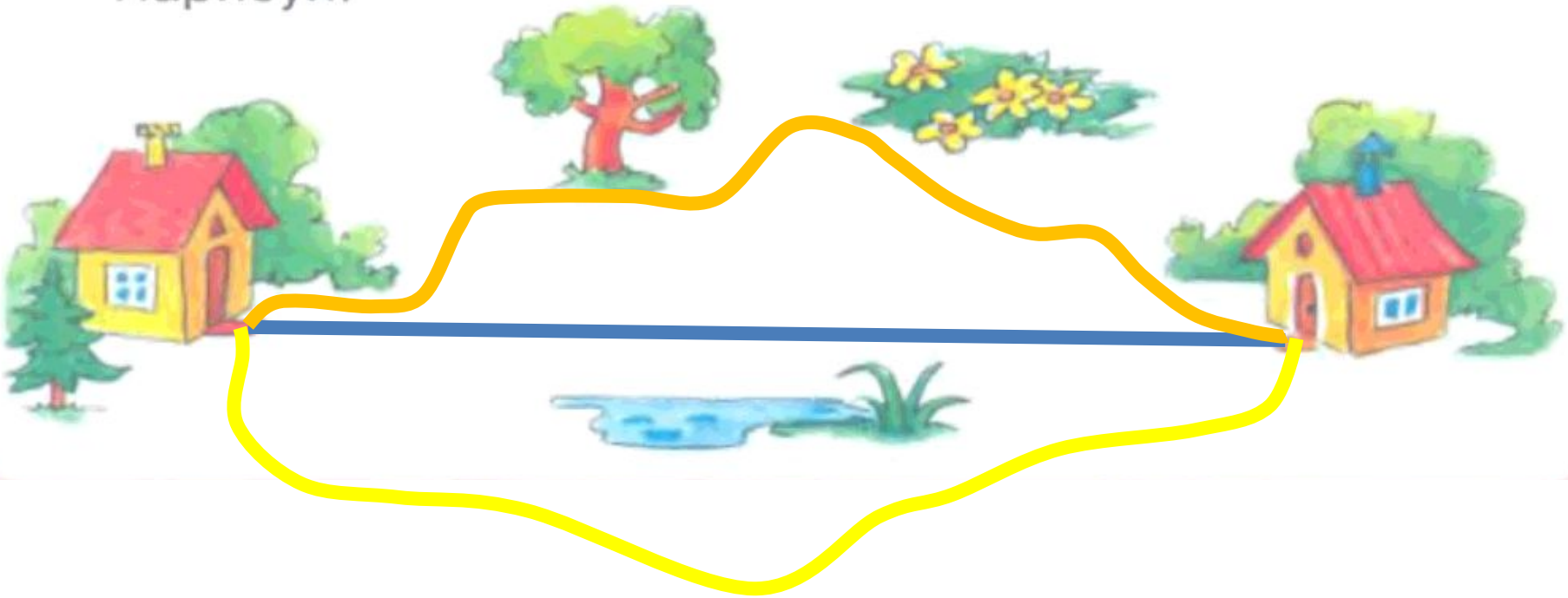

Нарисуй самый короткий путь от дома до дома. Какой линией можно изобразить более длинный путь? Нарисуй.

4 Нарисуй между красной и синей линией 2 точки, между синей и жёлтой — на 1 больше. Слева от красной линии нарисуй 1 точку, справа от жёлтой — 4 точки. Сколько всего точек ты нарисовал? Сколько точек левее жёлтой и правее красной линии?

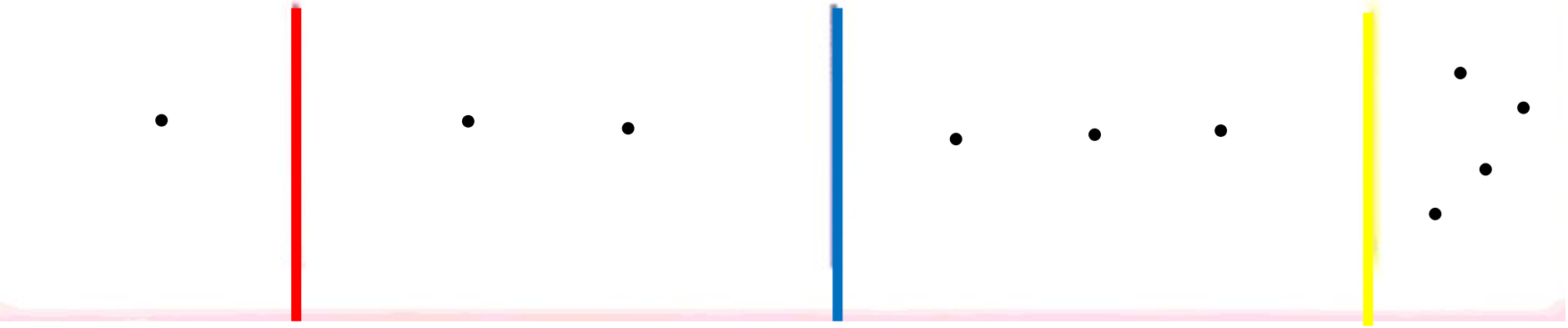

5

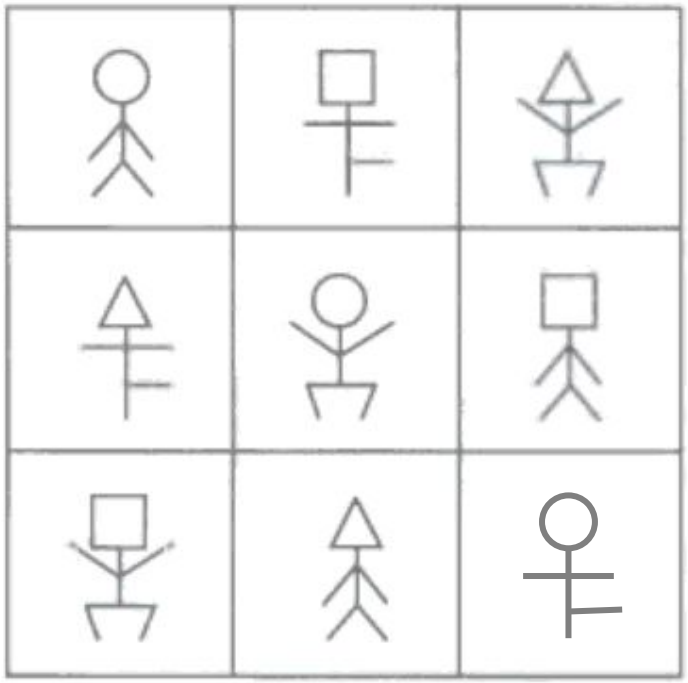

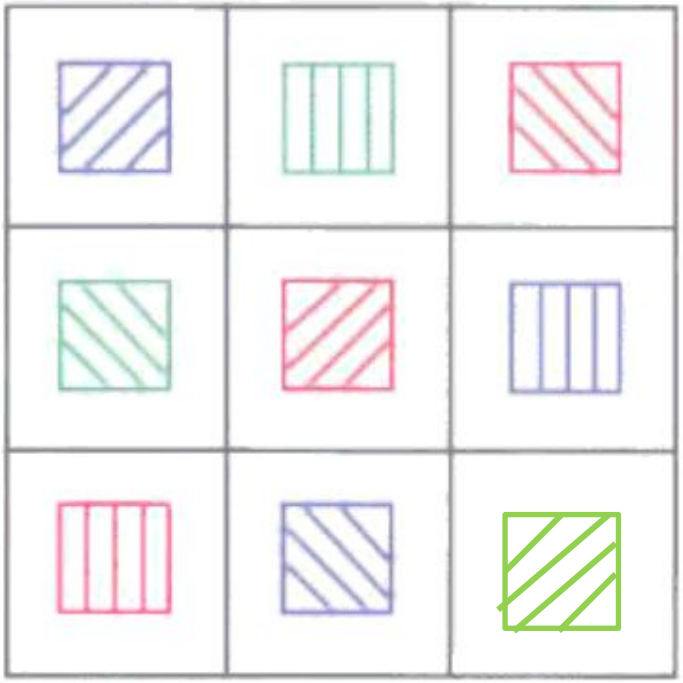