Луч. Отрезок

Занятие 12

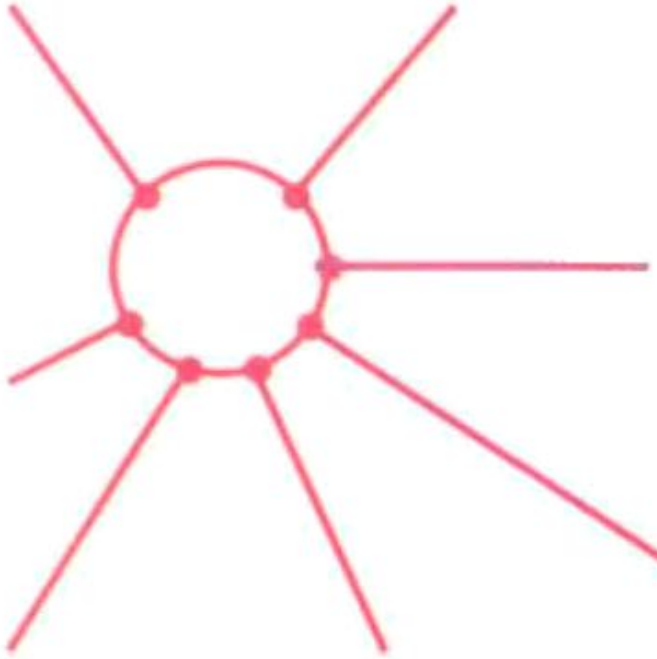

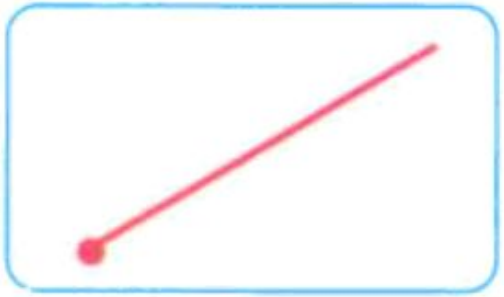

Луч

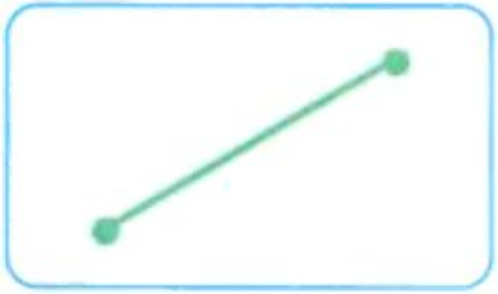

Отрезок

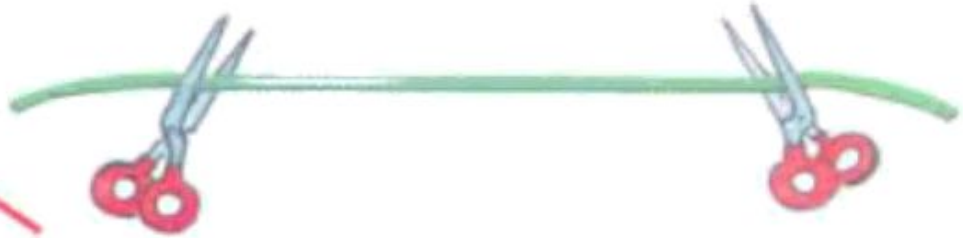

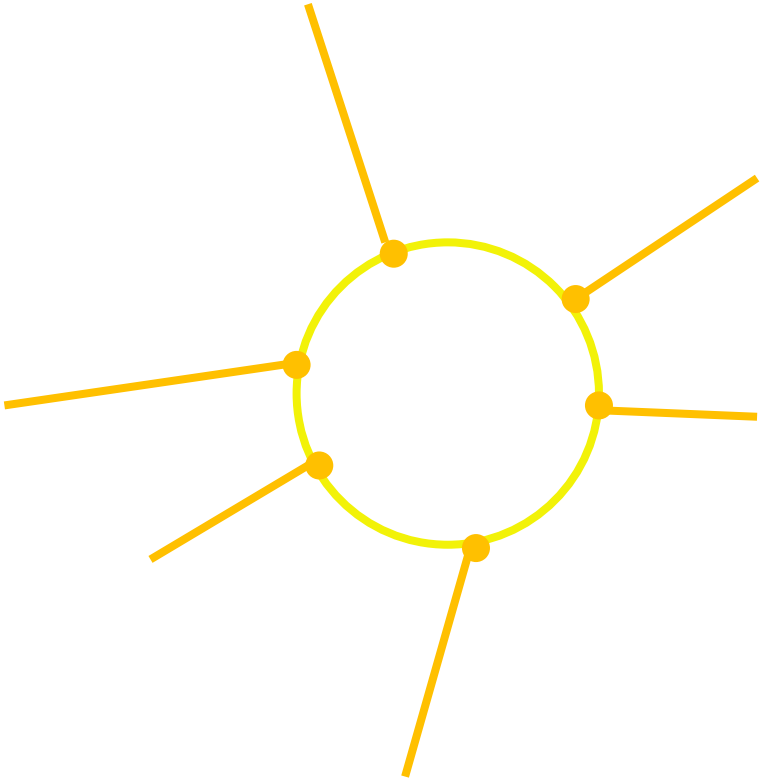

ЛУЧ

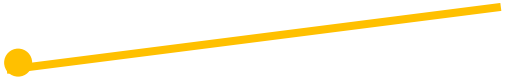

ОТРЕЗОК

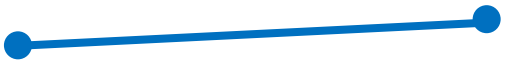

1

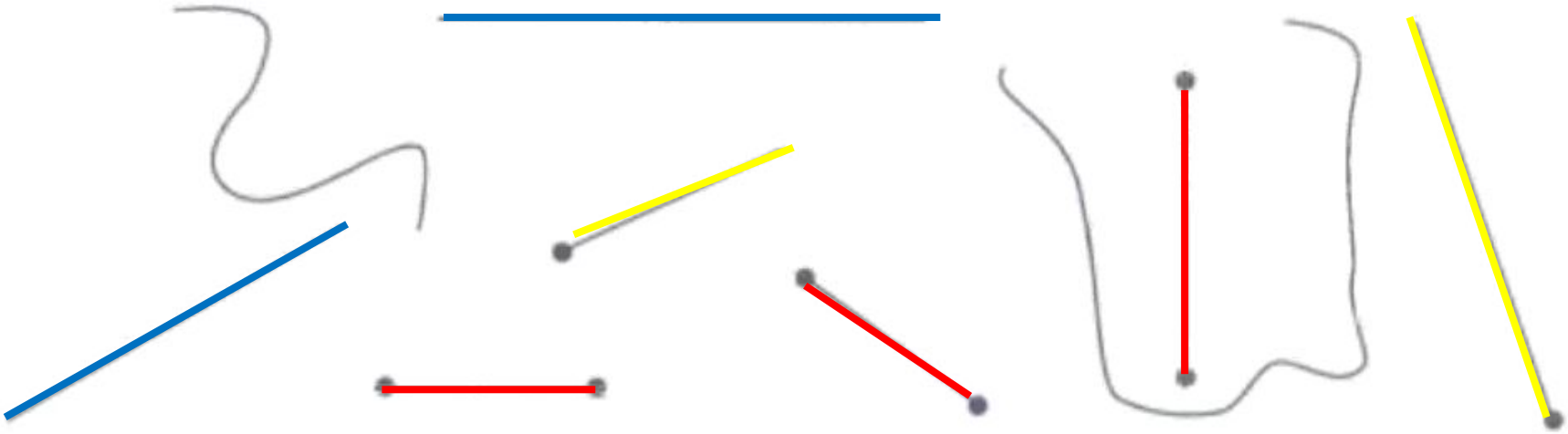

Обведи прямые линии синим карандашом, лучи — жёлтым, а отрезки — красным. Чем отличаются отрезки друг от друга?

2

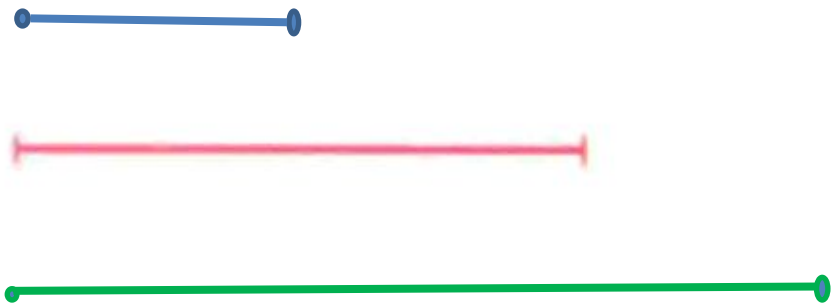

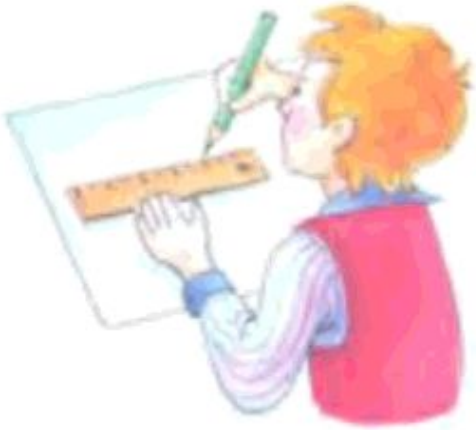

Выше красного отрезка нарисуй синий отрезок короче красного, а ниже — зелёный длиннее красного. На сколько красный отрезок длиннее синего?

3

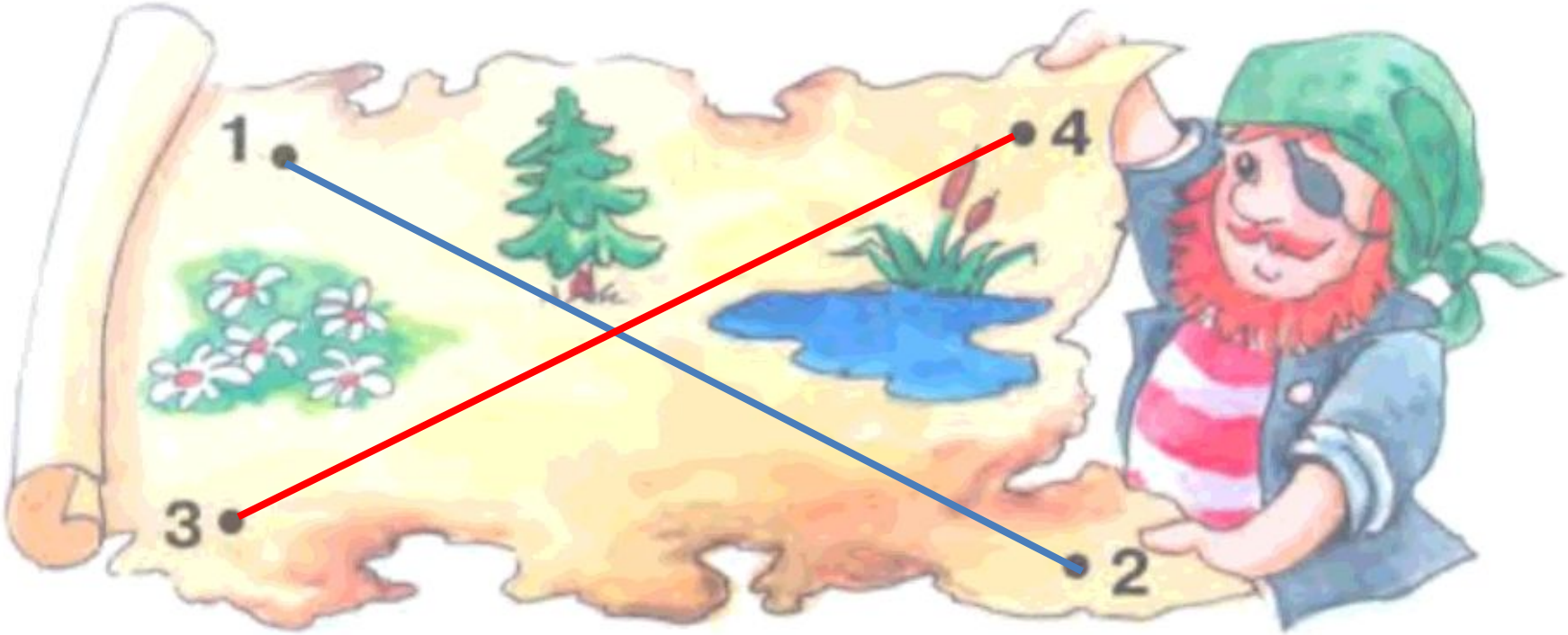

Нарисуй отрезки с концами в точках 1 и 2, 3 и 4. Расскажи, где находится место пересечения отрезков.

4

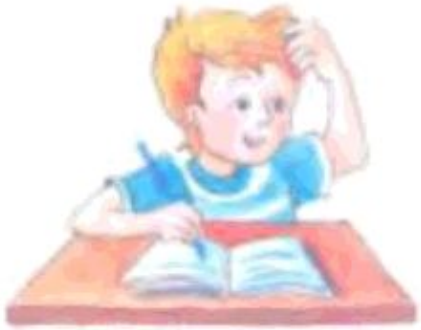

Сравни с помощью знаков >, < или =.

5 < 9	2 = 2	8 > 3
7 = 7	9 > 6	1 < 5
4 > 2	7 < 10	4 = 4

5

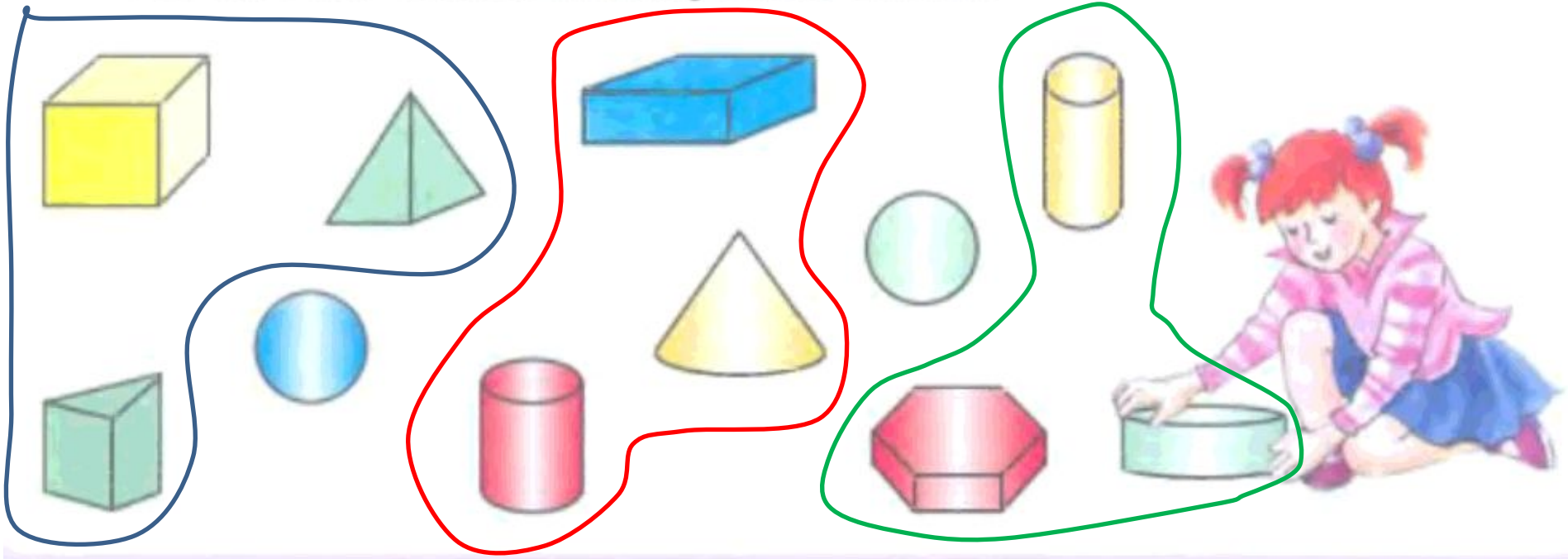

Соедини фигуры по 3 так, чтобы каждая построенная из них башенка была устойчивой.