Число 4

Занятие 15

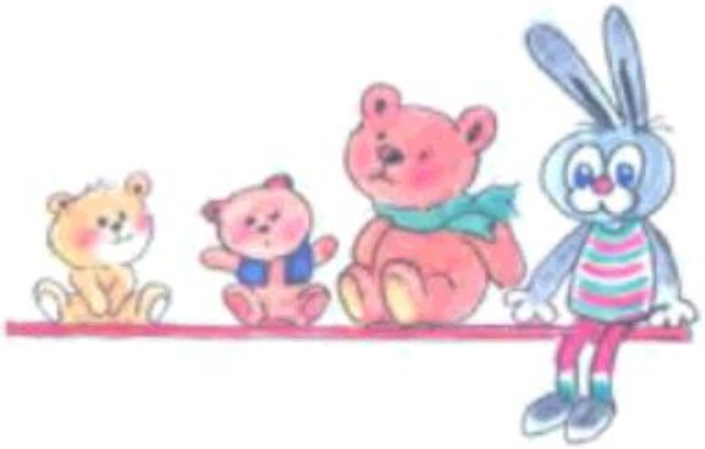

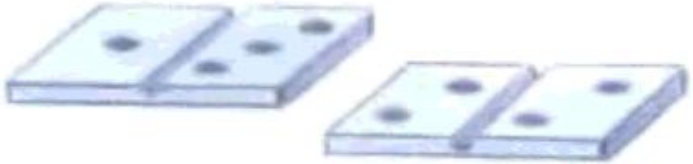

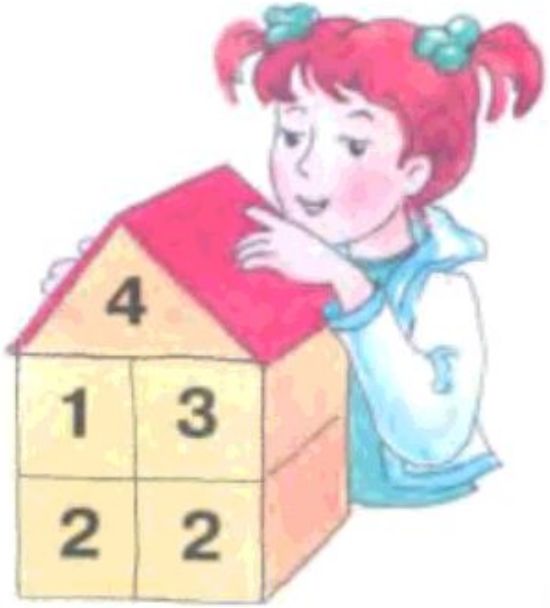
4
1 3
2 2

1

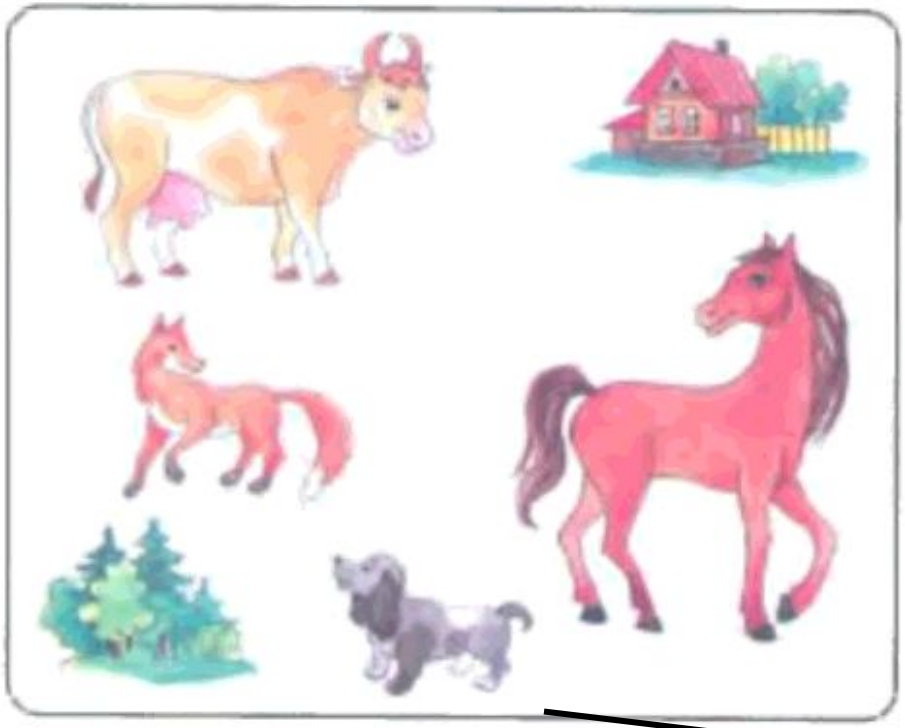

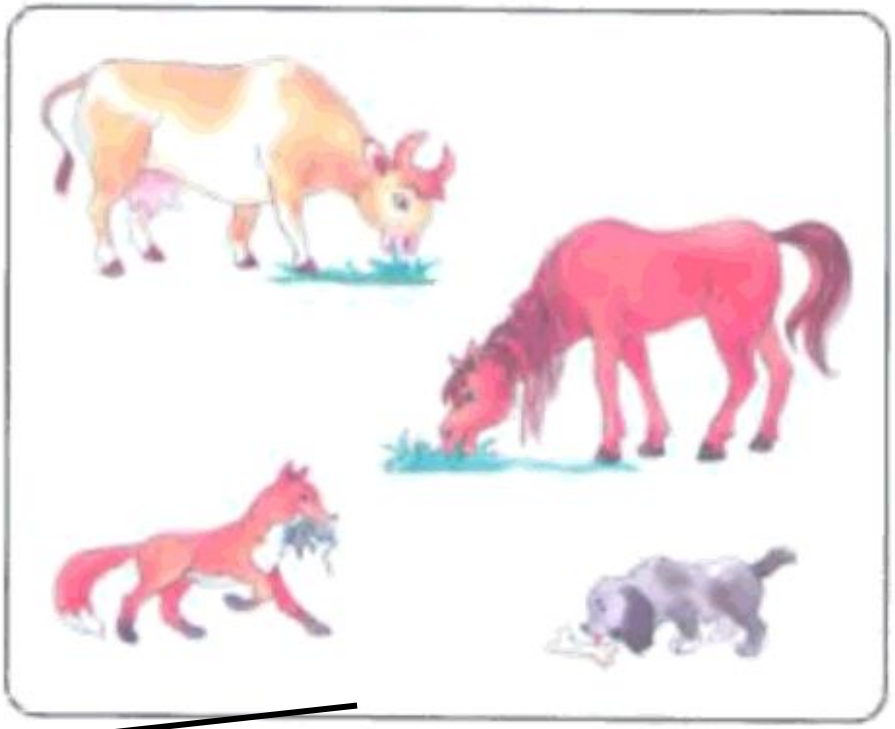

Раздели на 2 части по разным признакам и соедини с нужными равенствами.

2 + 2 = 4

1 + 3 = 4

2

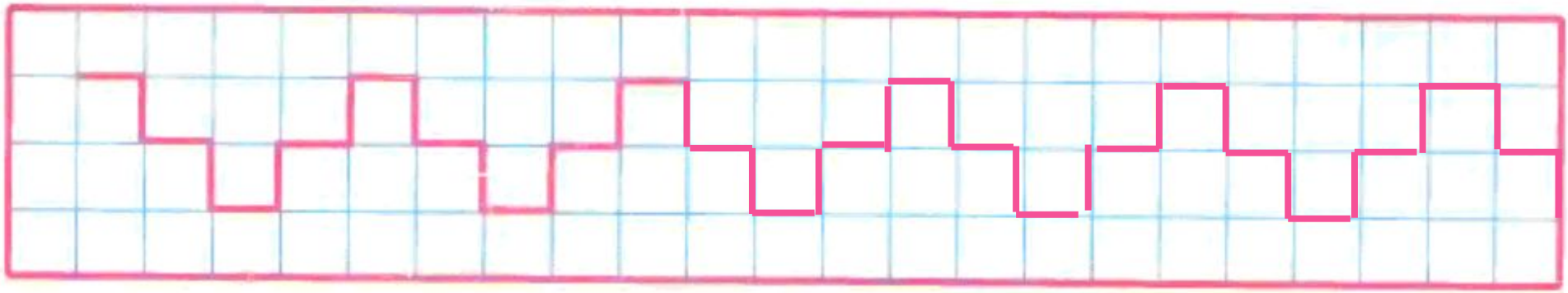

Продолжи украшать шарф.

3 Дополни до четырёх и допиши равенства.

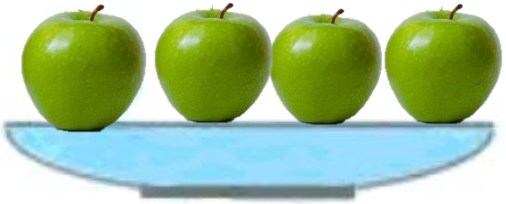

$1 + \boxed{3} = 4$

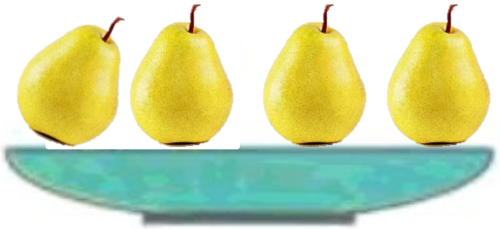

$2 + \boxed{2} = 4$

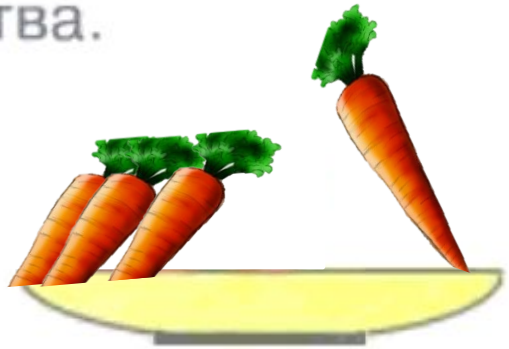

$3 + \boxed{1} = 4$

4 Заполни пустые мешки и соедини с нужными числовыми равенствами.

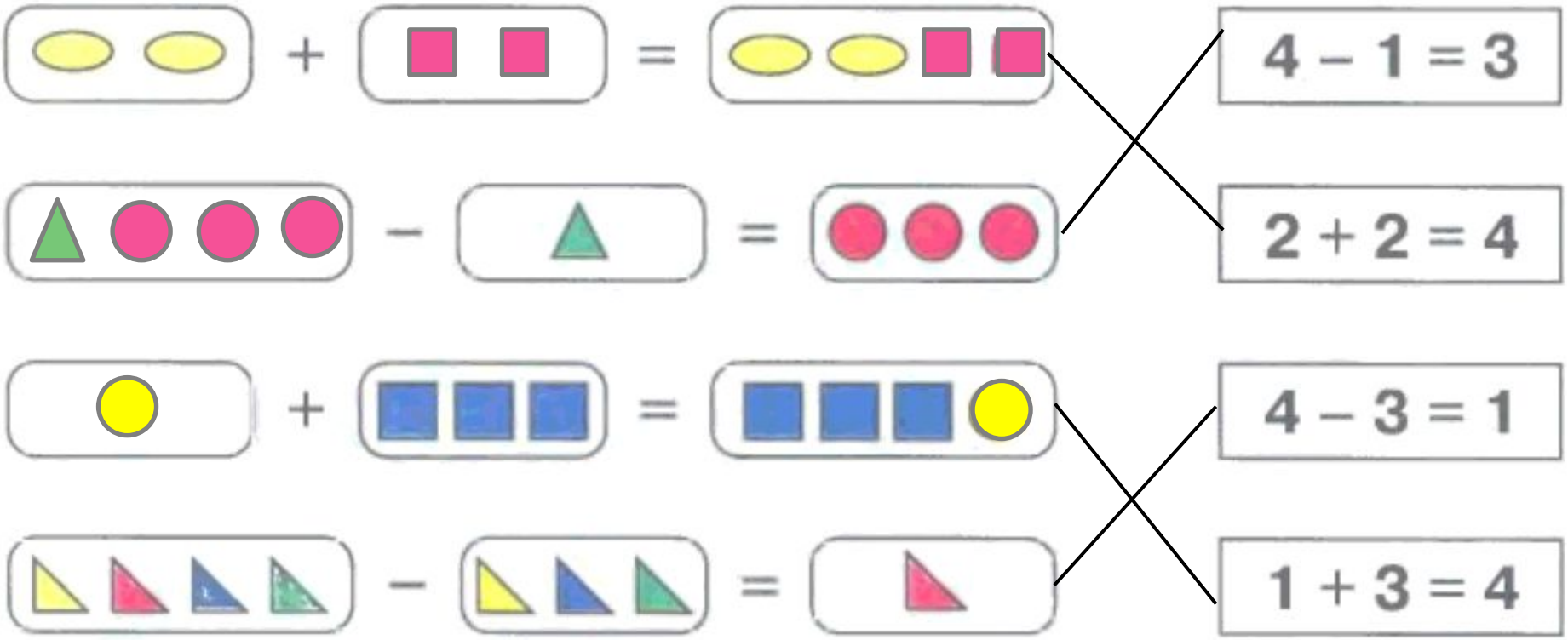

5 Раскрась.

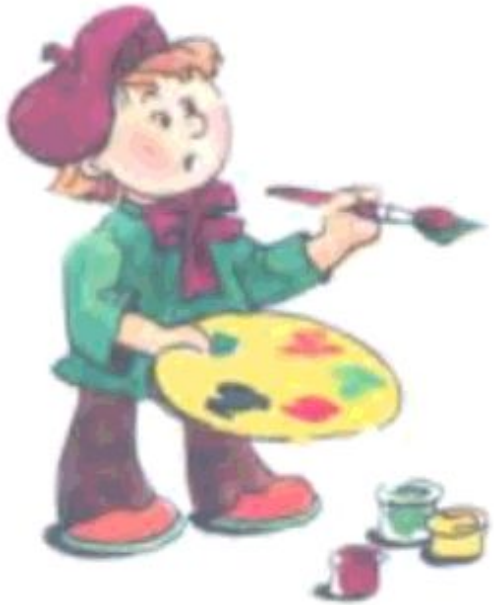

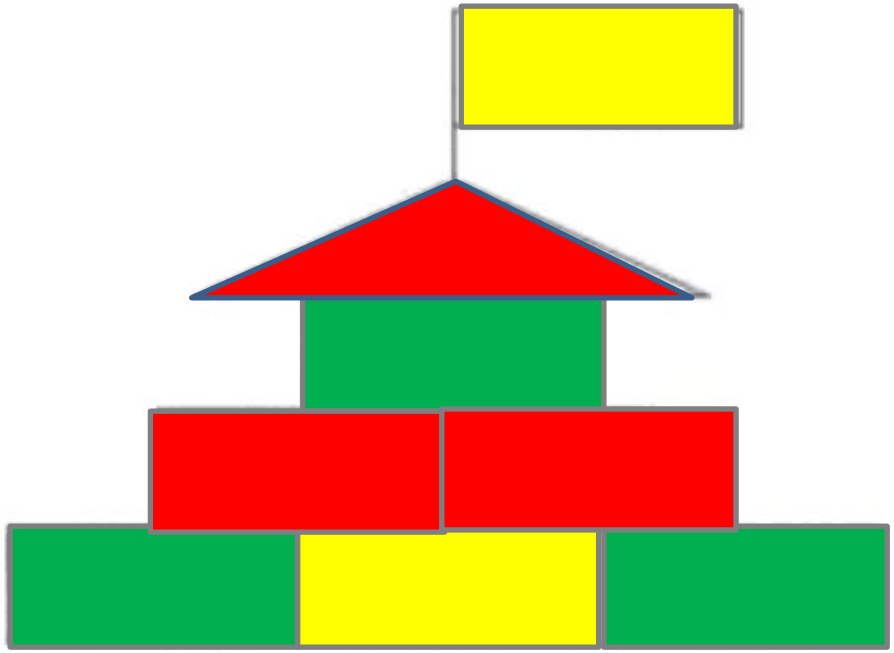

2 —

3 —

4 —