Число и цифра 5

Занятие 23

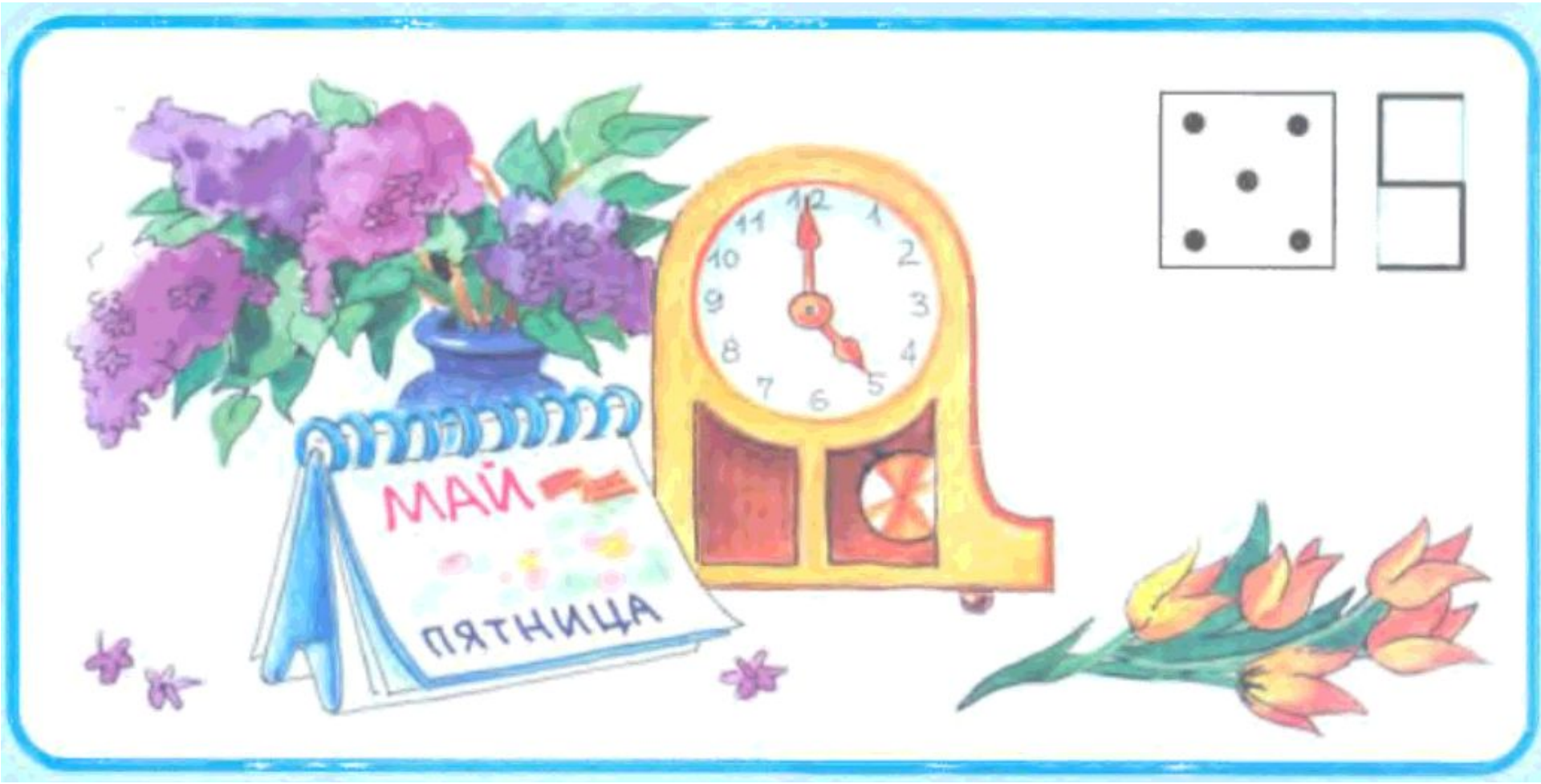
МАЙ
ПЯТНИЦА

1 На каждой картинке посчитай предметы, которые можно назвать одним словом, и запиши их количество с помощью точек и цифр.

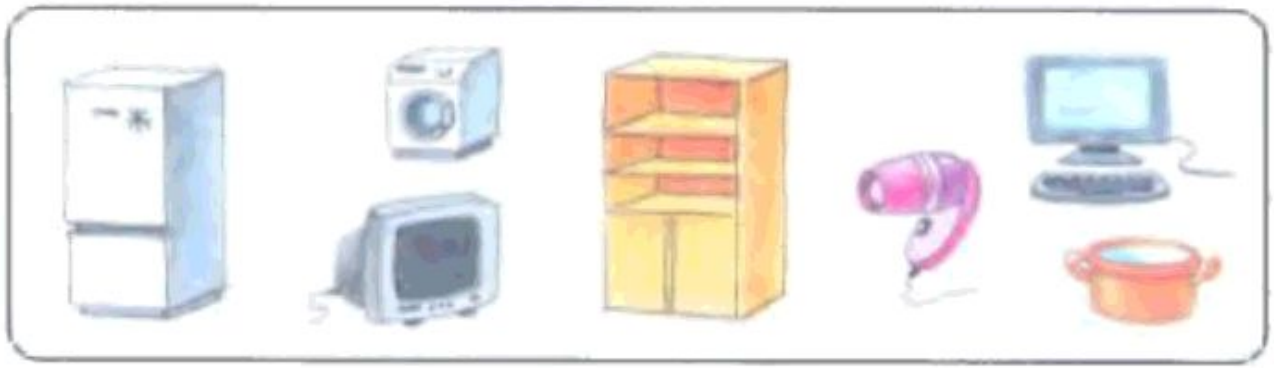

5

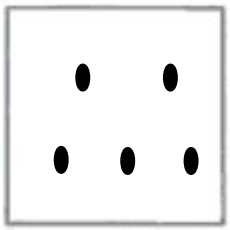

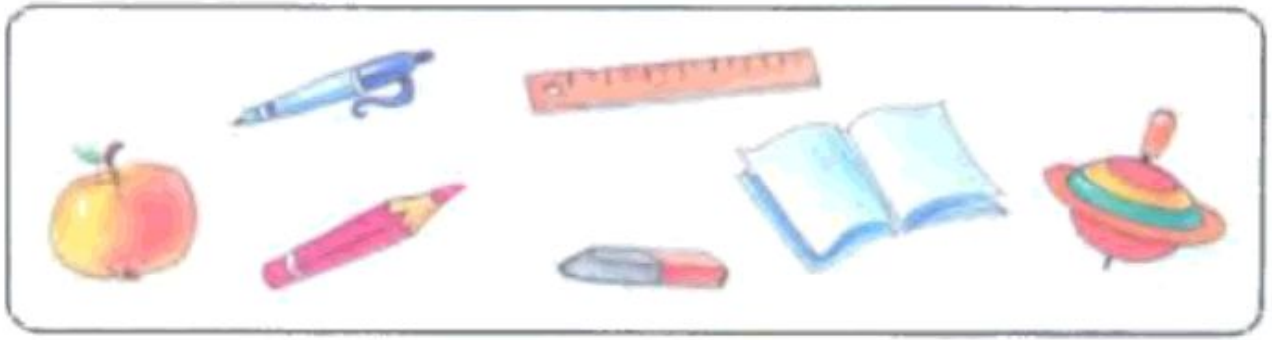

5

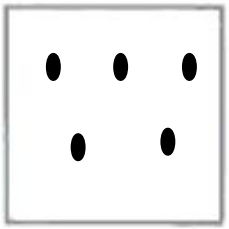

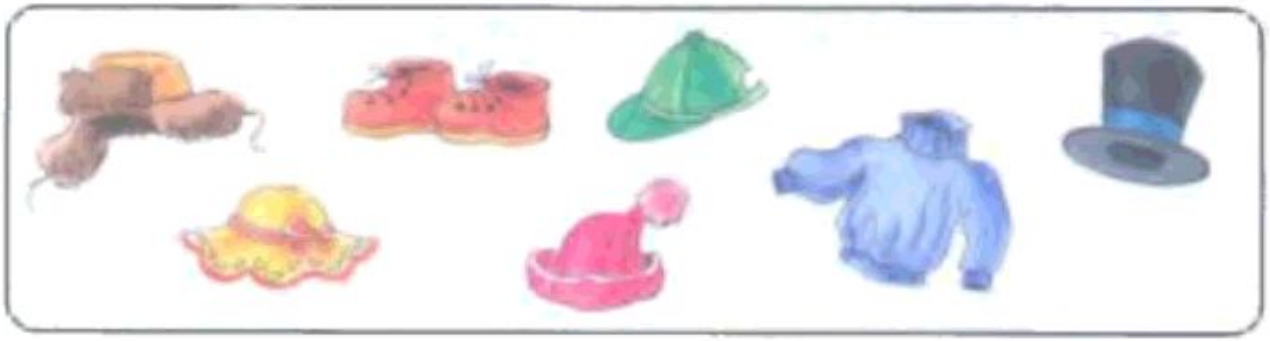

5

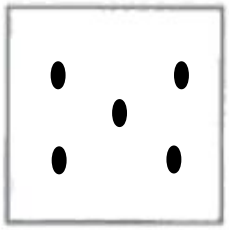

2

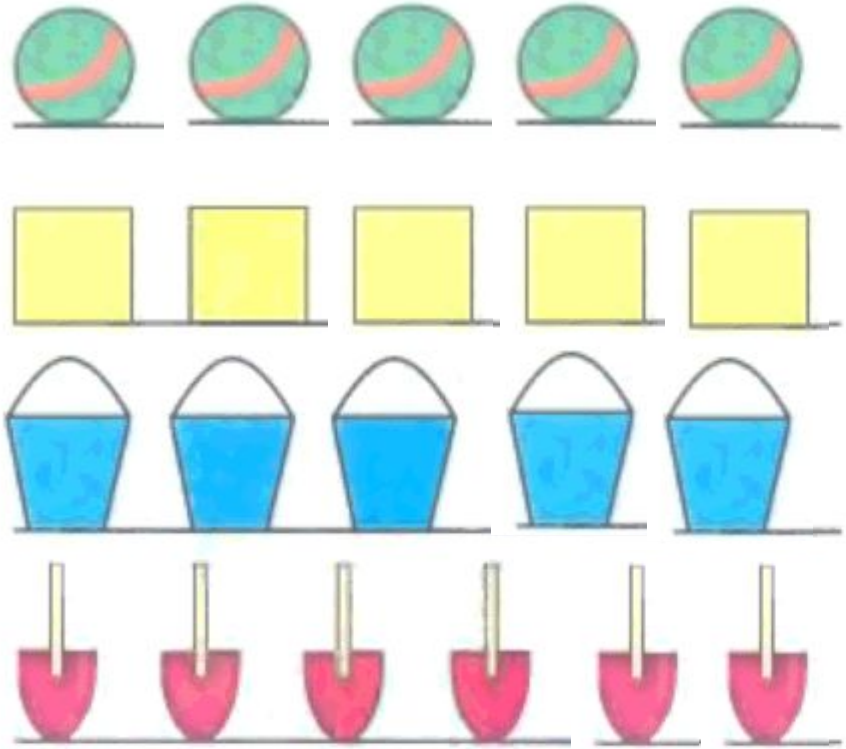

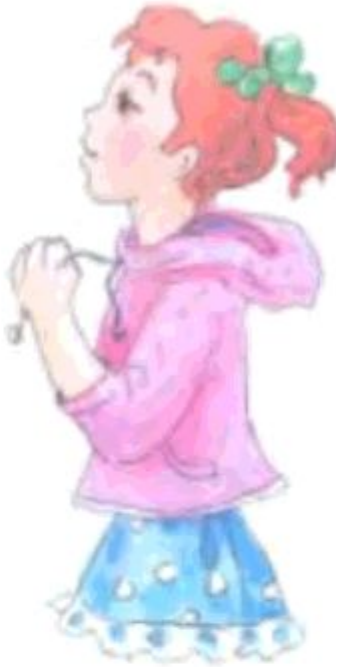

Дополни до пяти и запиши равенства.

1 + 4 = 5

2 + 3 = 5

3 + 2 = 5

4 + 1 = 5

3

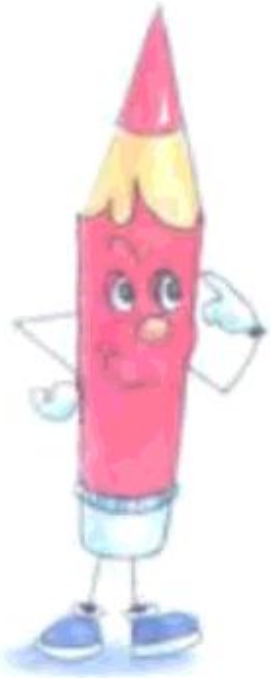

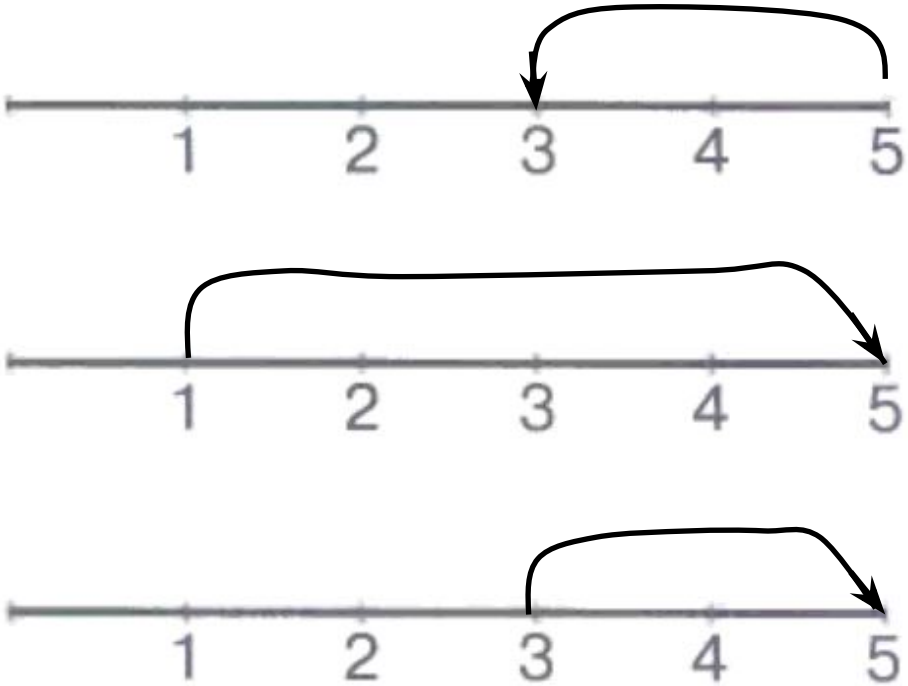

Выполни действия, используя числовой отрезок. Запиши равенства.

5 – 2 = 3

1 + 4 = 5

3 + 2 = 5

4 Допиши цифры 4 и 5 и продолжи закономерность.

5 4 5 4 5 4 5 4 5 4 5 4