Число и цифра 5

Занятие 24

1

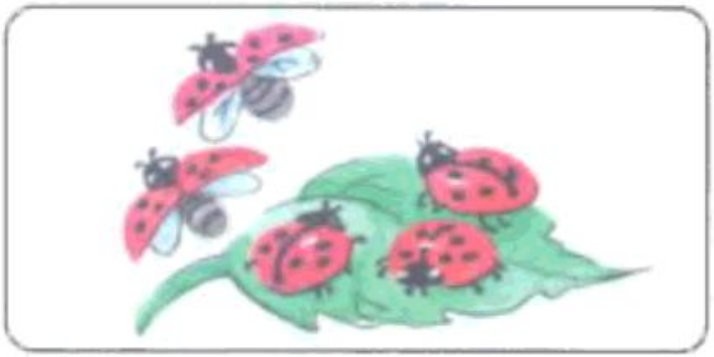

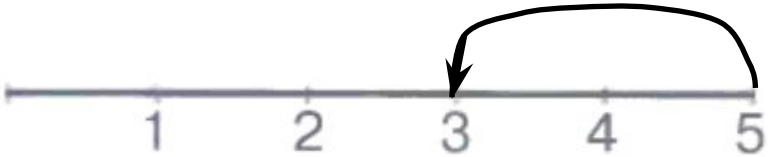

Составь задачи по картинкам. Реши их, используя числовой отрезок, запиши равенства.

5 - 2 = 3

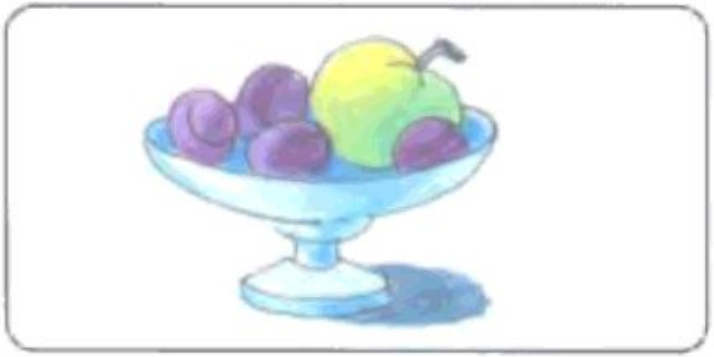

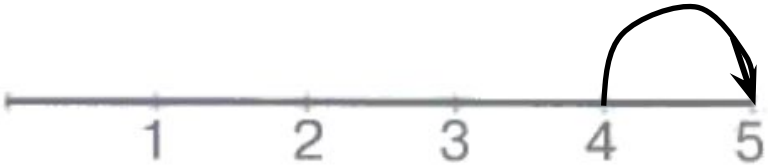

4 + 1 = 5

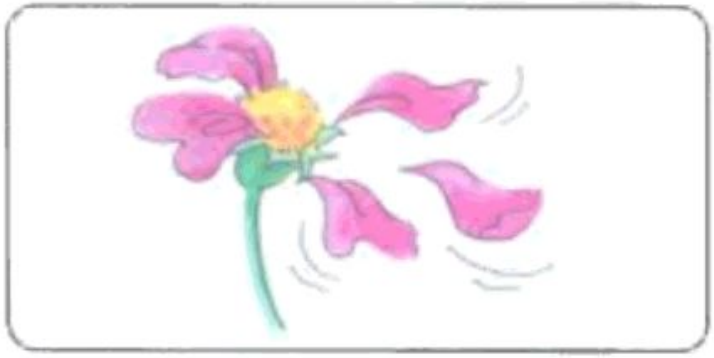

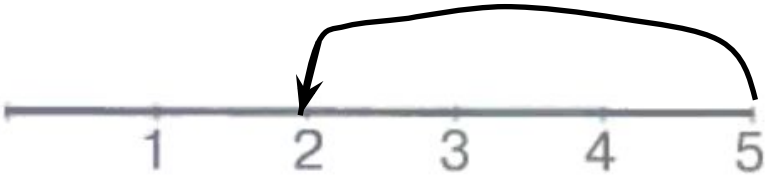

5 - 3 = 2

2

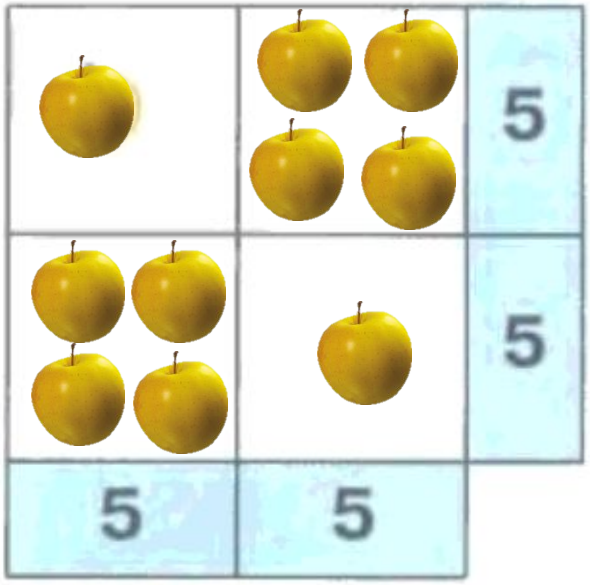

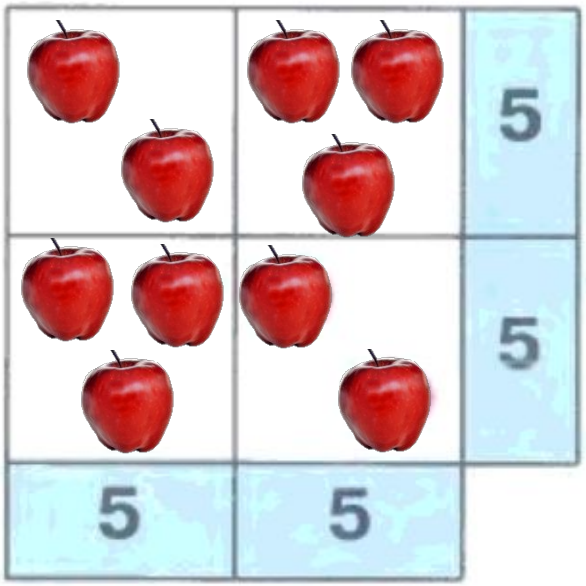

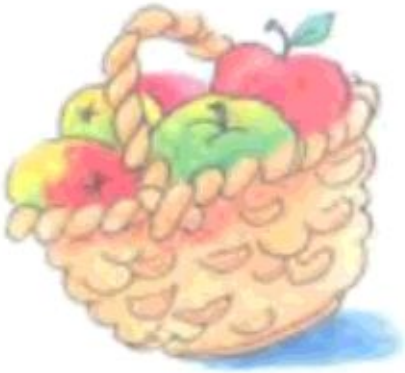

Разложи яблоки так, чтобы при их сложении в строчках и столбиках получалось число 5.

3

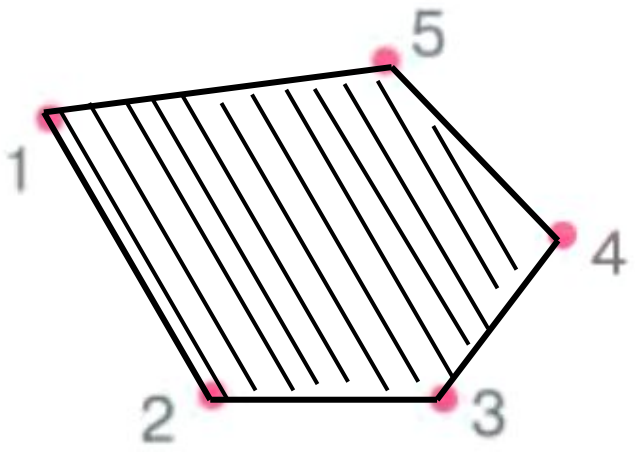

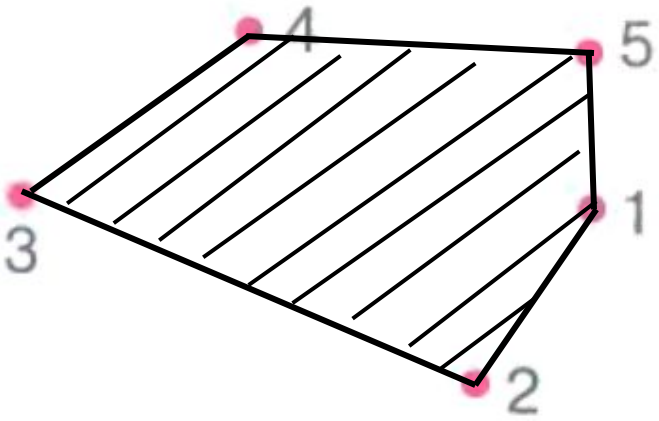

Соедини числа по порядку. Замкни линии. Чем похожи фигуры, которые получились? Заштрихуй их.

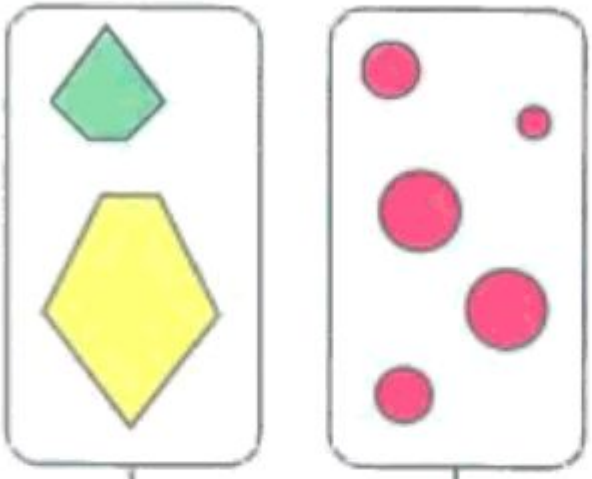

4 Сравни. На сколько больше? На сколько меньше?

2 < 5

>, <, =

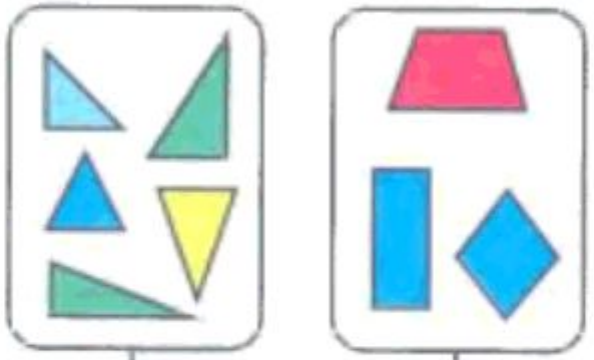

5 > 3

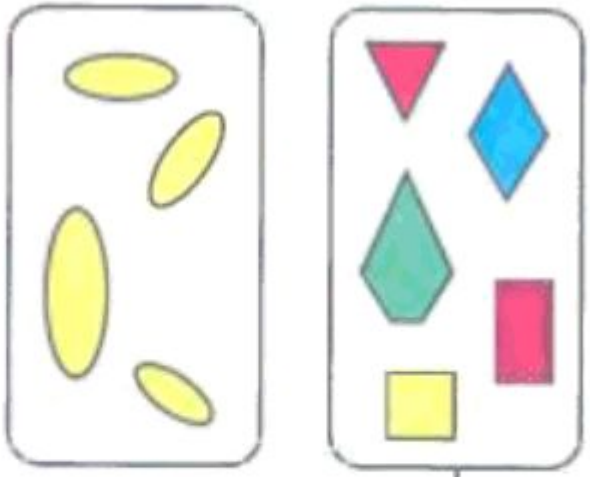

4 < 5

5 Вставь пропущенные знаки.

5 [-] 1 = 4	1 [+] 4 = 5	5 [-] 3 = 2
2 [+] 3 = 5	5 [-] 2 = 3	4 [+] 1 = 5

6

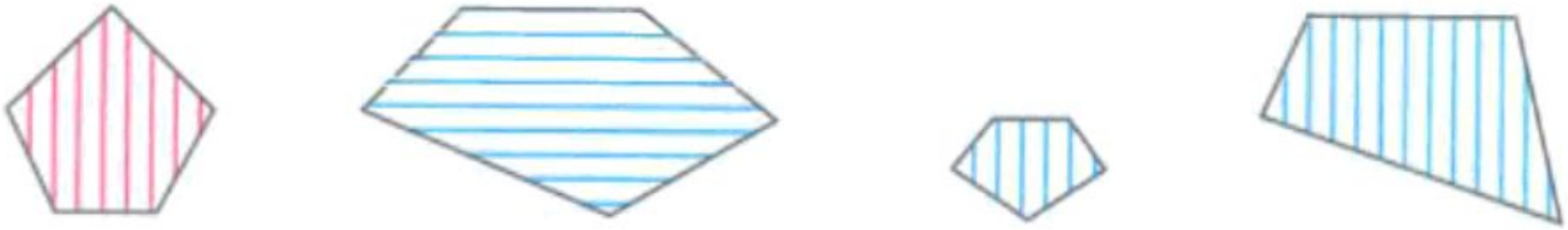

Какая фигура лишняя? Почему?