Больше, меньше

Занятие 26

1

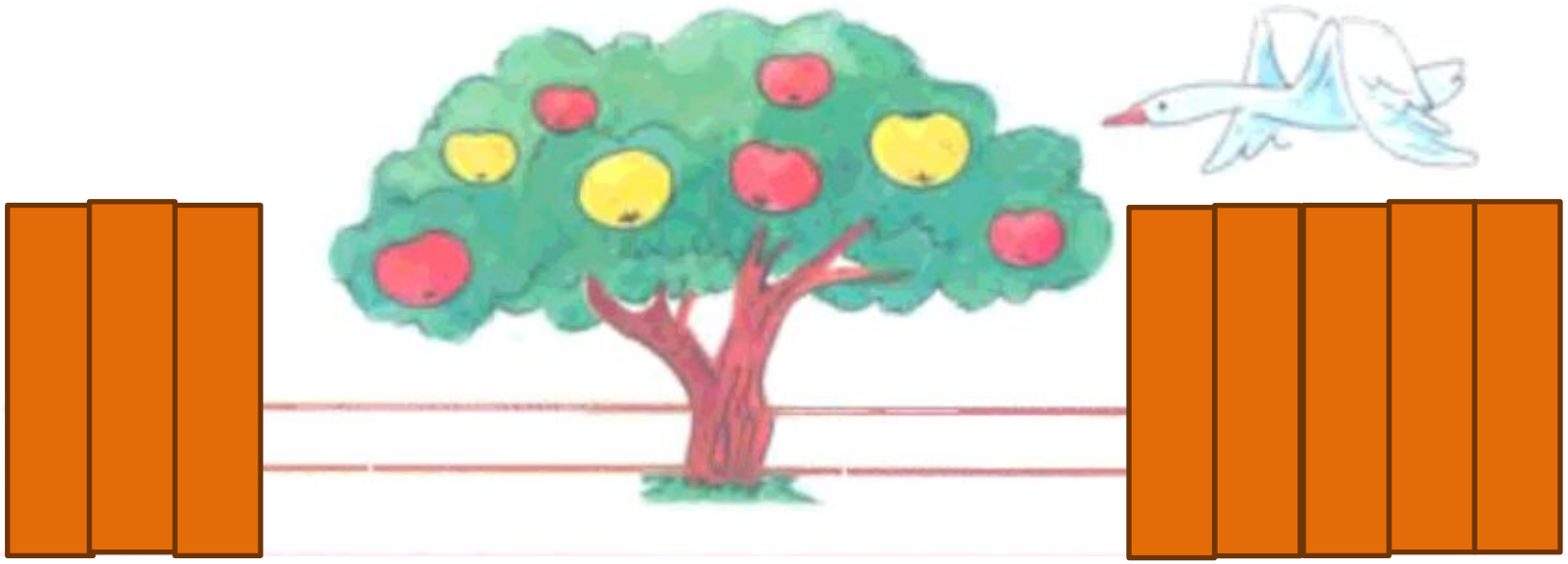

Каких яблок на дереве больше — красных или жёлтых? На сколько? Прибей к забору слева от яблоньки 3 дощечки, а справа — на 2 дощечки больше.

2

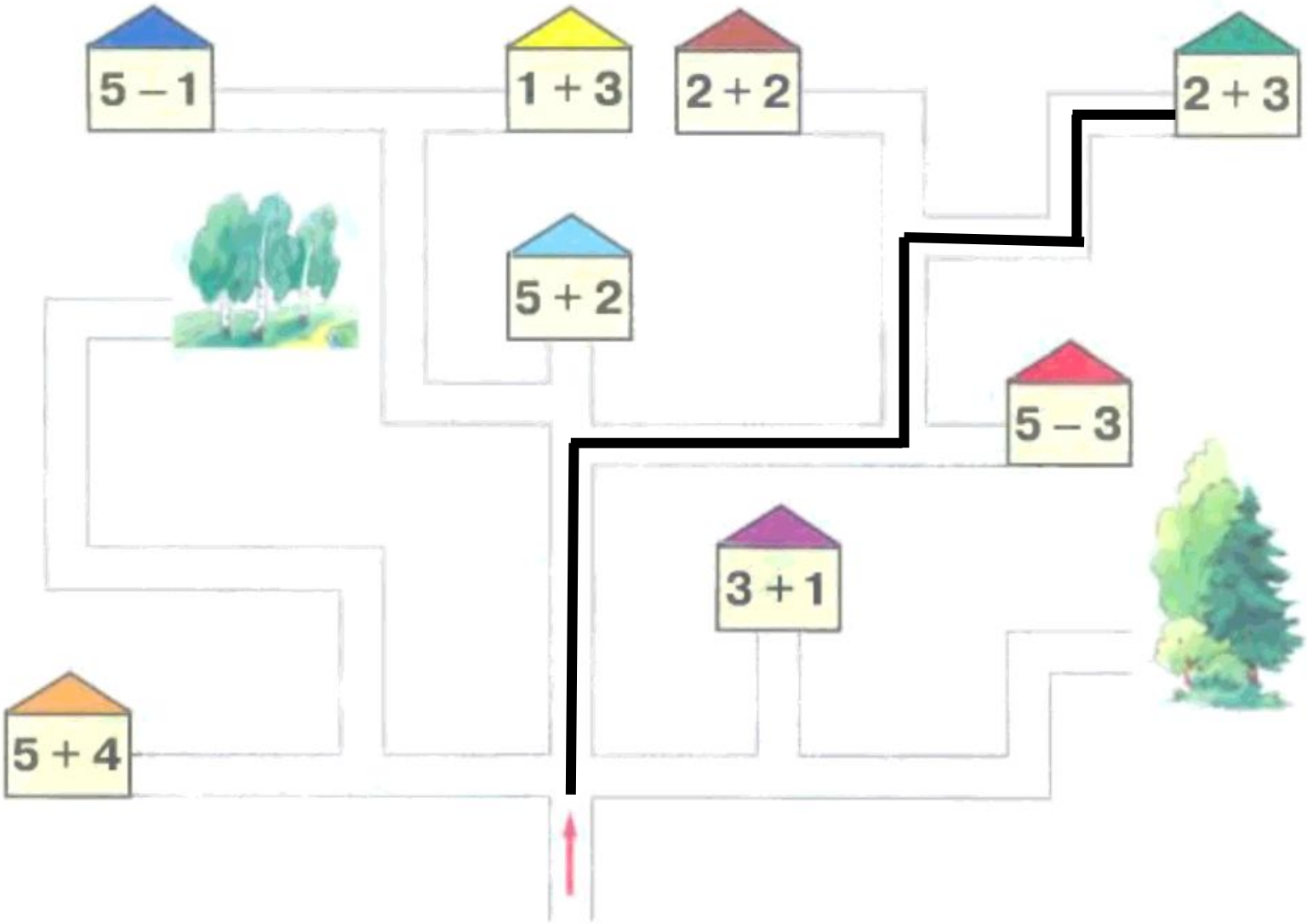

Нарисуй дорогу к домику с номером 5. Какие примеры решать не надо?

3

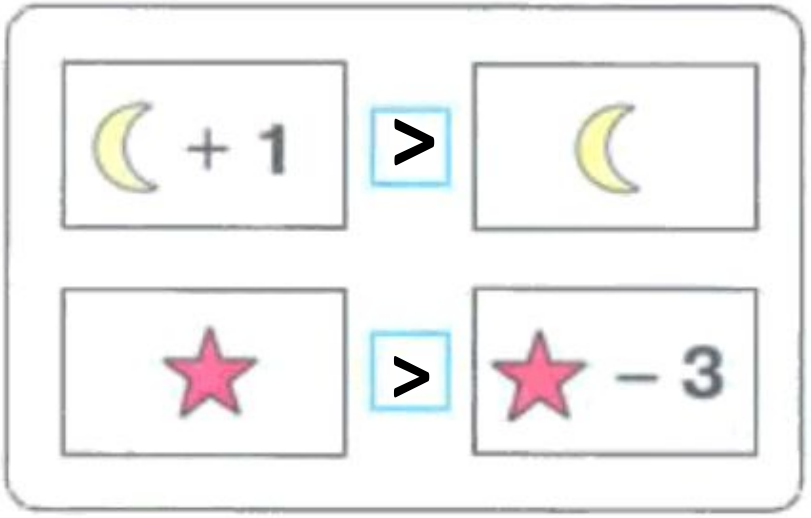

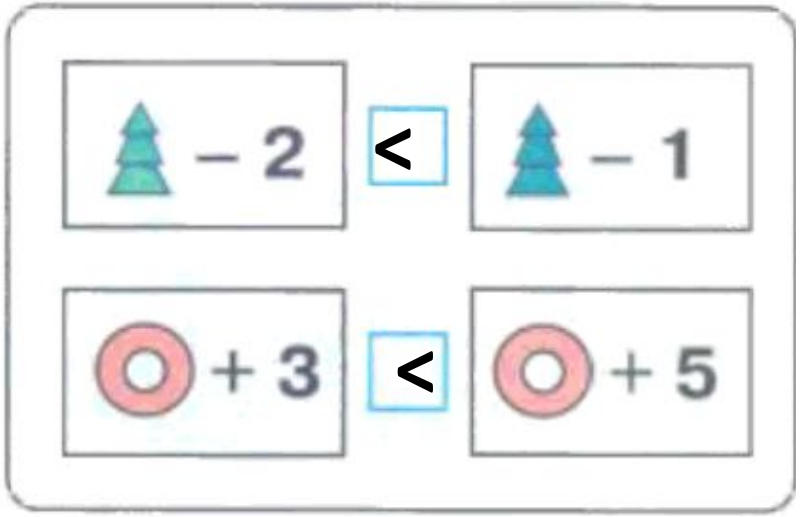

Сравни с помощью знаков >, < или =.

4

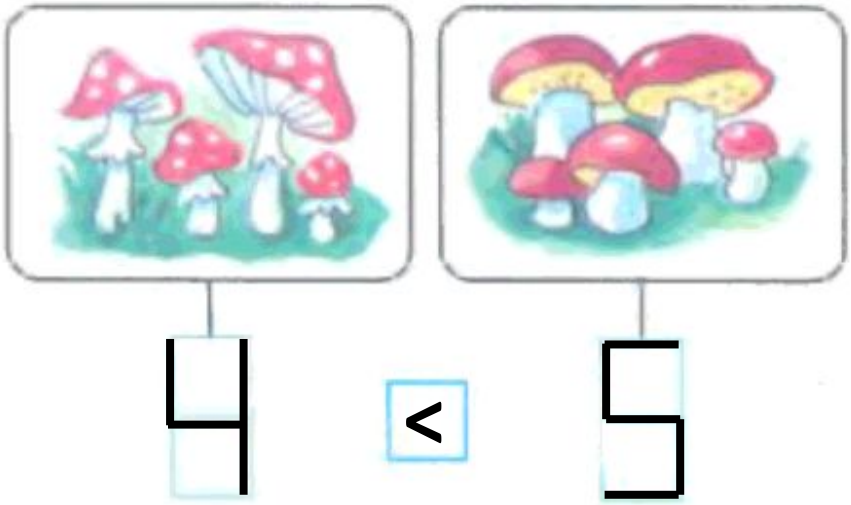

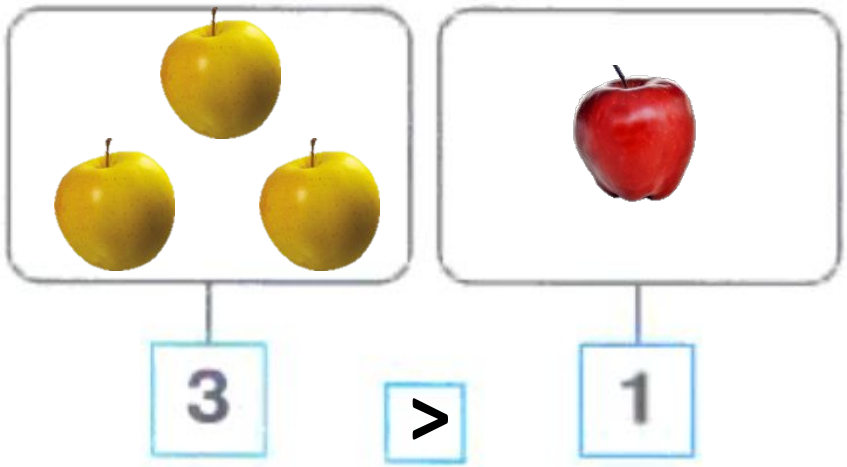

Сравни, используя знаки >, < . На сколько больше? На сколько меньше?

5

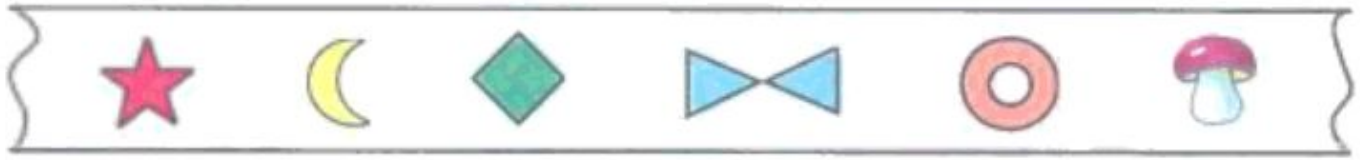

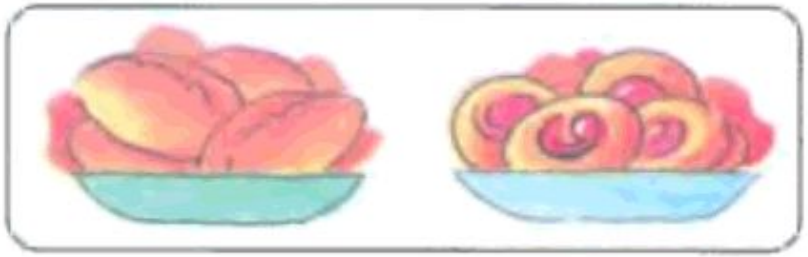

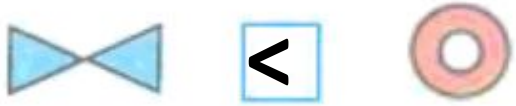

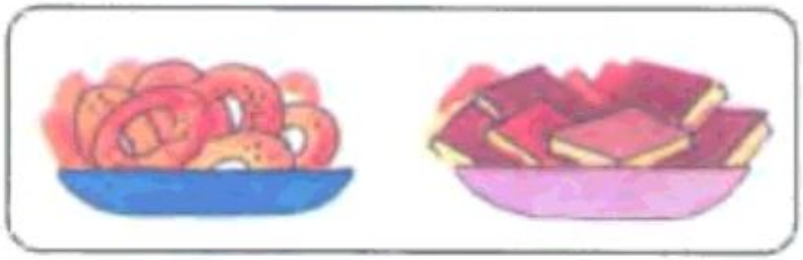

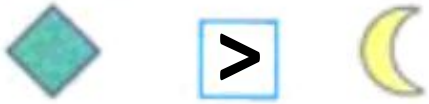

С помощью знаков > и < сравни количество булочек и пирожков, бубликов и печений. Используй для сравнения числовой ряд, изображённый на полоске.