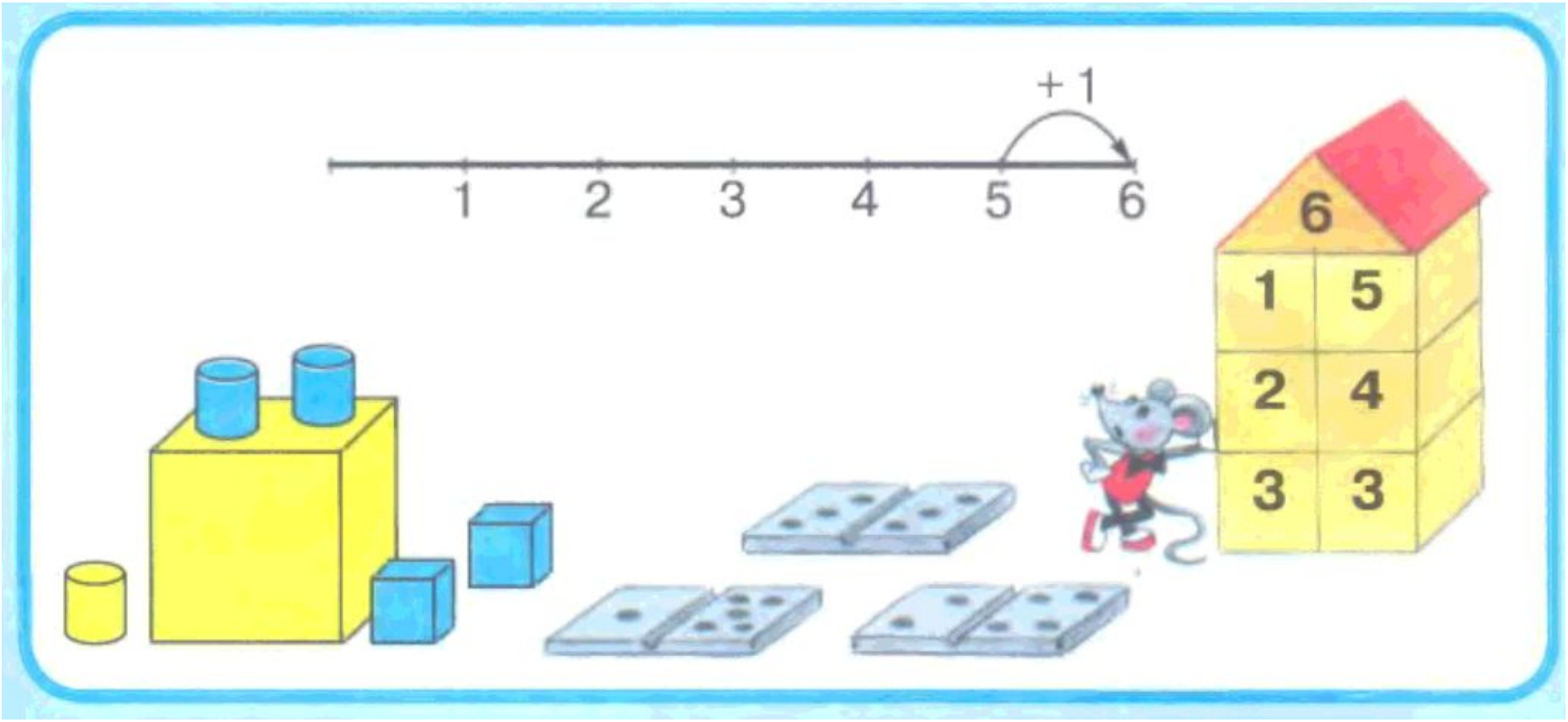
+ 1
1
2
3
4
5
6
6
1 5
2 4
3 3

1 Распредели 6 детей в песочницу и на горку разными способами. Запиши выражения.

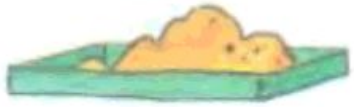	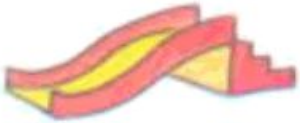	6
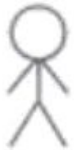	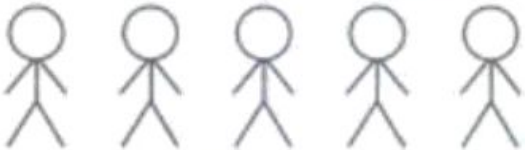	1 + 5
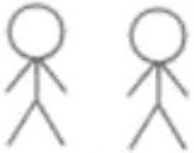	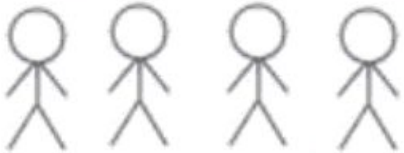	2 + 4
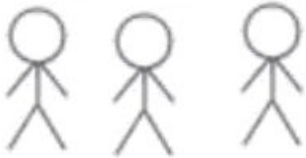	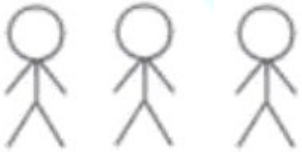	3 + 3
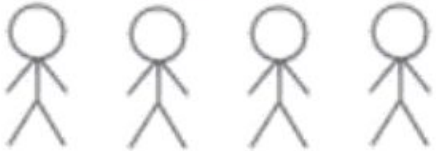	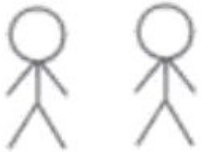	4 + 2
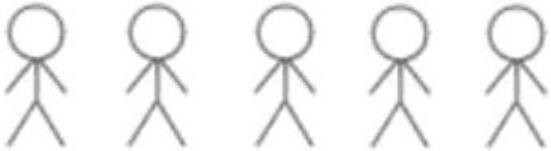	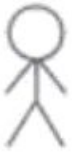	5 + 1

2

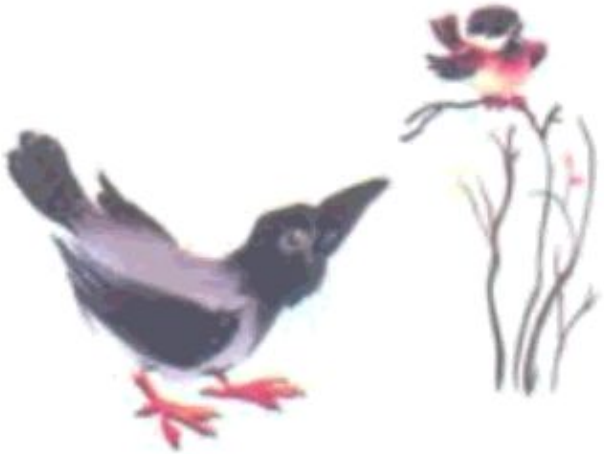

Вставь пропущенные знаки.

6 [-] 3 = 3	3 [+] 3 = 6
1 [+] 5 = 6	6 [-] 2 = 4
6 [-] 1 = 5	4 [+] 2 = 6

3

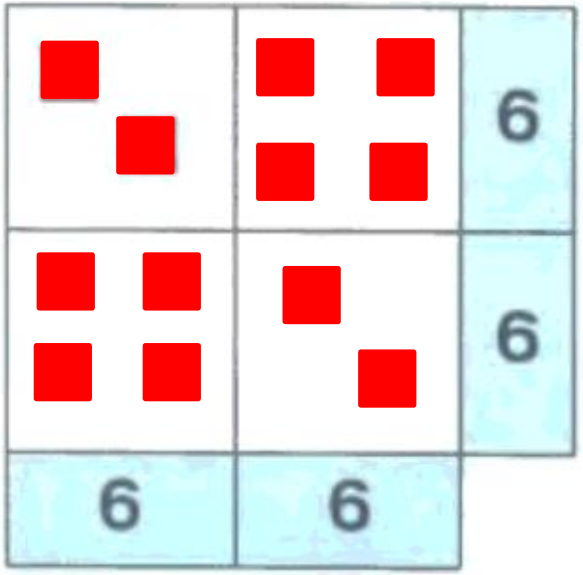

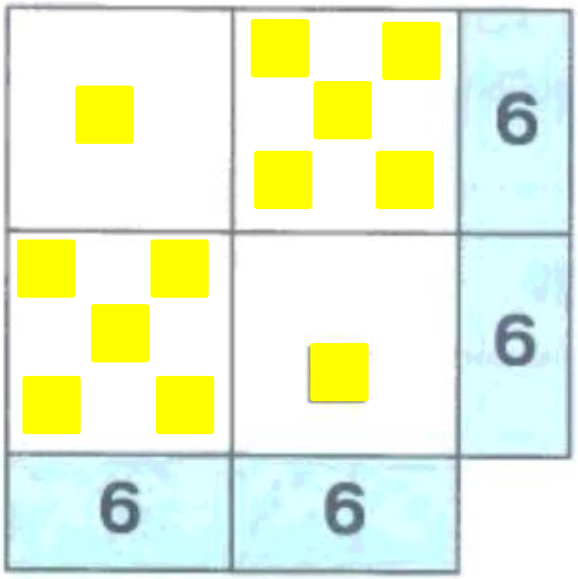

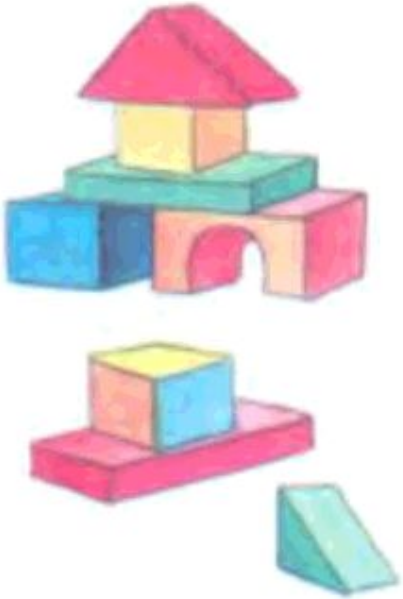

Разложи кубики так, чтобы при их сложении в строчках и столбиках получалось число 6.

4

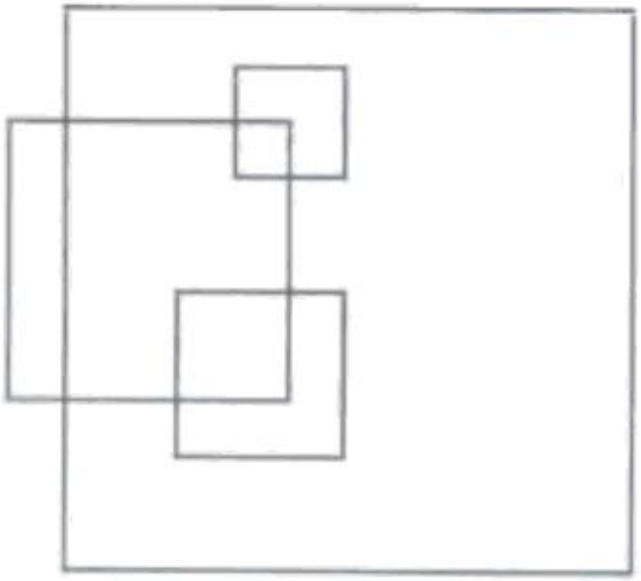

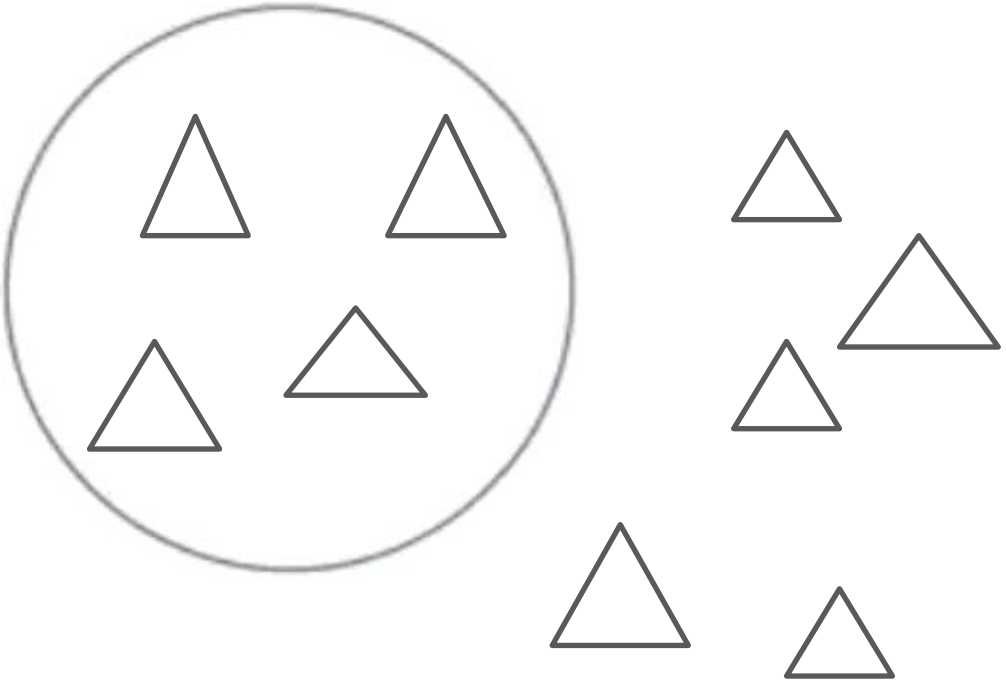

Нарисуй внутри круга столько треугольников, сколько на рисунке квадратов, а снаружи на 1 больше.