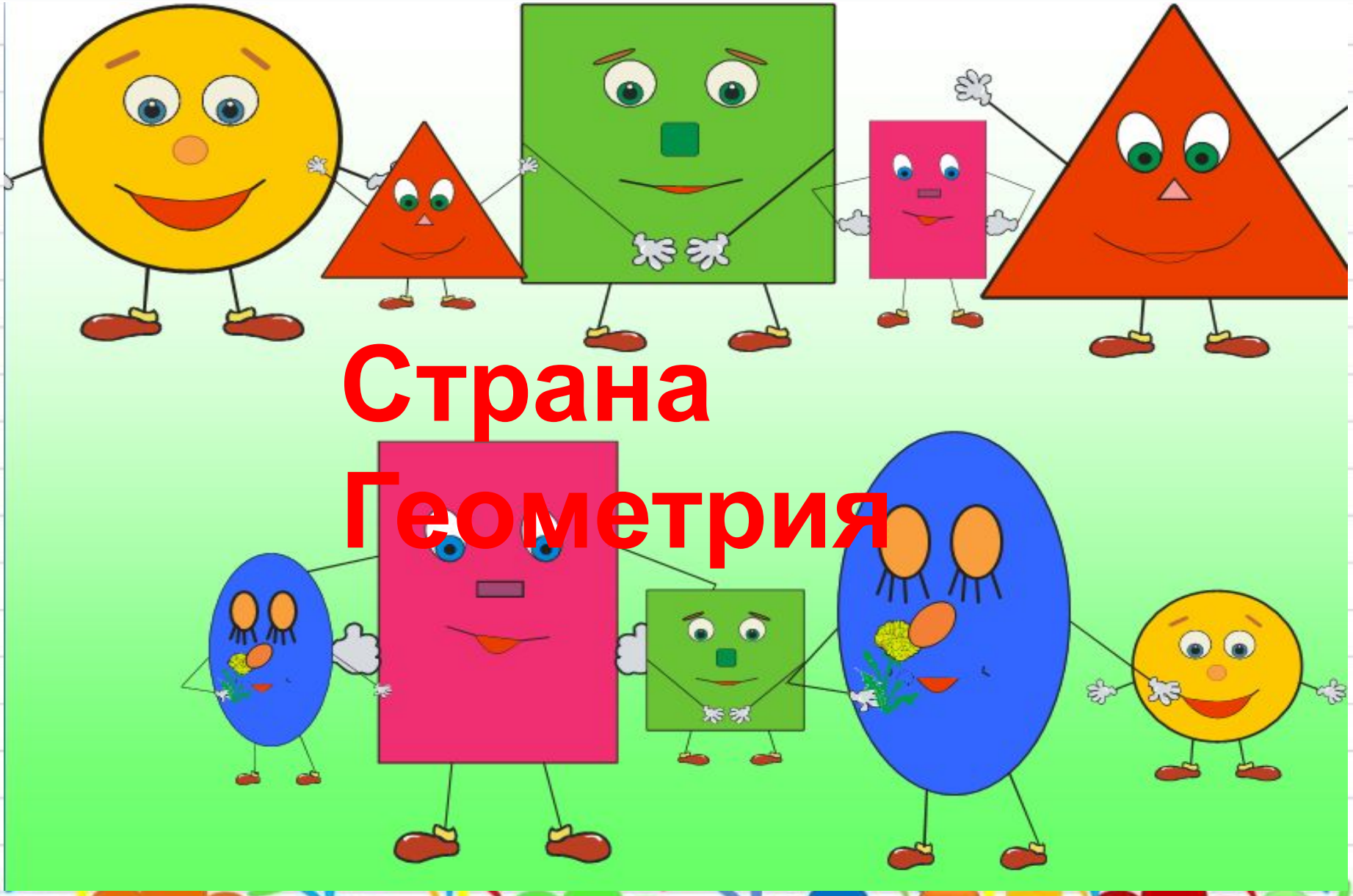

http://alda.ucoz.ru

Подумай!

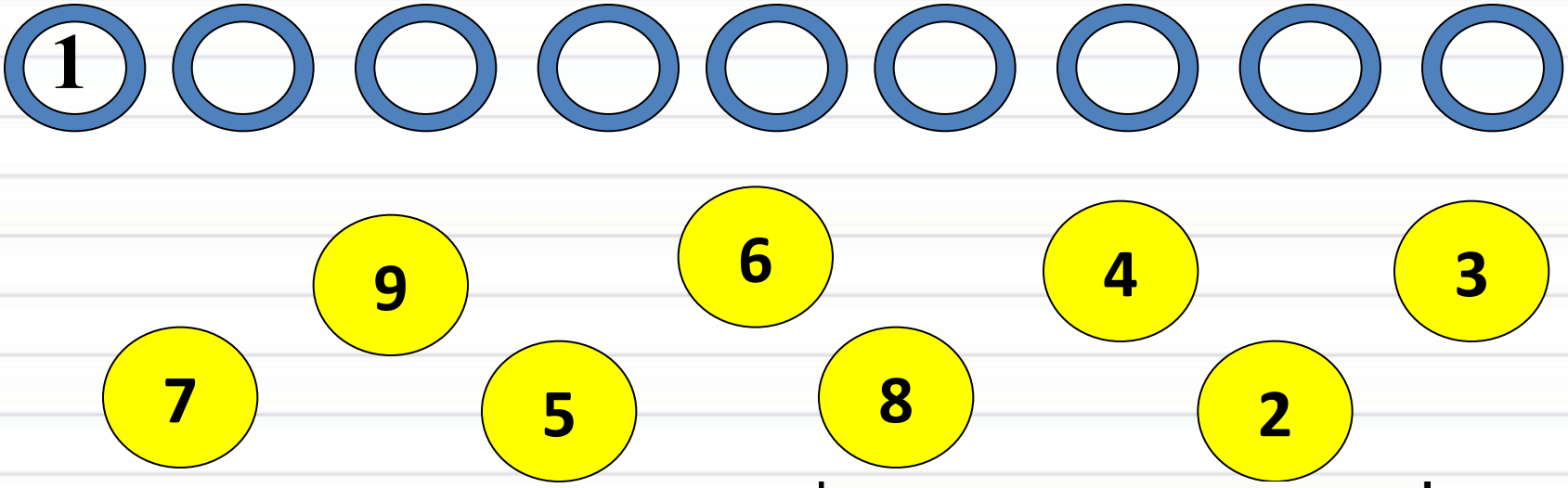

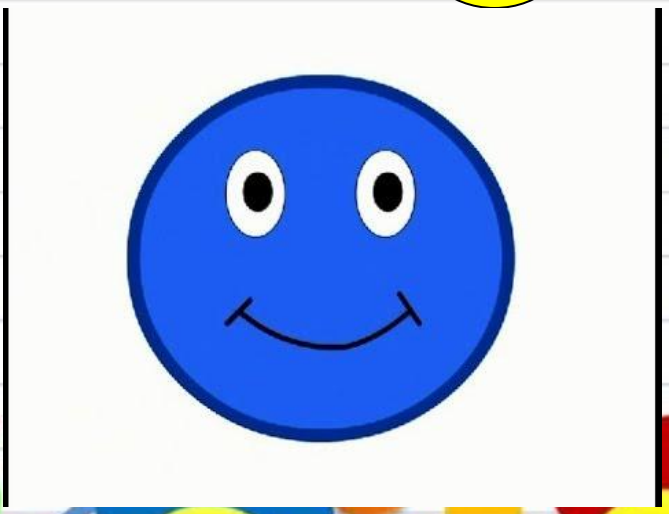

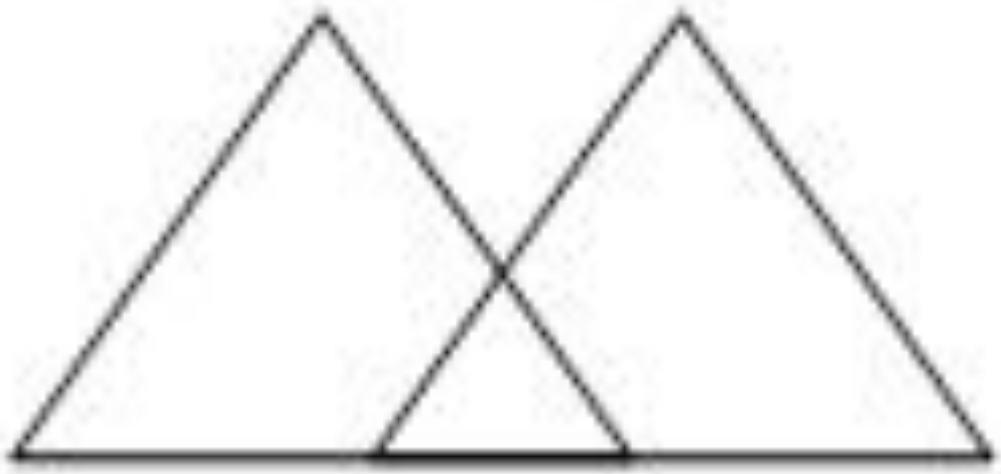

3

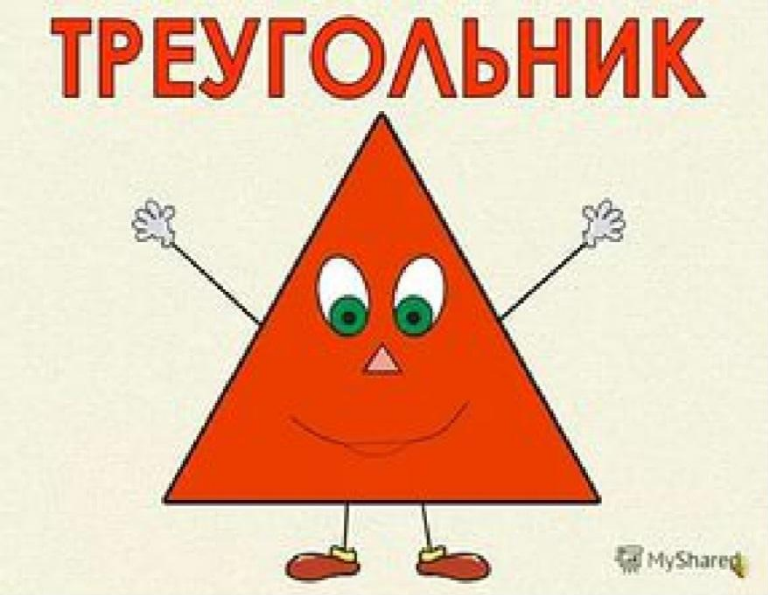

В каком доме живет ветер, если дождик не живет в доме 9 и 7, а солнышко не живет в доме 9?

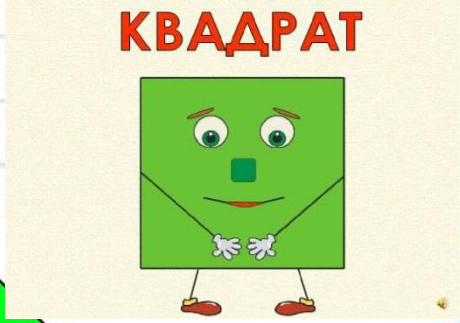

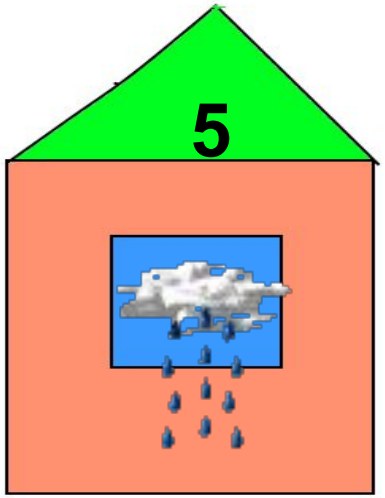

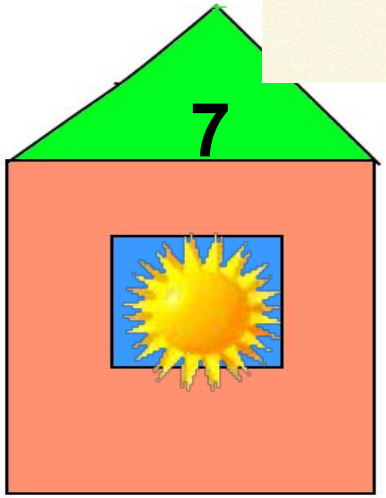

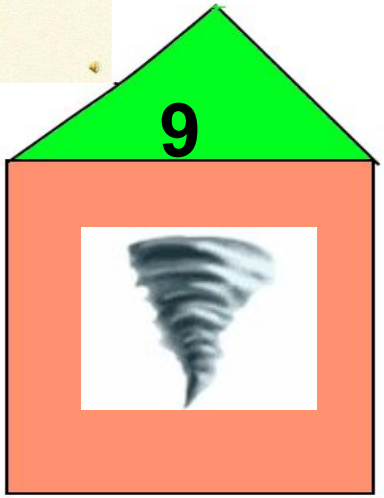

http://alda.ucoz.ru

Добро пожаловать в королевство Многоугольников!

Однажды в королевство Многоугольников постучались:

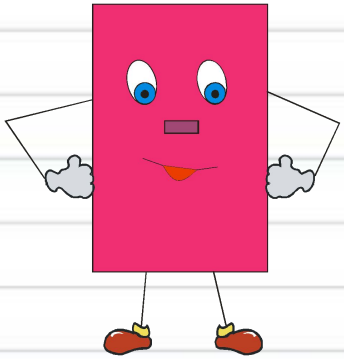

прямоугольник

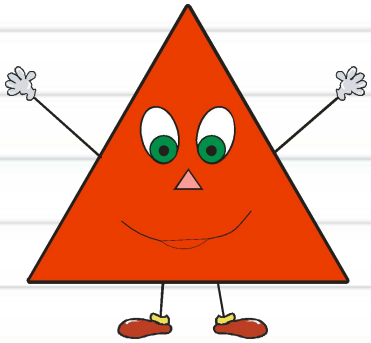

треугольник

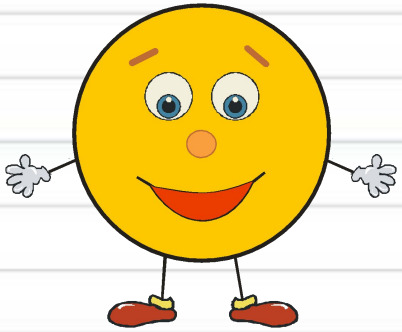

круг

Кого из них не пропустили в королевство? Почему?

http://alda.ucoz.
HOME

Работа по учебнику № 2

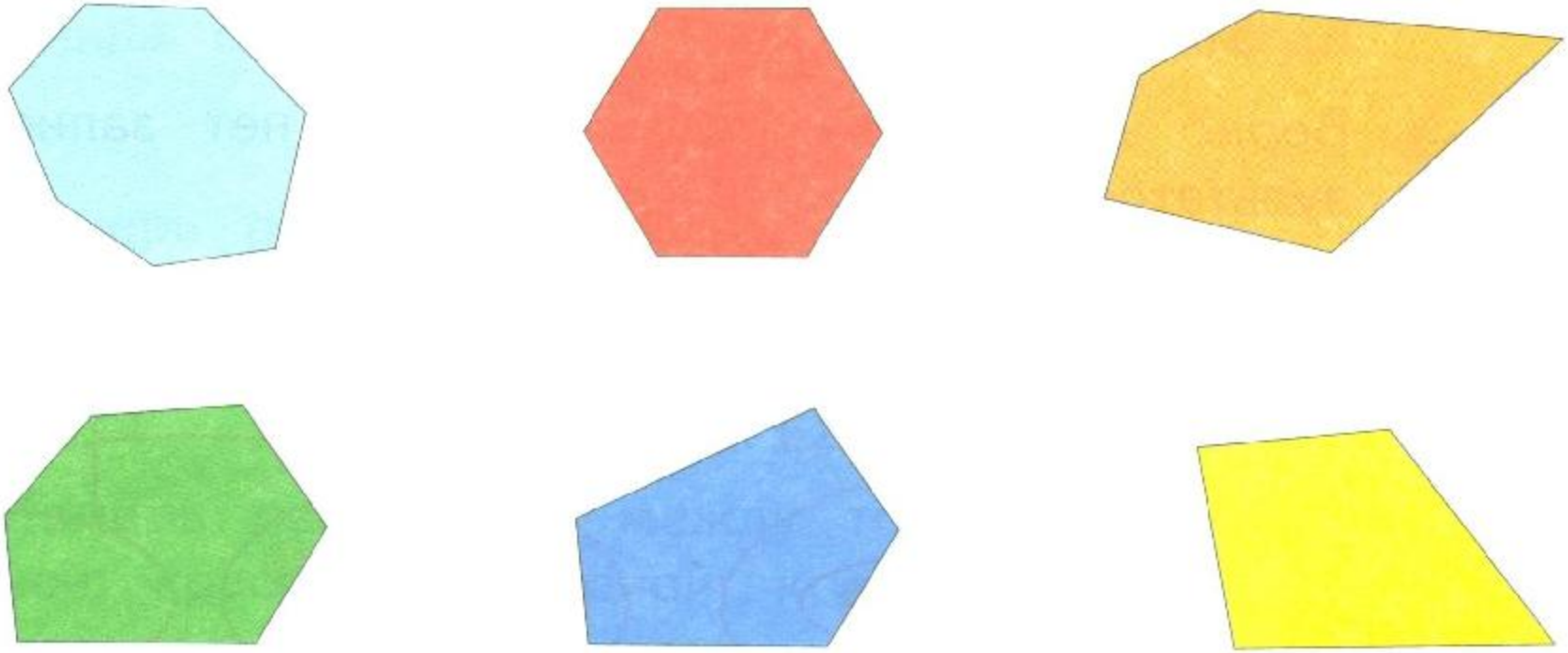

Голубой многоугольник — это семиугольник. Назови остальные фигуры.

Работа в тетради № 1

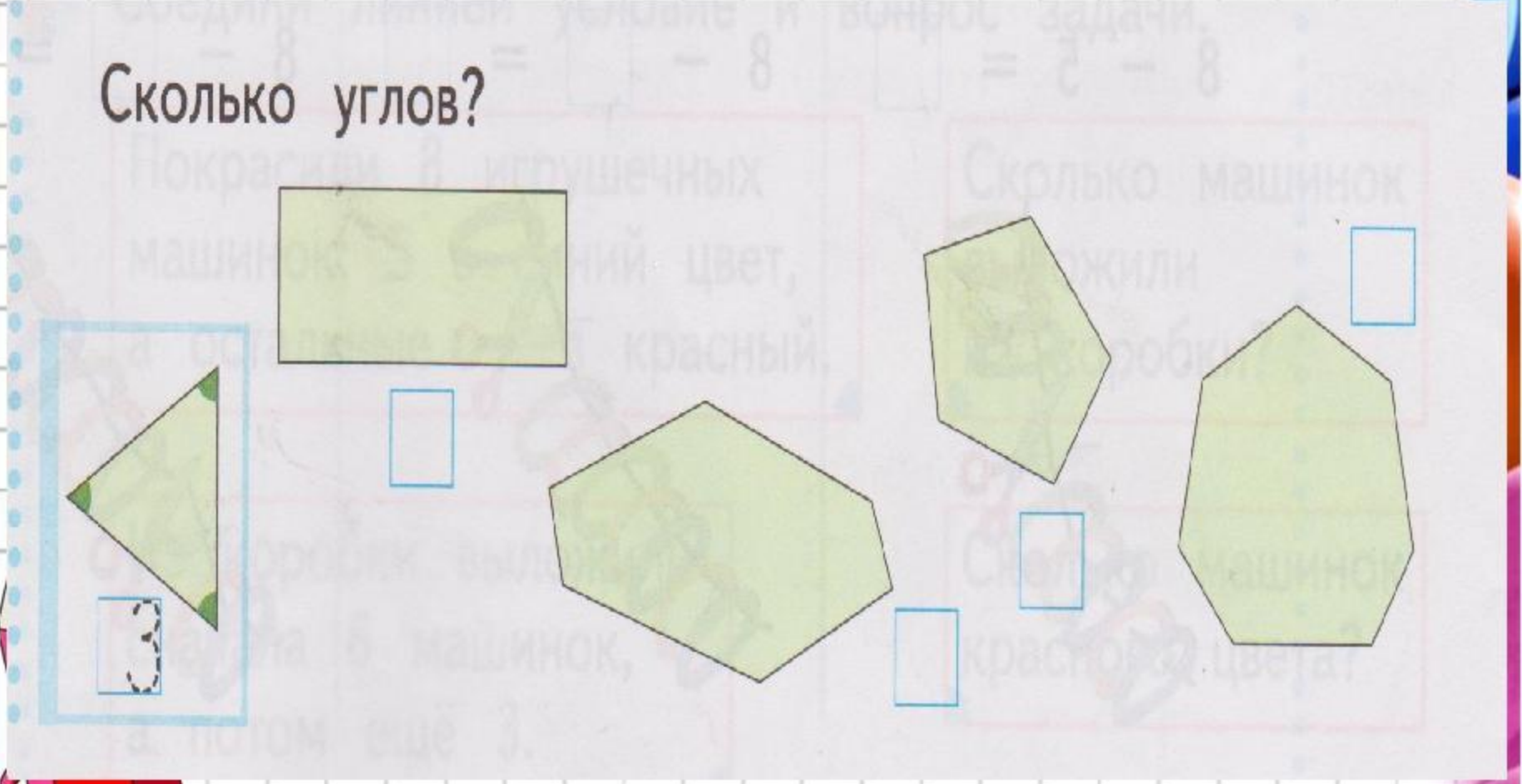

Работа в тетради № 1

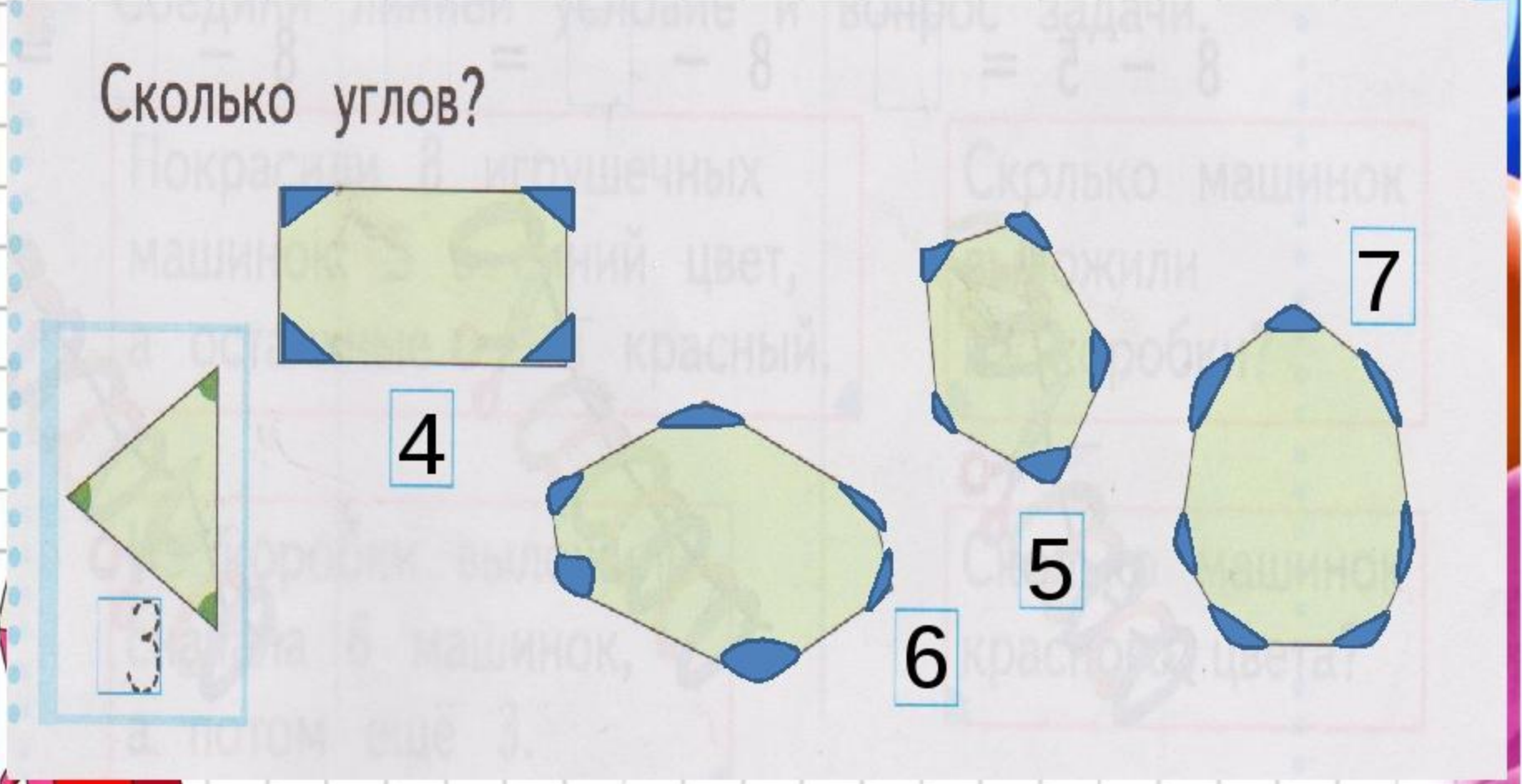

Работа в тетради № 2

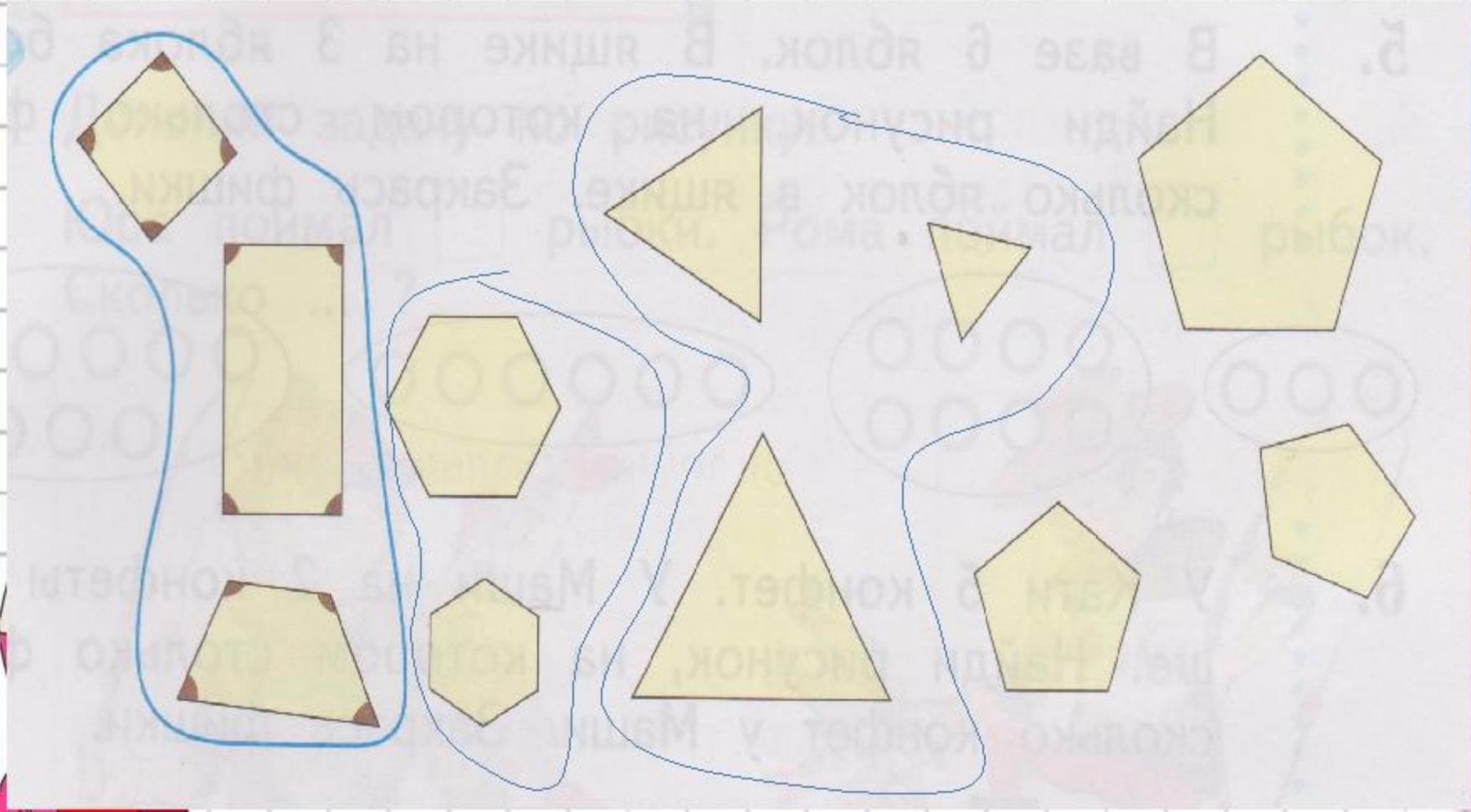

Работа в тетради № 3

Из двух фигур составили новую фигуру. Сколько у неё сторон?

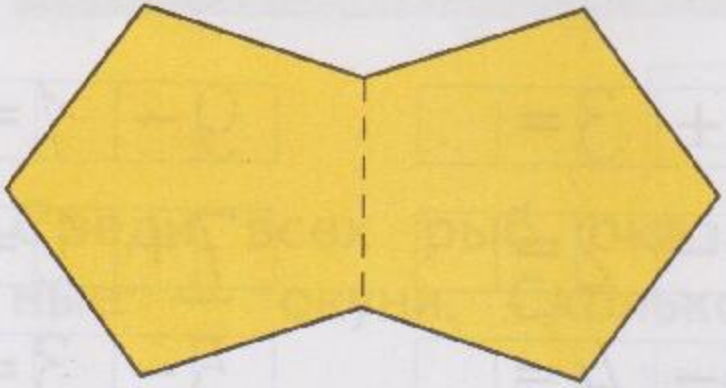

☐ сторон

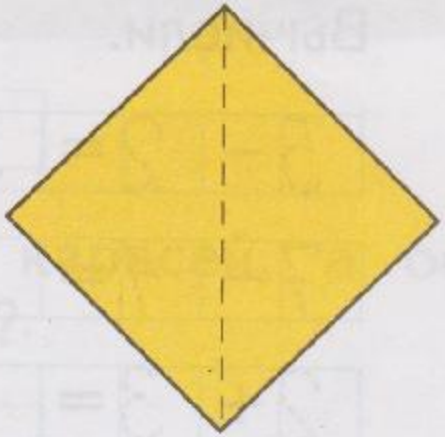

☐ стороны

Работа в тетради № 4

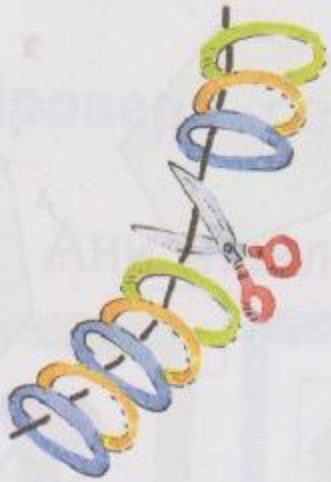

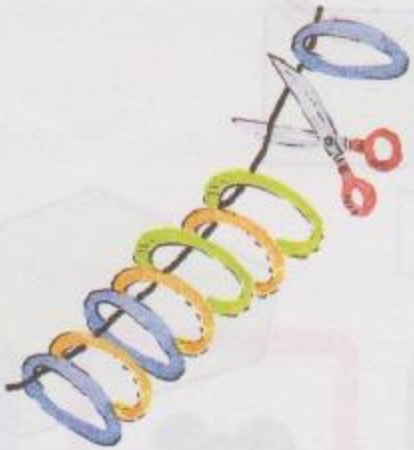

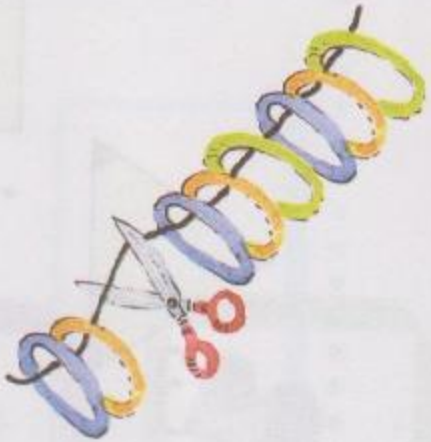

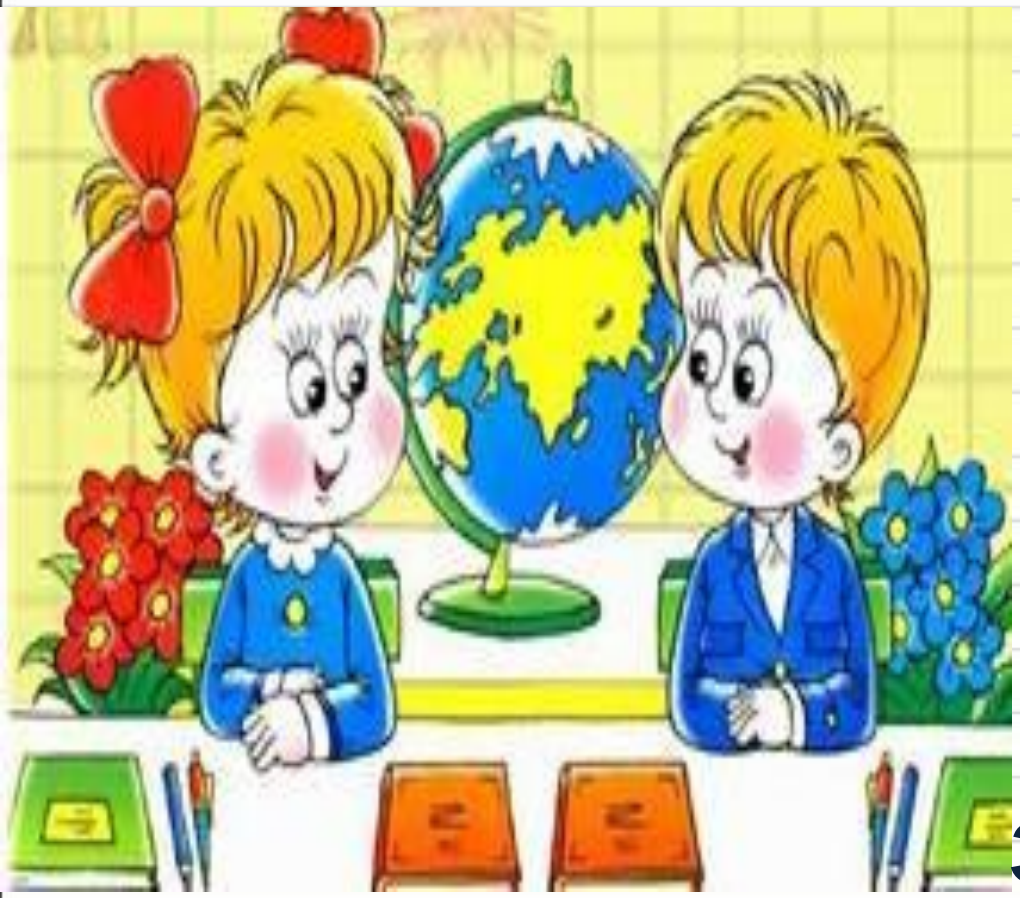

Дополни записи по рисункам.

8 − 3 = □	8 − 1 = □	8 − □ = □
8 − 5 = □	8 − □ = □	8 − □ = □

Вы сегодня - молодцы!
Отвечали как бойцы!
Всем спасибо за урок!
А теперь звенит звонок!

http://alda.ucoz.ru