Муниципальное автономное учреждение дополнительного образования
«Детская художественная школа»

Предмет: «Прикладное творчество»

Тема: «Гобелен. Плетение из бумажных полос»

Группа: 3А, 3Б, 3В, 3Г
Преподаватель:
Куликова Л.А.

Радужный, 2019 год

Дайте определению ГОБЕЛЕН

ГОБЕЛЕН – это вид ДПИ, который…

Ещё одно название ГОБЕЛЕНА

ШПАЛЕРА

В какой европейской стране и в каком веке ШПАЛЕРА была переименована в ГОБЕЛЕН?

ФРАНЦИЯ
17 век

Озвучьте причину, по которой ГОБЕЛЕН получил своё название

ФАМИЛИЯ ВЛАДЕЛЬЦЕВ МАНУФАКТУРЫ

Продолжите определение МАНУФАКТУРА – это…

производство, основанное на ручном труде

Назовите вид ткацкого переплетения

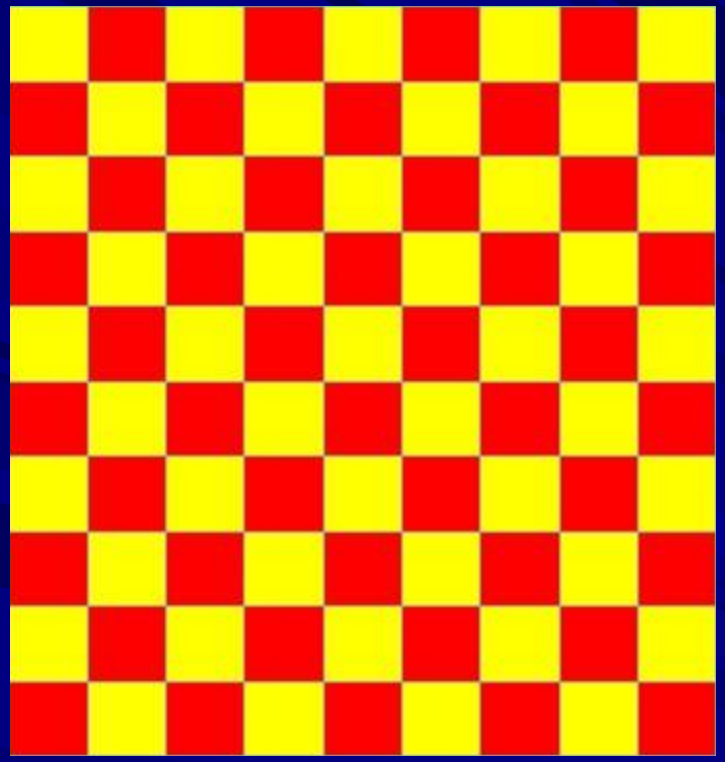

ПОЛОТНЯНОЕ

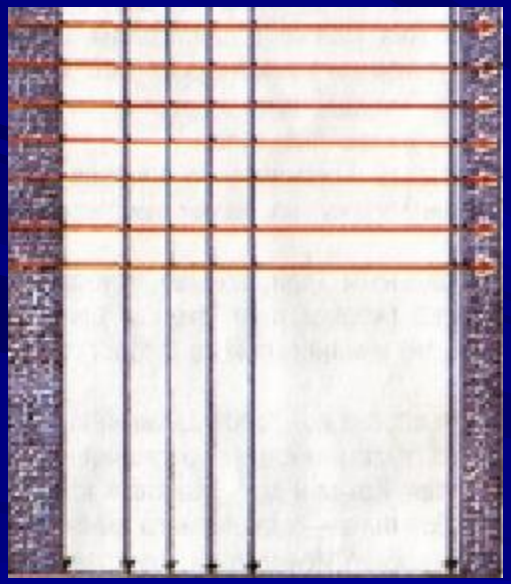

Как называются нити, которые являются основой ткани?
(на рис. чёрные стрелки)

ДОЛЕВЫЕ НИТИ

Как называется нить, которую переплетают между нитями основы?

НИТЬ УТКА

ПЛЕТЕНИЕ РИСУНКА ПО СХЕМЕ

МАТЕРИАЛЫ И ПРИНАДЛЕЖНОСТИ:

1. Лист ватмана (основа);
2. Картон (полоски для плетения);
3. Простой карандаш;
4. Ластик;
5. Линейка;
6. Ножницы;
7. Клей-карандаш

ЭТАПЫ РАБОТЫ:

1. Выбор схемы для плетения
2. Подсчёт количества долевых ниток для изготовления станка;
3. Подготовка станка из ватмана;
4. Выполнение полосок из картона (ширина 1 см);
5. Плетение

1 этап

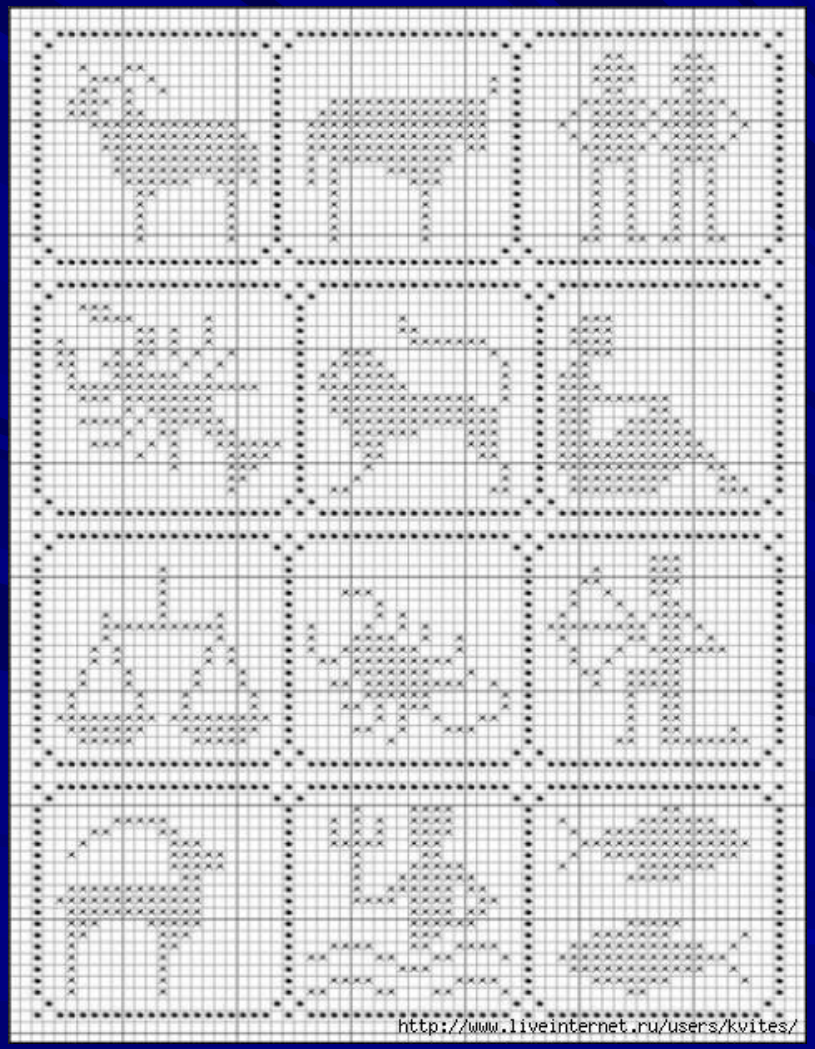

2 этап

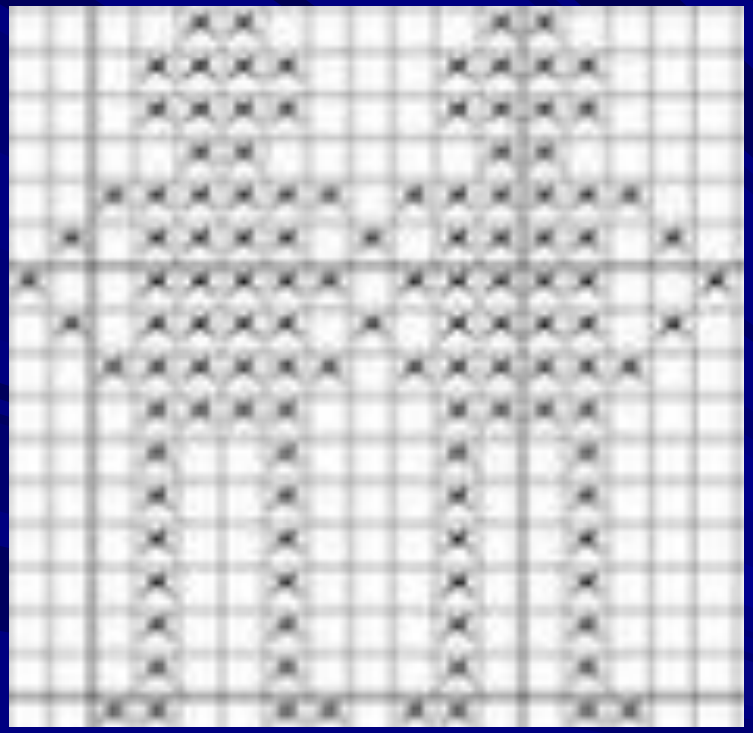

17 долевых нитей

17 нитей утка

3 этап

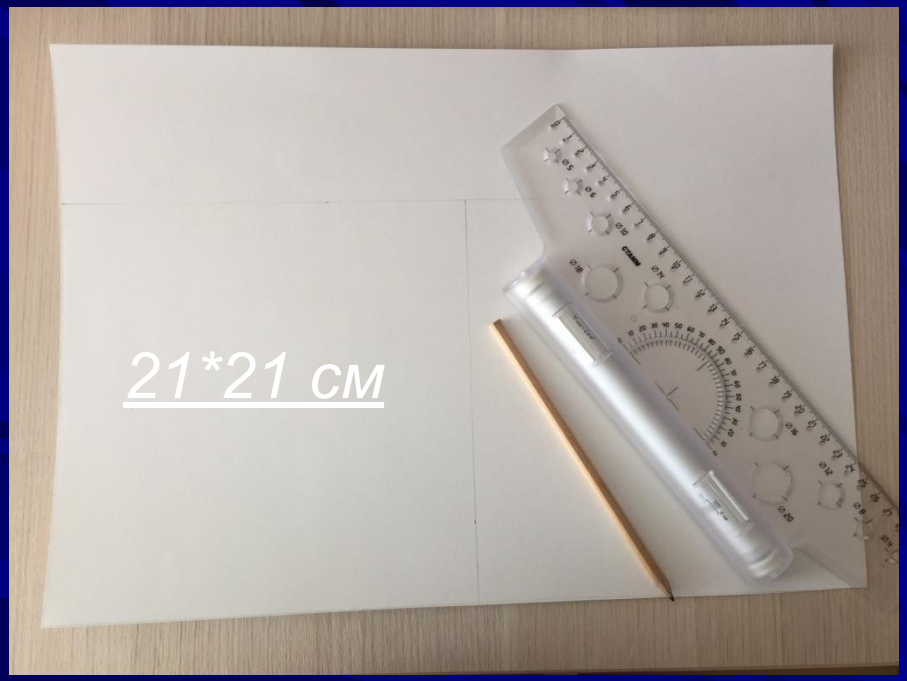

17 см (нить основы 1см)

+

4 см (прибавка к краю)

=

21 см

Отступ от края

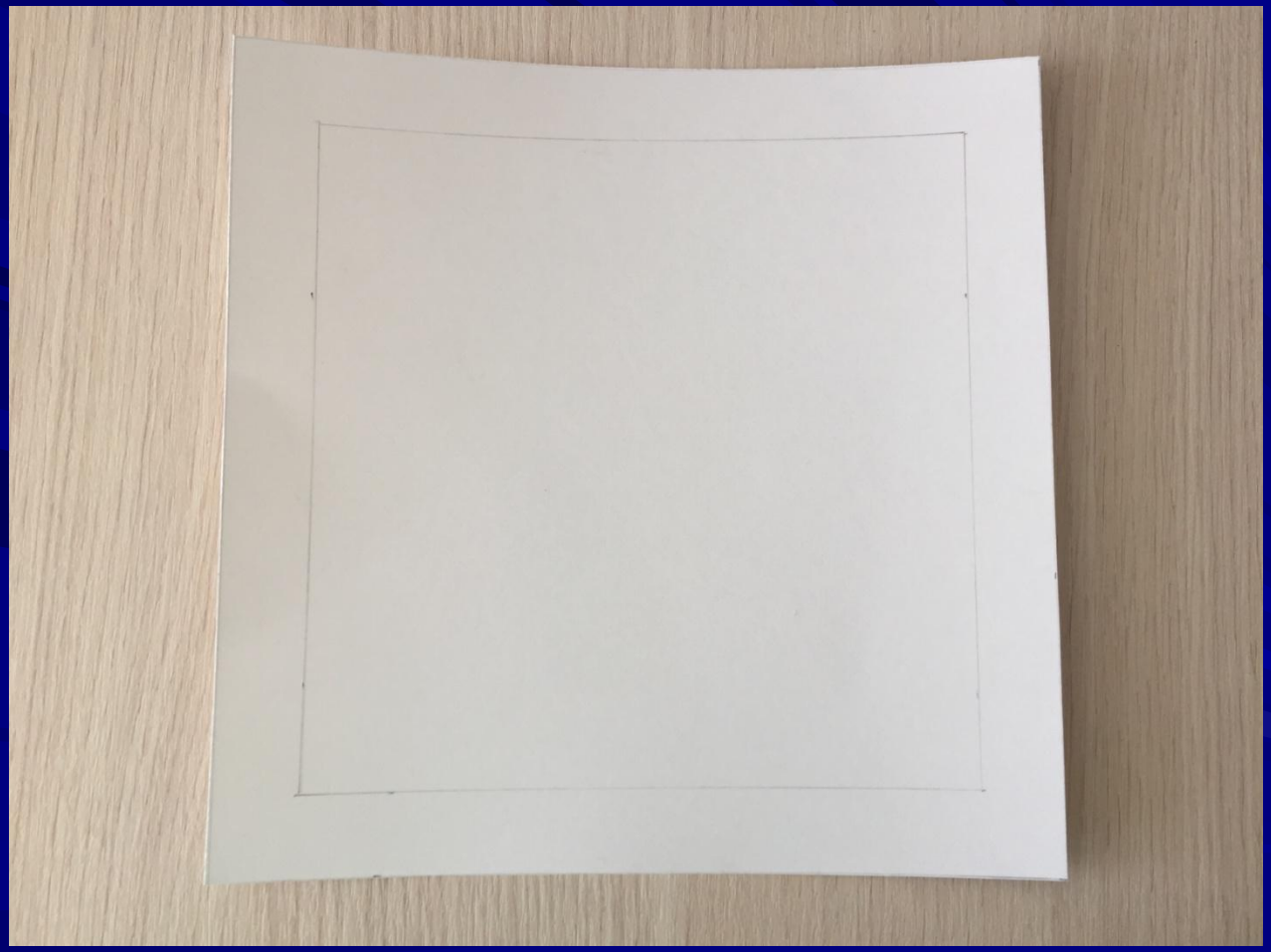

по 2 см с каждой стороны

Выполнить разметку нитей основы (ширина 1см)

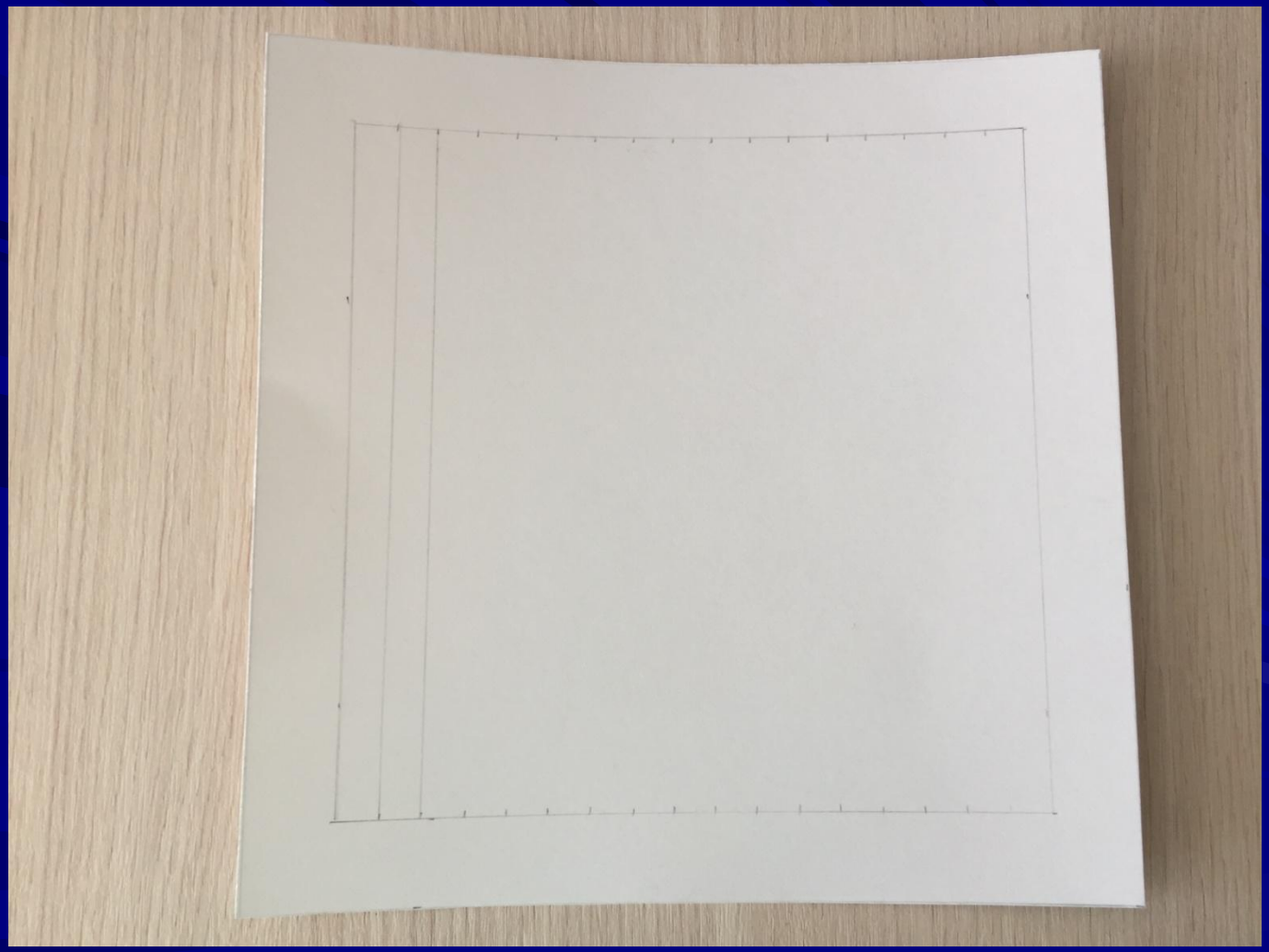

Выполнить надрезы по разметке

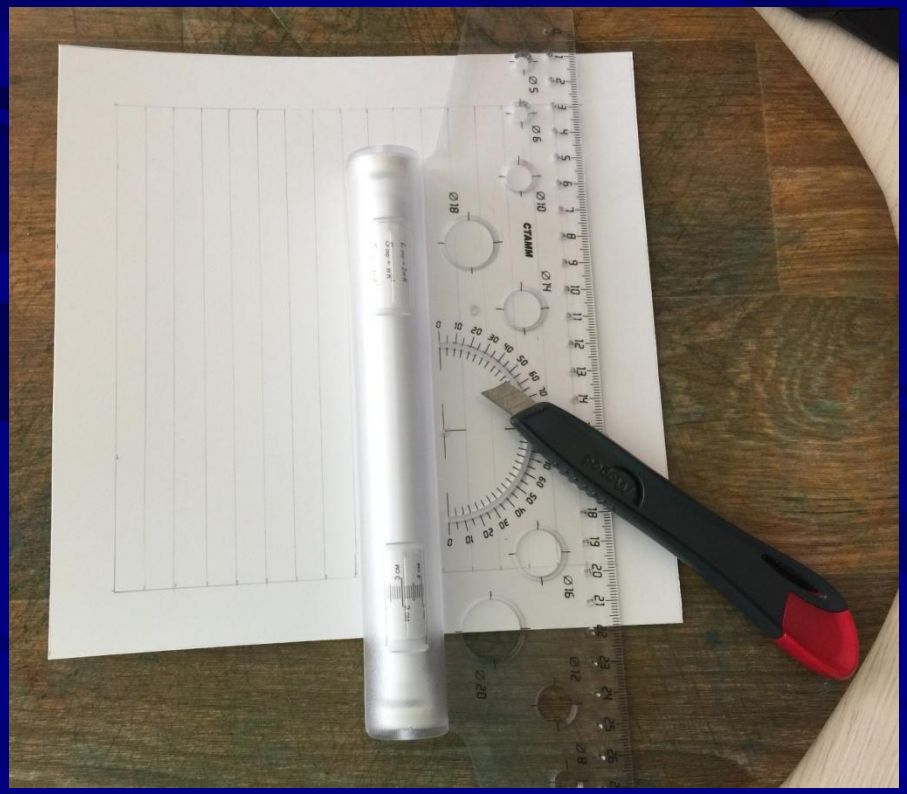

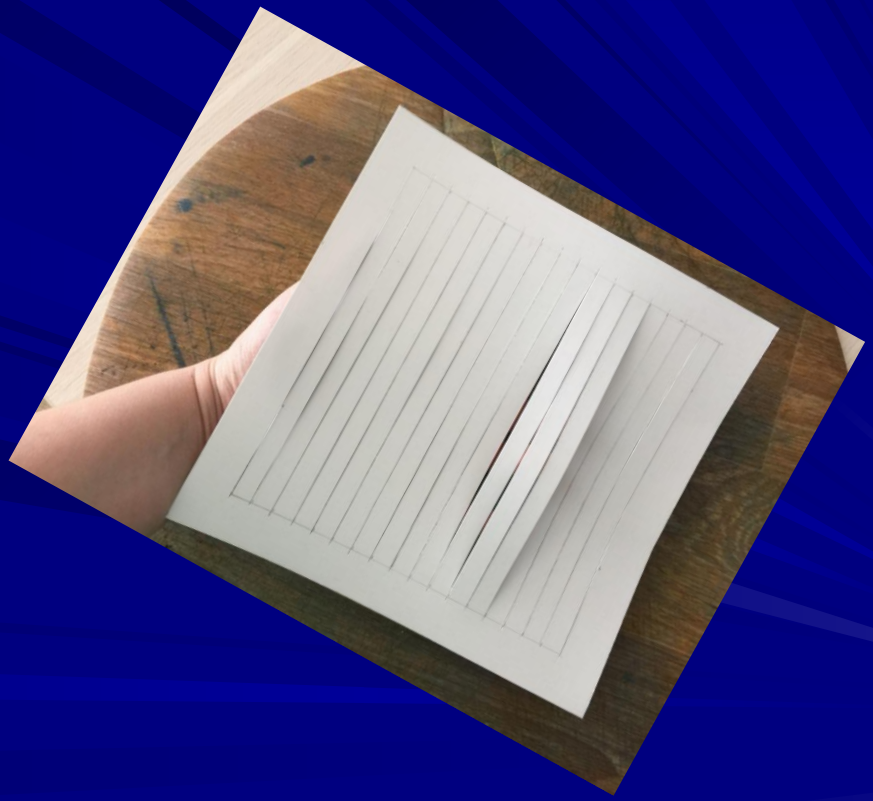

4 этап

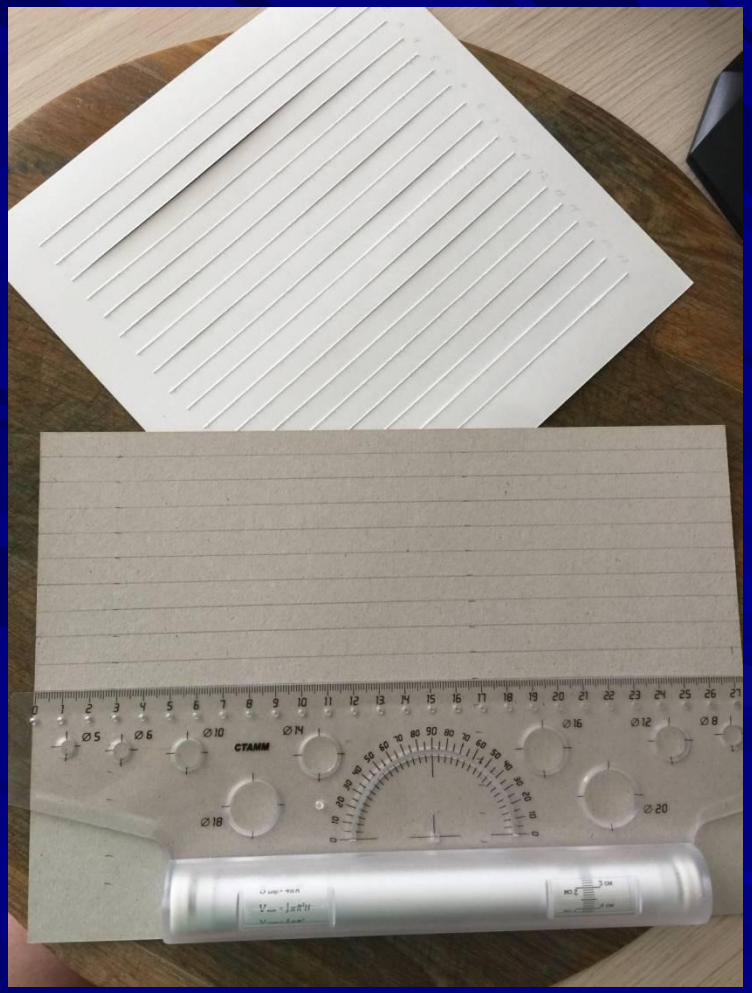

5 этап

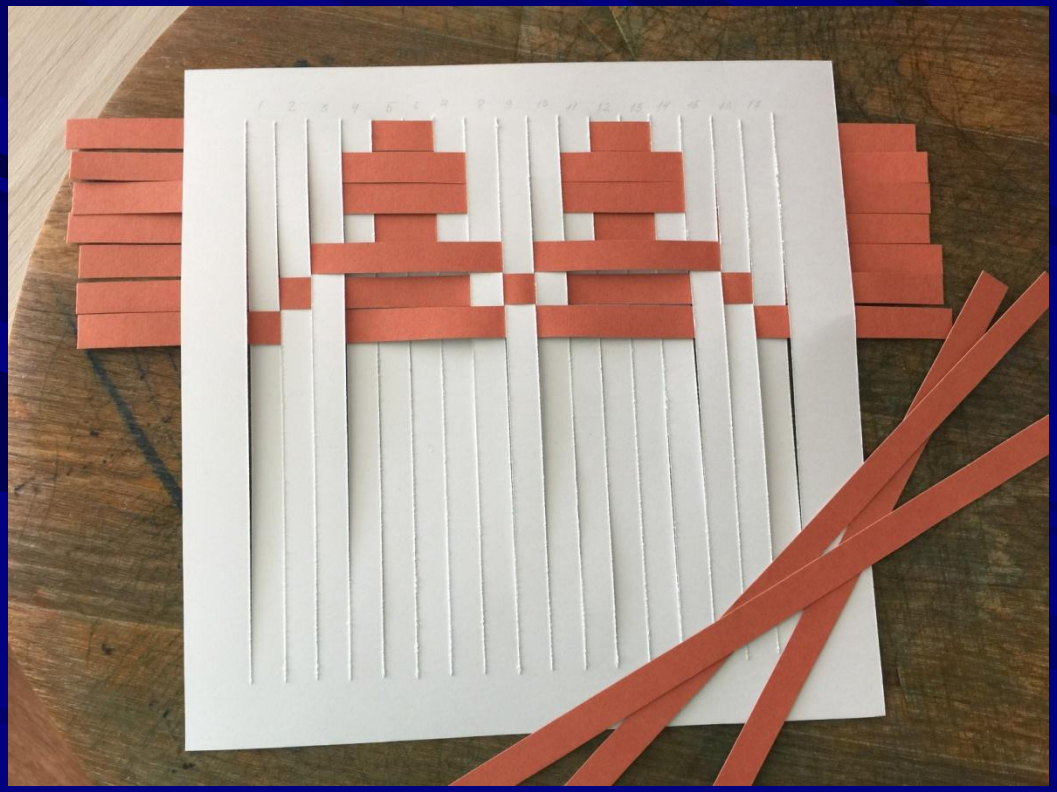

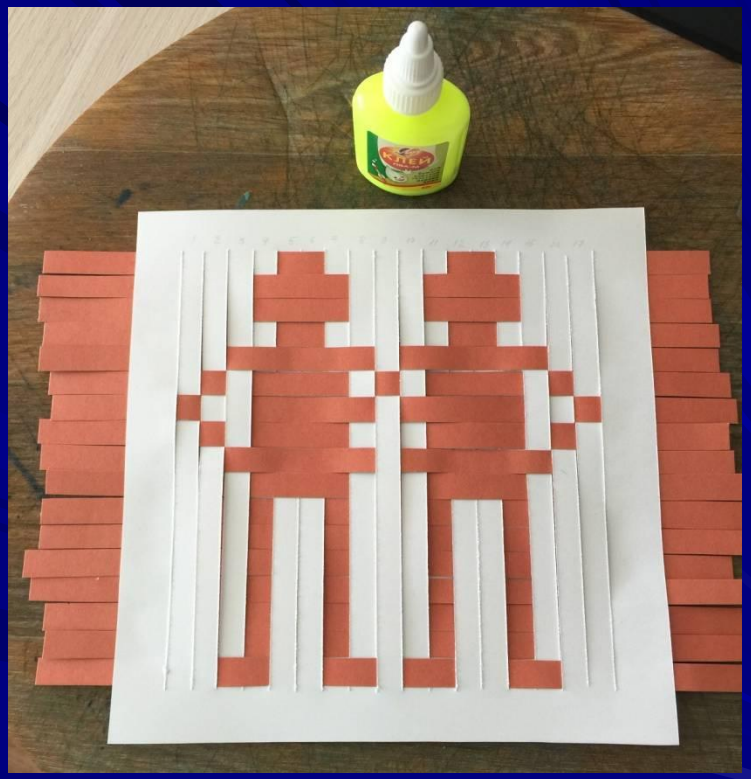

Спасибо за внимание!