Проверочная работа по МХК

10 класс «Романский и готический стиль»,составлена учителем МХК Н. П.Страховой МОУ СОШ № 20 г.Ухта РК

1.

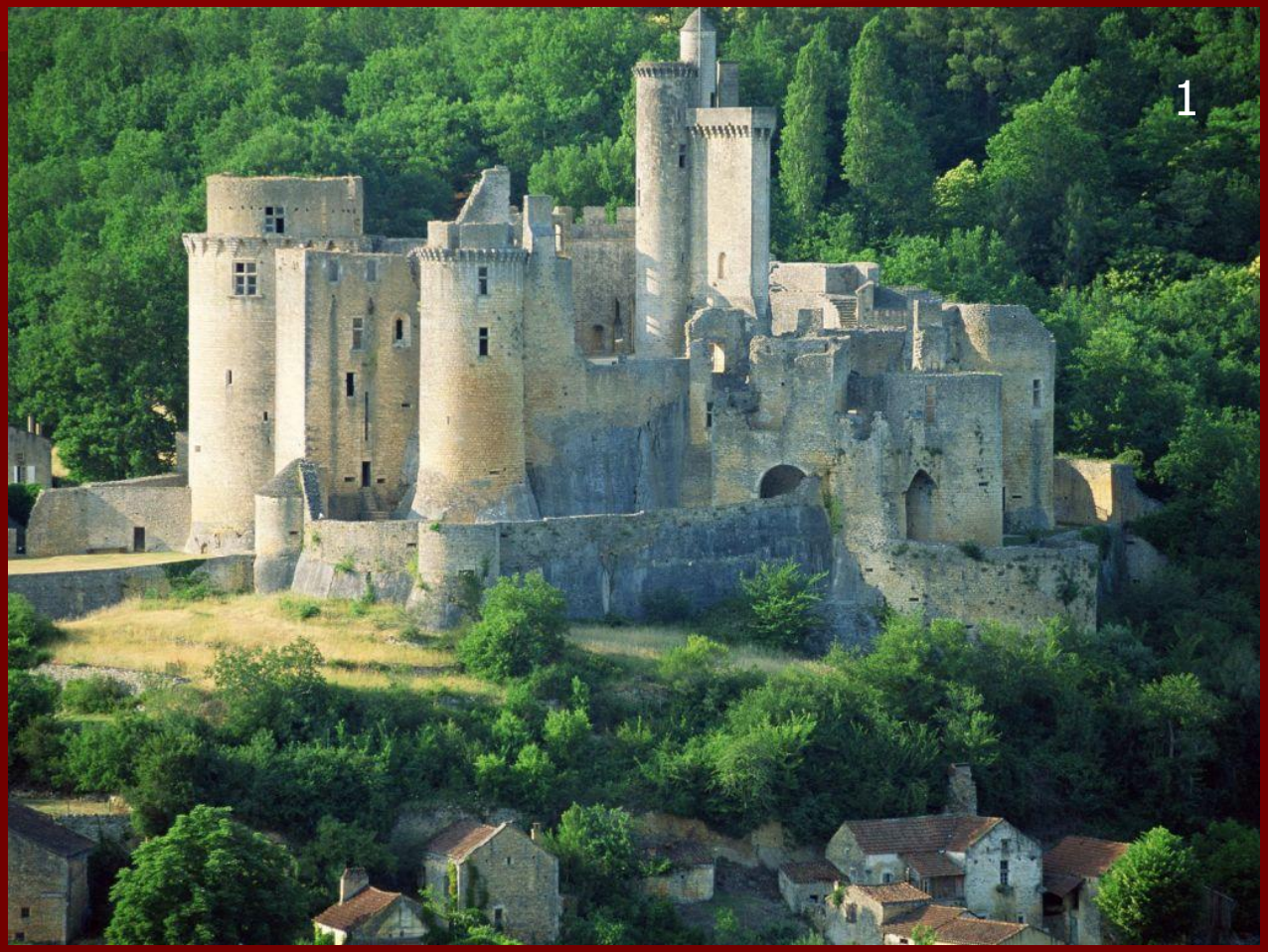

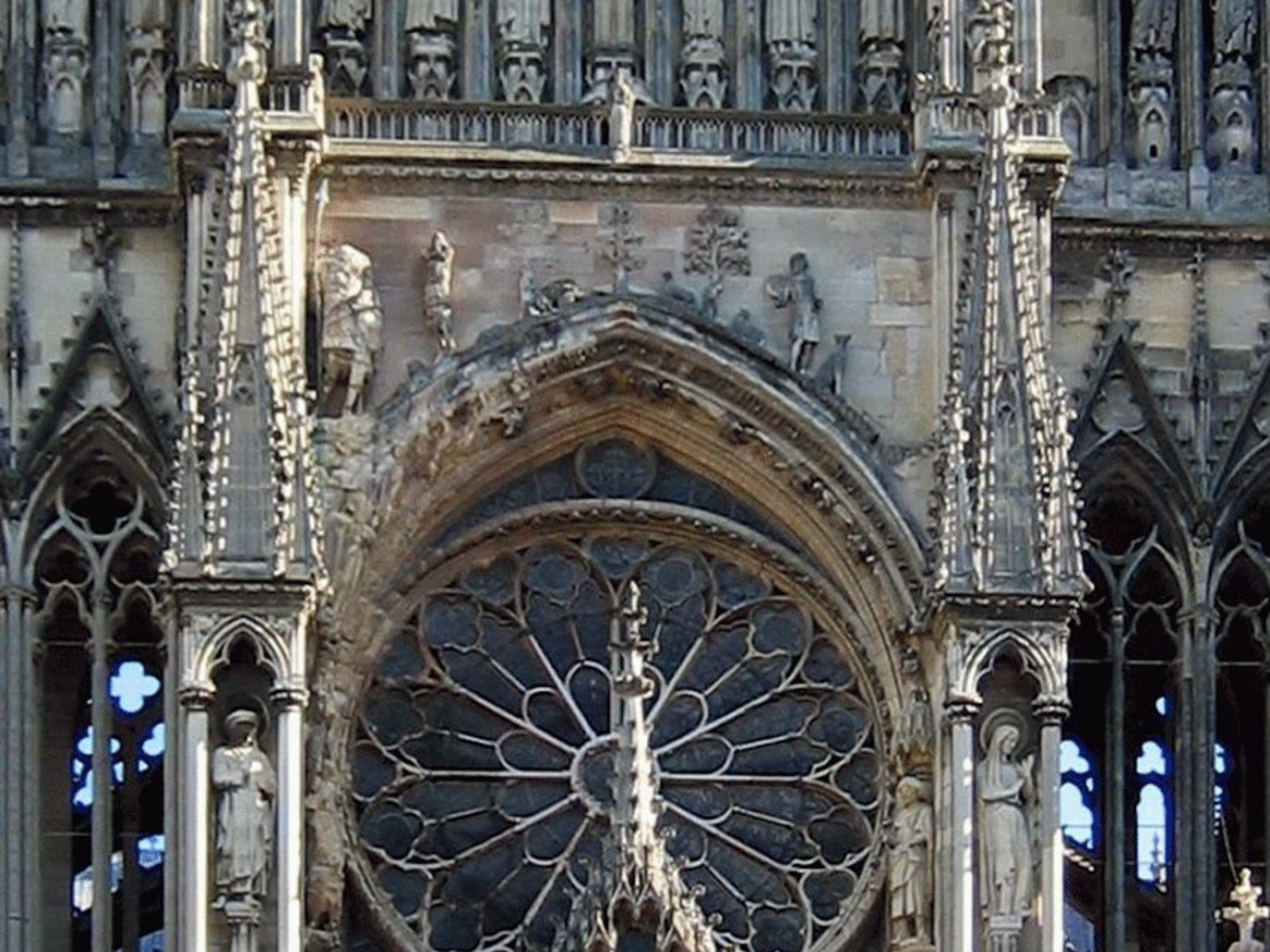

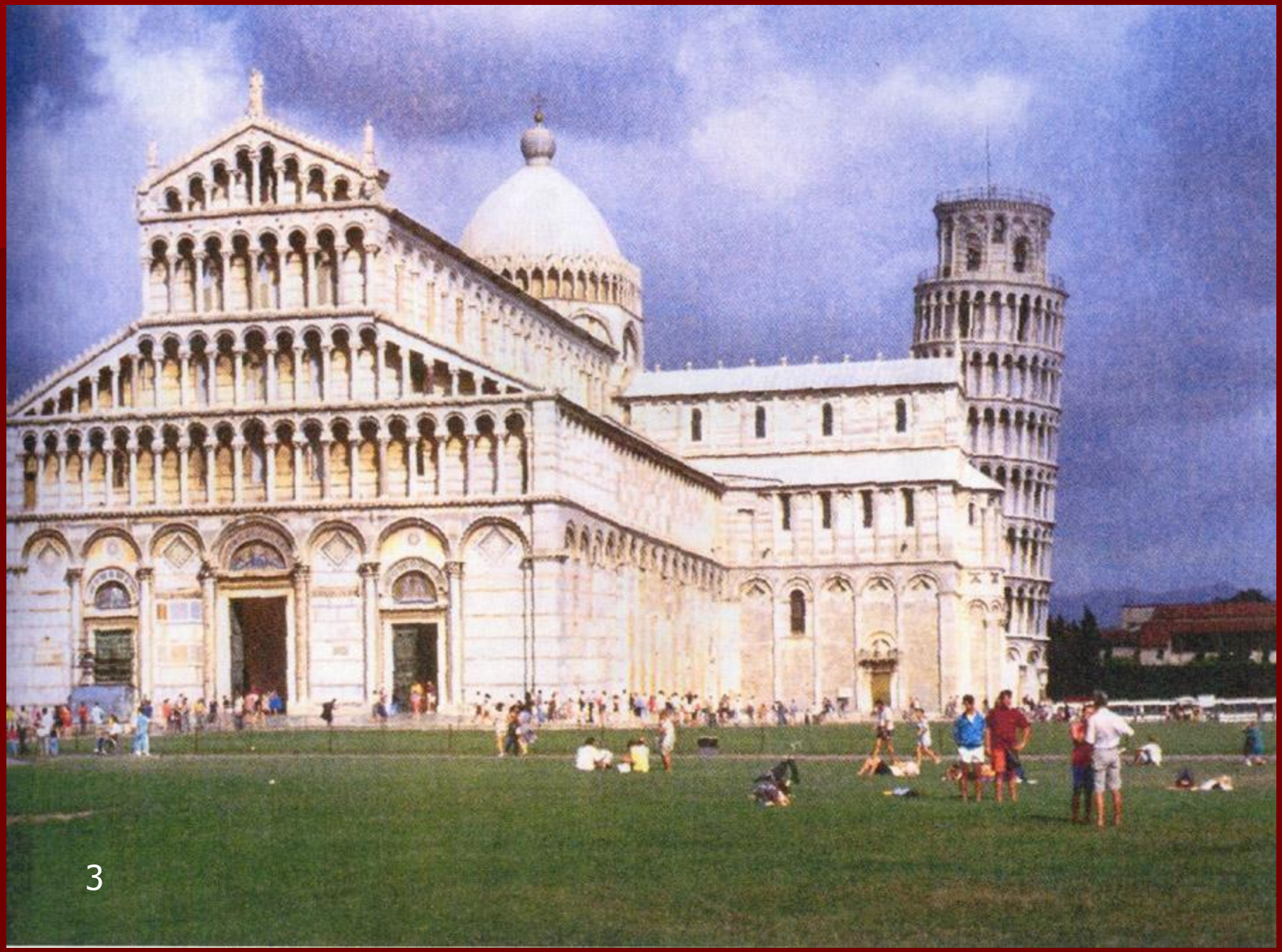

Определите стиль данного памятника архитектуры

2.

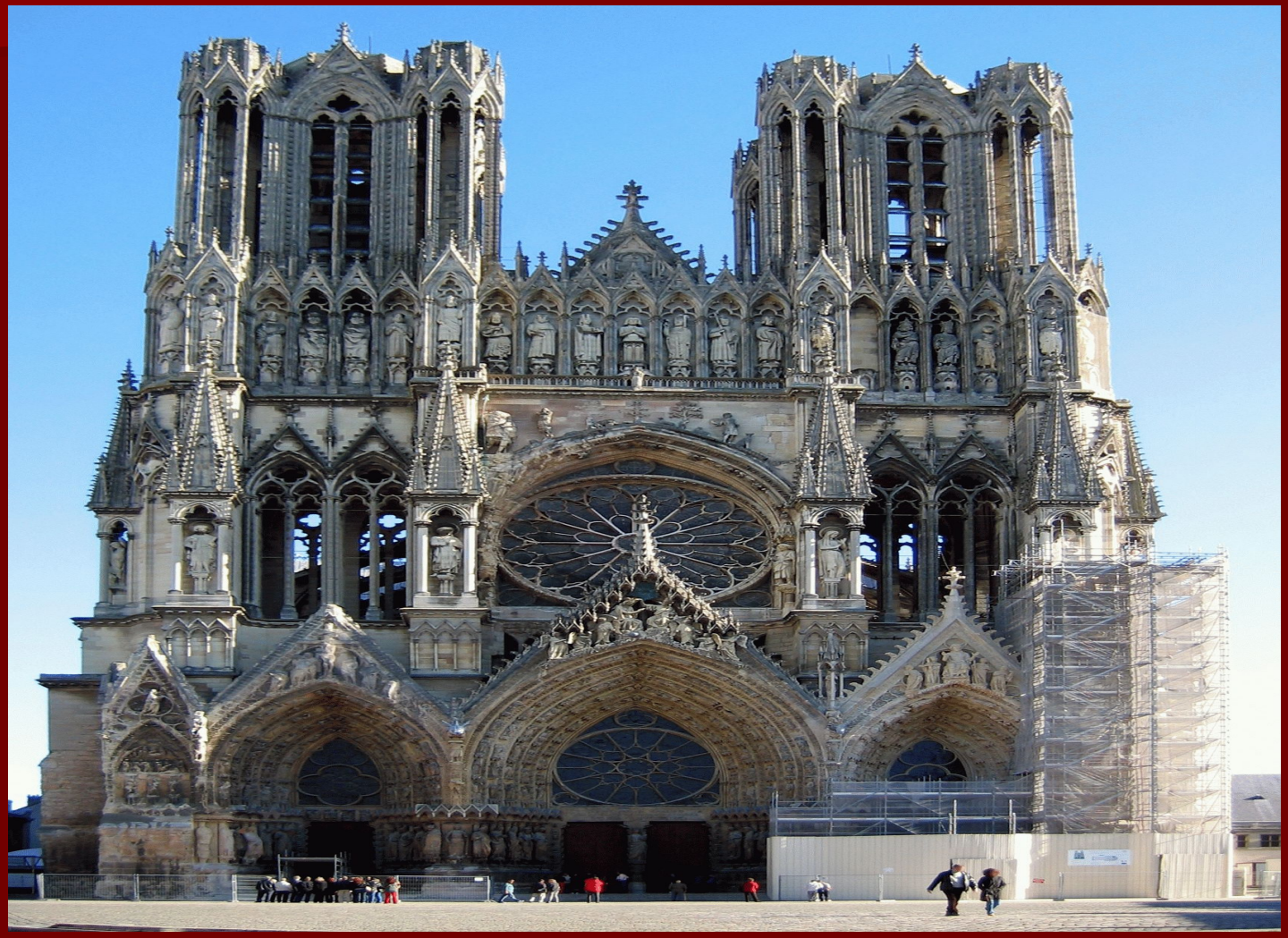

Назовите особенности данного архитектурного стиля:

3.Назовите стили средневековой архитектуры:

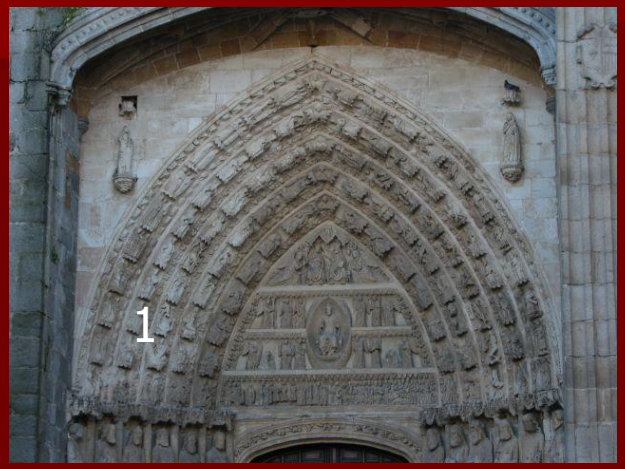

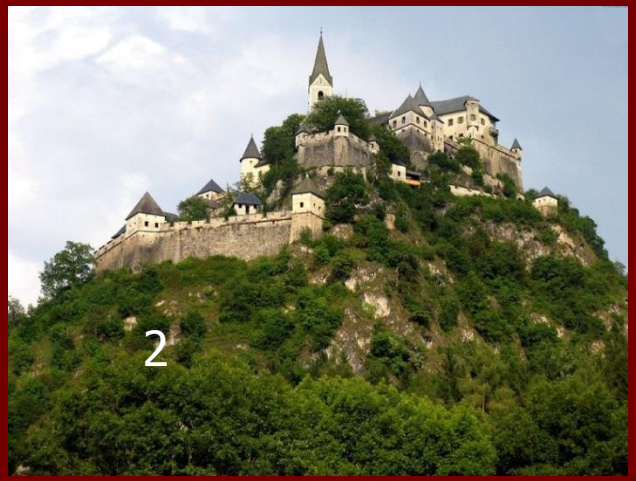

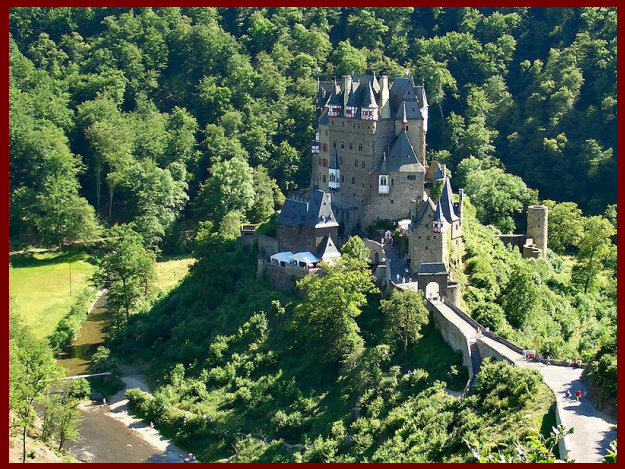

3

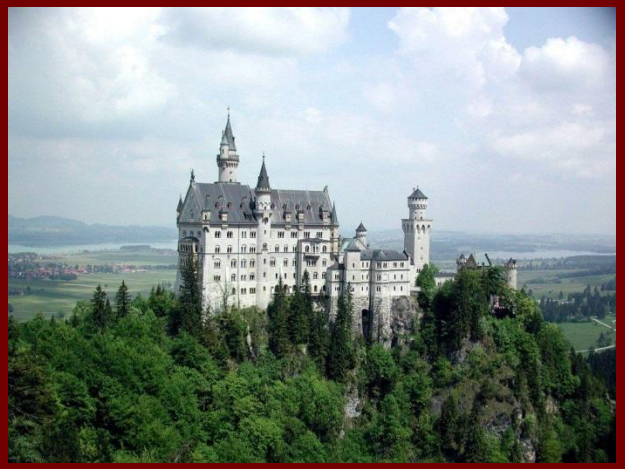

4

4.Назовите место нахождения архитектурного памятника и его название:

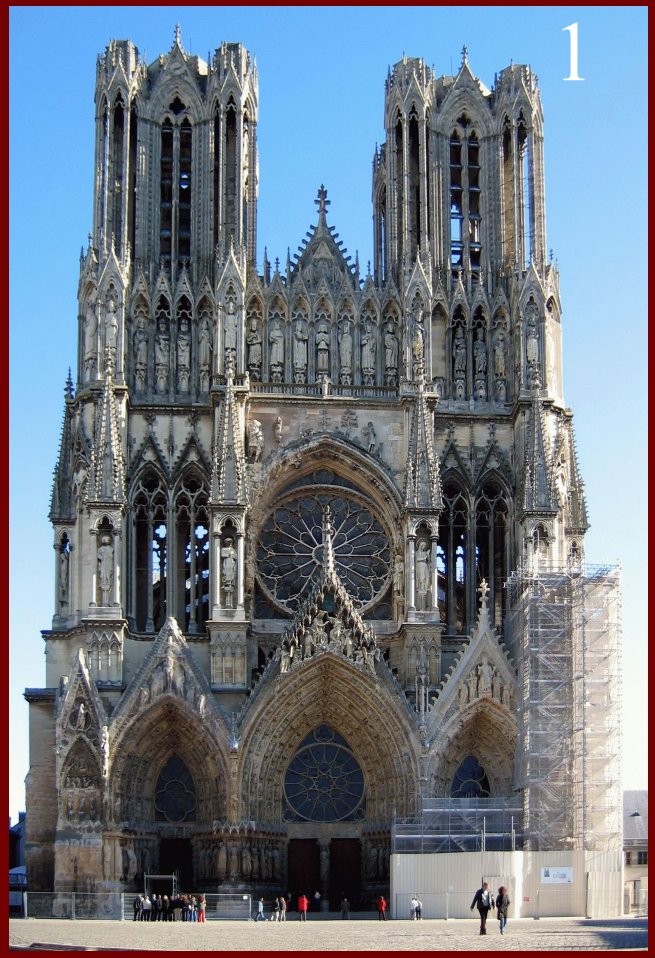

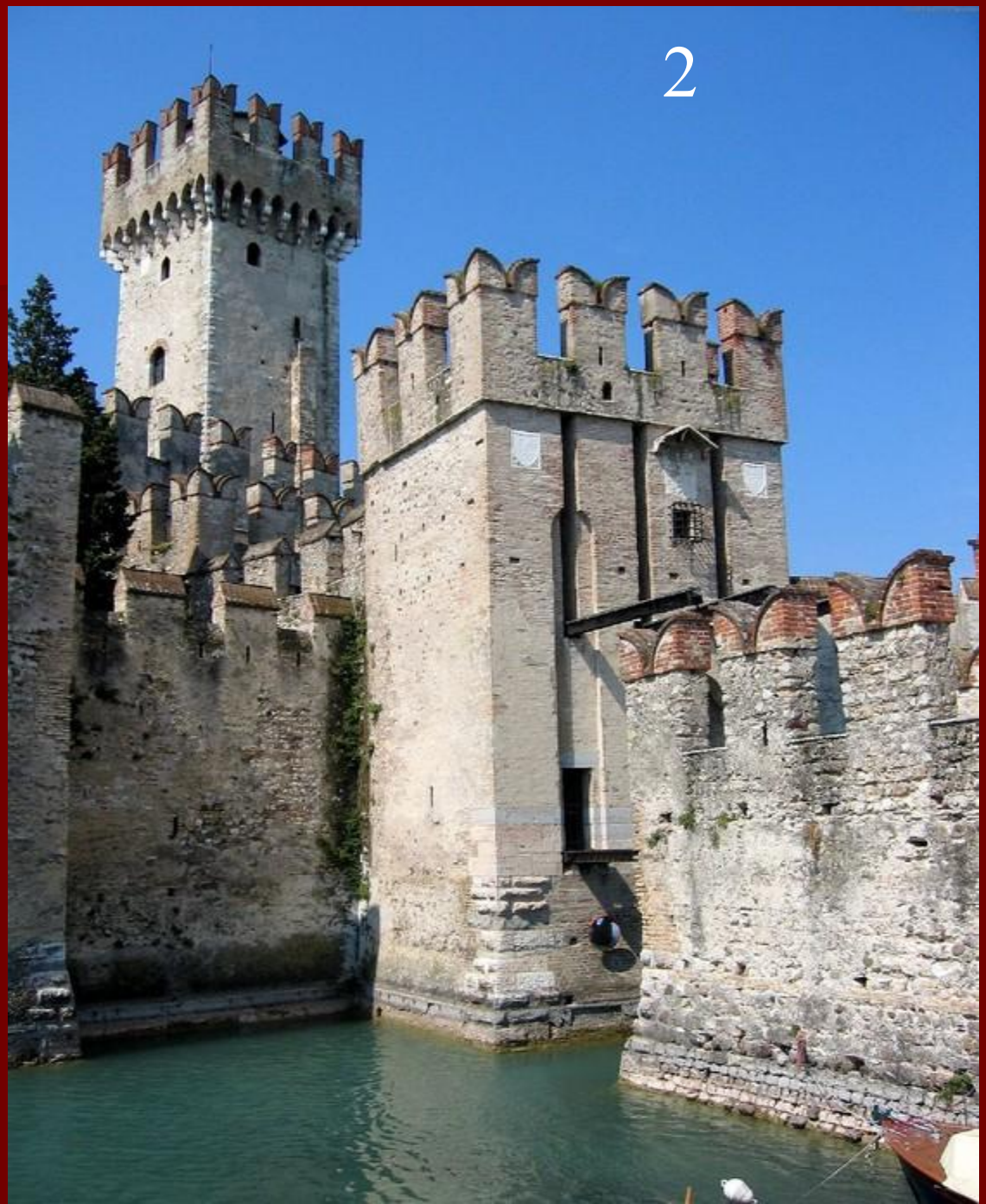
2

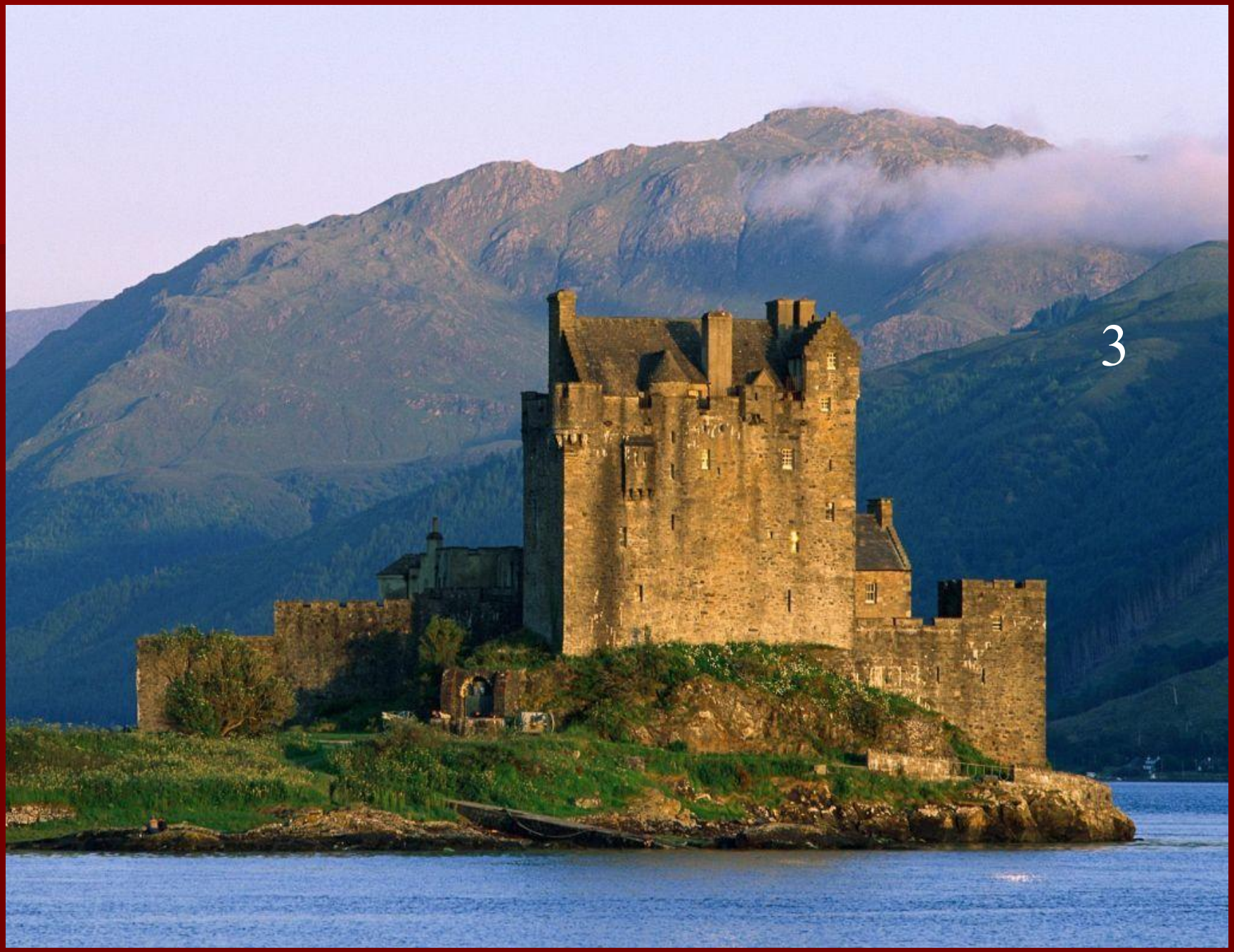

3

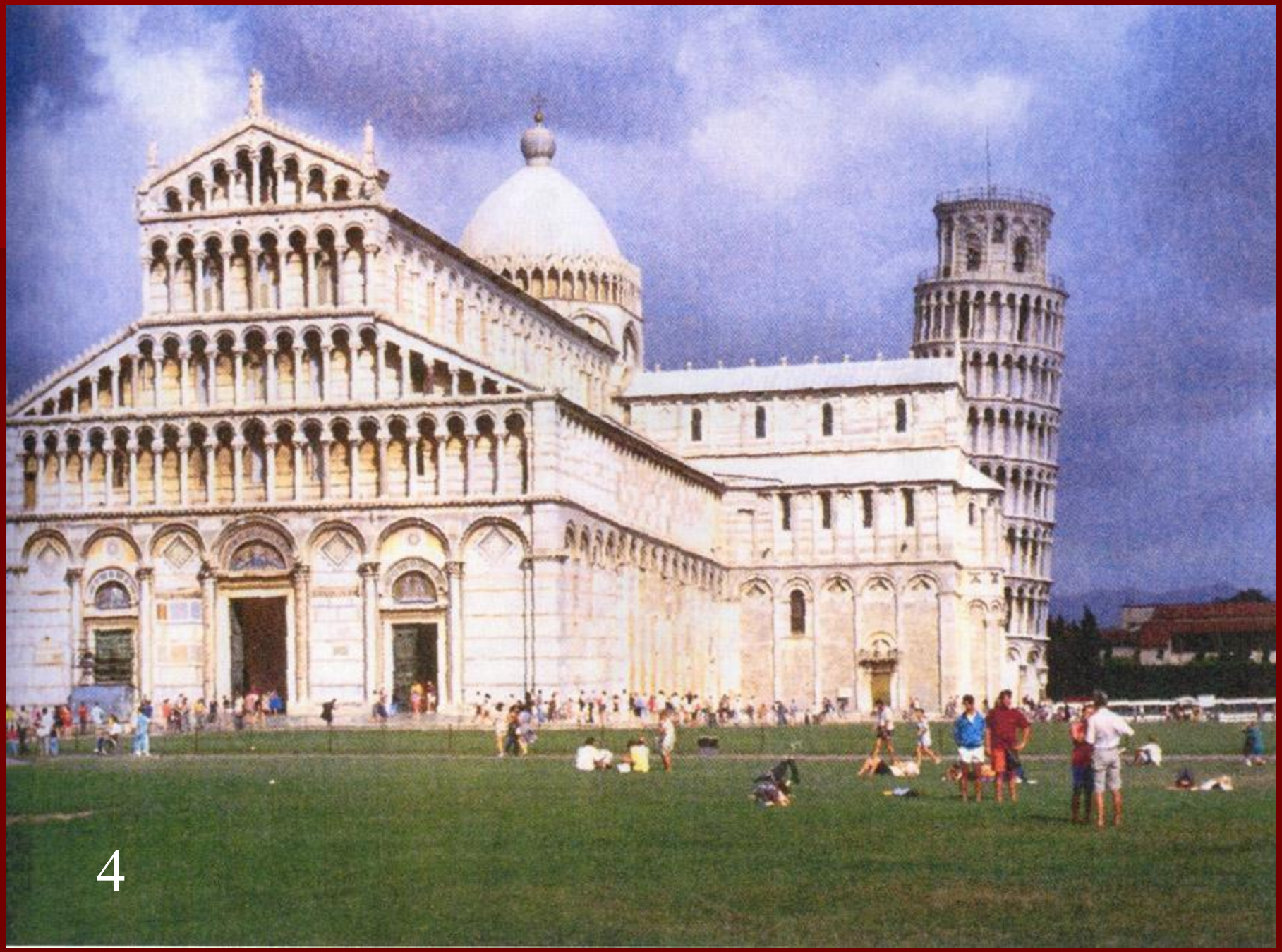

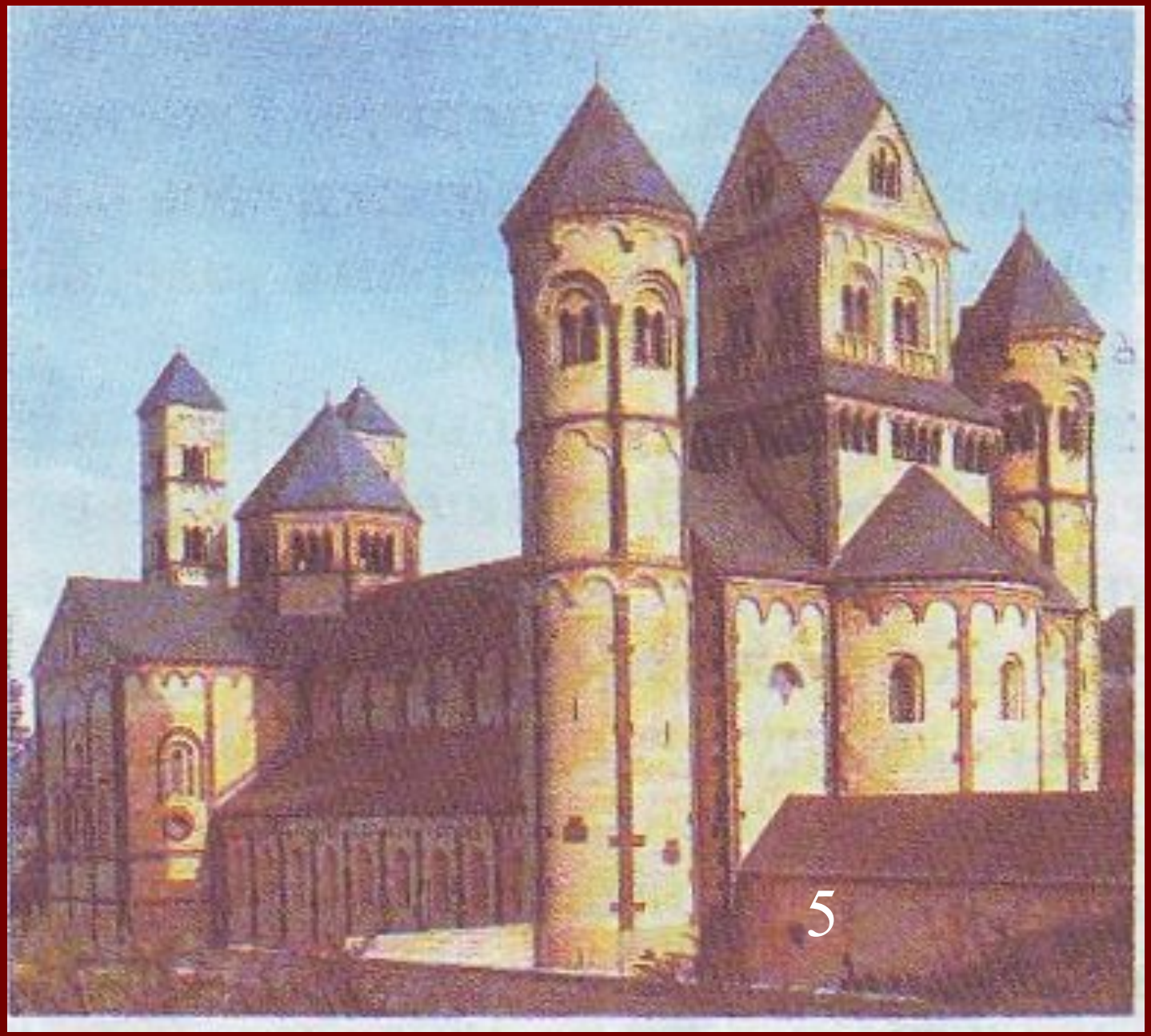

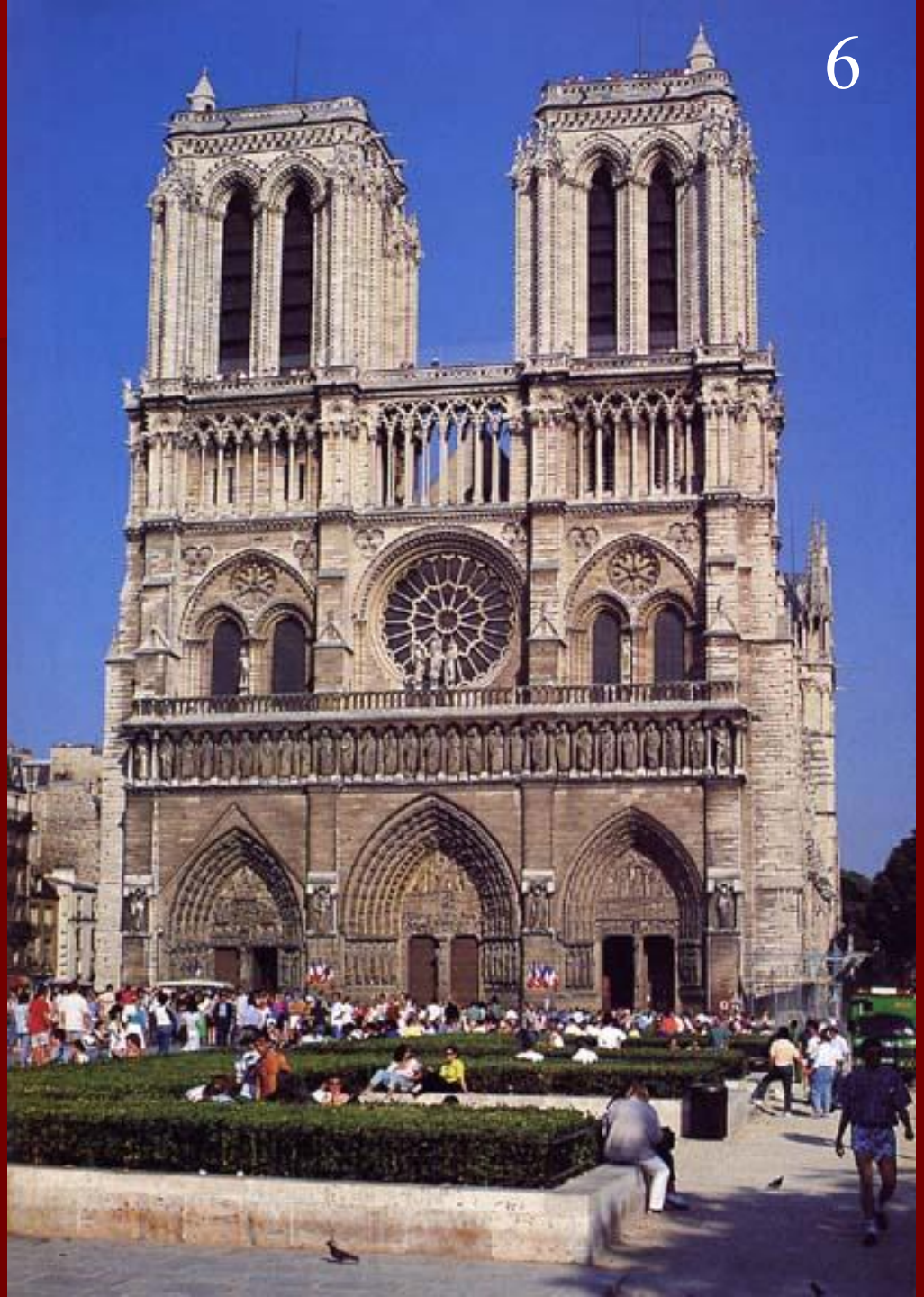

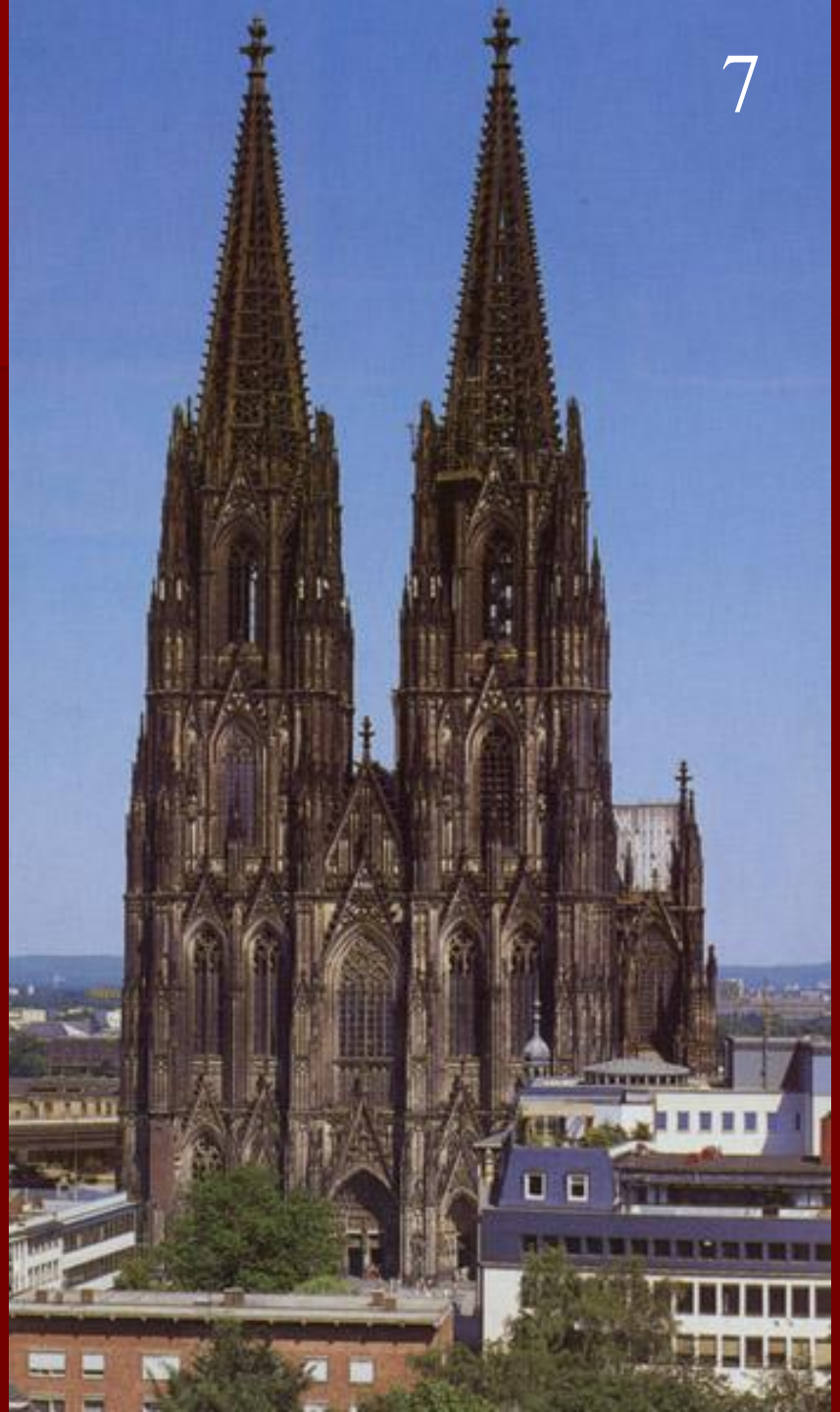

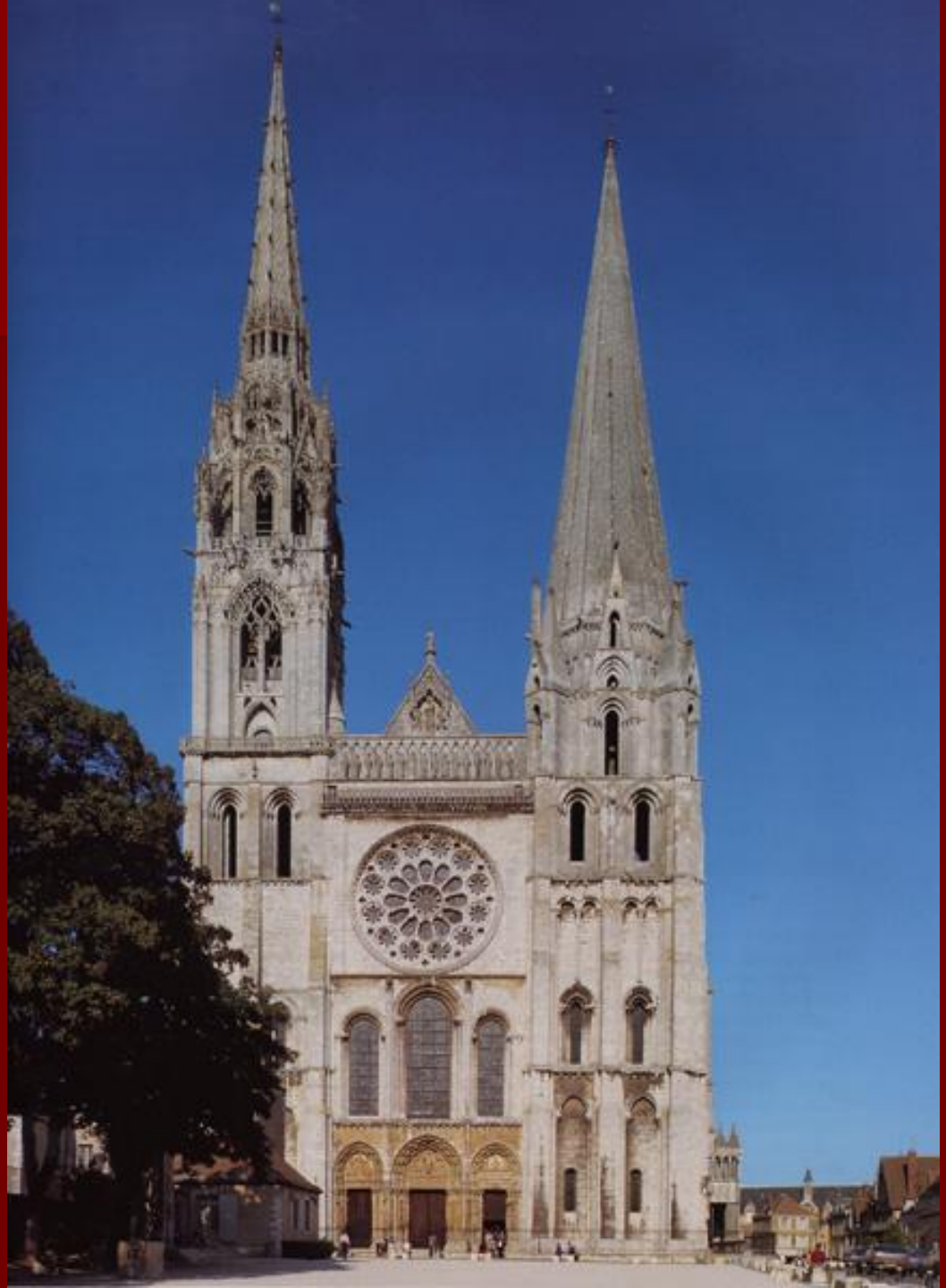

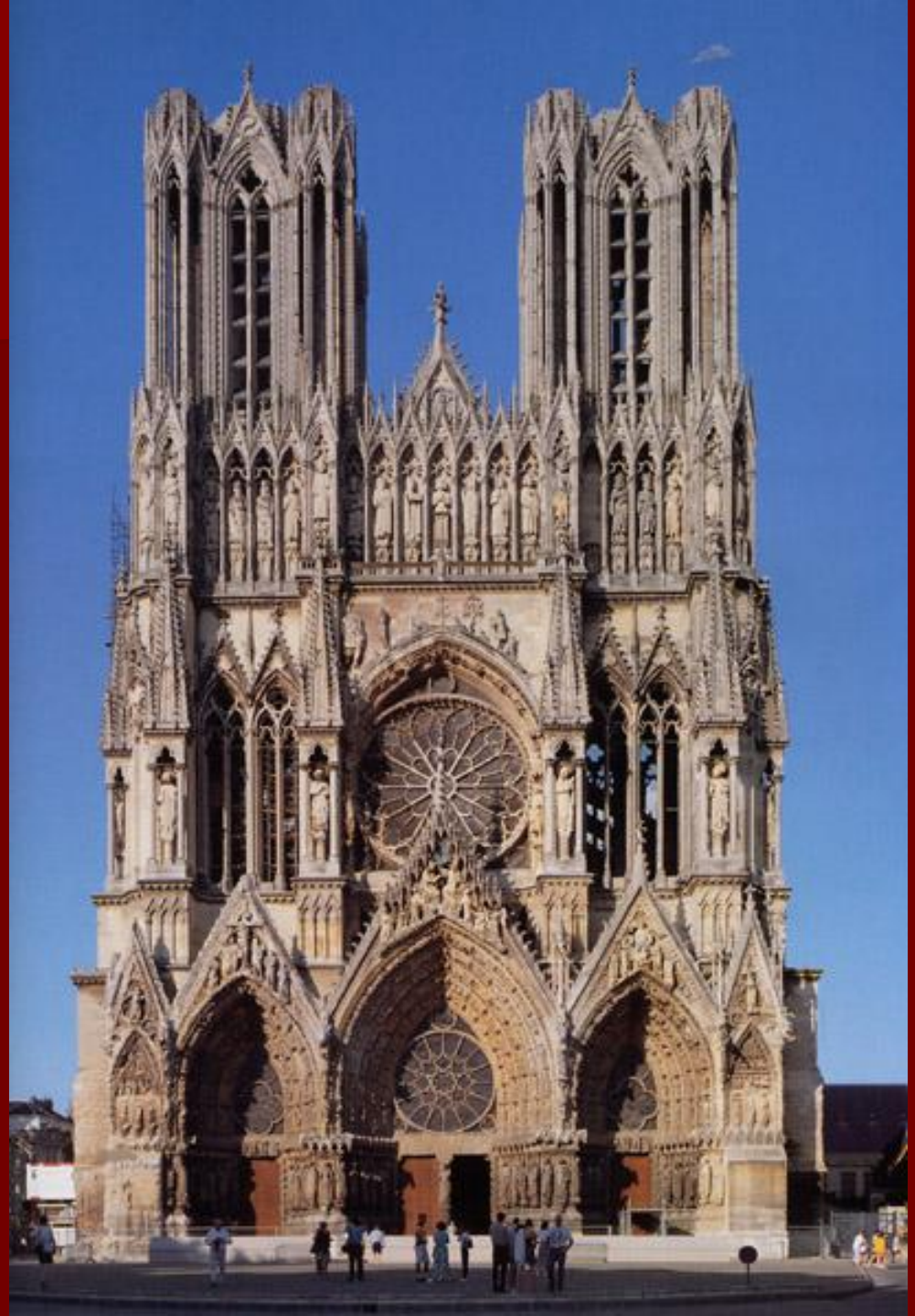

5.Назовите элементы готического собора:

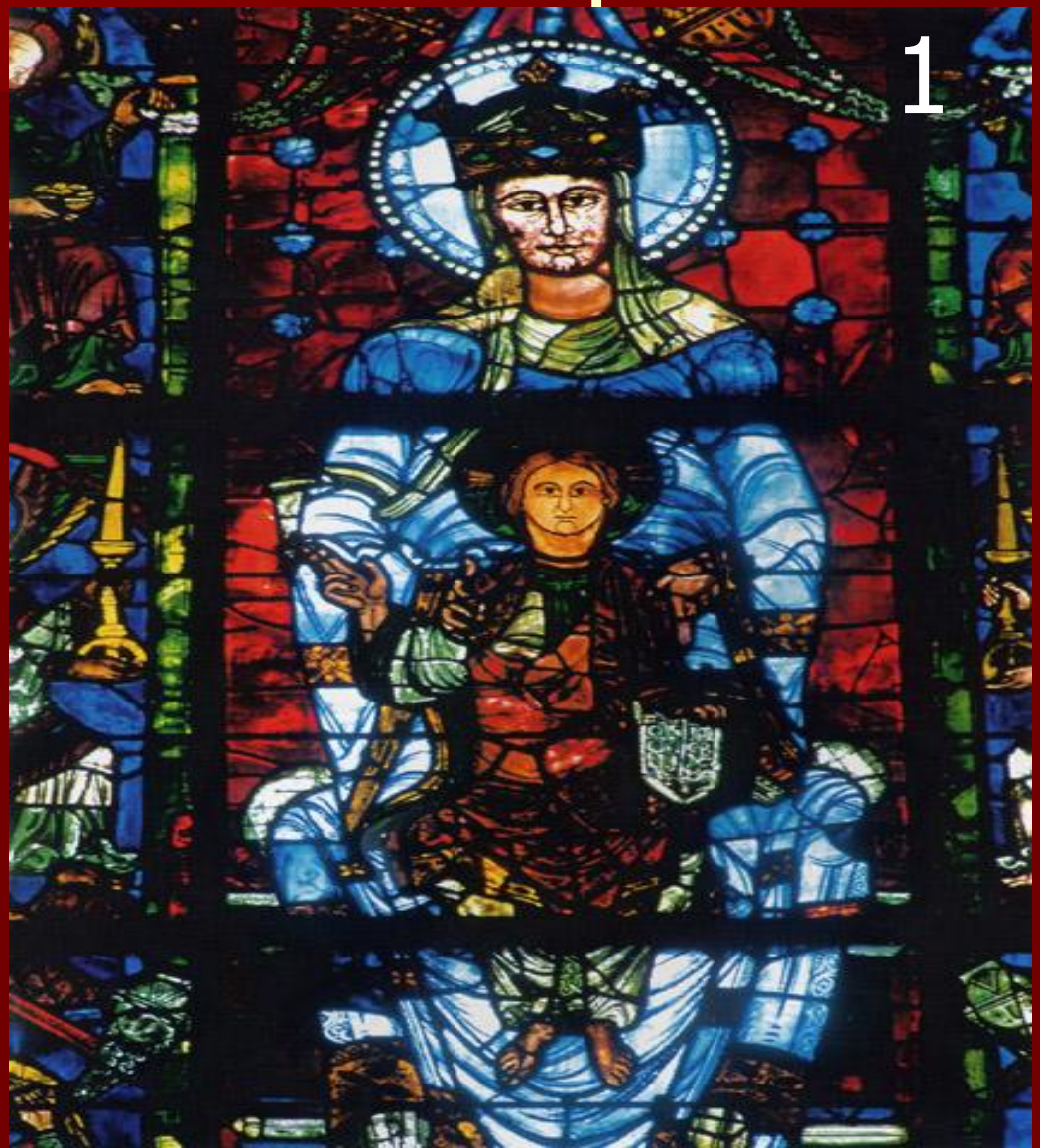

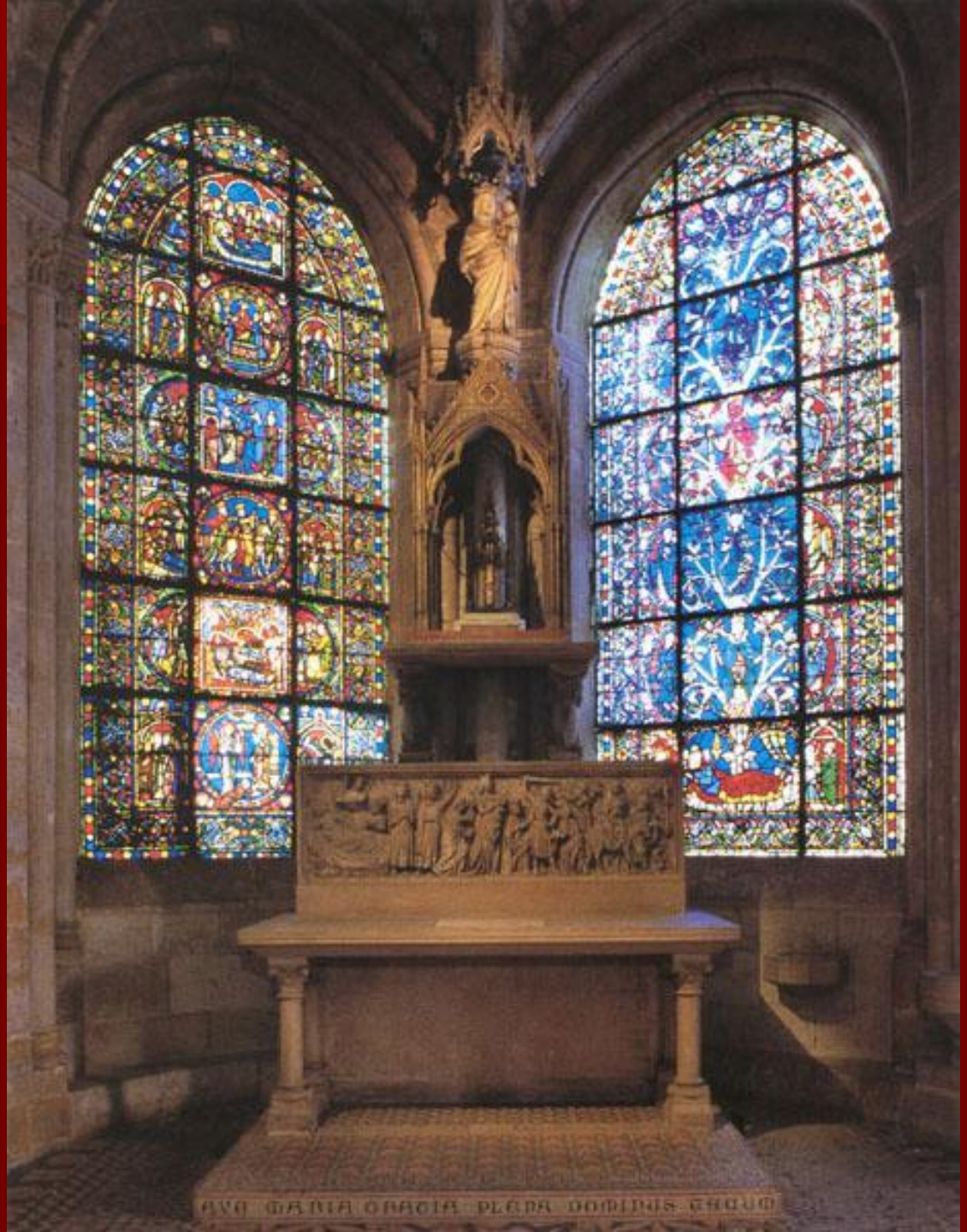
AVE GRATIA GRACIA PLENA DOMINUS TECUM

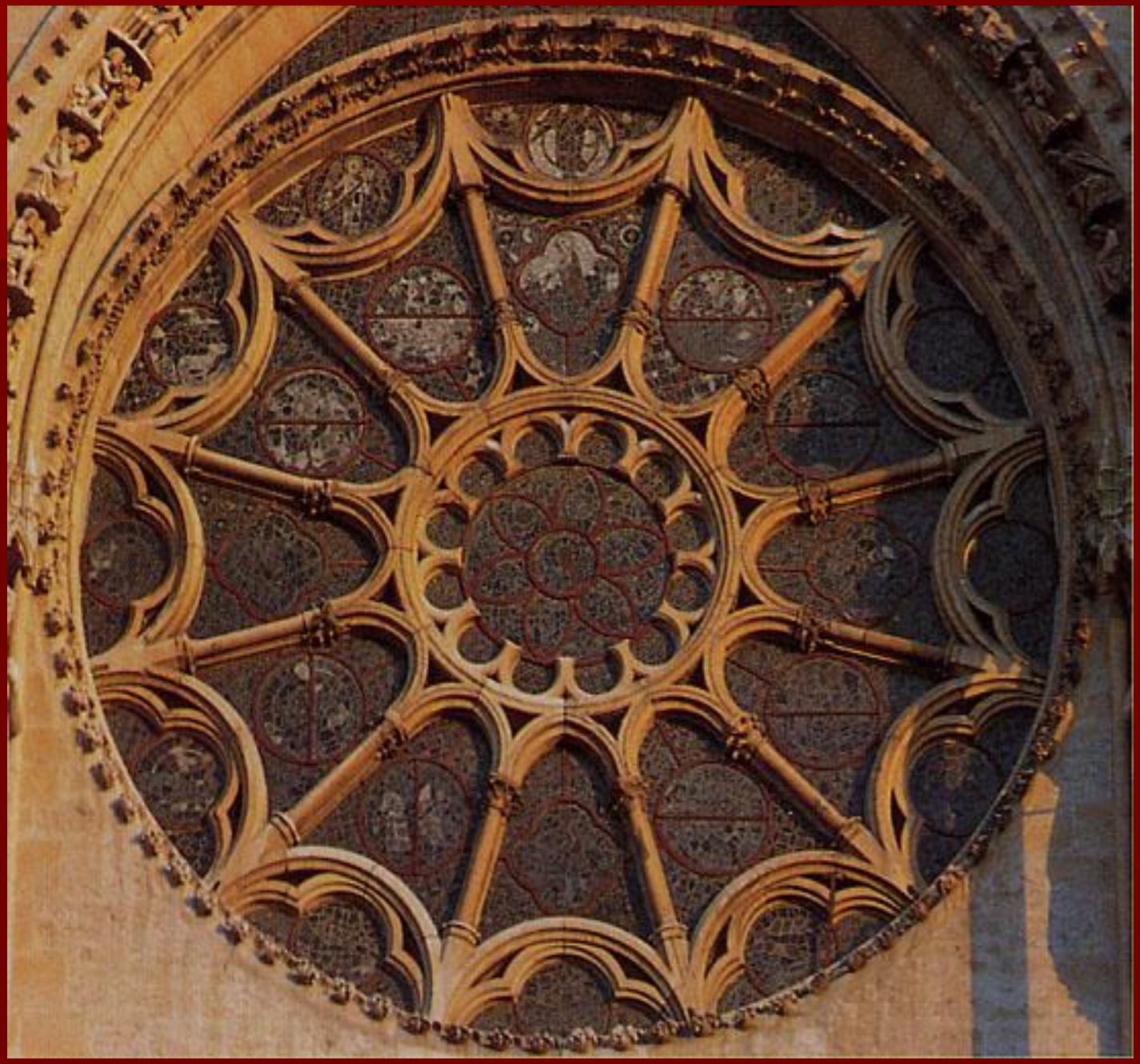

3

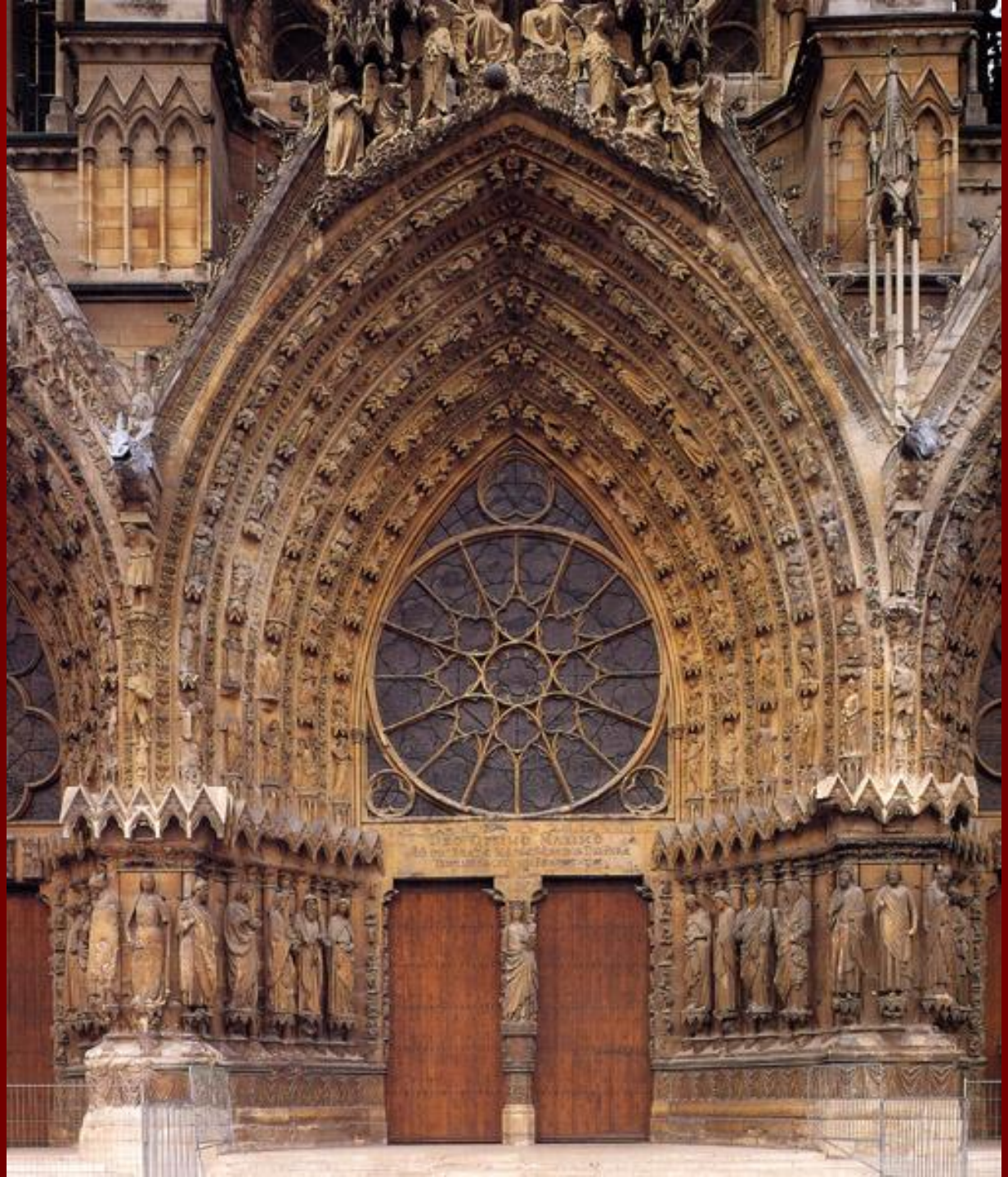

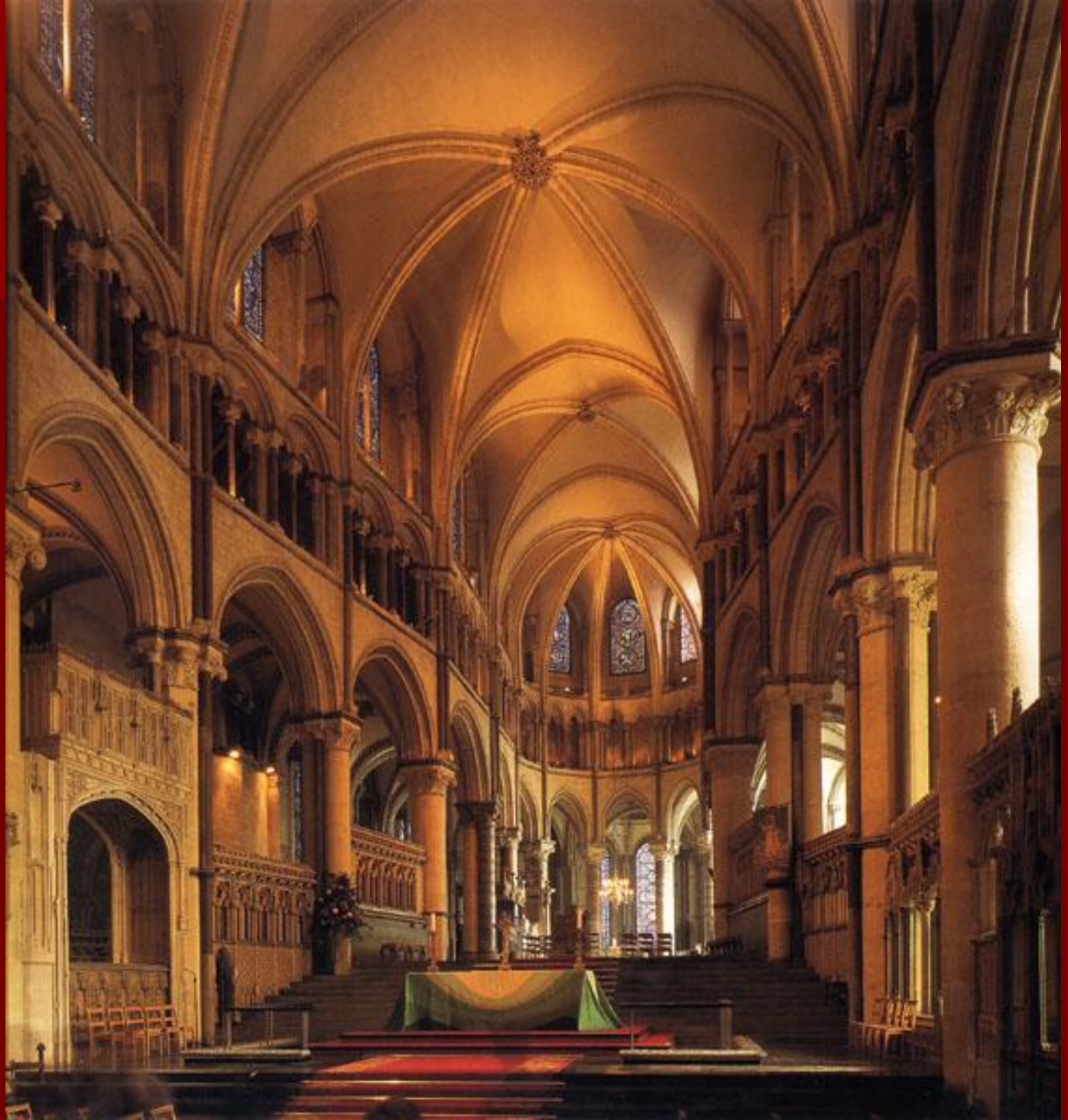

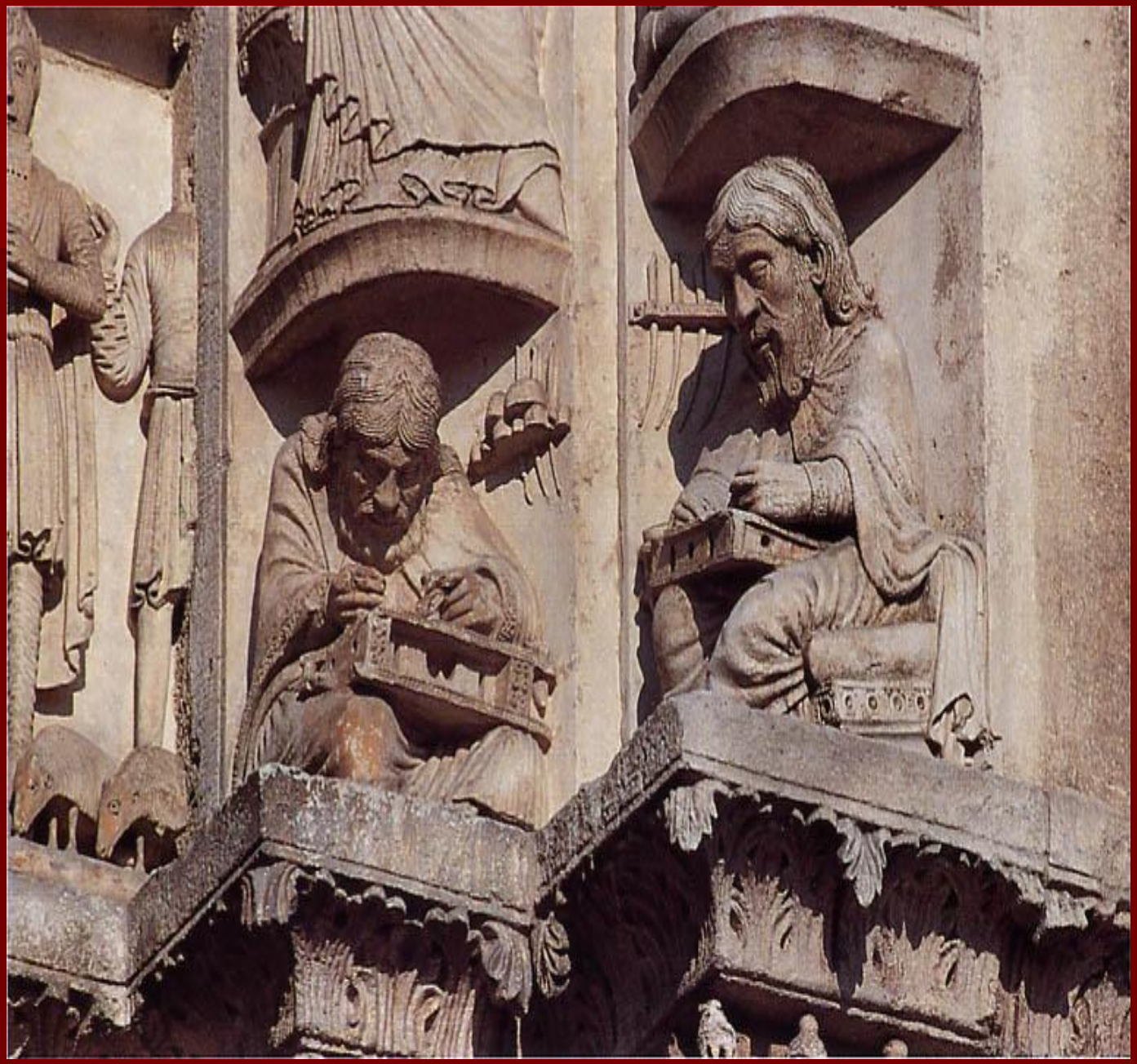

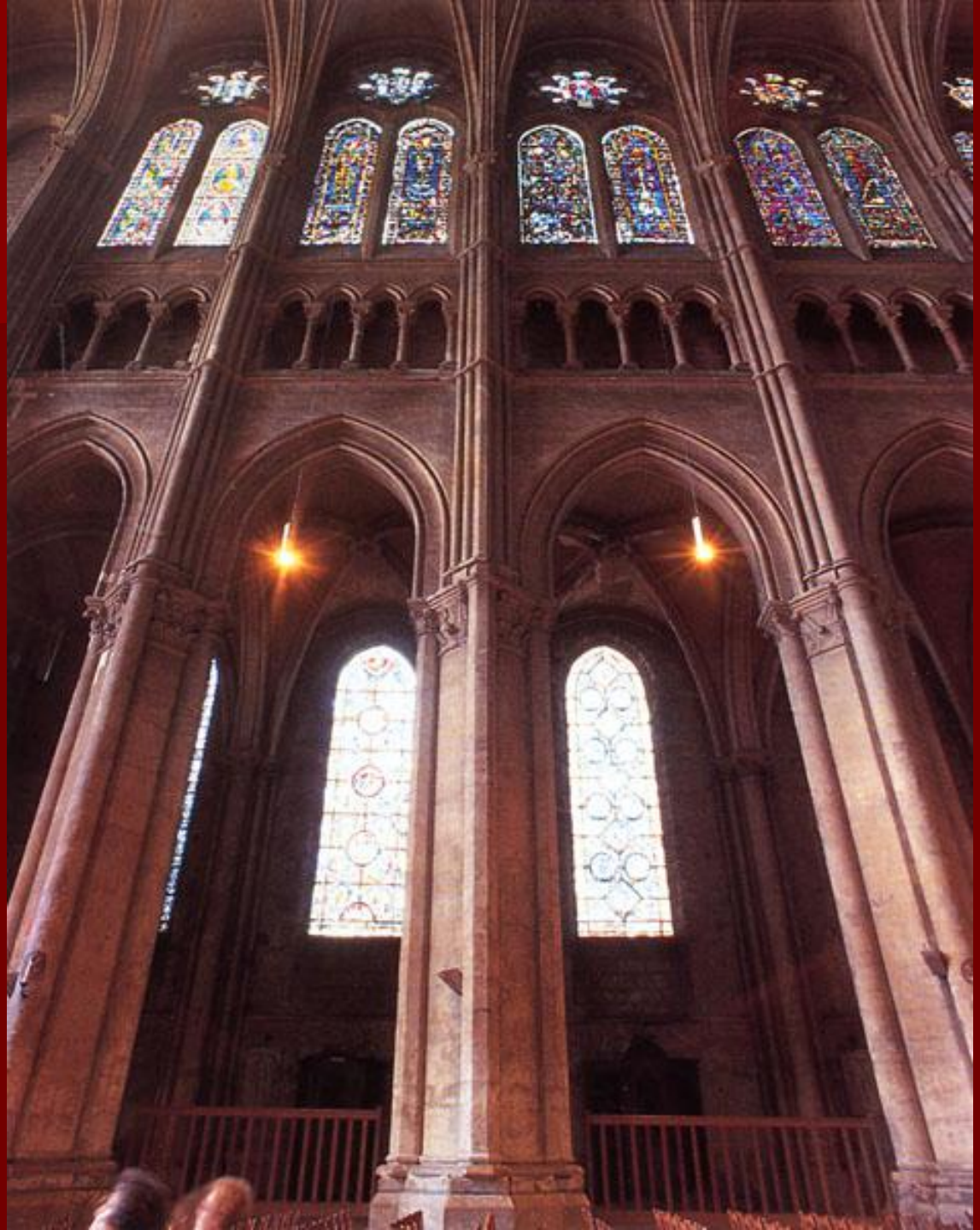

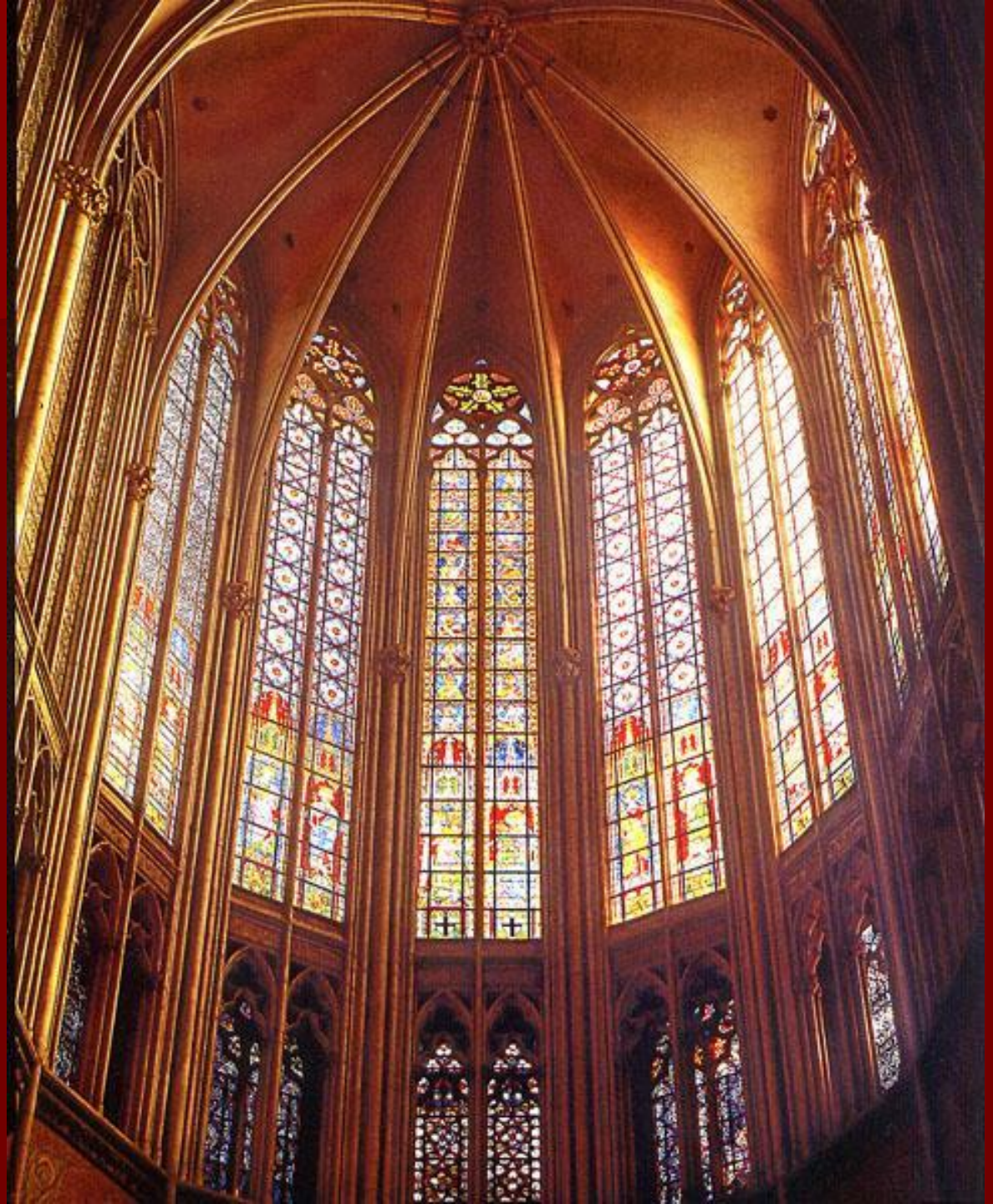

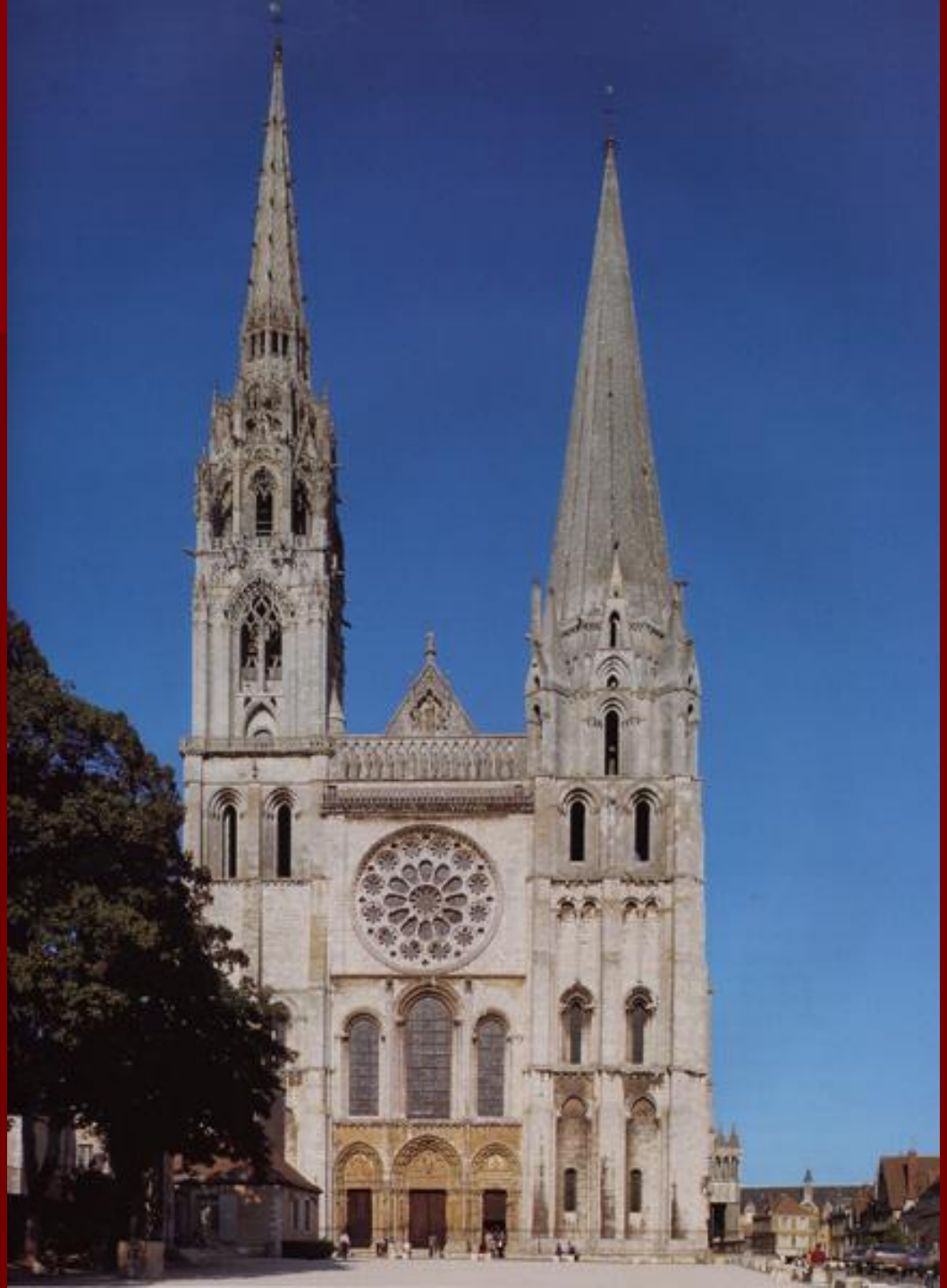

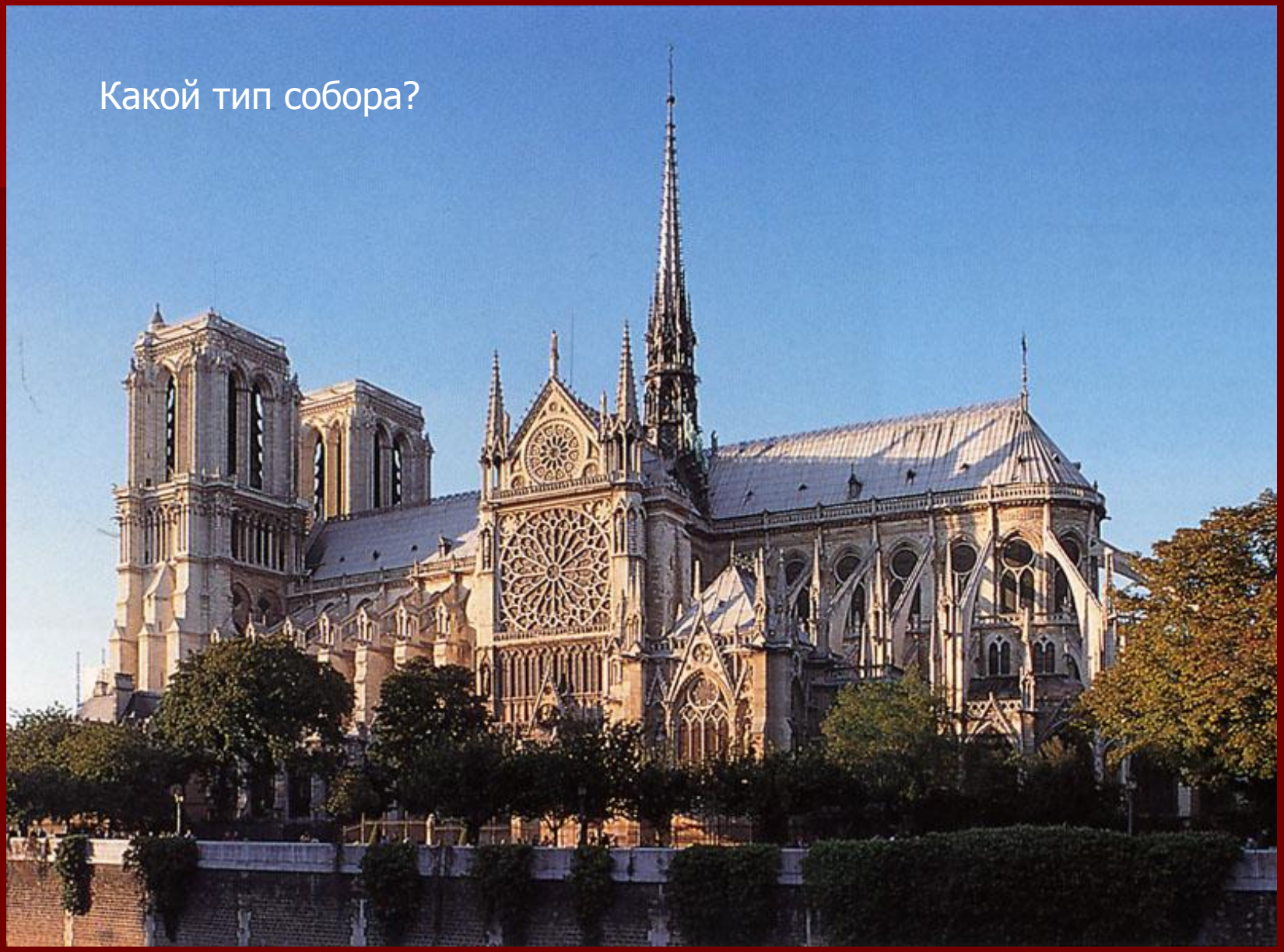
Какой тип собора?

Проверим свои ответы:

1.Определите стиль данного памятника архитектуры:

1.Романский

2.Готика

3.Готика

2.Назовите особенности данного архитектурного стиля:

две надвратные башни (колокольни),окно-розетка, стрельчатые окна,аркатурный пояс,вытянутый силуэт,аркбутаны,неврюты,звёзчатый потолок, витражные окна, 3 или 5- нефная базилика.

3.Назовите стили средневековой архитектуры:

- 1.готический
- 2.романский
- 3.романский
- 4.романский

4.Назовите место нахождения архитектурного памятника памятника и его название:

- 1.Франция,г.Реймс
- 2.Англия,Виндзор
- 3.Шотландия,замок
- 4.Италия,Пизанская (падающая) башня
- 5.Германия,монастырь Петра и Павла
- 6.Франция,собор Нотер Дам де Пари
- 7.Германия,Кёльнский собор
- 8.Франция,Шартр
- 9.Франция,Амьен

5.Назовите элементы готического собора:

- 1.витраж
- 2.алтарь
- 3.окно-роза (розетка)
- 4.тимпан,портал
- 5.центральный неф
- 6.скульптура
- 7.стрельчатые окна
- 8.витражы алтаря
- 9.две надвратные башни-колокольни
- 10.крестово-купольный,базиликовый.

Критерии оценки:

- 35-29- «5»
- 28-22- «4»
- 21-15- «3»
- 14-8- «2»
- 7-1- «1»