Человек – мера всех вещей

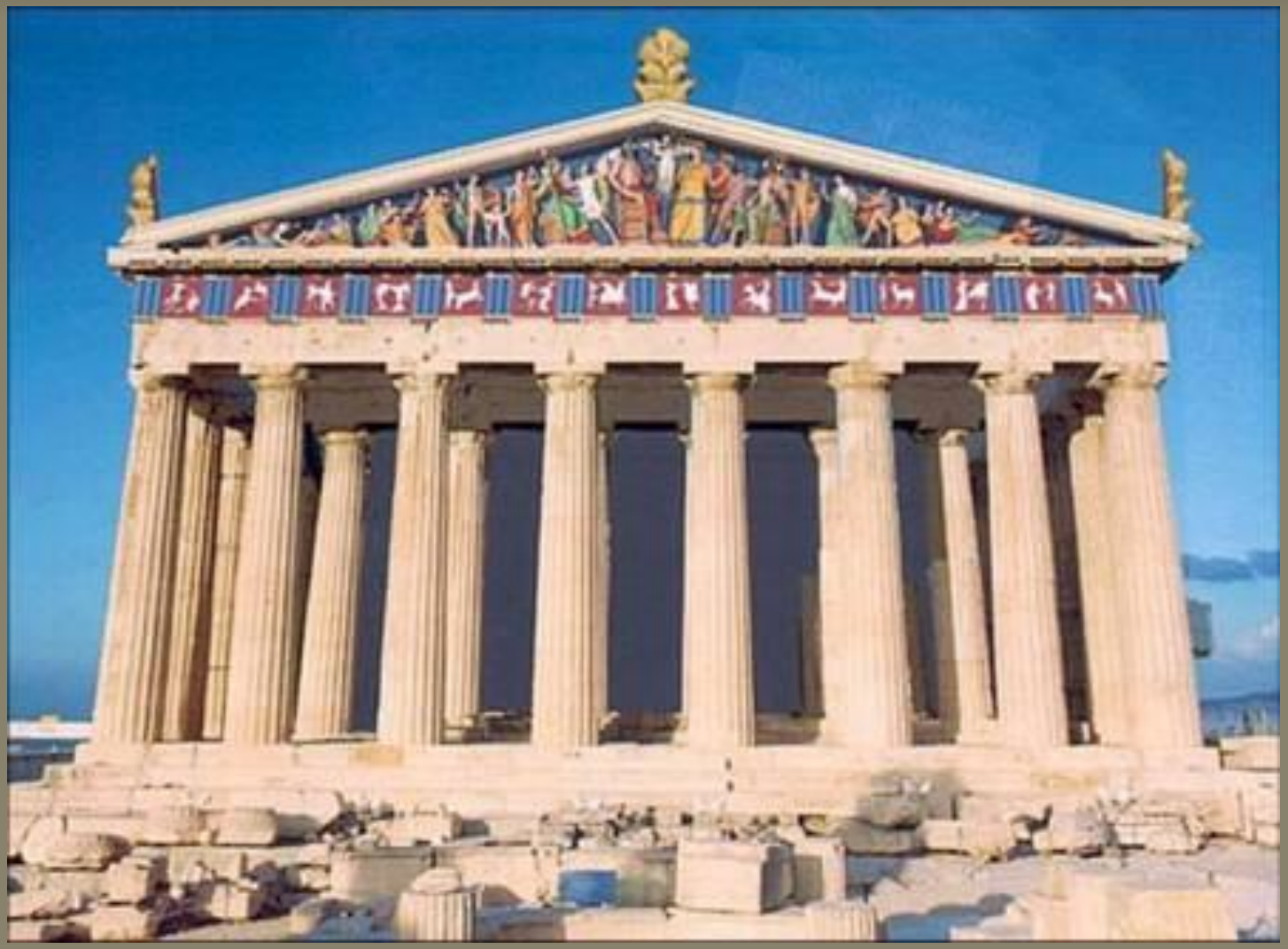

Рис 2

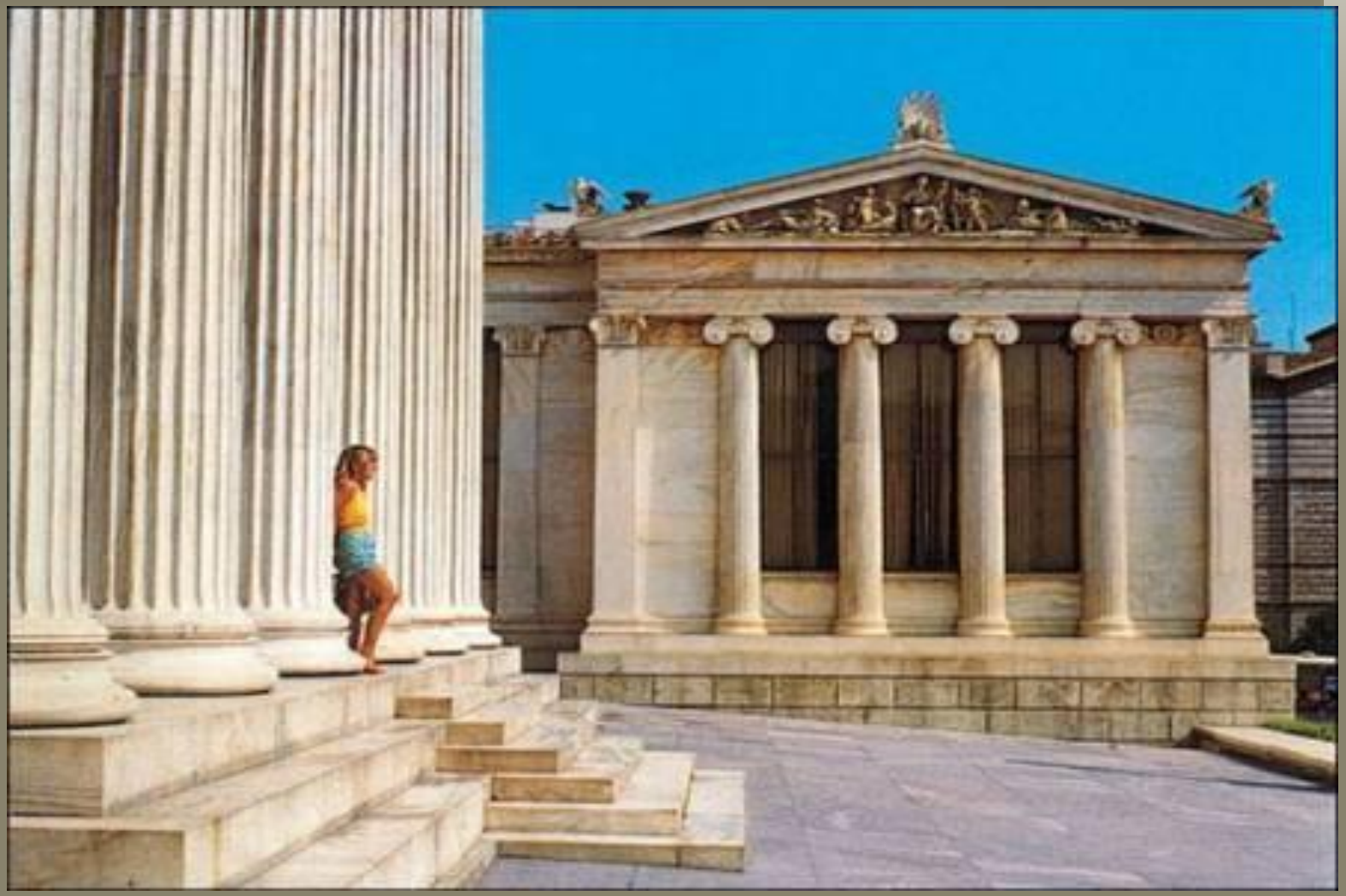

Рис 4

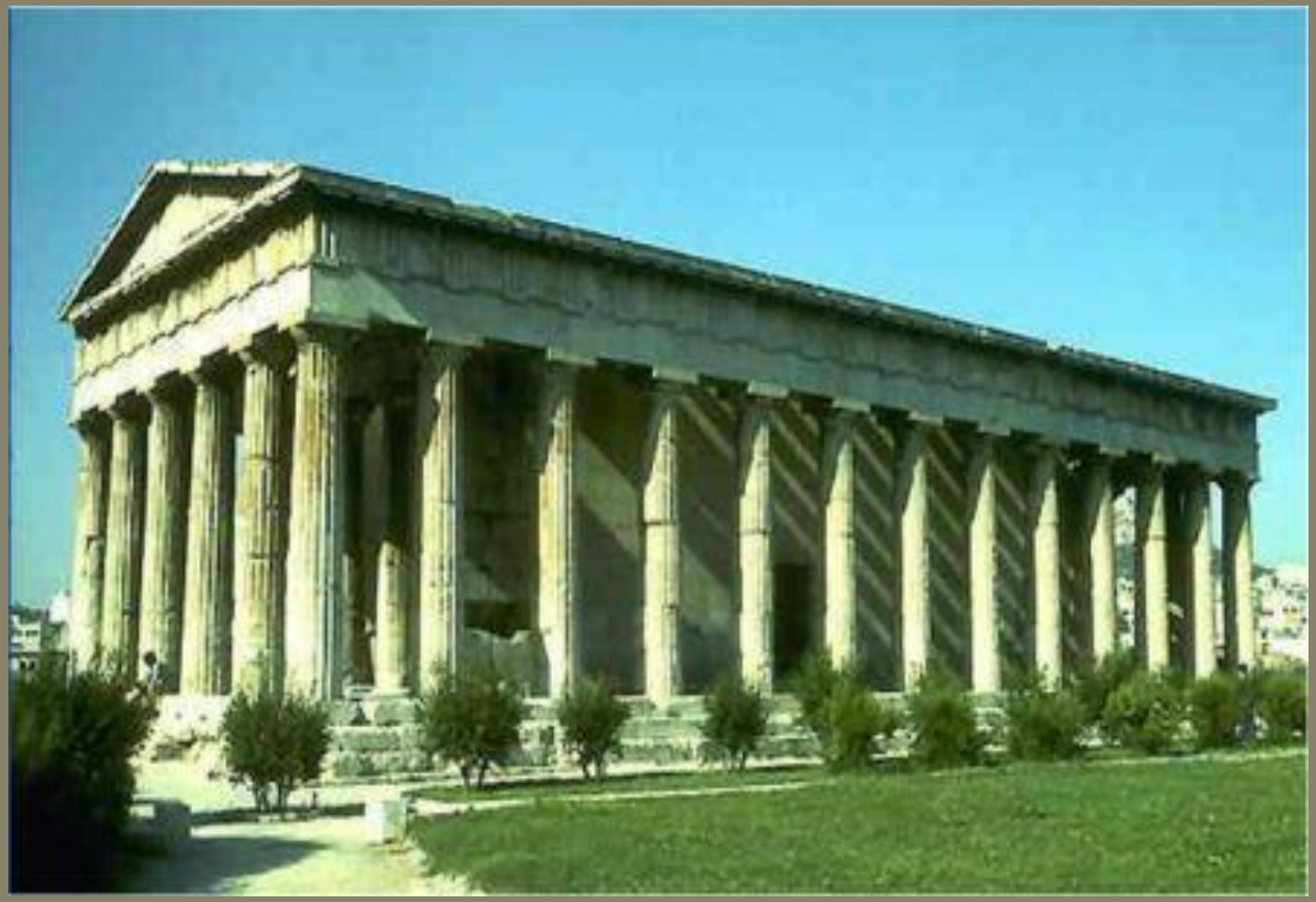

Рис 7

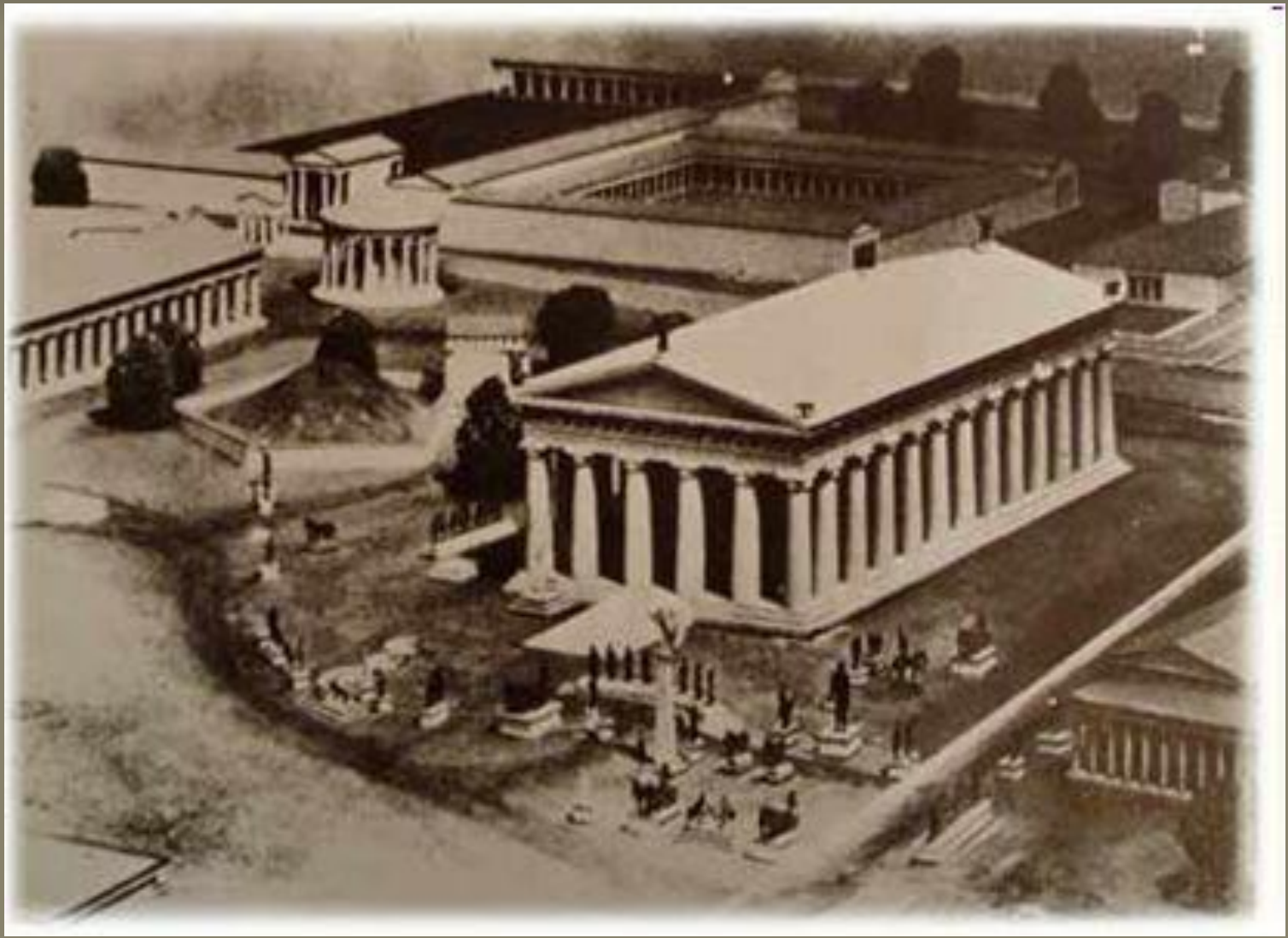

Храм богу Зевсу

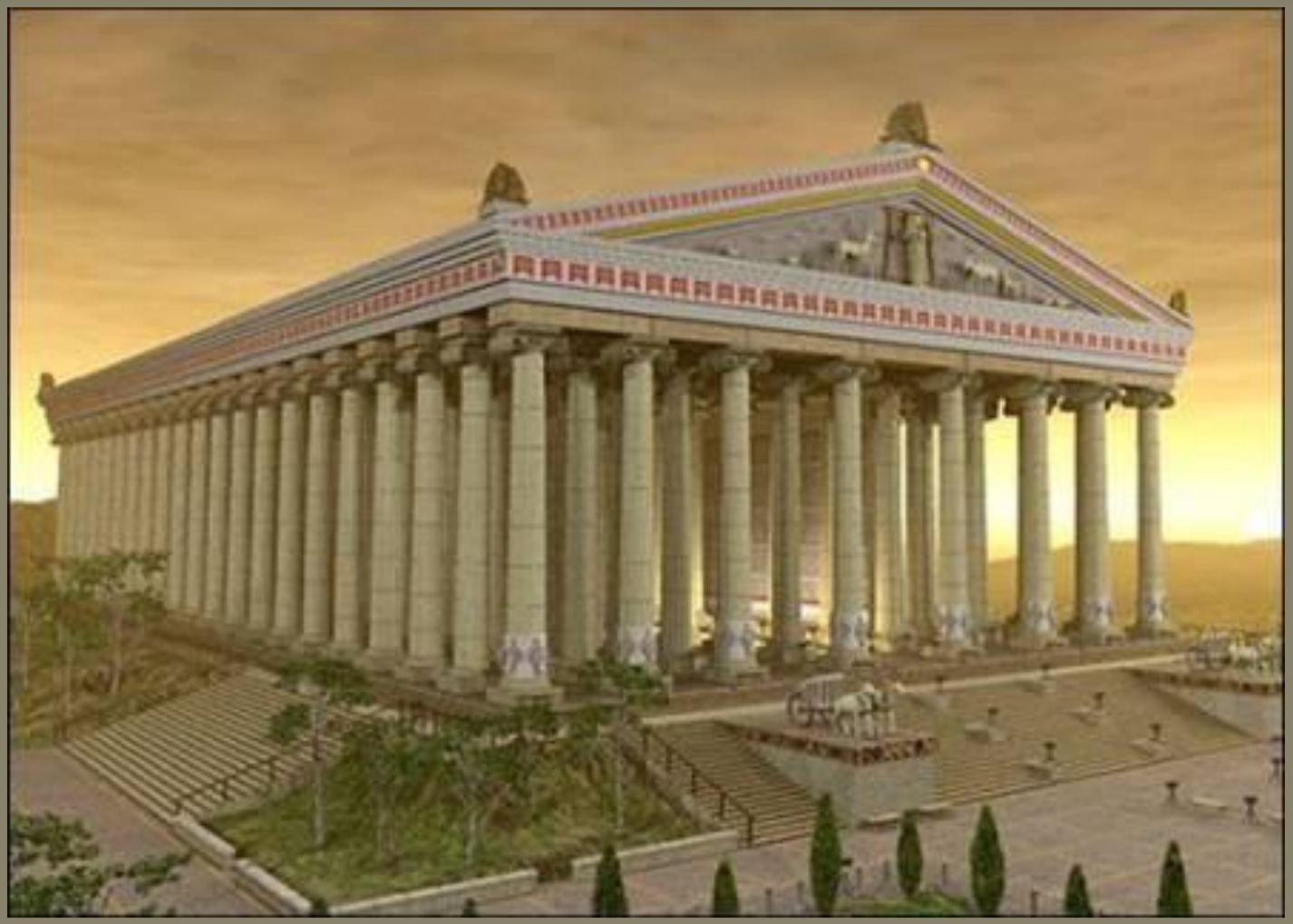

Храм богине охоты Артемиде

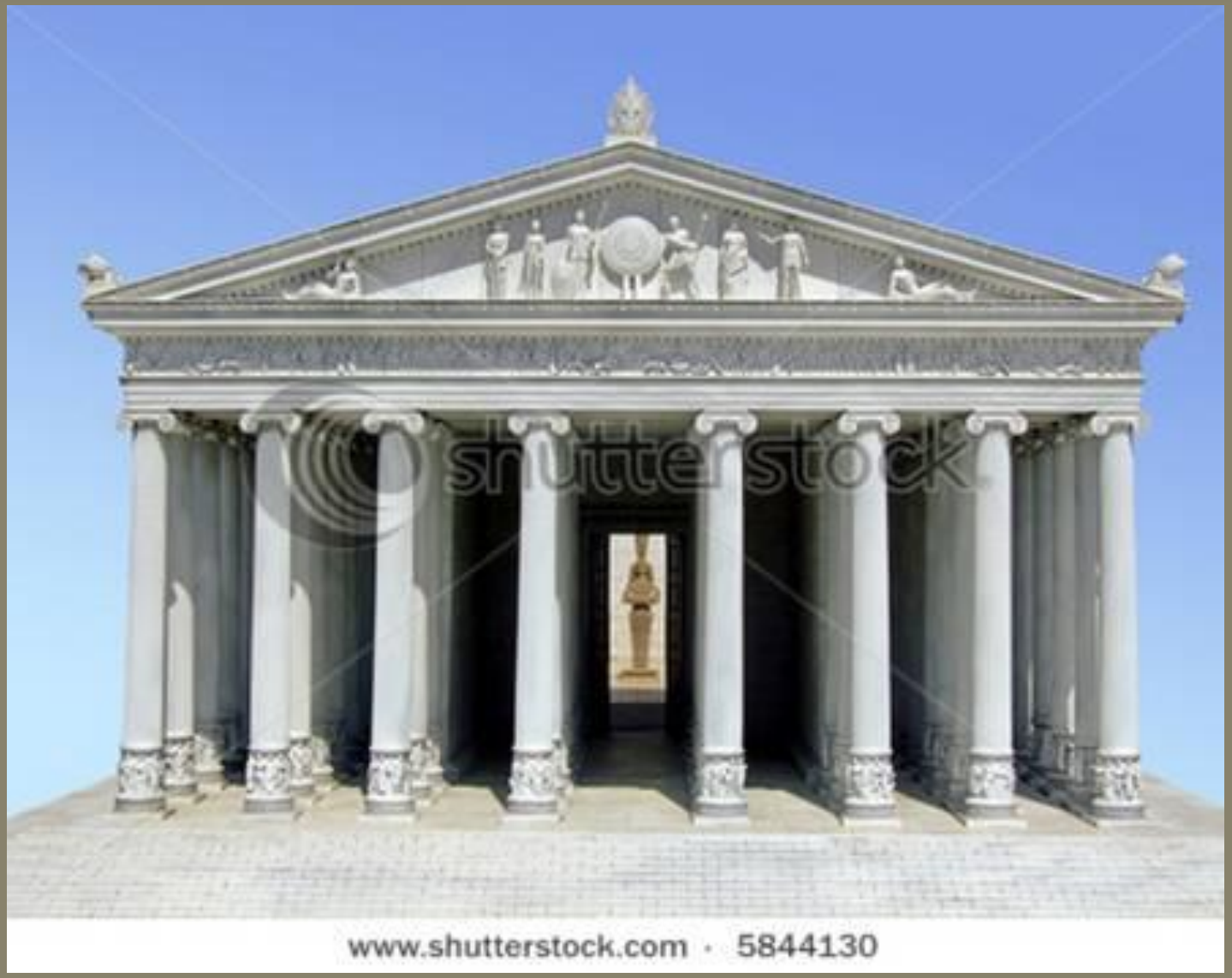
shutterstock
www.shutterstock.com · 5844130

Какую тему мы сегодня будем изучать?

Образ архитектуры Древней Г

Цель урока

Выявление характерных черт греческой архитектуры

Задачи:

- познакомиться с архитектурными сооружениями Древней Греции;
- определить основные архитектурные элементы;
- найти отражение мироощущения древних греков в их архитектуре.

Назовите общие черты уведенных и отобранных вами сооружений

- ФУНДАМЕНТ
- КОЛОННЫ
- ФРОНТОН
- ДВУХСКАТНАЯ КРЫША

В основе строительства лежала стоечное – балочная система

Стоечное – балочная система

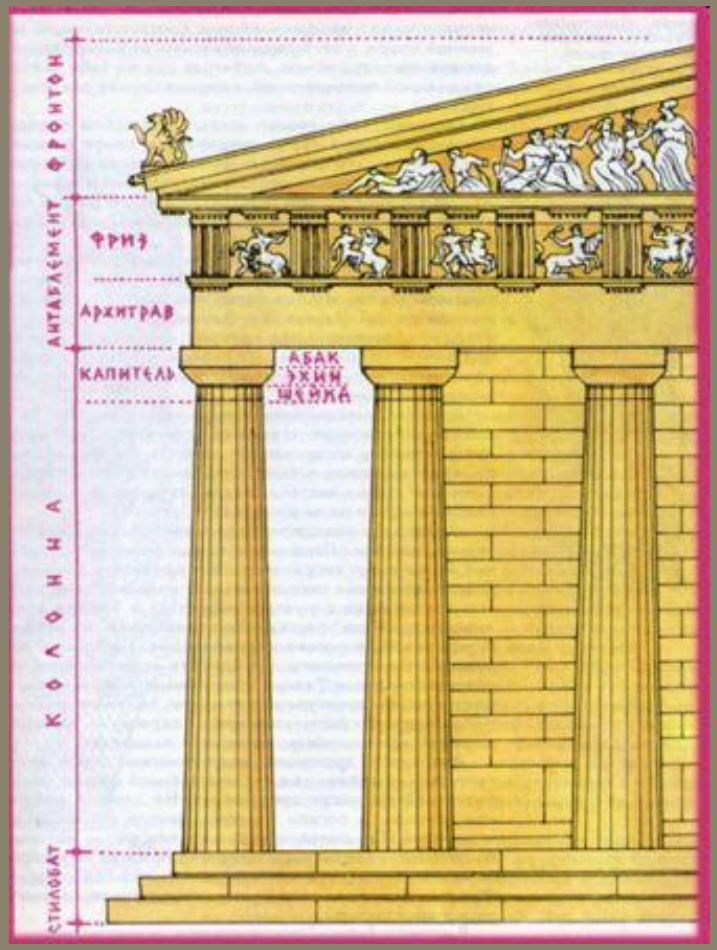

- Покажите любым доступном способом принцип этой системы
  - Части храма разделялись на несомые и несущие.

Сравните два сооружения

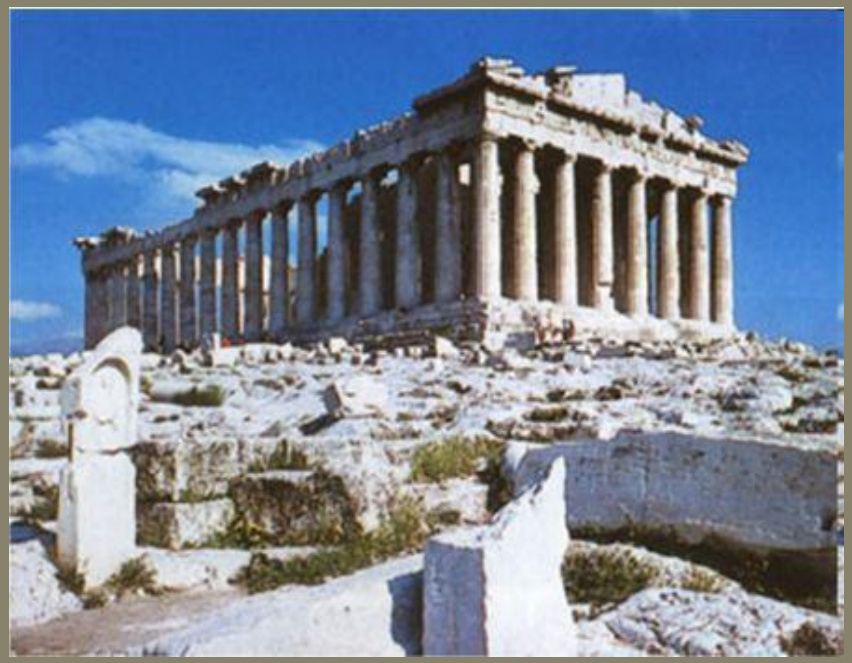

Парфенон

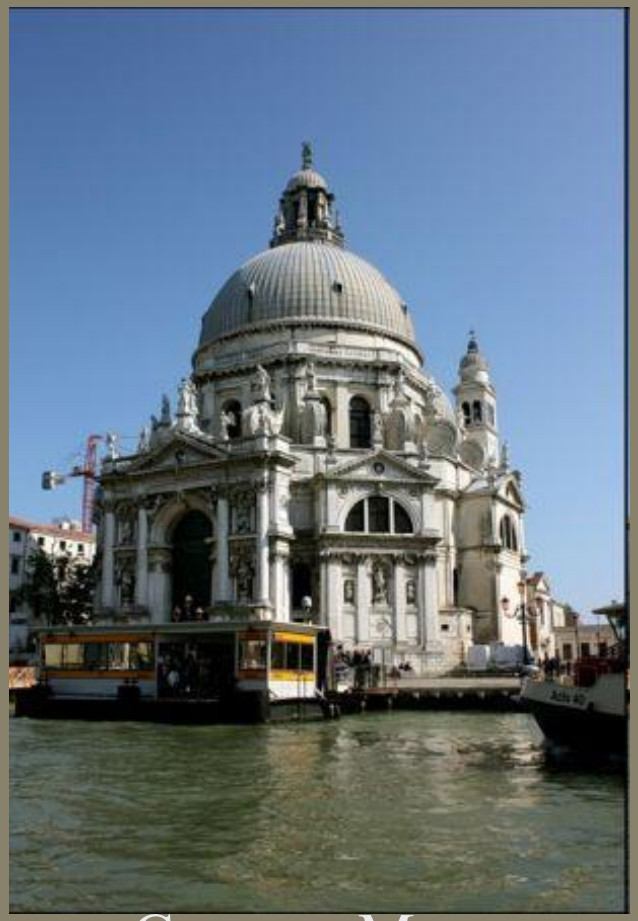

Санта – Мария

Сравните два сооружения

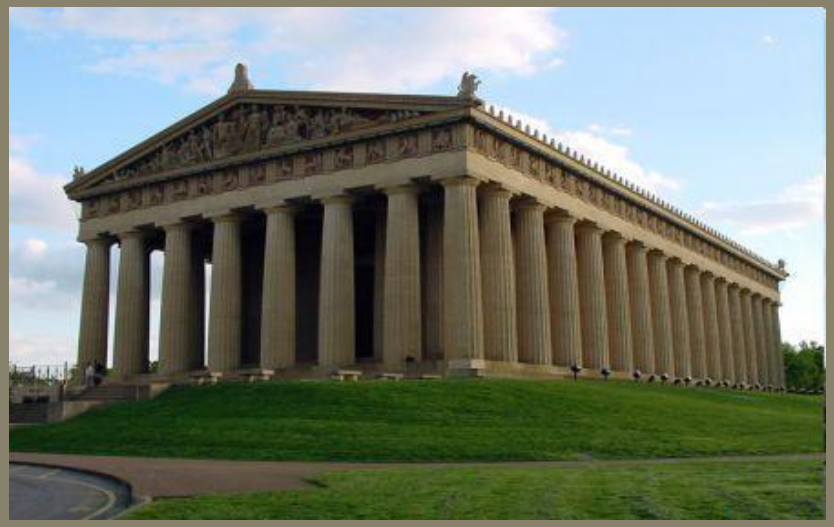

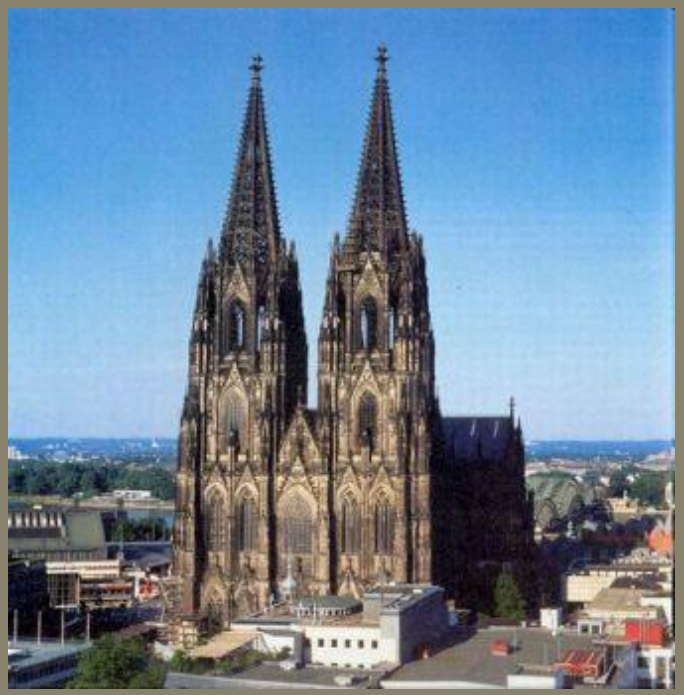

Парфенон

Кельнский собор

Черты греческой архитектуры

- Уравновешенность
- Спокойствие
- Соразмерность

Почему сооружения древних греков вызывают ощущение уравновешенности, покоя?

Прочитайте текст 1

- Как называли греки окружающий мир?
- Что придает космосу красоту?
- Как можно перевести слово «космос?
- Что было главное для греков в окружающем мире?

Попытайтесь найти в здании составные части Космоса

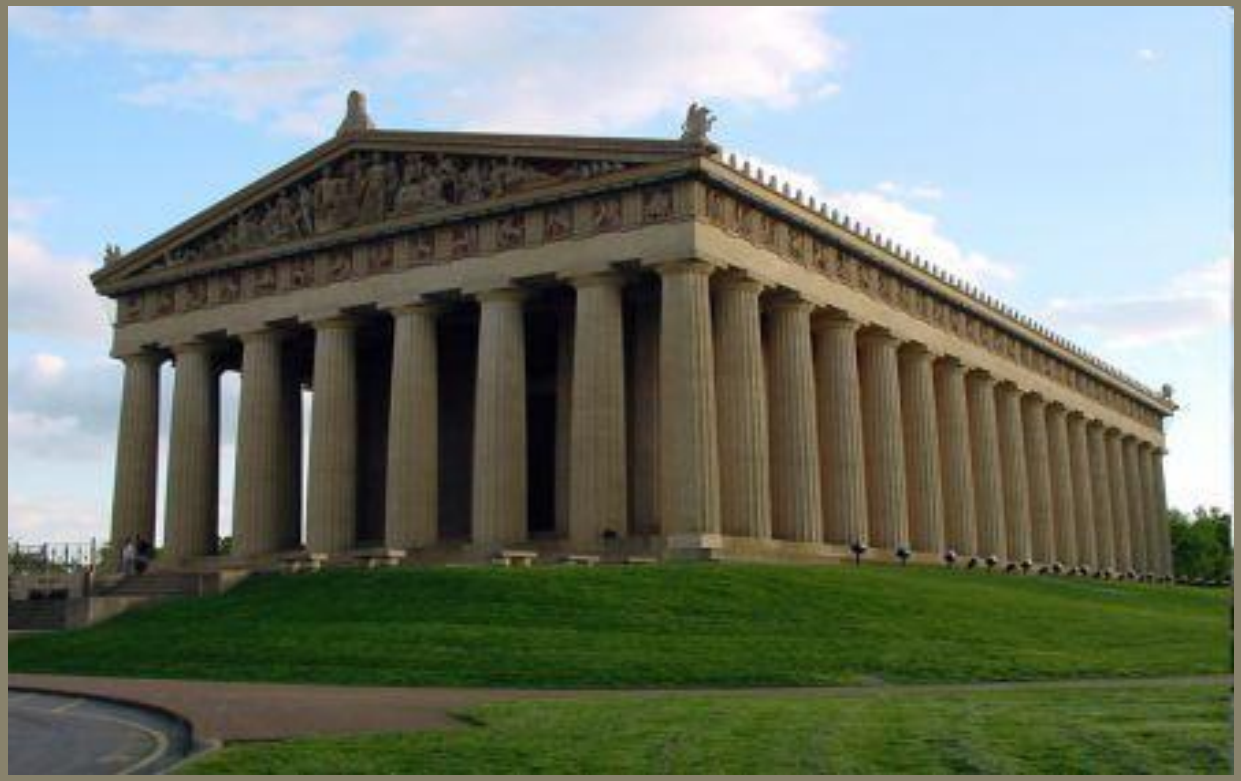

Задание2

- Соотнесите изображение людей с изображением храмов, чем они похожи?
- Опишите внешнее строение греческого храма

Ордер – система соотношений между частями здания.

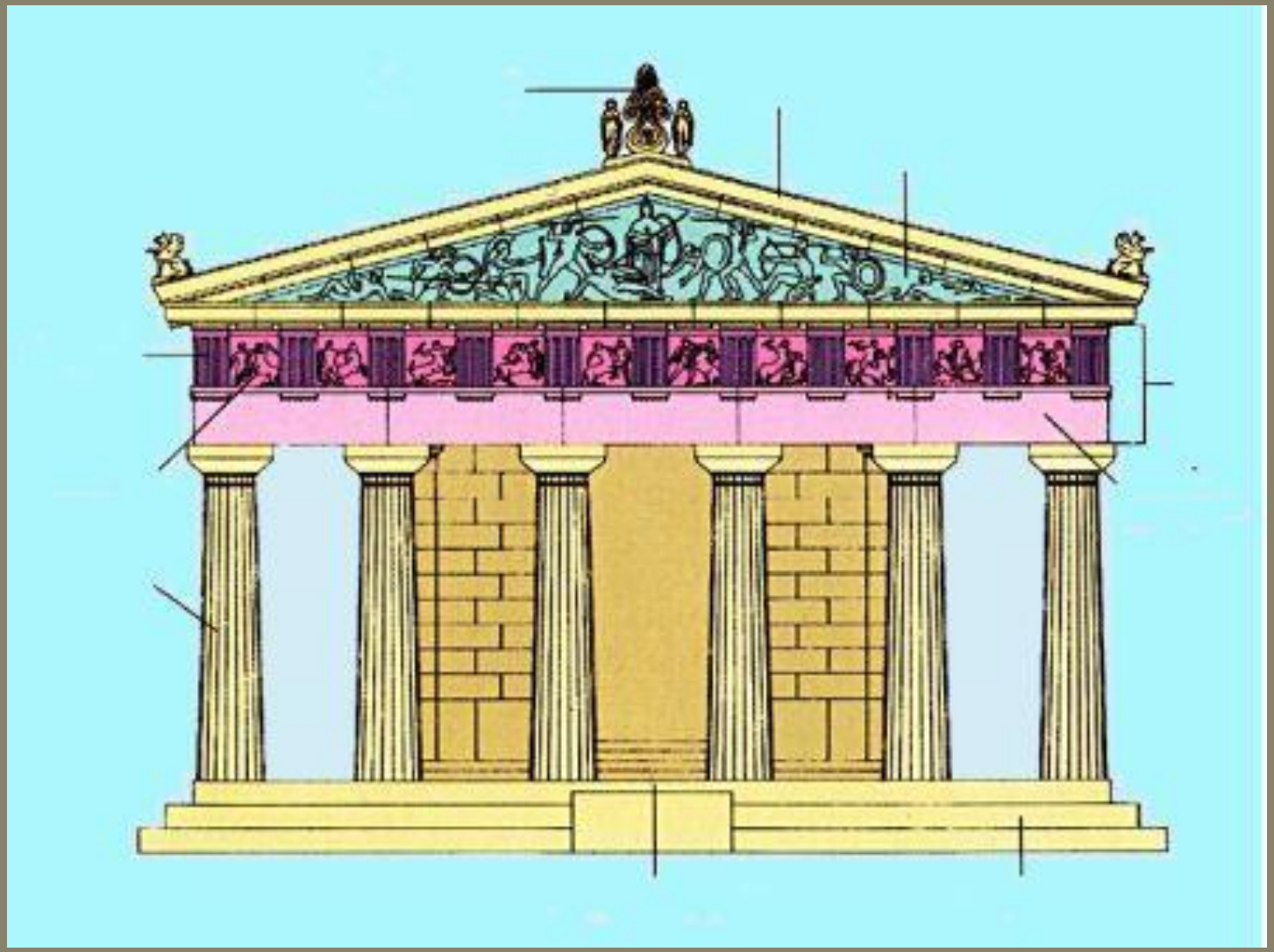

- Познакомитесь с главными элементами греческого ордера.

(Приложение 1-2)

Виды ордеров

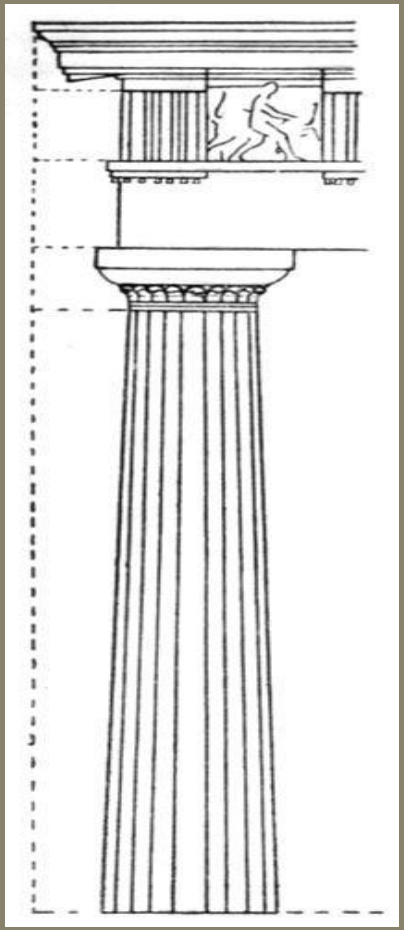

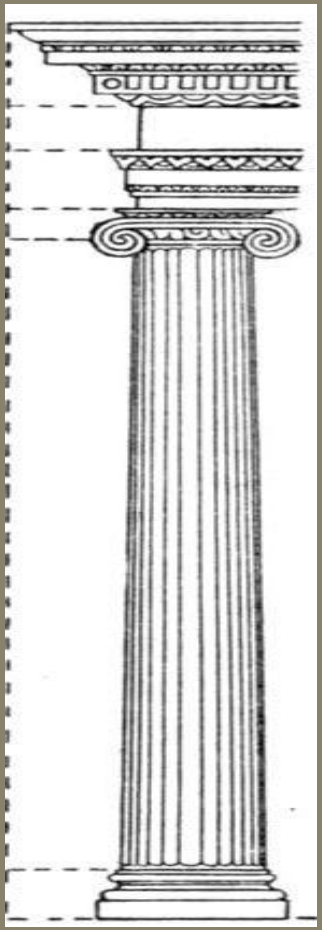

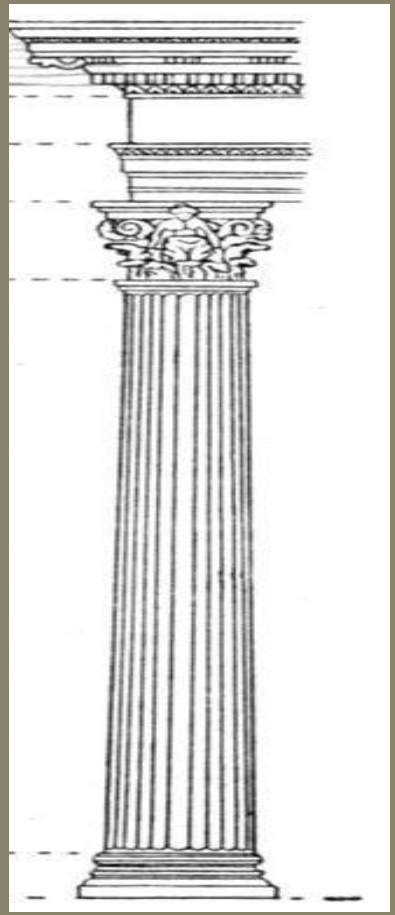

I ряд

Сравните женщину и ионический храм и найдите общие и отличительные черты? Какое архитектурное решение подсказывает это сравнение?

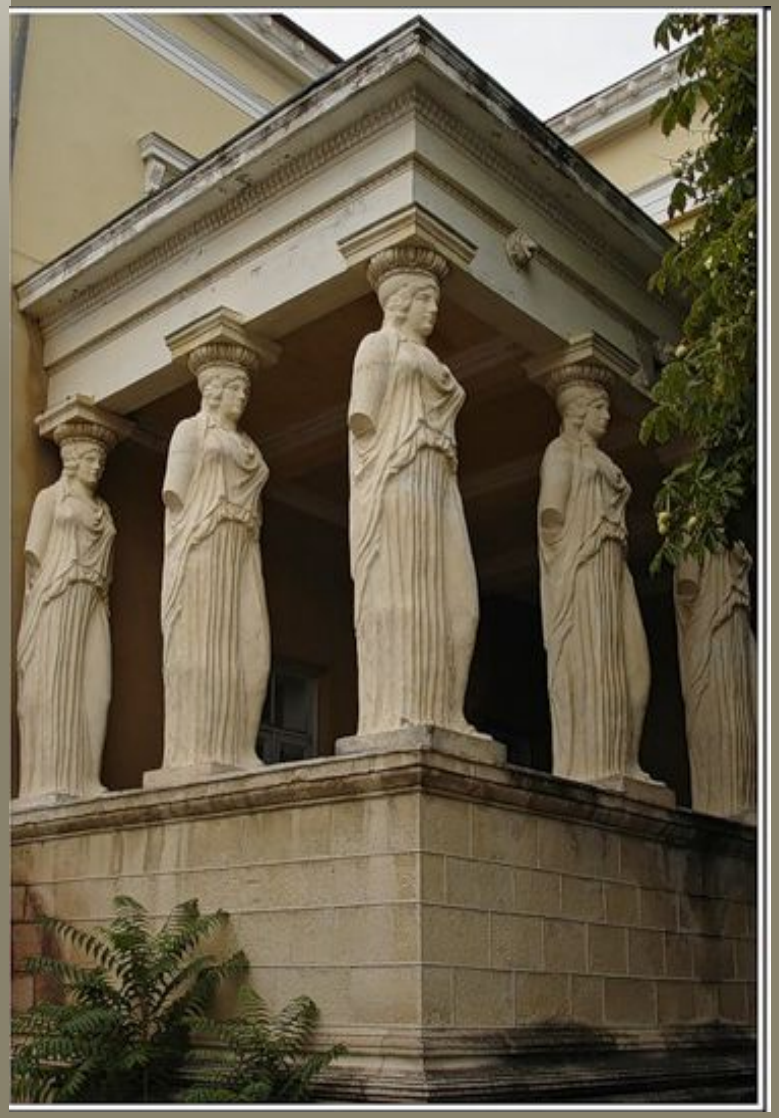

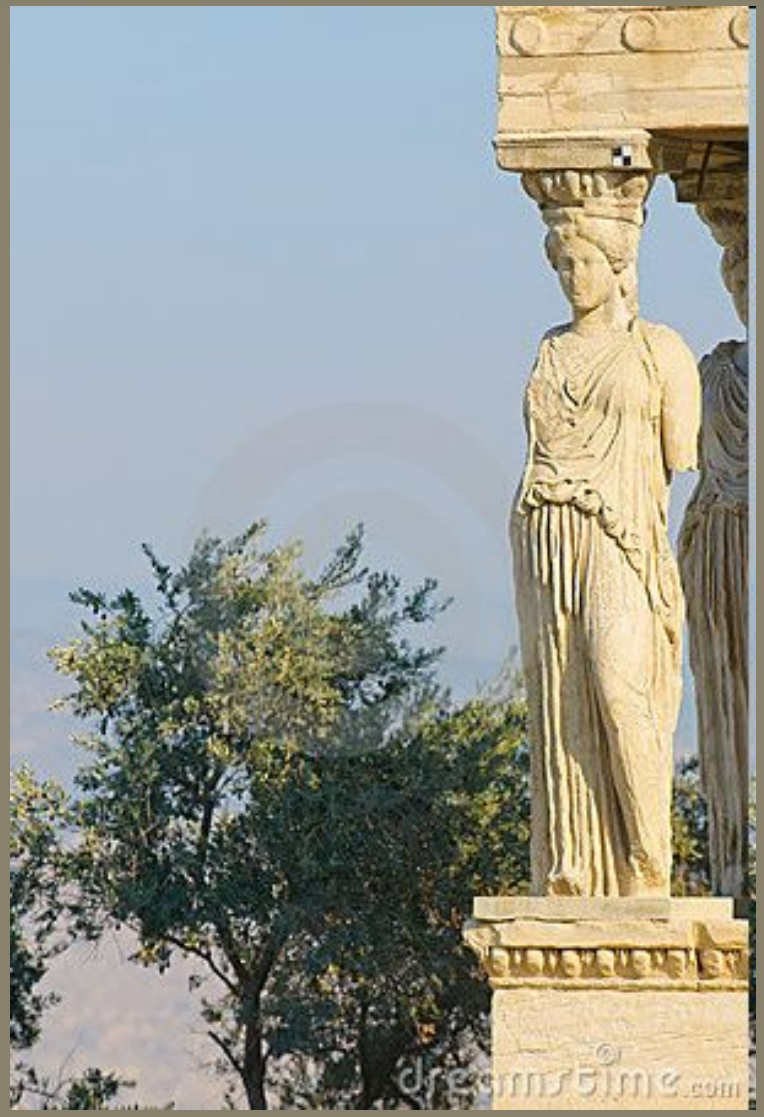
dreamstime.com

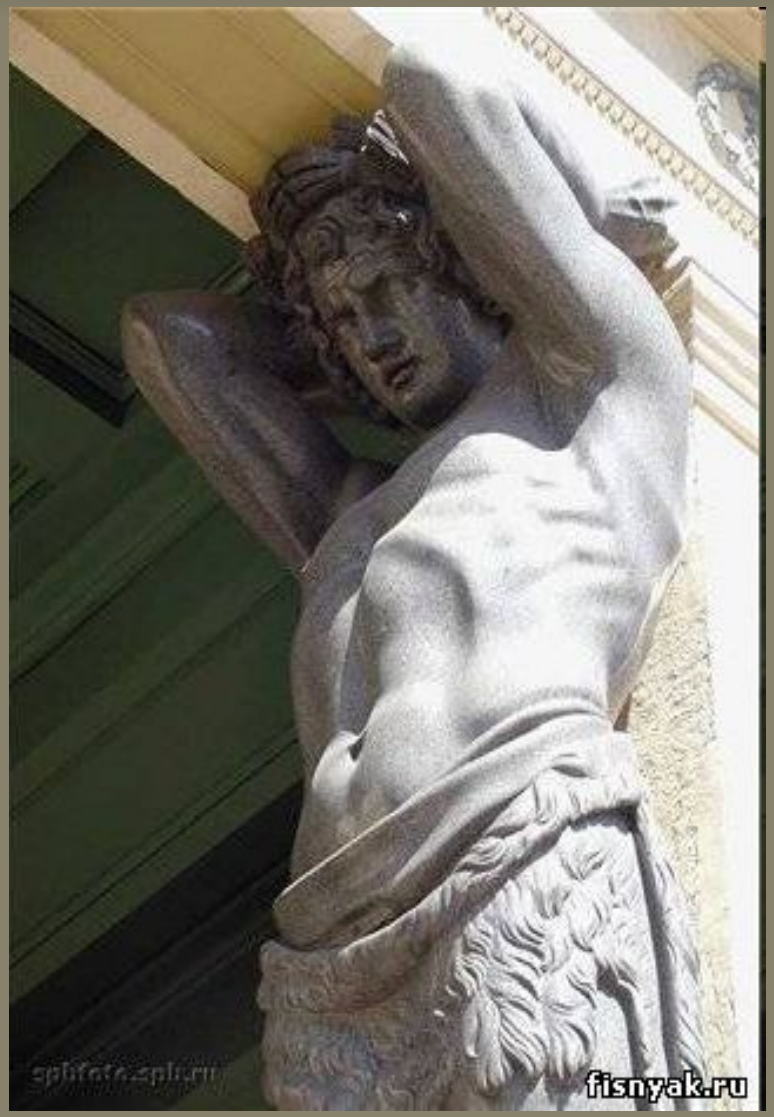
fisnyak.ru

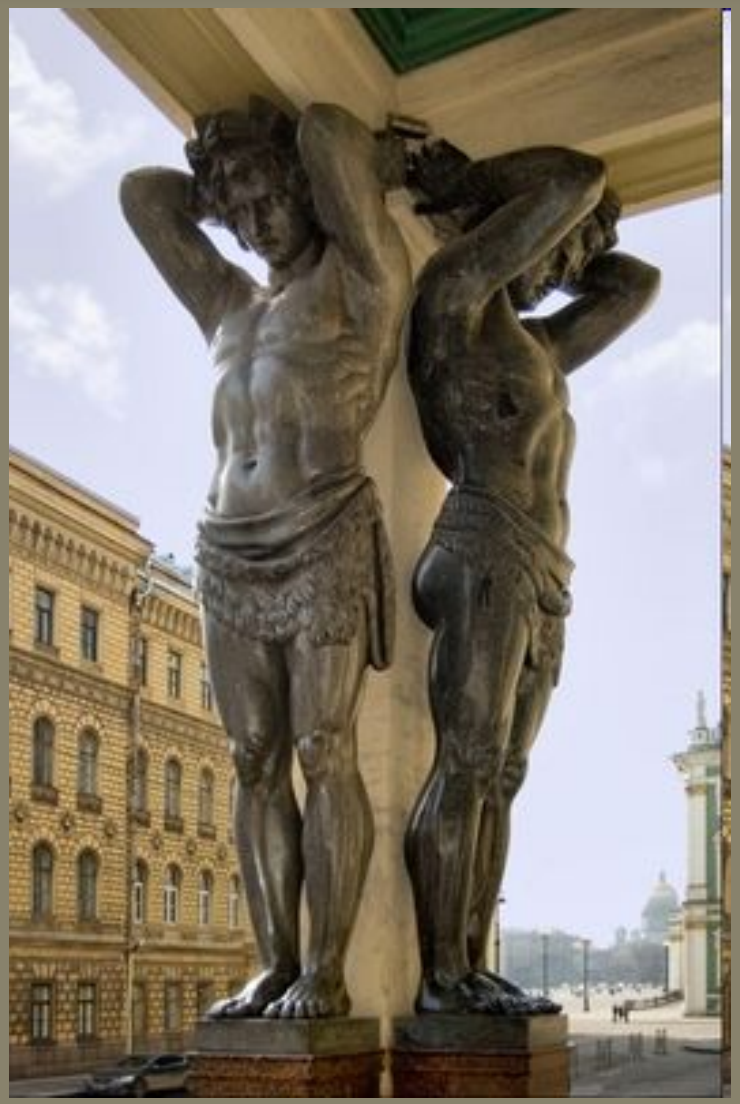

Сходство тела человека и ствола колонны.

- Именно в этом проявилось соразмерность тело человека и колонны.
- Прочитайте текст 2
- Как пропорции человека были учтены в греческой архитектуре?

Заполните таблицу

	Дорическая колонна	Ионическая колонна
Характер и размер колонн Наличие базы Канелюр Капитель Символ Интерпретация образа человека		

Найдите отличия

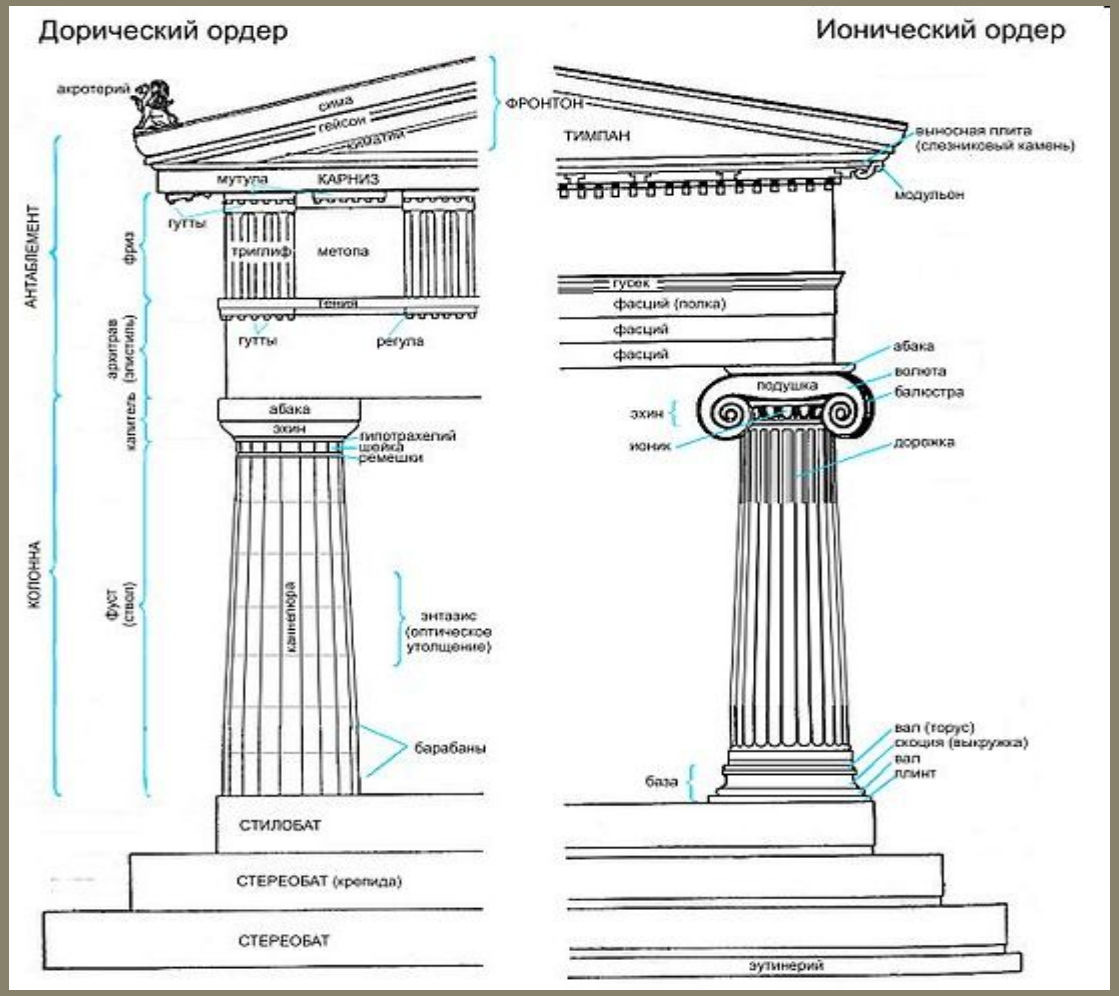

Опишите понравившийся вам ордер

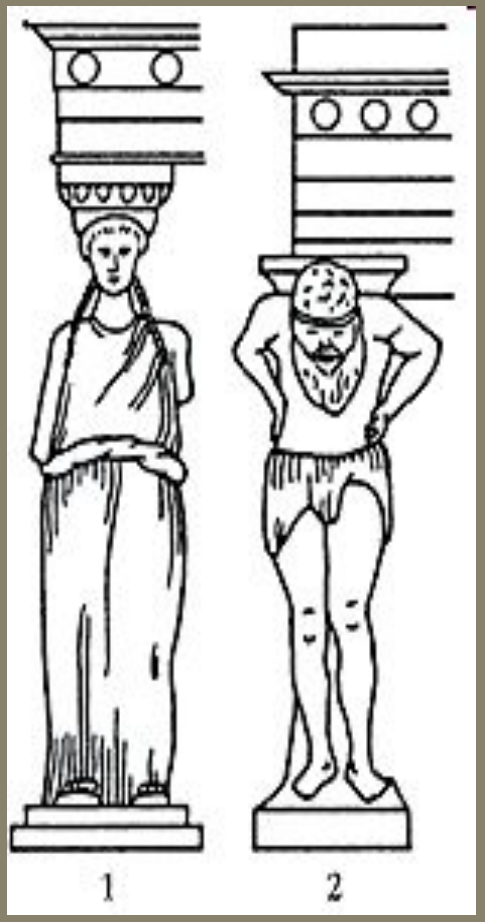

- Каков же образ греческой архитектуры ?

Домашнее задание

1. Выписать новые термины в словарь
2. Совершите заочное путешествие в Афинский акрополь и принесите ваши открытия на урок.