Контрольная работа по античной архитектуре

I. Соотнеси арх. элементы и их названия

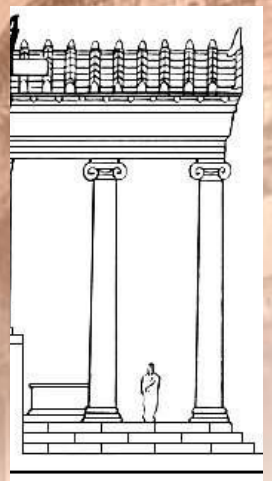

1

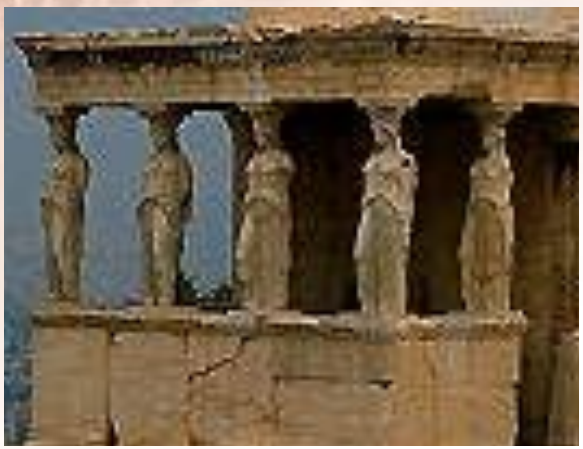

2

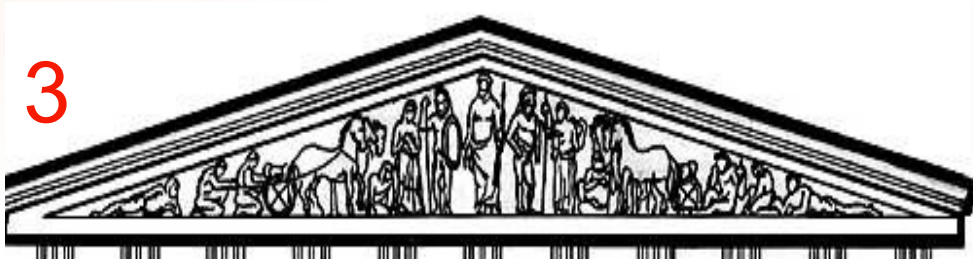

3

а. Атланты

б. Фронтон

в. Пилястры

г. Кариатиды

д. Капитель

е. Портик

ж. Апсида

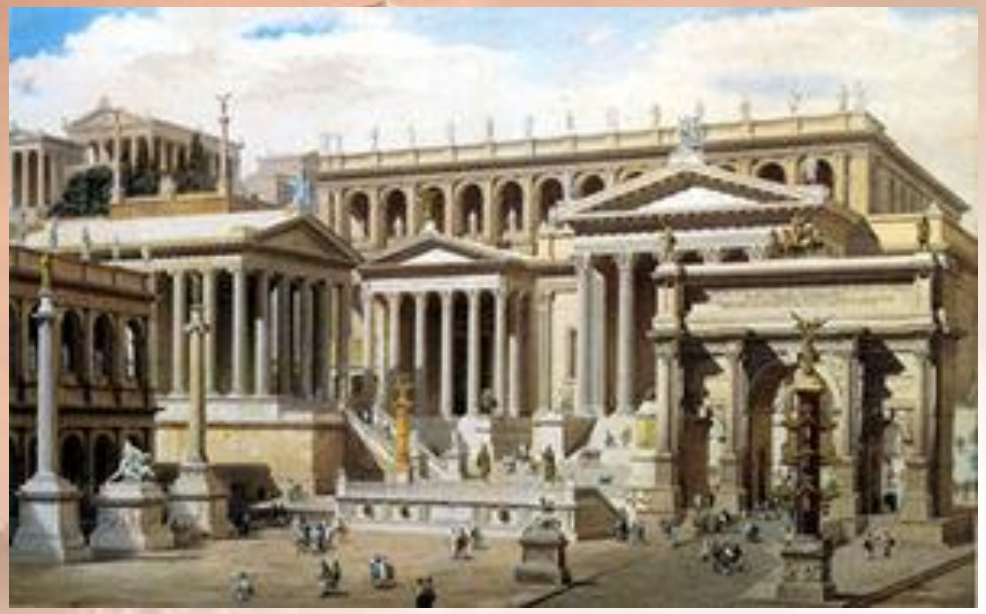

1

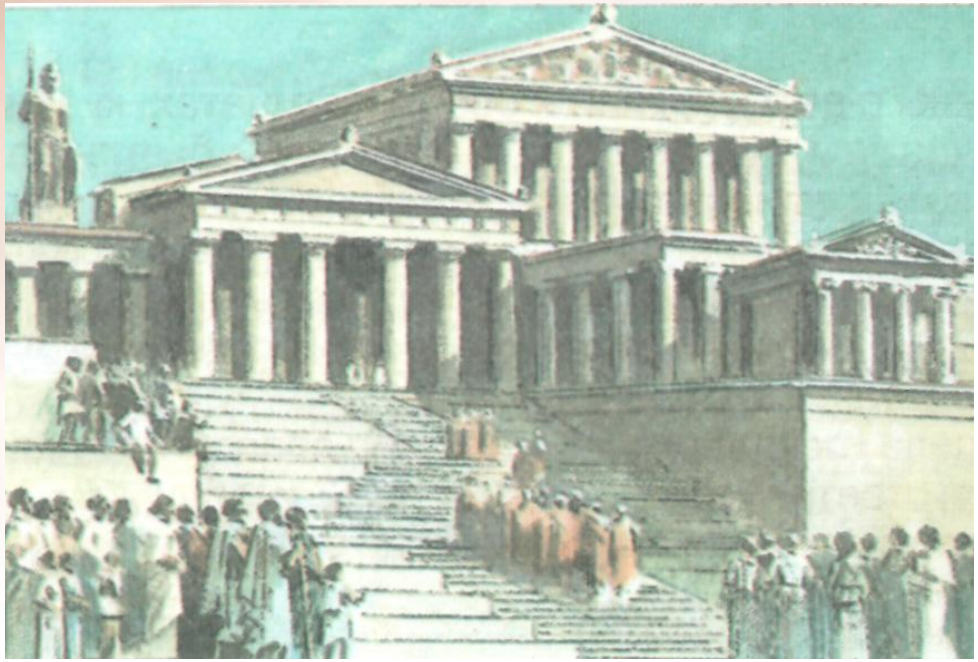

2

II.Определи соответствие:

а. Колизей

б. Римский форум

в. Афинский Акрополь

г. Римский цирк

III.

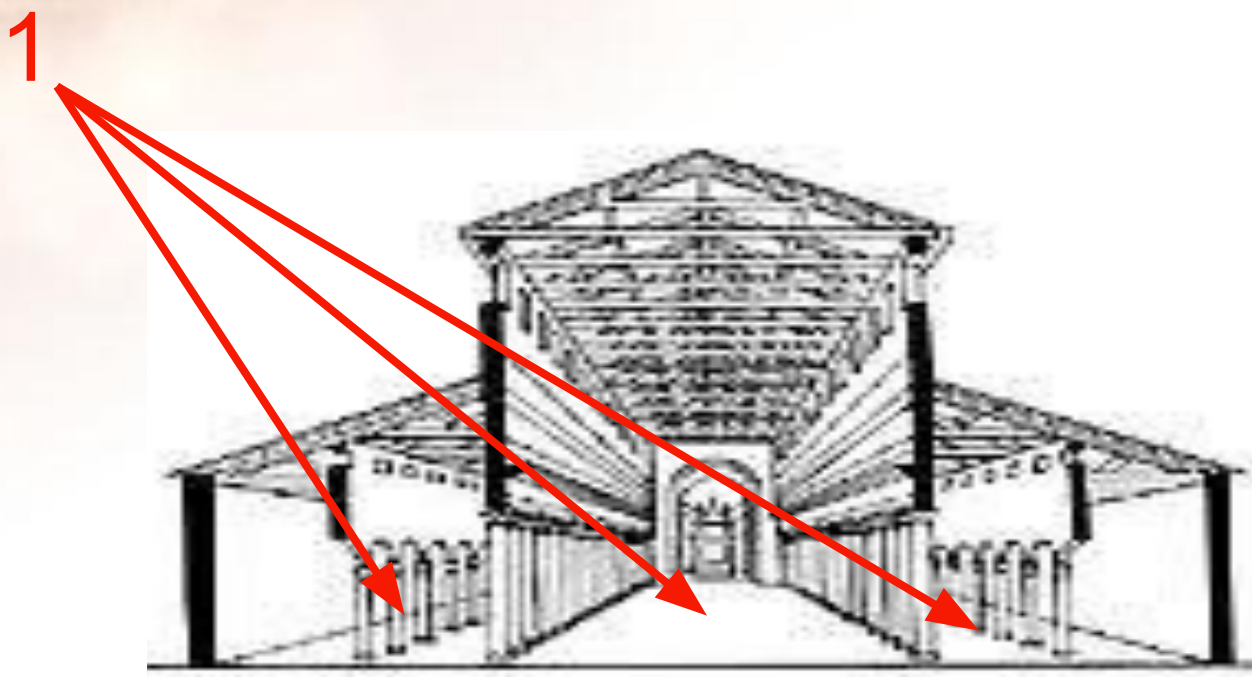

а) Как называются постройки, подобные этой? б) Что на схеме обозначено цифрой 1? в) Напиши еще несколько характеристик таких построек

IV.

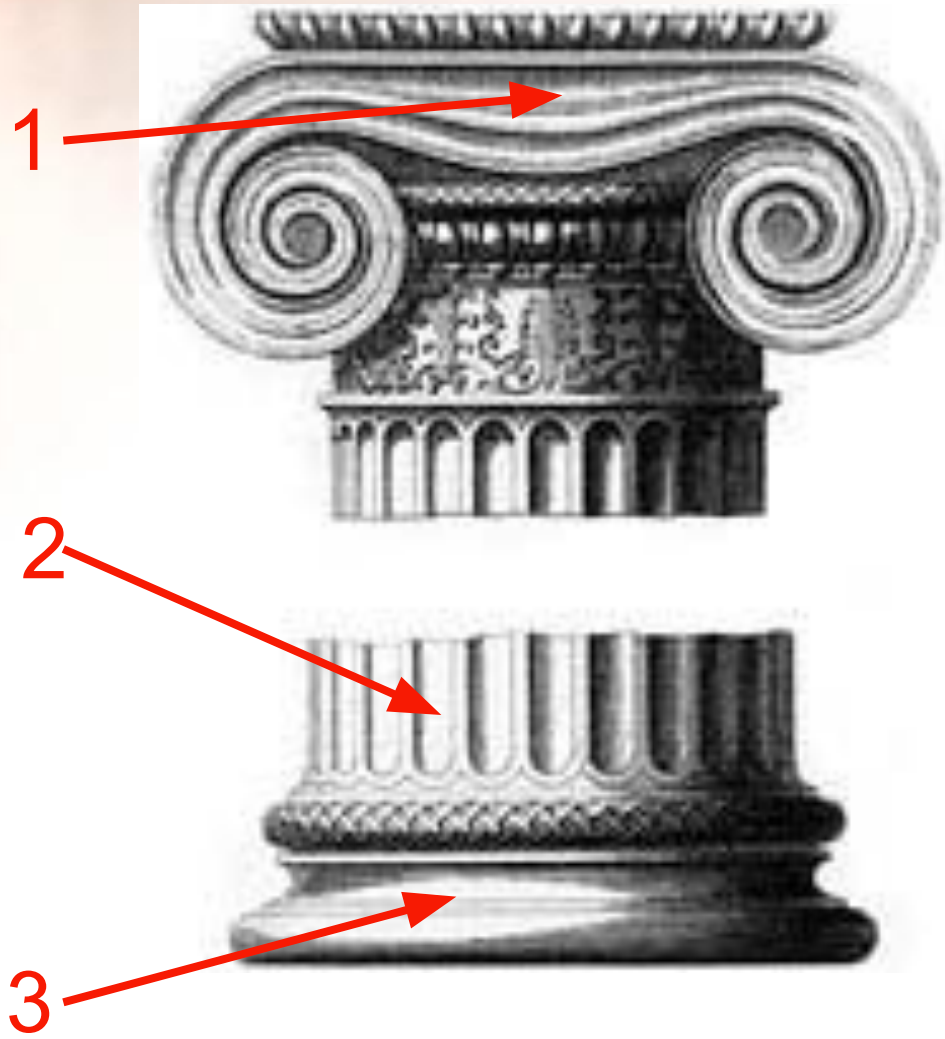

Соотнеси названия с арх. элементами

а. Неф

б. Каннелюры

в. База

г. Фронтон

д. Капитель

е. Ростра

V.

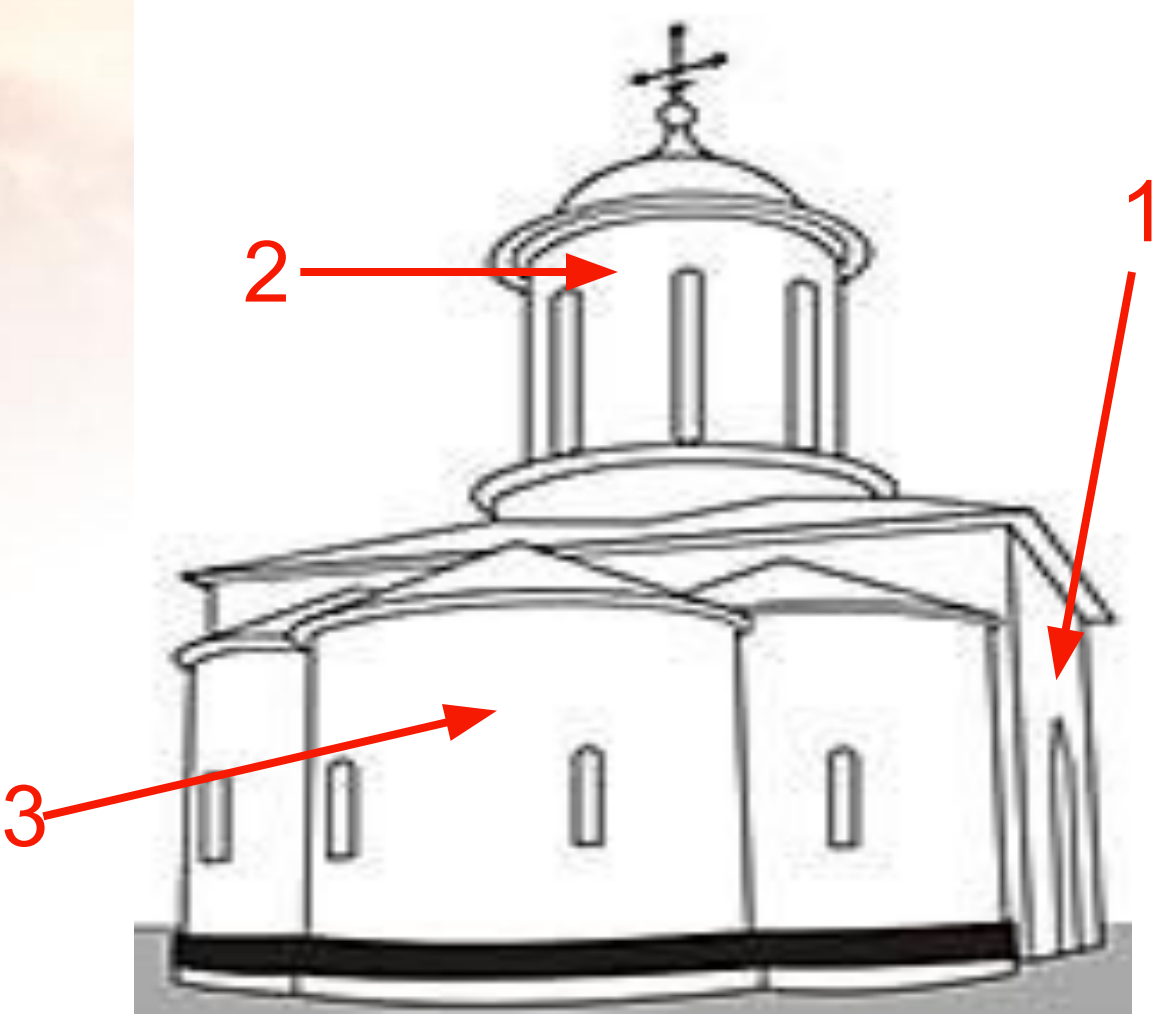

Под какой цифрой на схеме обозначена апсида?

VI. Определи типы ордера и охарактеризуй один из них

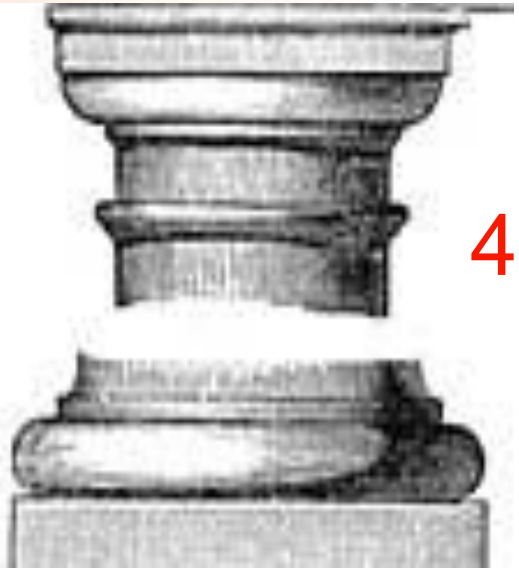

4

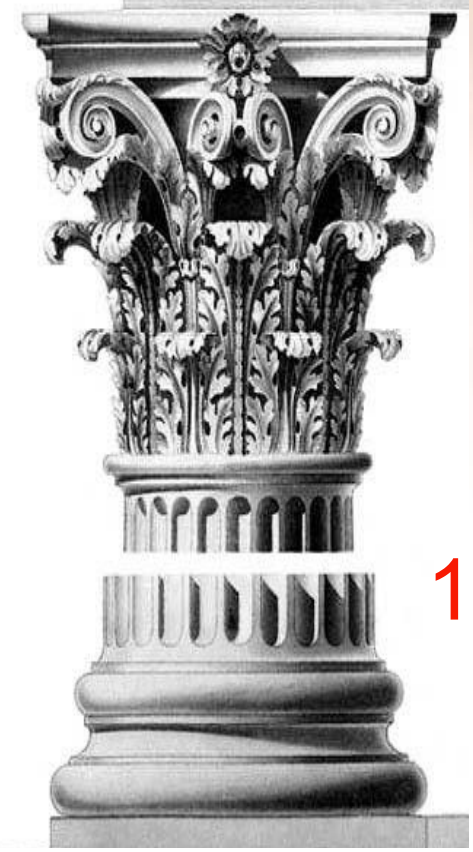

1

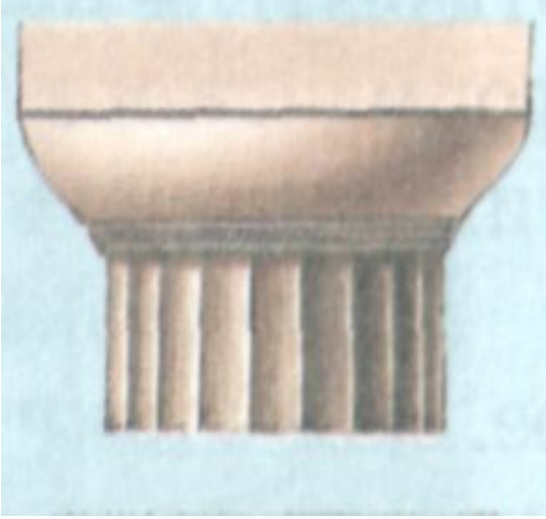

2

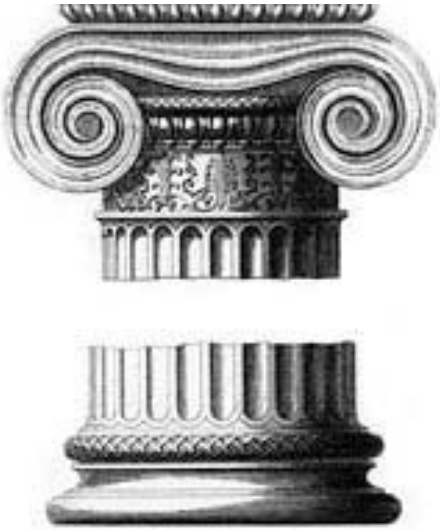

3

VII.

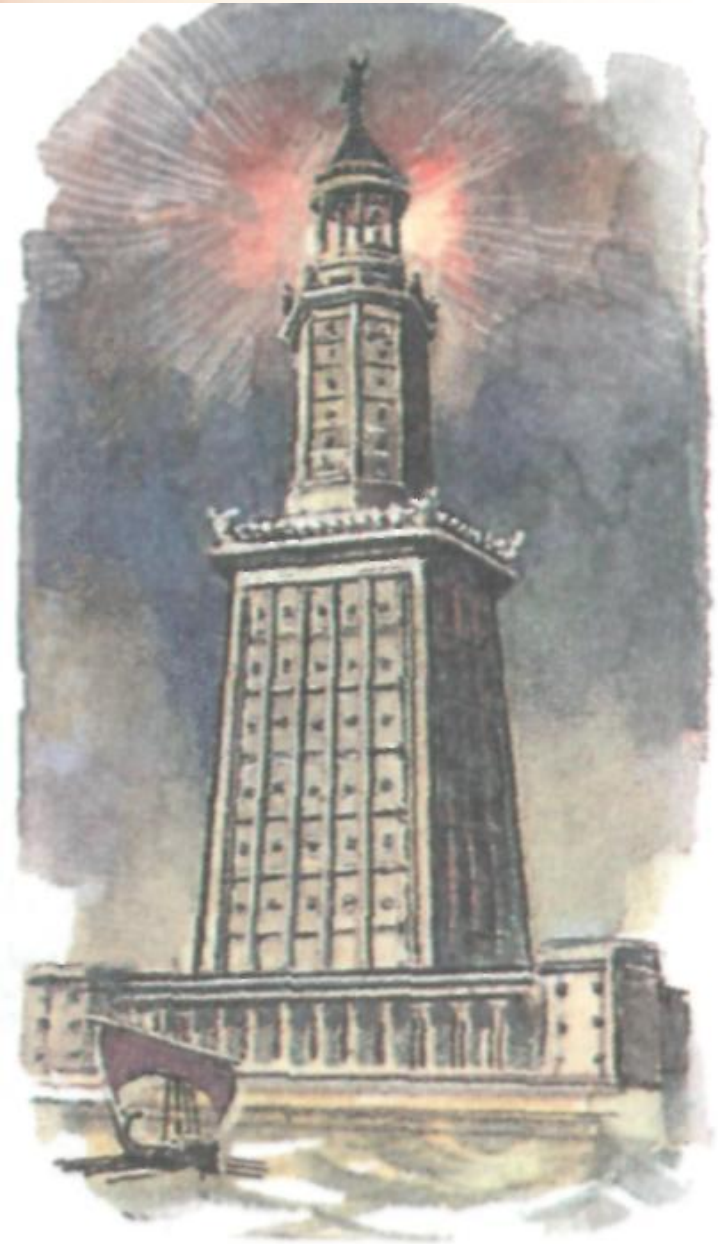

Что это за памятник архитектуры?

VIII.

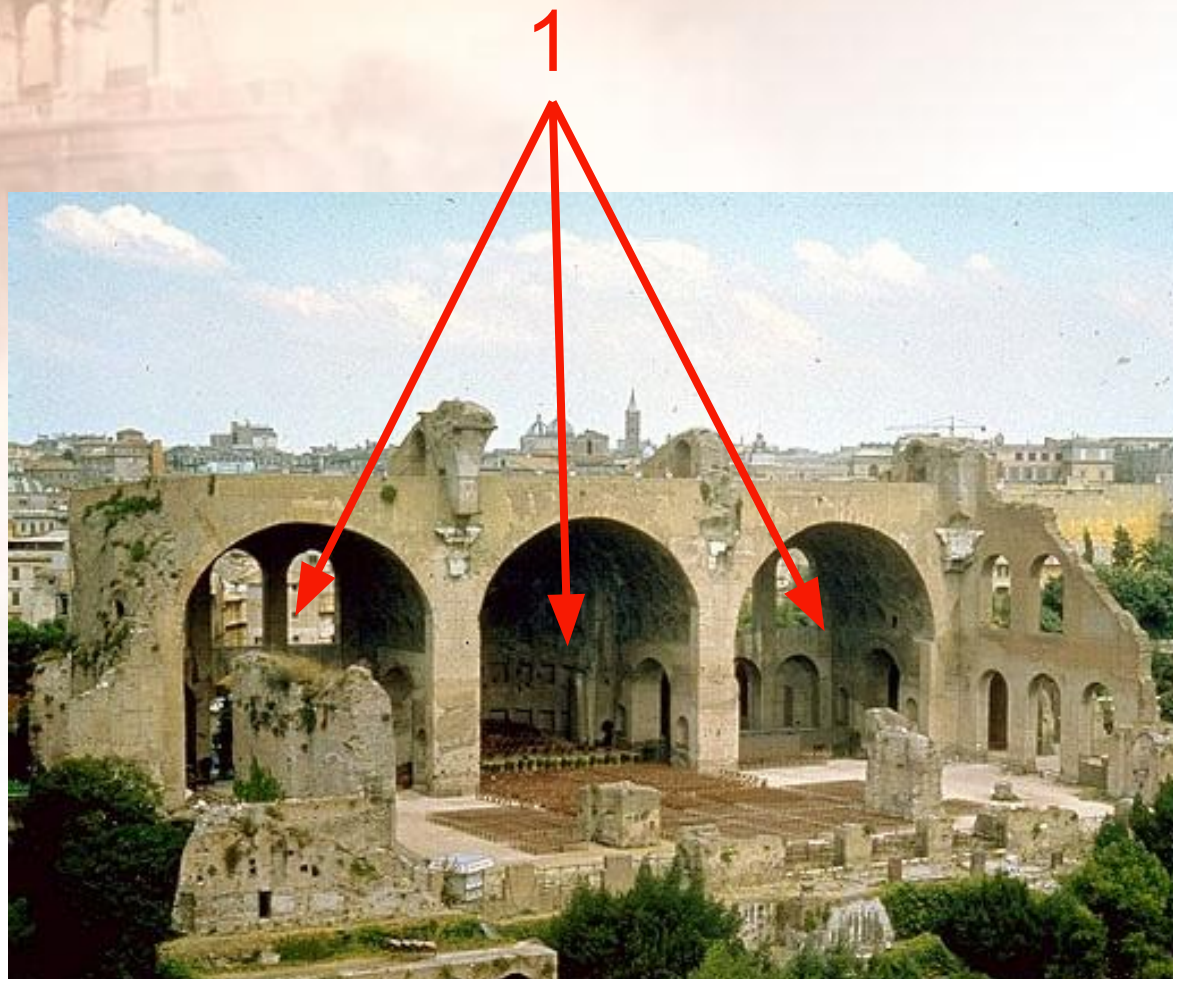

Что на фотографии отмечено цифрой 1?

IX. Капелла – это …

а. вытянутое, прямоугольное в плане здание, разделенное внутри продольными рядами колонн или столбов на несколько (обычно 3 или 5) частей;

б. католическая или англиканская часовня: небольшое отдельное сооружение или помещение в храме (в боковом нефе) для молитв одной семьи, хранения реликвий;

в. выступ здания, полукруглый, граненый или прямоугольный в плане, перекрытый полукуполом или сомкнутым полусводом.

X.

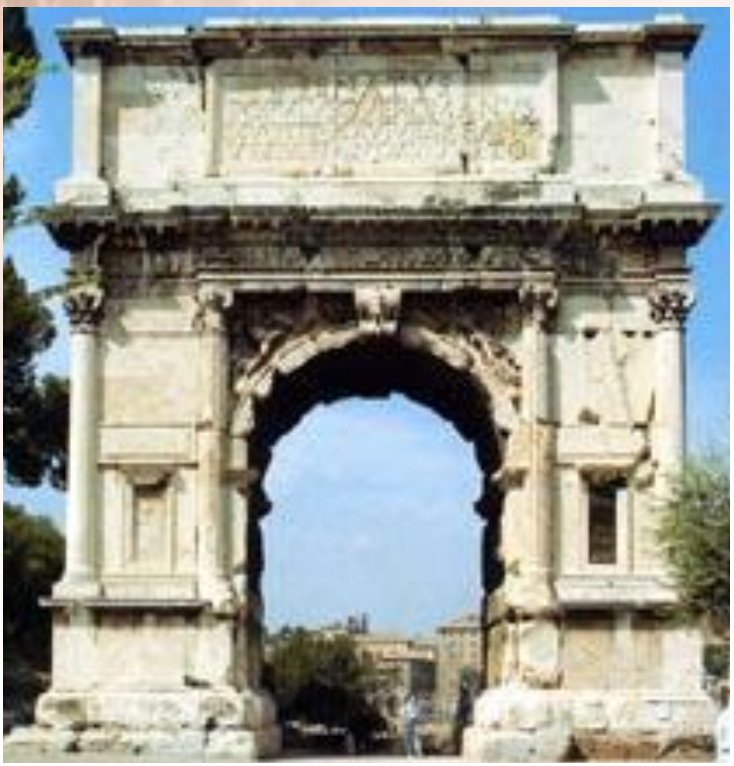

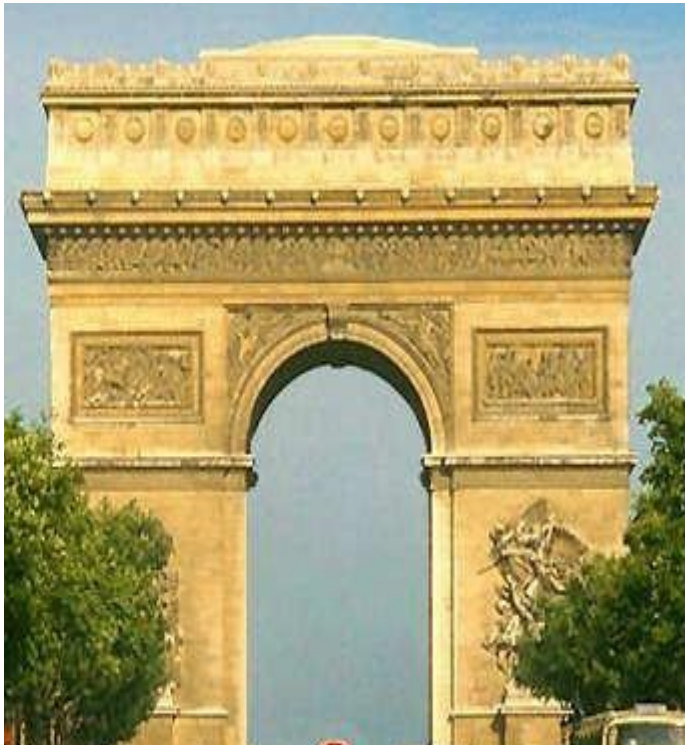

Как называются подобные архитектурные сооружения? Для каких целей их ставили?

XI.

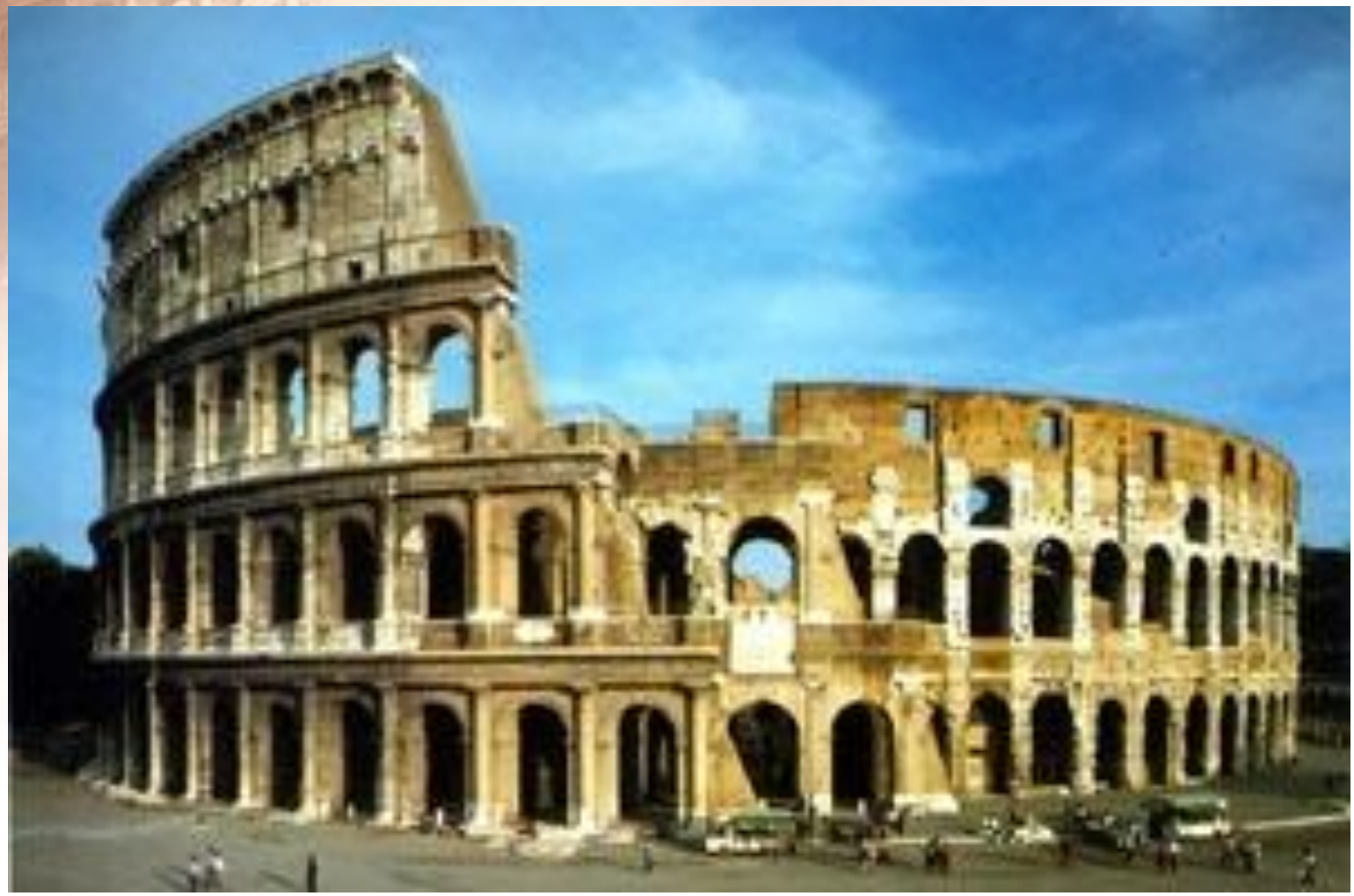

Узнай и опиши этот памятник архитектуры. Где он находится?

XII.

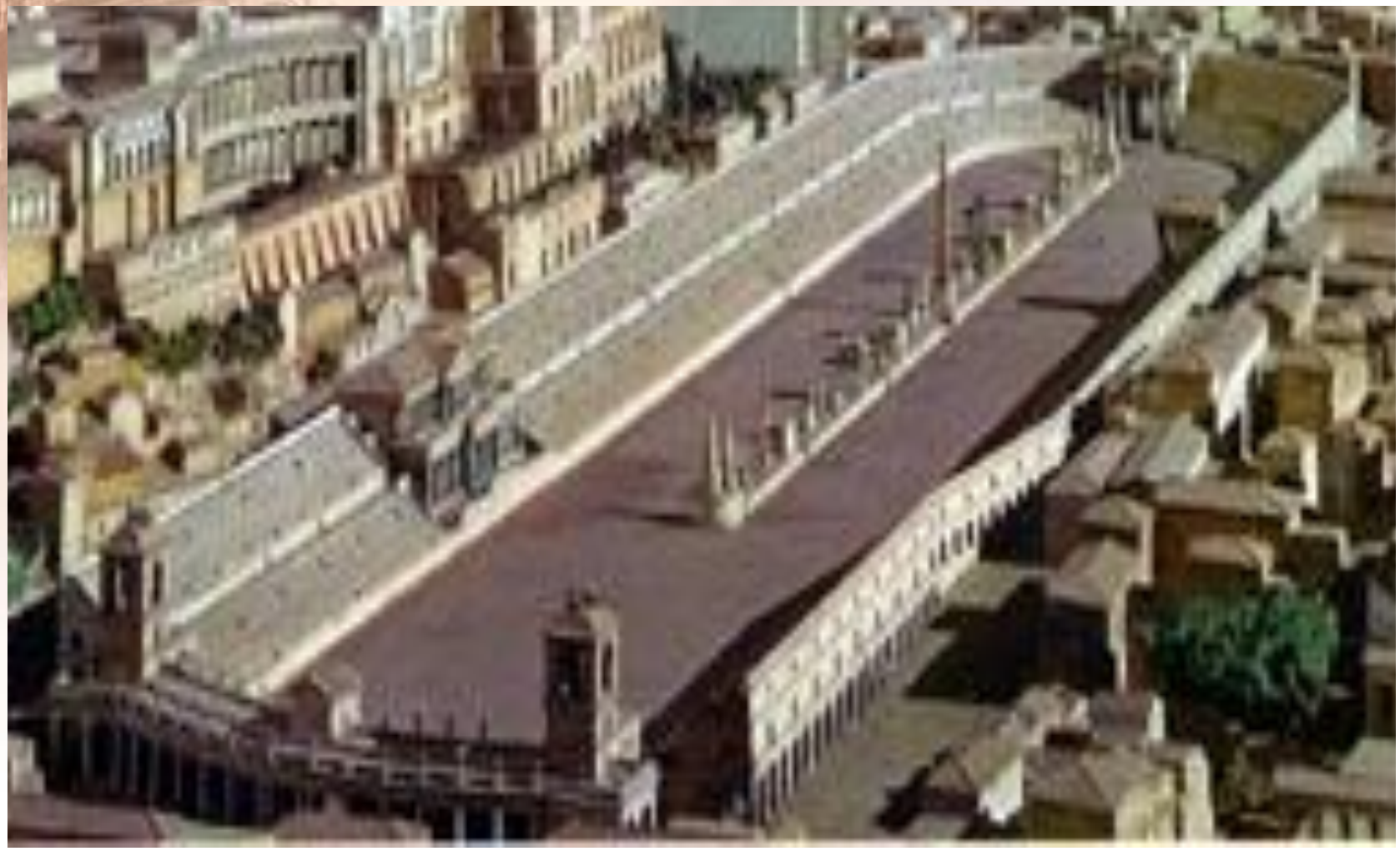

Перед тобой Римский цирк или Афинские Пропилеи?

XIII.

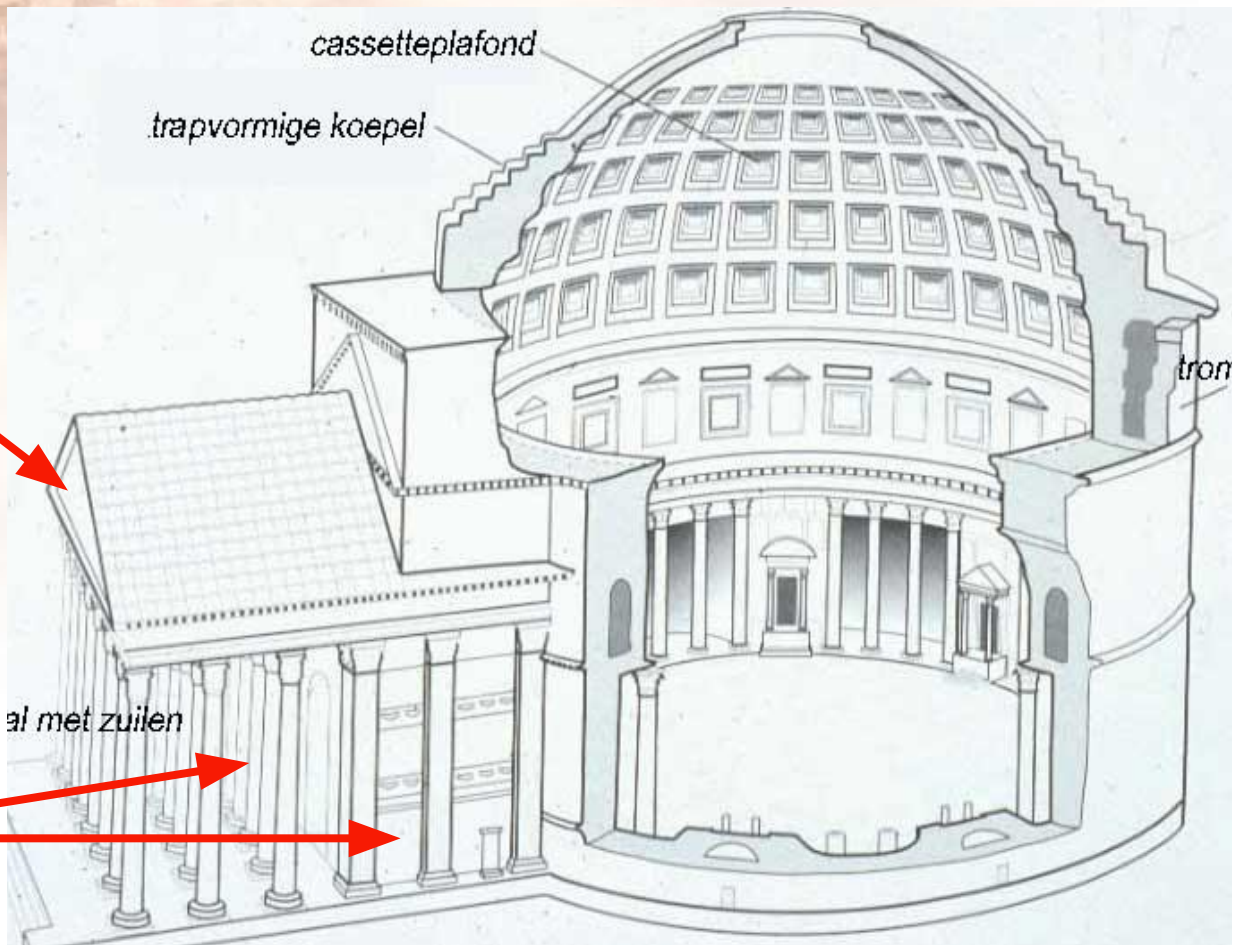

Что на схеме обозначено цифрами?

2

1

XIV.

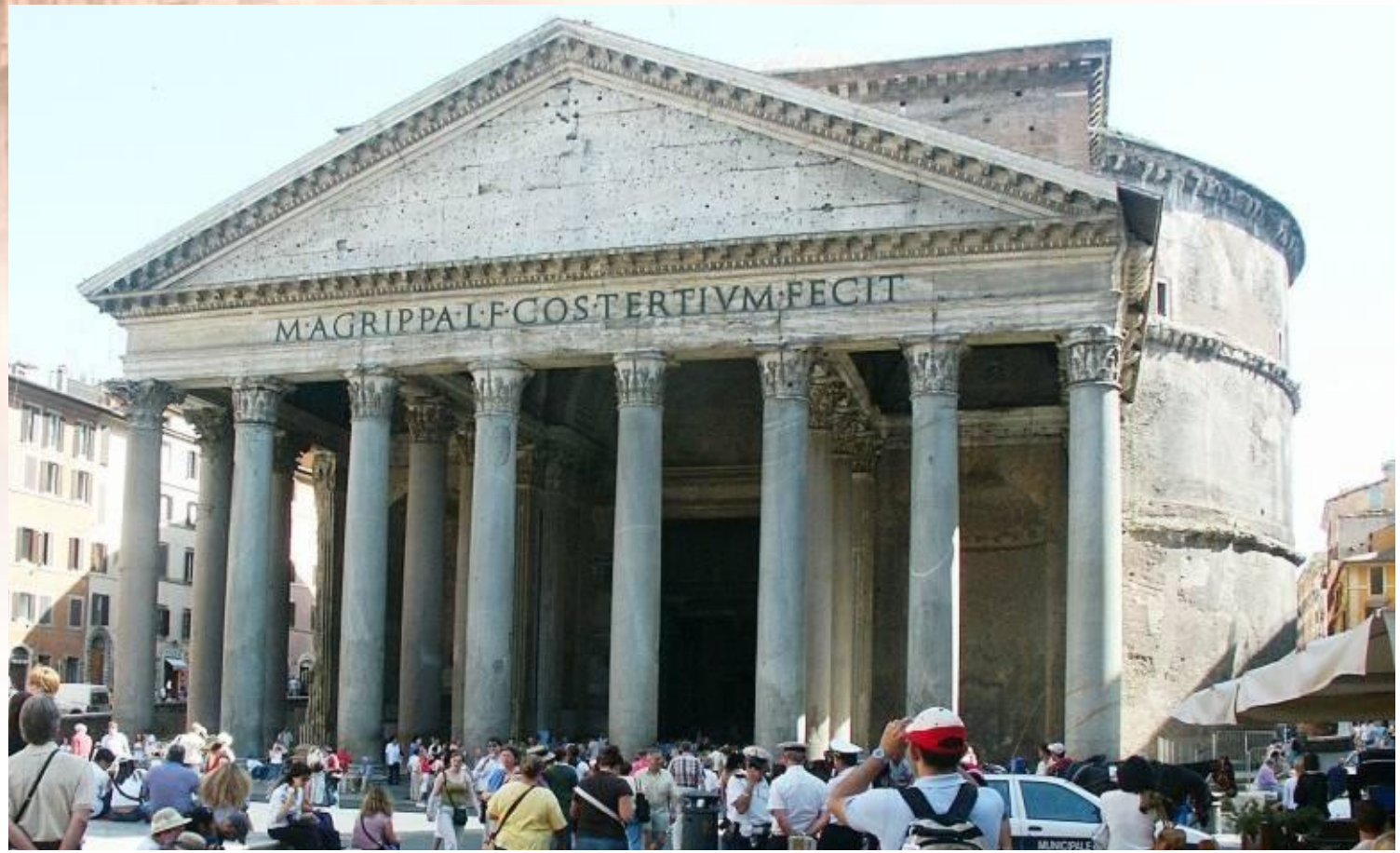

Определи, что за памятник архитектуры изображен на фотографии: Парфенон или Пантеон