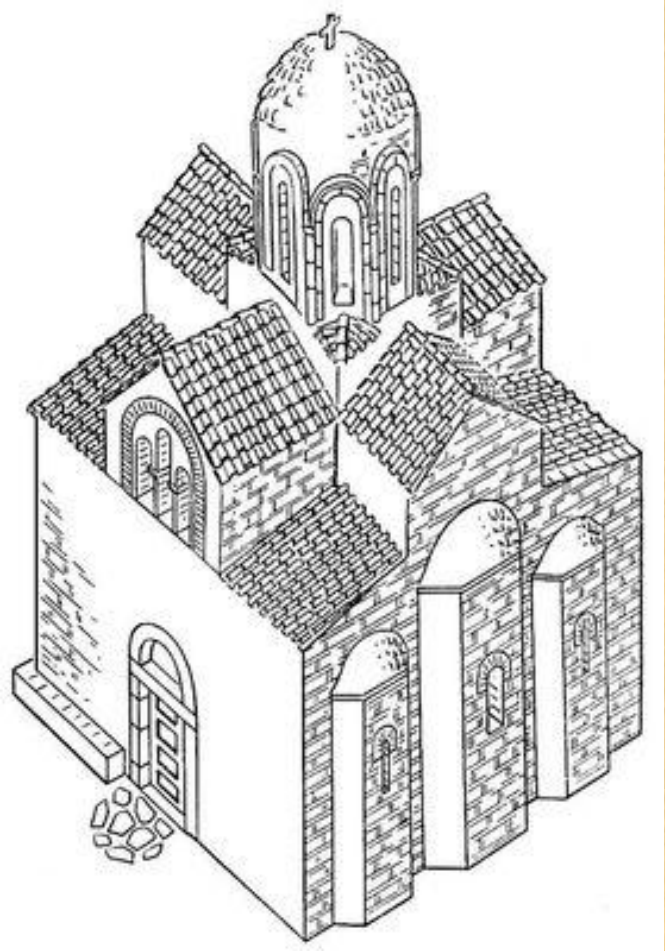

Назовите тип храма

Назовите архитектурные элементы

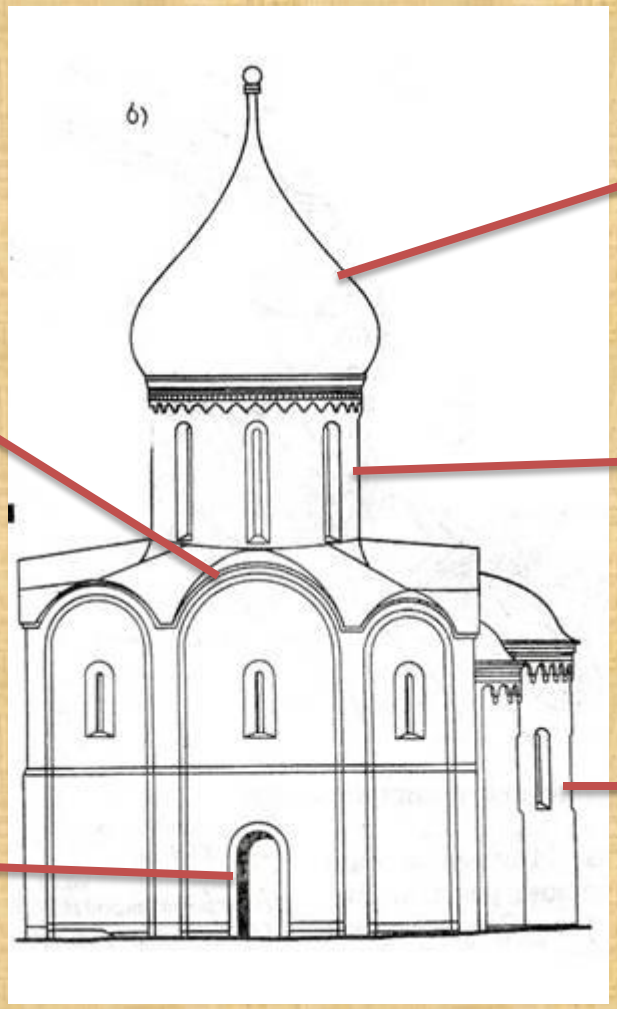

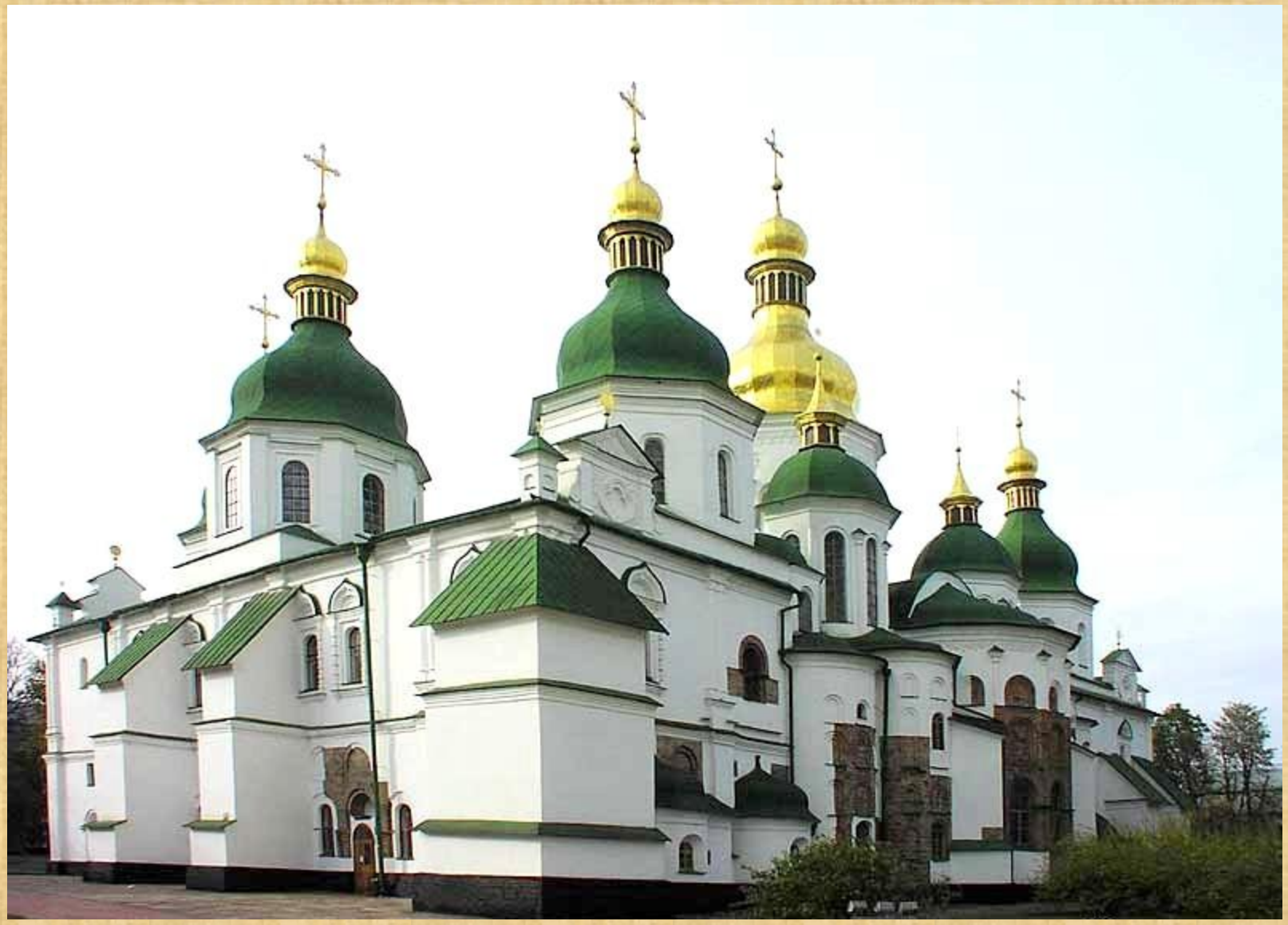

Назовите памятник архитектуры

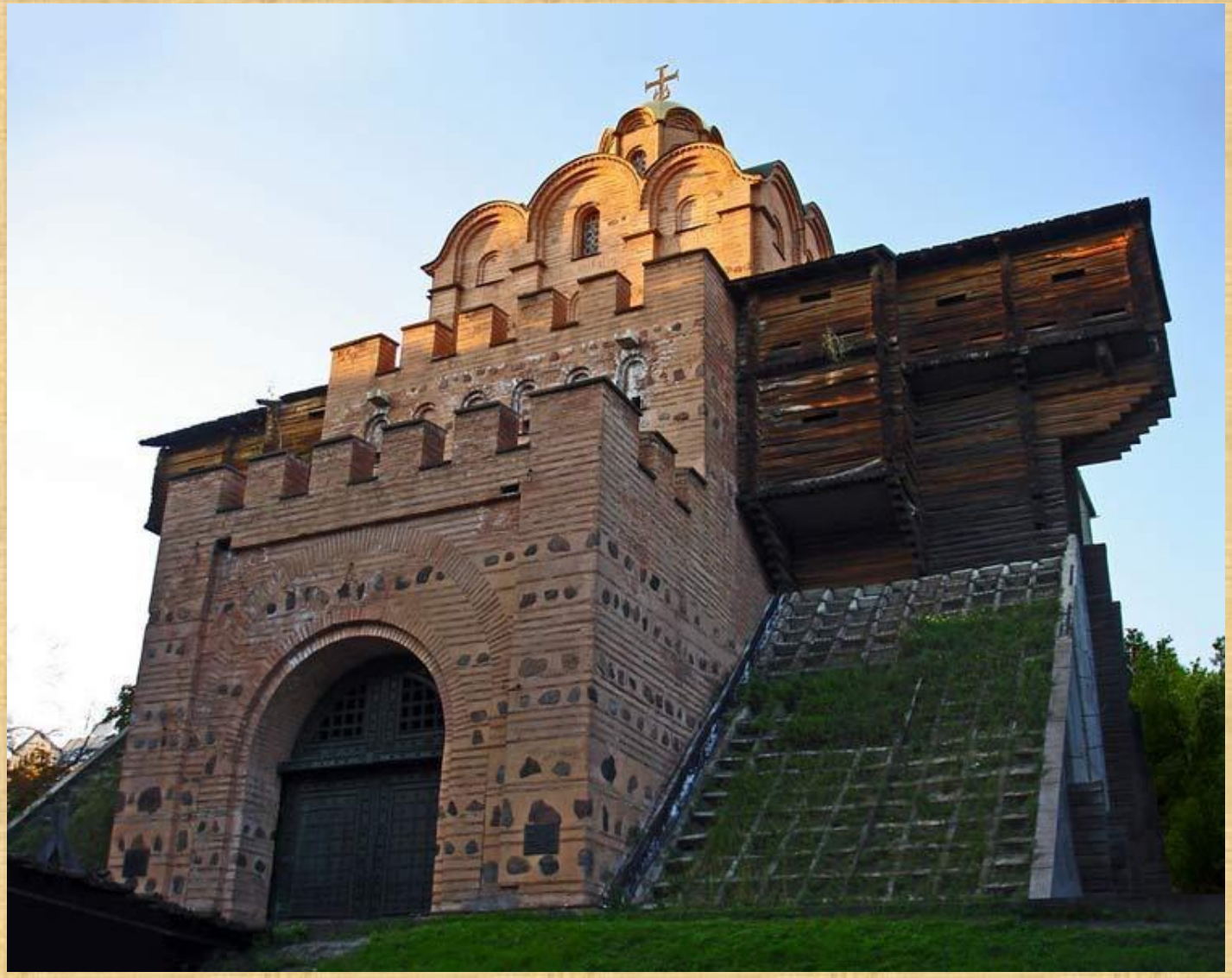

Назовите памятник архитектуры

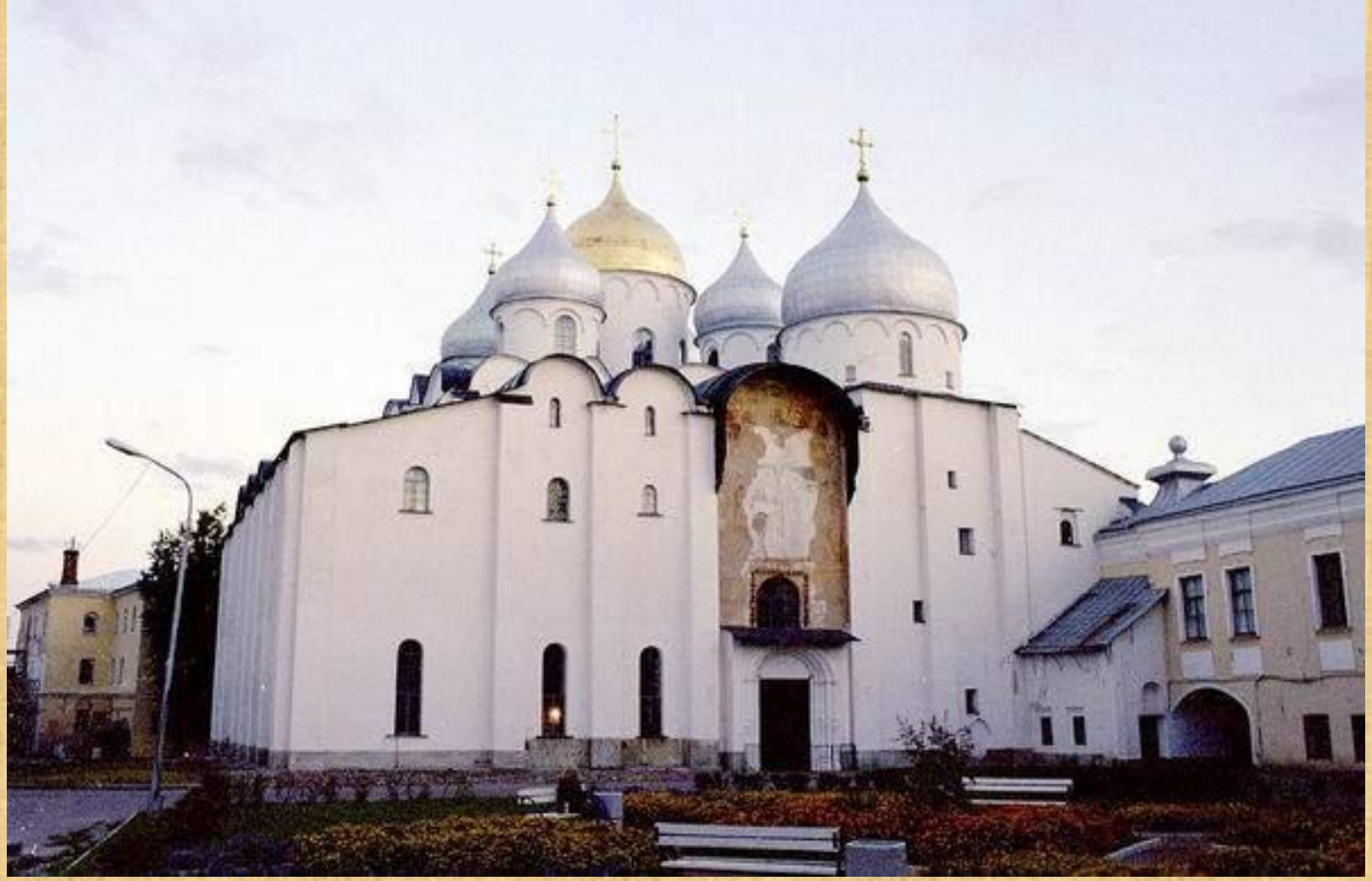

Назовите памятник архитектуры

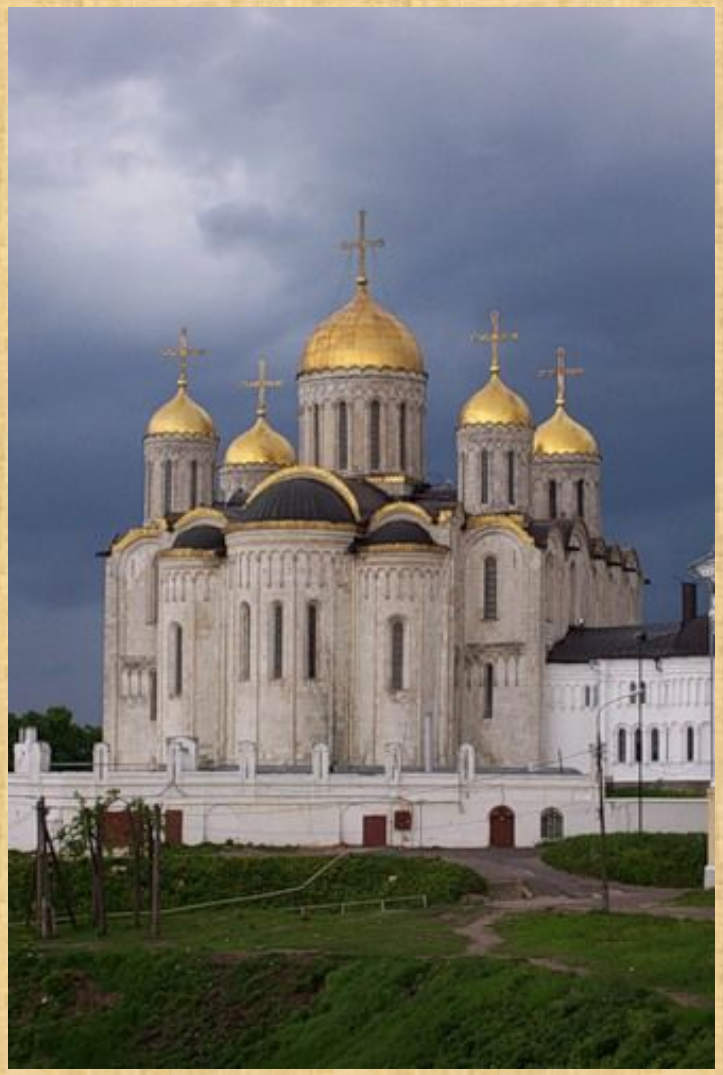

Что обозначают пять глав храма?

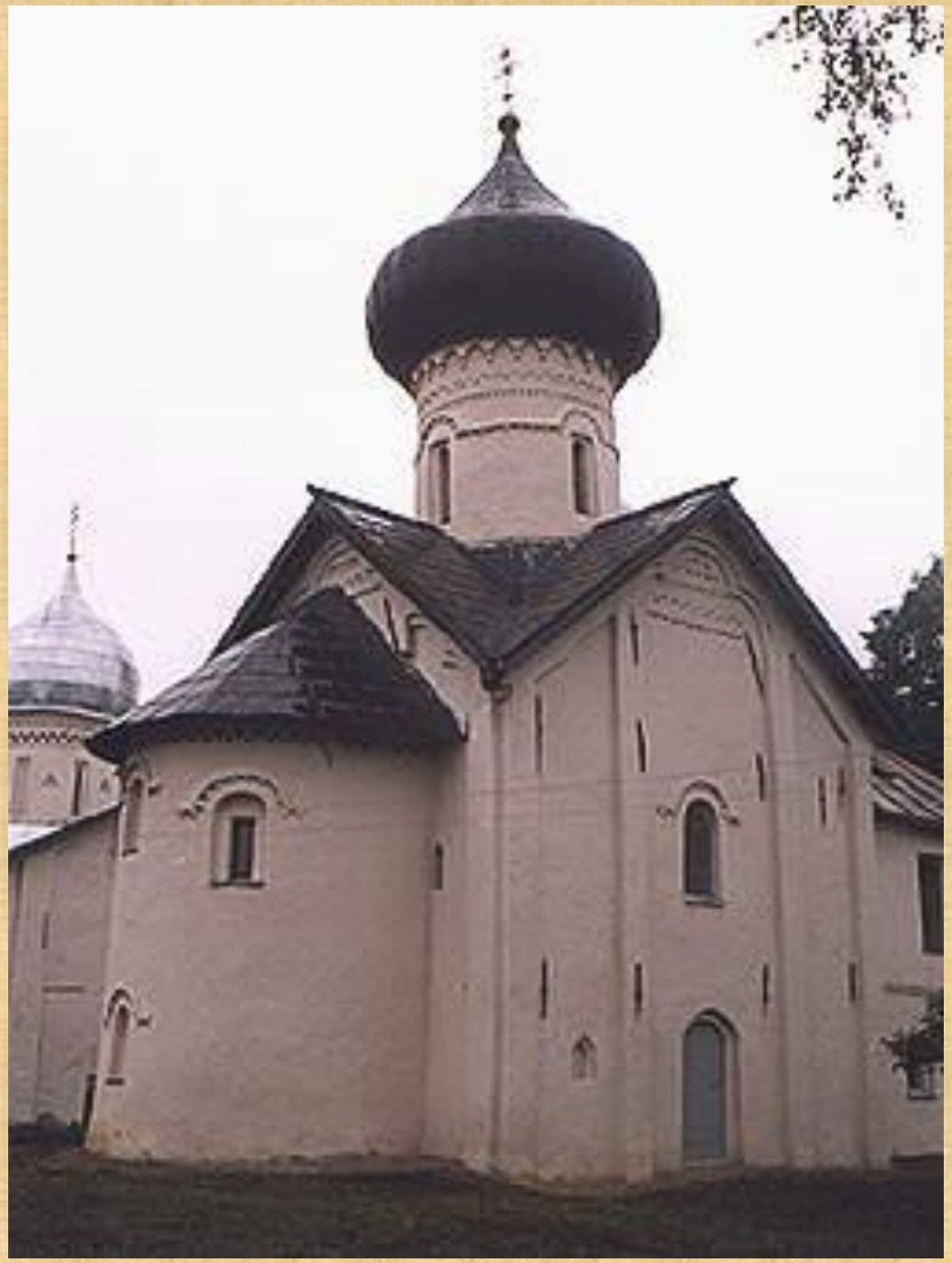

Назовите черты новгородского архитектурного стиля

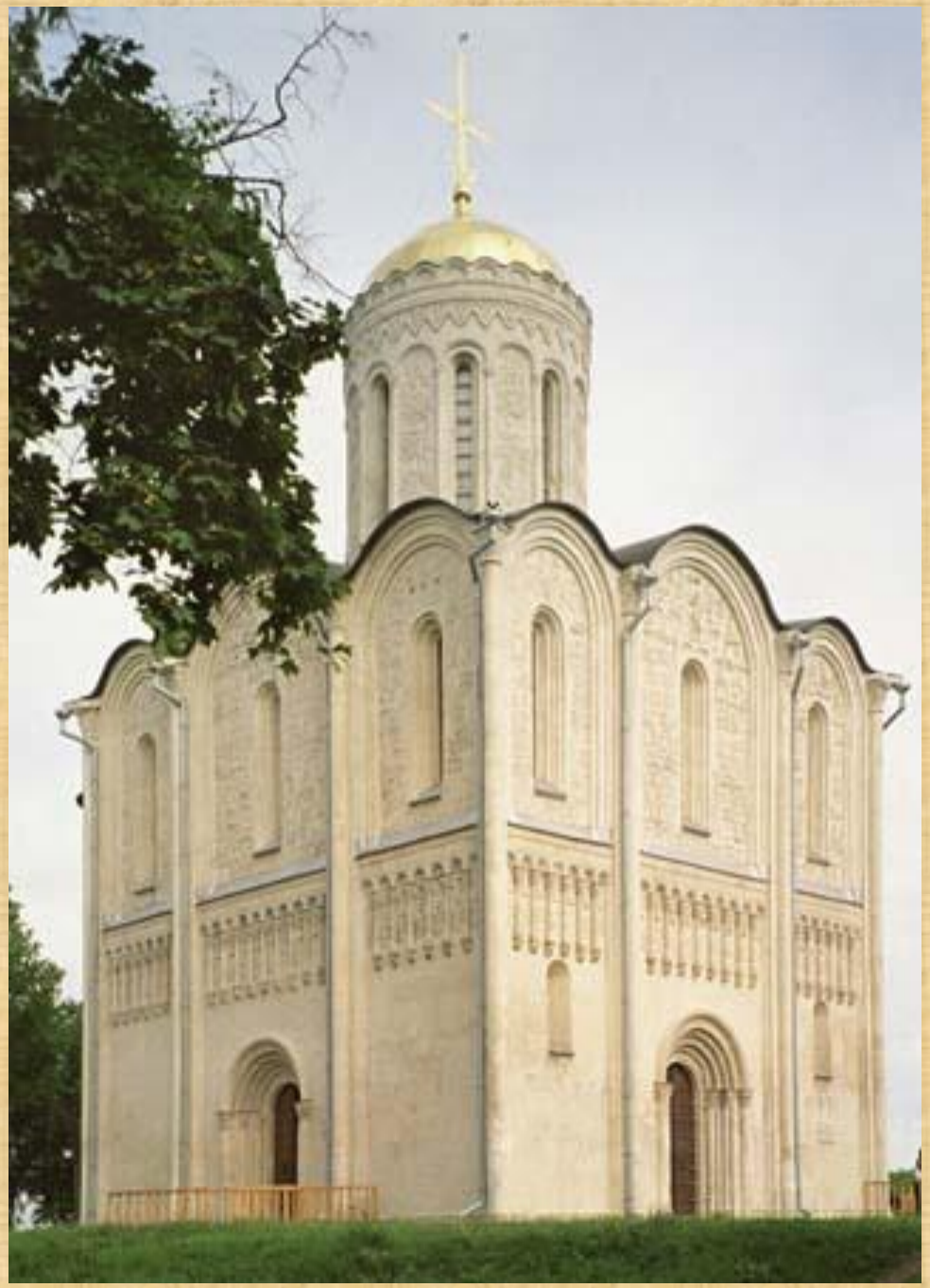

Назовите черты Владимиро-суздальской архитектуры