Где логика?

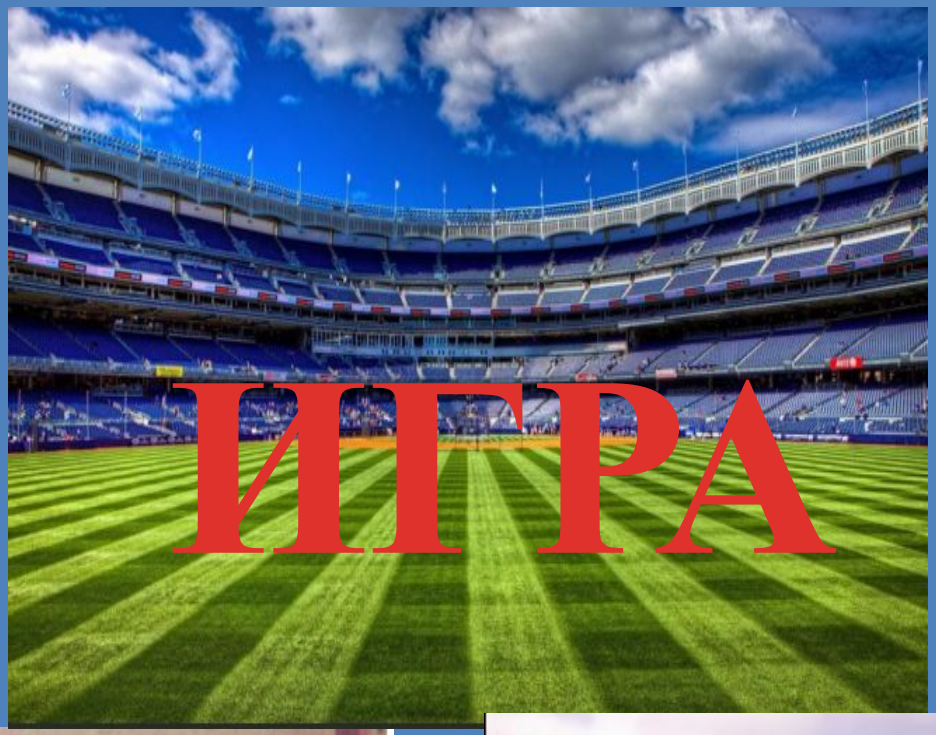
ИГРА

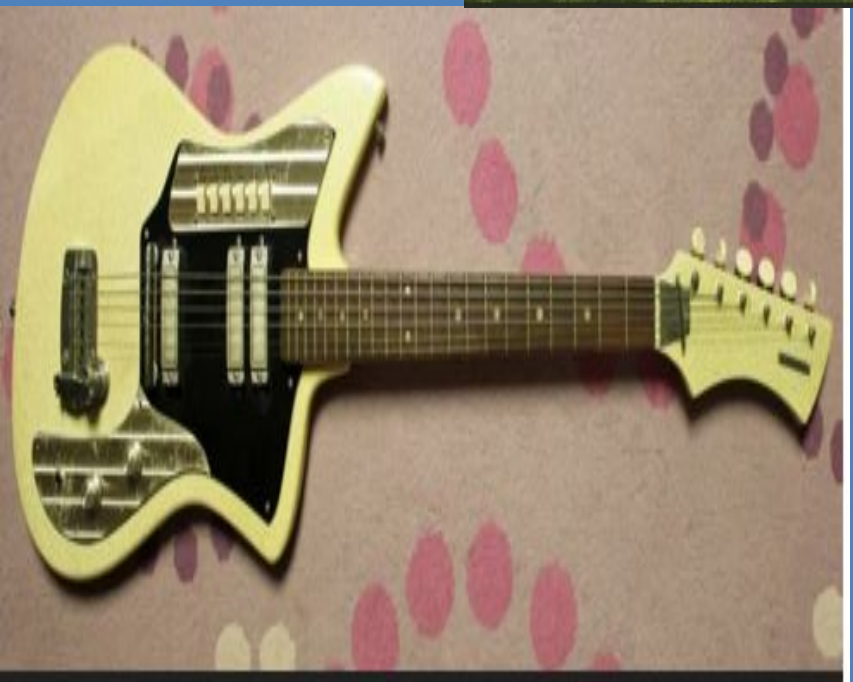

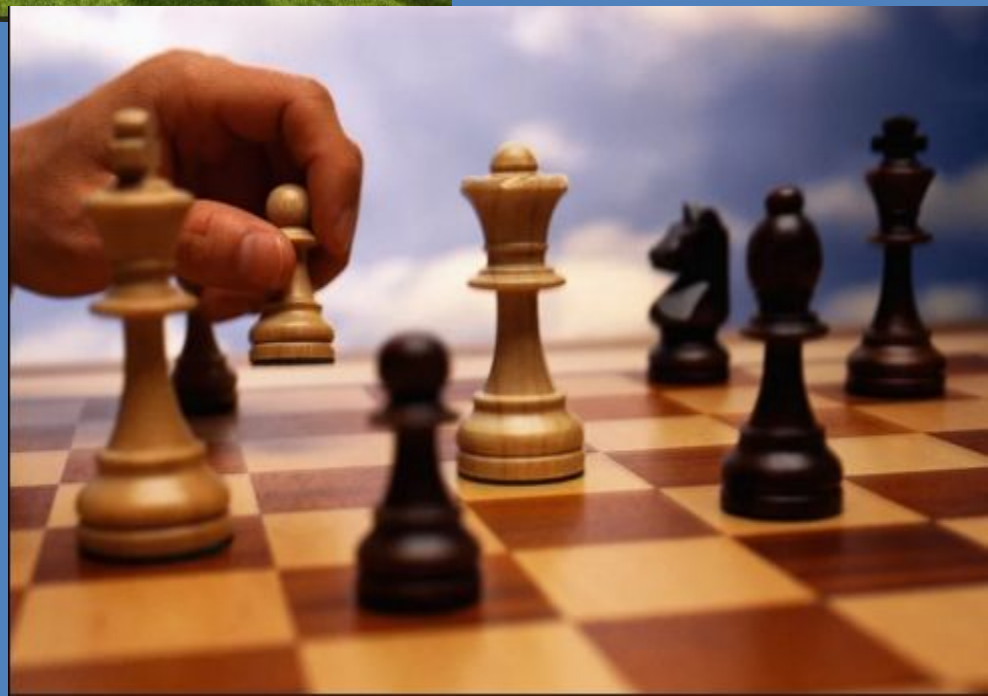

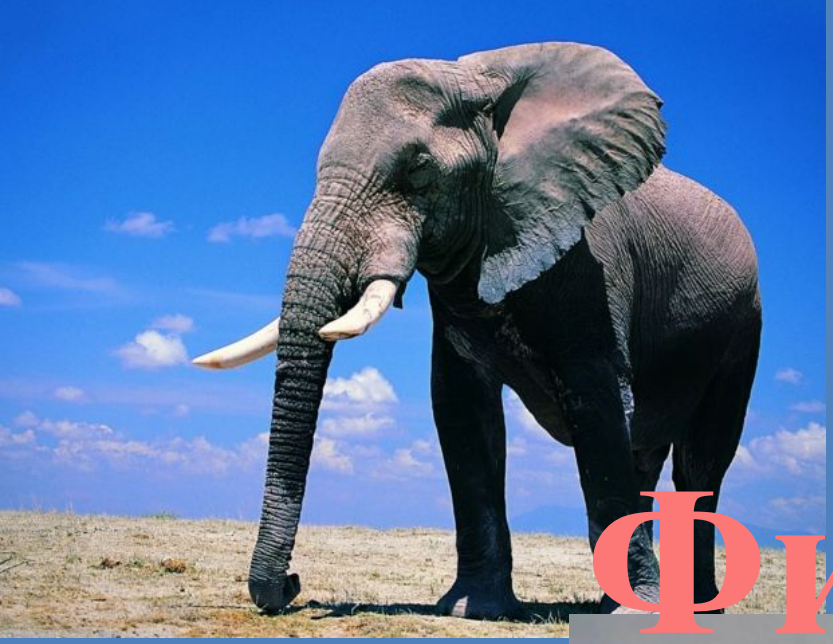

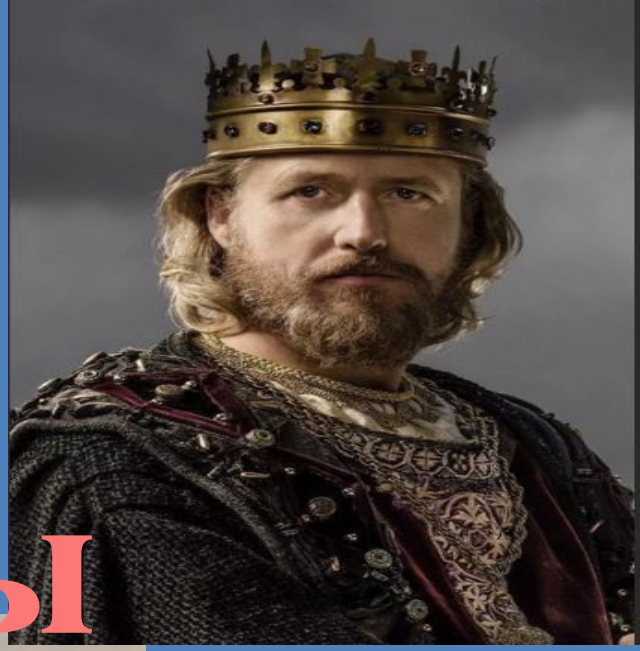

Фигуры

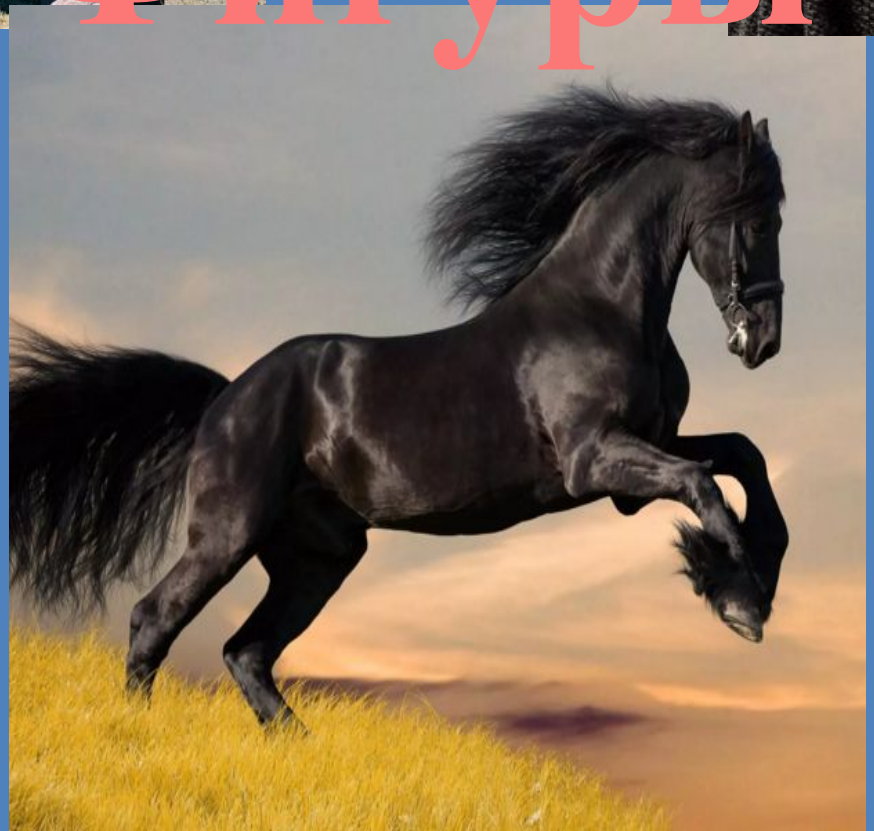

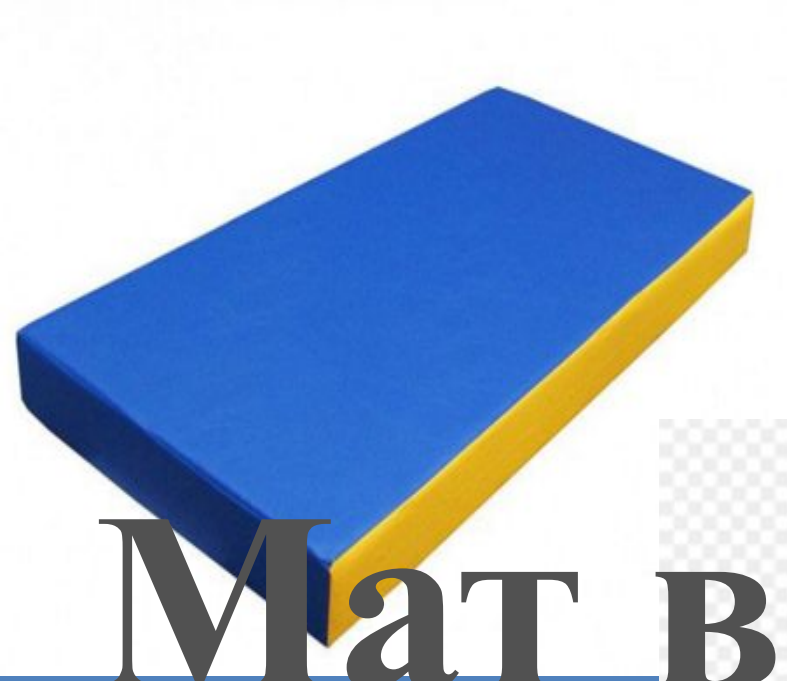

Мат в один ход

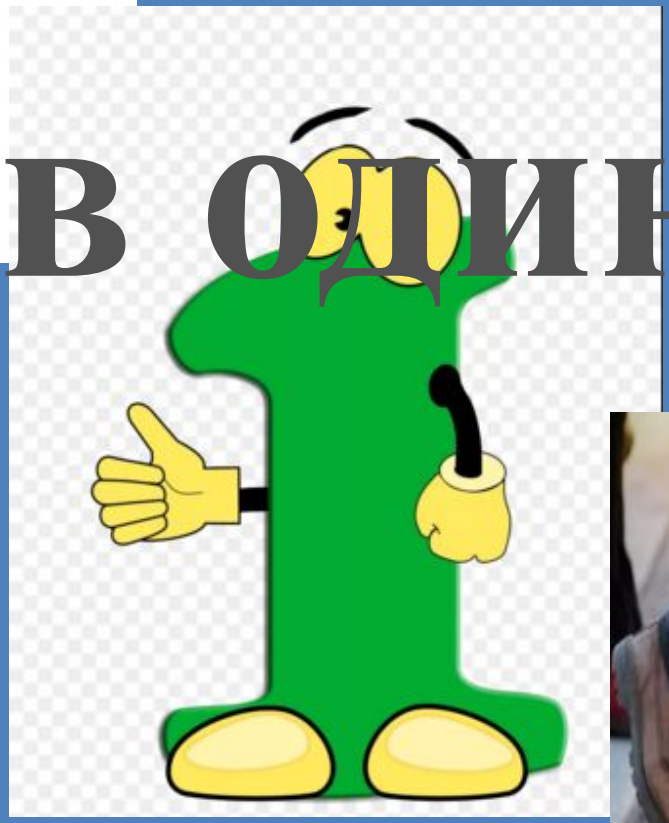

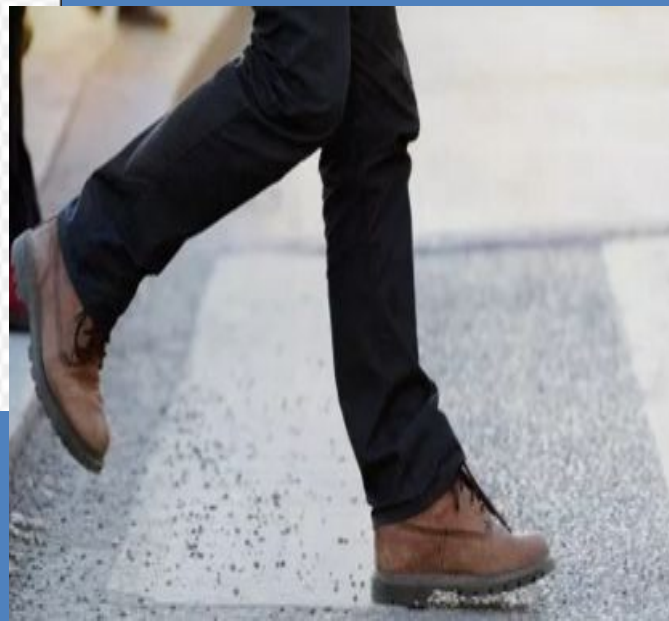

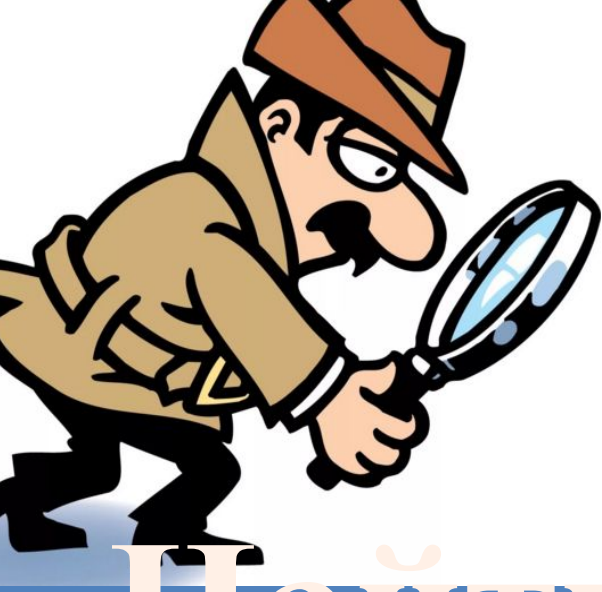

Найти лучший ход

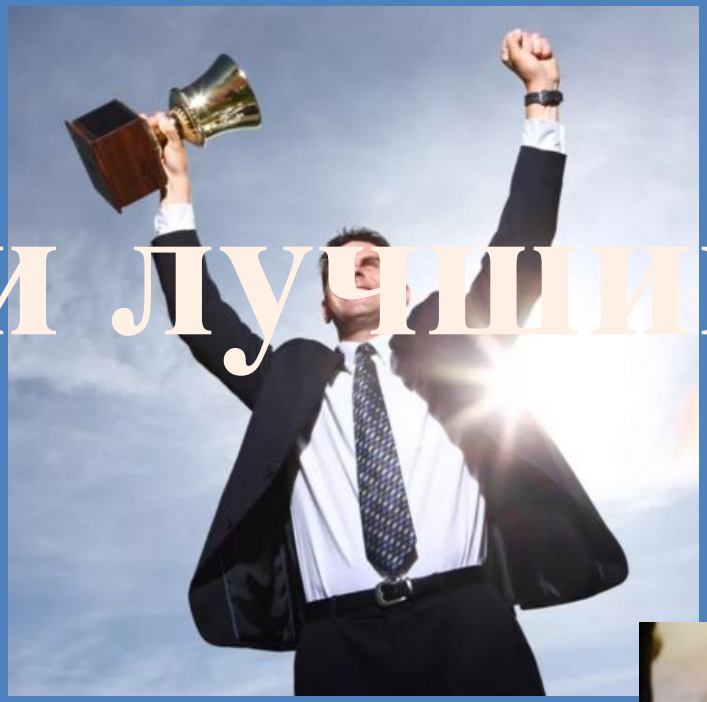

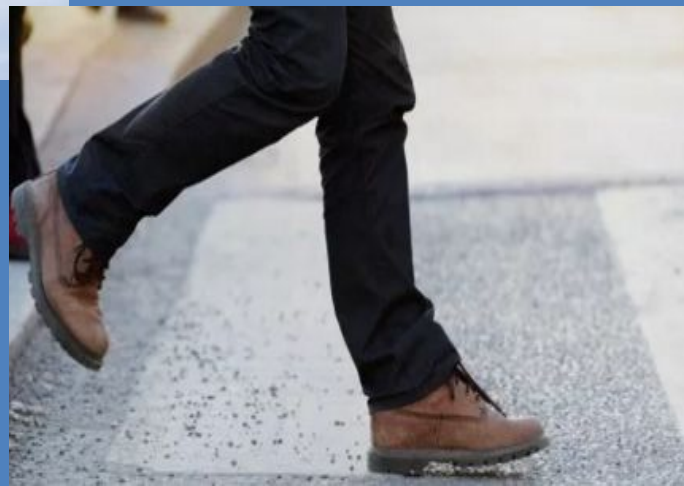

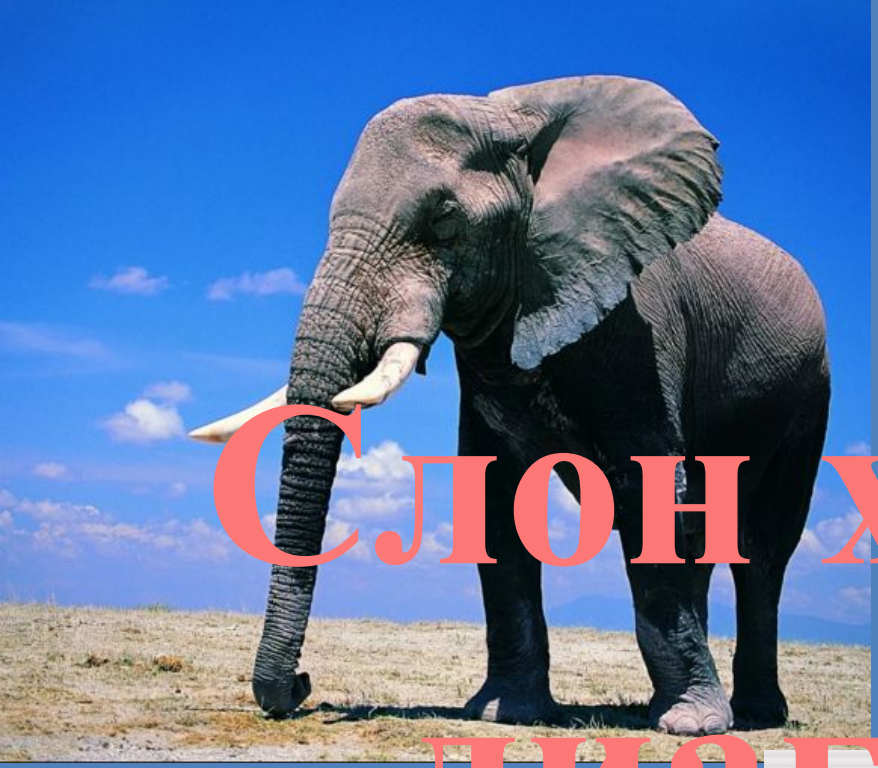

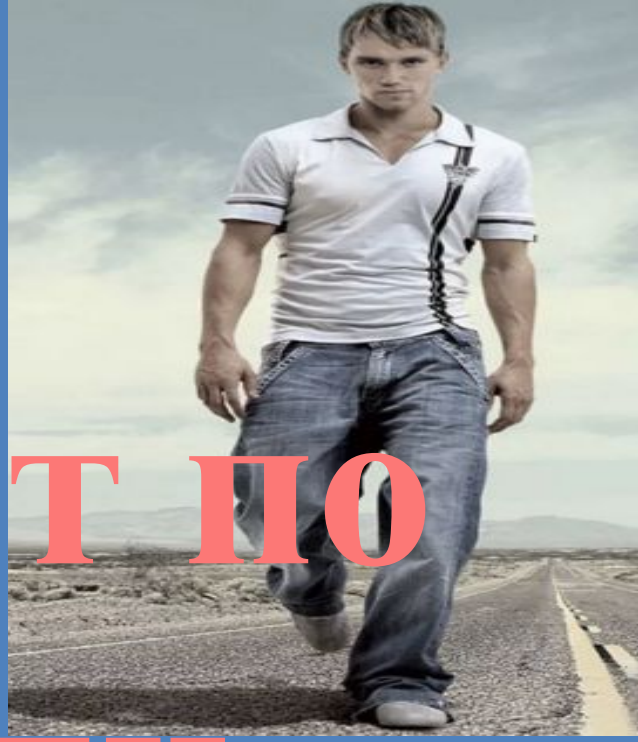

Слон ходит по диагонали

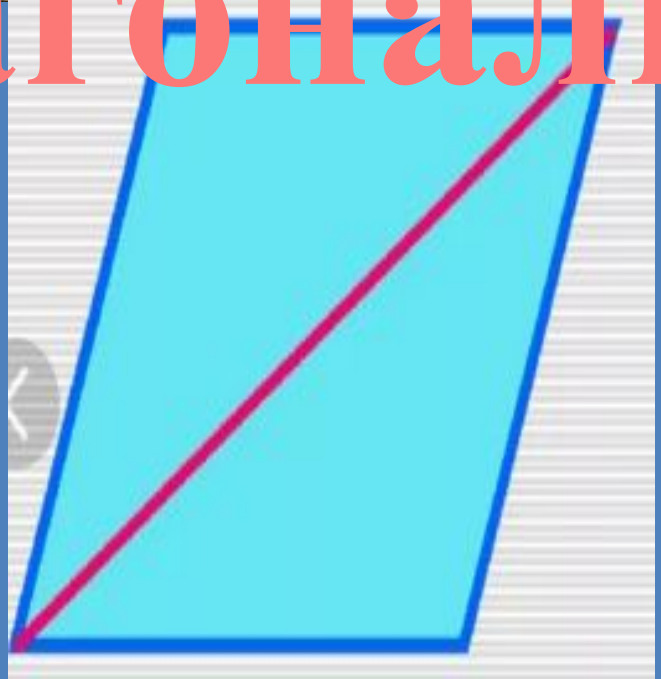

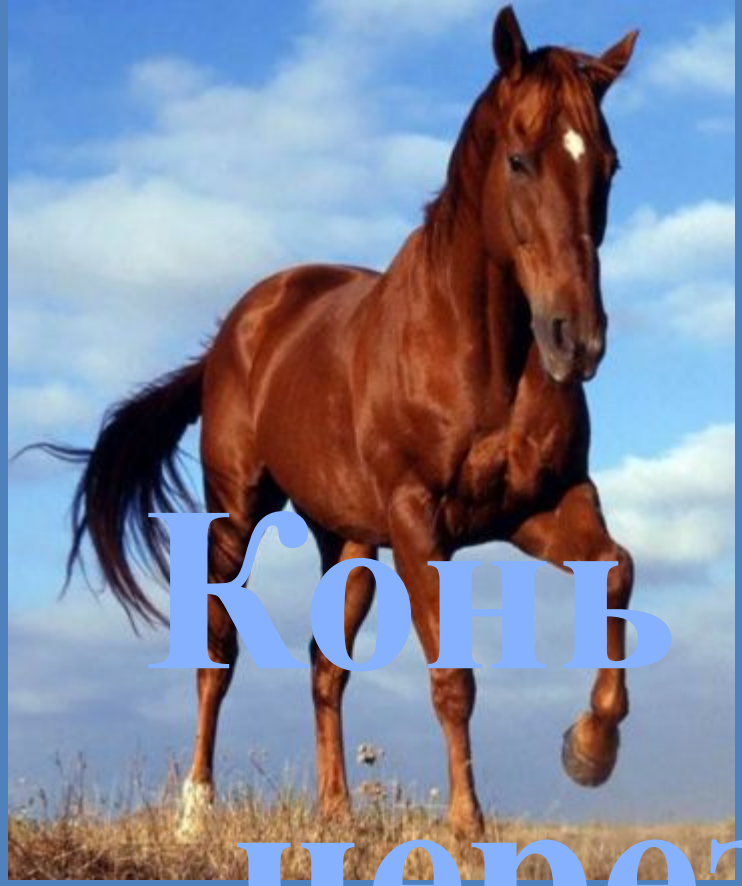

Конь прыгает через пешку

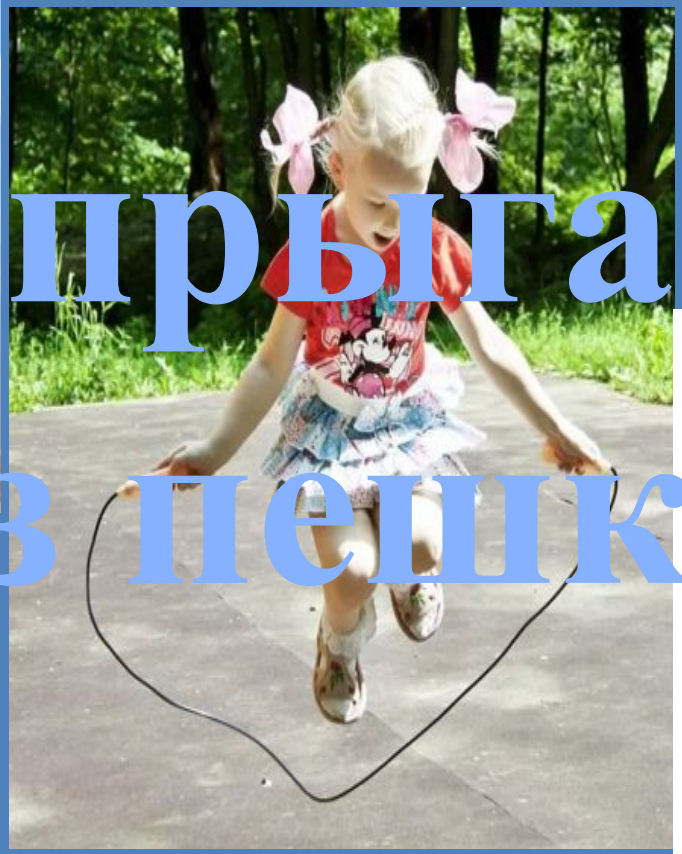

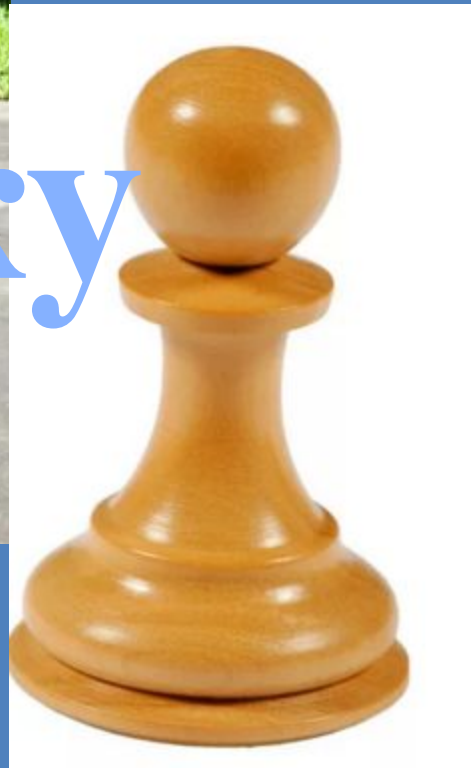

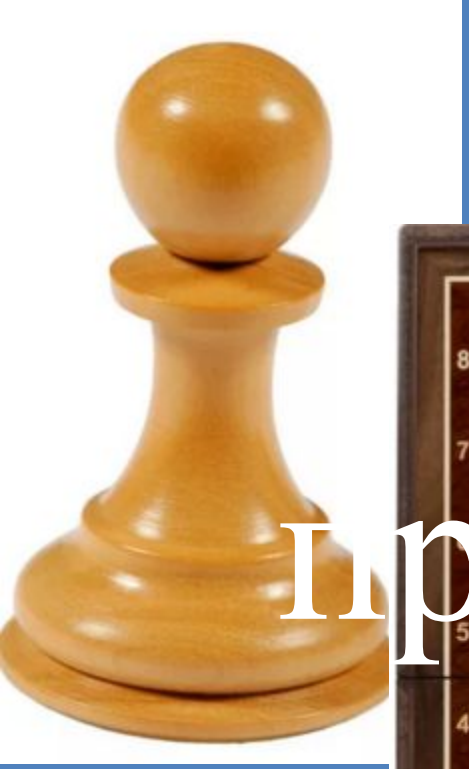

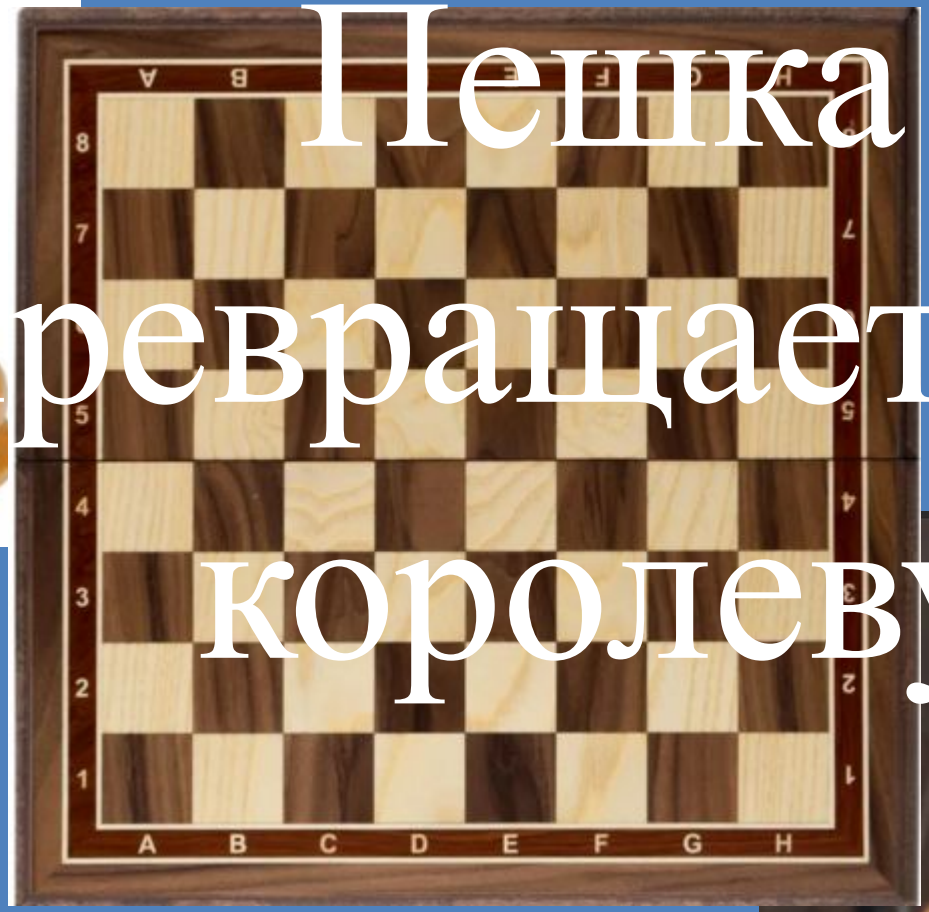

Пешка превращается в королеву

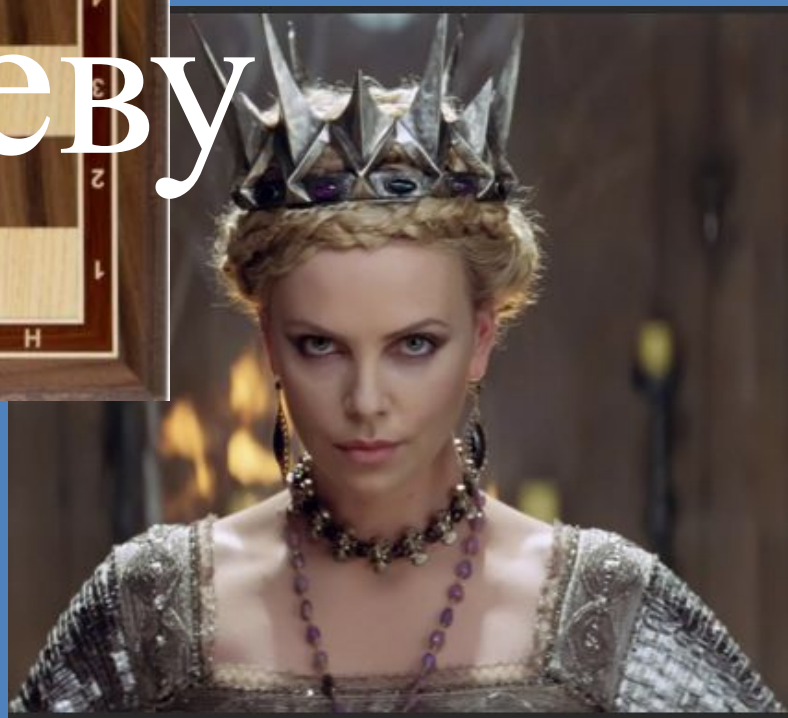

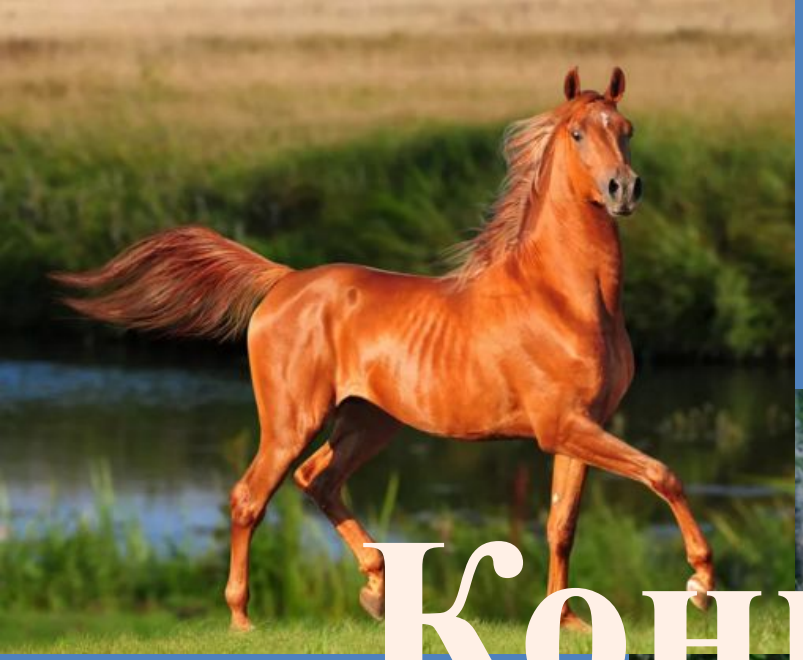

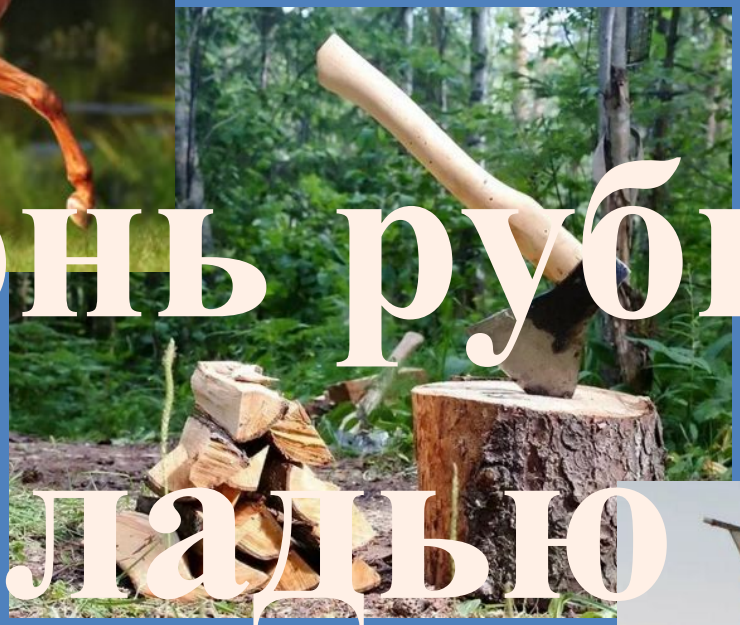

Конь рубит ладью

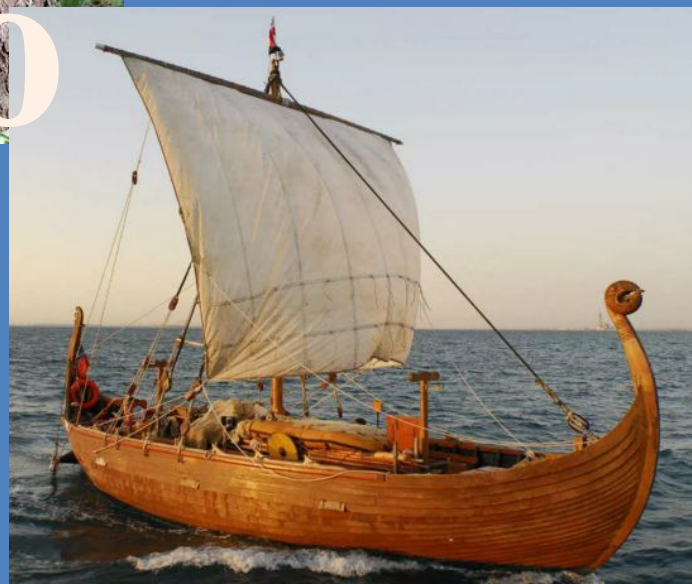

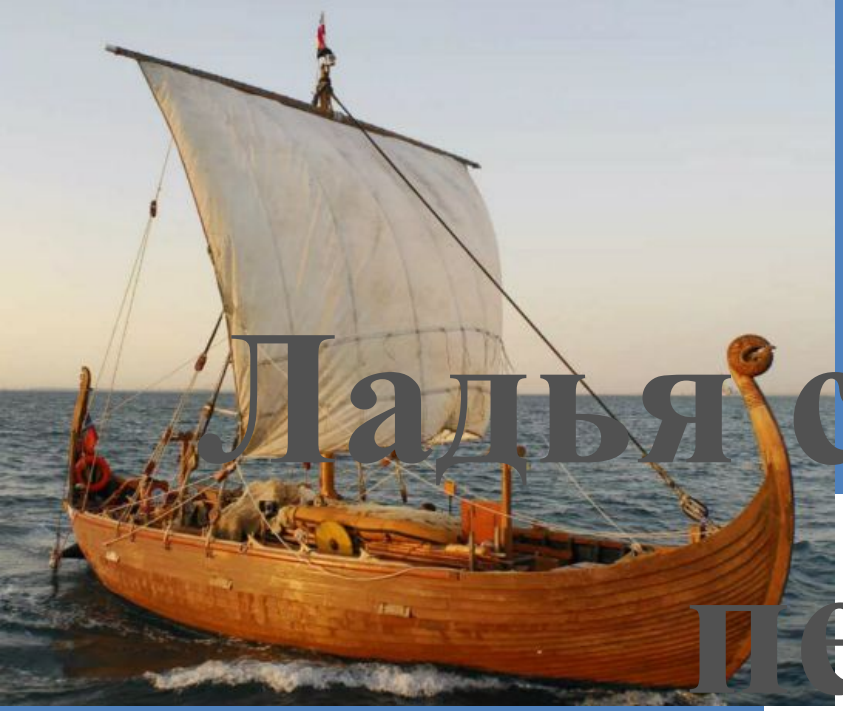

Ладья стоит пять пешек

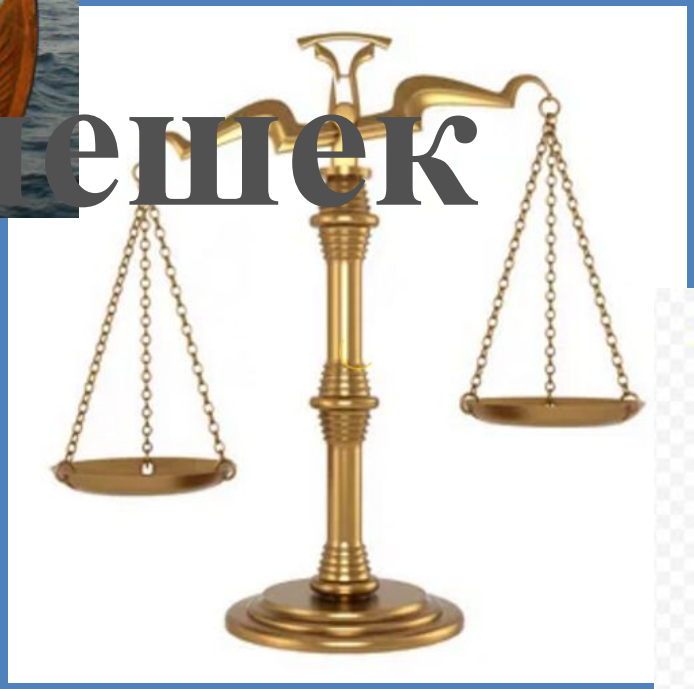

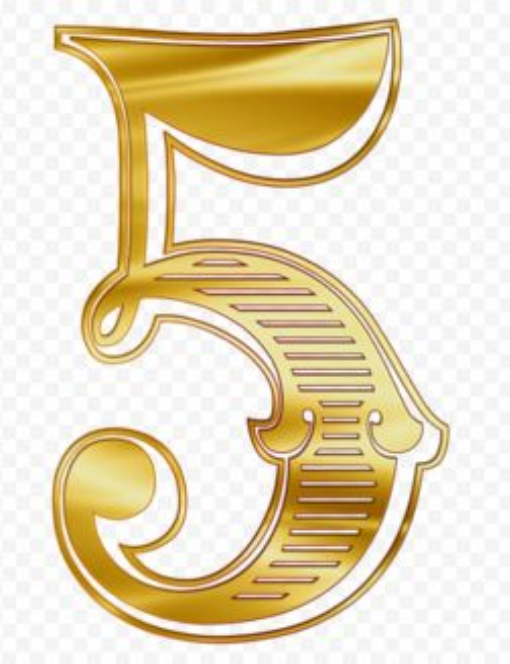

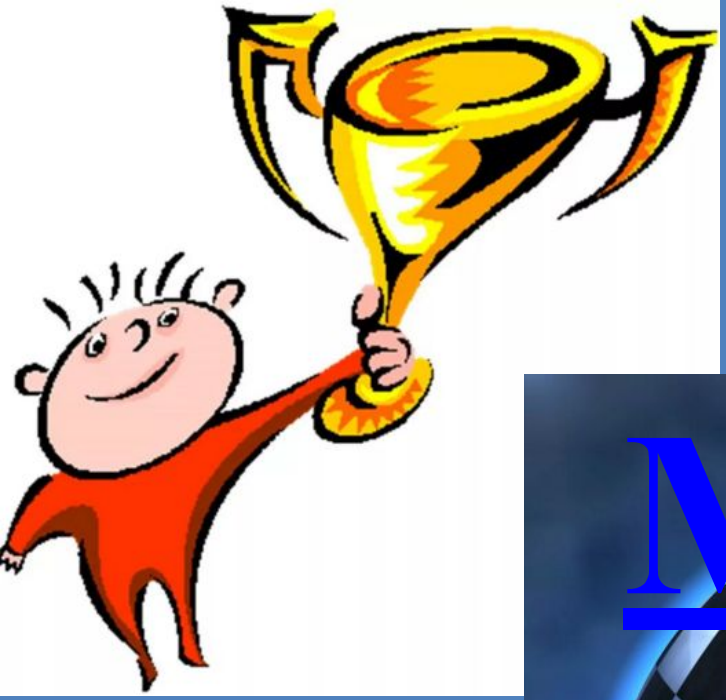

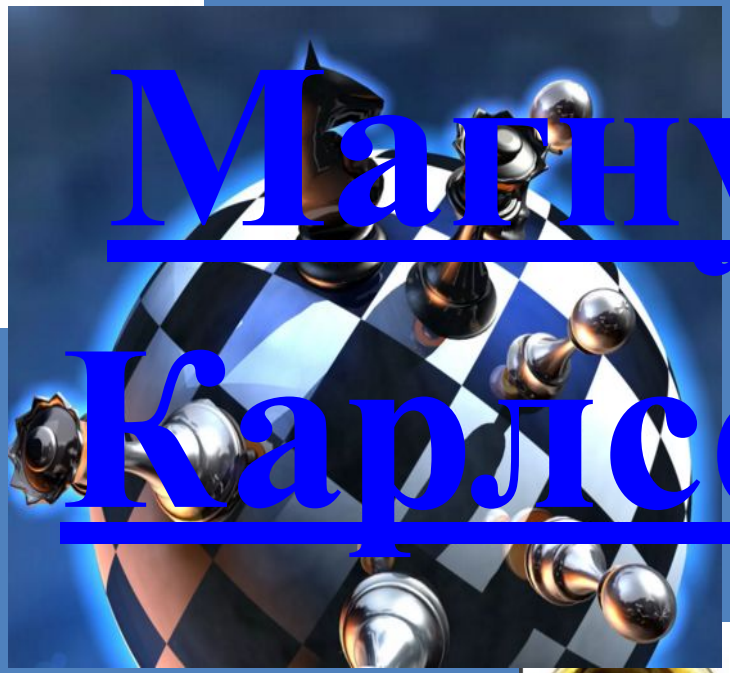

Магнус Карлсен

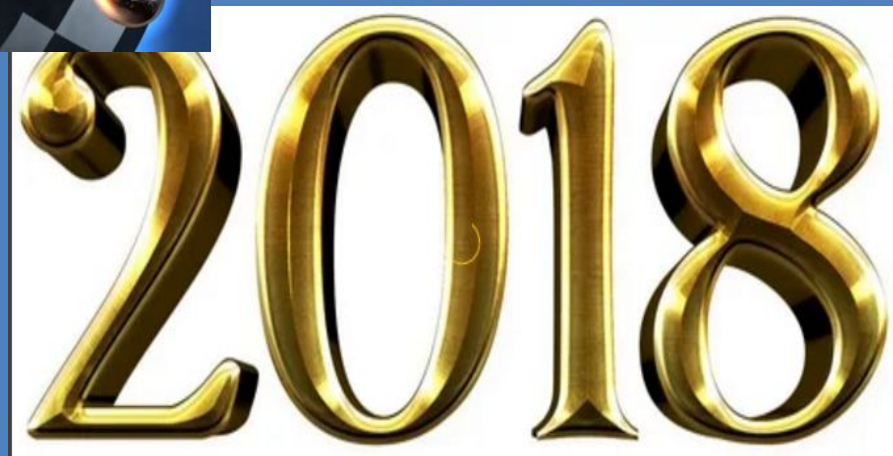

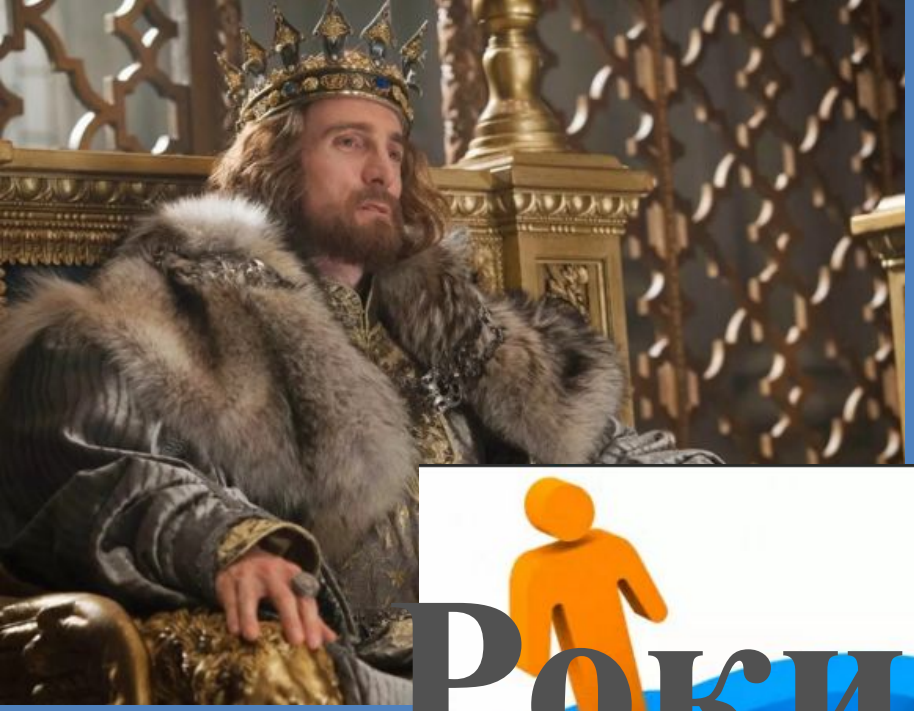

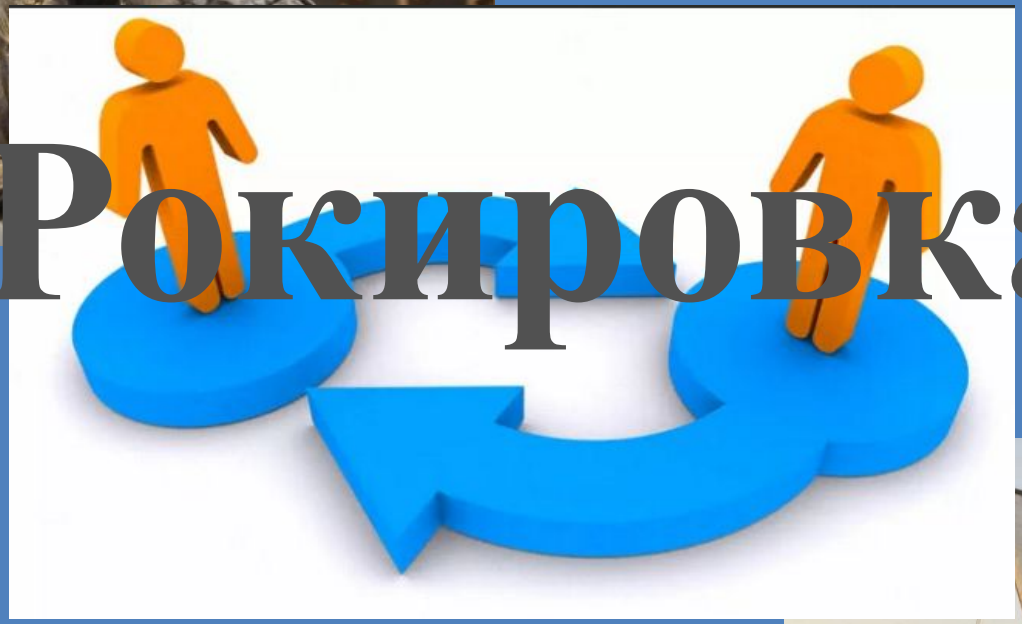

Рокировка

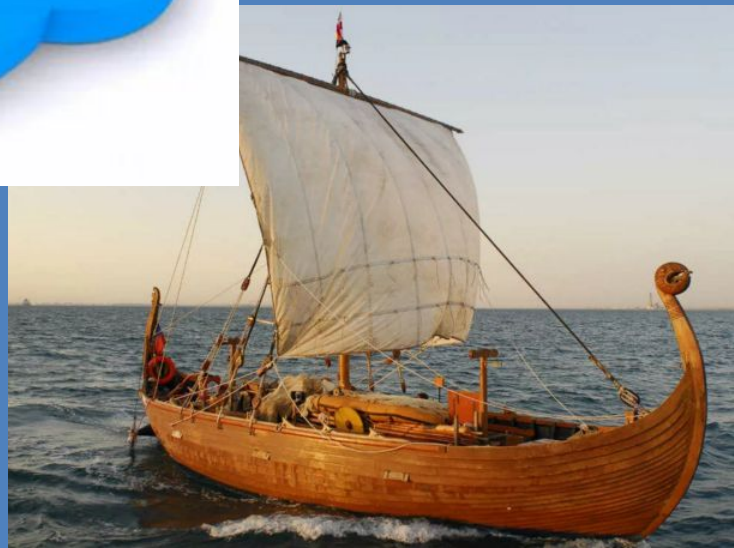

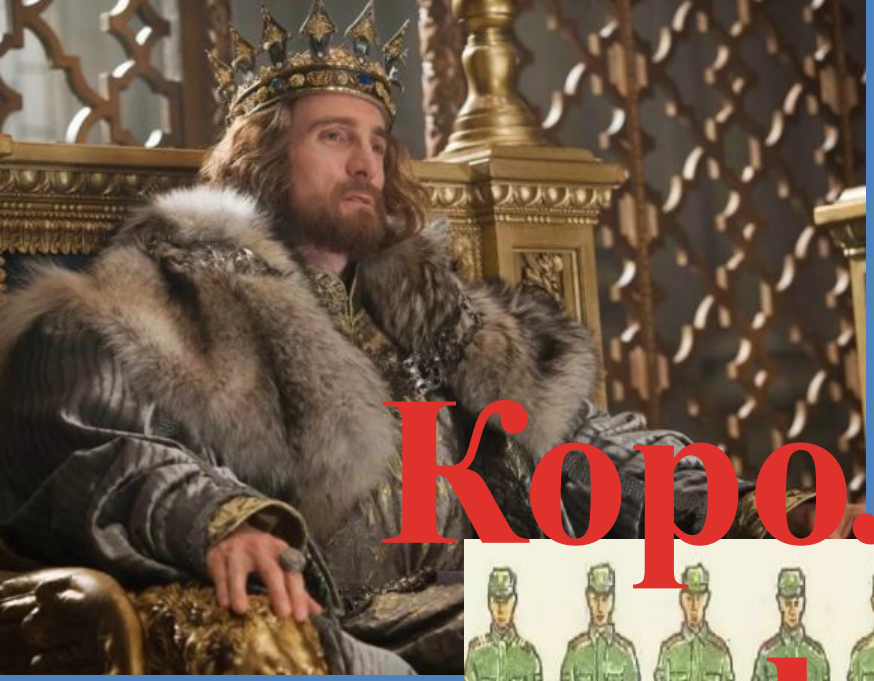

Королевский фланг

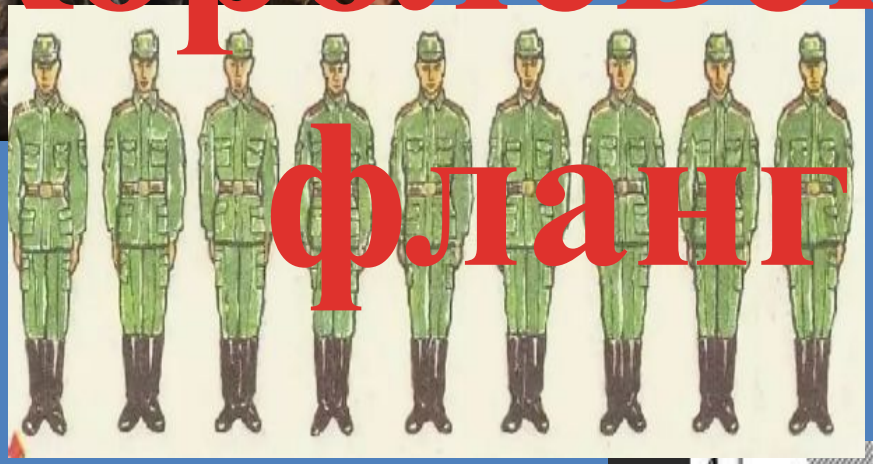

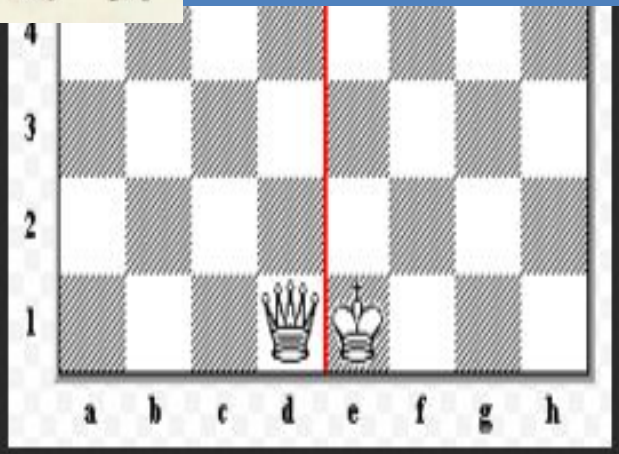

Белопольный слон

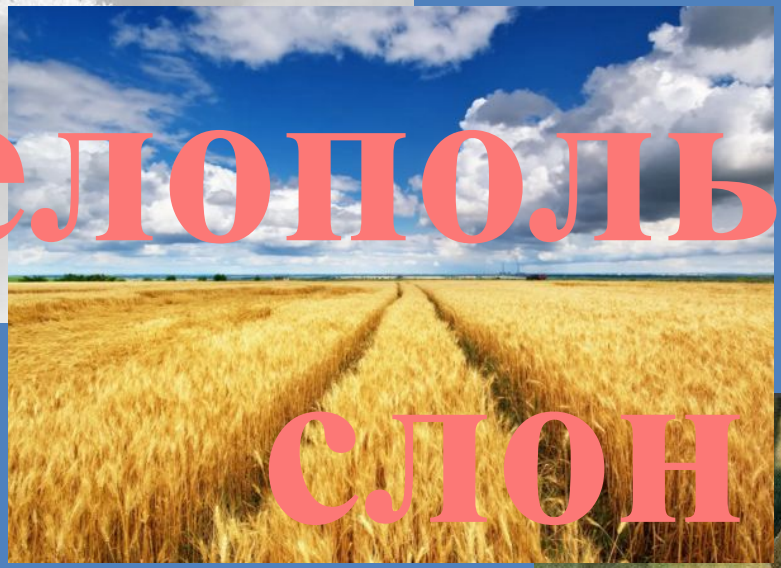

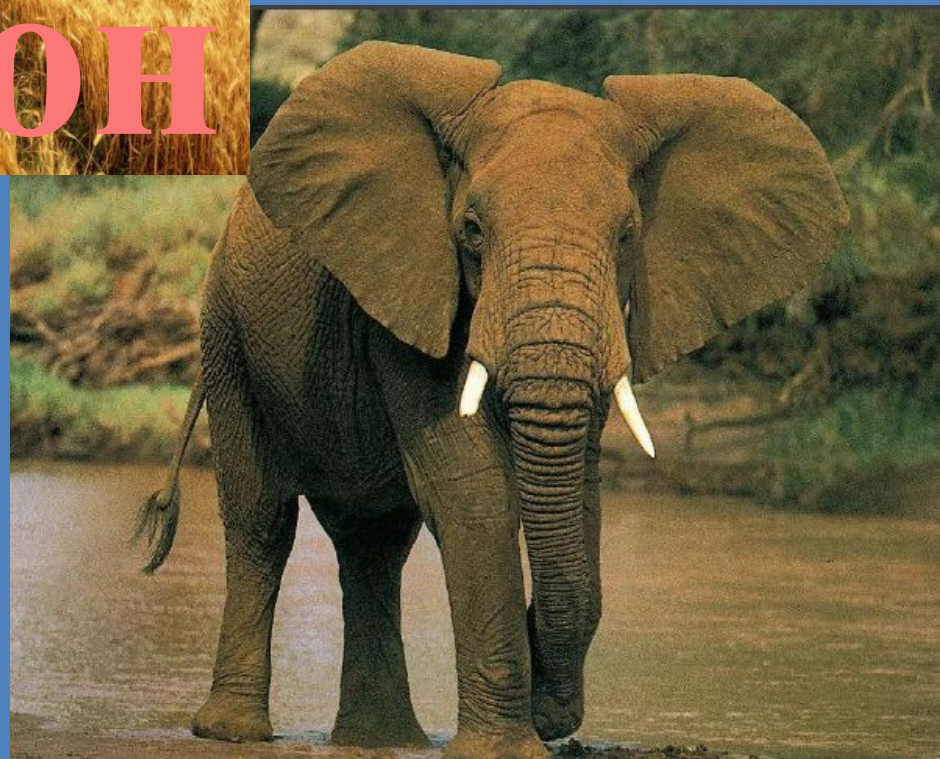

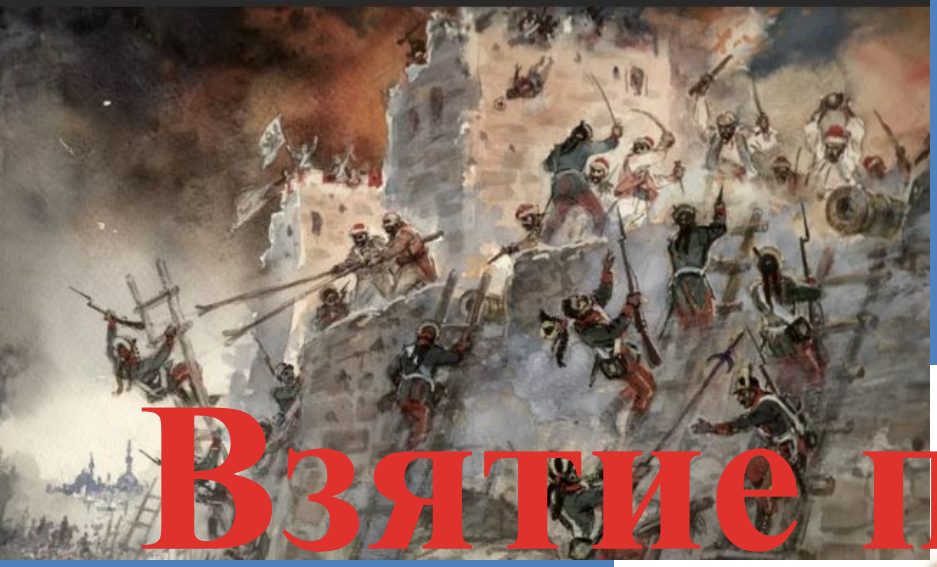

Взятие пешки на проходе

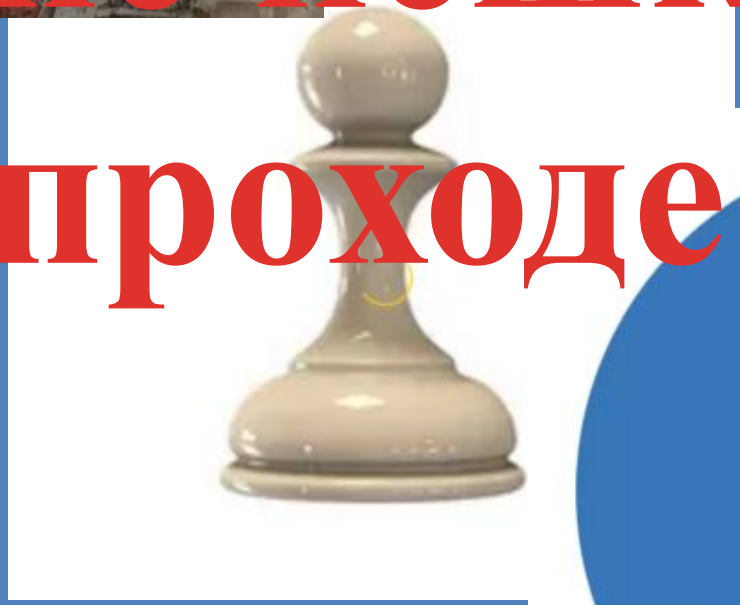

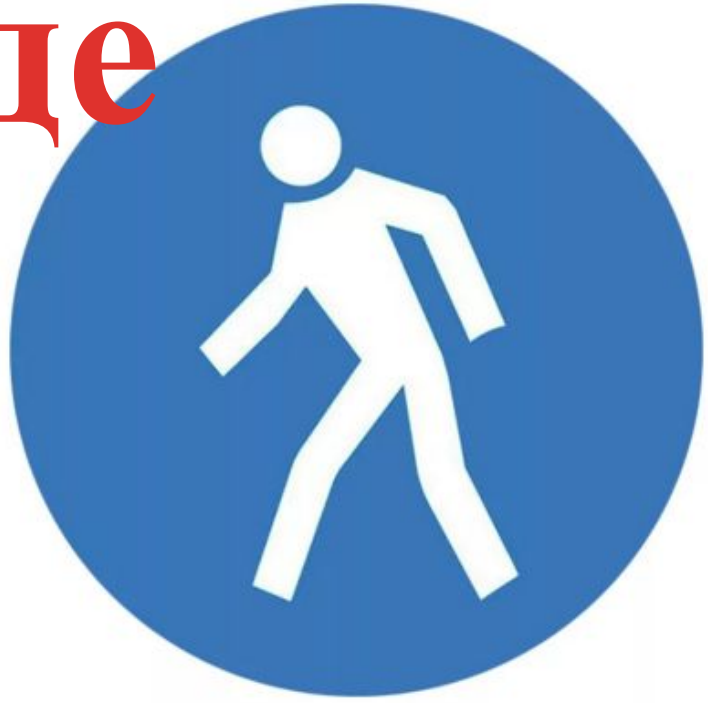

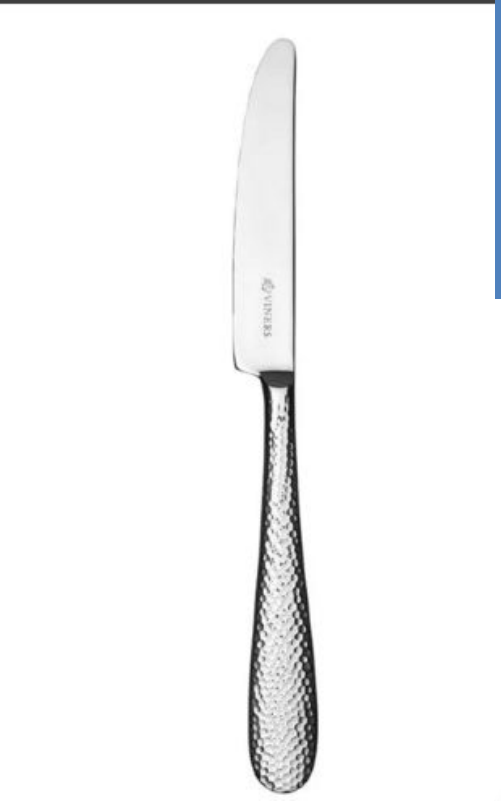

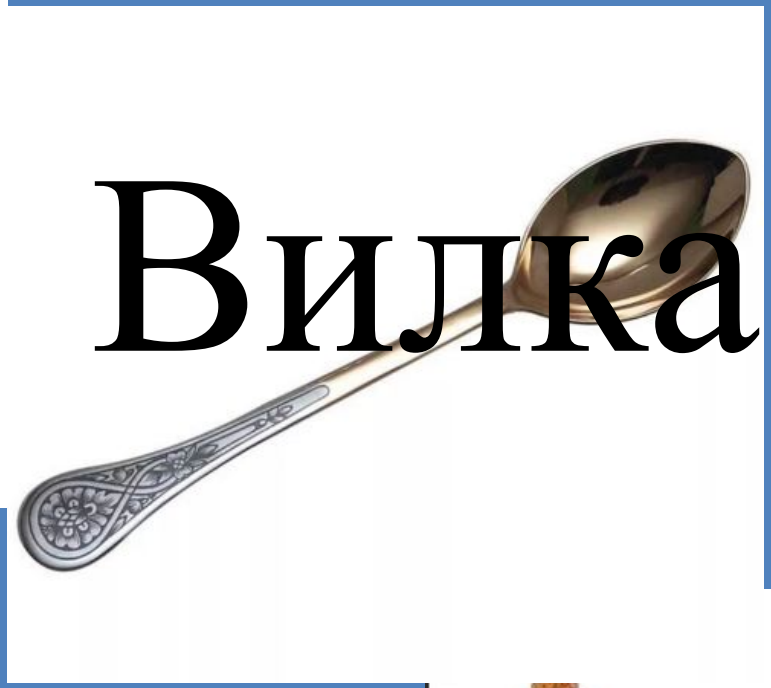

Вилка

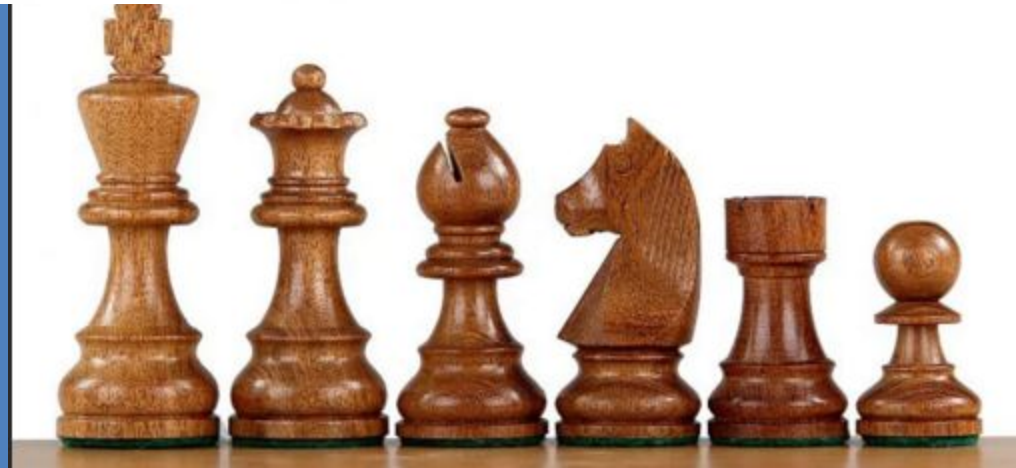

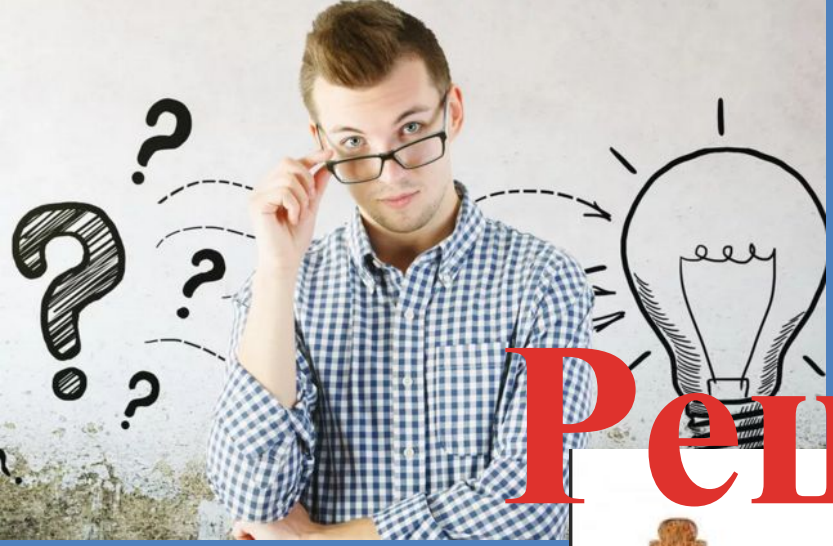

Решение шахматных задач

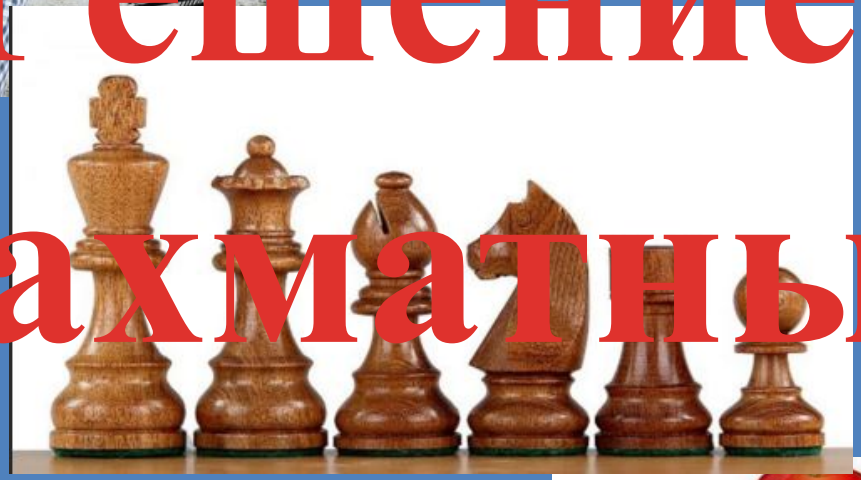

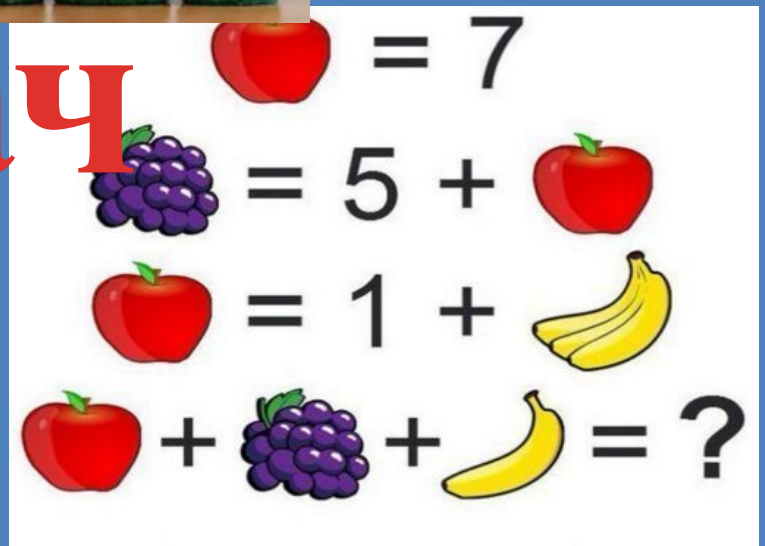

Детский мат

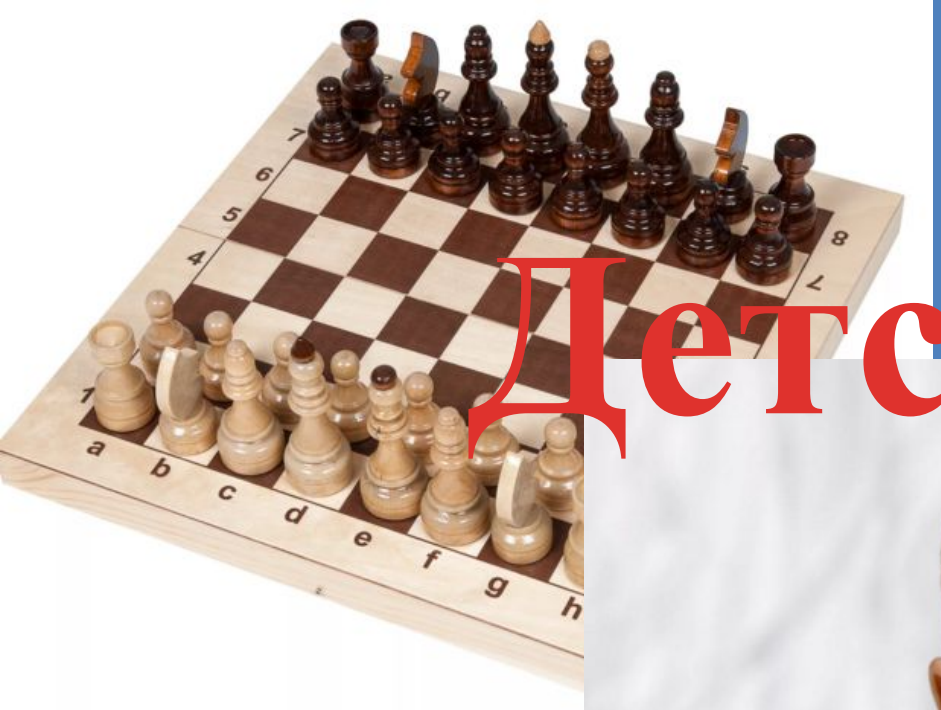

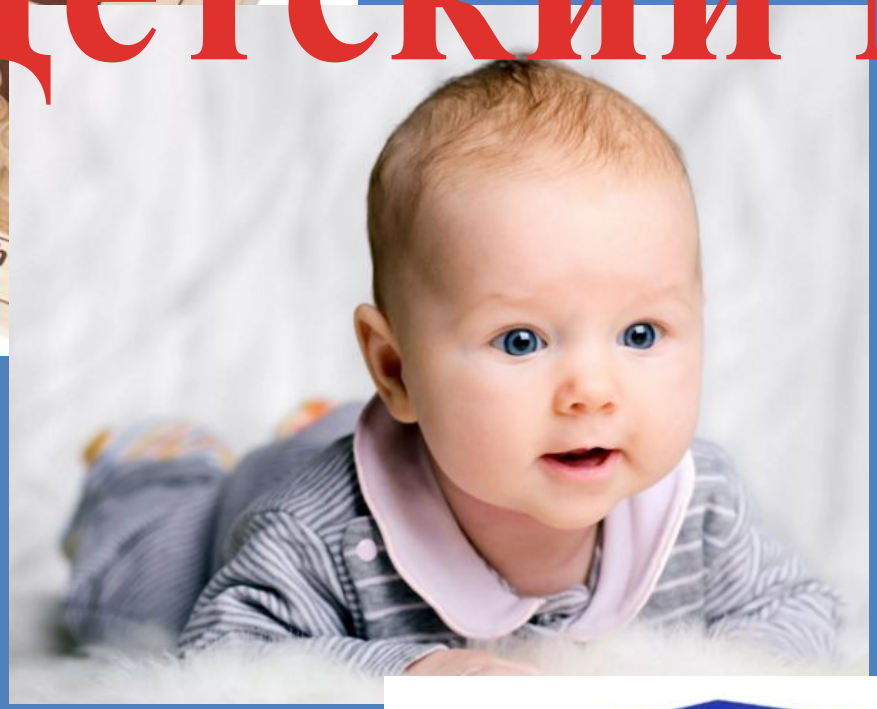

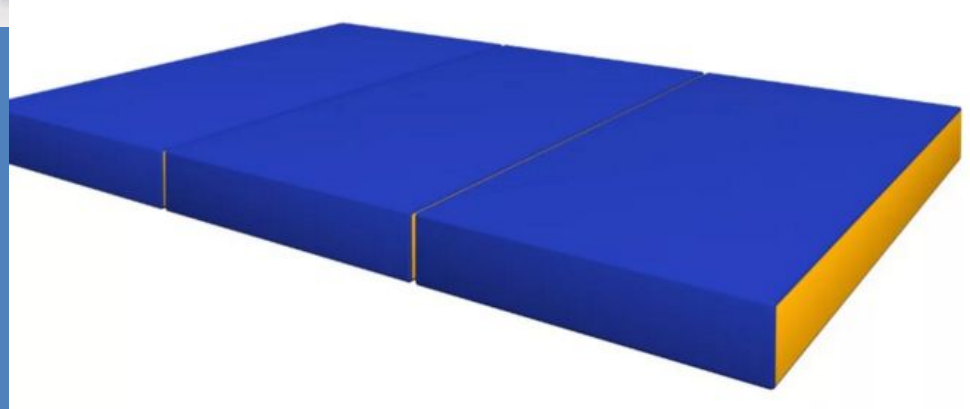

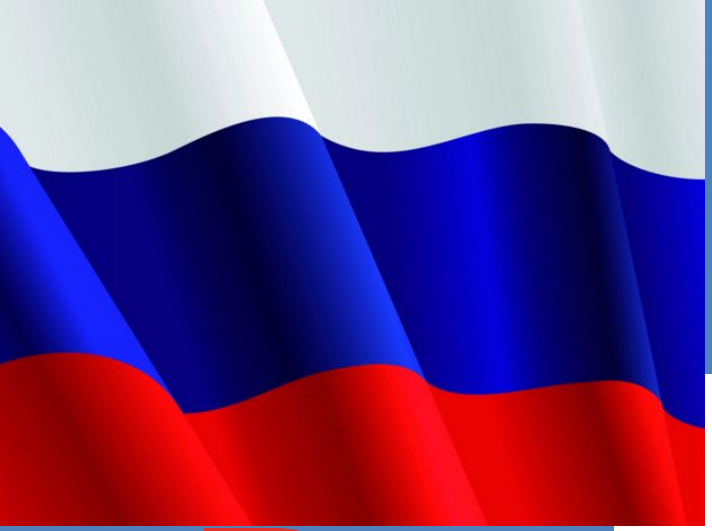

Русский дебют

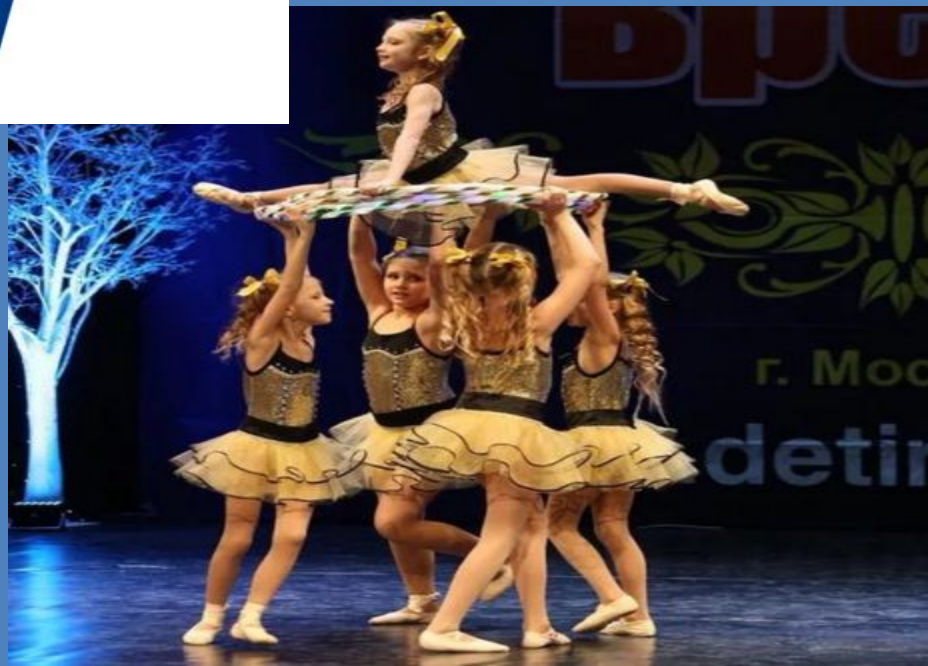

КОНЕЦ

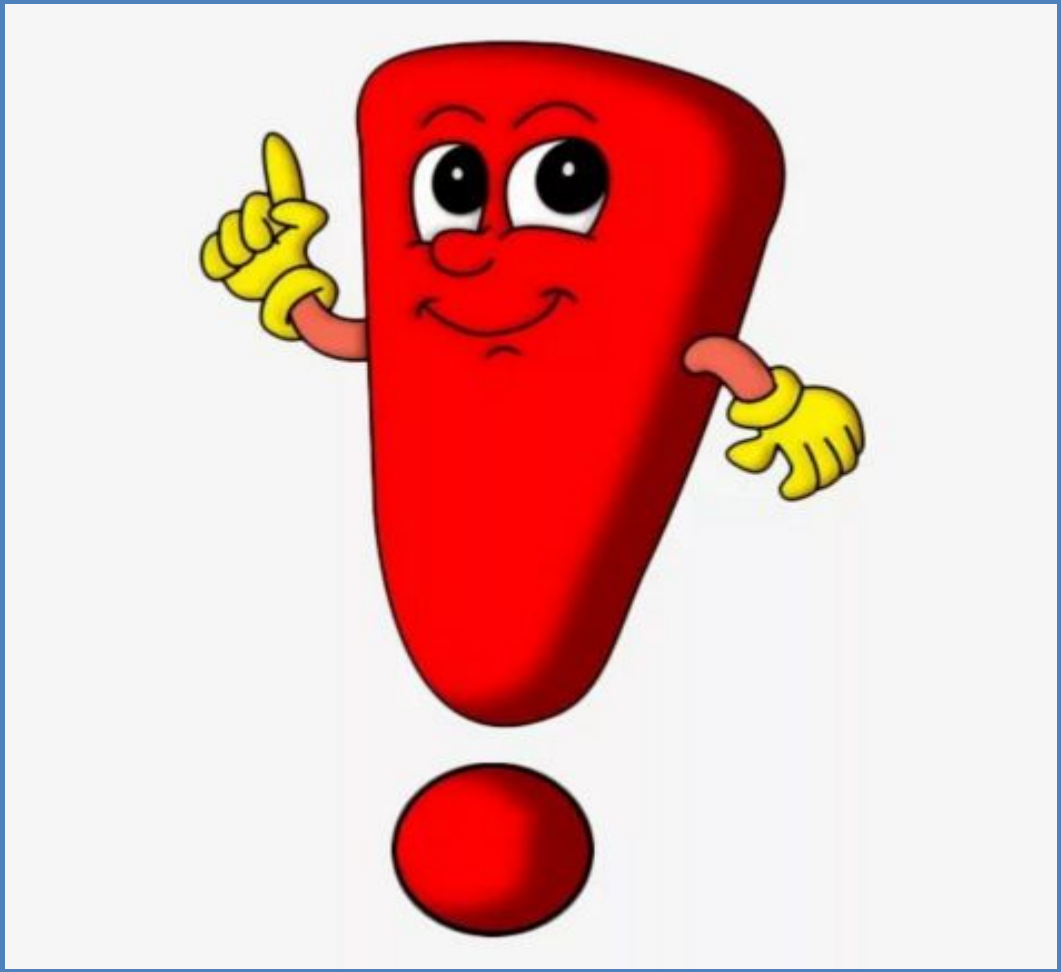