Игра «Изображение Земли на глобусе»

Игра разработана для учеников 3 класса по УМК «Перспективная начальная школа»

Автор-разработчик: Широбокова Юлия Александровна, учитель начальных классов, МБОУ «Каменская СОШ»

Правила игры:

- Команды выбирают любой вопрос по очереди.
- За каждый вопрос команда может получить от 1 до 5 баллов, в зависимости от точности ответа.
- При открытии вопроса происходит обсуждение его в команде. После отвечает 1 человек.
- За нарушение дисциплины команда может получать штрафные баллы.

Желаю успеха!

WIDEWALLPAPERS.RU

Выбери вопрос:

1 2 3 4 5

6 7 8 9 10

Выход

Что такое глобус?

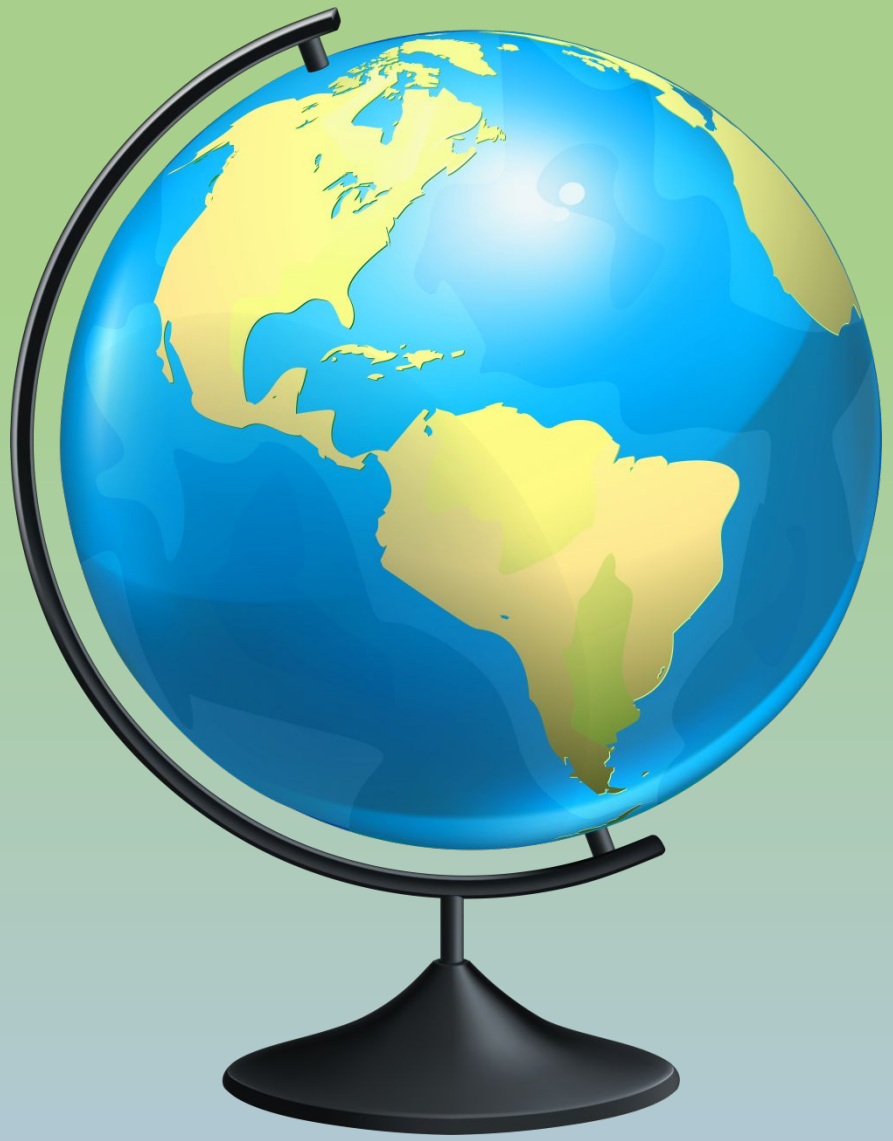

Назад

Ответ

Уменьшенная модель Земли.

Назад

В переводе с латинского слово «глобус» означает:

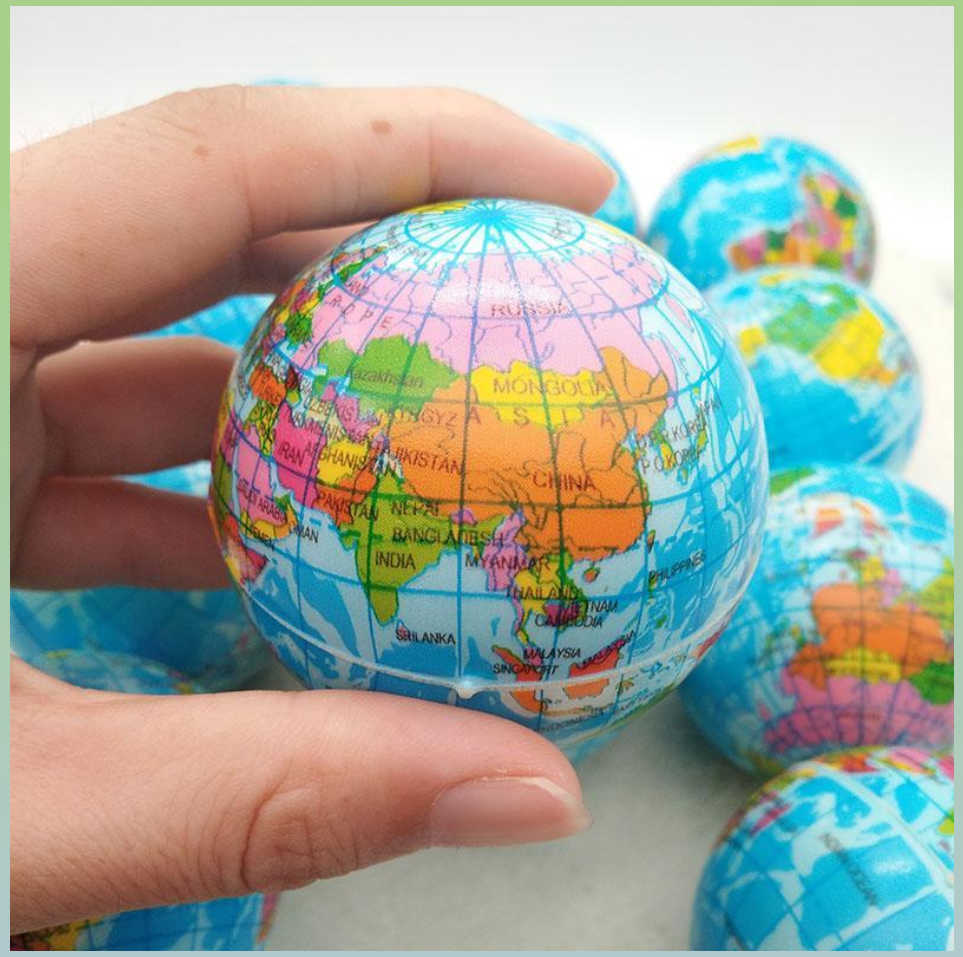

планета

шар

Земля

Назад

Ответ

В переводе с латинского слово «глобус» означает шар.

Назад

К сожалению, ответ неверный…
Попробуй еще раз.

Назад

Круговые линии, соединяющие Северный и Южный полюса.

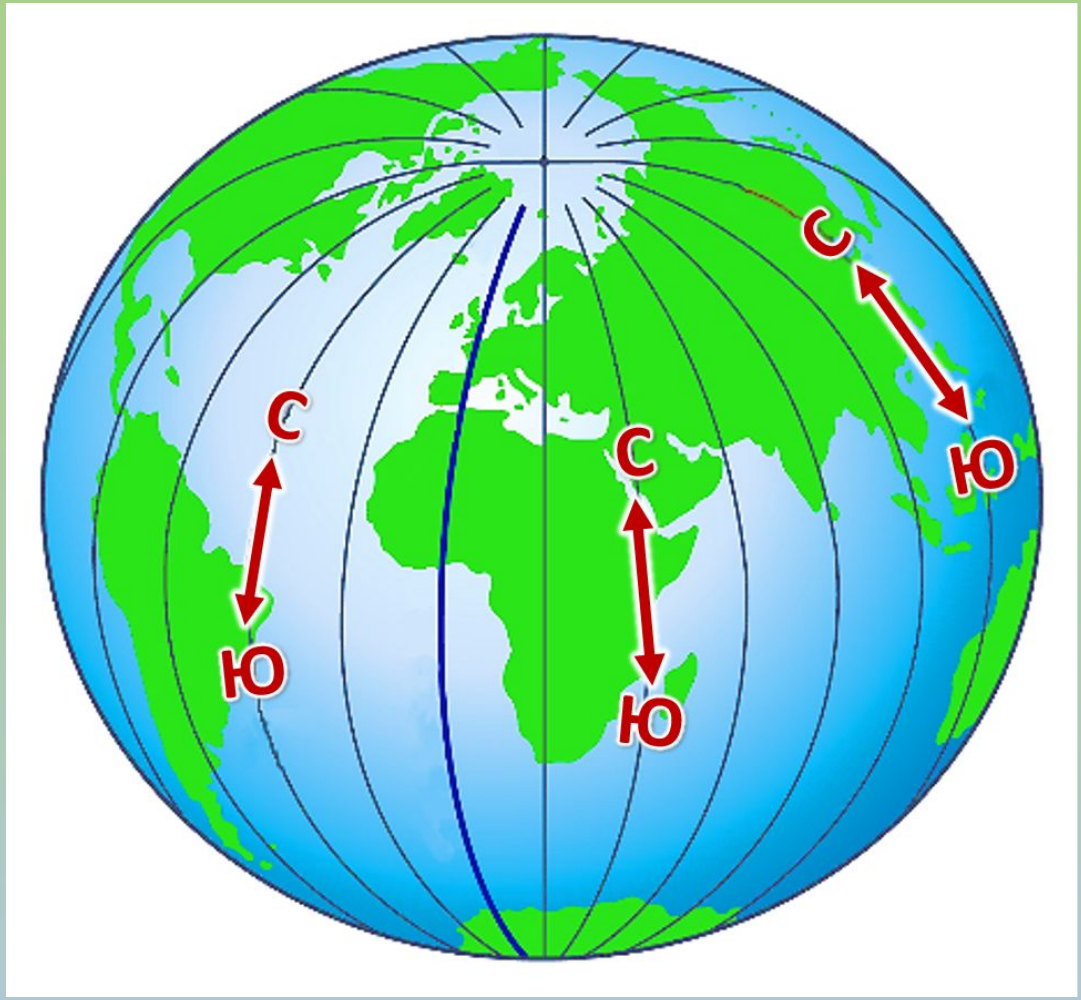

Назад

Ответ

Меридианы

Назад

Линии, которые проведены к Северному и Южному полюсам от Экватора

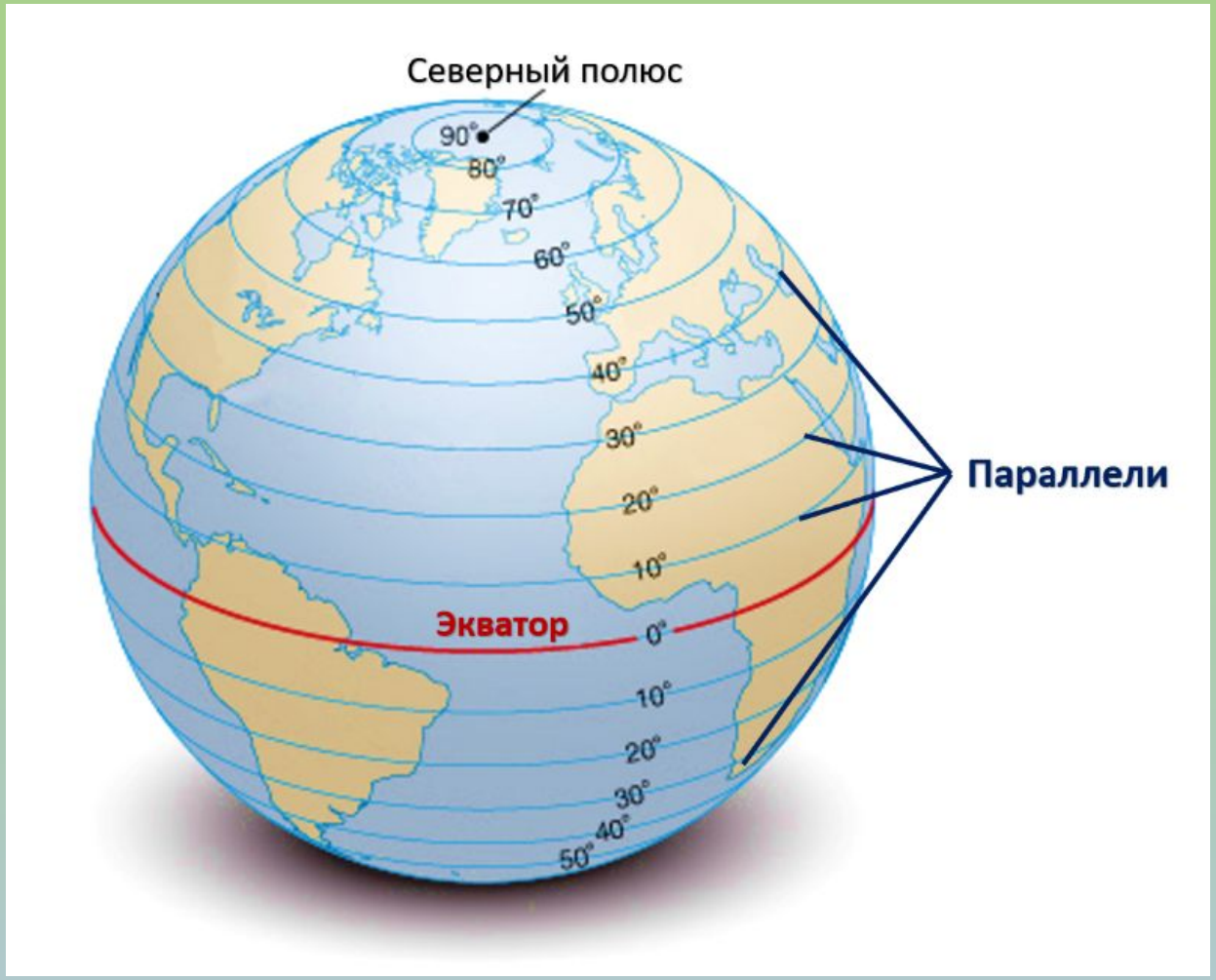

меридианы

параллели

реки

Назад

Ответ

Параллели

Назад

К сожалению, ответ неверный…
Попробуй еще раз.

Назад

Самая длинная параллель.

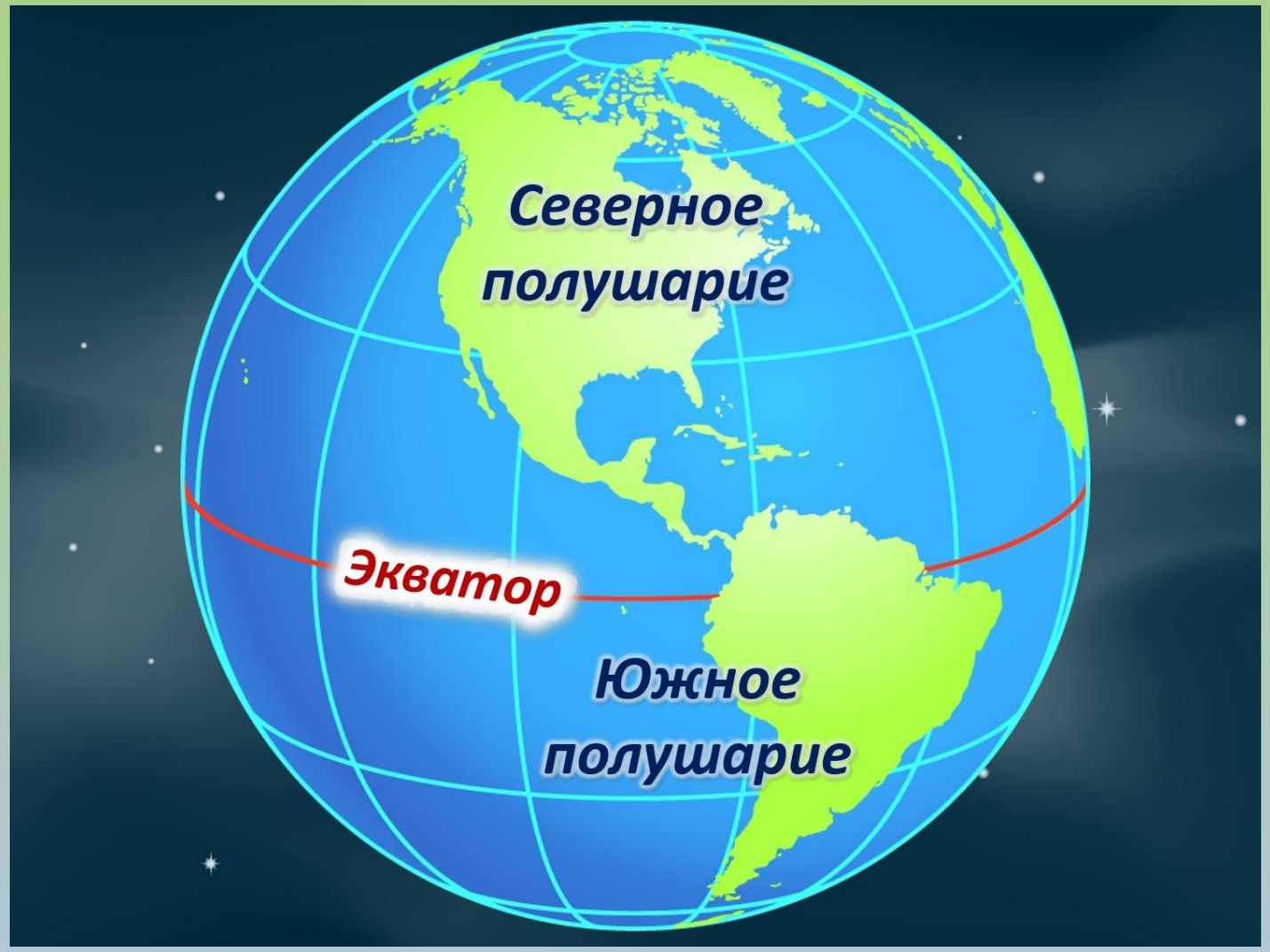

Назад

Ответ

Экватор

Назад

Что такое океаны?

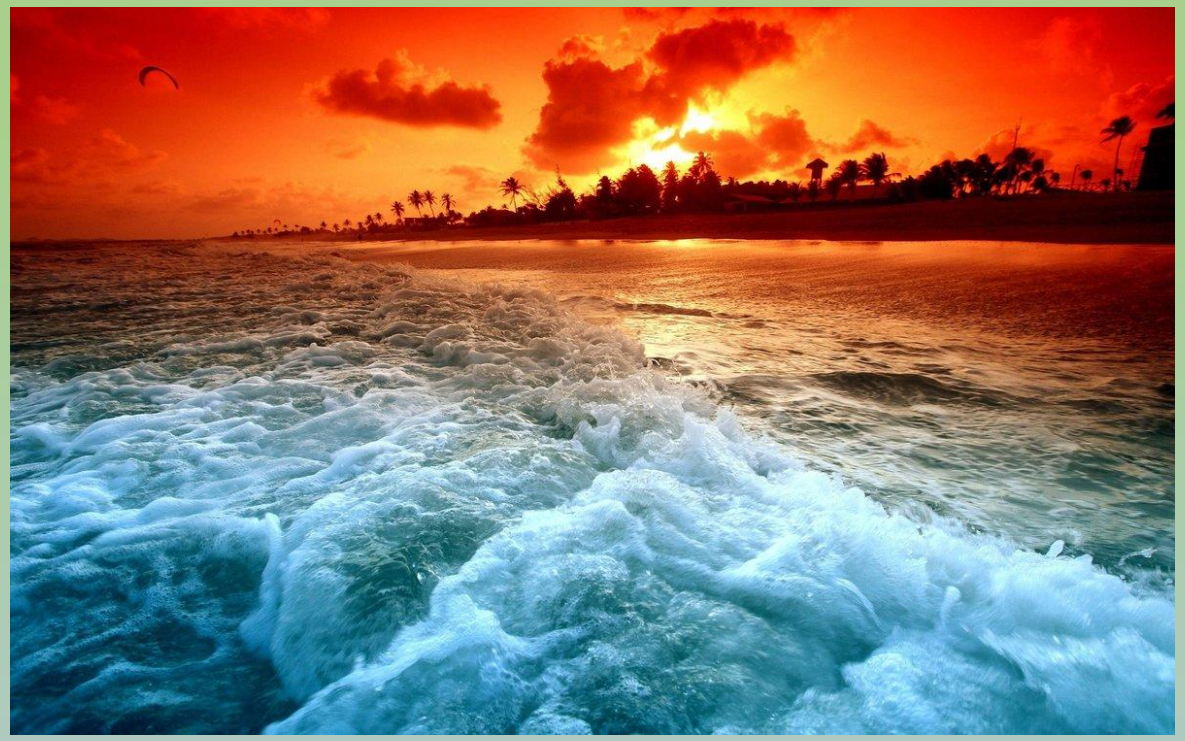

Назад

Ответ

Это огромные водные пространства , окружающие материки и острова.

Назад

Назови 5 океанов нашей планеты.

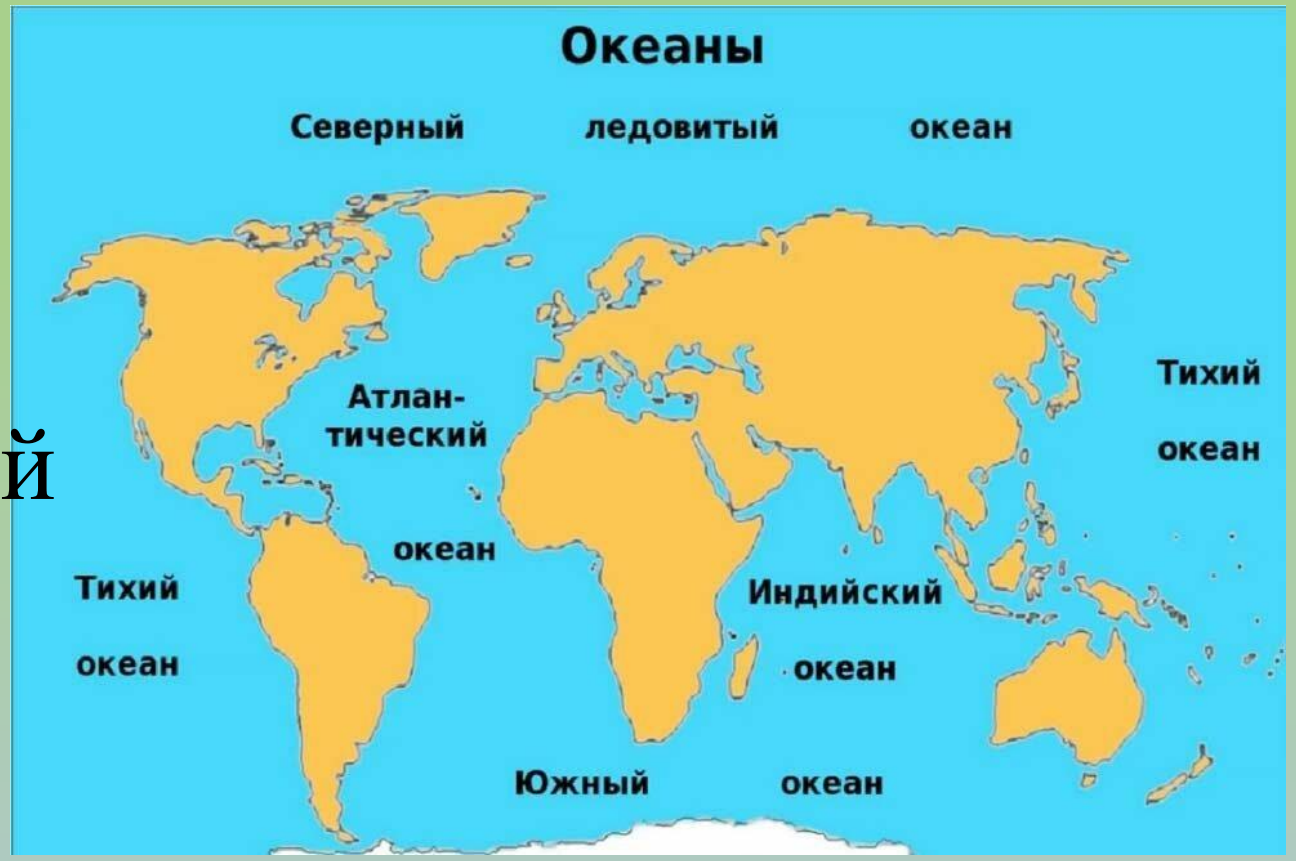

Назад

Ответ

1)Тихий океан, 2) Атлантический океан, 3)Индийский океан, 4) Южный океан, 5)Северный Ледовитый океан.

Назад

Назови 6 материков Земли.

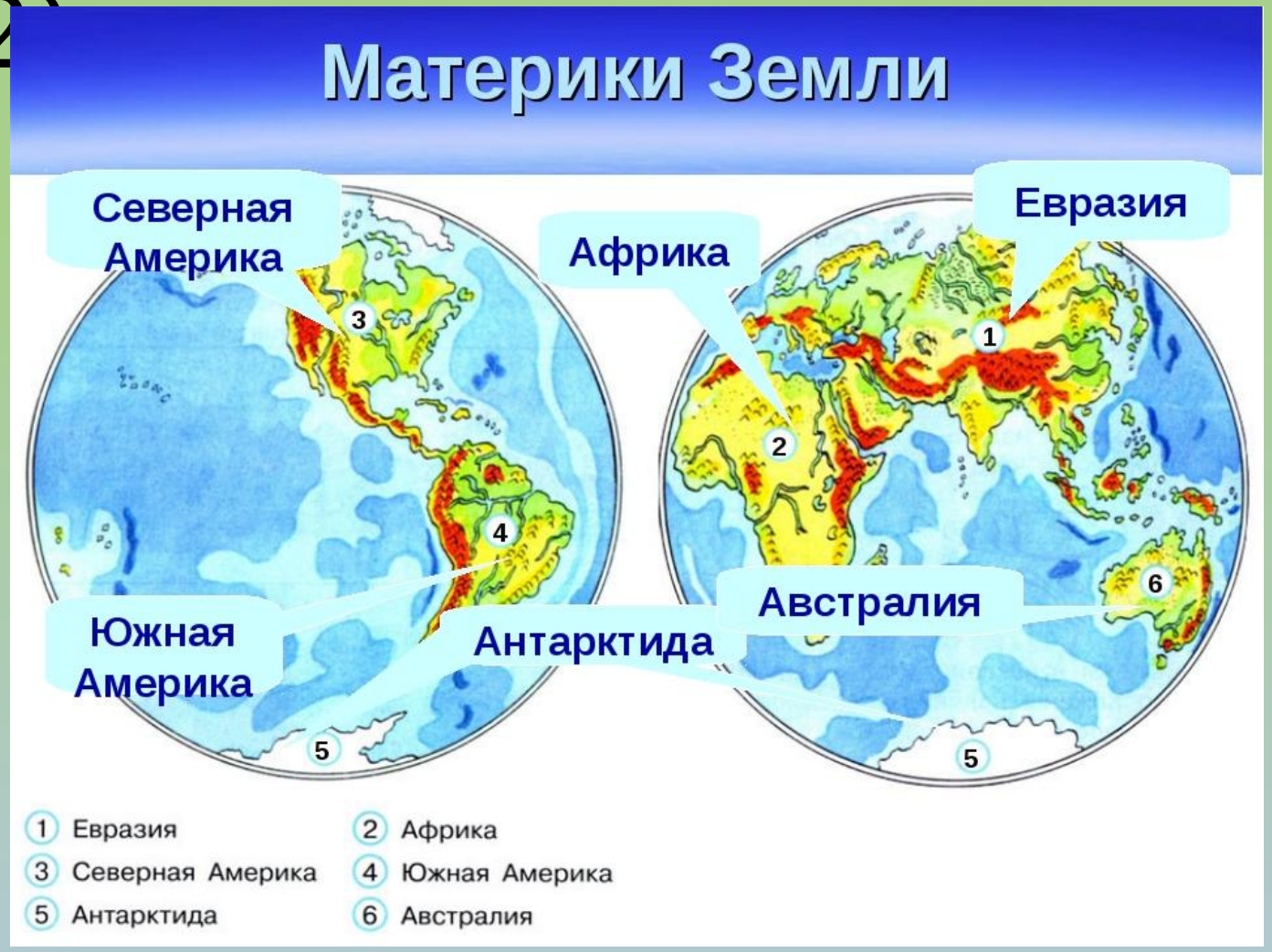

Назад

Ответ

1)Северная Америка, 2) Южная Америка, 3) Австралия,
4)Евразия,
5)Африка,
6)Антарктида.

Назад

Назови самые крупные равнины России.

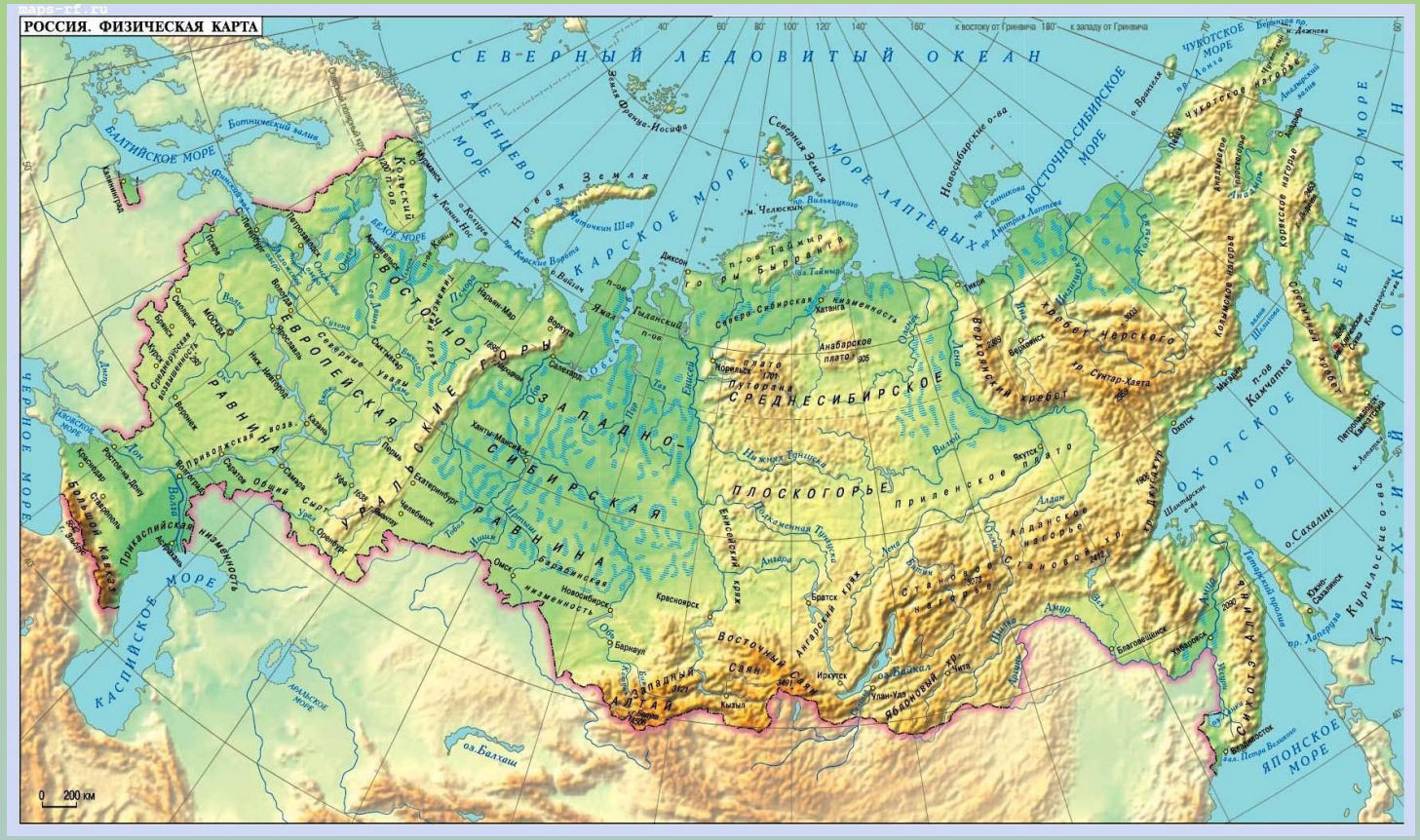

Назад

Ответ

Восточно-Европейская и Западно-Сибирская равнины.

Назад

Какие горы являются самыми высокими в мире?

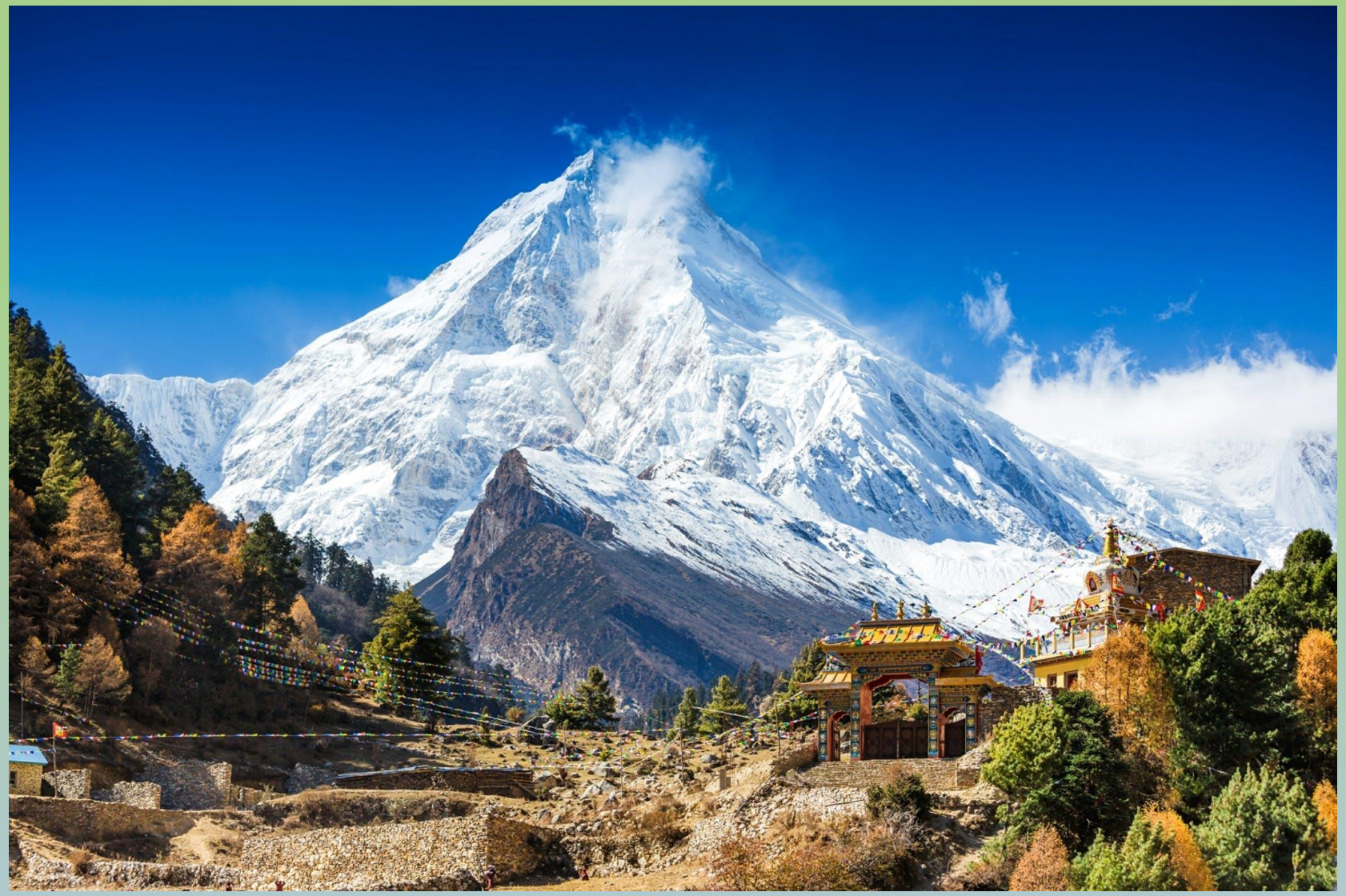

Назад

Ответ

Гималаи

Назад

Молодцы!
Спасибо за игру!

Домашняя работа : с.3-14 повторить, готовиться к тесту.

Все иллюстрации взяты из открытых источников сети Интернет.