Ментальная математика «Расскажи о числах»

Подготовила: учитель начальных классов МБОУ СШ №9
г.Красноуфимска
Пролубщикова Наталья Владимировна

Задание

1.

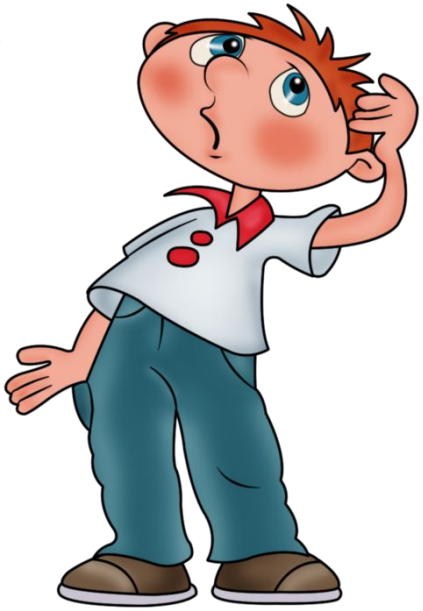

Дополни информацию о каждом числе в таблице.
2. Запиши числа в порядке возрастания.

37	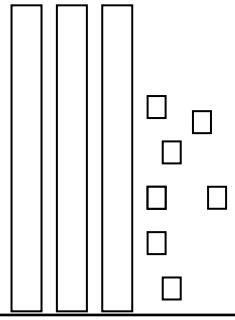	**30 + 7 =37**	**Тридцать семь**
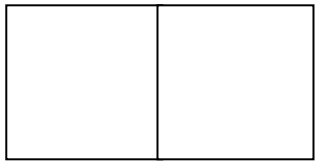		**40 + 5 =45**	
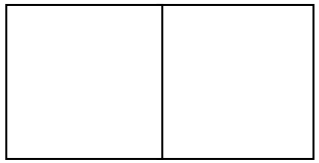	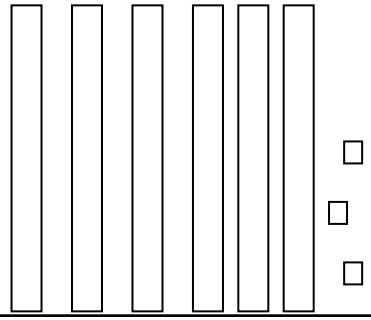		
52			