МАОУ «Вторая Новосибирская гимназия»

Работу выполнила учитель
начальных классов высшей
квалификационной категории
Трифонова Екатерина Андреевна

МАТЕМАТИКА

ЧИСЛО И ЦИФРА 5

- познакомить с образованием числа 5 и цифрой 5;
- формировать умение сравнивать числа 1, 2, 3, 4, 5;
- научить соотносить числа 1, 2, 3, 4, 5 с соответствующим множеством предметов;
- научить писать цифру 5

УСТНЫЙ СЧЁТ

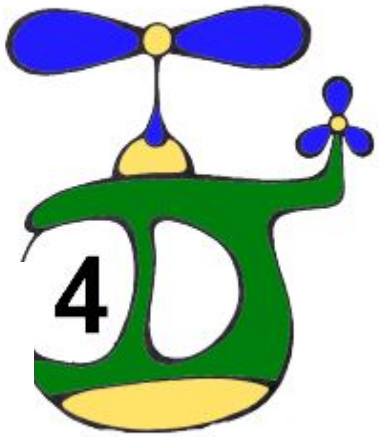

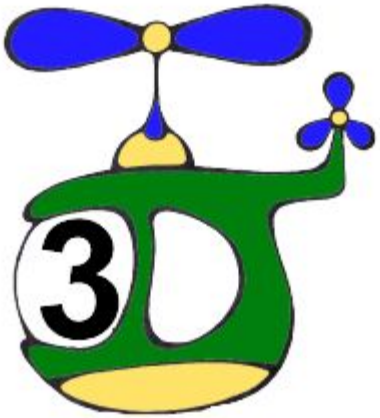

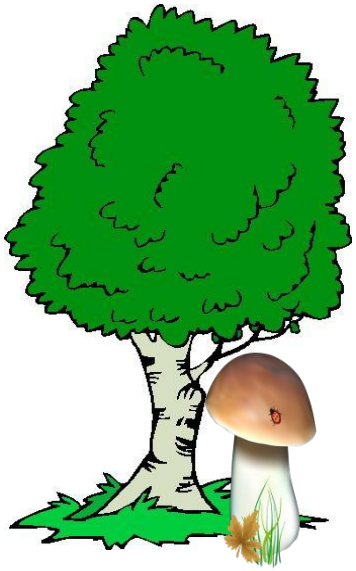

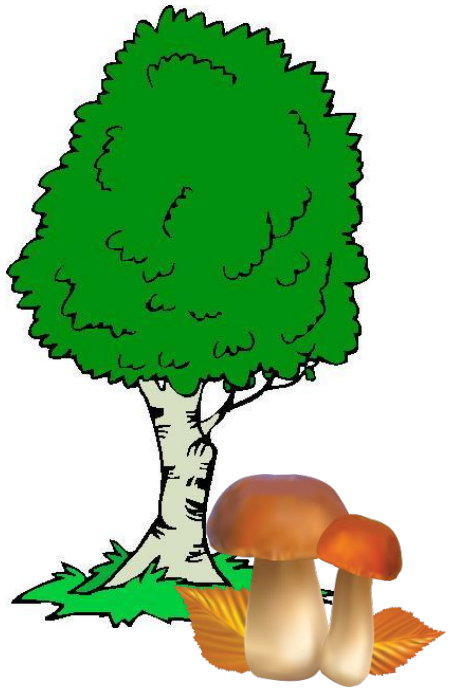

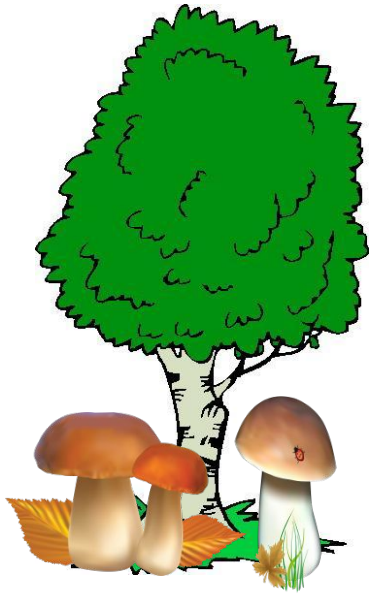

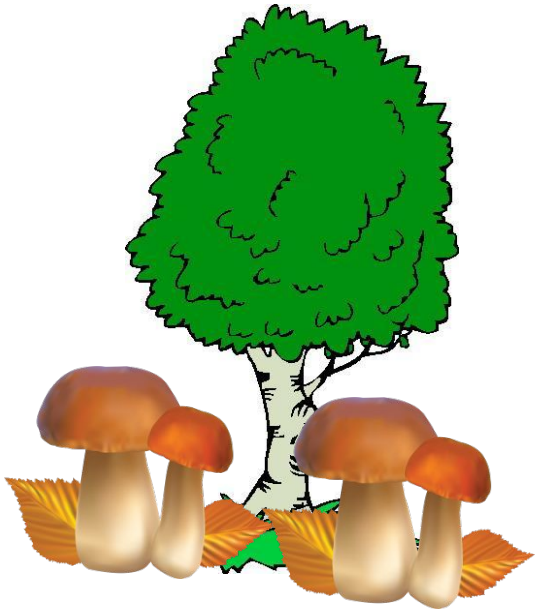

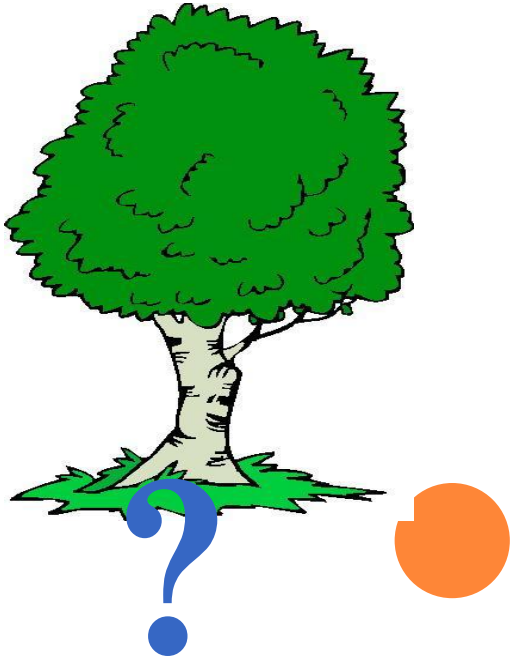

2 + 2=

4 - 1 =

2 + 1 =

3 + 1 =

1 + 2 =

1 + 3 =

Составьте выражение к рисунку

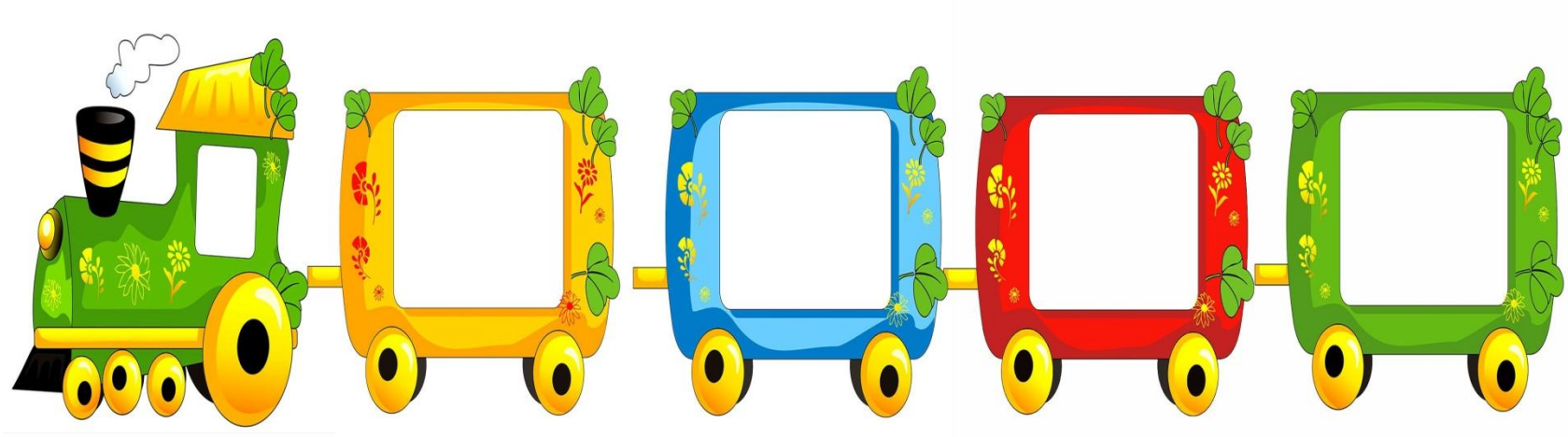

= 4 3 - 2 + 1

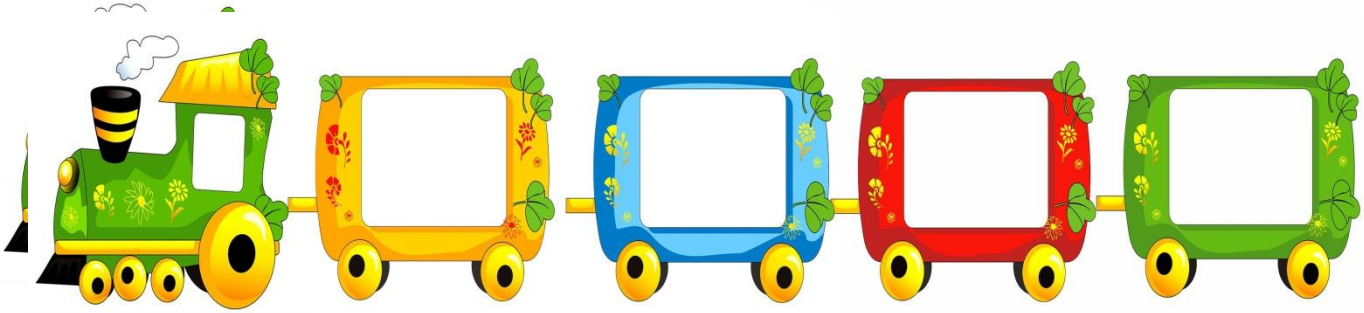

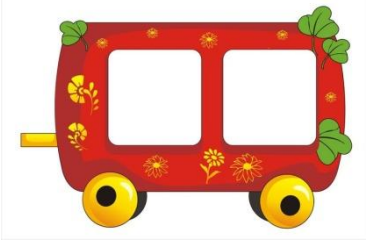

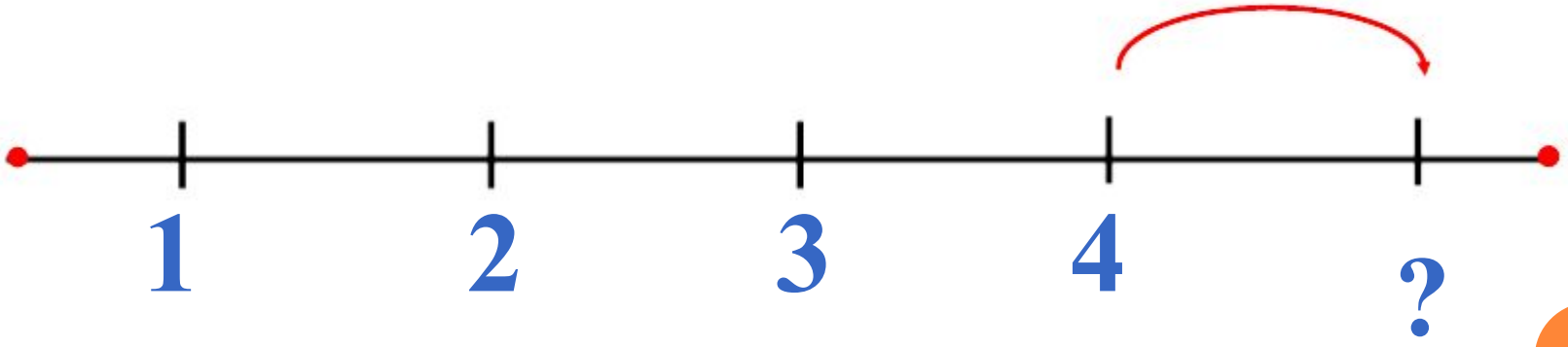

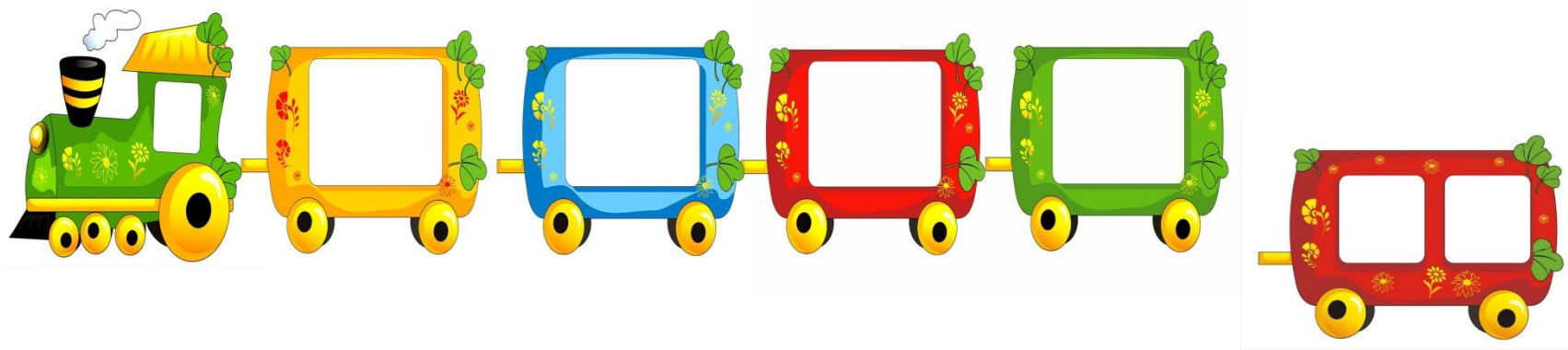

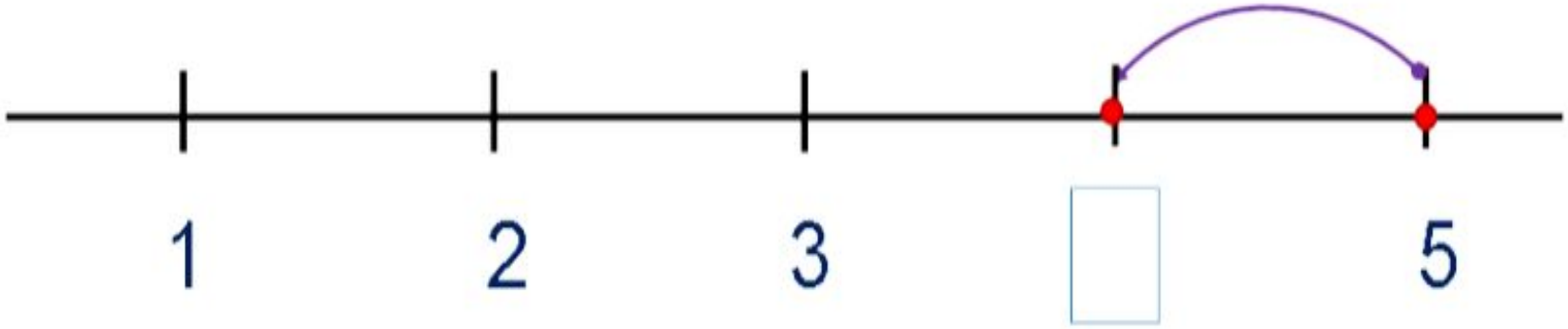

1
2
3
4
?

1
2
3
5

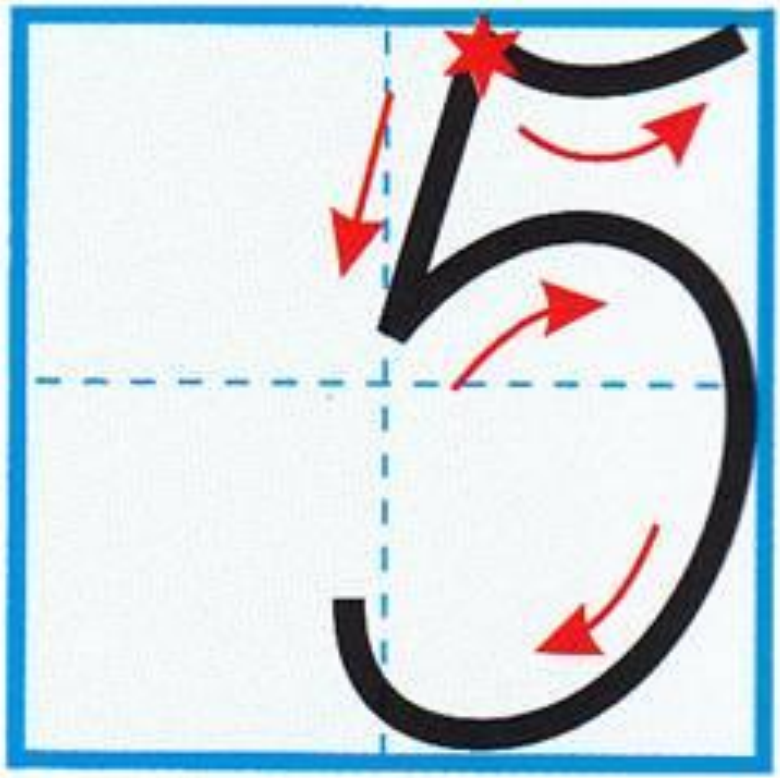

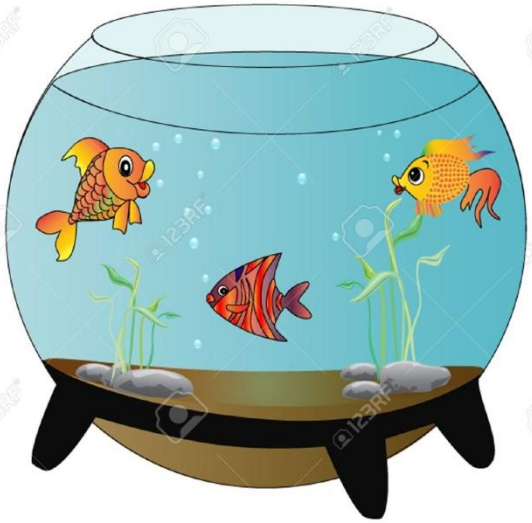

В аквариуме было 3 рыбки. К ним пустили ещё две…

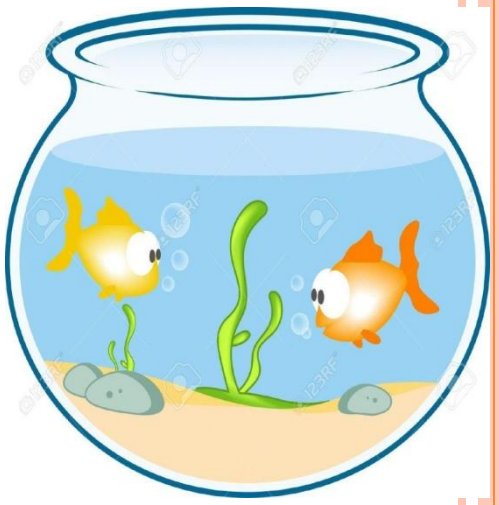

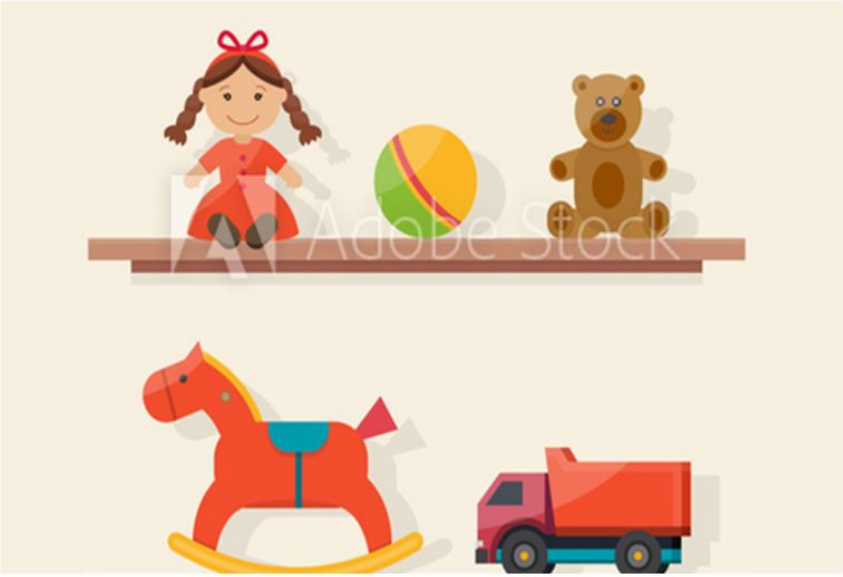

Составьте задачу по картинке