Как вы дужаете, для чего люди изучают Зежлю?

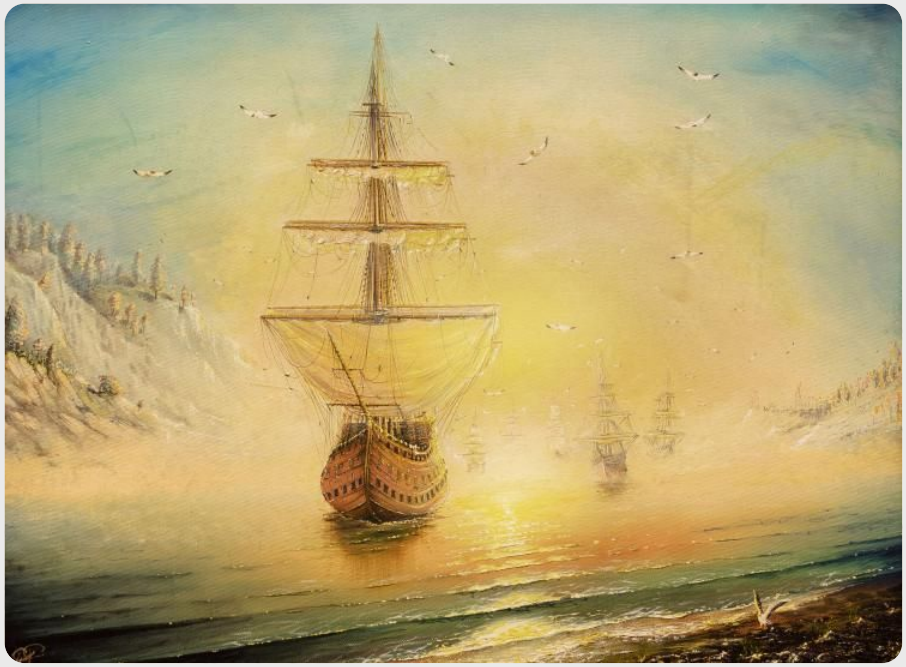

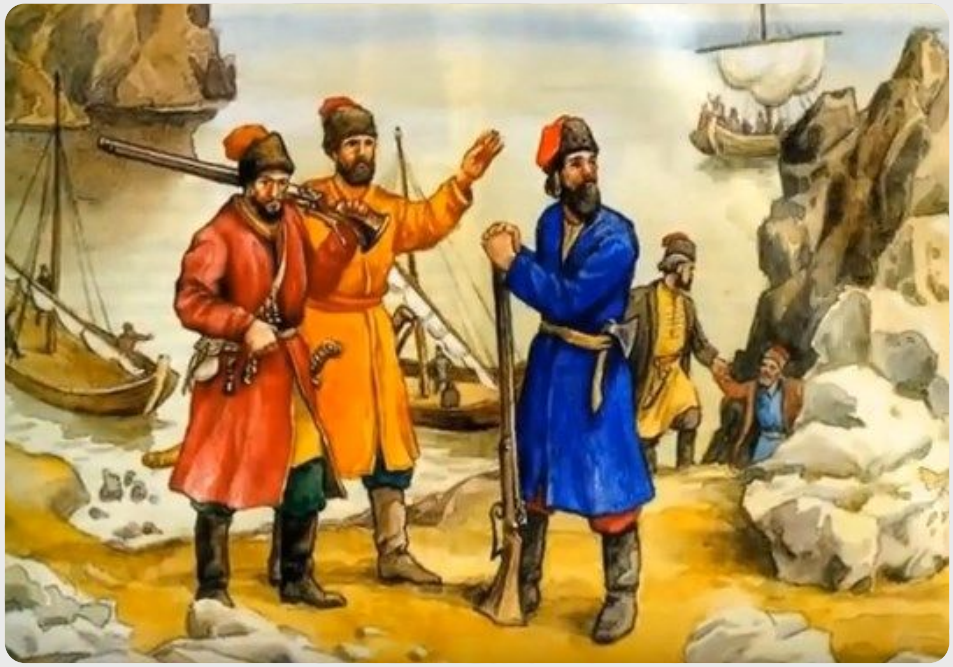

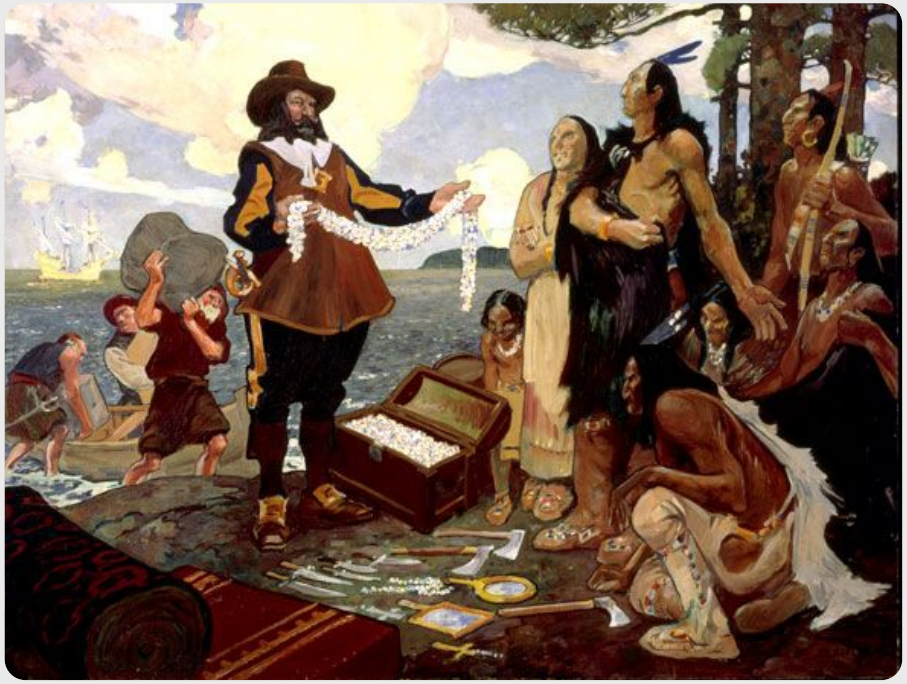

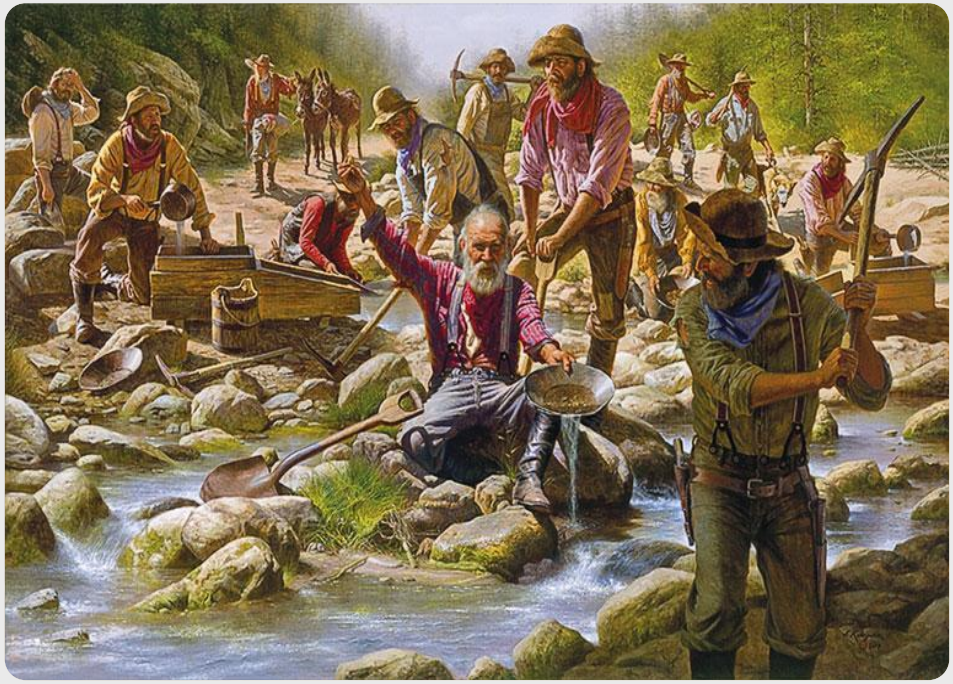

Географические открытия древности и Средневековья.

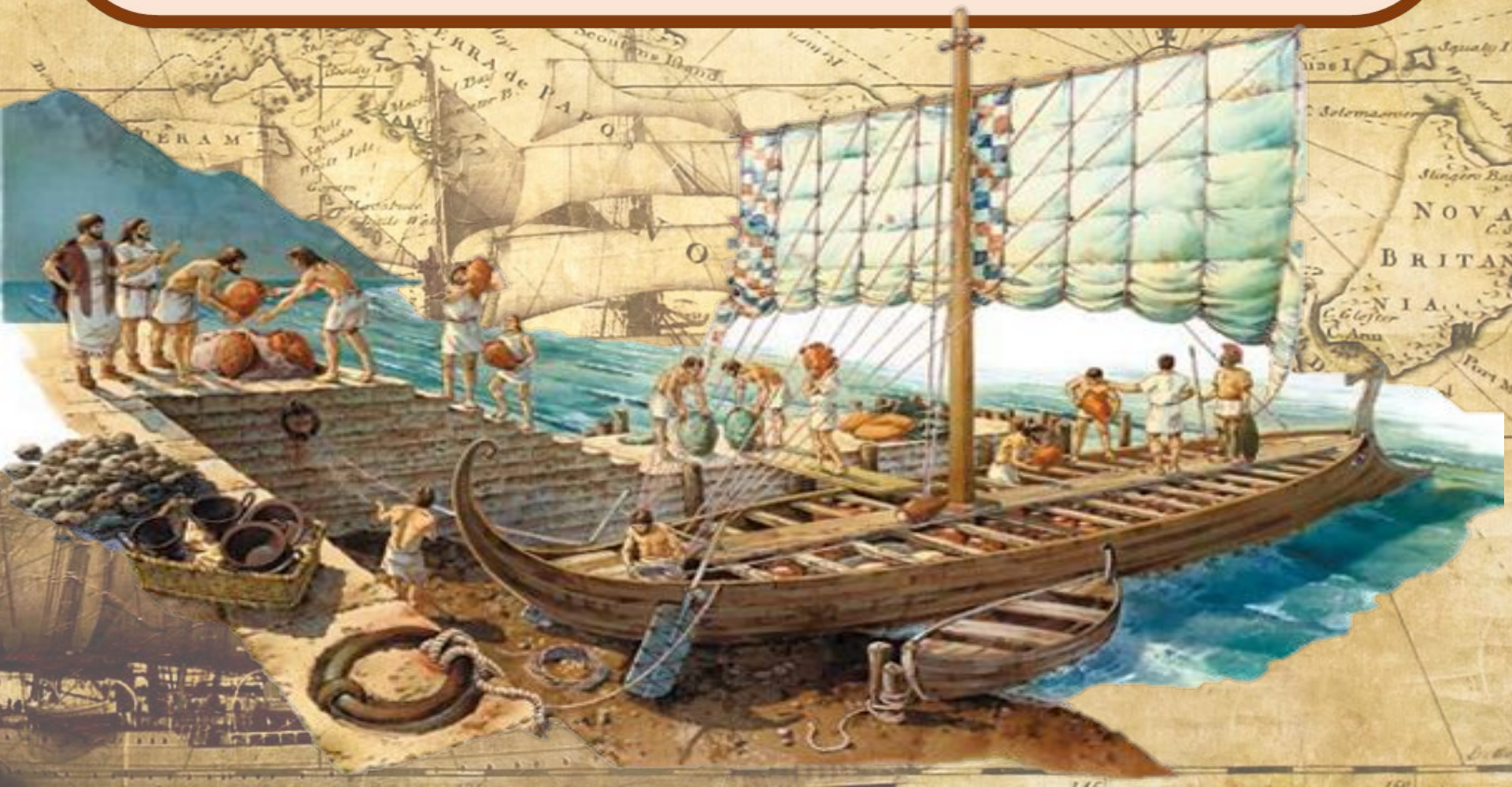

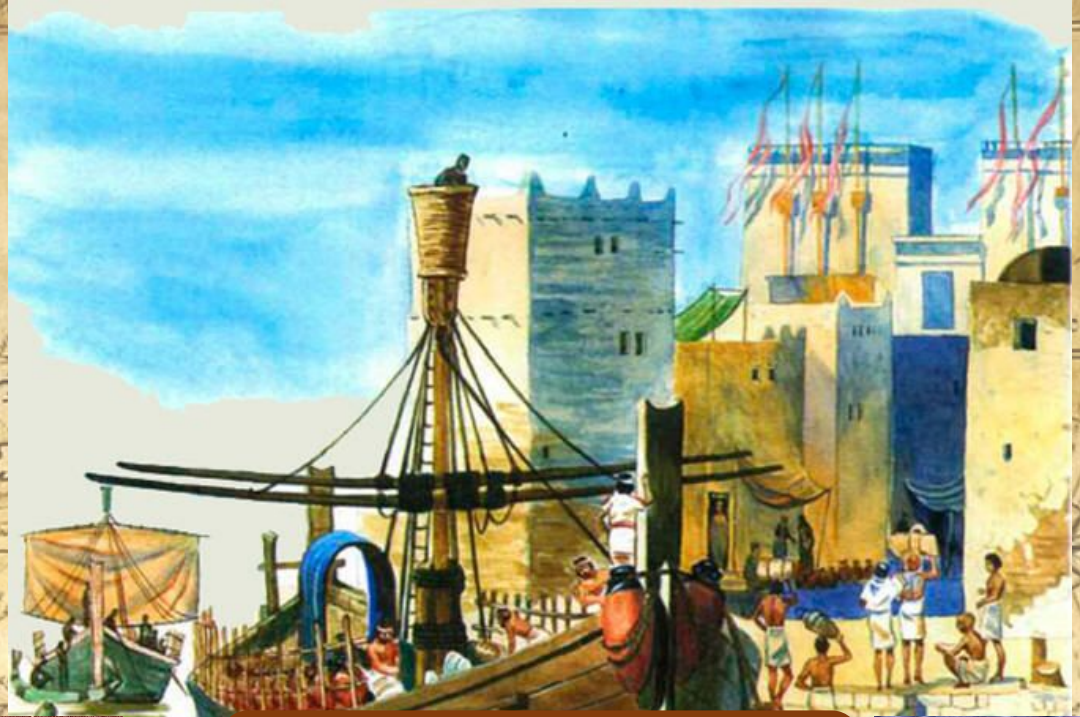

Финикийцы

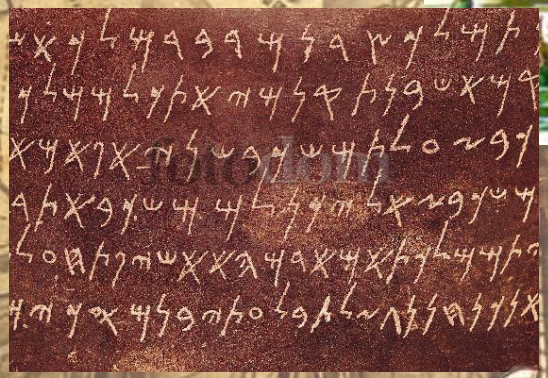

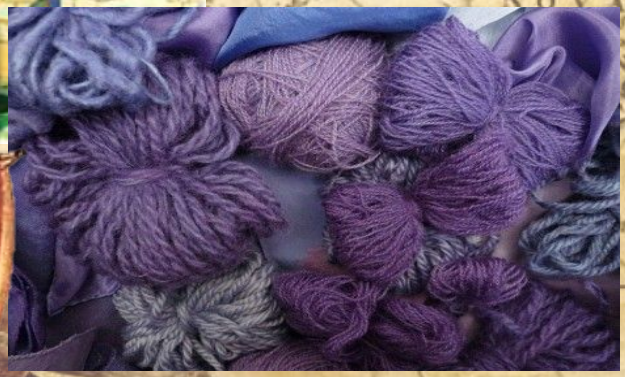

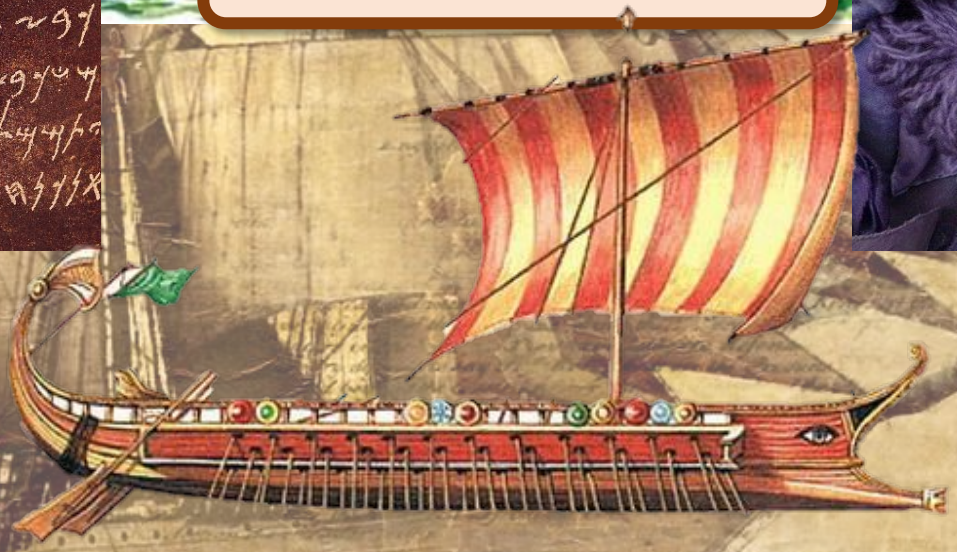

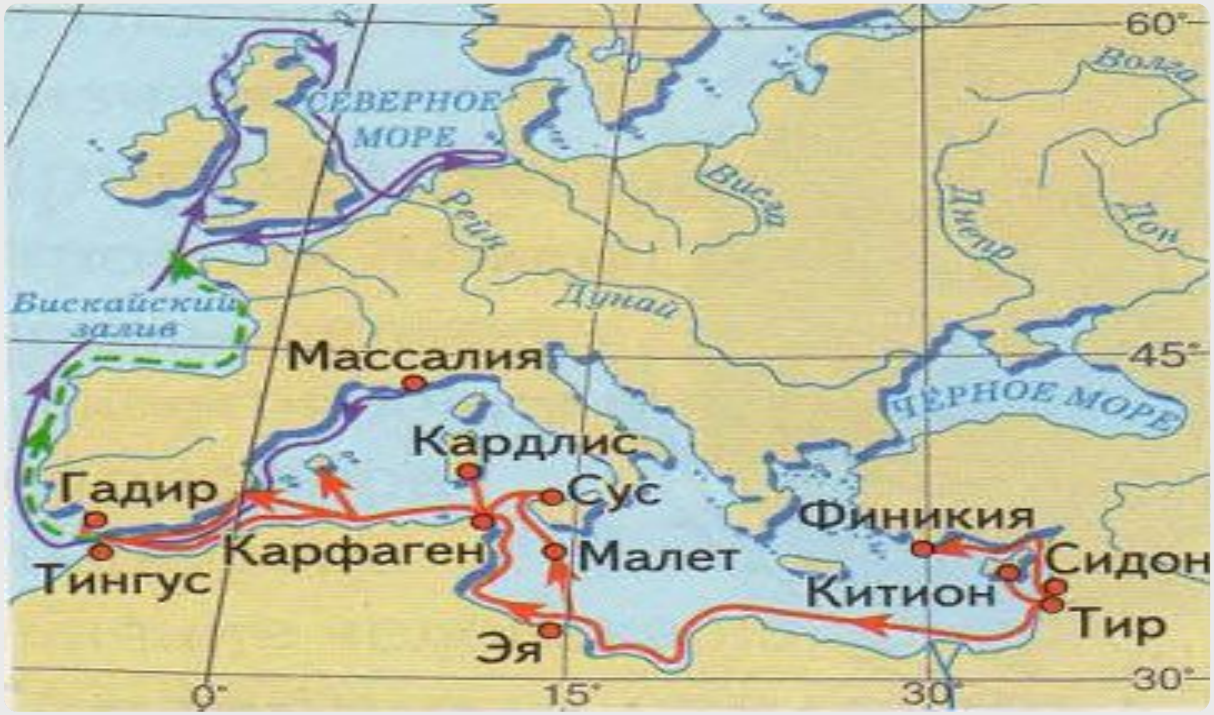

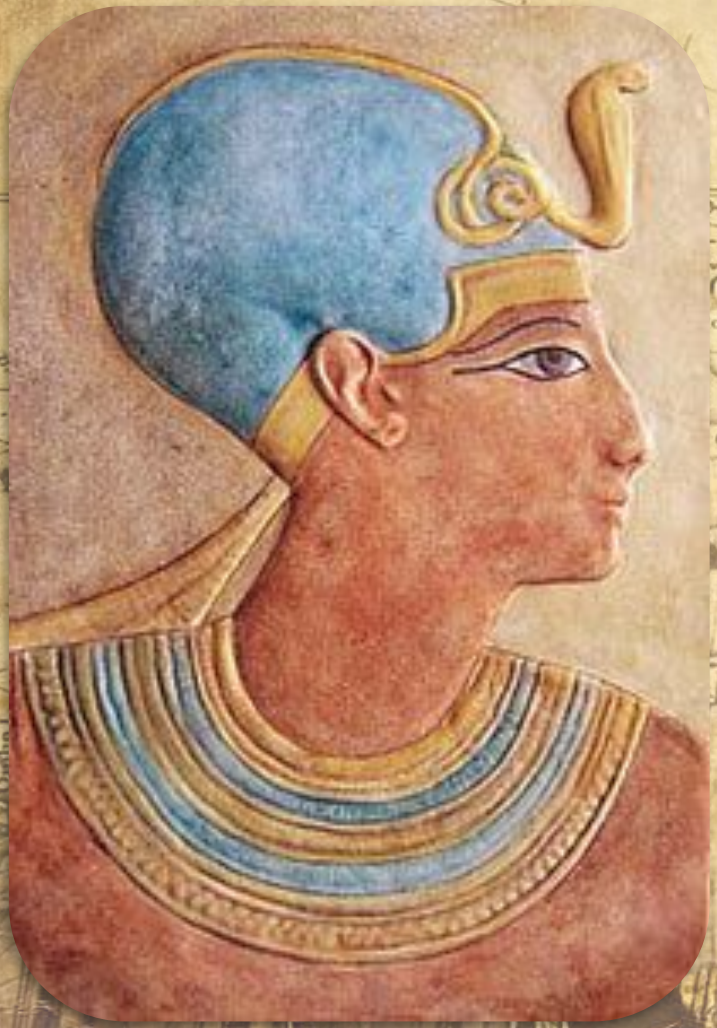

Финикийцы плавали по Средиземному морю, выходили в Атлантический океан, открыли Азорские и Канарские острова.

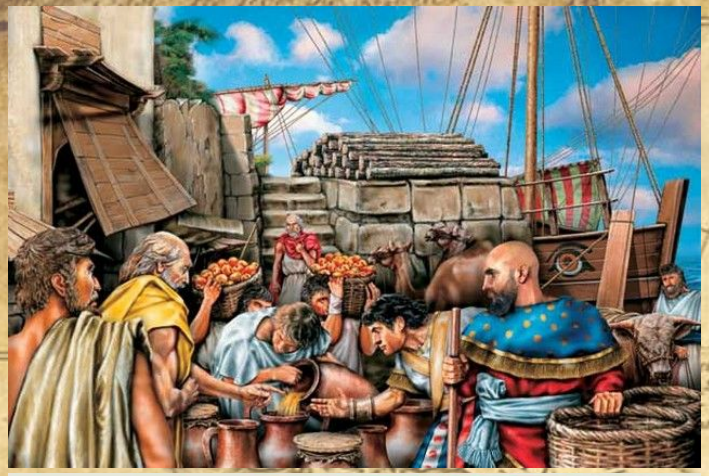

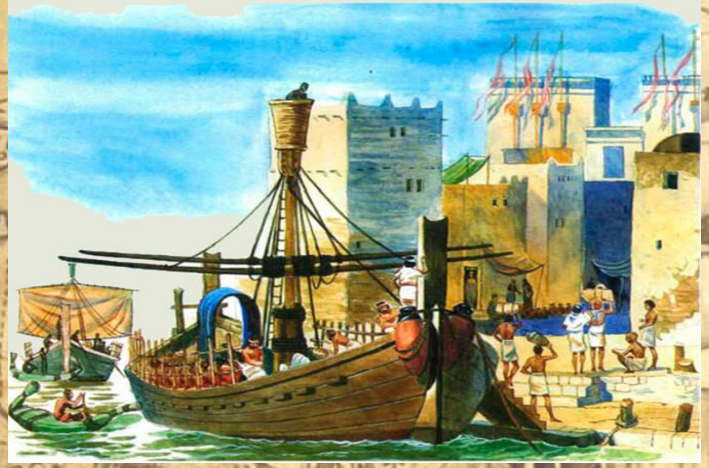

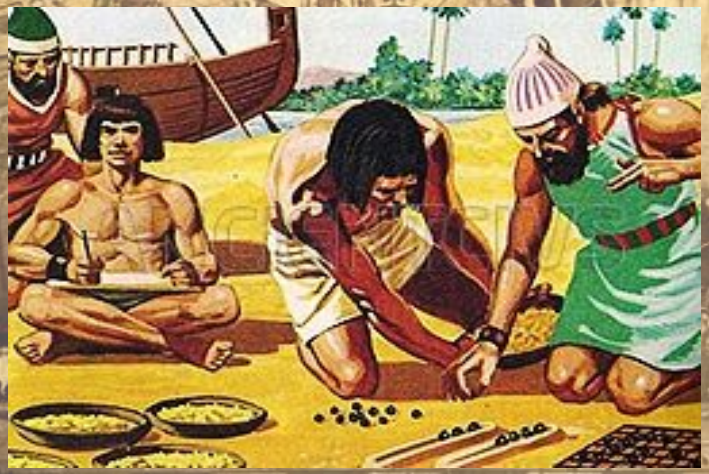

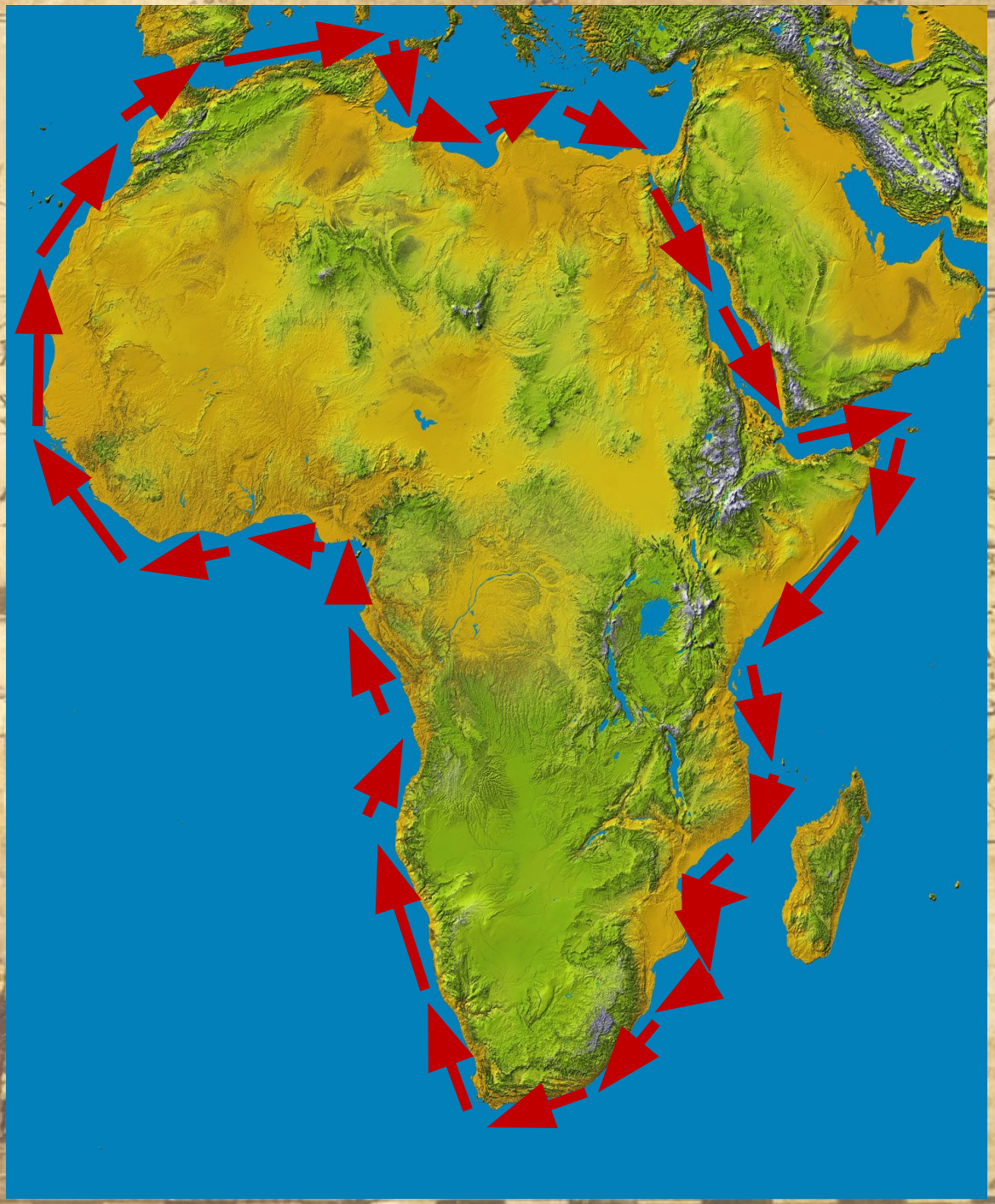

В VI веке до н.э. египетский фараон Нехо II поручил финикийцам выяснить велика ли страна Ливия.

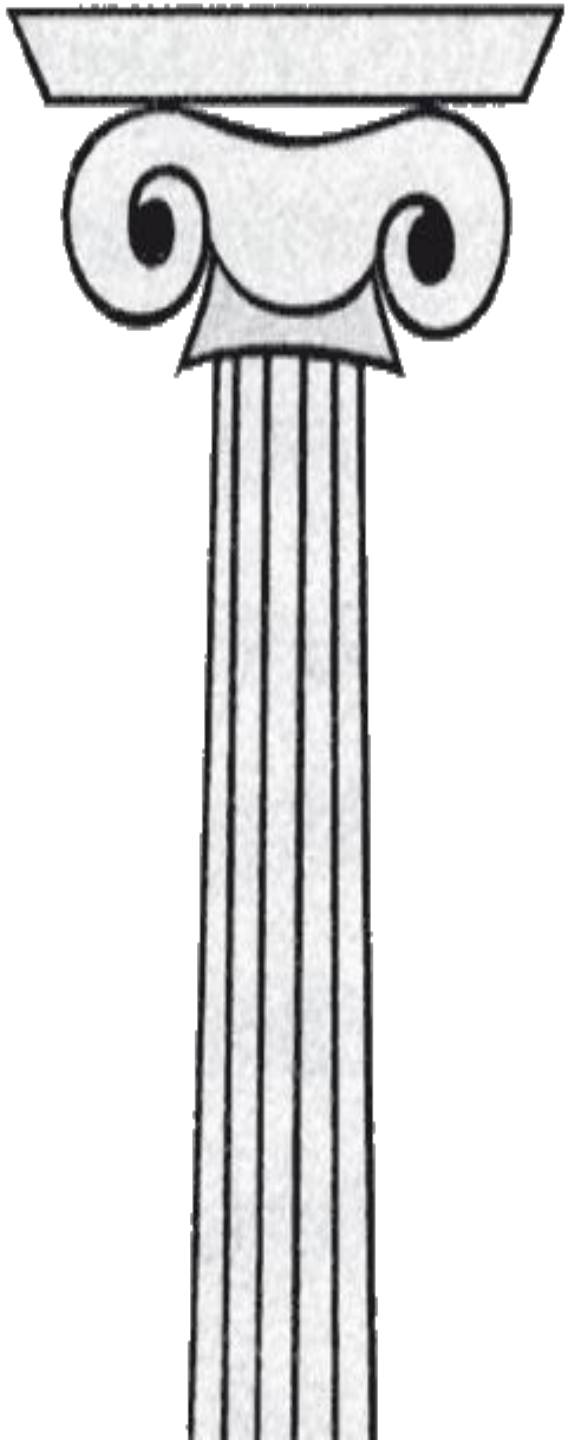

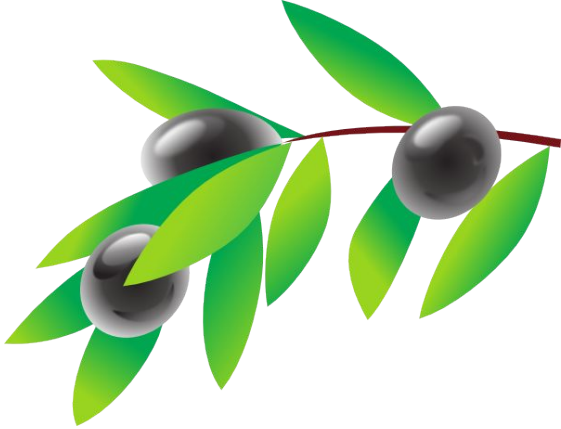

Тр гд длсь птшств фнкйцв вкрг Лв. Т птшств пкзл, чт фрк чнь бльш, с всх стрн кржн мрм

Древняя Греция

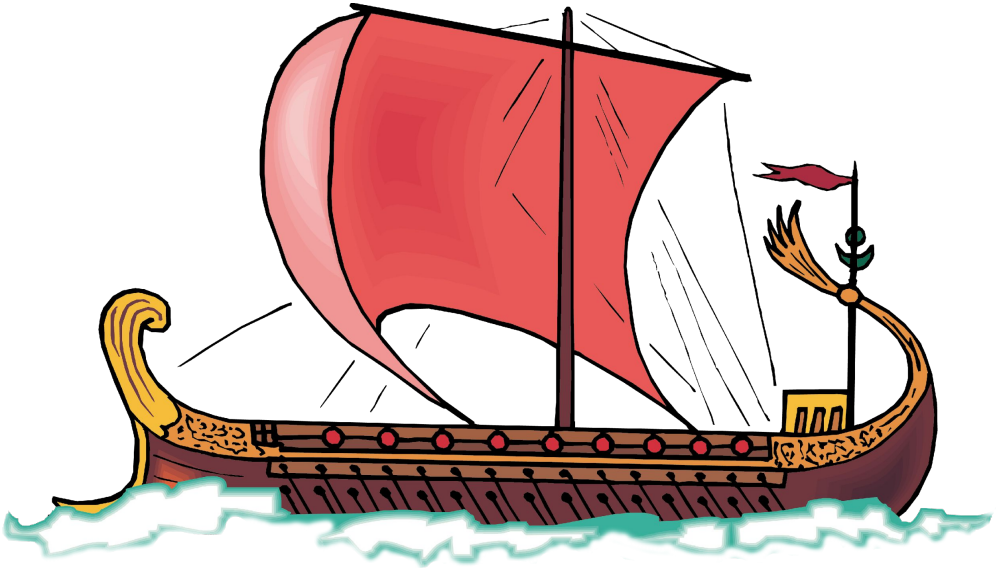

Прочитайте о великих путешественниках древности в учебнике на странице 28.

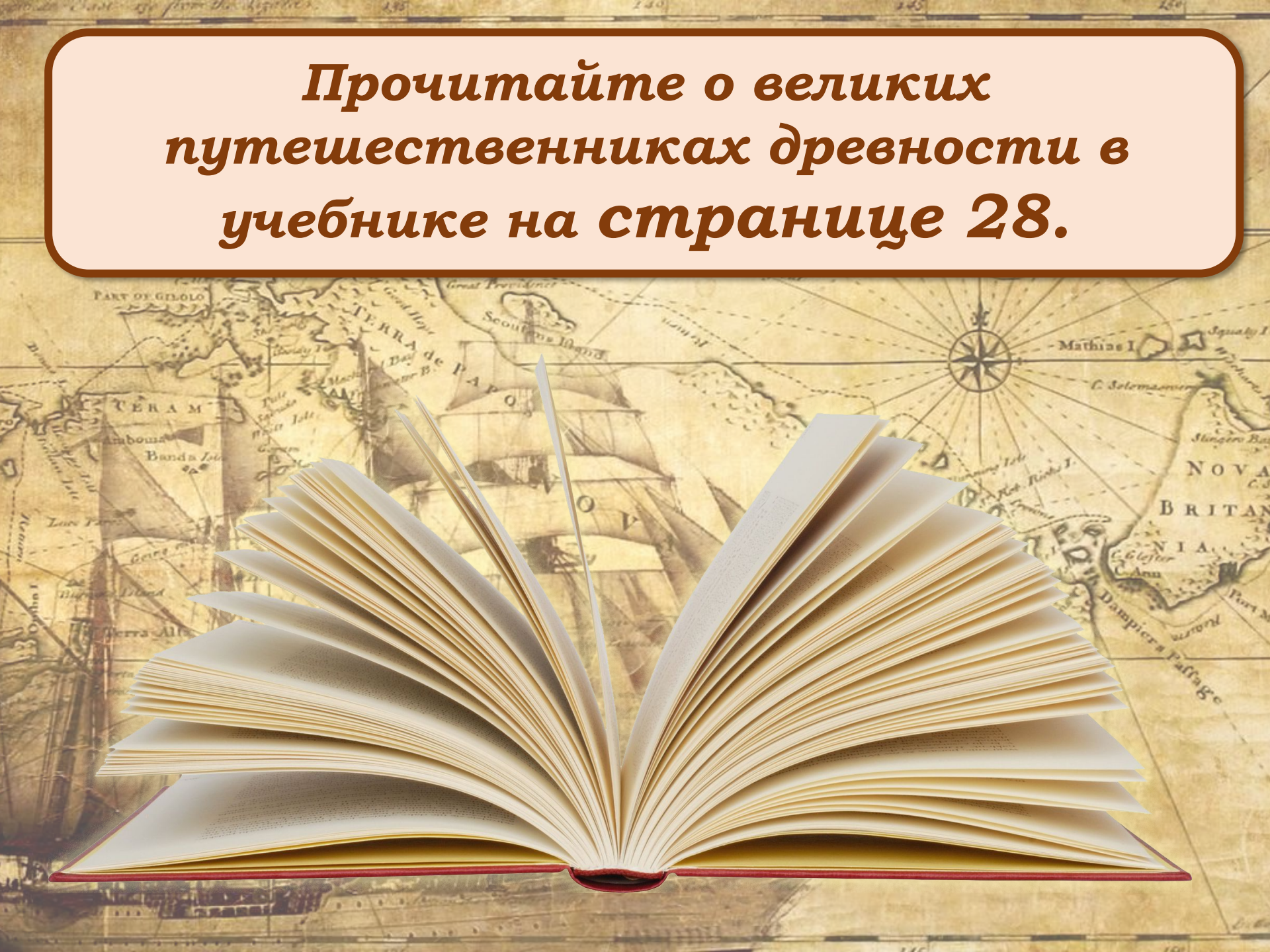

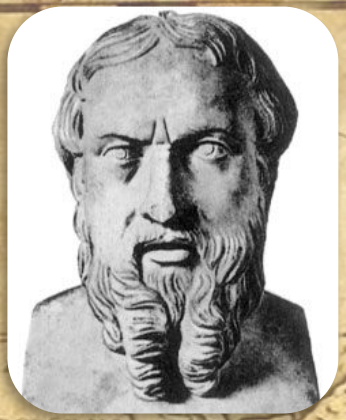

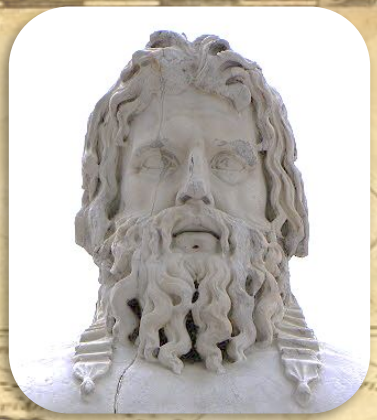

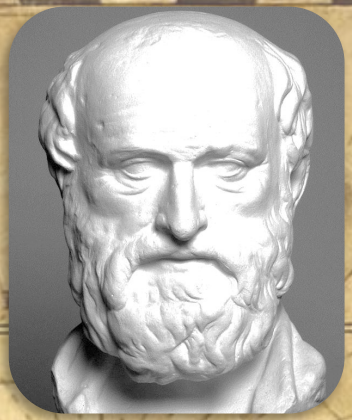

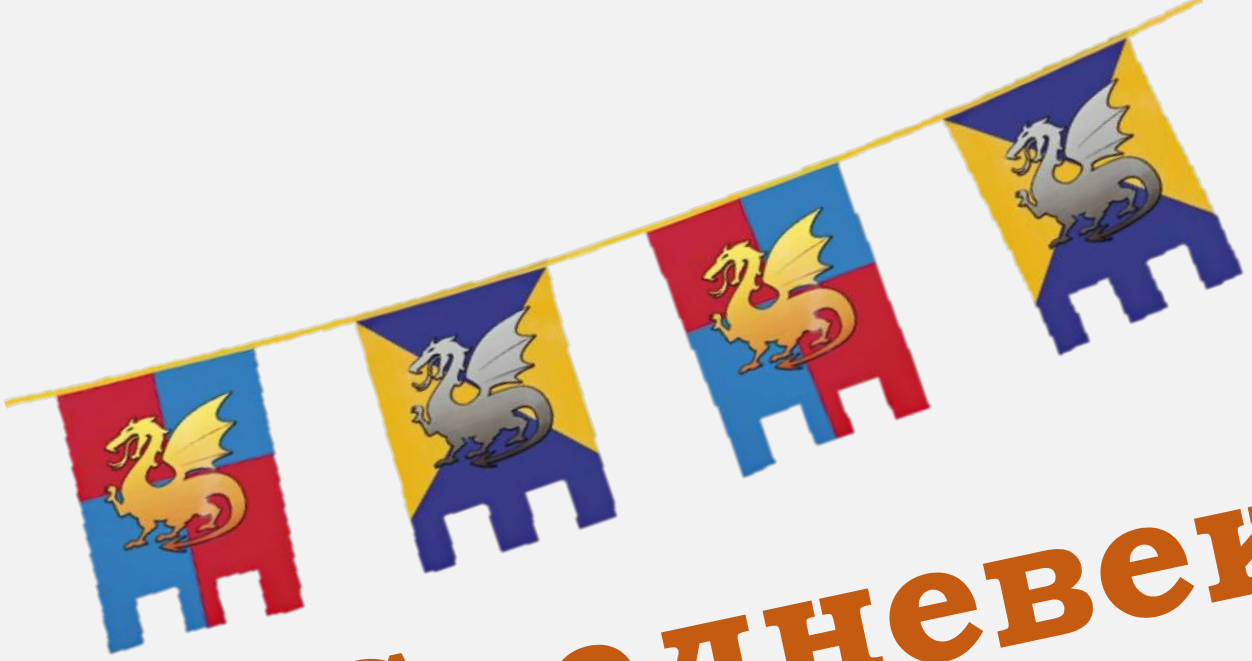

Средневековье

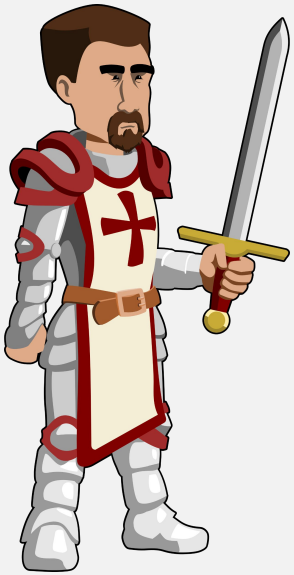

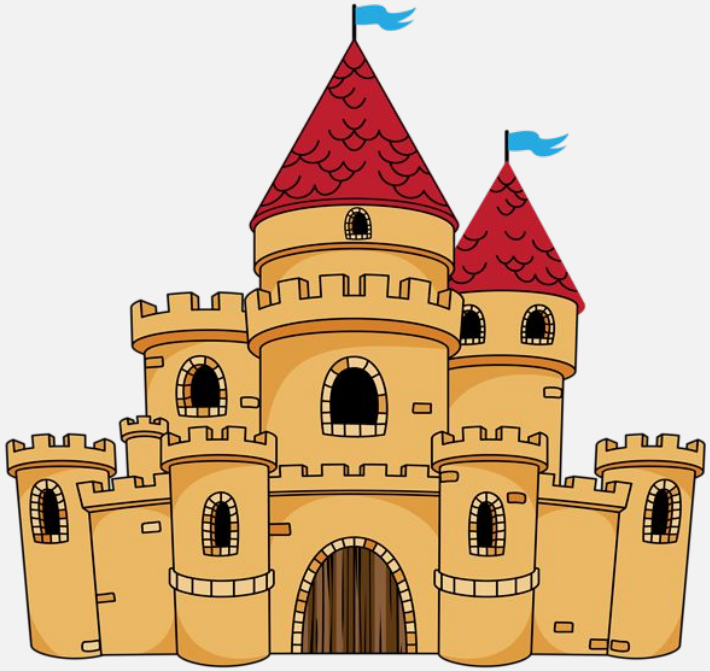

Марко Поло

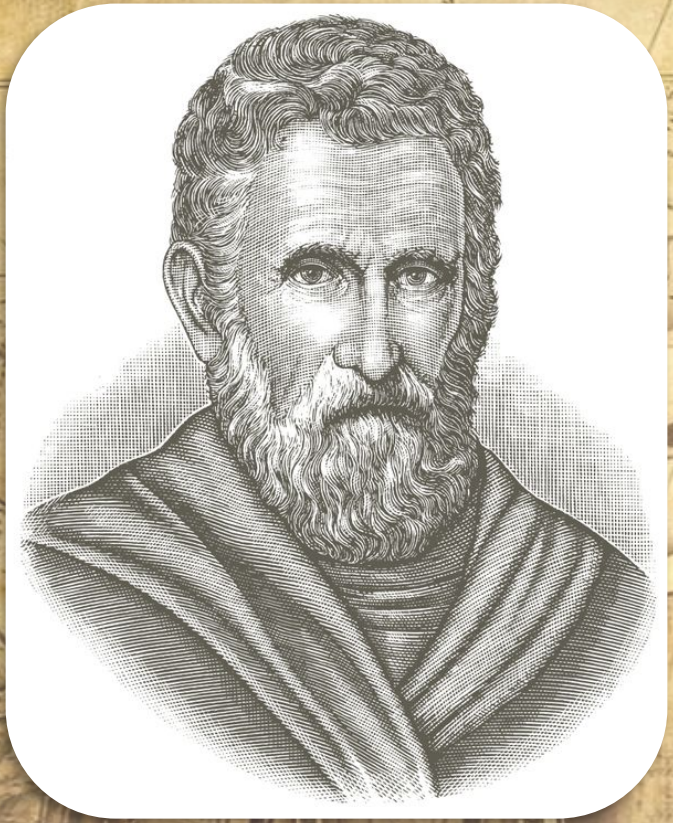

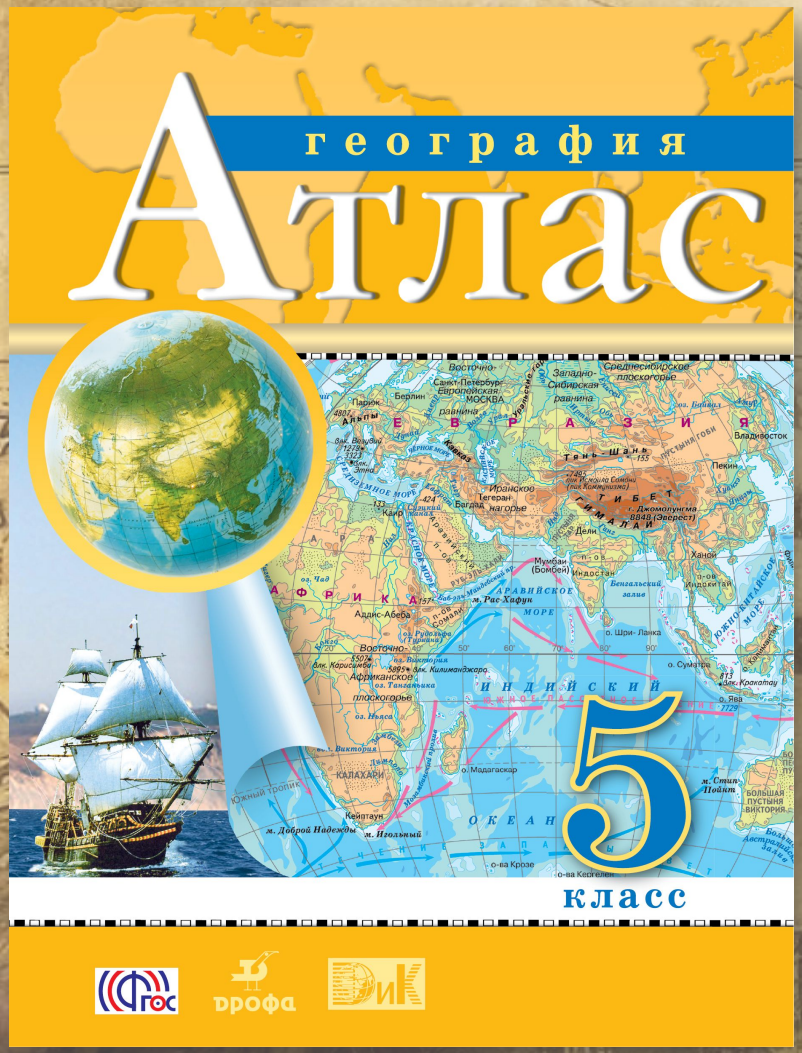

В 1271 году отправился на Восток. 22 года провел в странствиях и, вернувшись на родину, описал особенности климата, обычаи, архитектуру городов востока.

По атласу проследите маршрут Марко Поло.

С какого города он начал свое путешествие?

В каких городах Востока он побывал?

Бартоломео Диаш

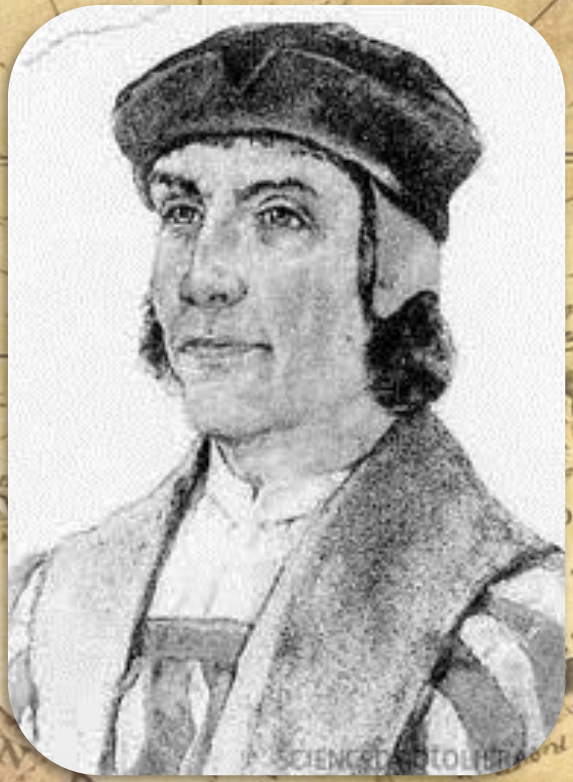

В 1487 году экспедиция под руководством Бартоломео Диаша достигла южной точки Африки, которая была названа мысом Бурь.

Как этот мыс называется сейчас?

Васко да Гама

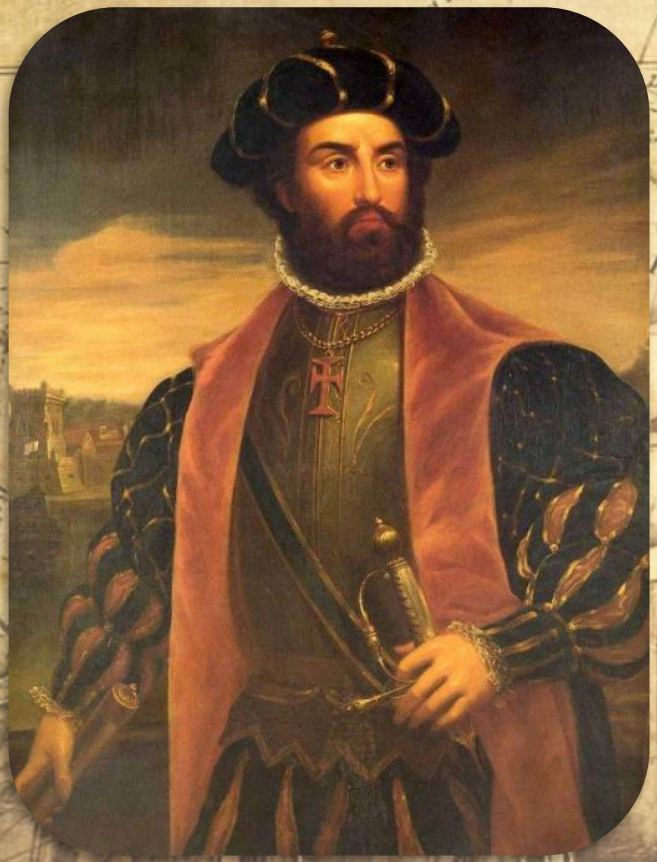

В 1498 году, обогнув Африку, доплыл до Индии. Открыл первый морской путь в Индию.

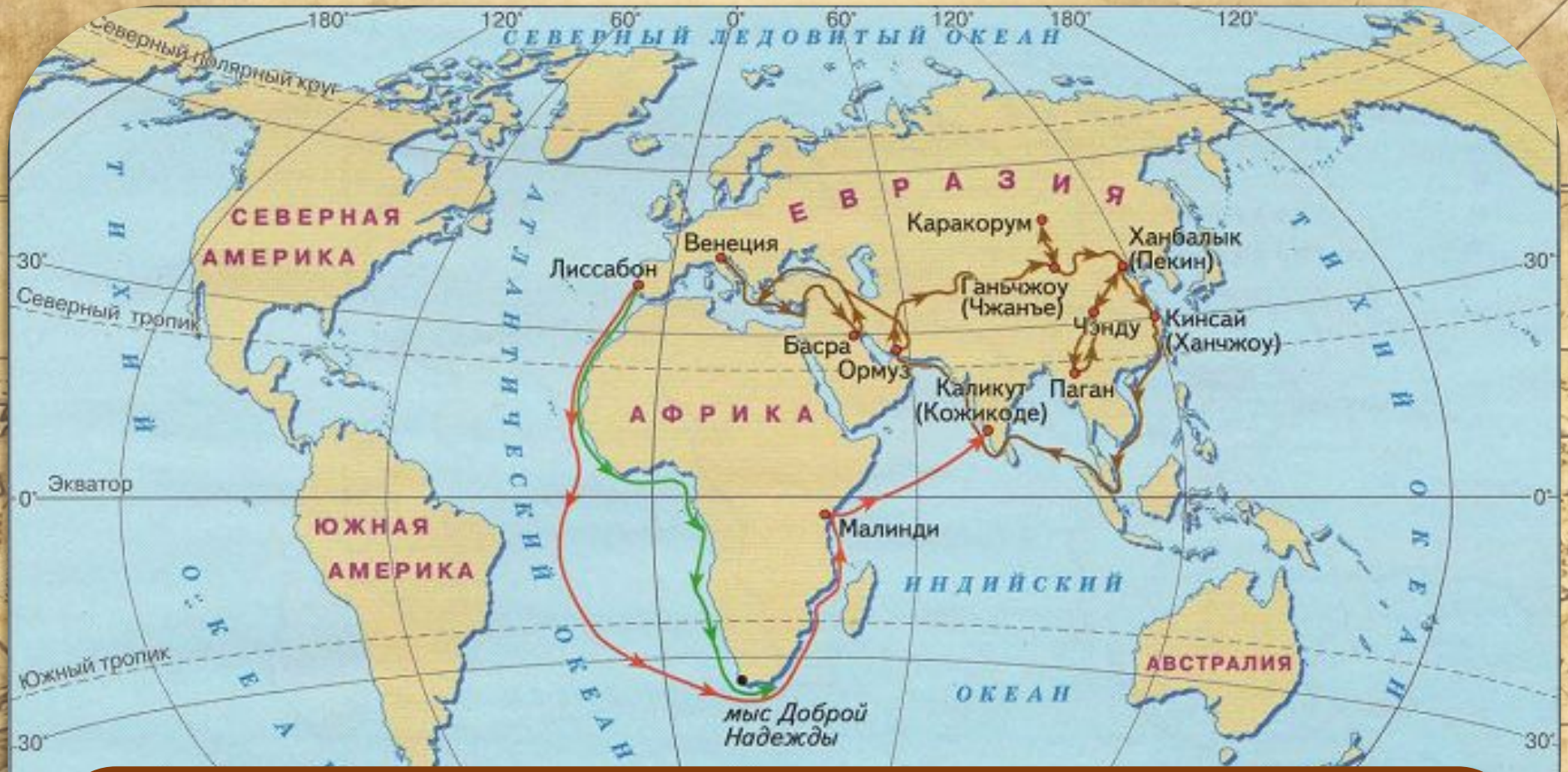

Как вы думаете, повлияло ли открытие, сделанное Бартоломео Диашом, на путешествие Васко да Гамы?

Домашнее задание

Стр. 27-29 *(пересказ)*

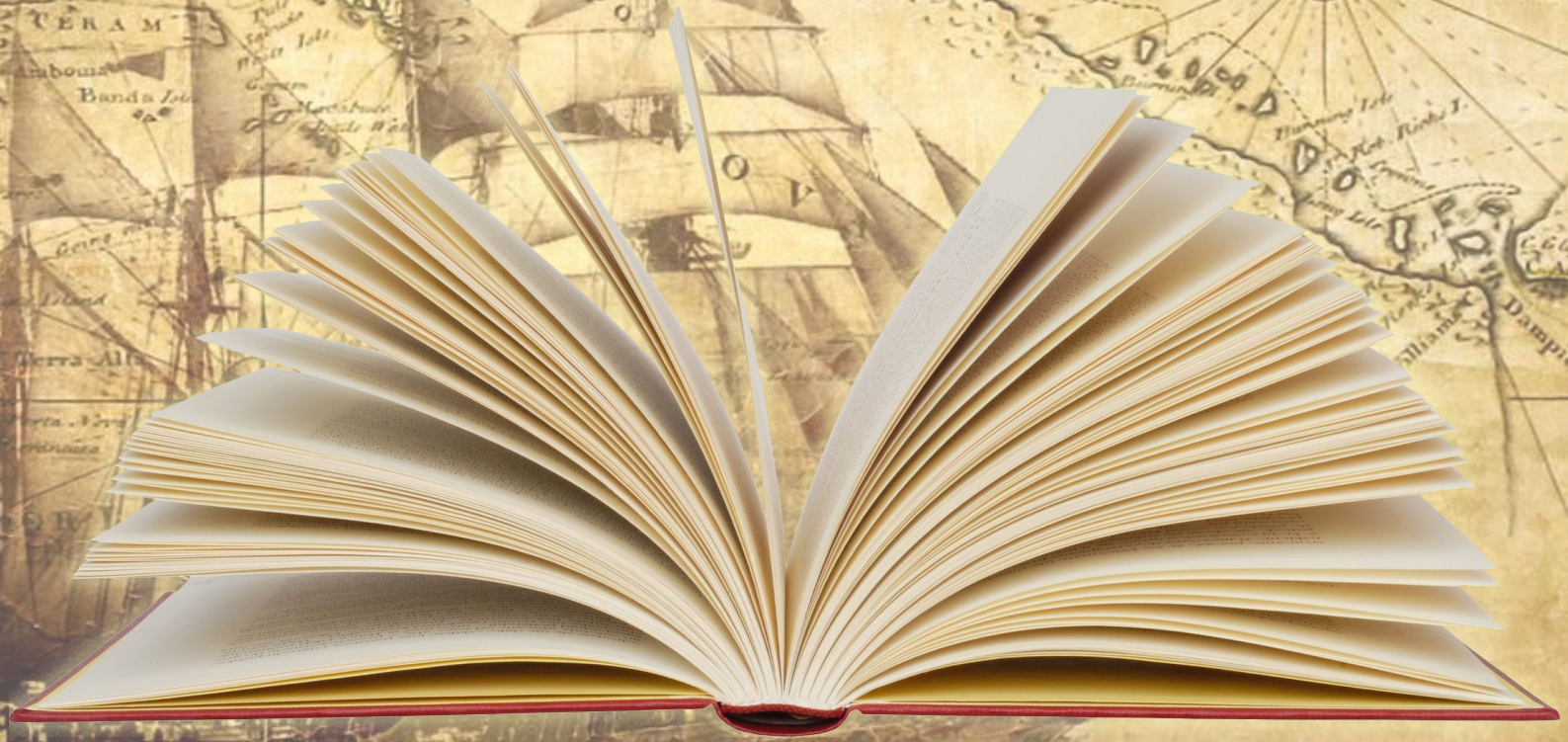

Задание «Подумайте» **(стр.29)**