Урок математики в 3 классе

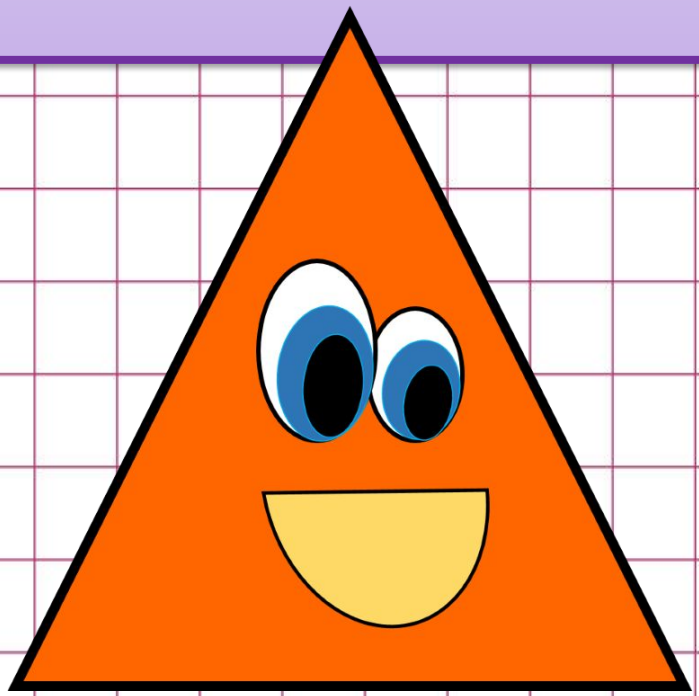

Девиз урока

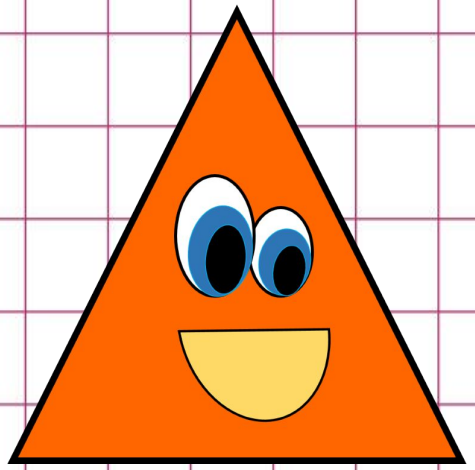

Дорогу осилит идущий, а математику - мыслящий

Что такое периметр?

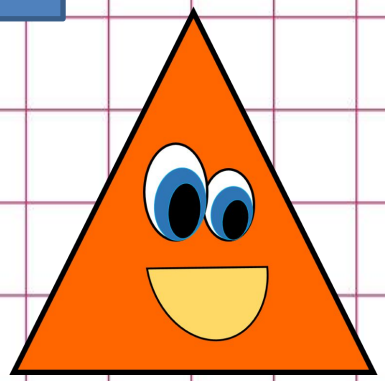

Это сумма длин всех сторон

Как найти площадь?

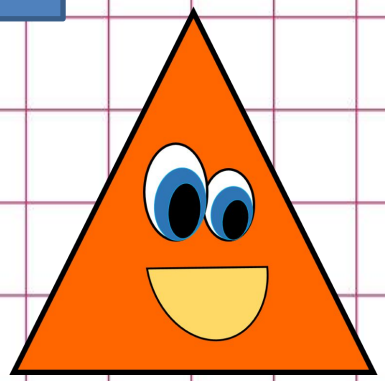

нужно длину умножить на ширину

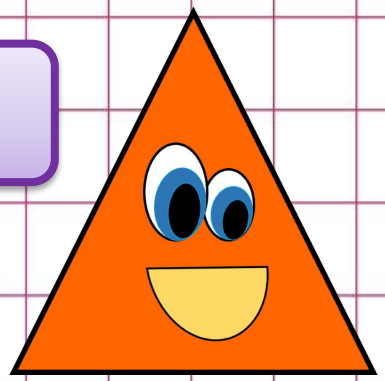

??????

Вычисли периметр и площадь прямоугольника со сторонами 4 м и 6 м

4 х 6 = 24 кв.м

(4 + 6) х 2 = 20 м

??????

Вычисли периметр и площадь прямоугольника со сторонами 3 см и 5 см

3 х 5 = 15 кв.см

(3 + 5) х 2 = 16 см

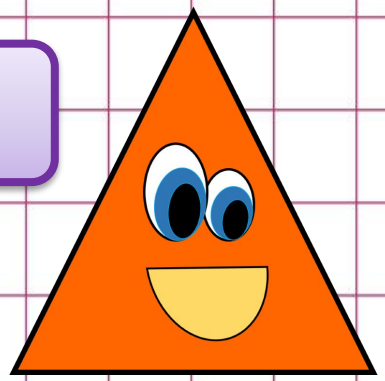

??????

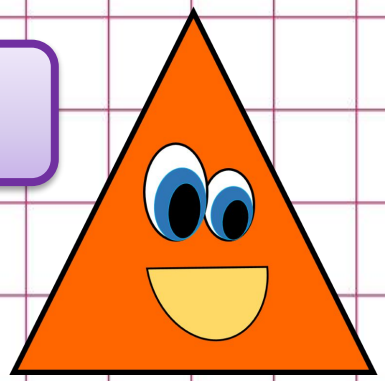

Вычисли периметр и площадь квадрата со стороной 8 мм

8 х 8 = 64 кв.мм

8 х 4 = 32 мм

??????

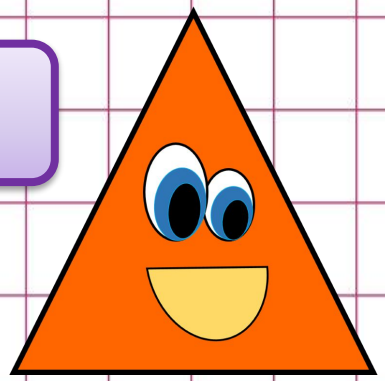

Вычисли периметр и площадь квадрата со стороной 5 дм

5 х 5 = 25 кв.дм

5 х 4 = 20 дм

Самостоятельная работа

Вычисли площадь и периметр

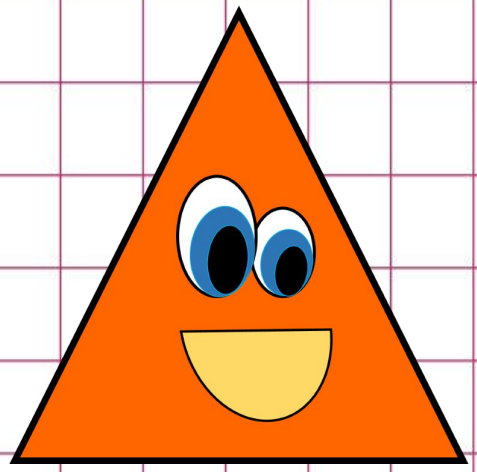

?????

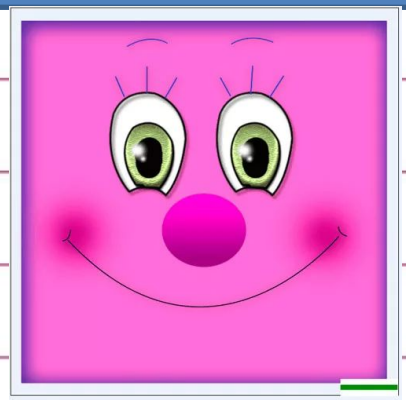

Не овал я и не круг,
Треугольнику я друг,
Прямоугольнику я брат,
Ведь зовут меня...

?????

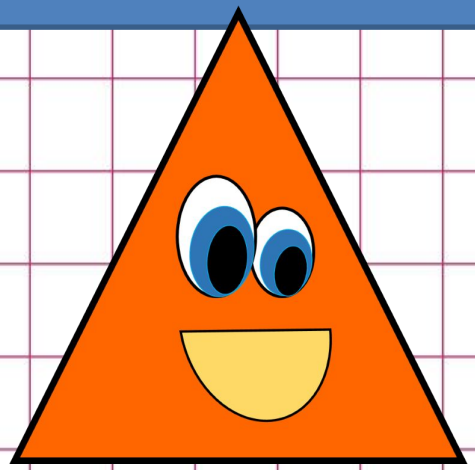

Три вершины тут видны,
Три угла, три стороны, —
Ну, пожалуй, и довольно! —
Что ты видишь? — ...

?????

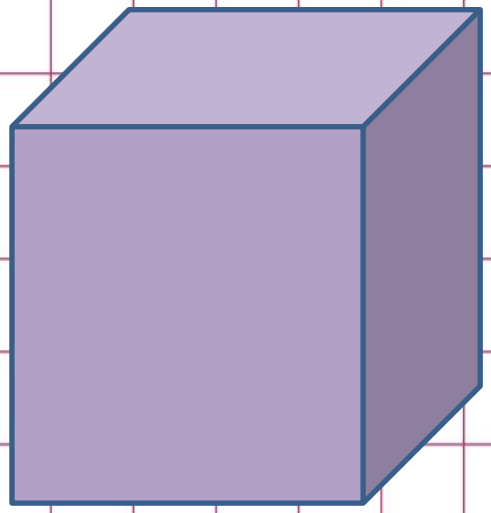

Шесть квадратов подружились
И в него навек сложились

Тема урока

Геометрия на бумаге в клетку

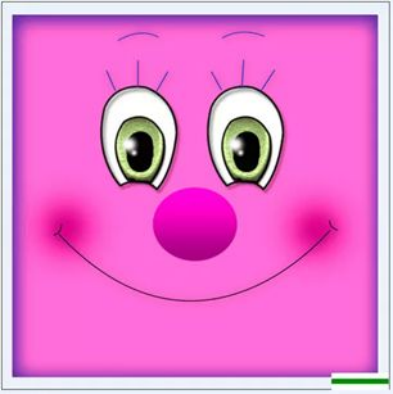

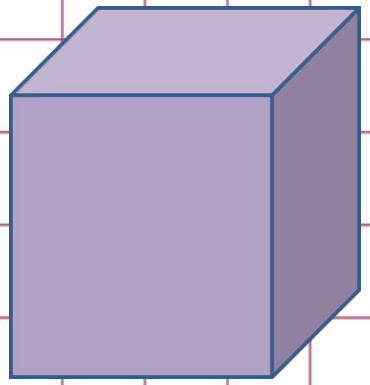

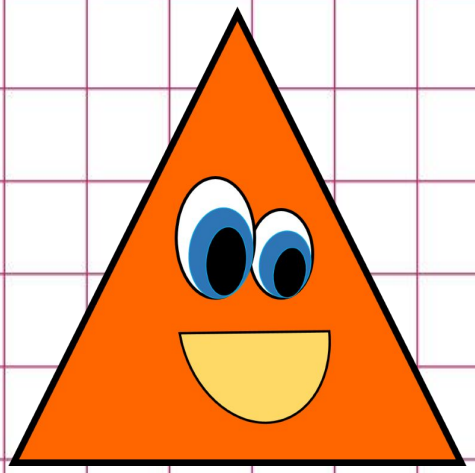

Задачи урока

Закрепить…
Уметь…
Развивать…

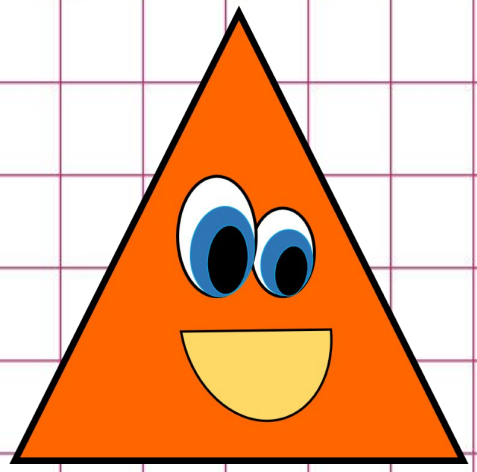

Назови разносторонний треугольник

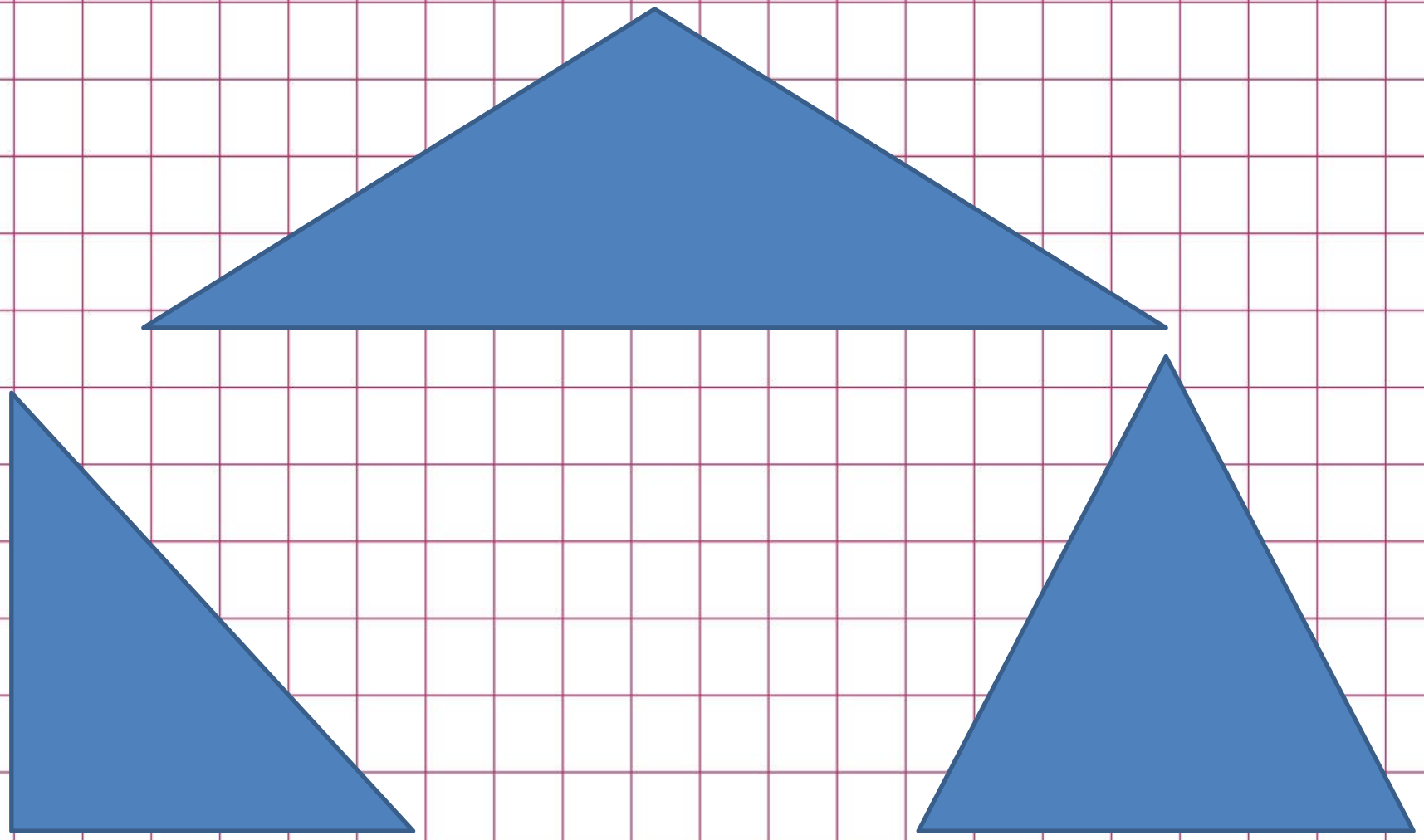

Физминутка

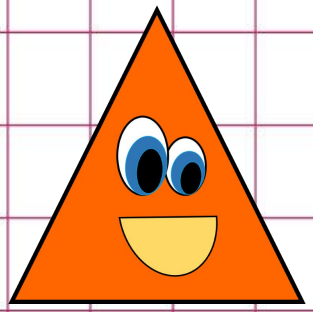

№430

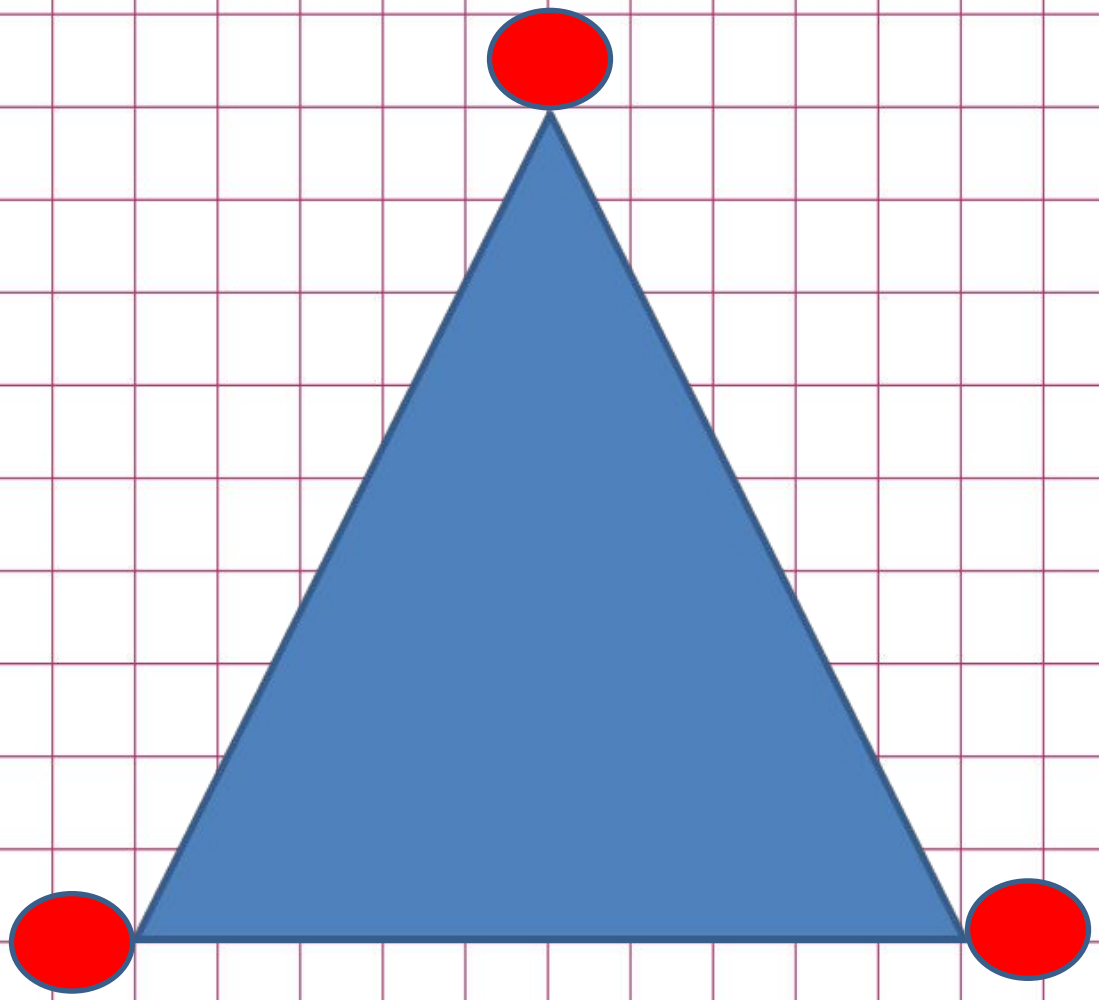

№431

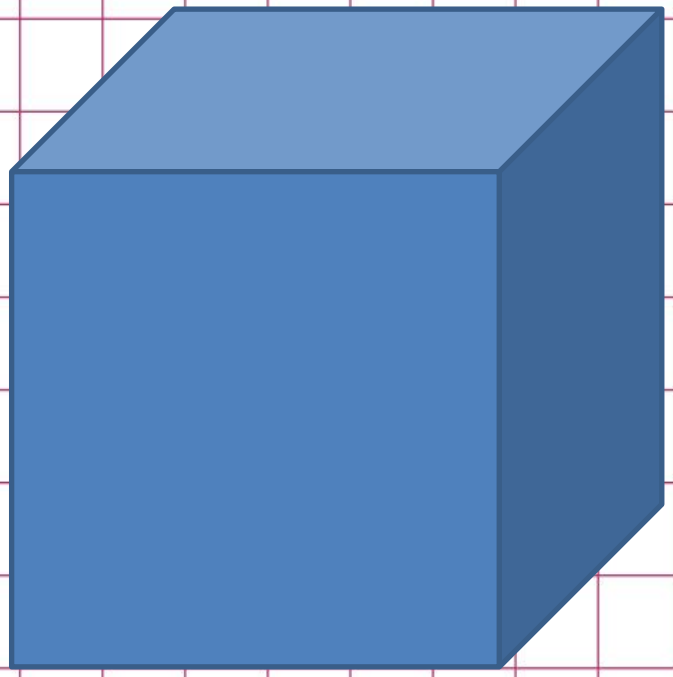

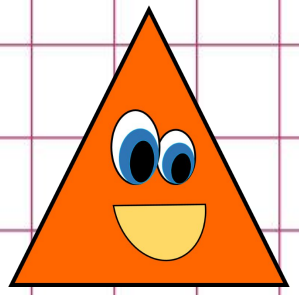

№433

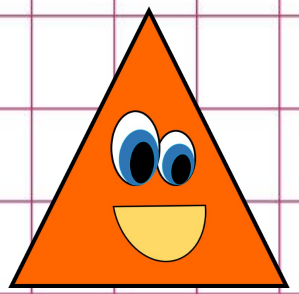

Вычисли площадь данной фигуры в кв. см

Ответ запиши на обратной стороне доски

18 кв. см

№434

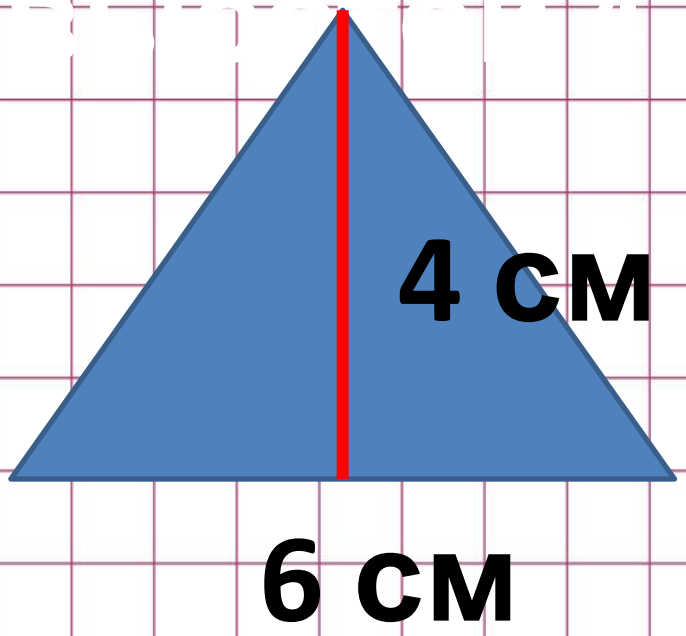

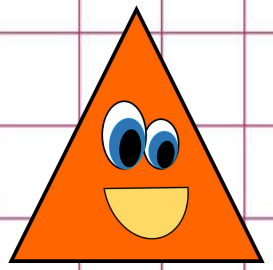

Построй равнобедренный треугольник с основанием

№435

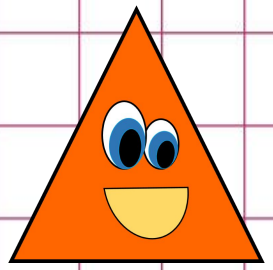

Построй прямоугольник, площадь которого равна 12 кв. см

3 x 4 = 12

6 x 2 = 12

12 x 1 = 12

Самооценка

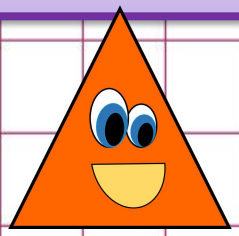

Ничего не помню!

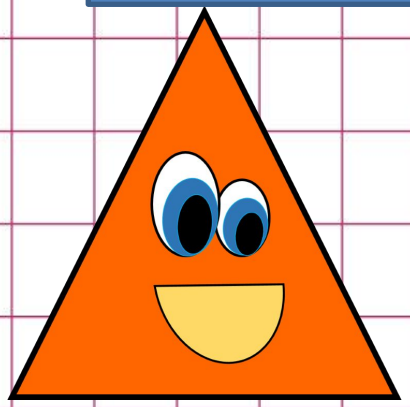

Кое-что забыл(а)!

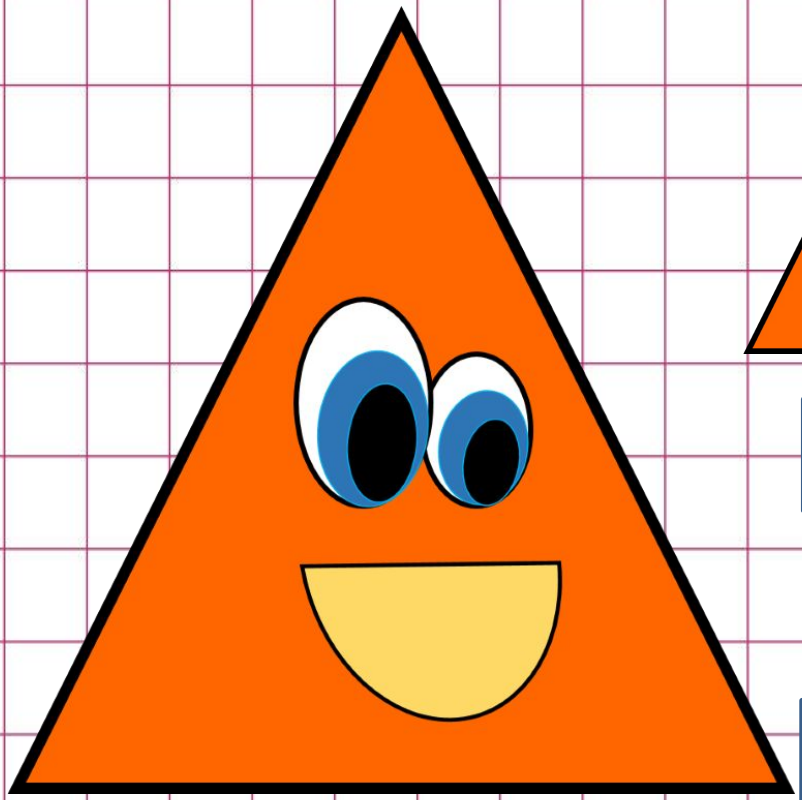

Всё хорошо помню!

Итог урока

Мы повторили…

Лучше всего у меня получается…

Пока у меня не получается…

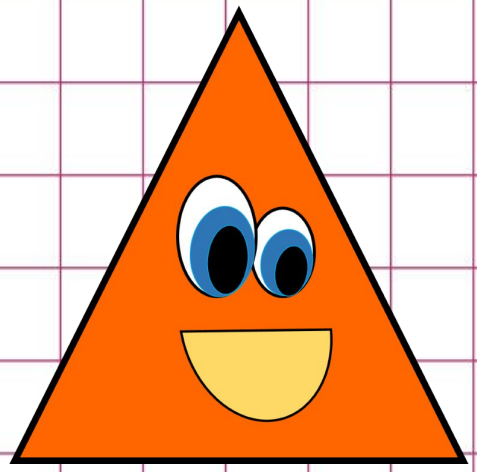