Математика

Назови половину от

12,2,4,30,40,60,100

Назови треть от числа:

21,9,12,15,30,33

Назови пятую часть от

5,10,45,50,35,30

Какая фигура лишняя и почему?

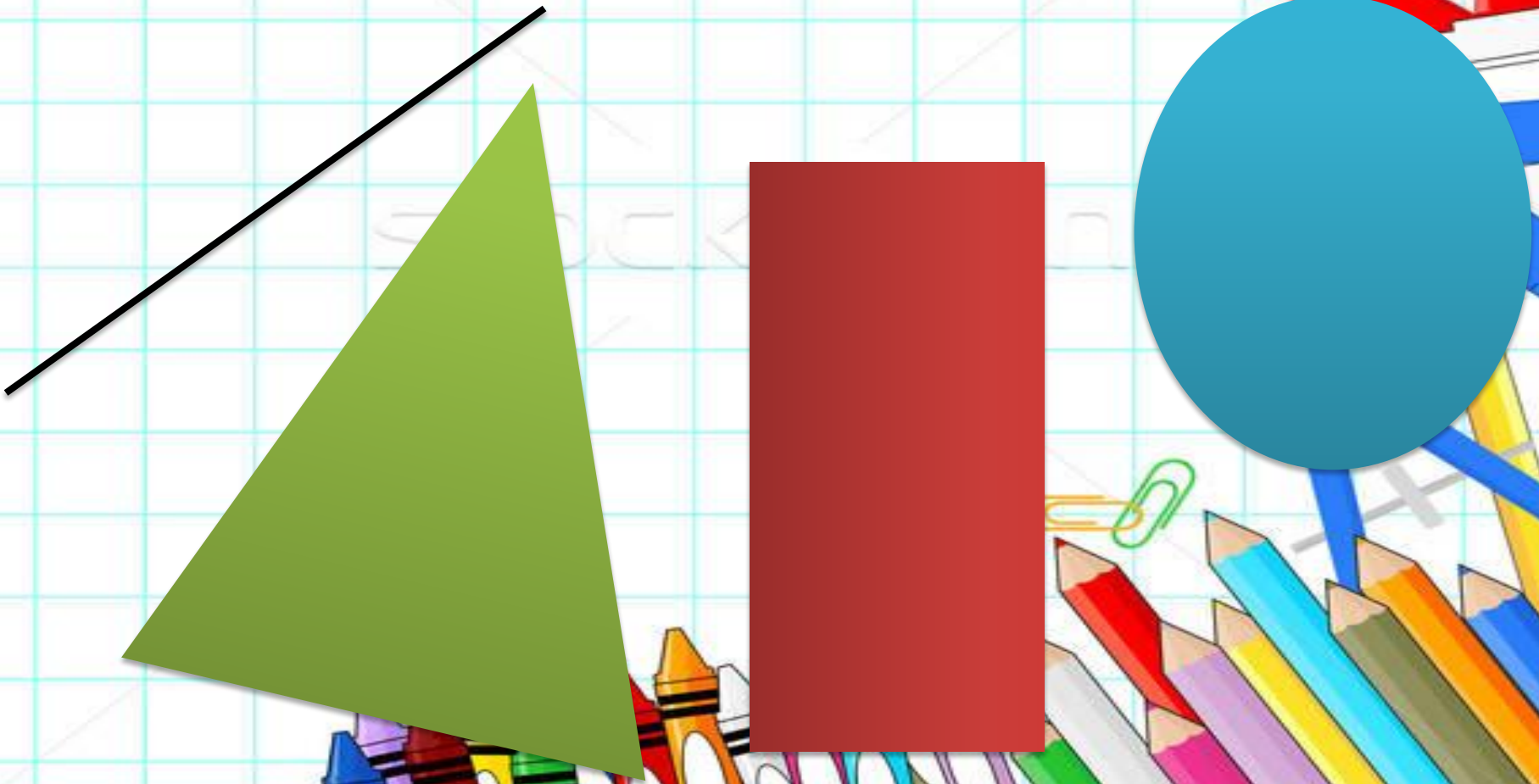

Вспомни

Что такое окружность?

Что такое круг?

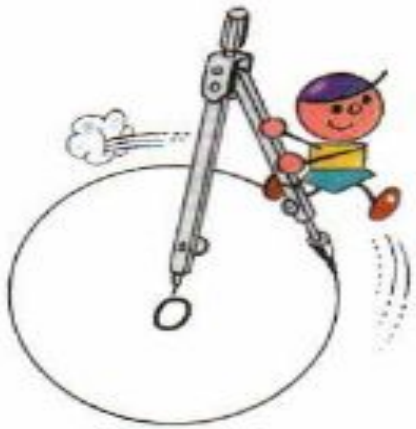

1

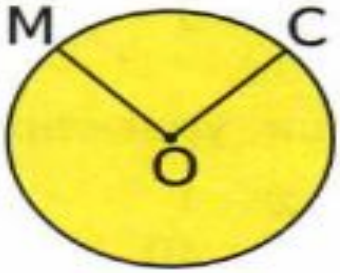

2

Назовите фигуру. Что можно узнать о фигуре по чертежу?

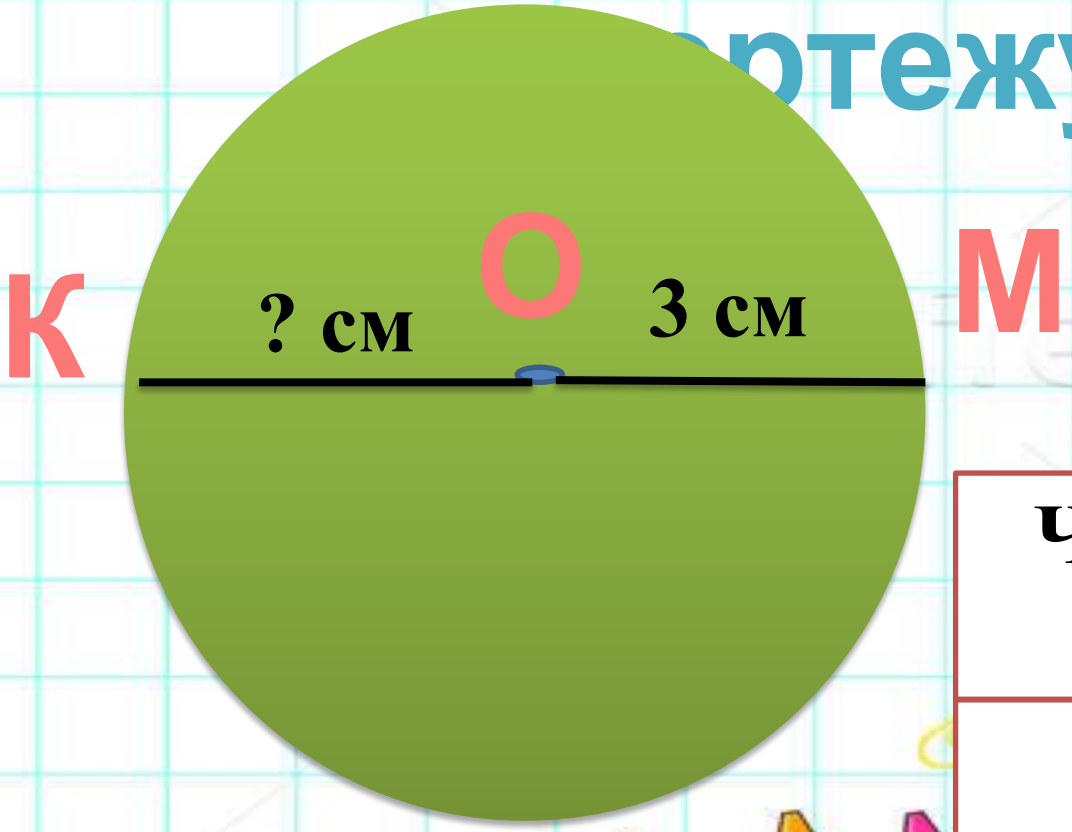

Чему равен радиус ОМ?

Как называется отрезок ОК?

Радиус. Диаёметр.

Узнаем, что такое… и…..
Будем учиться строить….
Поупражняемся в решении…