Урок математики в 3 классе

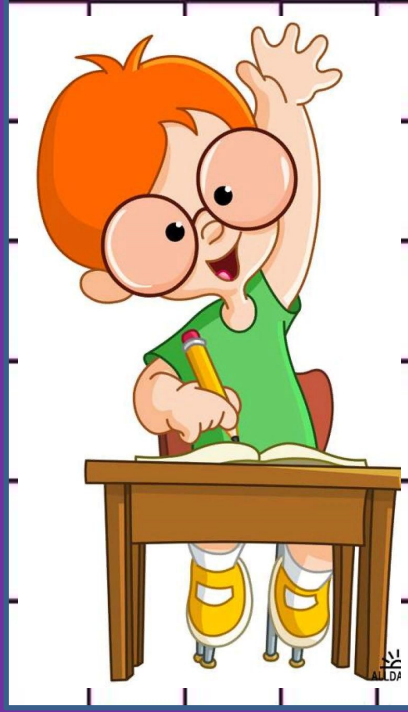

Девиз урока

Будем считать,
Будем чертить.
Будем друг другу
Во всём помогать!

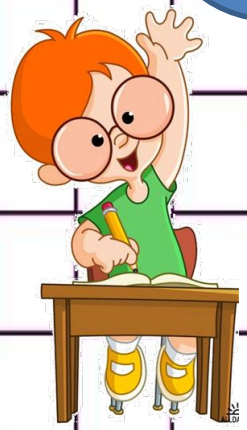

Вычисли

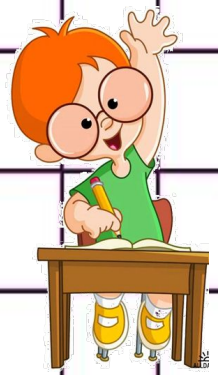

18 : 6	3
88 : 22	4
70 : 7	10
68 : 2	34
66 : 3	22

Вычисли

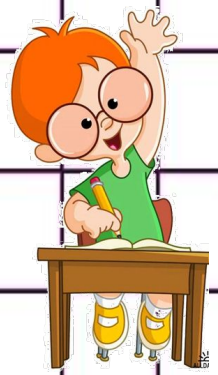

90 : 10	9
63 : 3	31
78 : 13	6
86 : 2	43
56 : 4	14

Вычисли

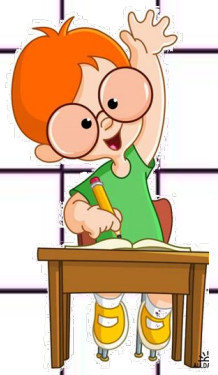

32 : 16	2
86 : 2	43
45 : 15	3
60 : 6	10
60 : 4	15

Составь разные фигуры

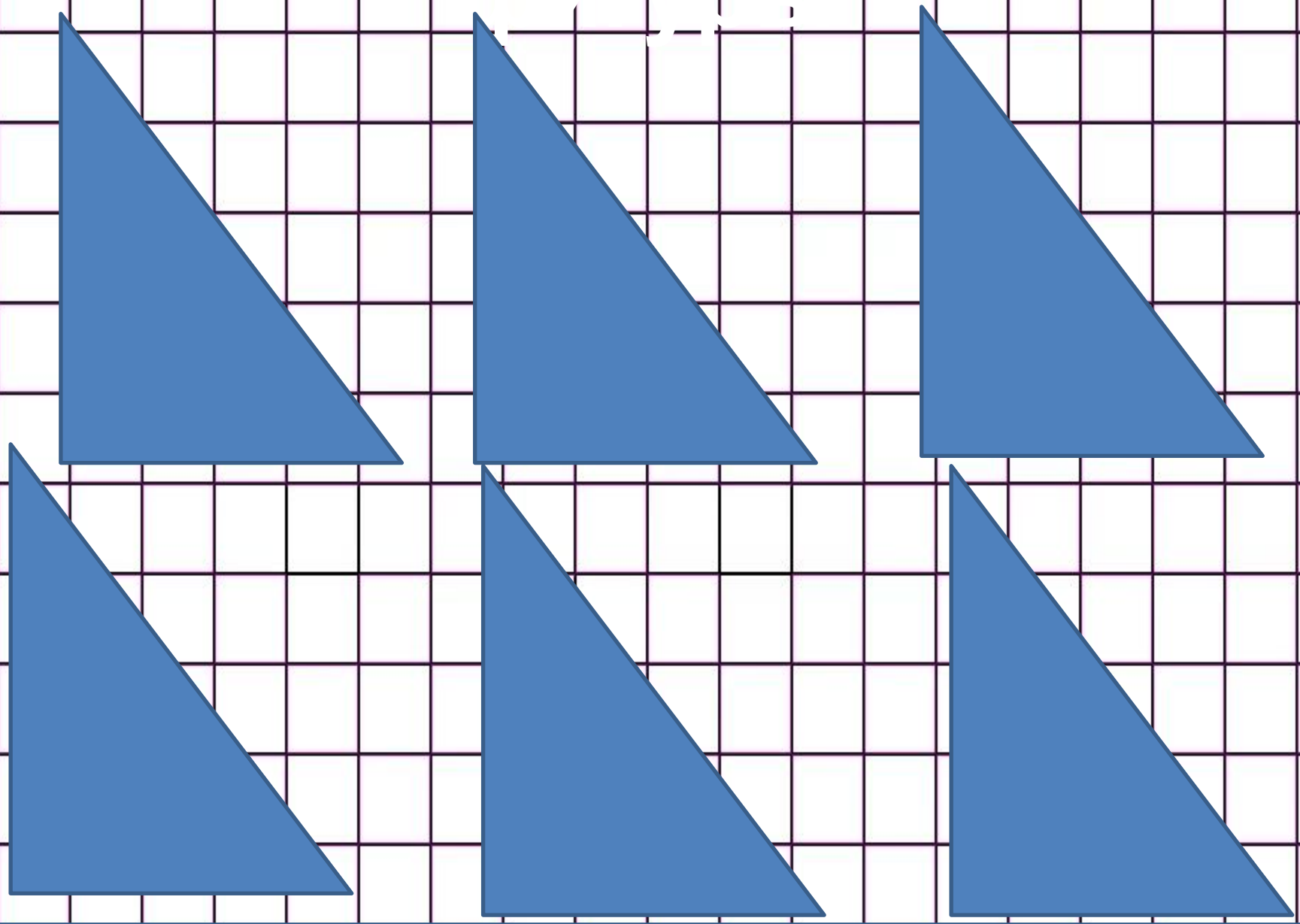

Самостоятельная работа

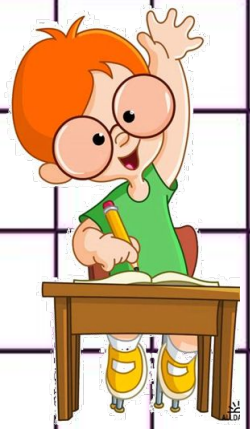

Вычисли примеры на деление

Предложи …..

Как разделить…..

??????

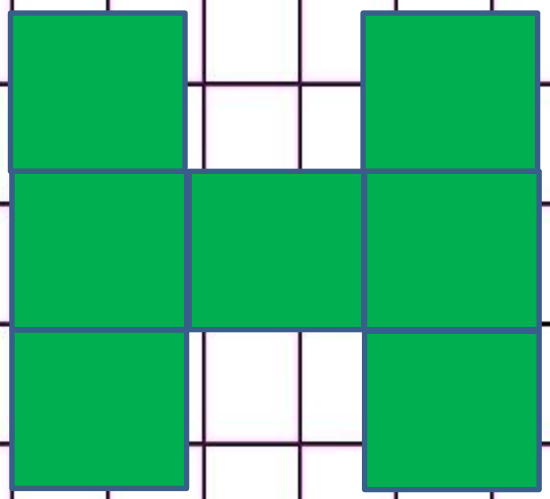

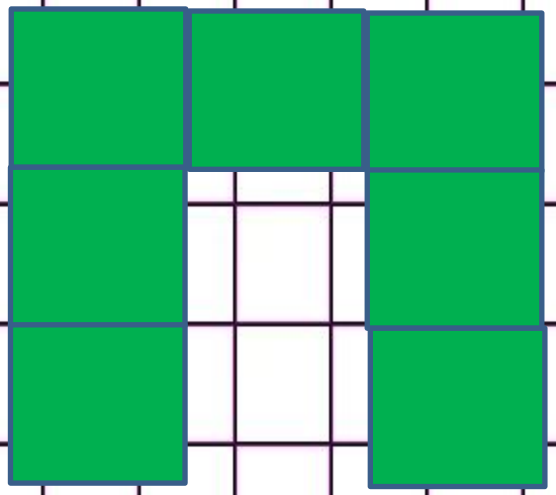

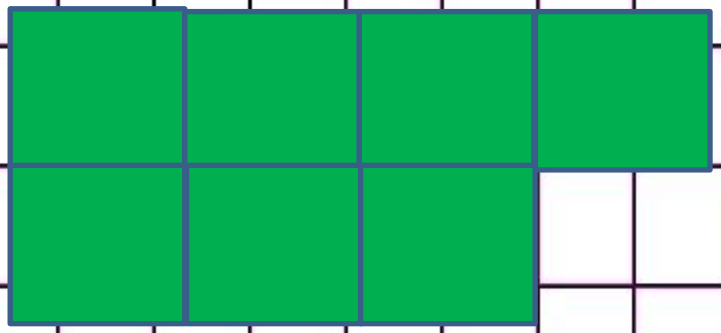

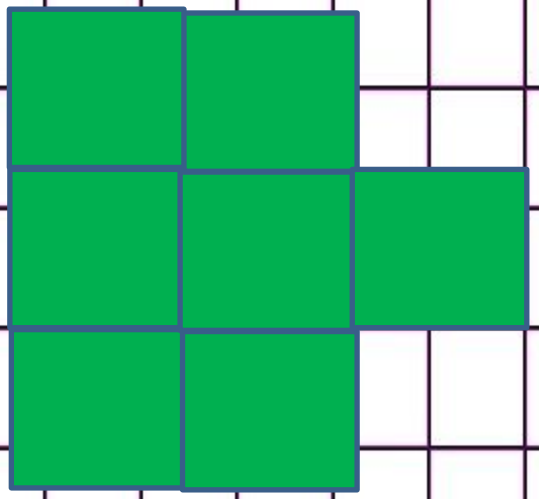

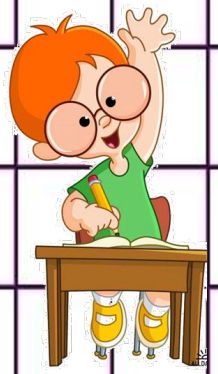

Тема урока

Равносоставленные и равновеликие фигуры

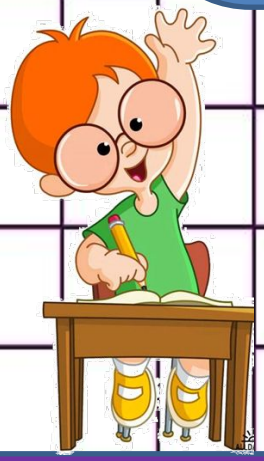

Задачи урока

Узнать…

Уметь…

Развивать…

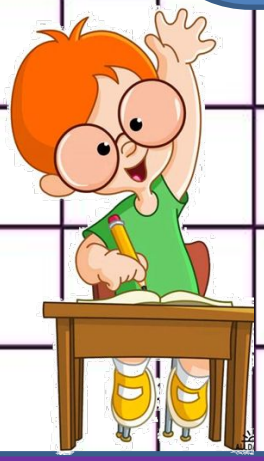

№393

РАВНОВЕЛИКИЕ

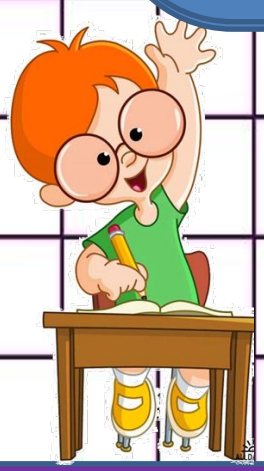

Домашнее задание

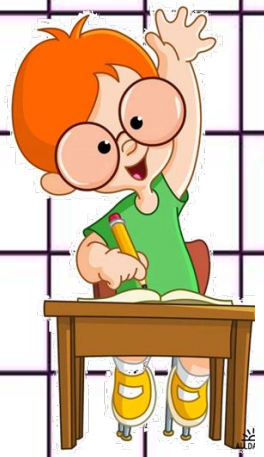

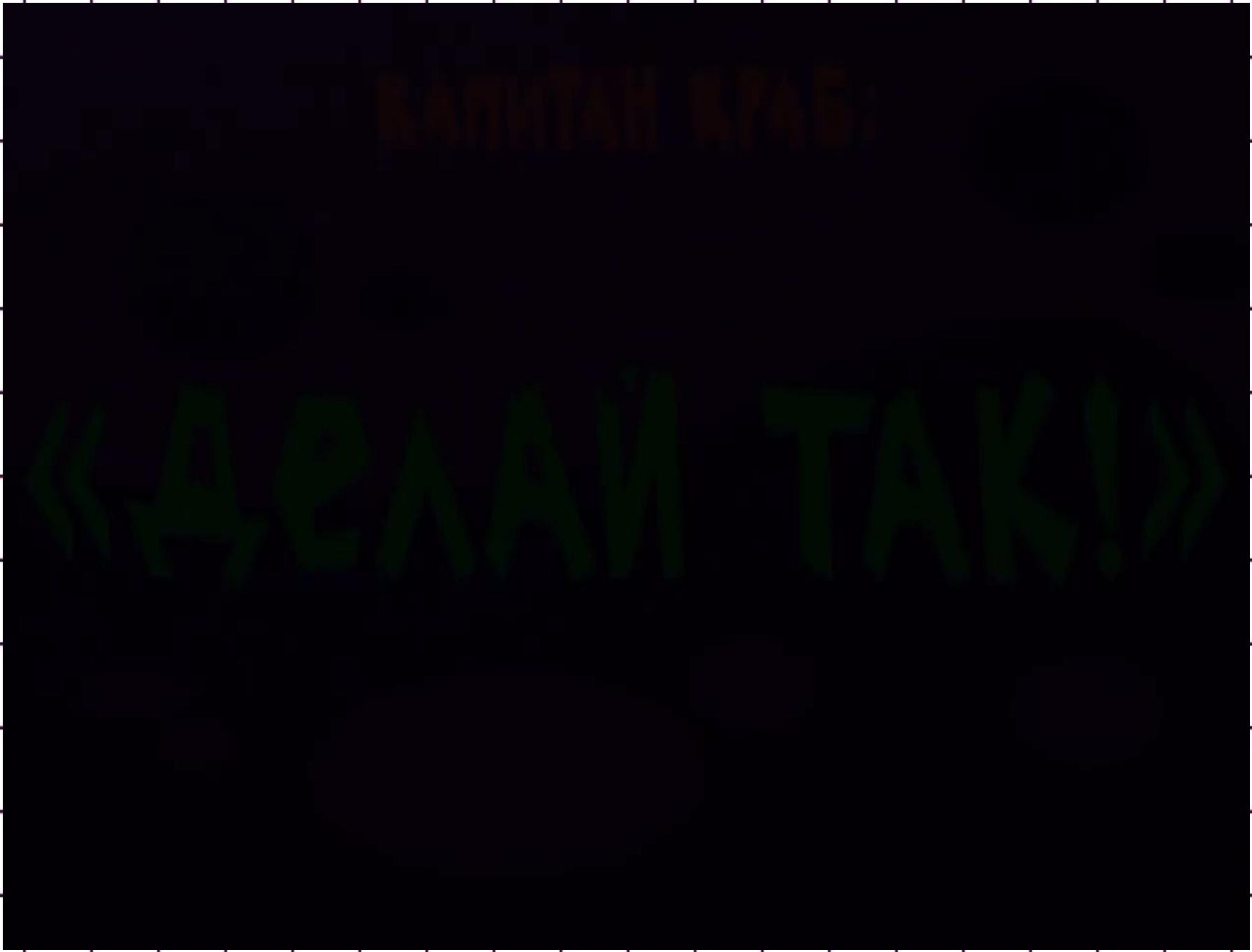

Выполнить комплексную работу про лисицу

«ҚАҒАЙЫ ТАҚ!»

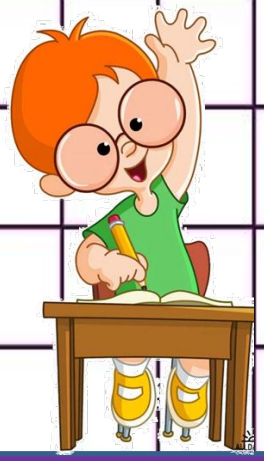

??????

Как можно назвать эти прямоугольники?

4 х 3 = 12 (кв.см)

6 х 2 = 12 (кв.см)

??????

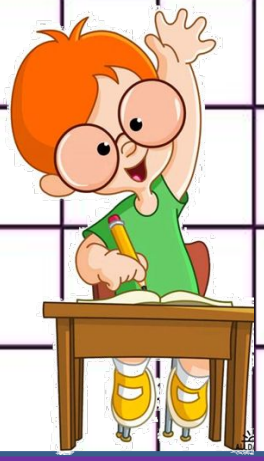

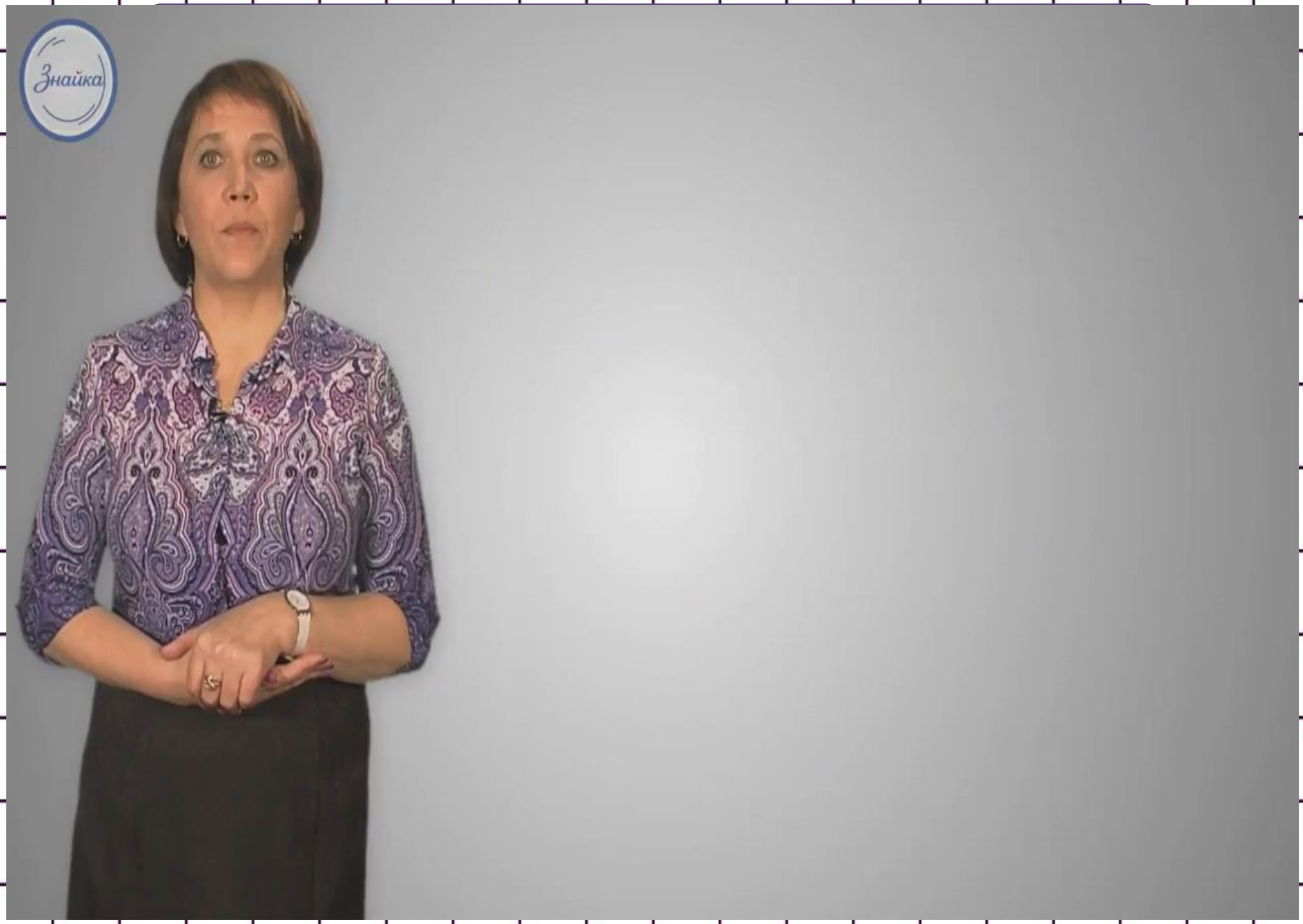

Как можно назвать эти фигуры?

4 х 4 = 16 (кв.см)

8 х 2 = 16 (кв.см)

Знайка

Какая фигура лишняя?

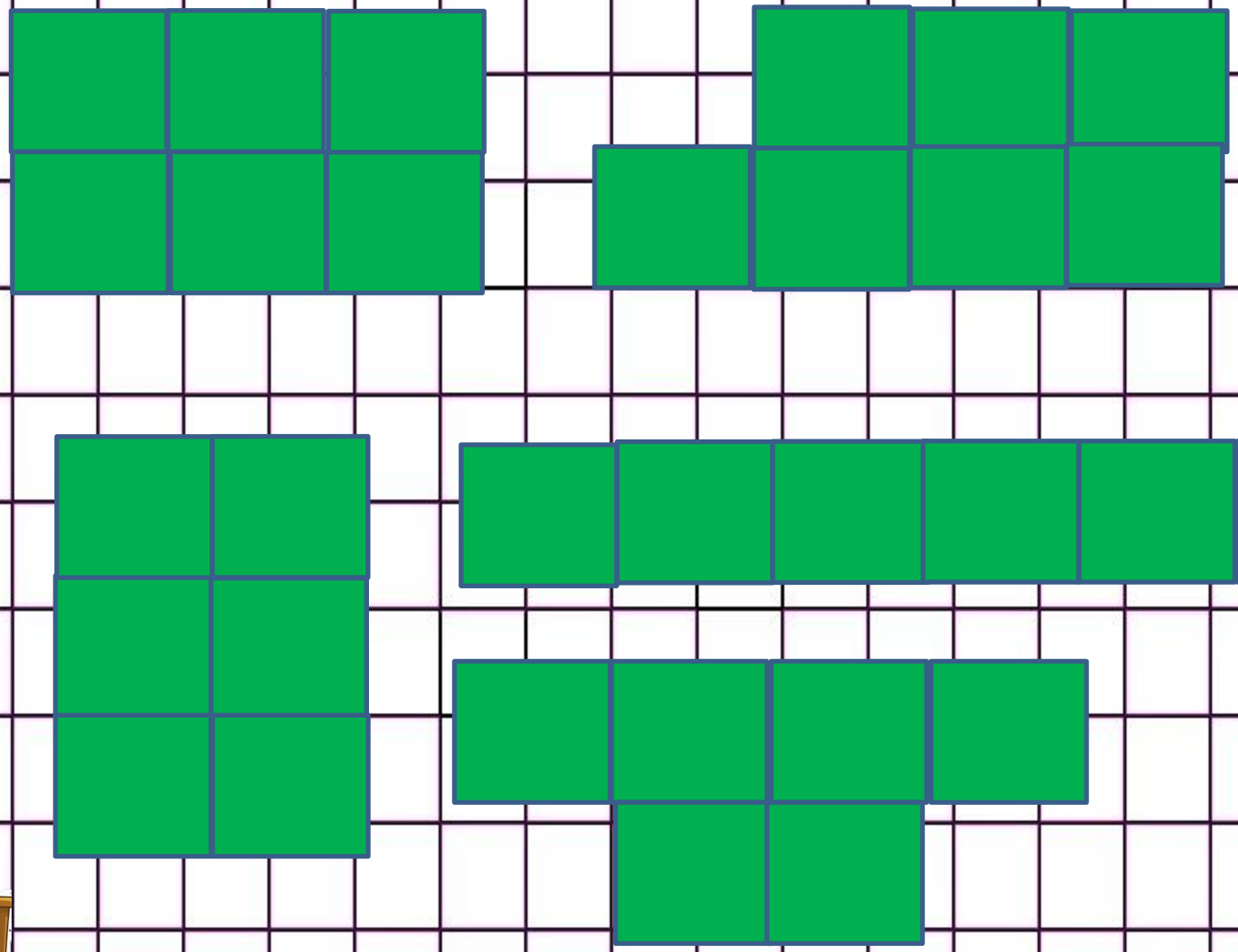

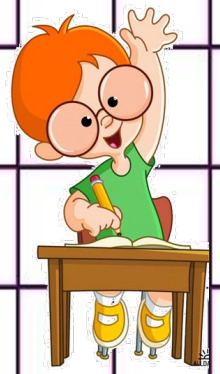

Какая фигура лишняя?

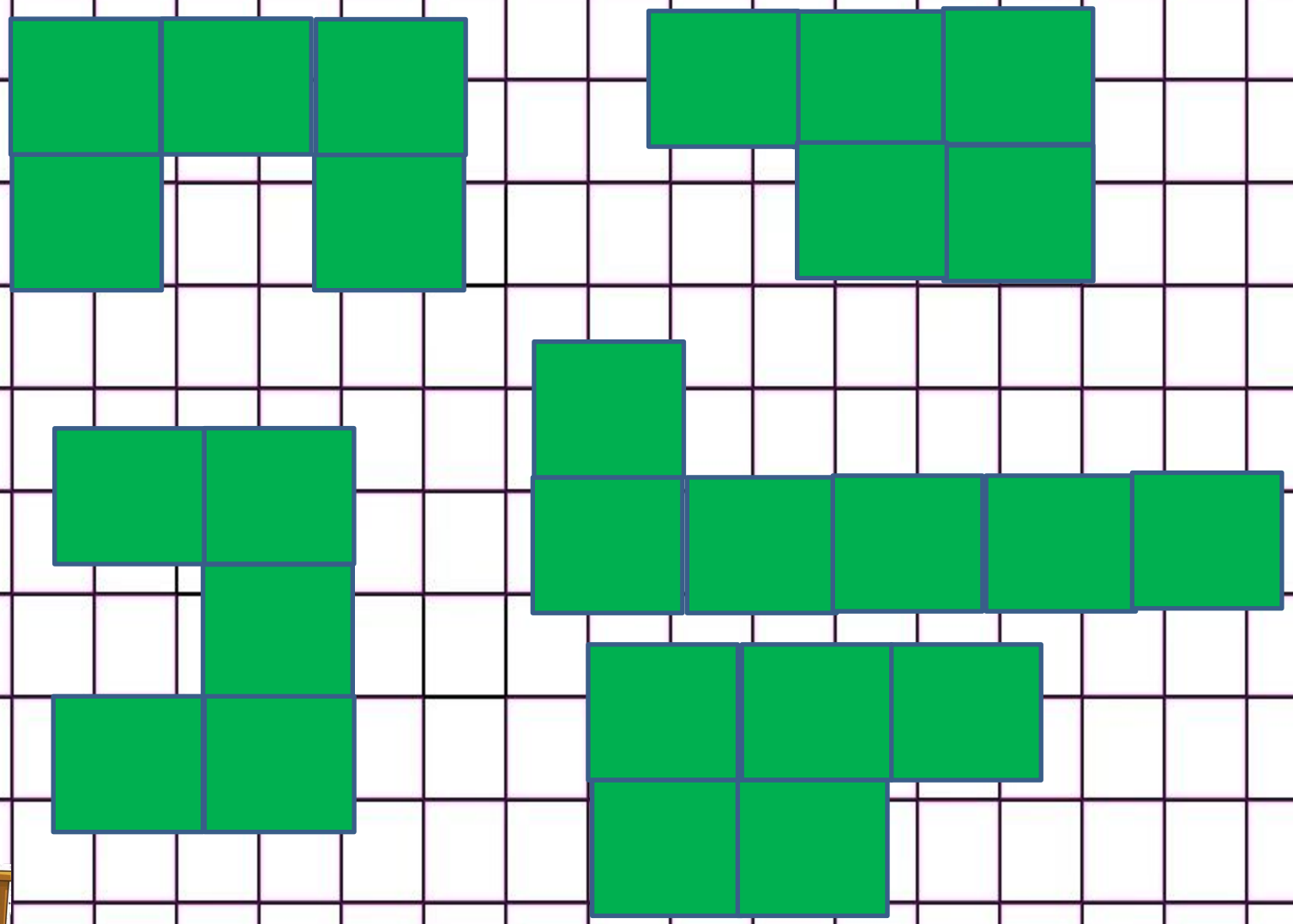

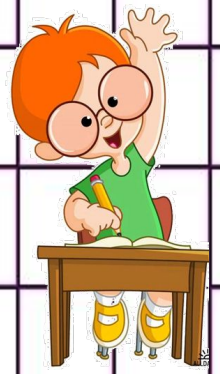

Какая фигура лишняя?

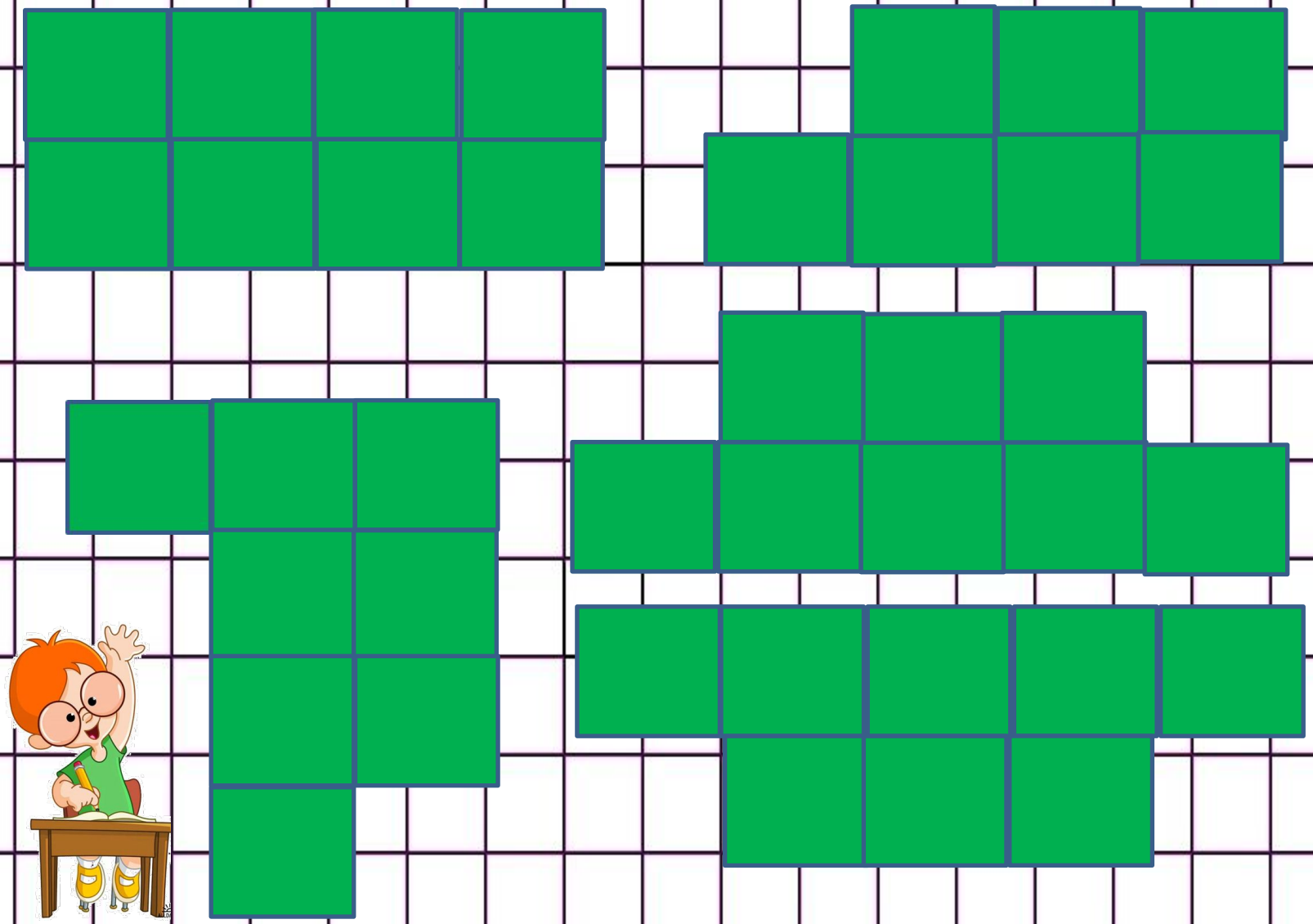

Самооценка

Всё усвоено!

Есть сомнения!

Ещё сложно!

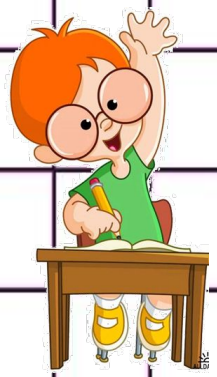

Итог урока

Мы на уроке сегодня повторили…

Мы на уроке сегодня узнали…

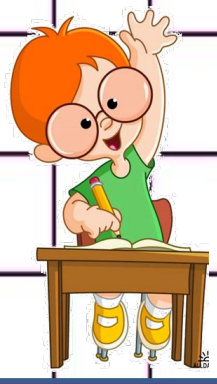