УРОК МАТЕМАТИКИ

ДЛЯ 1 КЛАССА

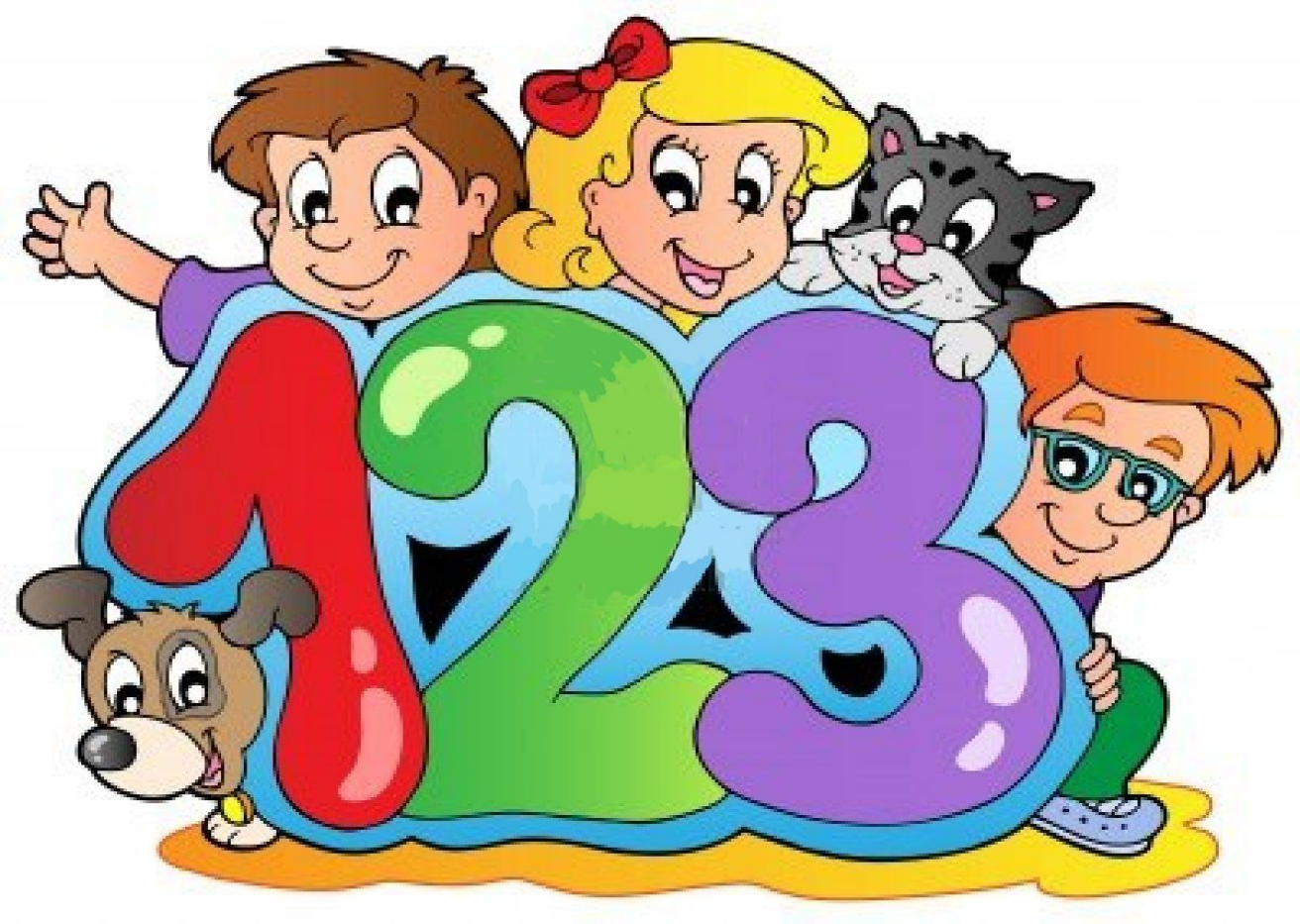

1	2	3	4	5	6	7	8	9	10

НАТУРАЛЬНЫЙ РЯД ЧИЛЕЛ

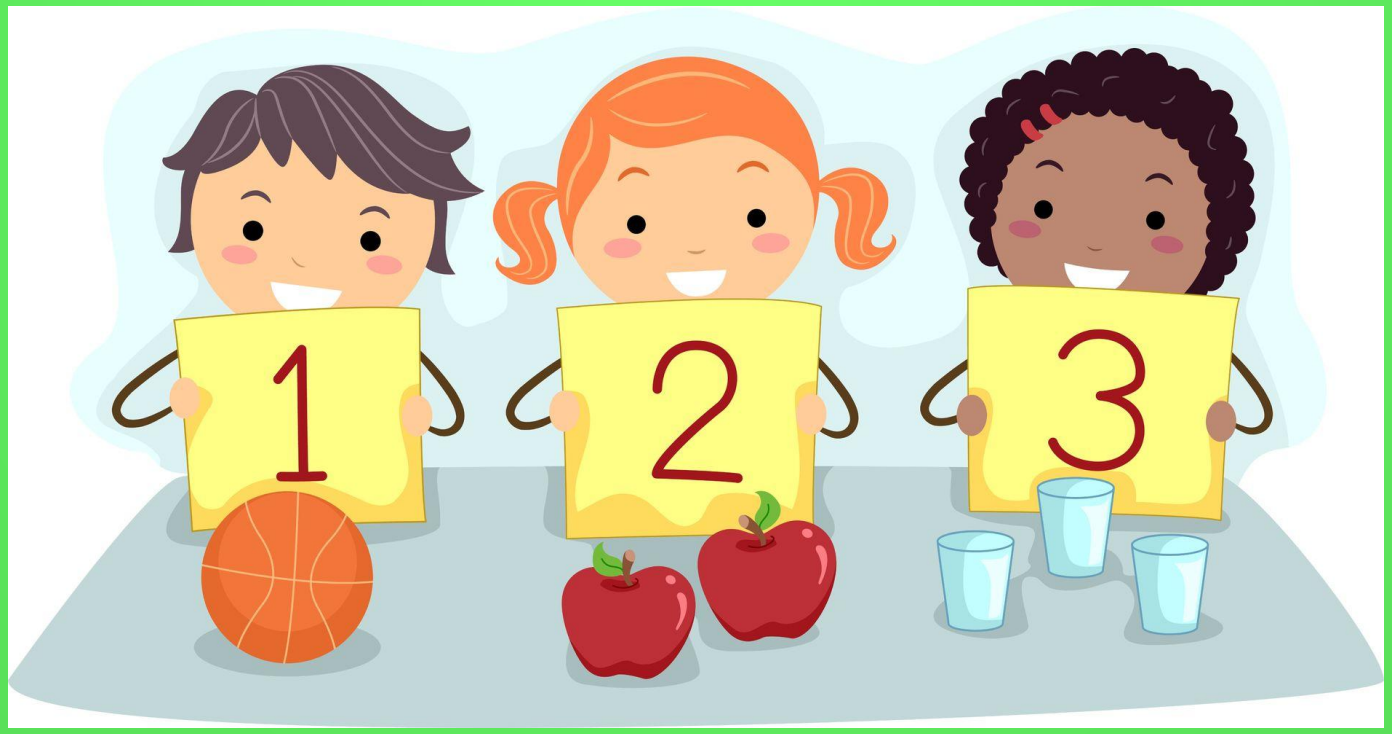

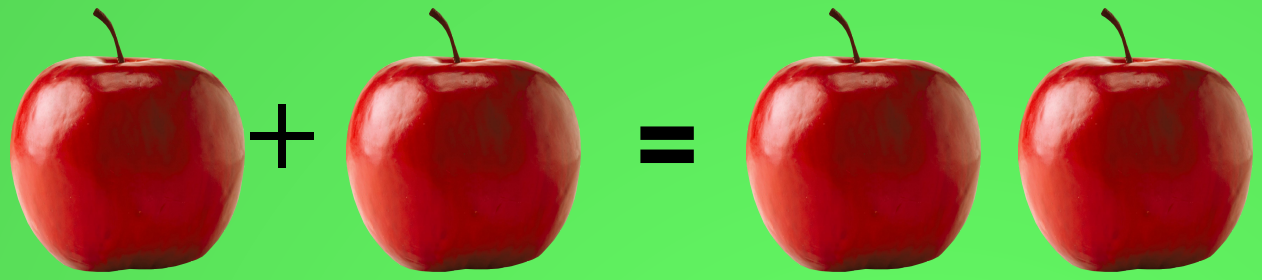

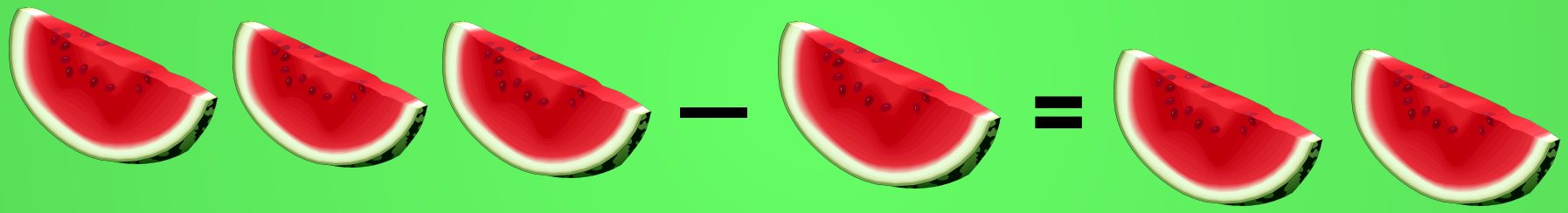

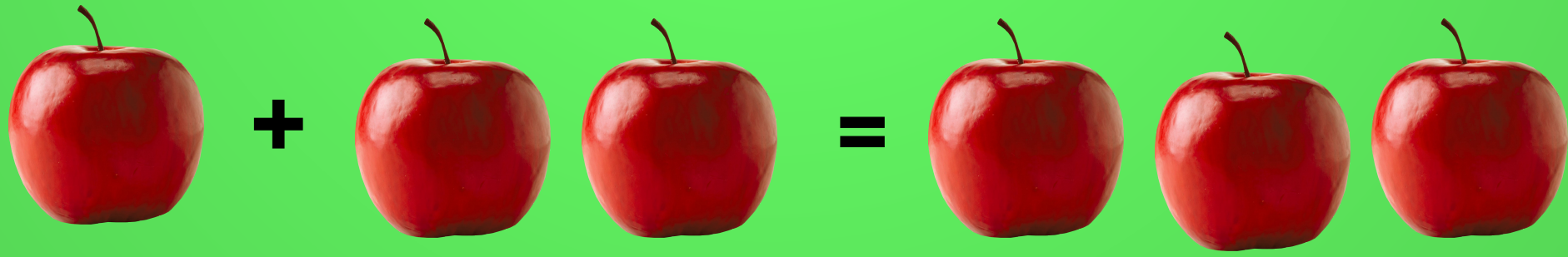

На ветке сидели три воробья, один воробей улетел. Сколько осталось птиц на ветке?

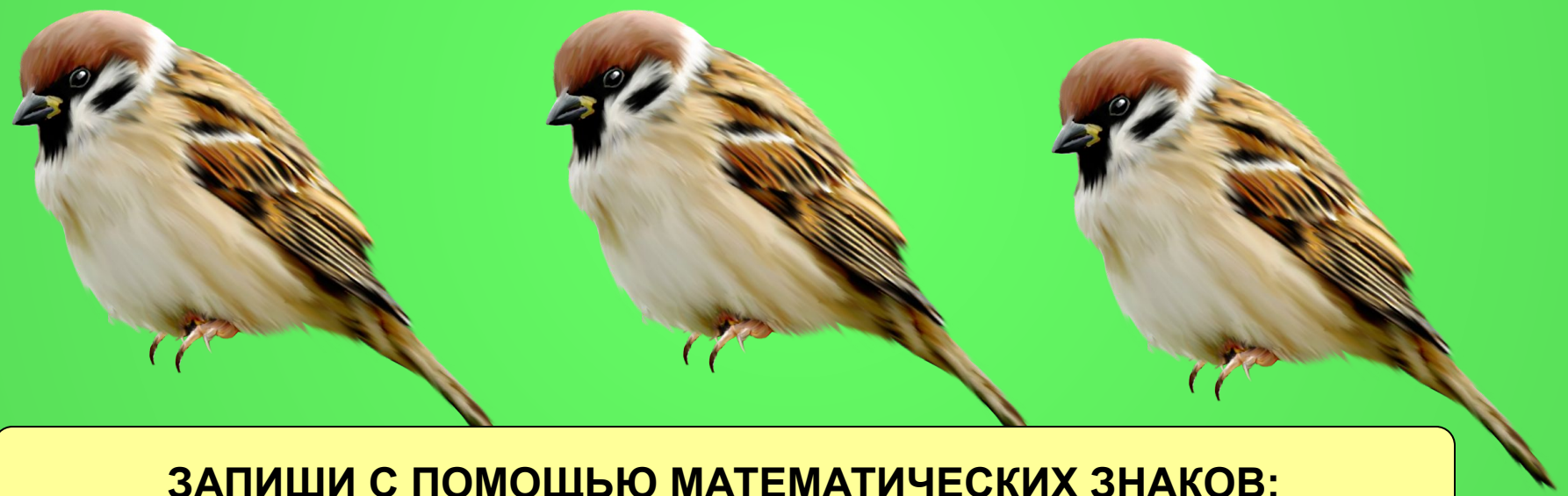

ЗАПИШИ С ПОМОЩЬЮ МАТЕМАТИЧЕСКИХ ЗНАКОВ:

3 – 1 = 2

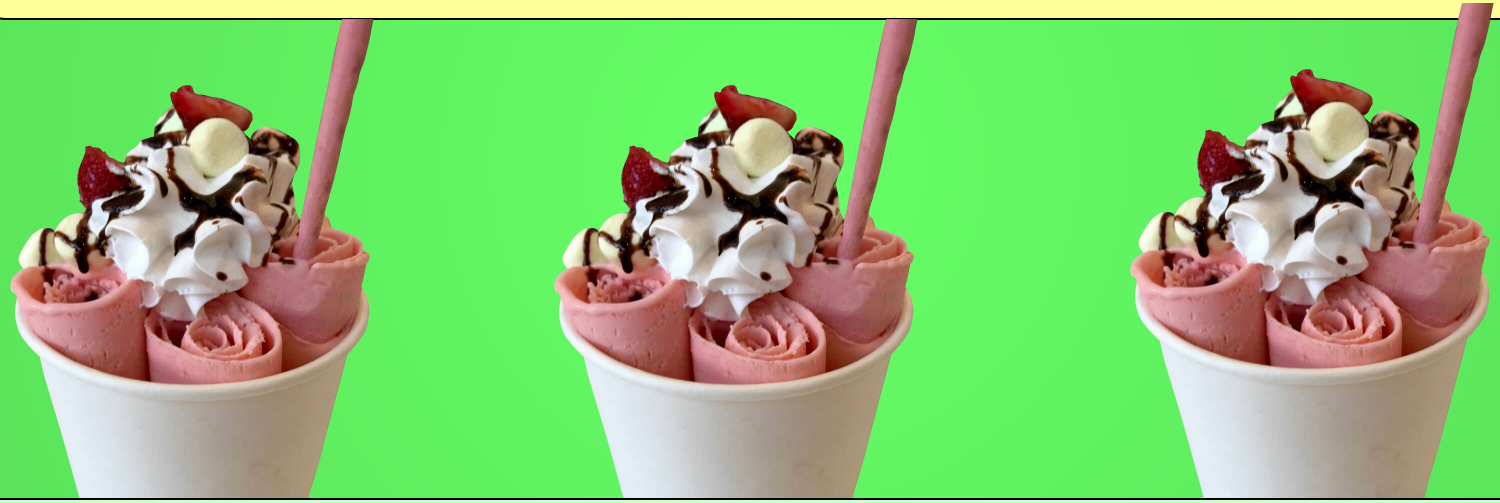

**У девочки было два пирожных,
ещё одно пирожное ей подарил мальчик.
Сколько пирожных стало у девочки?**

ЗАПИШИ С ПОМОЩЬЮ МАТЕМАТИЧЕСКИХ ЗНАКОВ:

2 + 1 = 3

$$3 - 1 = 2$$

$$3 - 2 = 1$$

$$3 - 1 - 1 = 1$$

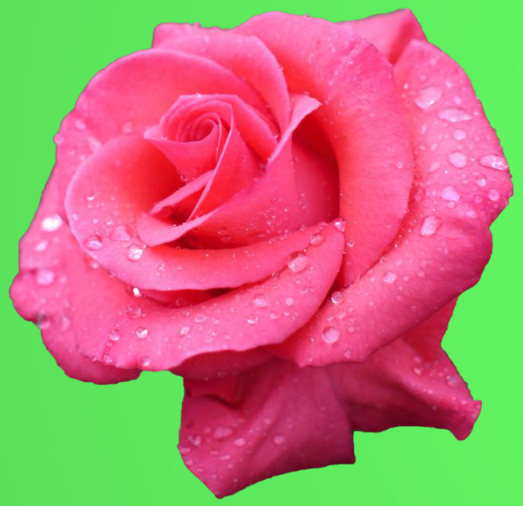

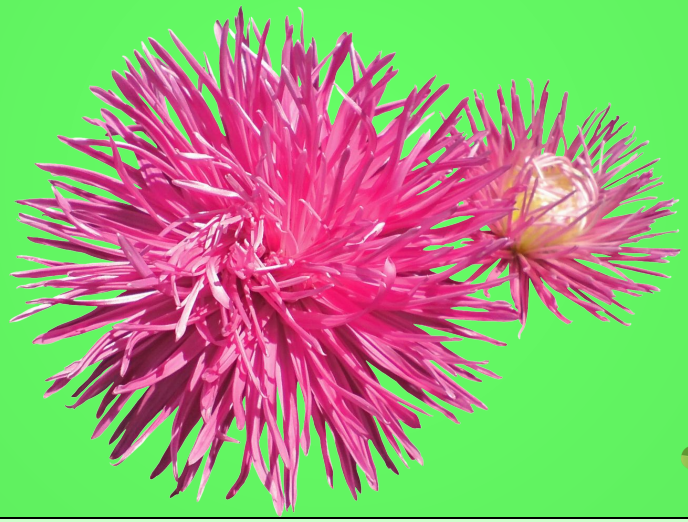

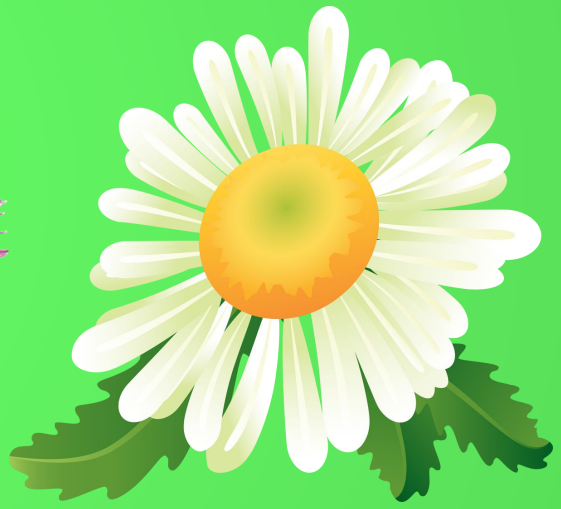

На клумбе расцвела роза, потом астра. На следующий день ромашка. Сколько цветов расцвело на клумбе?

ЗАПИШИ С ПОМОЩЬЮ МАТЕМАТИЧЕСКИХ ЗНАКОВ:

1 + 1 + 1 = 3

ФИЗКУЛЬТМИНУТКА

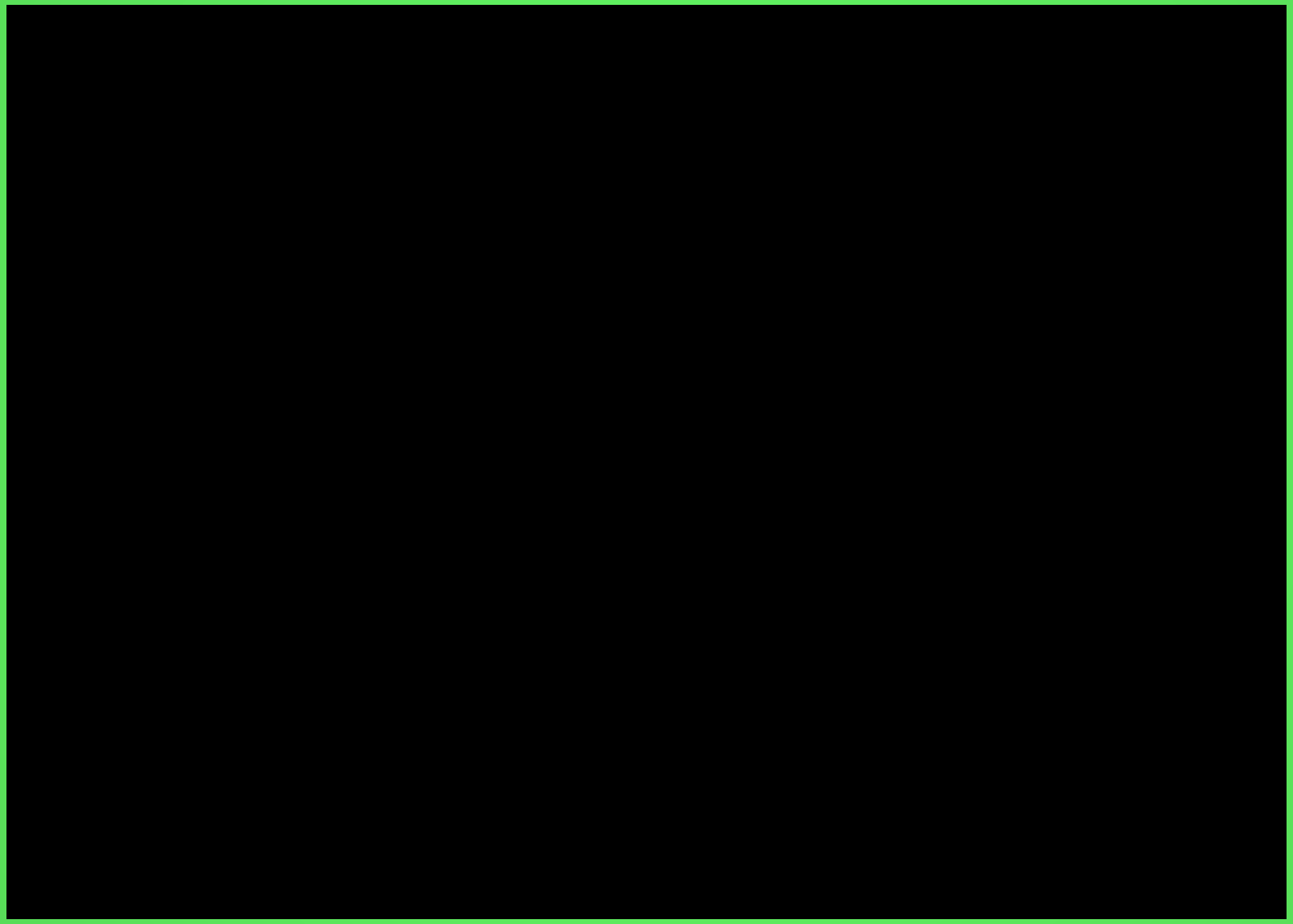

ЧТО ОЗНАЧАЮТ ЗНАКИ?

+	ПРИБАВИТЬ, ДОБАВИТЬ, СЛОЖИТЬ
-	ЗАБРАТЬ, ОТНЯТЬ, УБАВИТЬ, ВЫЧЕСТЬ
=	ПОЛУЧИЛОСЬ

САМООЦЕНКА:

Всё понял!

Остались вопросы

Ничего не понятно