Урок математики в 1 классе

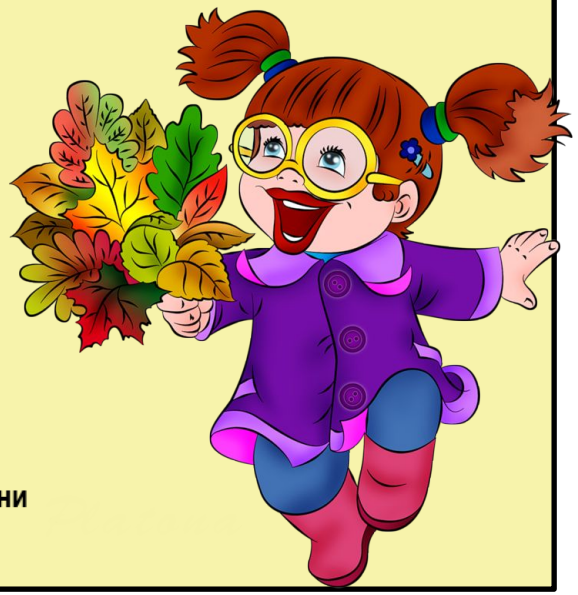

Автор презентации: Кадырова Ольга Игоревна,
учитель начальных классов МАОУ ООШ №52 города Тюмени
2019

Настрой на урок

Пусть урок математики будет…

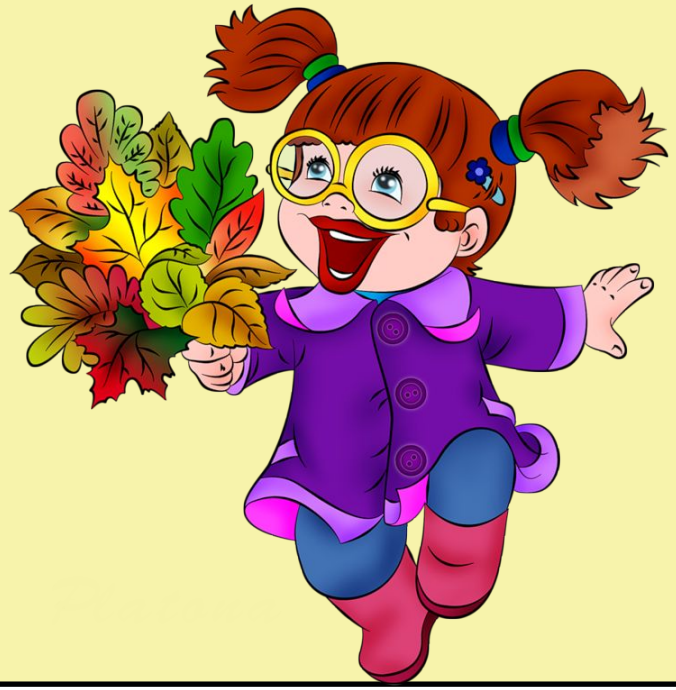

Математический диктант

Число, которое стоит между 5 и 7

6

От 8 убрали 1

7

Число стоит перед числом 4

3

Число стоит справа от 4

5

Следующее число за 8

9

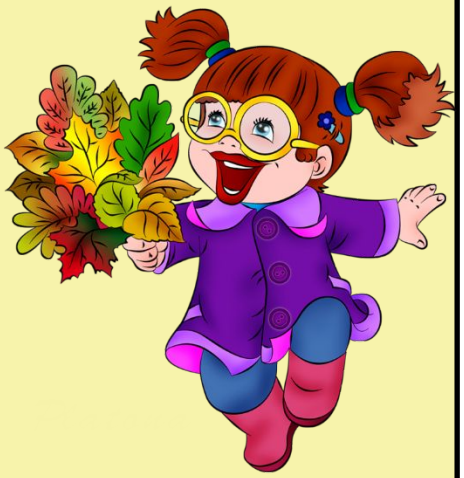

??????

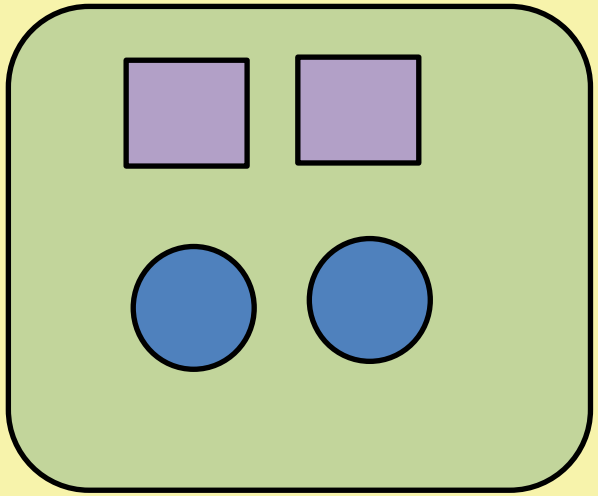

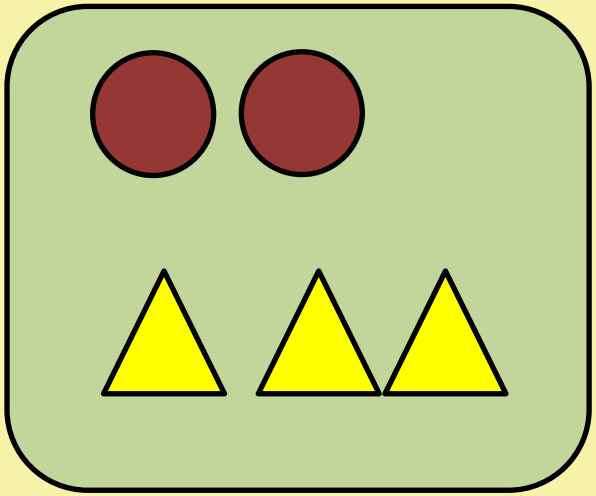

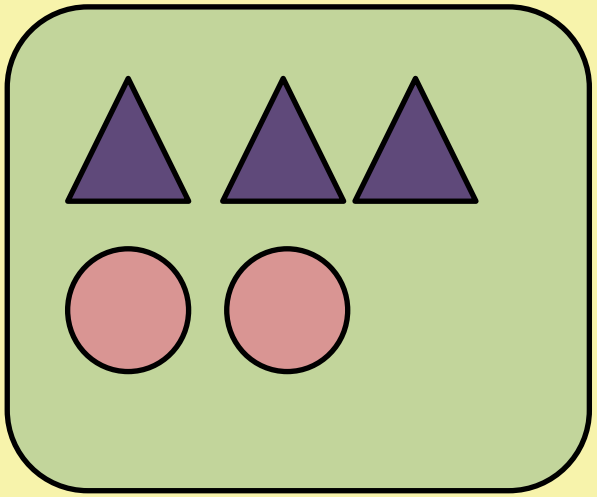

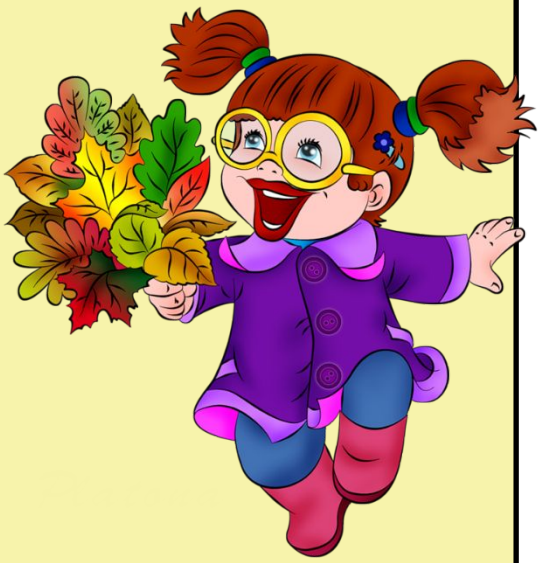

Тема урока

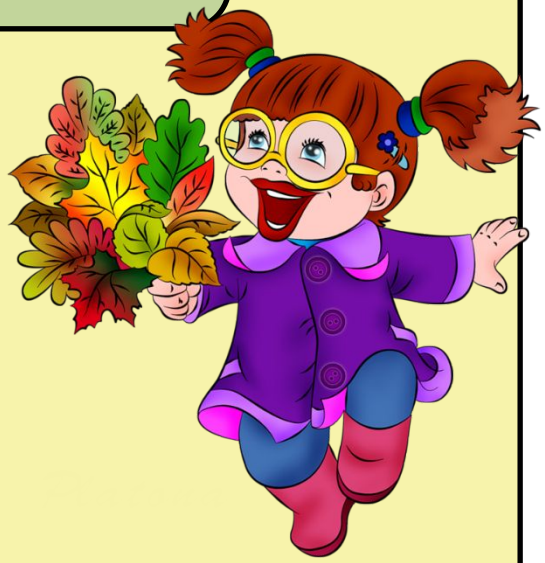

Равенство

Неравенство

=

>

<

Неравенства

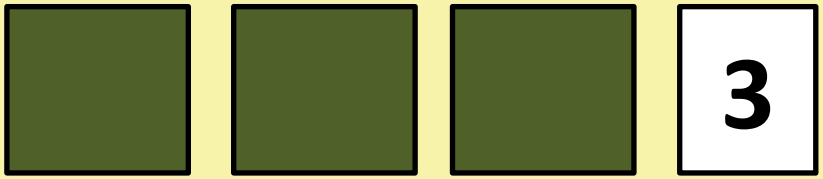

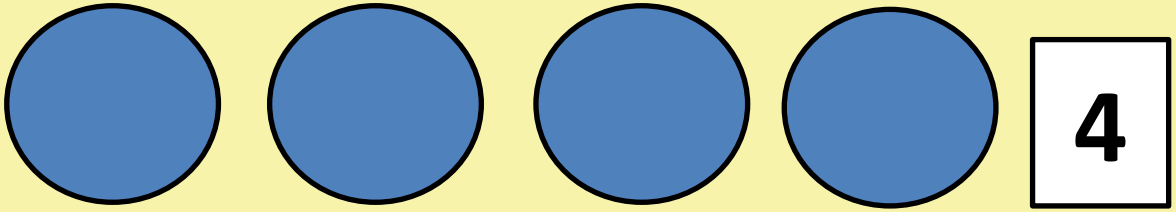

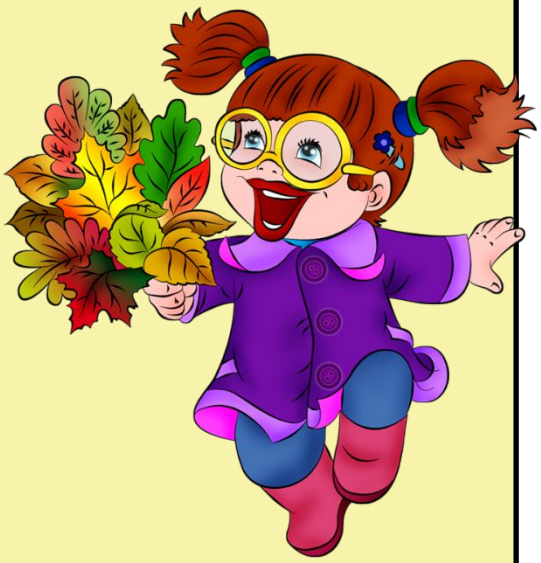

3 < 4

4 > 3

Неравенства

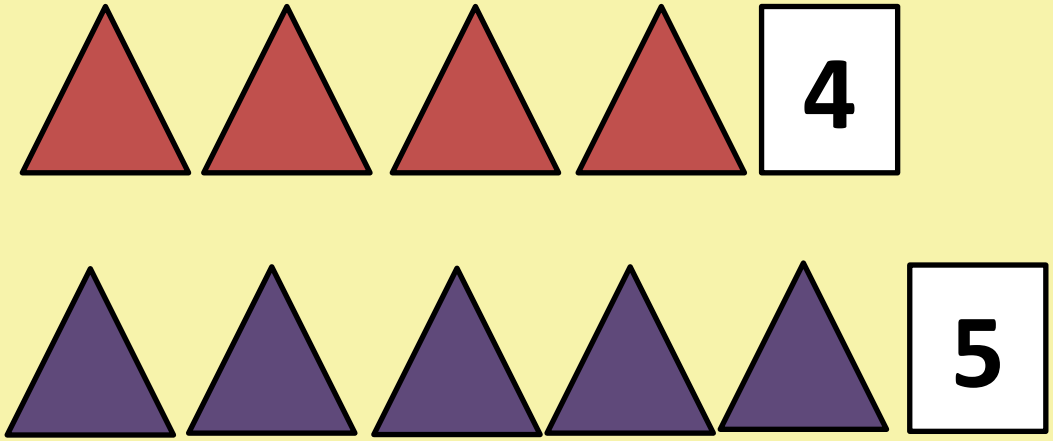

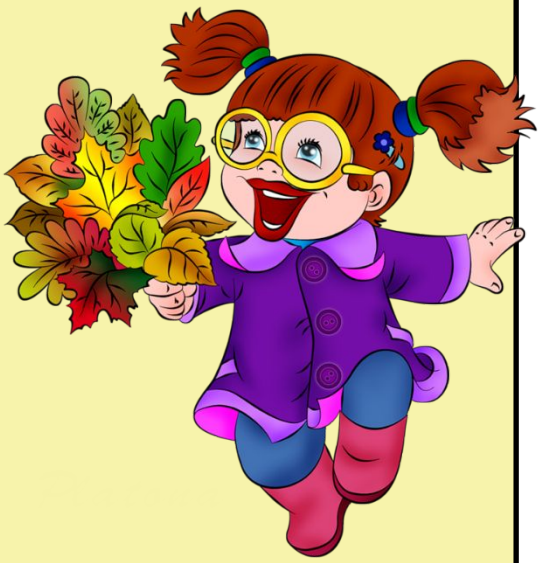

4 < 5

5 > 4

Равенства

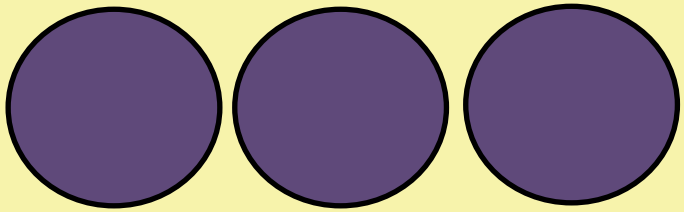

3

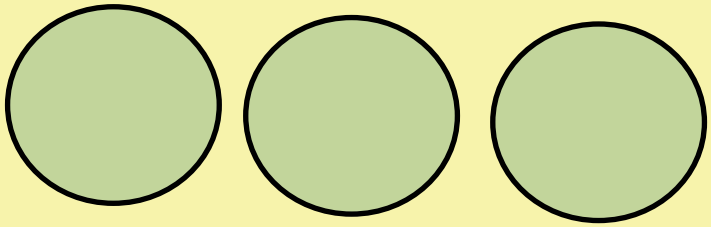

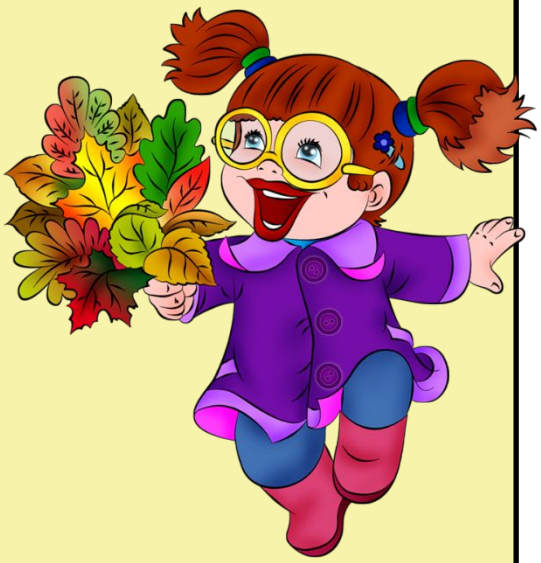

3

3 = 3

Равенство

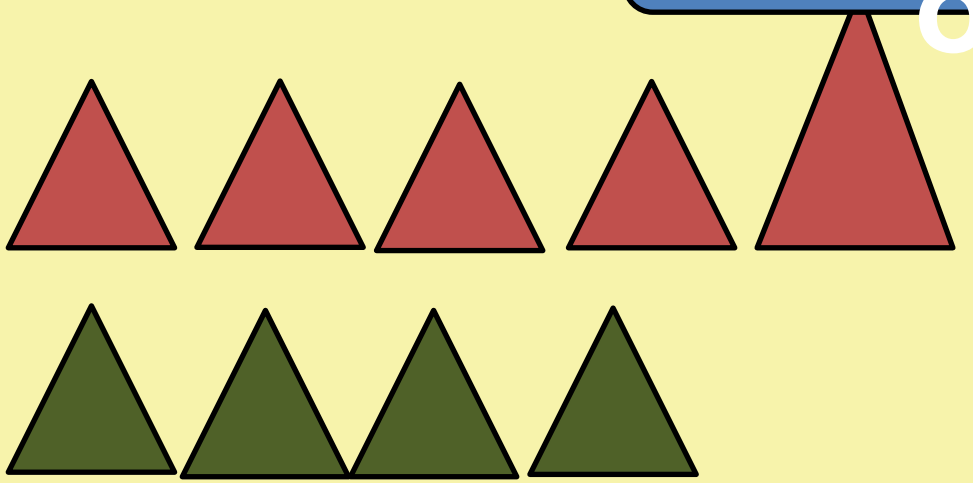

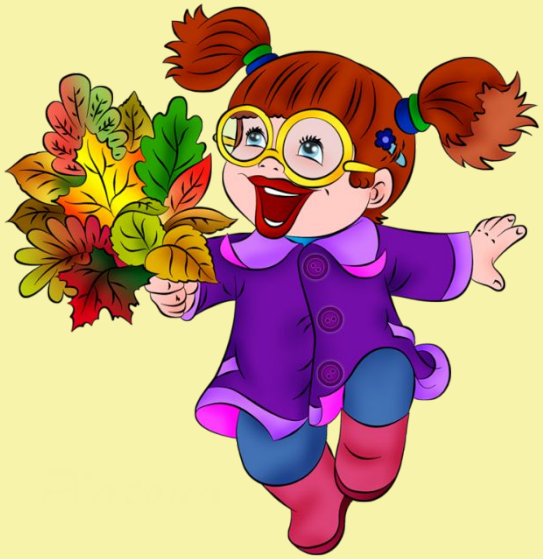

4=4

4 + 1=5

Неравенство

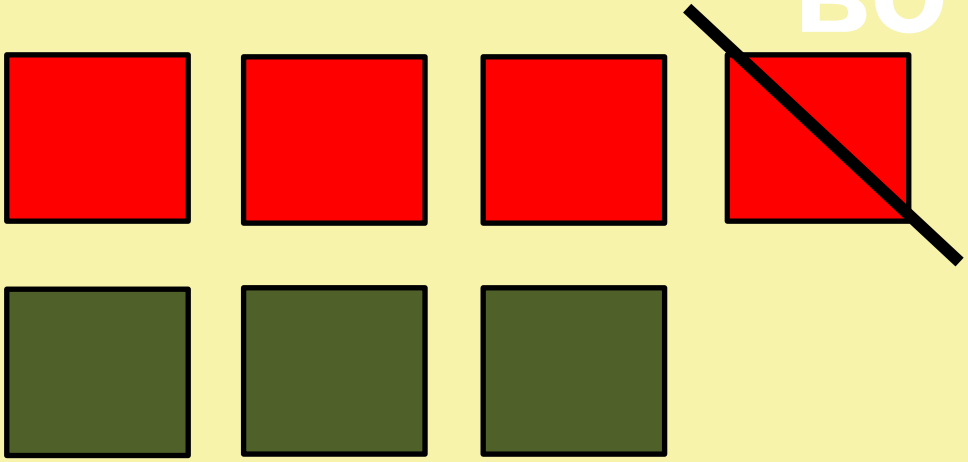

4 > 3

4 - 1 < 4

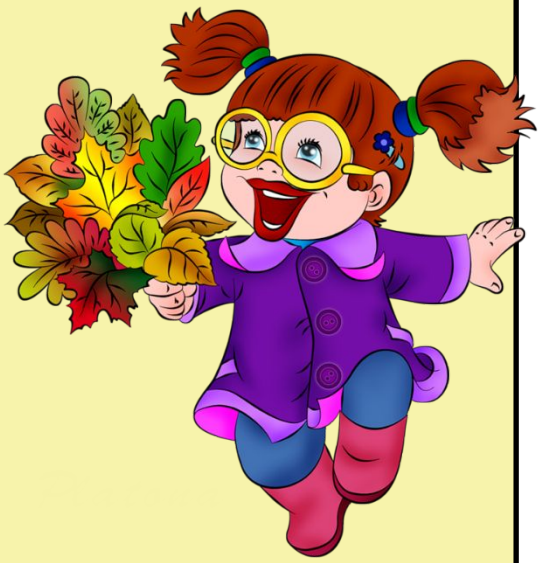

Найди неравенства

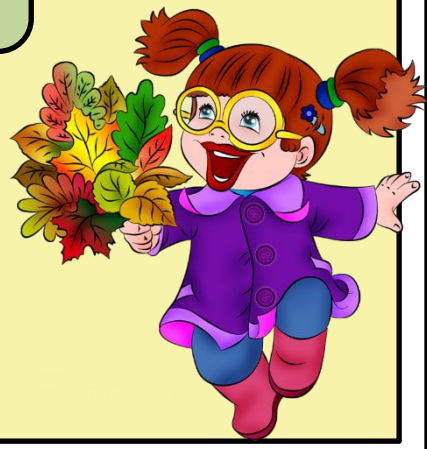

$3 - 1 = 2$

$4 + 1 = 5$

$4 - 1 > 1$

$3 + 1 > 2$

$5 - 1 < 5$

$1 + 1 = 2$

Составь равенства и неравенства

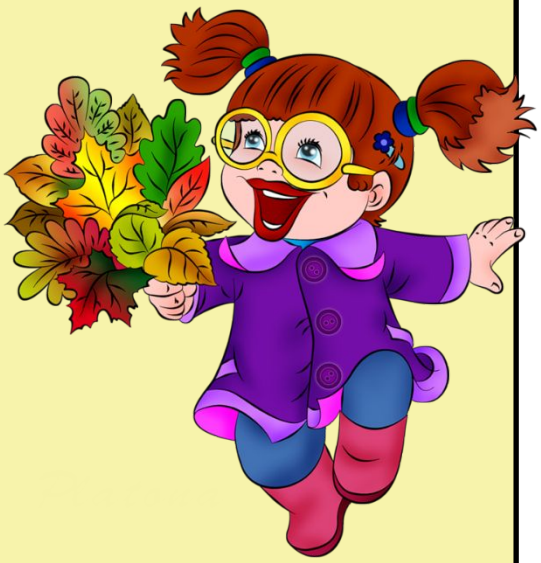

3

=

+

1

>

<

4

-

2

Составь задачу

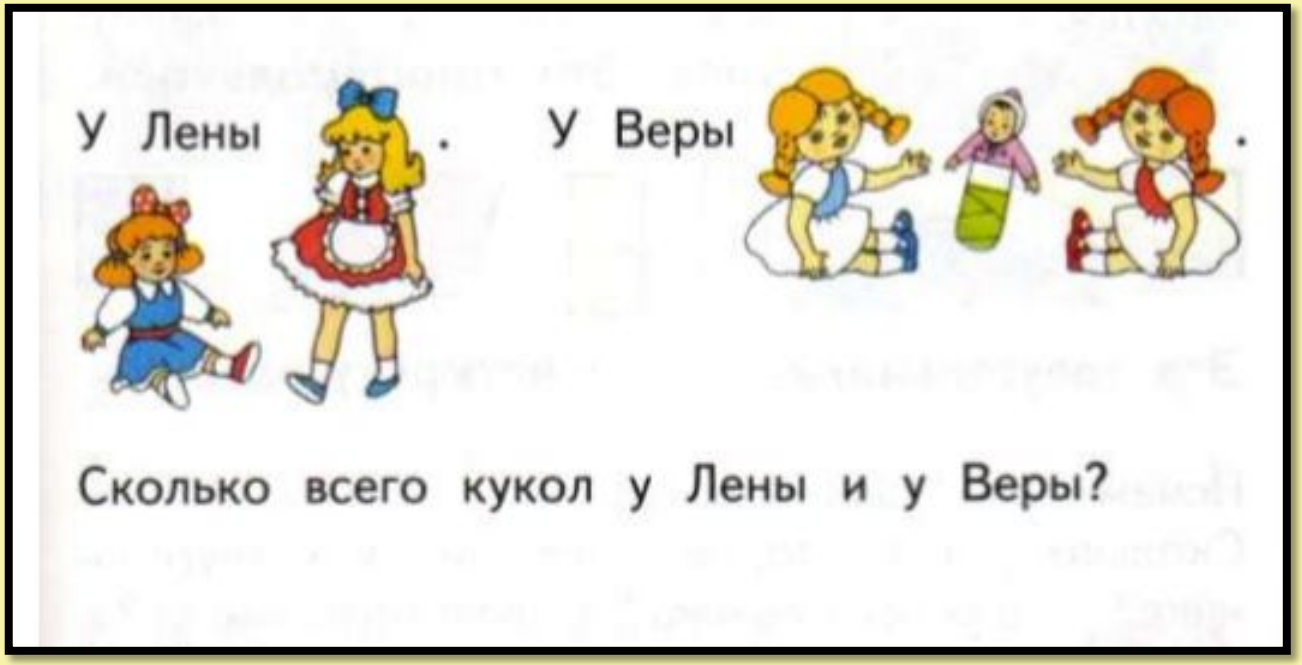

2 + 3 = 5

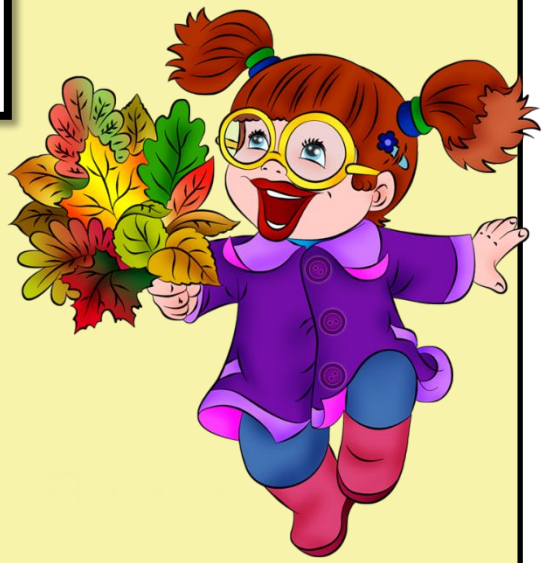

2 < 3

У кого…

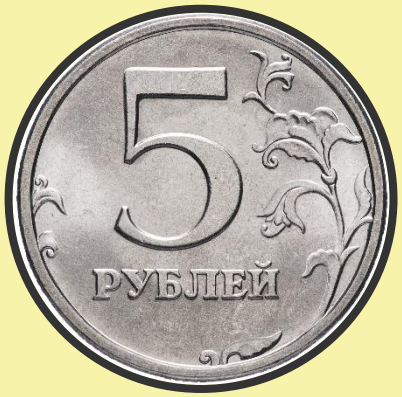

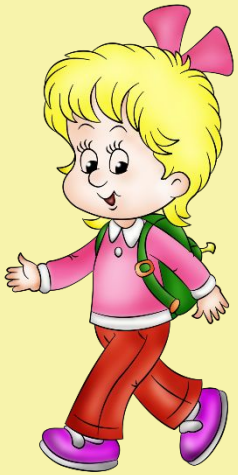

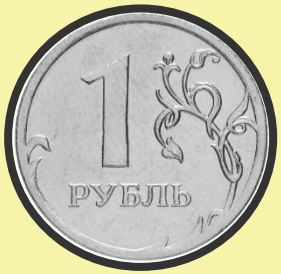

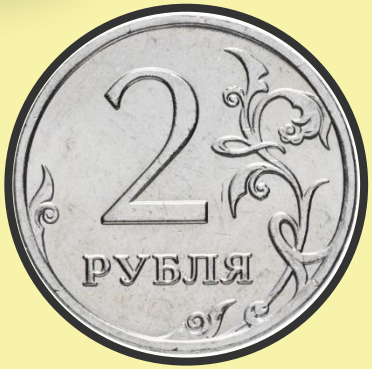

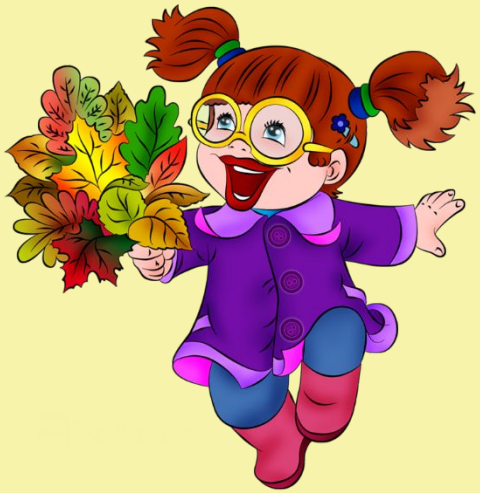

Выбери

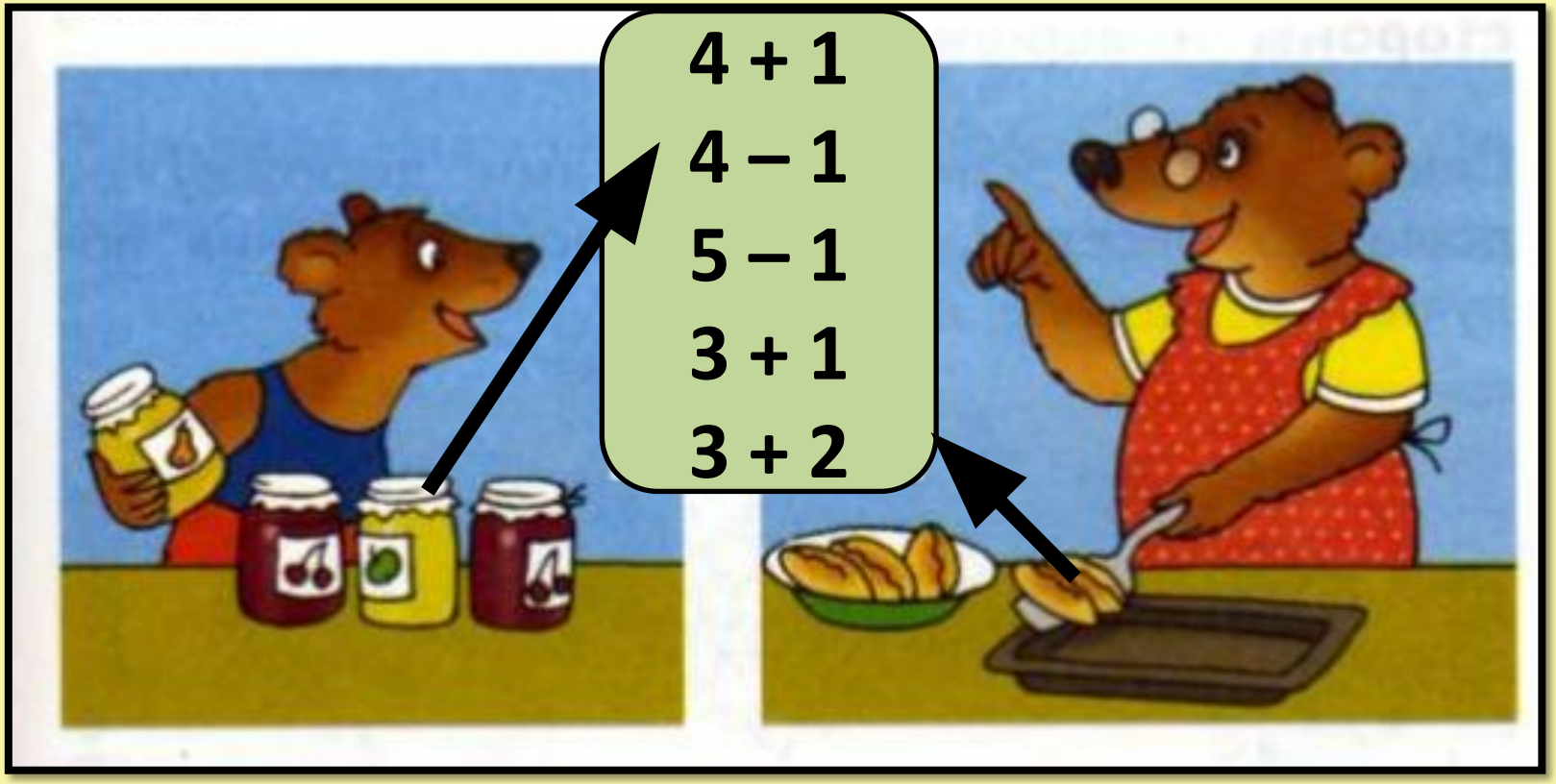

Запиши

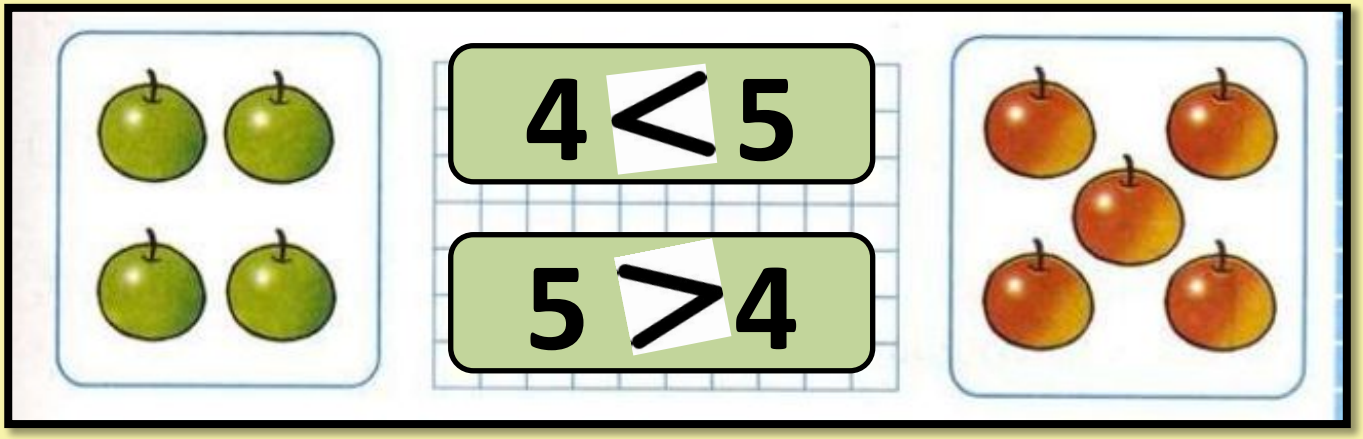

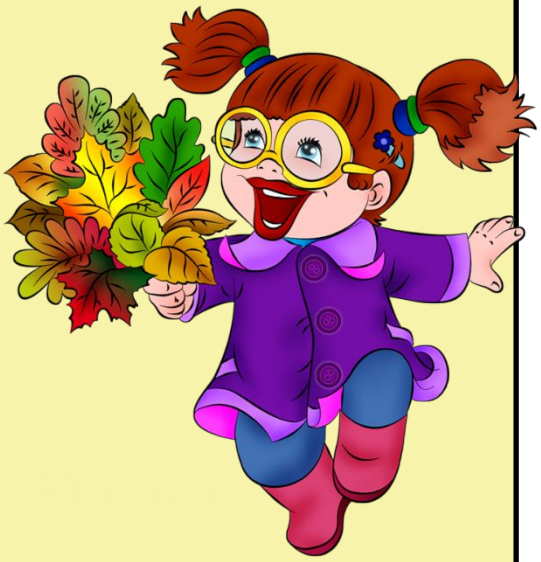

Нарисуй

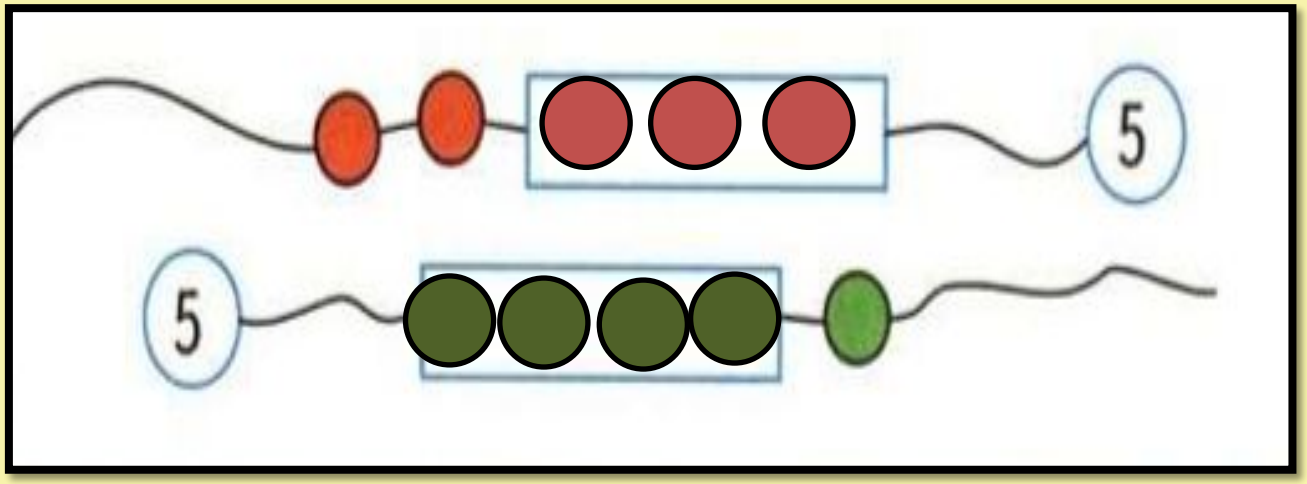

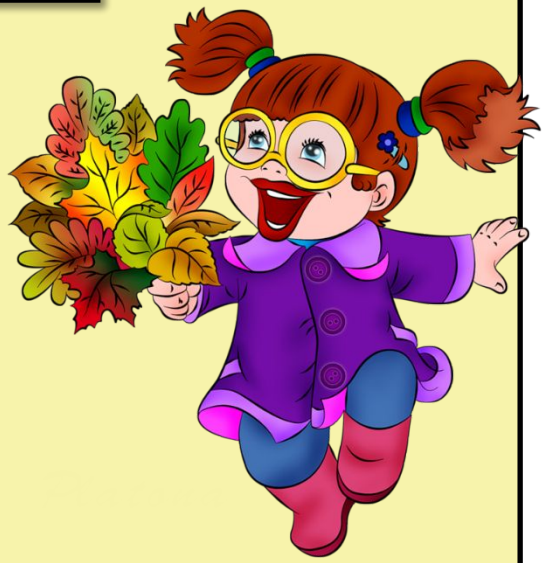

Подпиш и

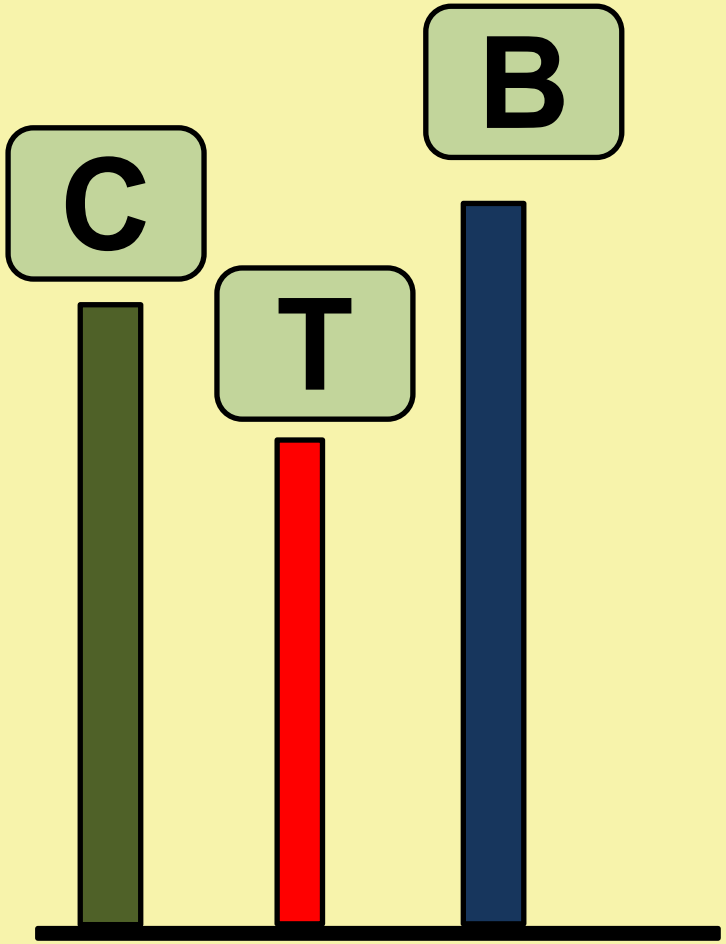

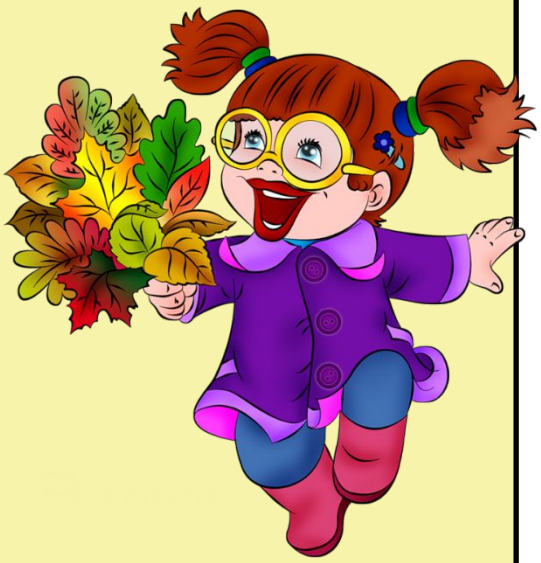

Самооценка

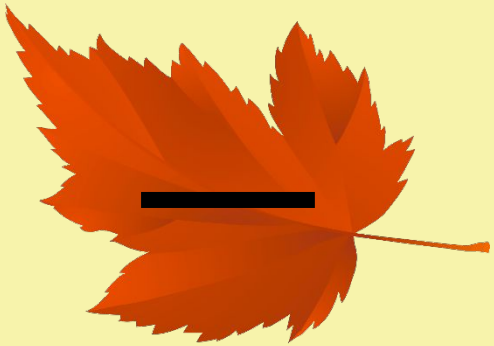

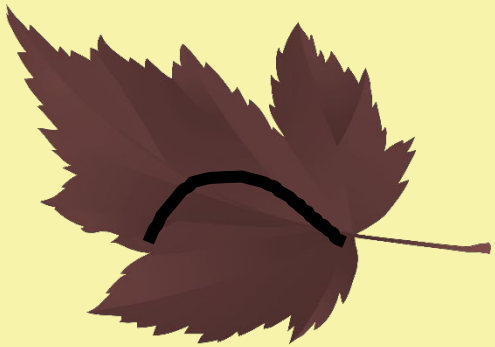

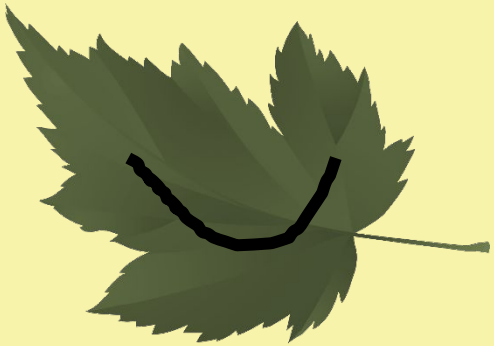

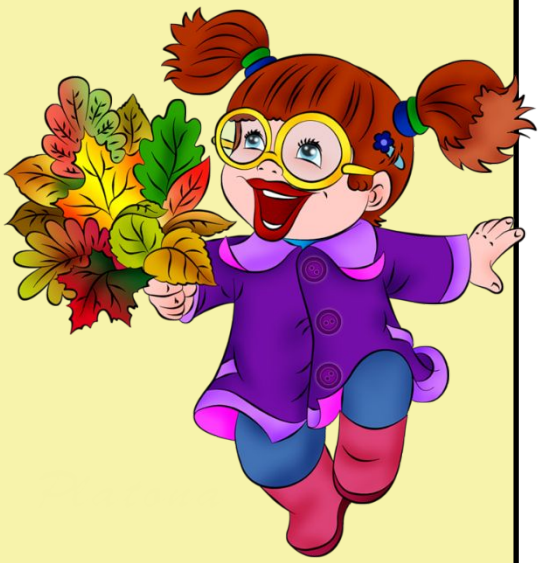

Итог урока

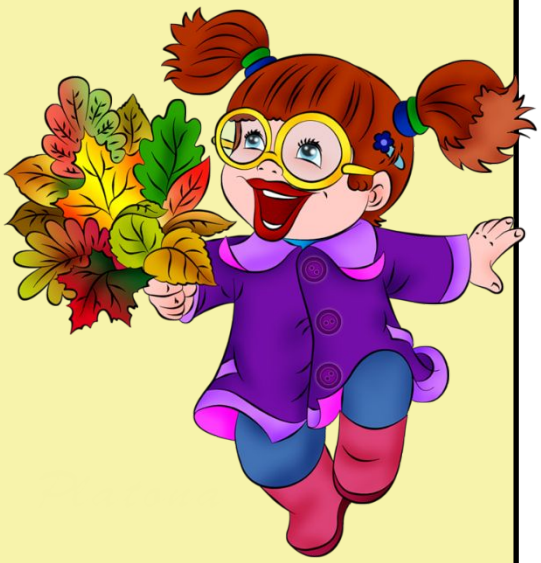

Мы сегодня узнали ...