Урок математики в 1 классе

Автор презентации: Кадырова Ольга Игоревна,
Учитель начальных классов МАОУ ООШ №52 города Тюмени
2020

Настрой на урок

В этот зимний денёк желаю …

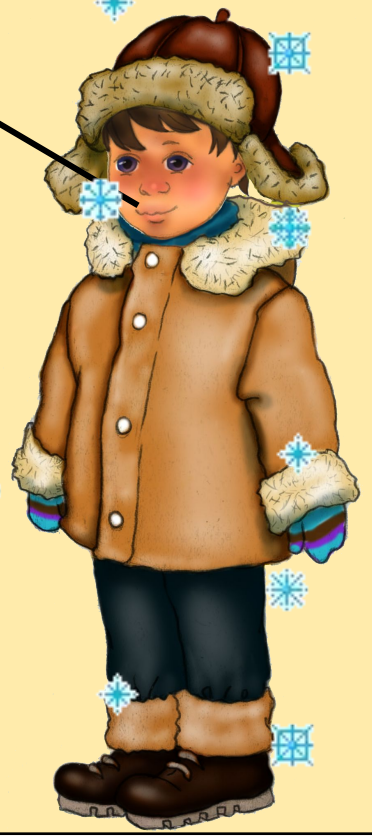

Номер 8

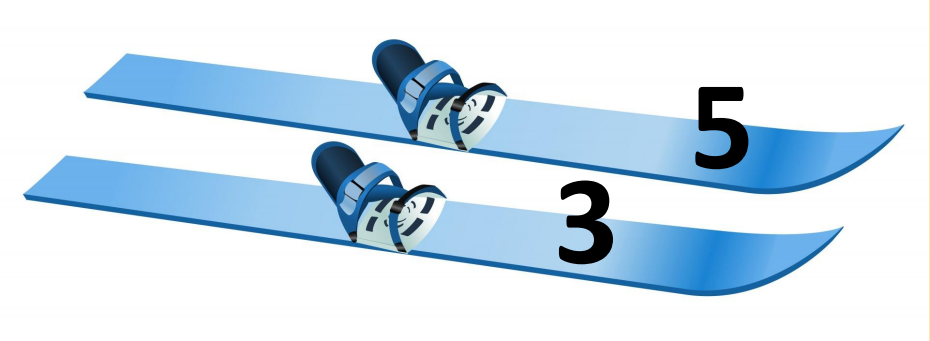

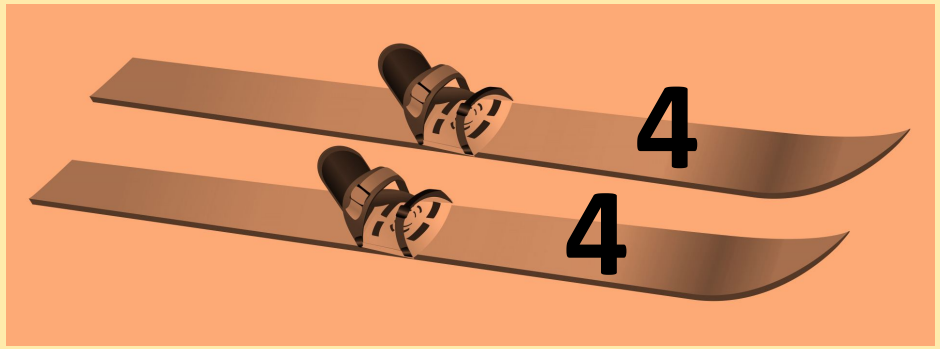

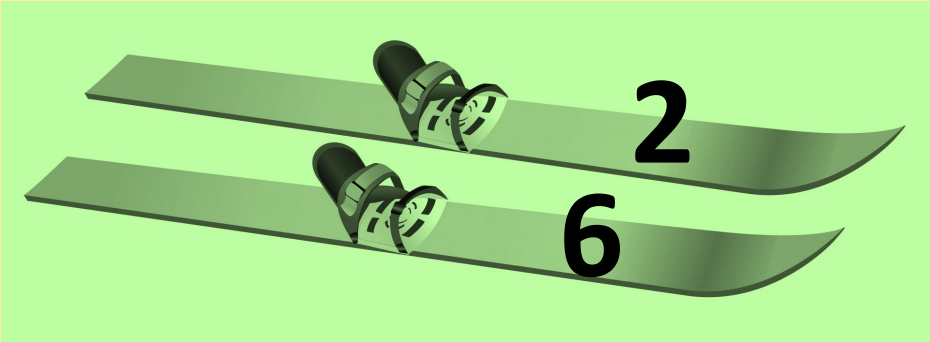

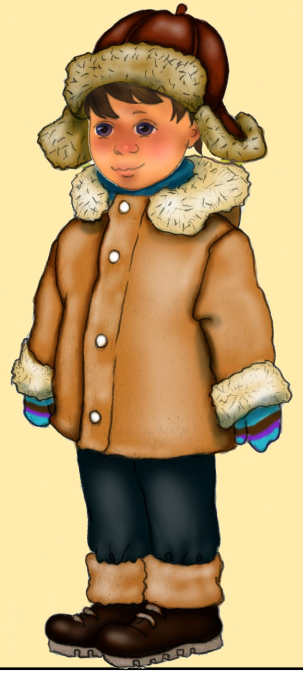

Номер 9

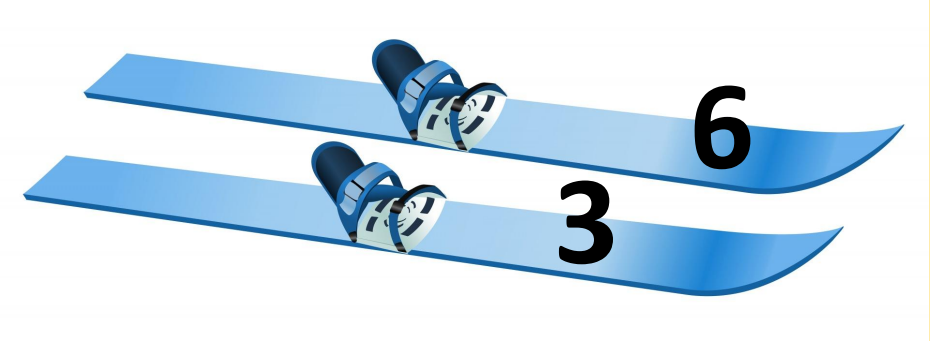

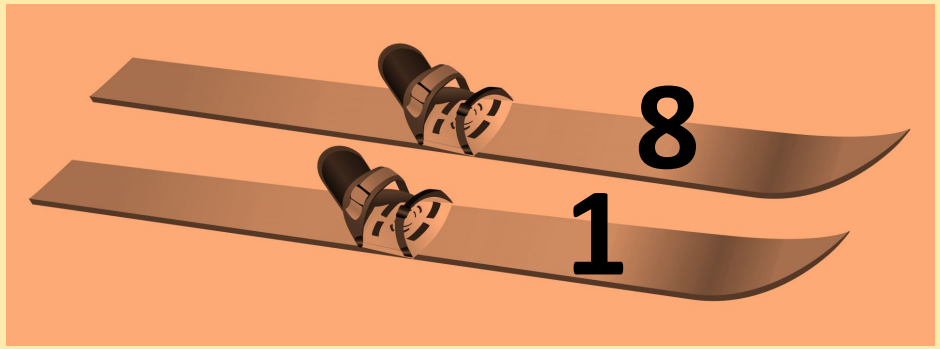

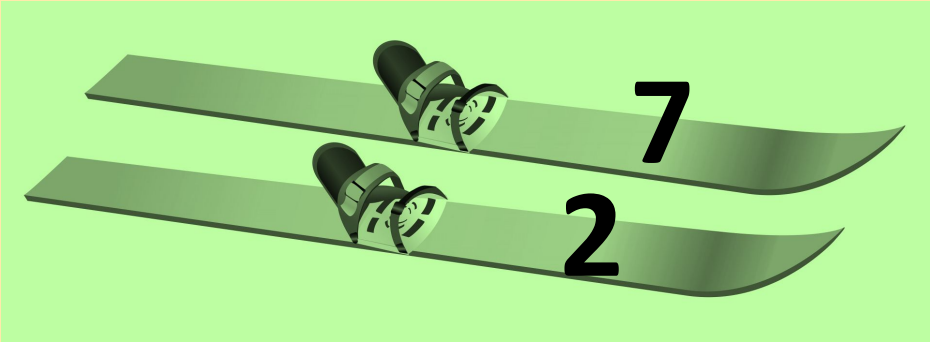

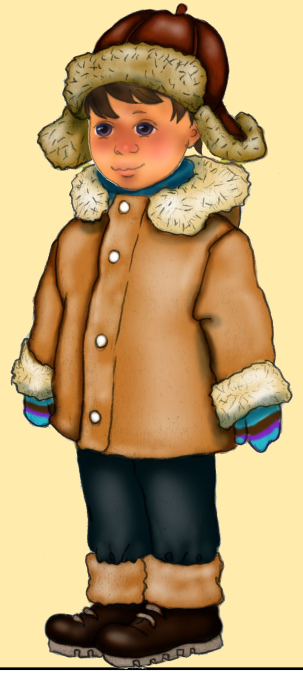

Номер 7

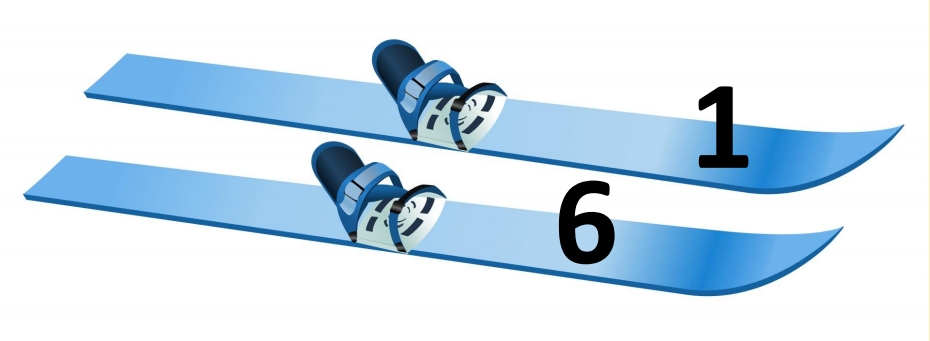

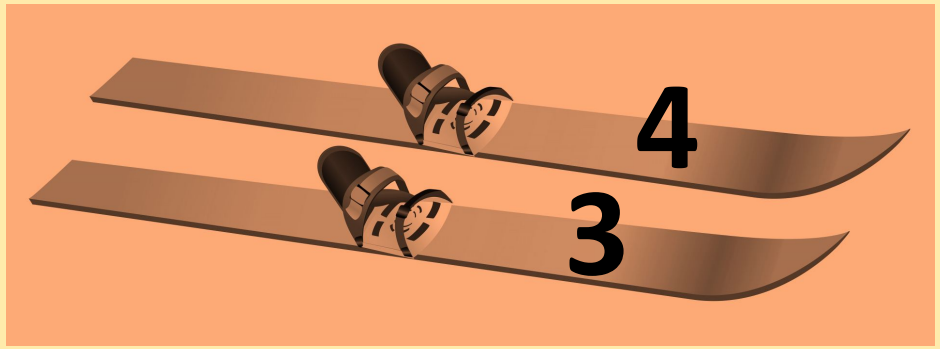

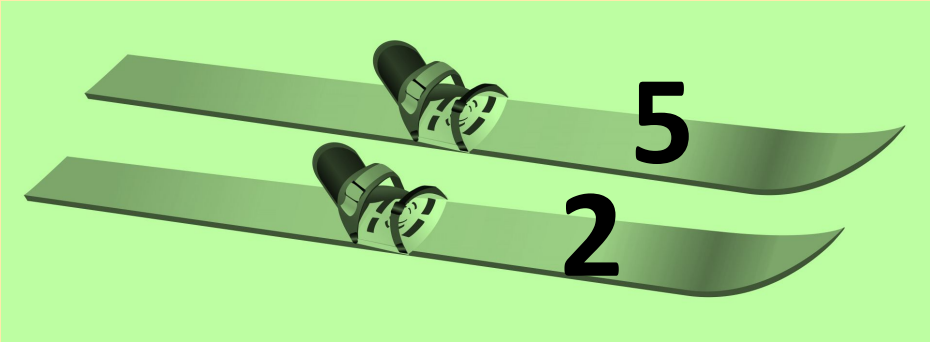

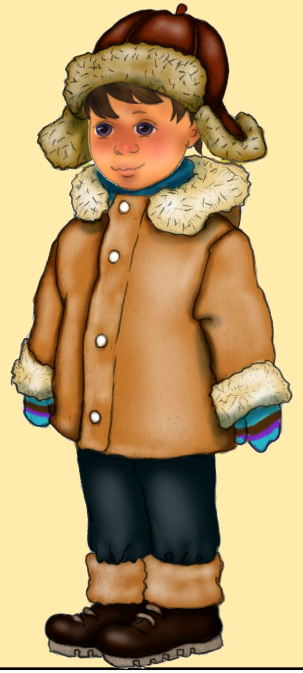

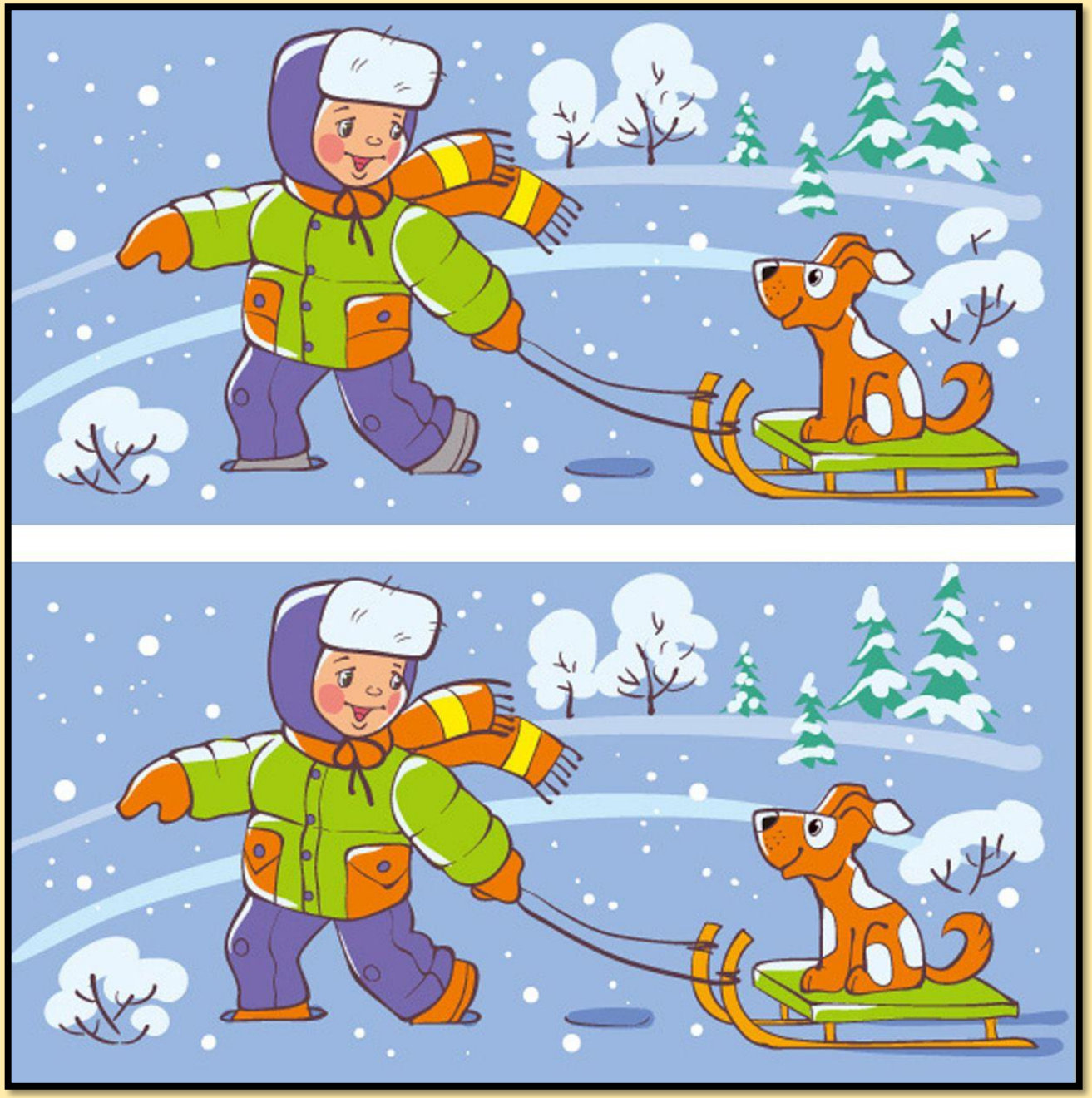

Помоги найти 6 отличий

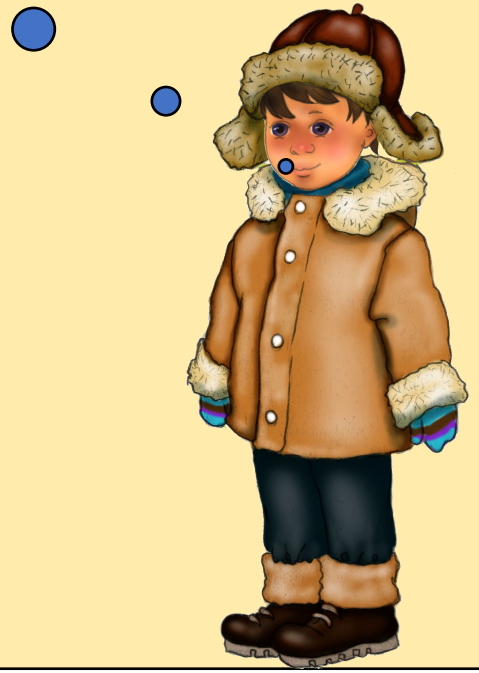

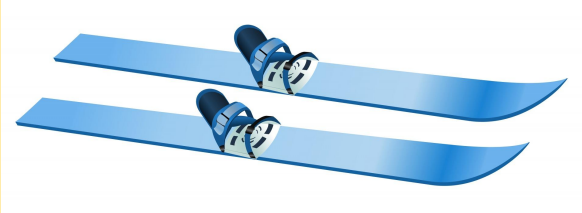

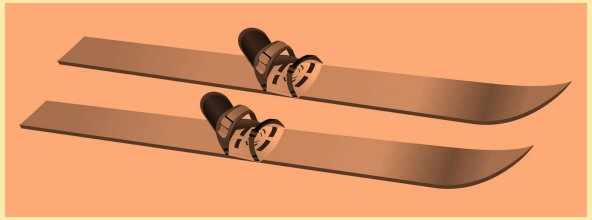

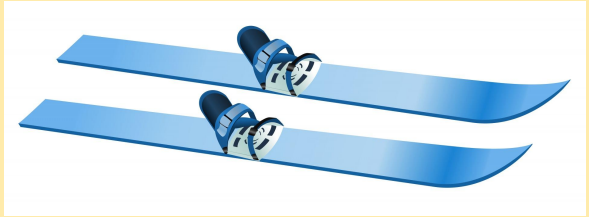

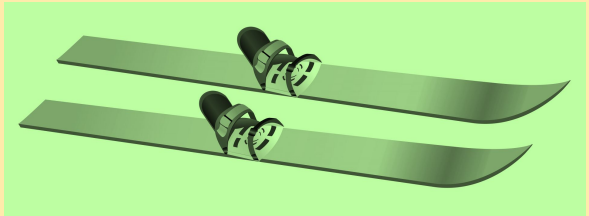

?????

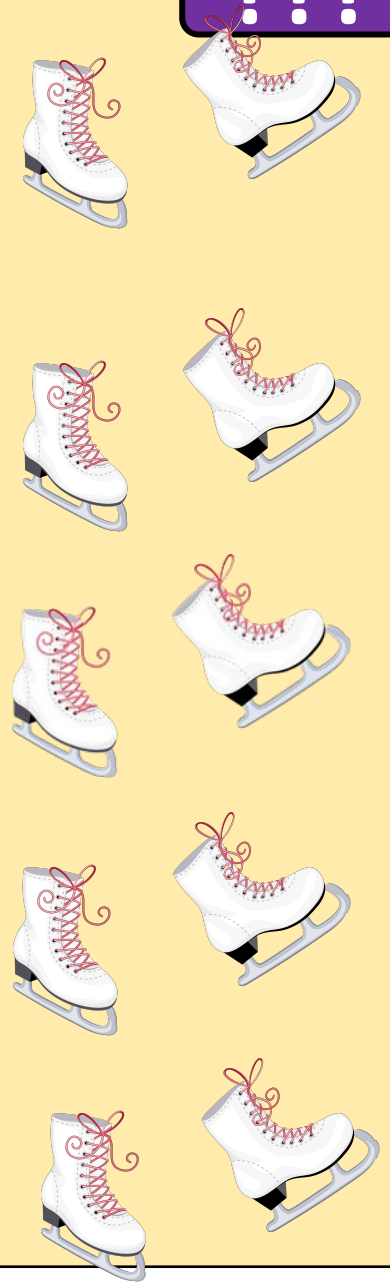

Больше на 1

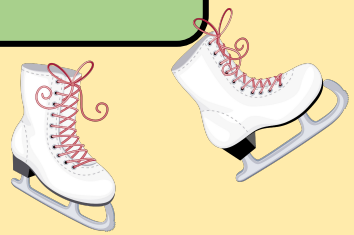

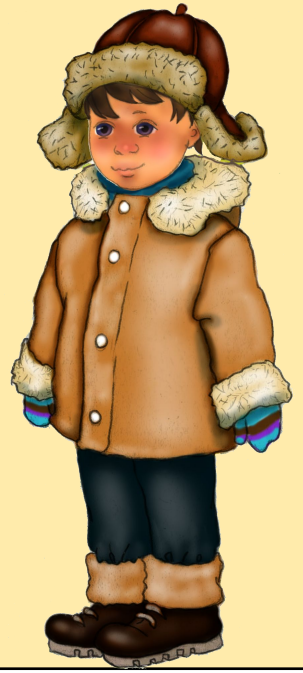

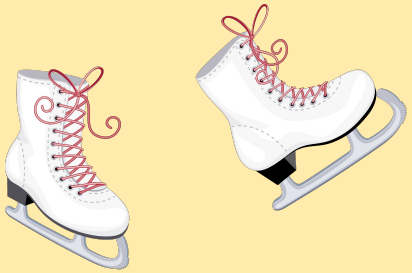

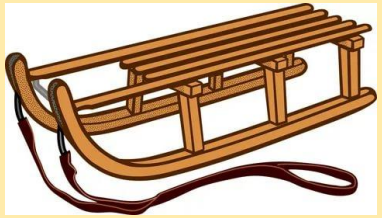

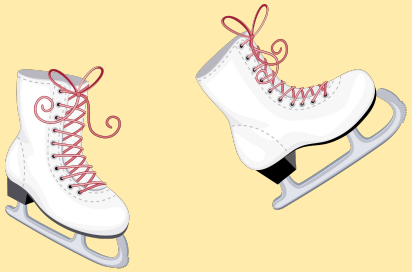

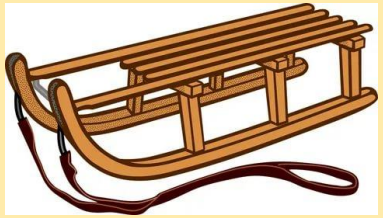

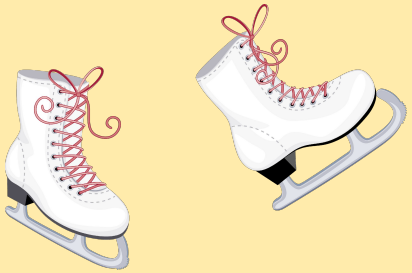

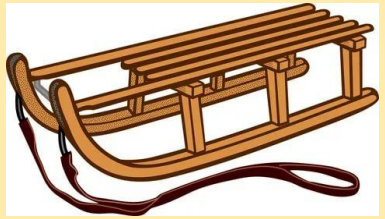

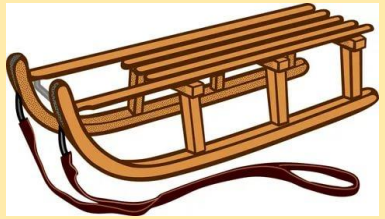

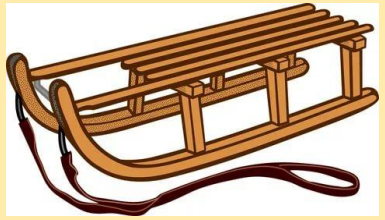

?????

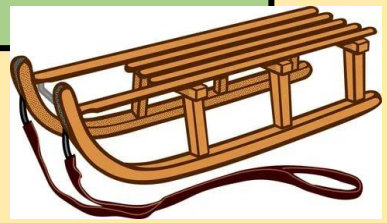

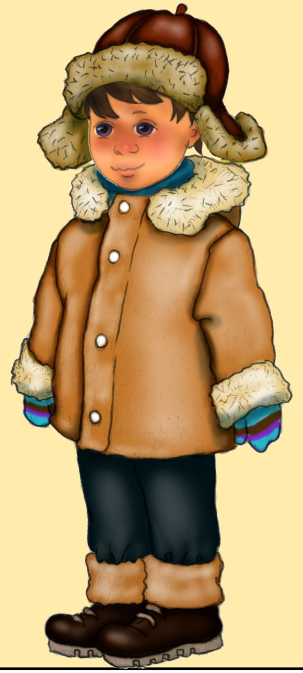

Больше на 2

Тема урока

Решение задач больше на …

Решение задач на увеличение на несколько единиц

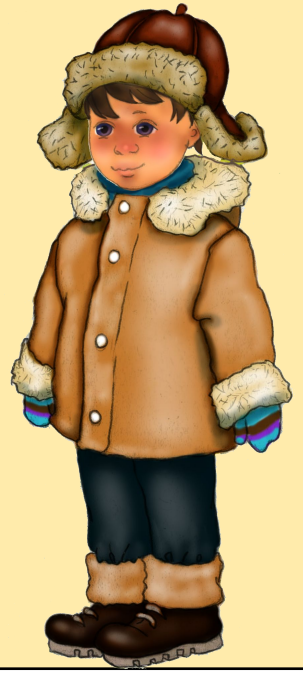

Объясни

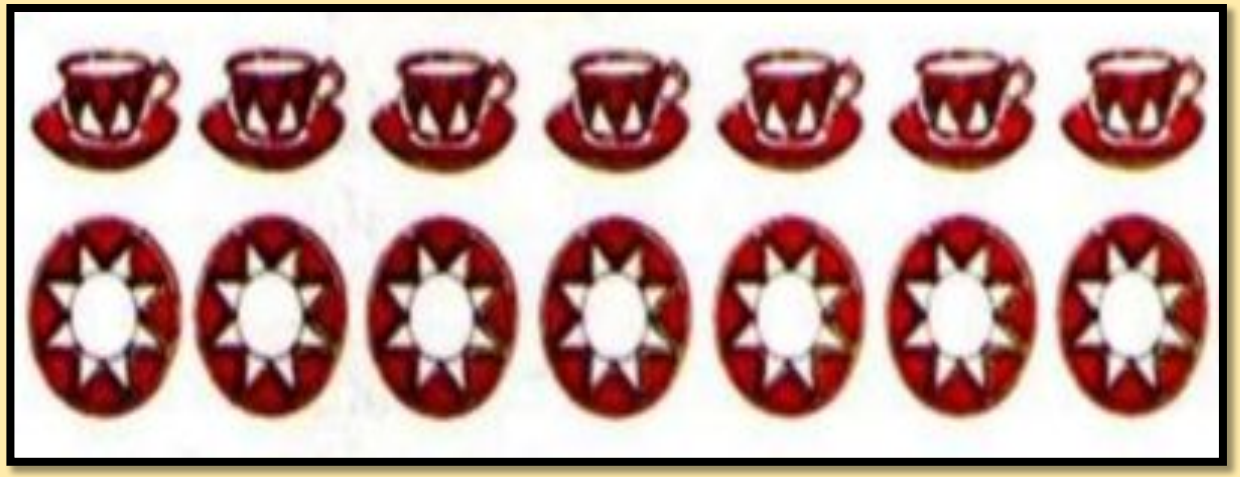

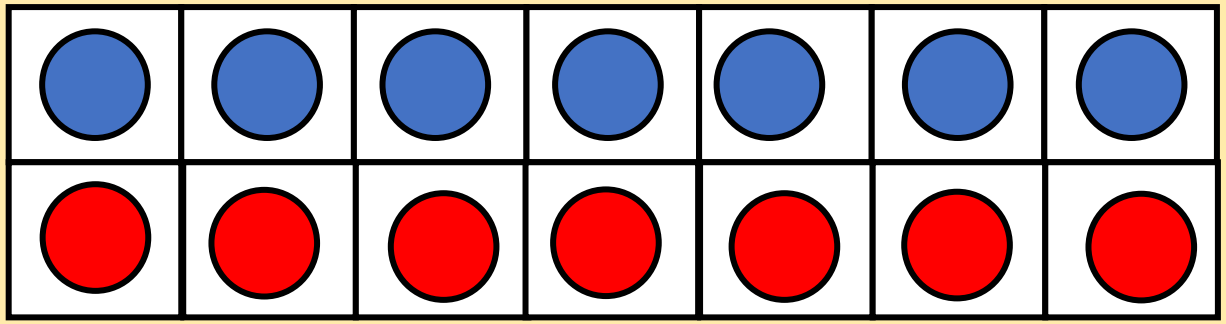

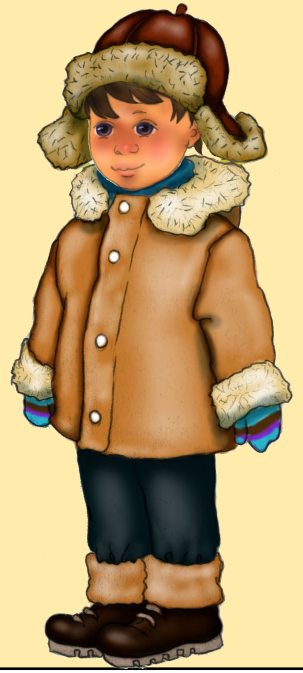

Столько же

7 = 7

Объясни

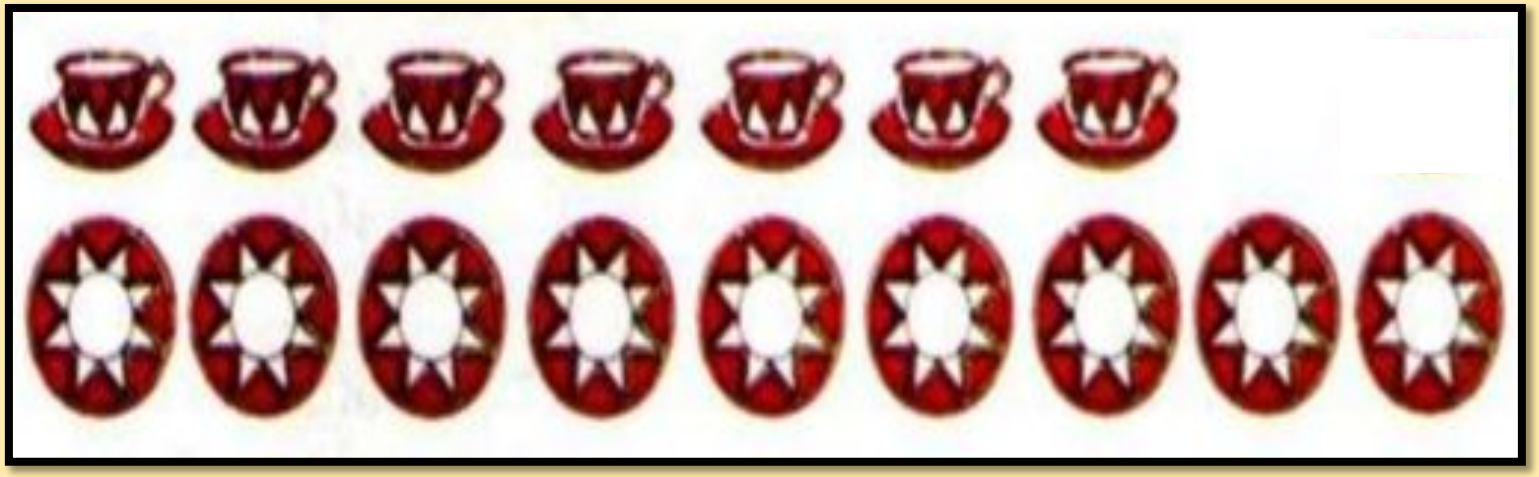

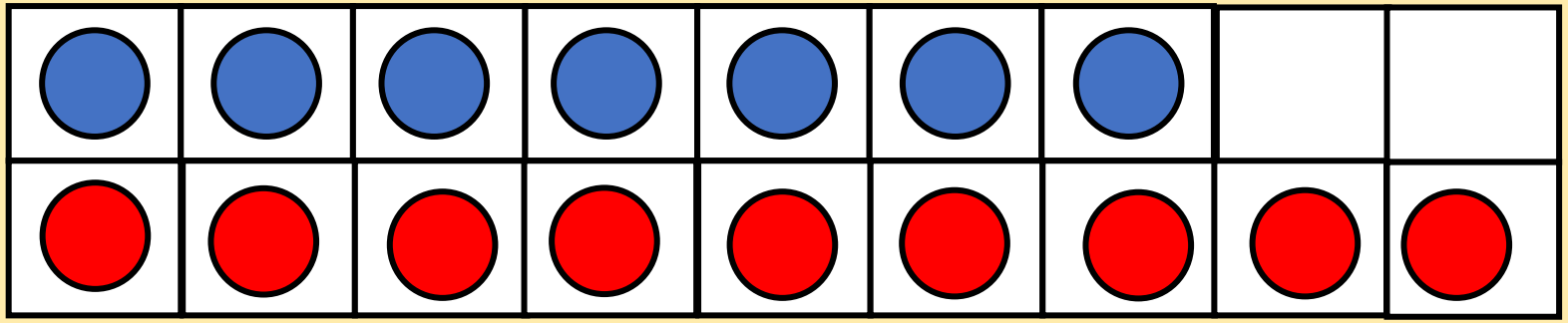

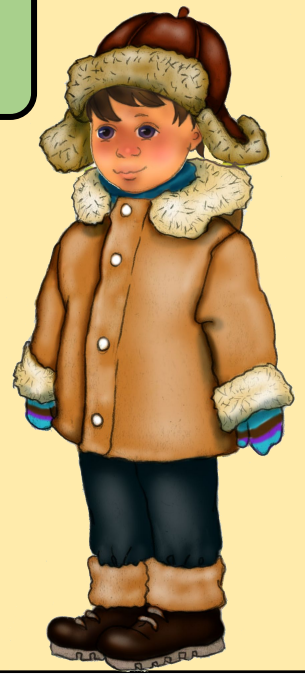

На 2 больше

Столько же и ещё 2

7 + 2 = 9

Положи

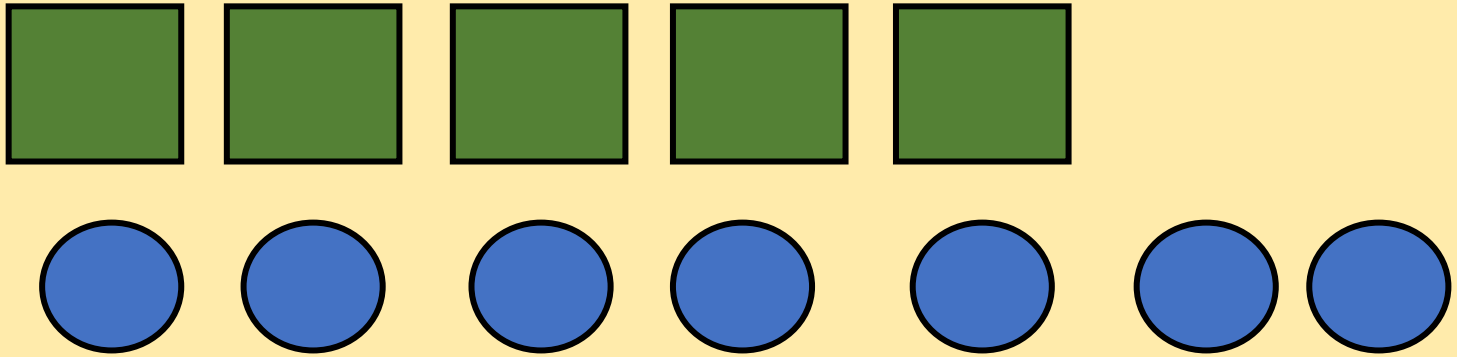

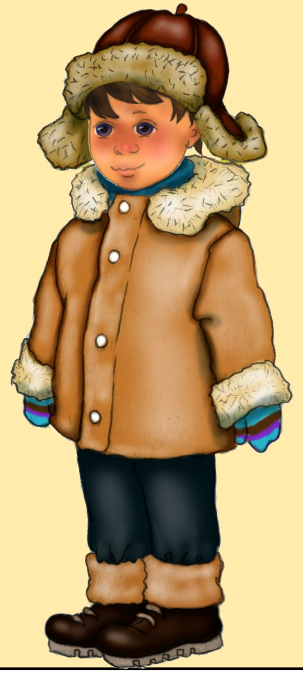

5 = 5

5 + 2 = 7

Положи

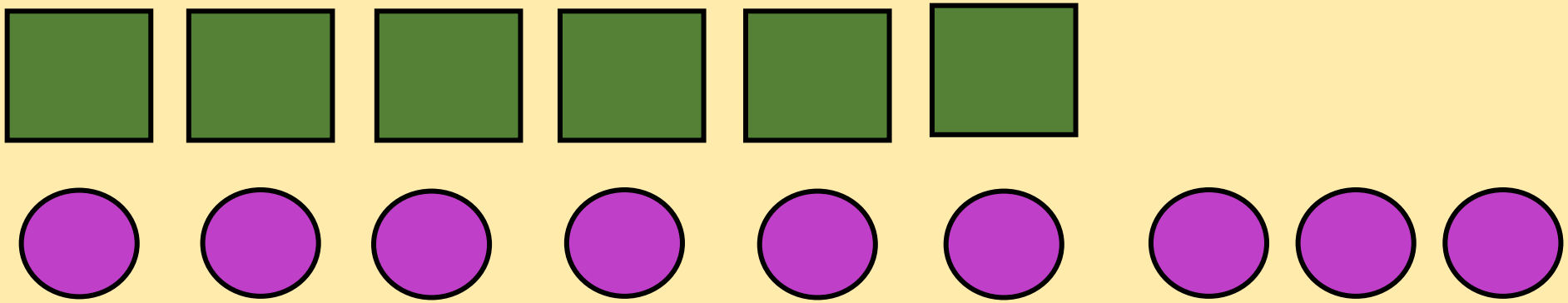

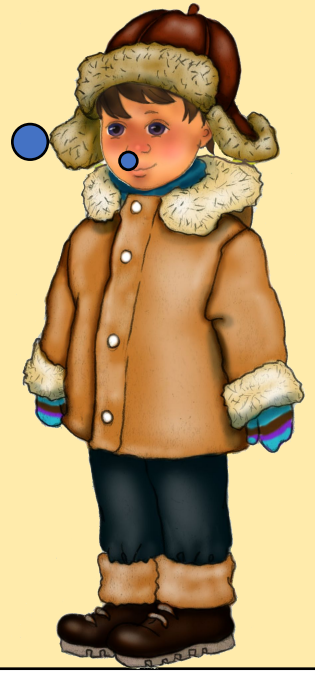

6 = 6

6 + 3 = 9

на 3 больше ...

Задача

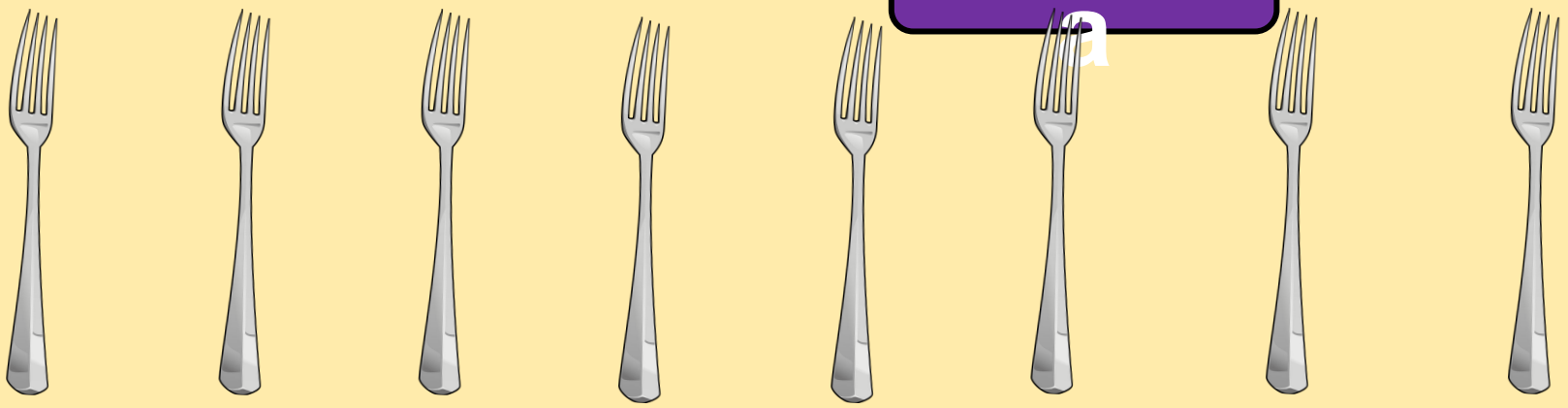

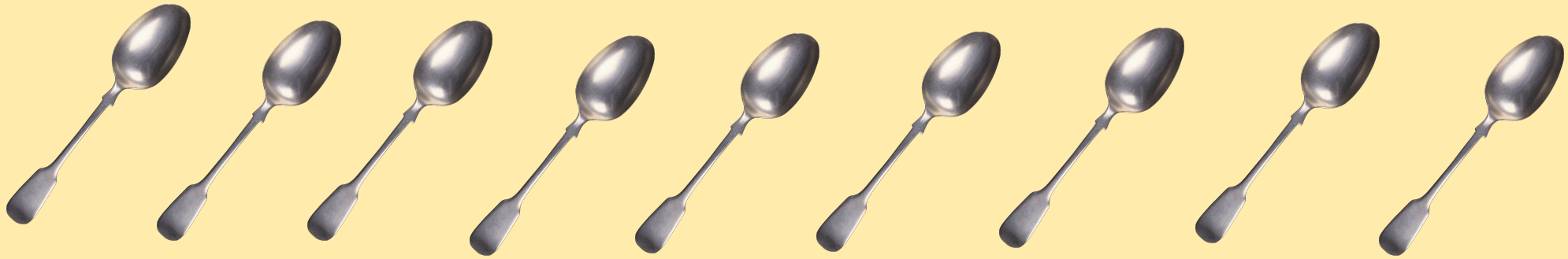

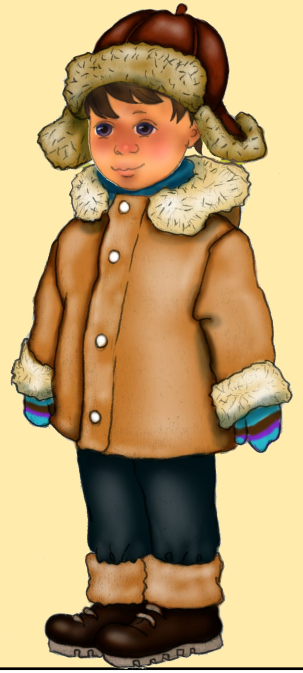

8 + 1 = 9

Ответ: 9 ложек

Задача

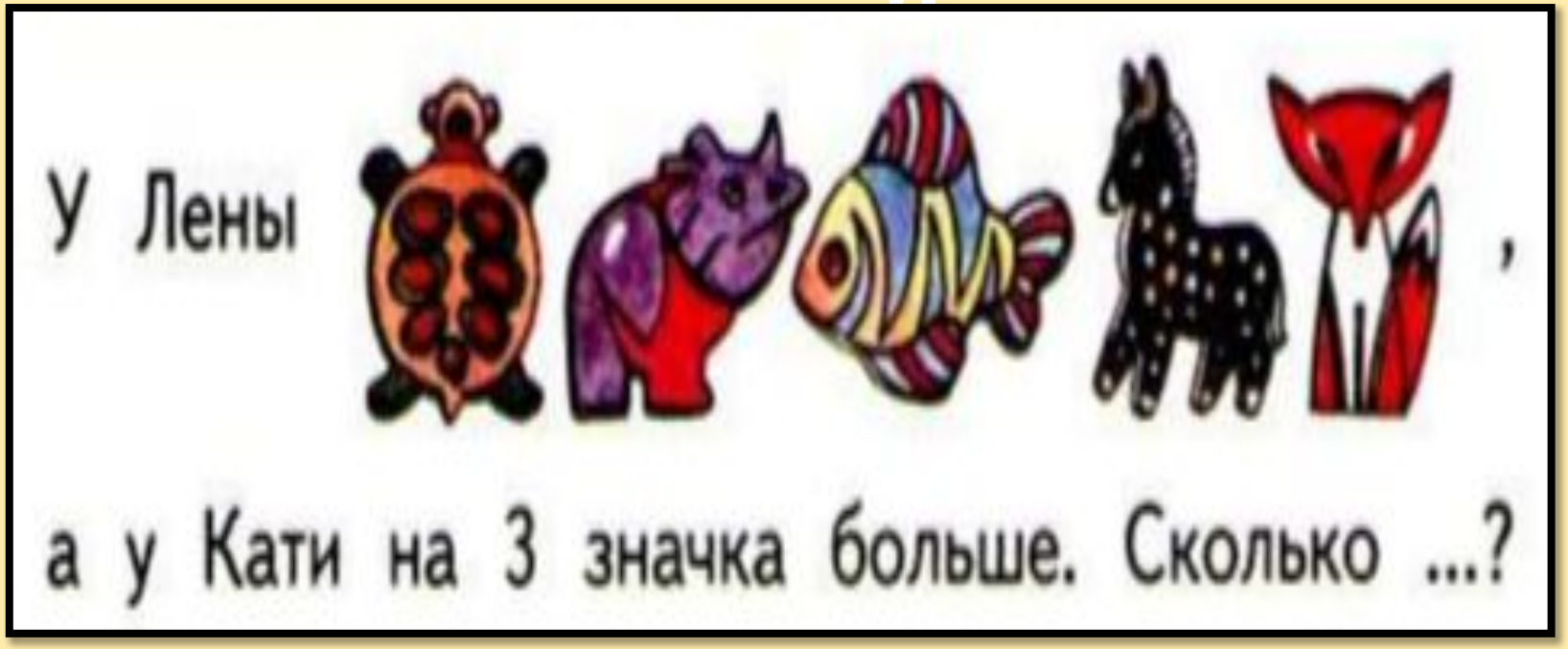

5 + 3 = 8

Ответ: 8 значков

Примеры

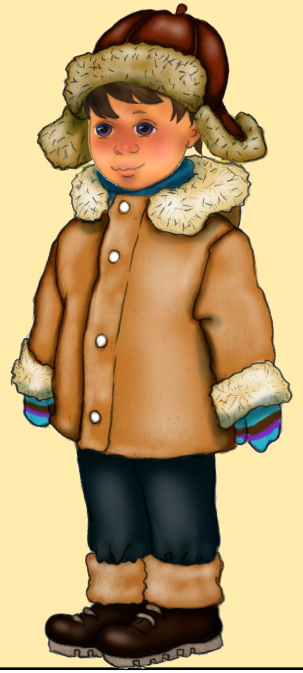

5 + 2 + 2 = 9	9 – 3 – 1 = 5
8 – 2 – 2 = 4	3 + 3 + 1 = 7
10 – 2 – 2 = 6	6 + 1 + 2 = 9

Раскрась

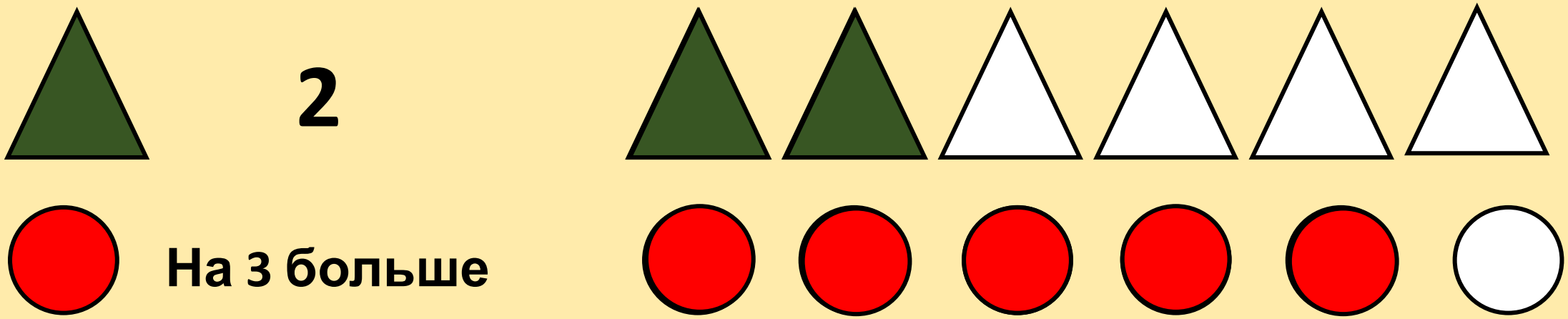

2 + 3 = 5

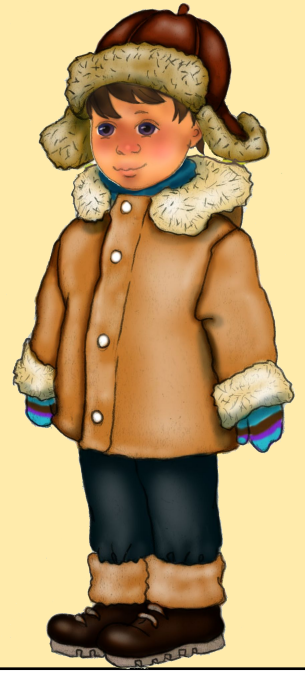

+ ИЛИ −

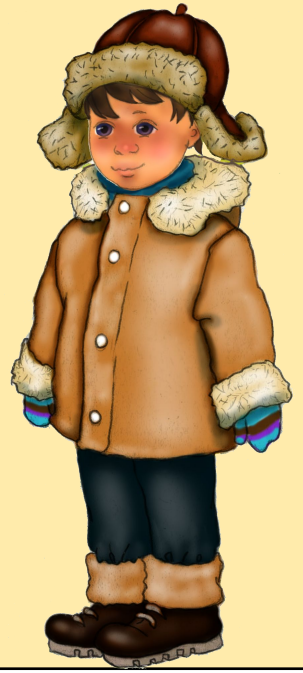

3 + 2 **+** 2 = 7	8 − 1 **−** 3 = 4	7 **+** 1 **−** 3 = 5
8 − 2 **−** 2 = 4	4 + 3 **−** 2 = 5	9 **−** 3 **+** 2 = 8
9 − 2 **−** 2 = 5	5 + 2 **+** 1 = 8	8 **+** 2 **−** 3 = 7

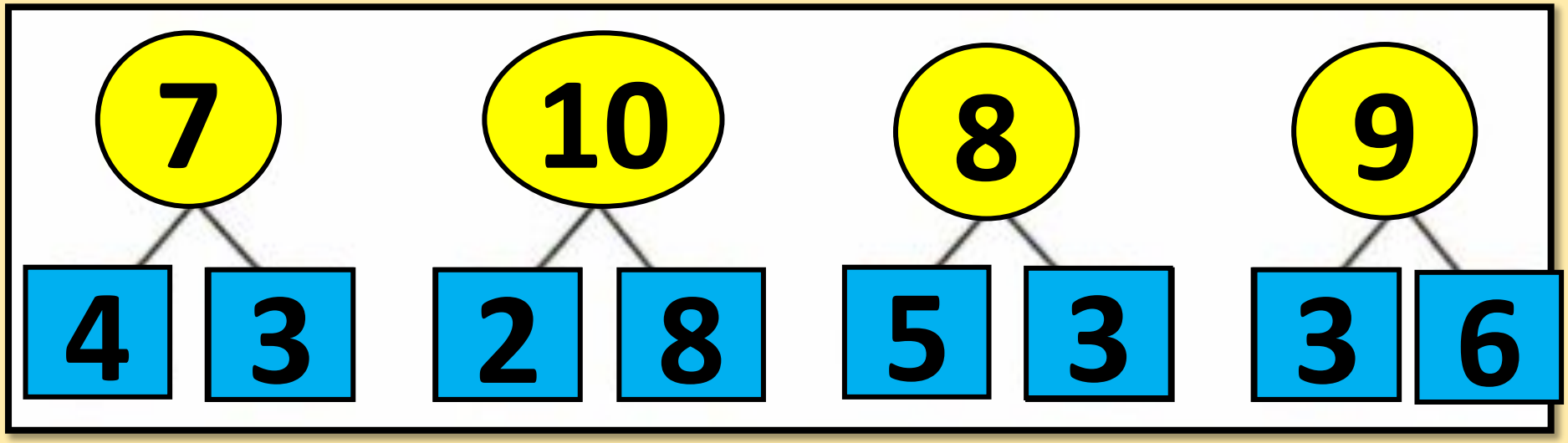

?????

7
4
3
10
2
8
8
5
3
9
3
6

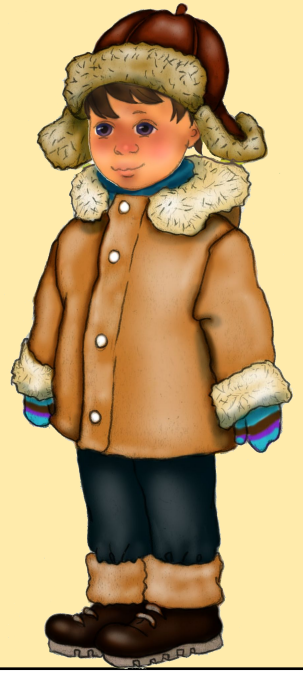

Задача

4 Ира раскрасила 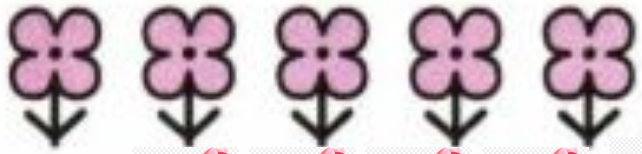 .

Аня — на 2 больше 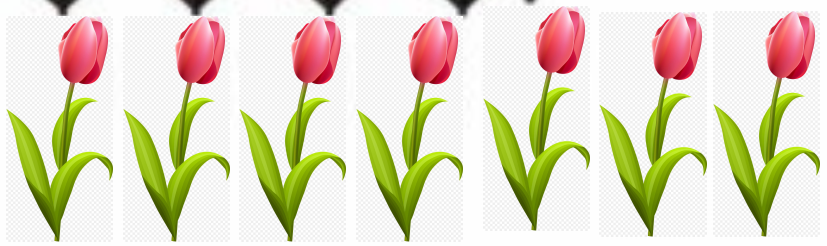 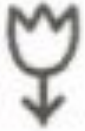 .

Сколько ... Аня?

5 + 2 = 7

Ответ: 7 тюльпанов

Самооценка

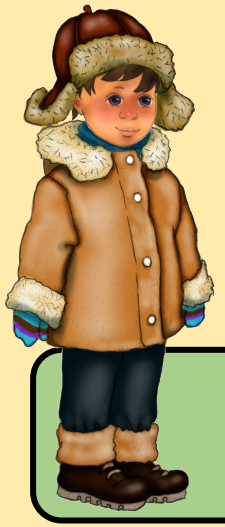

НАЧАЛО УРОКА

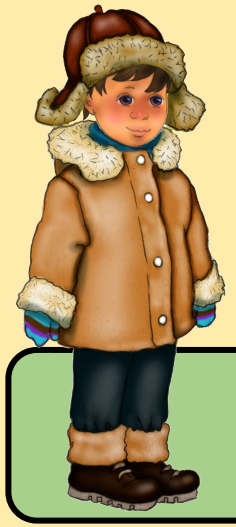

КОНЕЦ УРОКА

Итог урока

Мы узнали …

Мы научились …

Теперь мы умеем …

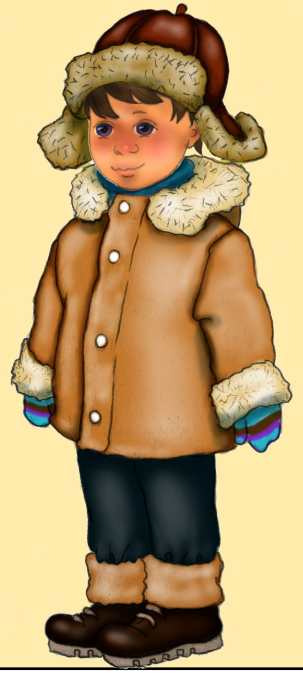